Математика – царица всех наук!

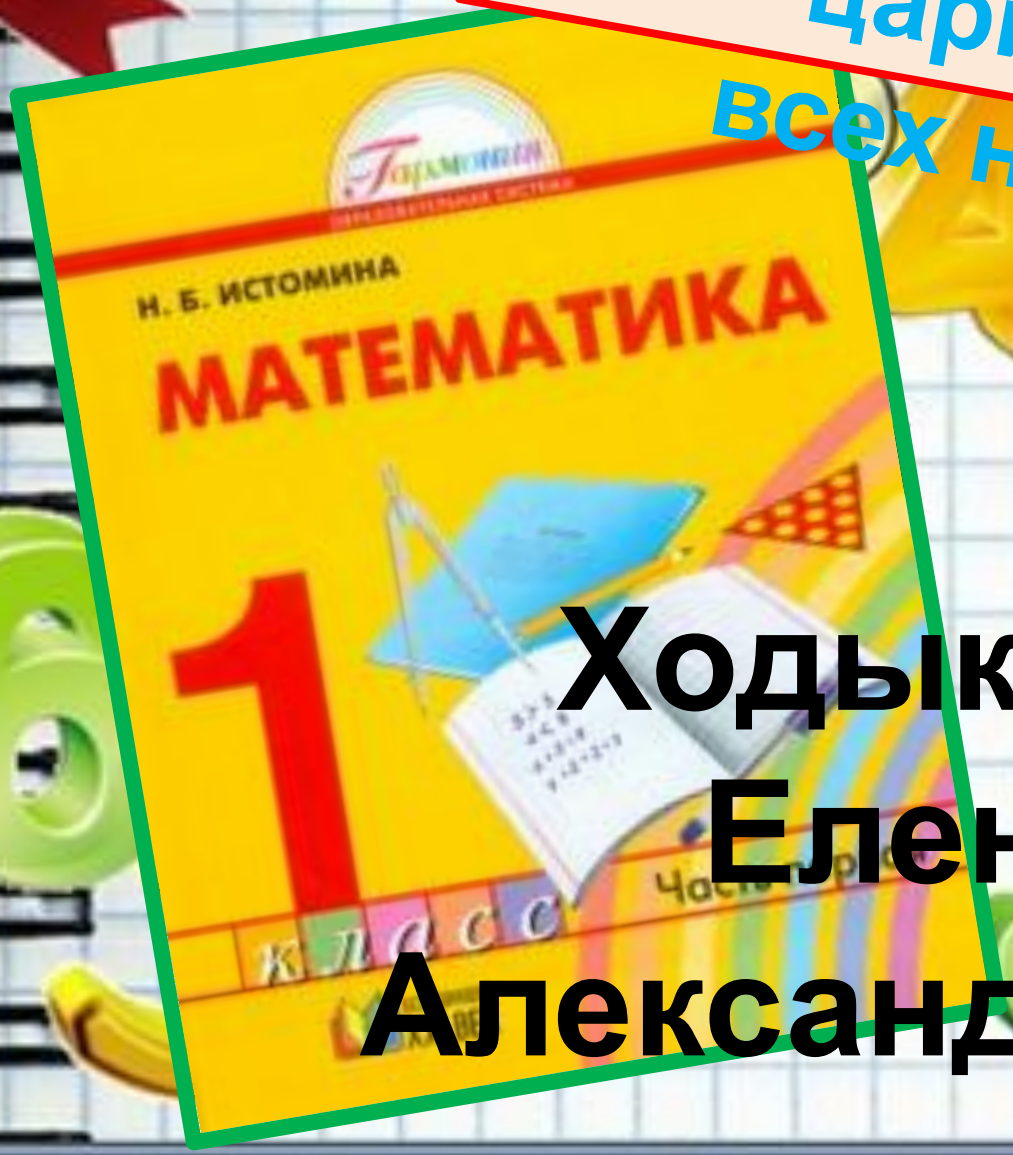

Ходыкина Елена Александровна

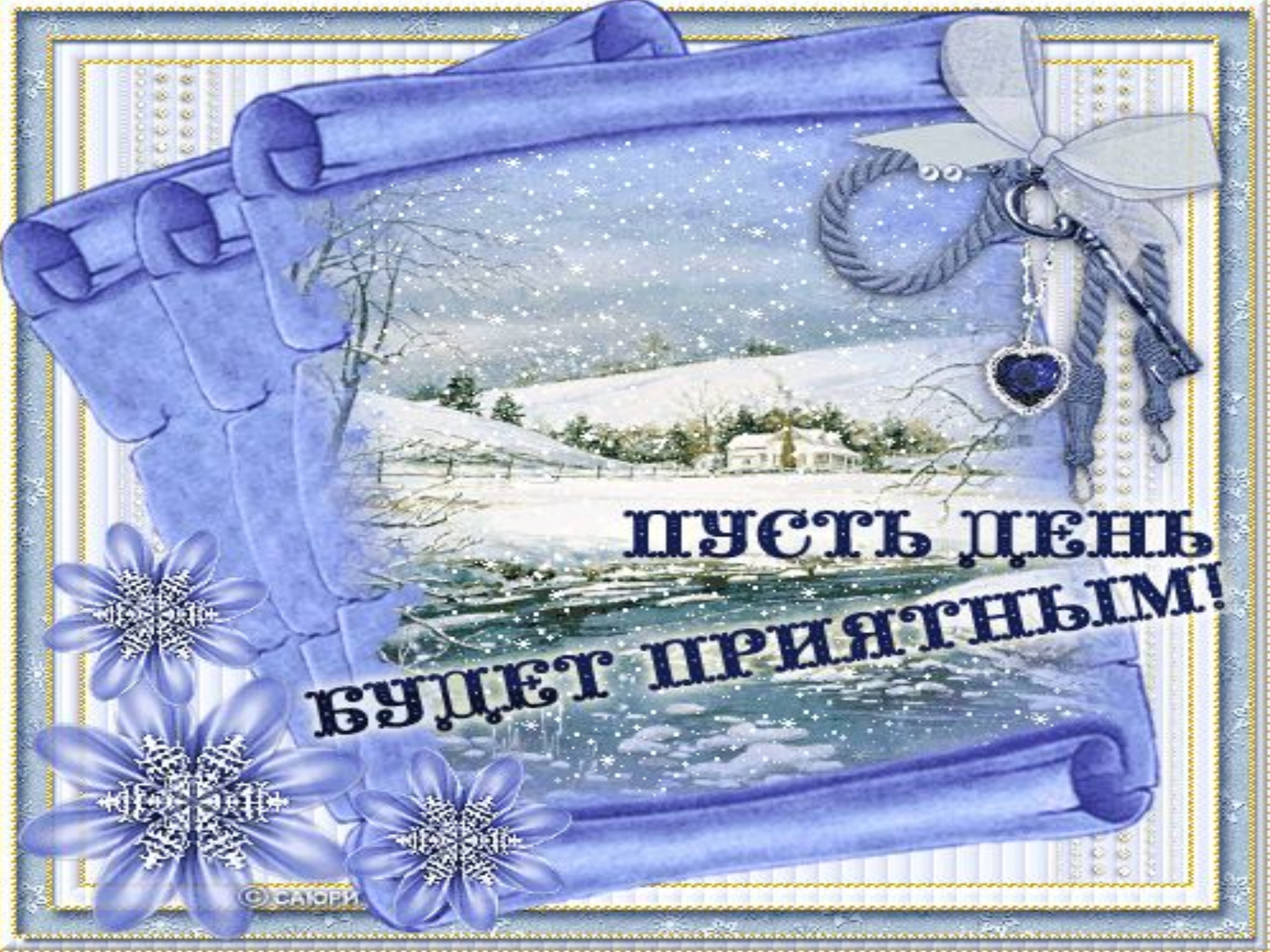
ПУСТЬ ДЕНЬ
БУДЕТ ПРИЯТНЫМ!
© САЮРИ

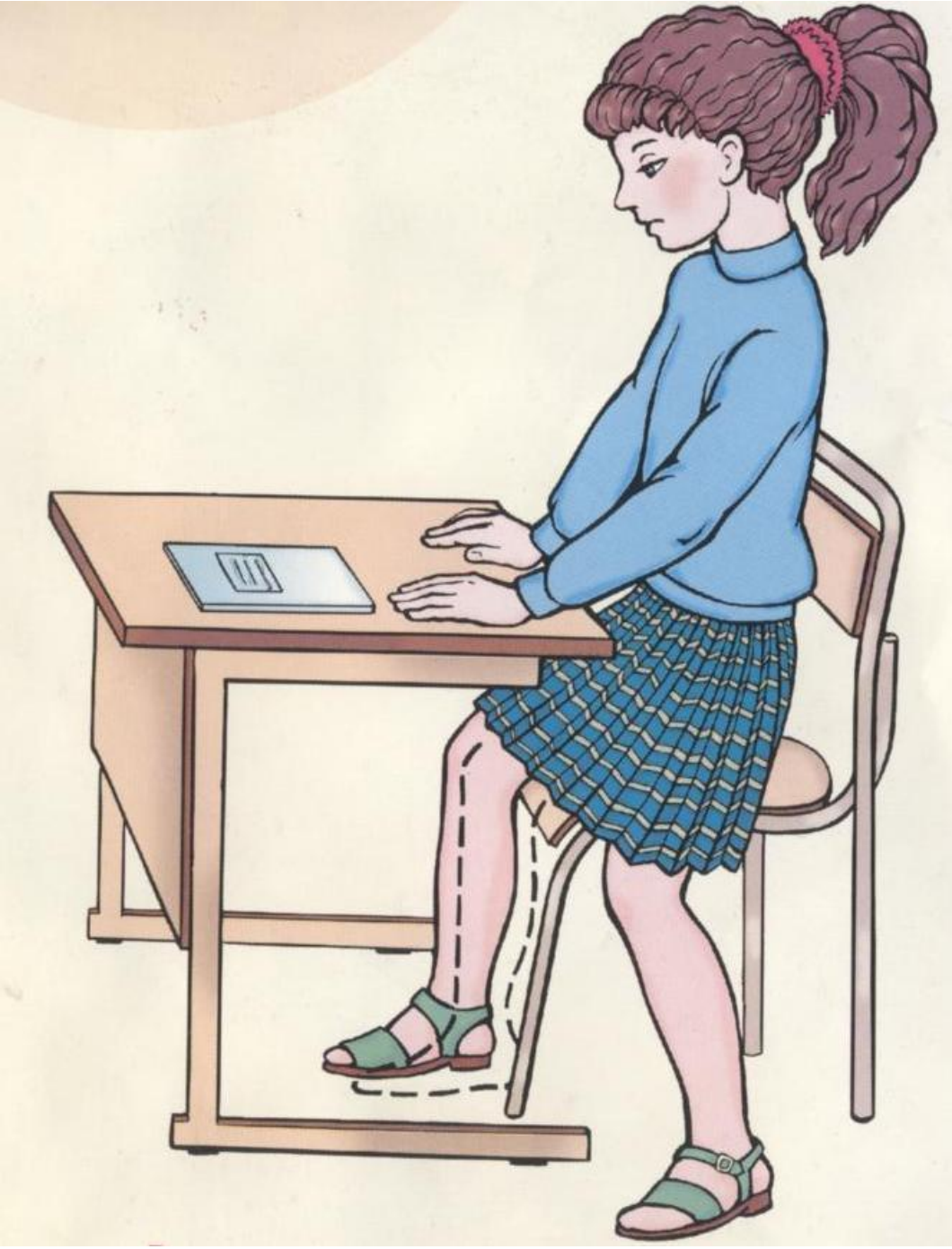

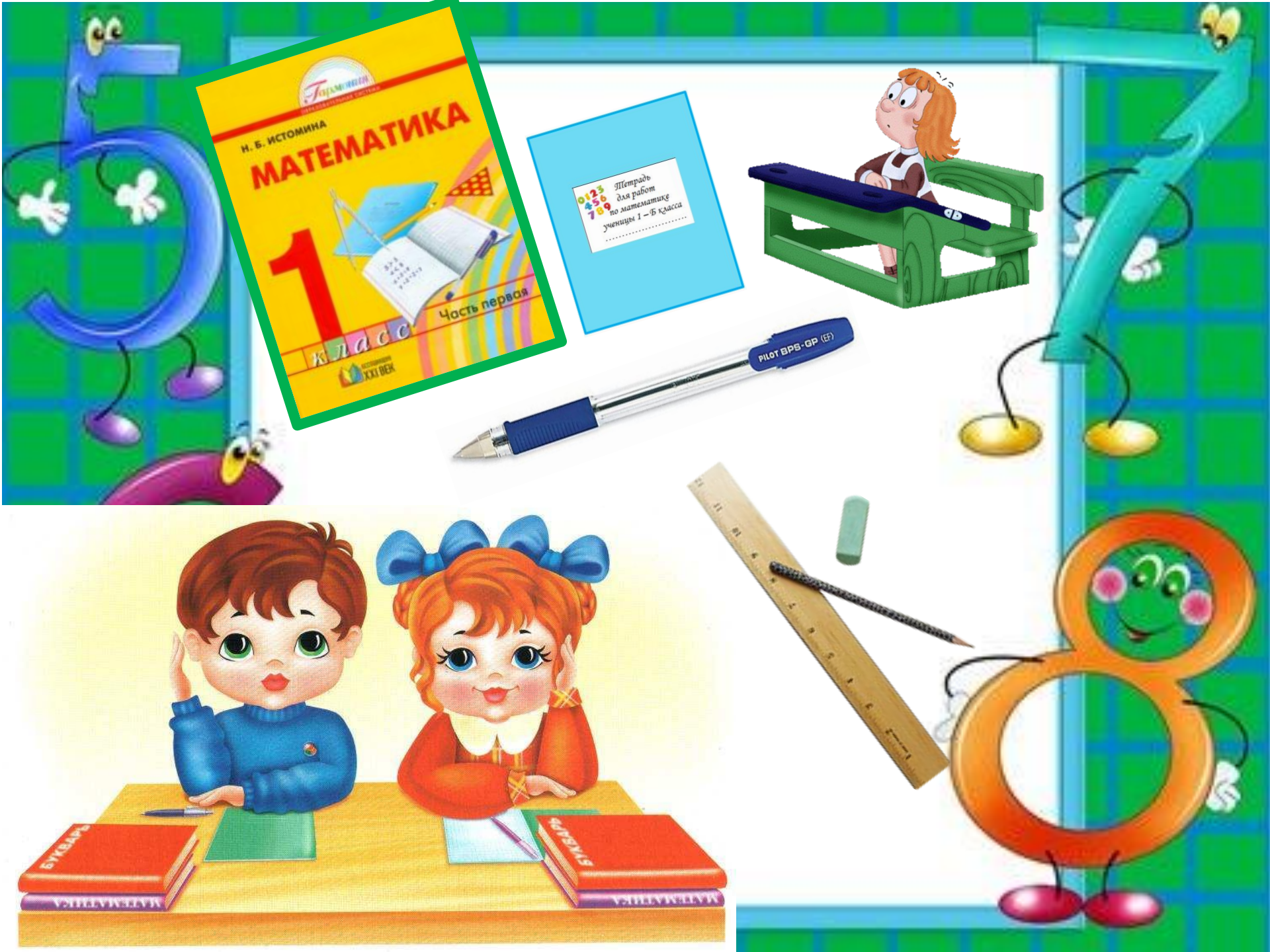
Гармония
Н. Б. ИСТОМИНА
МАТЕМАТИКА
1 класс
Часть первая
ХХI ВЕК
Тетрадь для работ по математике ученицы 1 – Б класса
PILOT BPS-GP (EF)
БУКВАРЬ
МАТЕМАТИКА
БУКВАРЬ
МАТЕМАТИКА

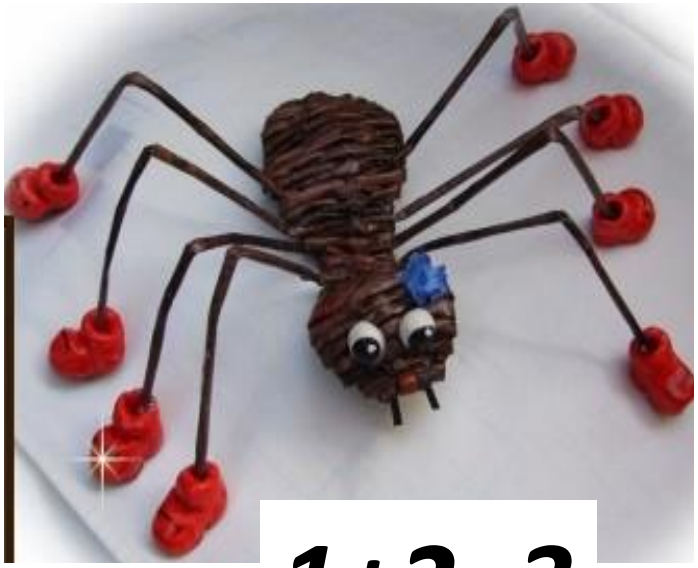

1+2=3

2+2=4

3+2=5

4+2=6

5+2=7

6+2=8

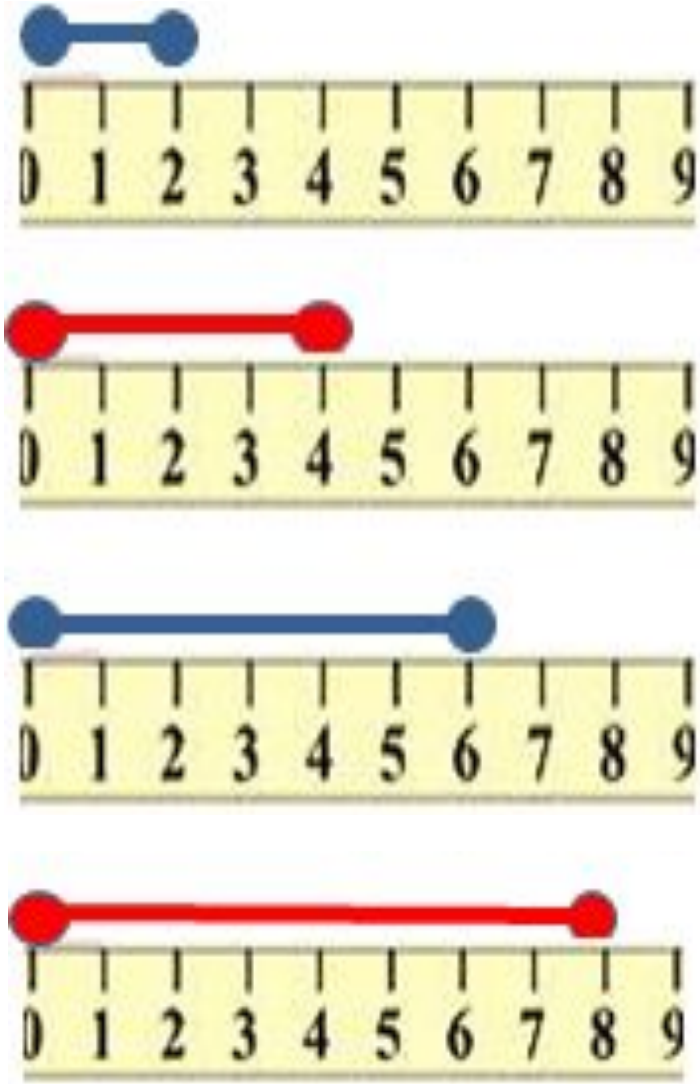

2>1

3>1

4>1

5>1

6>1

7>1

8>1

чистописание

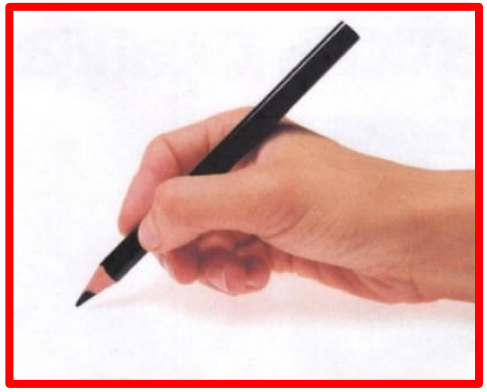

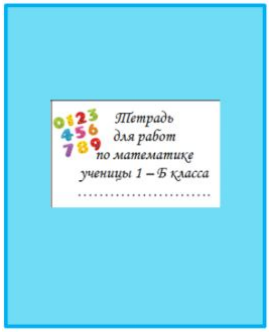

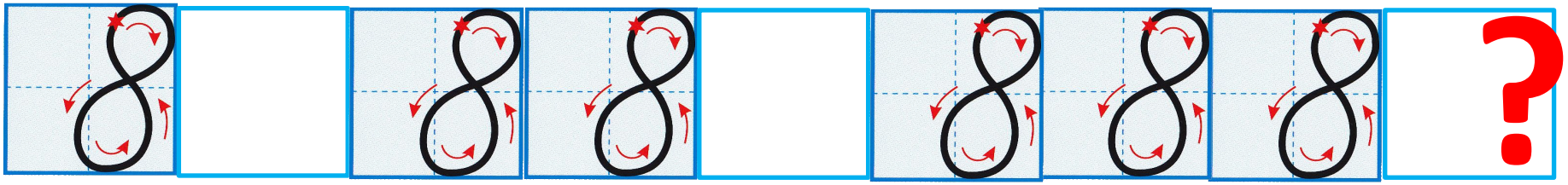

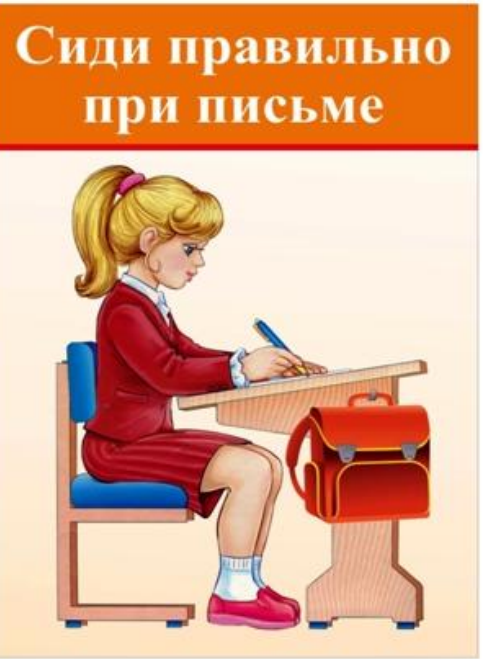

Тема

Состав числа 8. Классификация предметов.

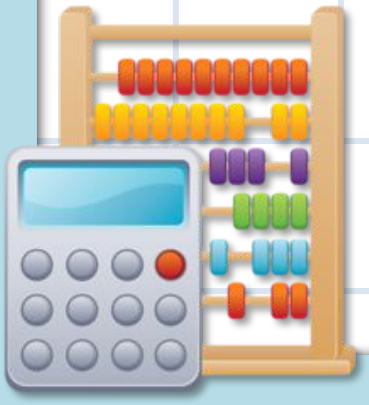

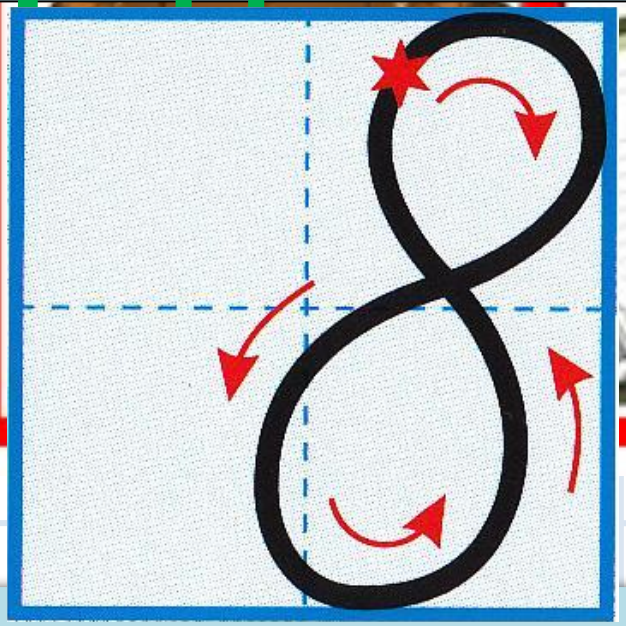

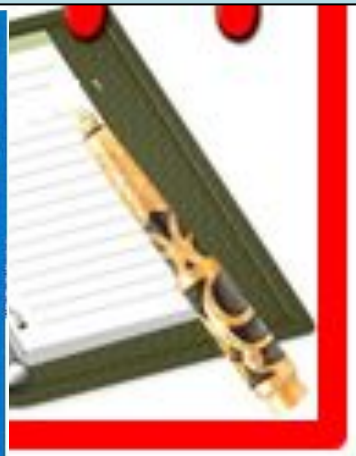

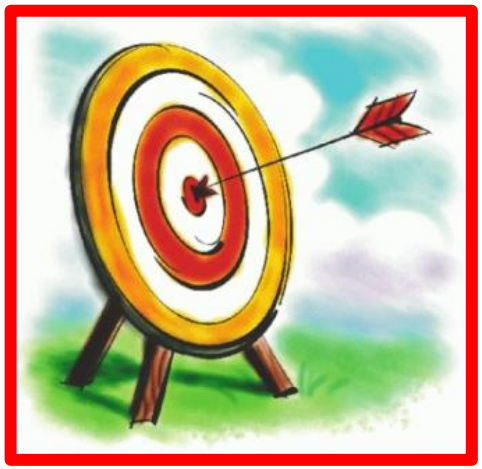

Познакомитьс

Запомнить

…

Соста

в

числа

8

загадка

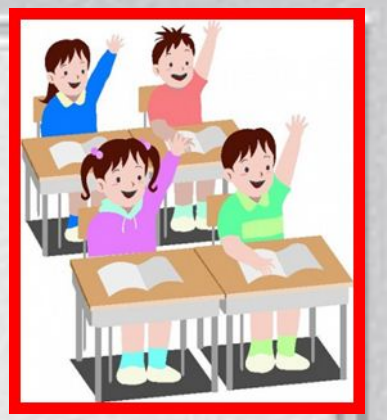

Он заданья нам дает,
Нас учить не устает,
Помогает нам волшебник,
Наш товарищ и друг...

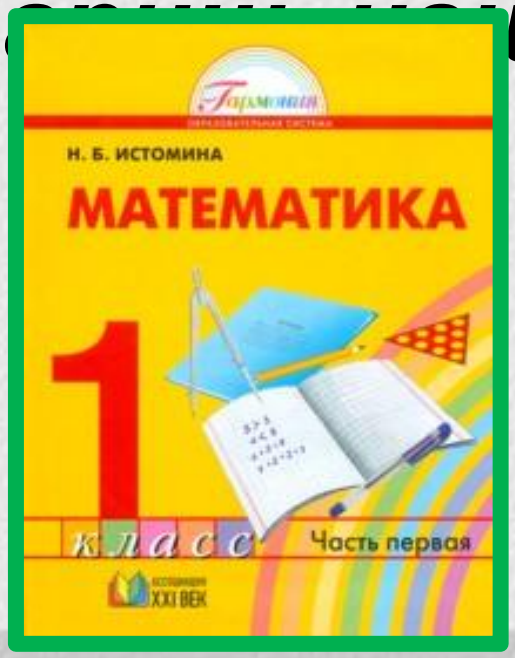

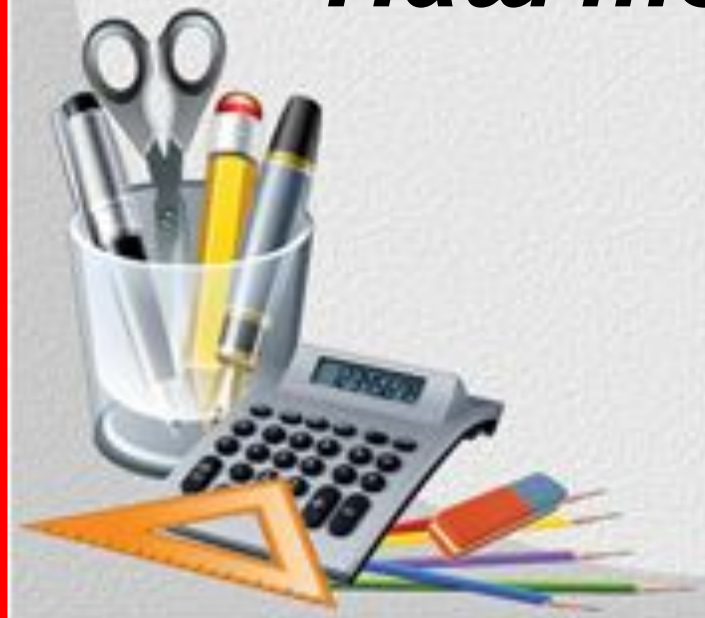

217.

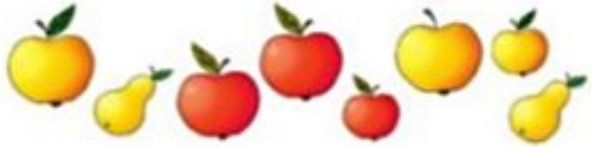

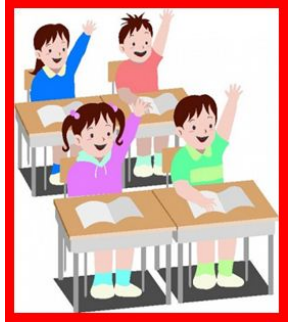

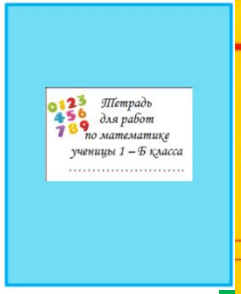

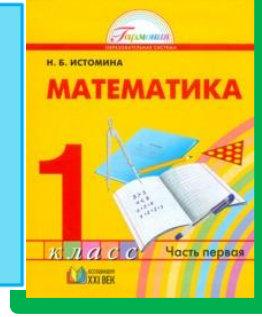

По каким признакам разложили фрукты в две корзинки?

1. 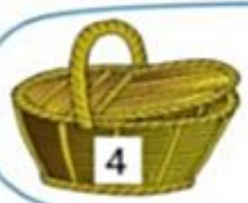 4 и 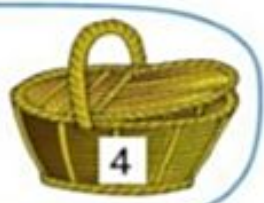 4

2. 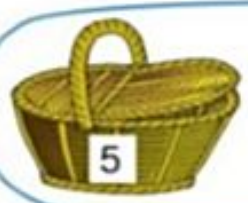 5 и 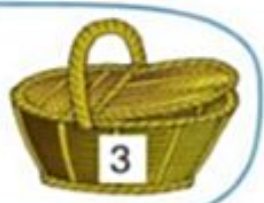 3

3. 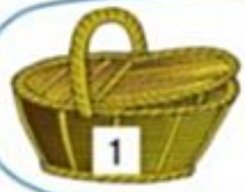 1 и 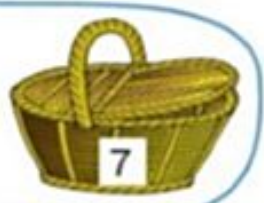 7

4. 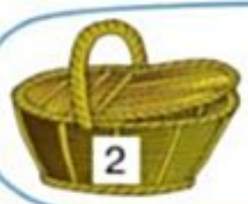 2 и 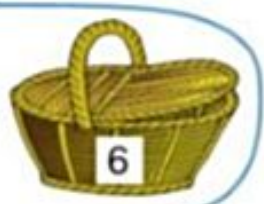 6

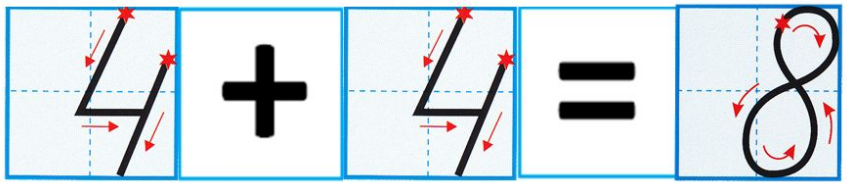

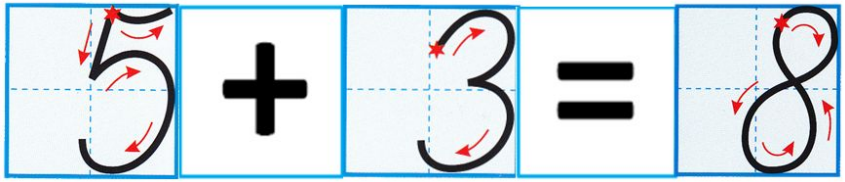

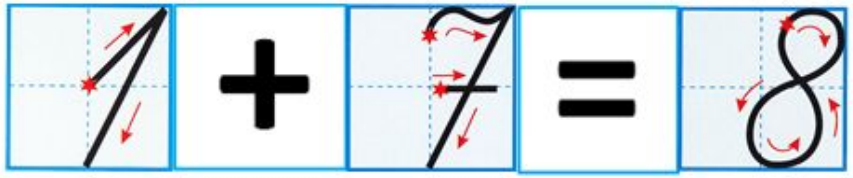

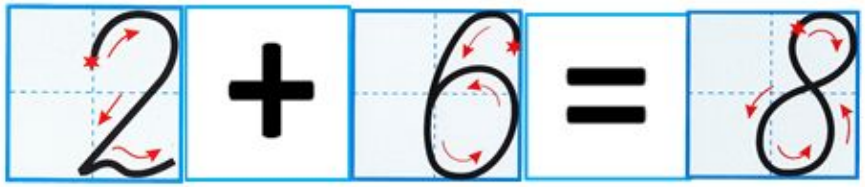

Запиши равенства, которые соответствуют каждому рисунку.

Физминутка «Математическая»

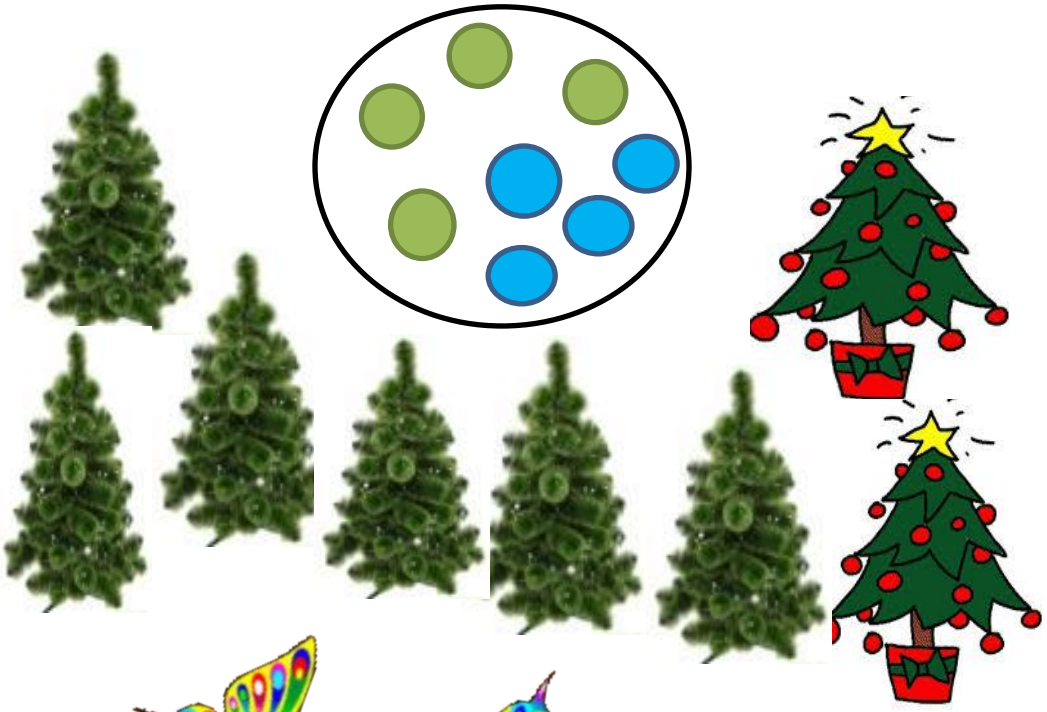

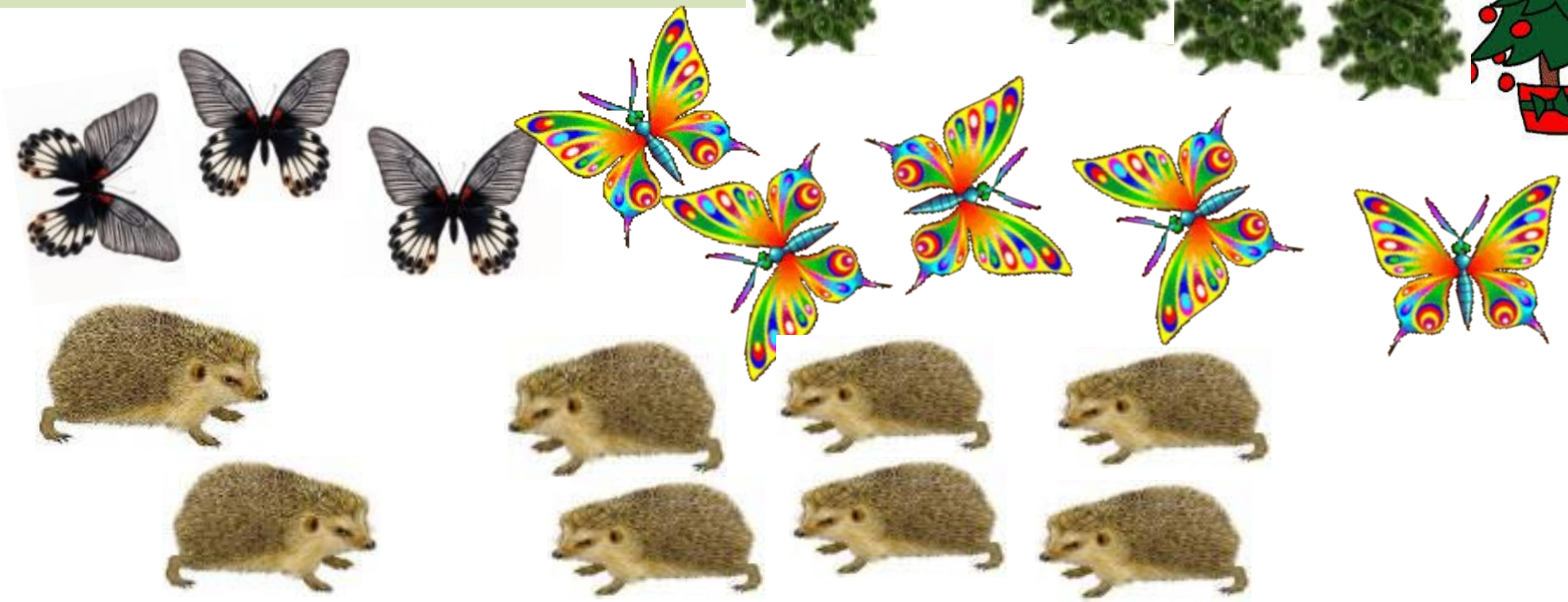

Сколько **точек** в этом круге,
Столько раз поднимем руки.
Сколько **ёлочек** зелёных,
Столько сделаем наклонов.
Приседаем столько раз,
Сколько **бабочек** у нас.
А прихлопнем столько раз,
Сколько **ёжиков** у нас.

218.

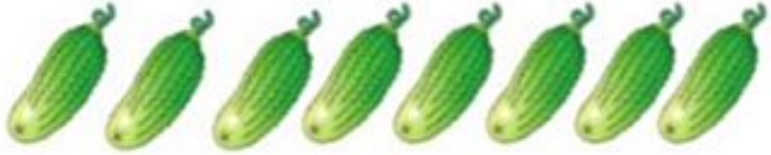

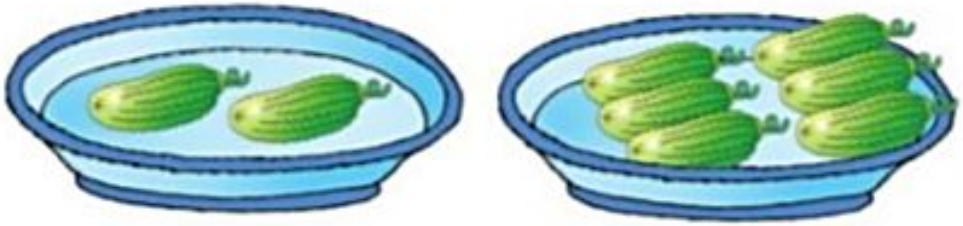

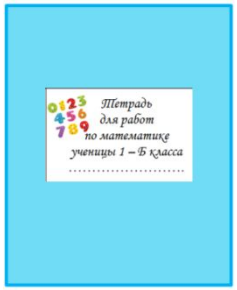

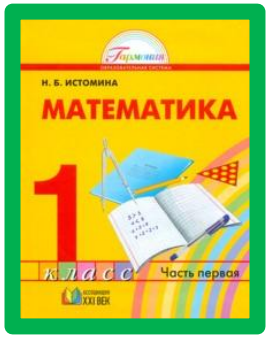

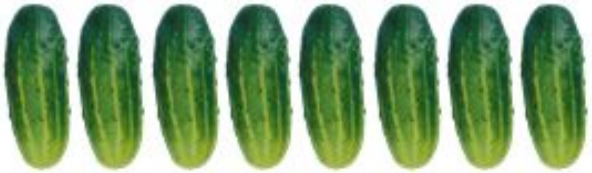

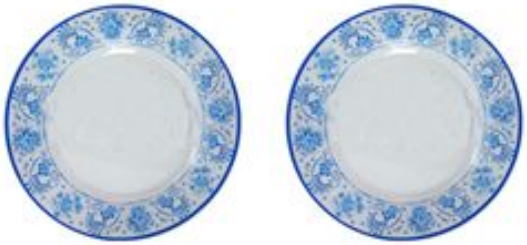

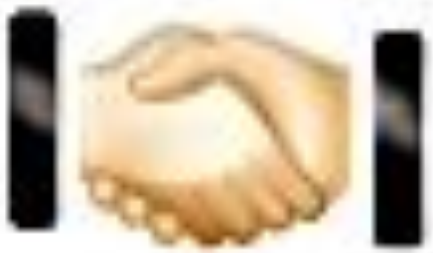

8 огурцов разложили на 2 тарелки.

- Объясни, что обозначает каждое число в равенстве 2 + 6 = 8.
- Можно ли по-другому разложить 8 огурцов на 2 тарелки?

Запиши ответ равенствами.

219. Чем похожи рисунки? Чем отличаются?

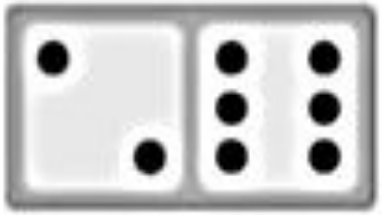

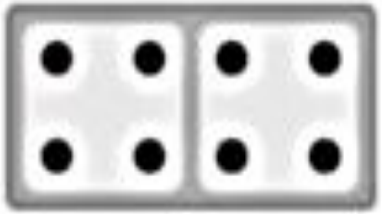

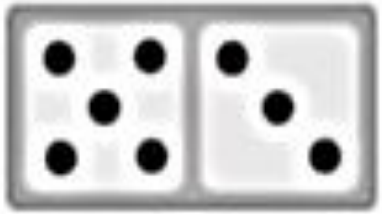

2+6=8 **4+4=8** **5+3=8**

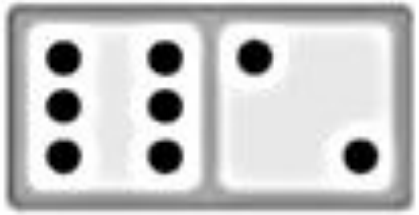

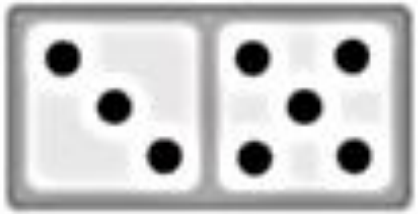

6+2=8 **3+5=8**

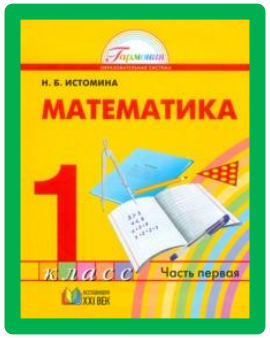

физминутка

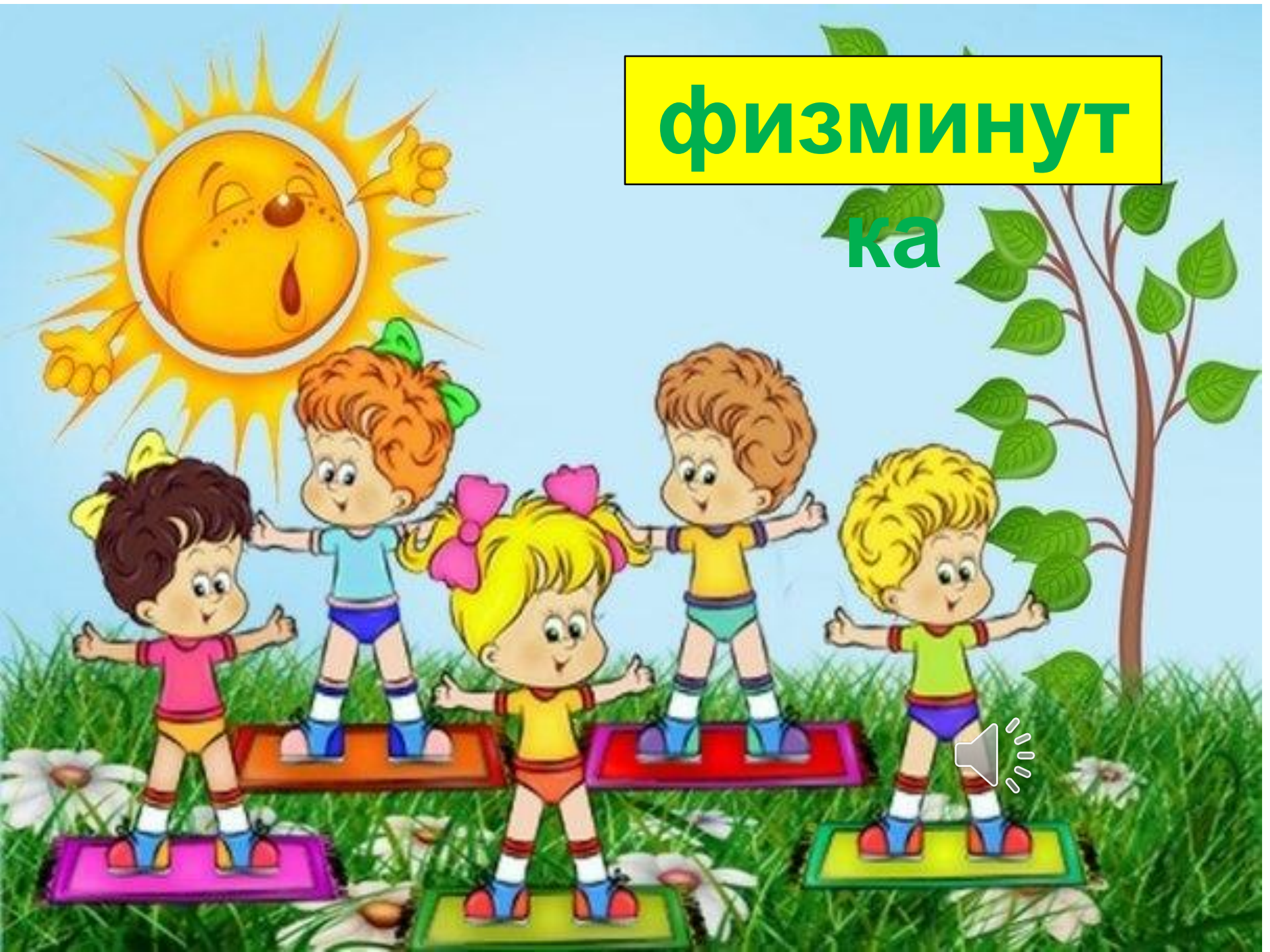

220.

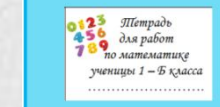

Вставь пропущенные числа и запиши верные равенства.

8 8

1) 3 + 5 = ... + 3

5

3 3

2 + 1 = 1 + ...

2

8 8

6 + 2 = 2 + ...

6

222.

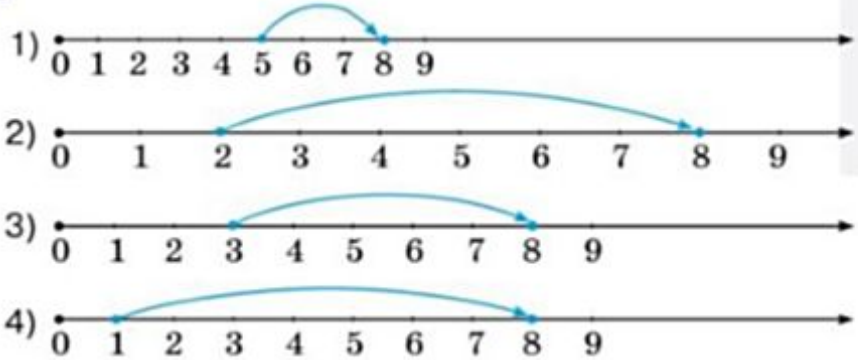

Запиши равенство, которое изобразили на числовом луче.

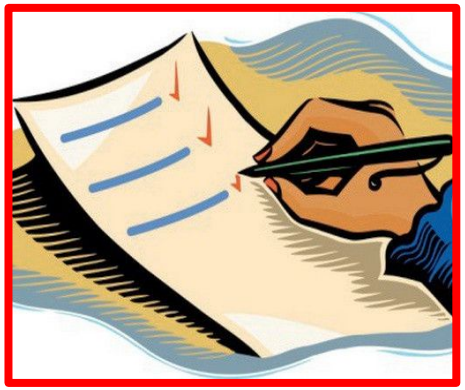

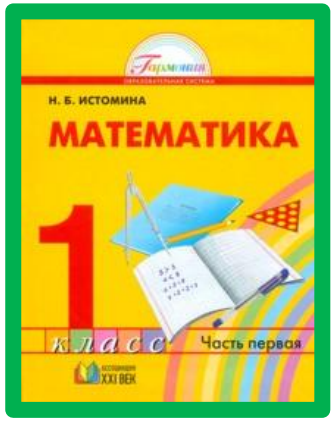

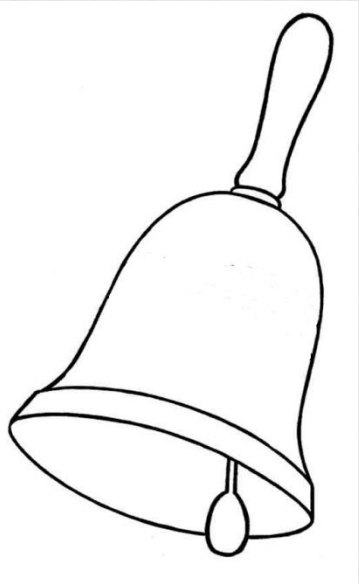

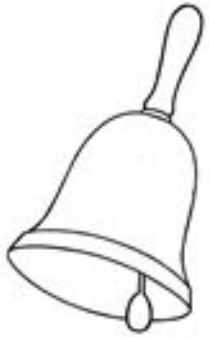

- Чем похожи все равенства? Чем отличаются?

оцени свою работу

Всё удалось выполнить аккуратно и правильно, хочу ещё поработать.

Всё удалось выполнить аккуратно и правильно.

Кое-что было трудно, не всё выполнено аккуратно.

Было трудно, не получилось аккуратно (не получилось правильно).

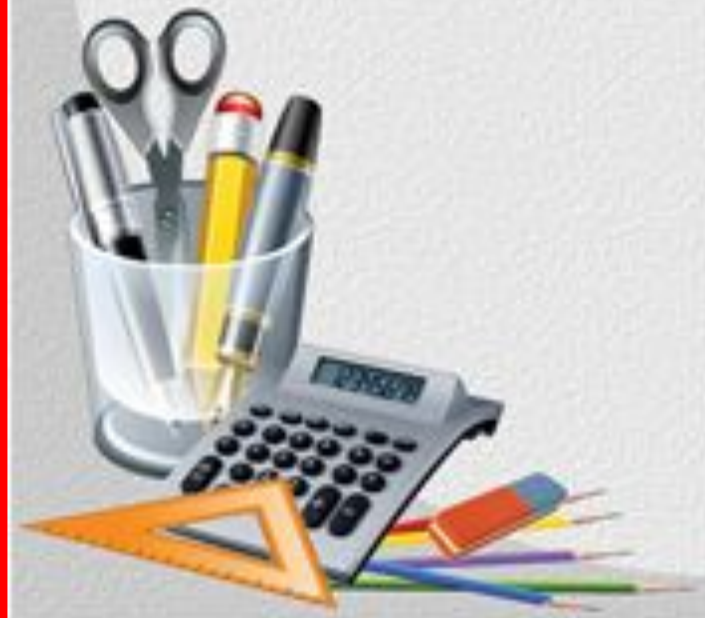

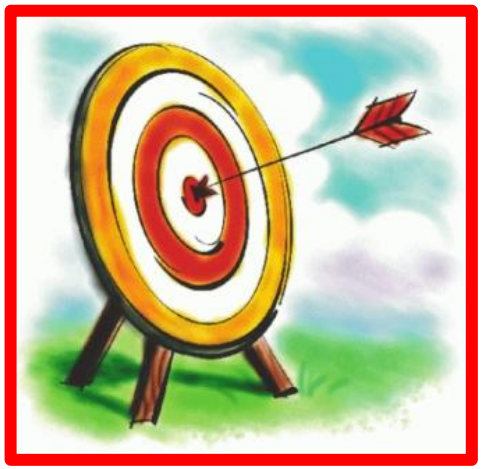

Познакомитьс

Запомнить

…

Соста

в

числа

8

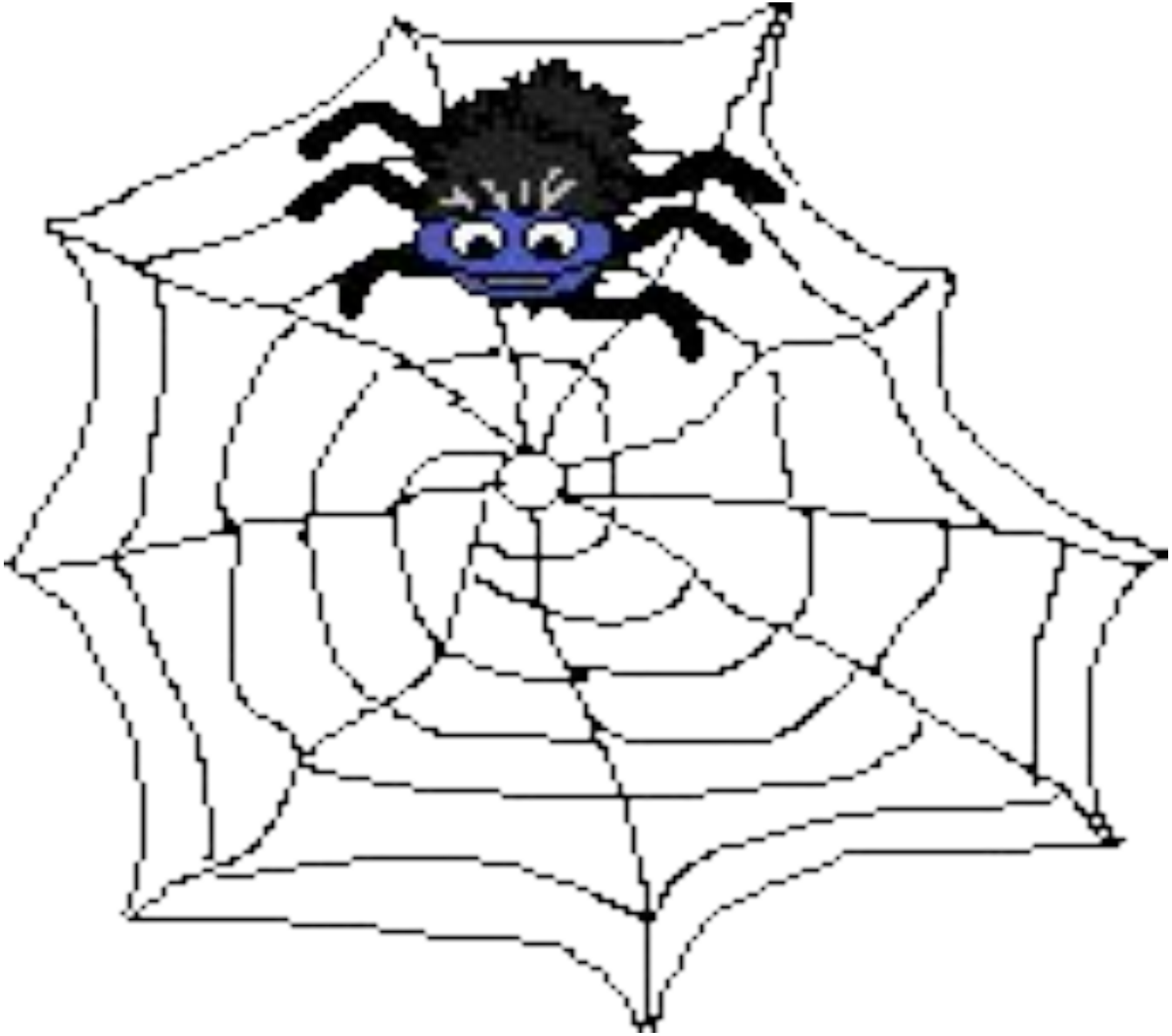

было легко всё

понятно

возникли

трудности

было сложно

не понял

игра
«ЦВЕТНЫЕ КАРТОЧКИ»

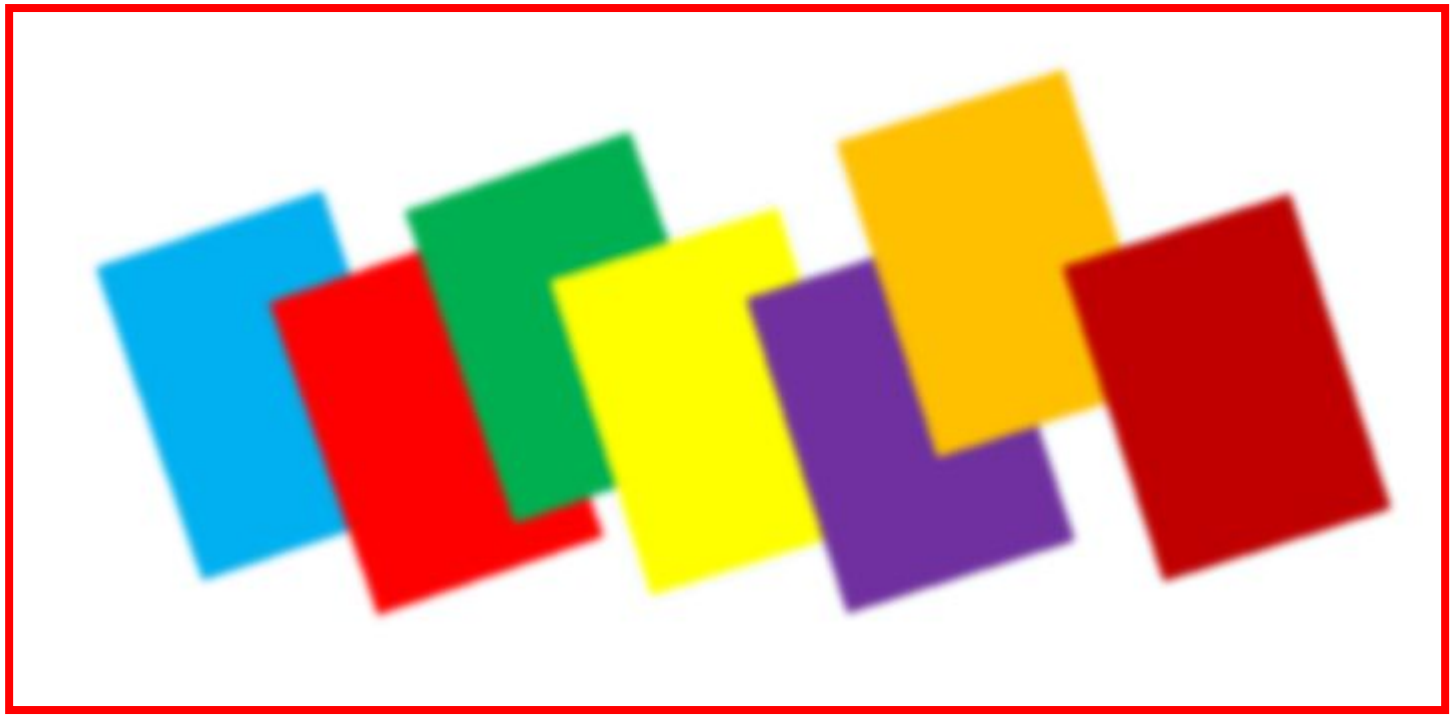

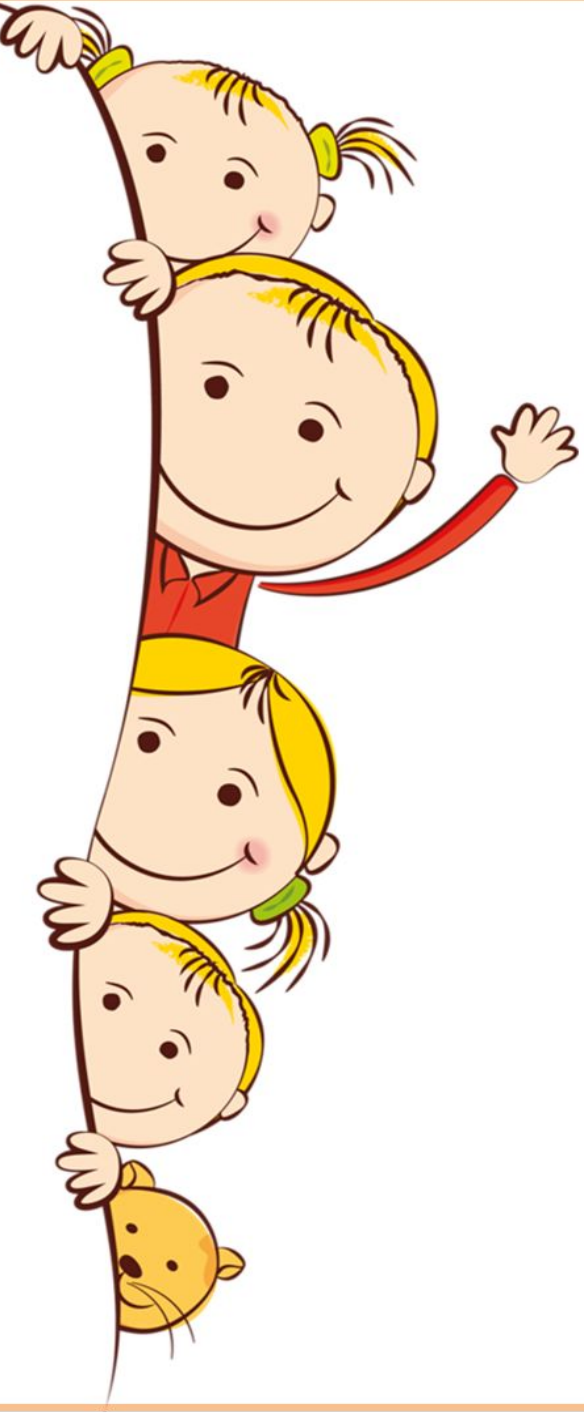

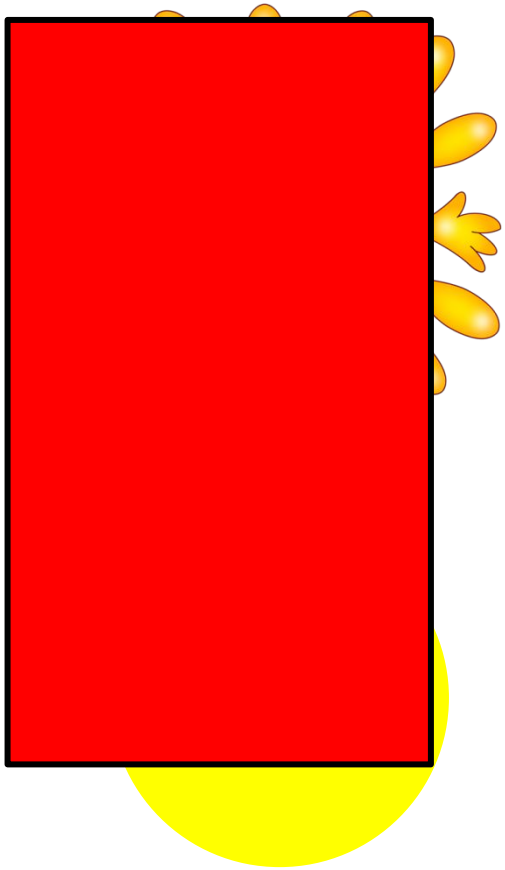

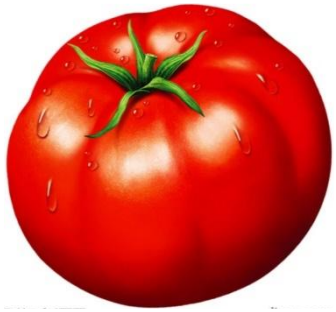

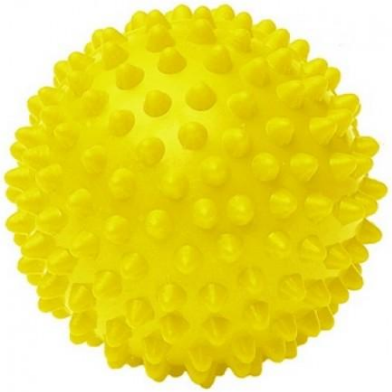

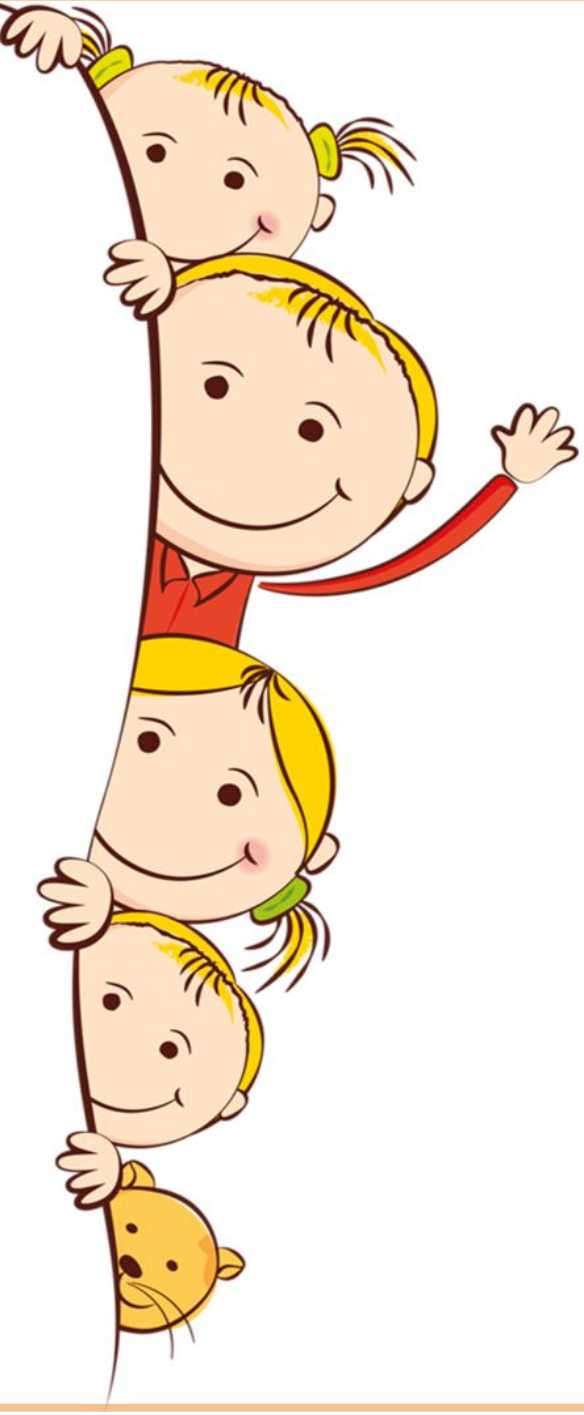

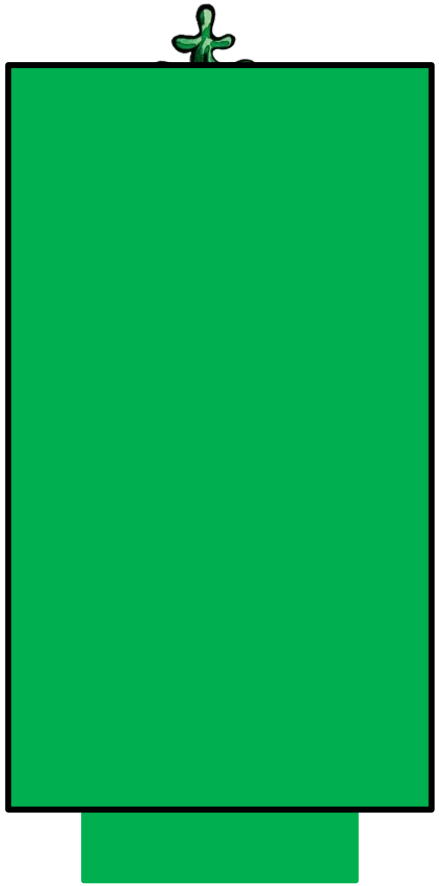

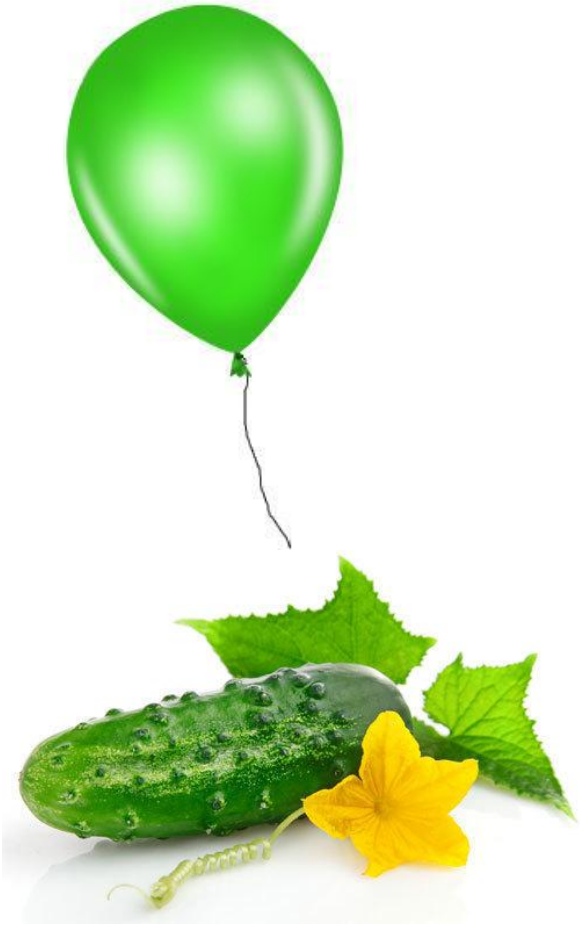

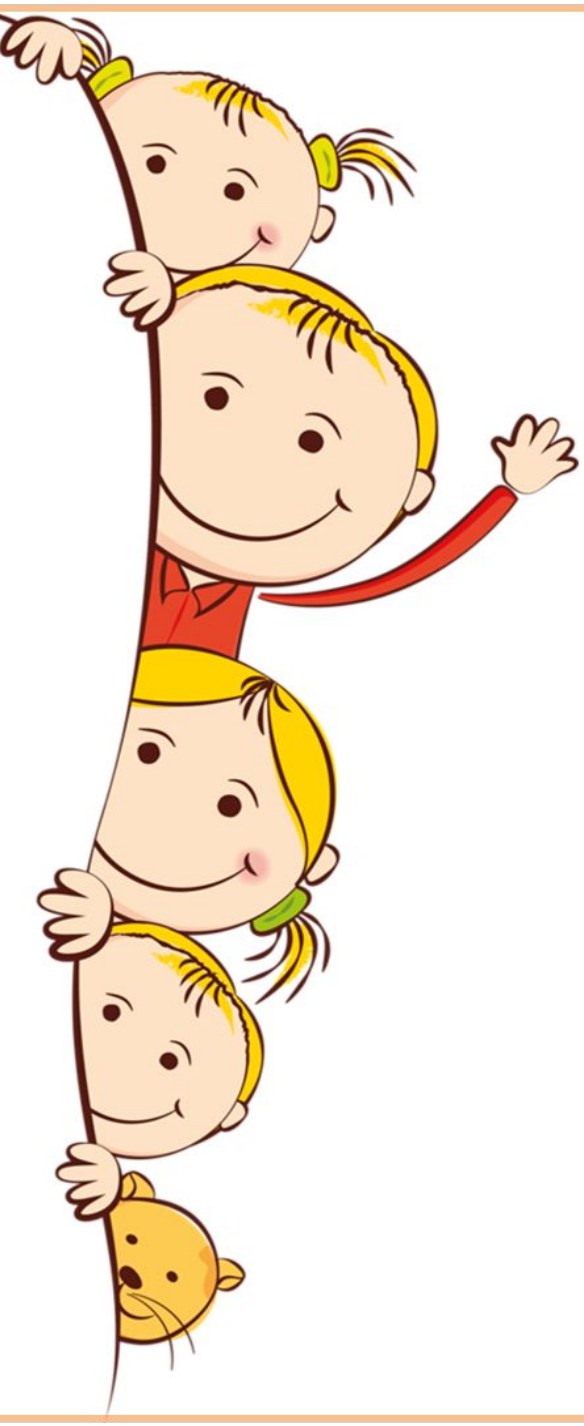

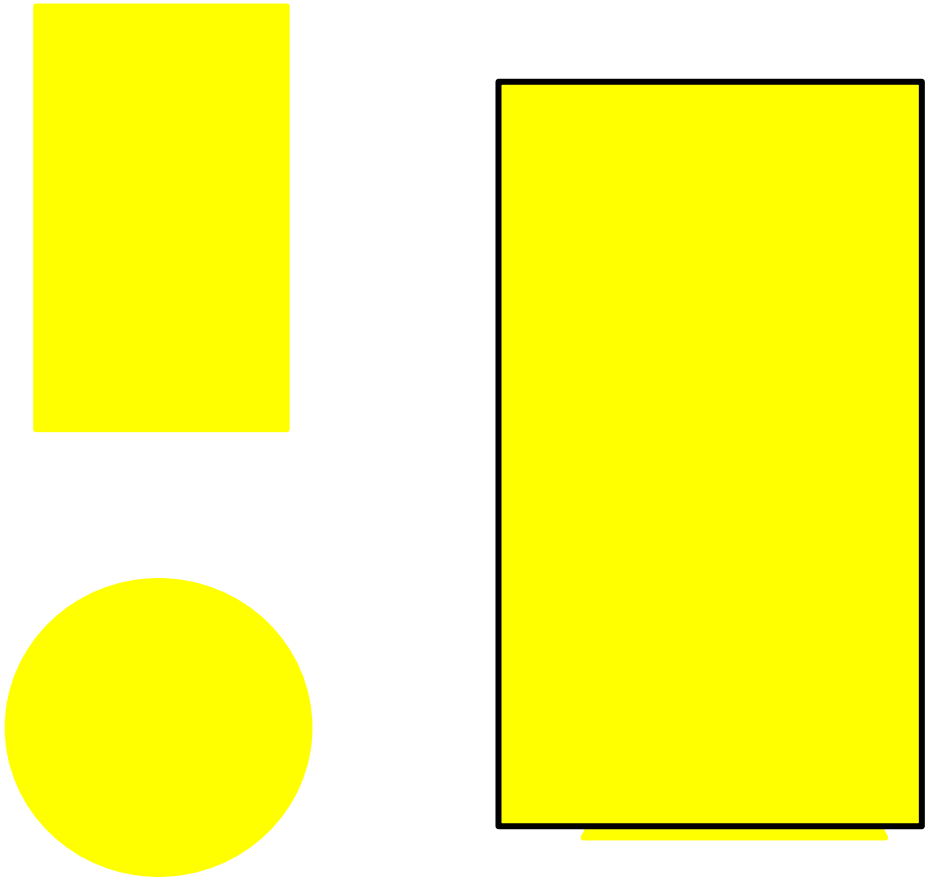

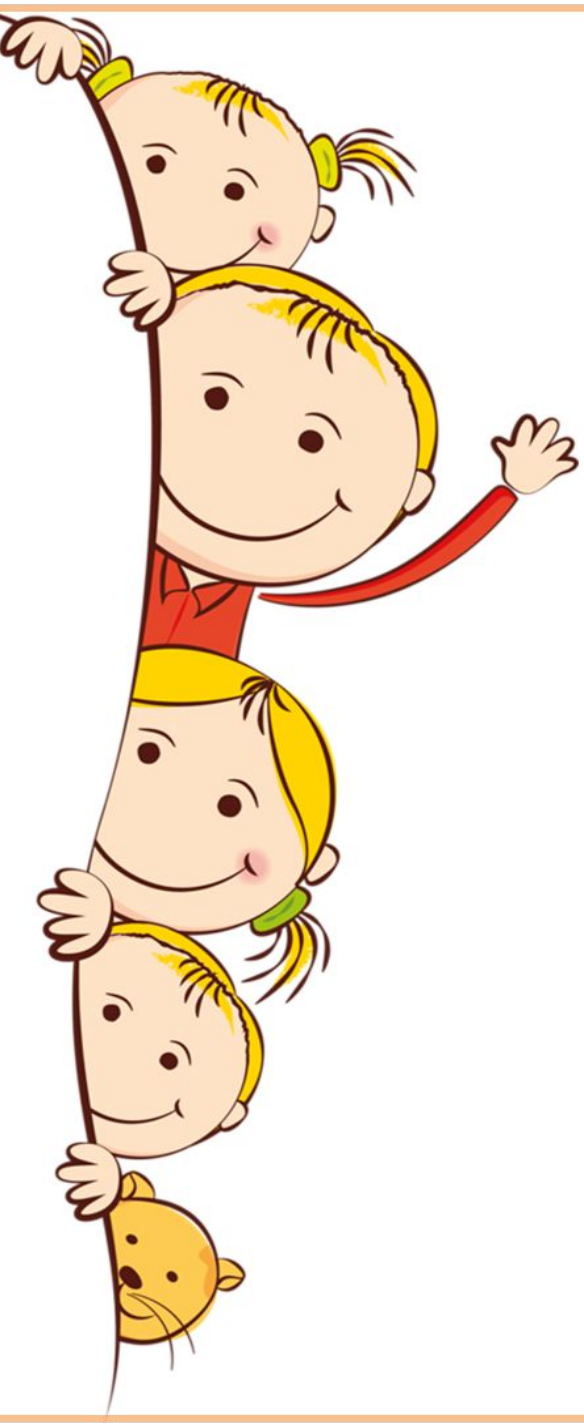

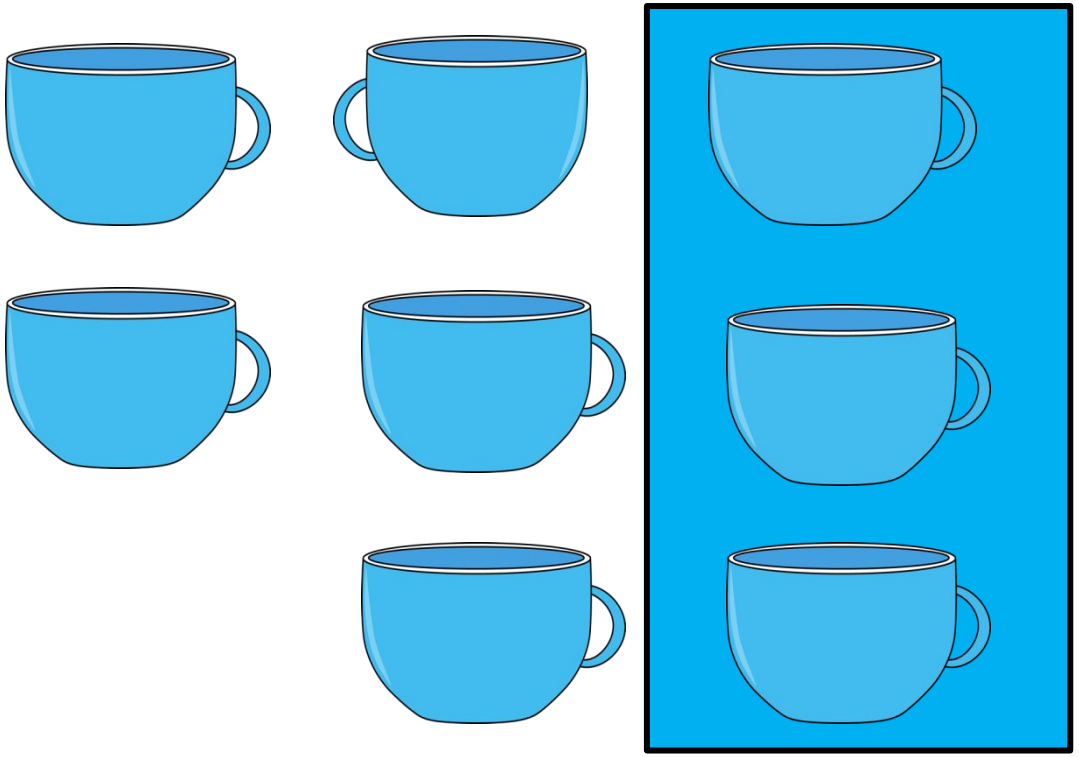

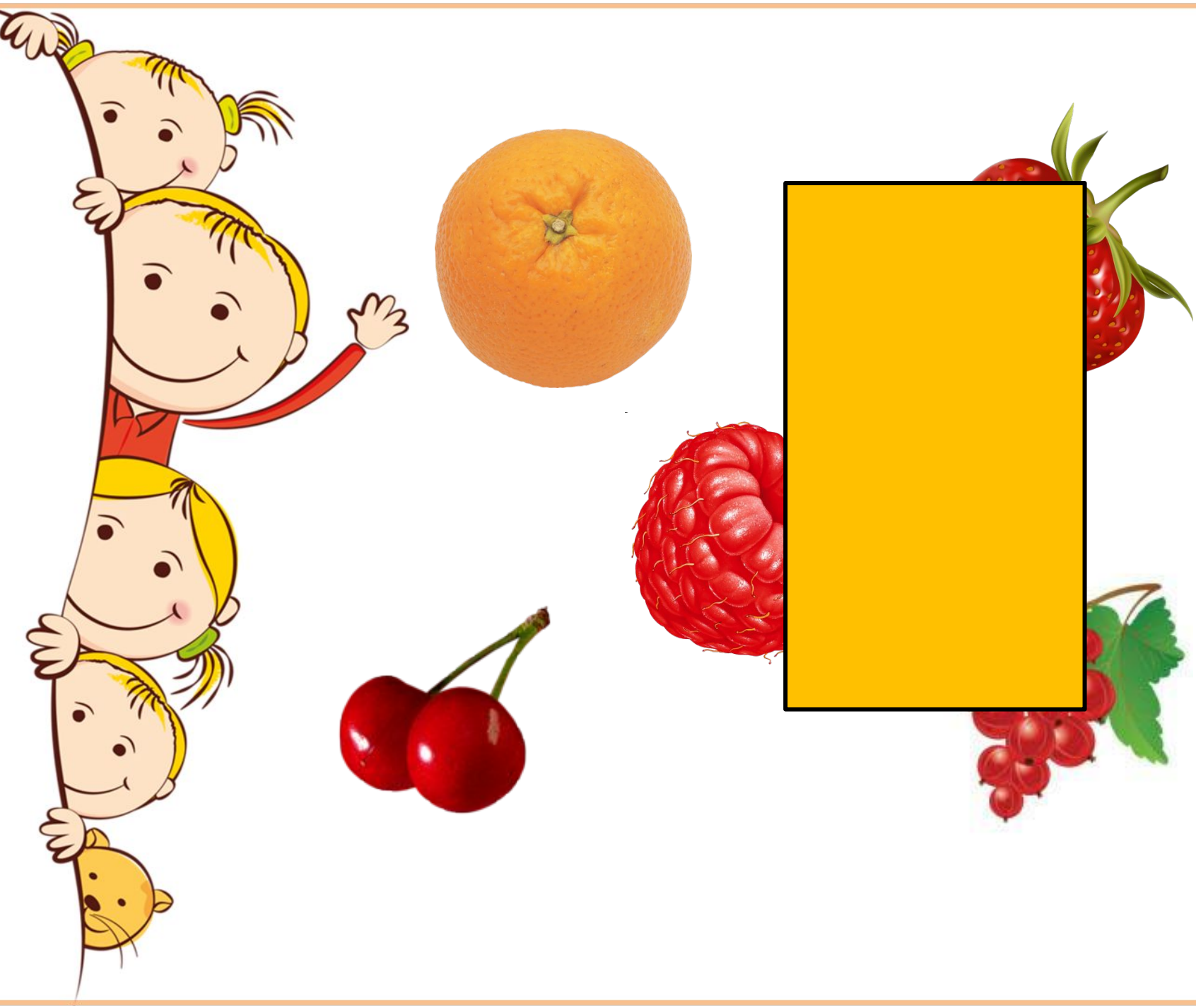

Молодцы!

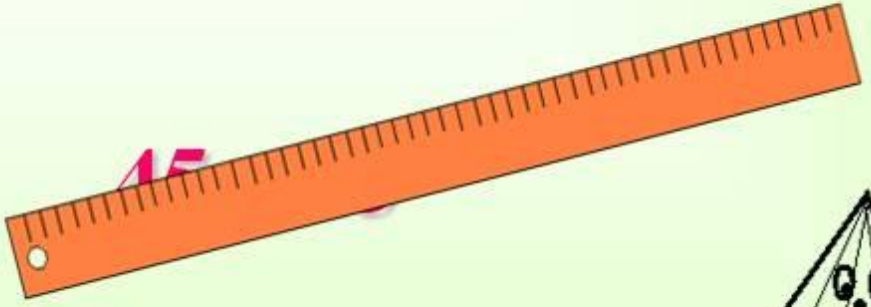

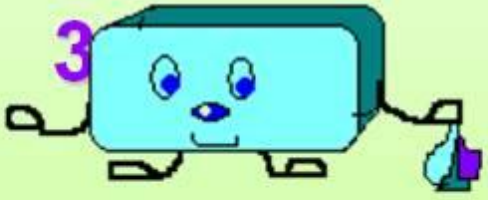

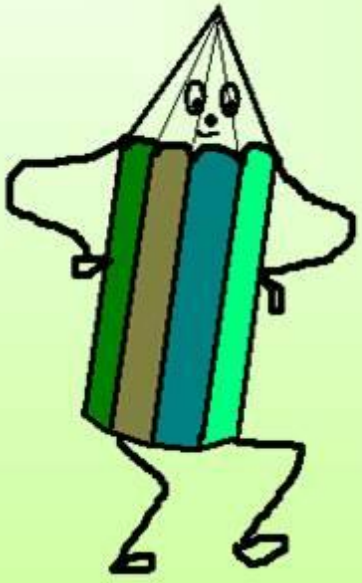

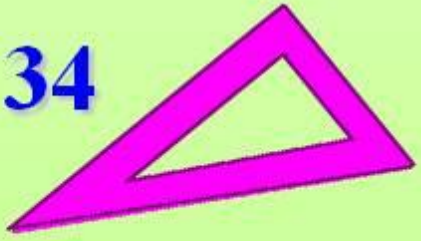

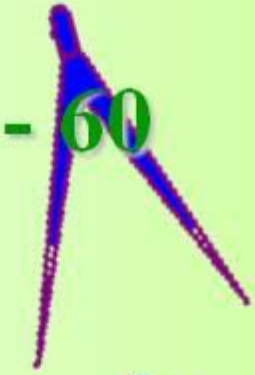

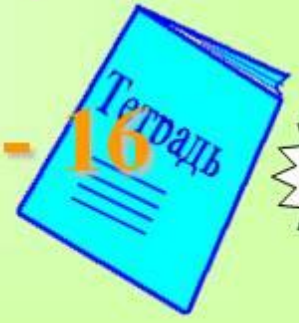

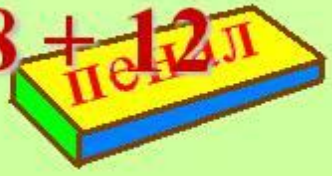

45

3

73 - 60

30 - 16

60 - 34

38 + 12

22

57

26

13

14

50

С – счастья

П – побед и поддержки друзей

А – активности

С – сил

И – интересных событий в жизни

Б – бодрости

О – отличного настроения!

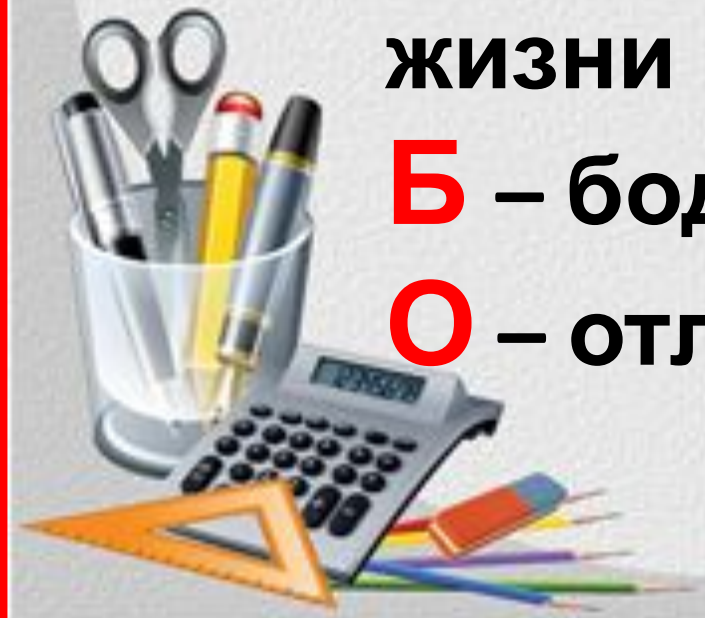

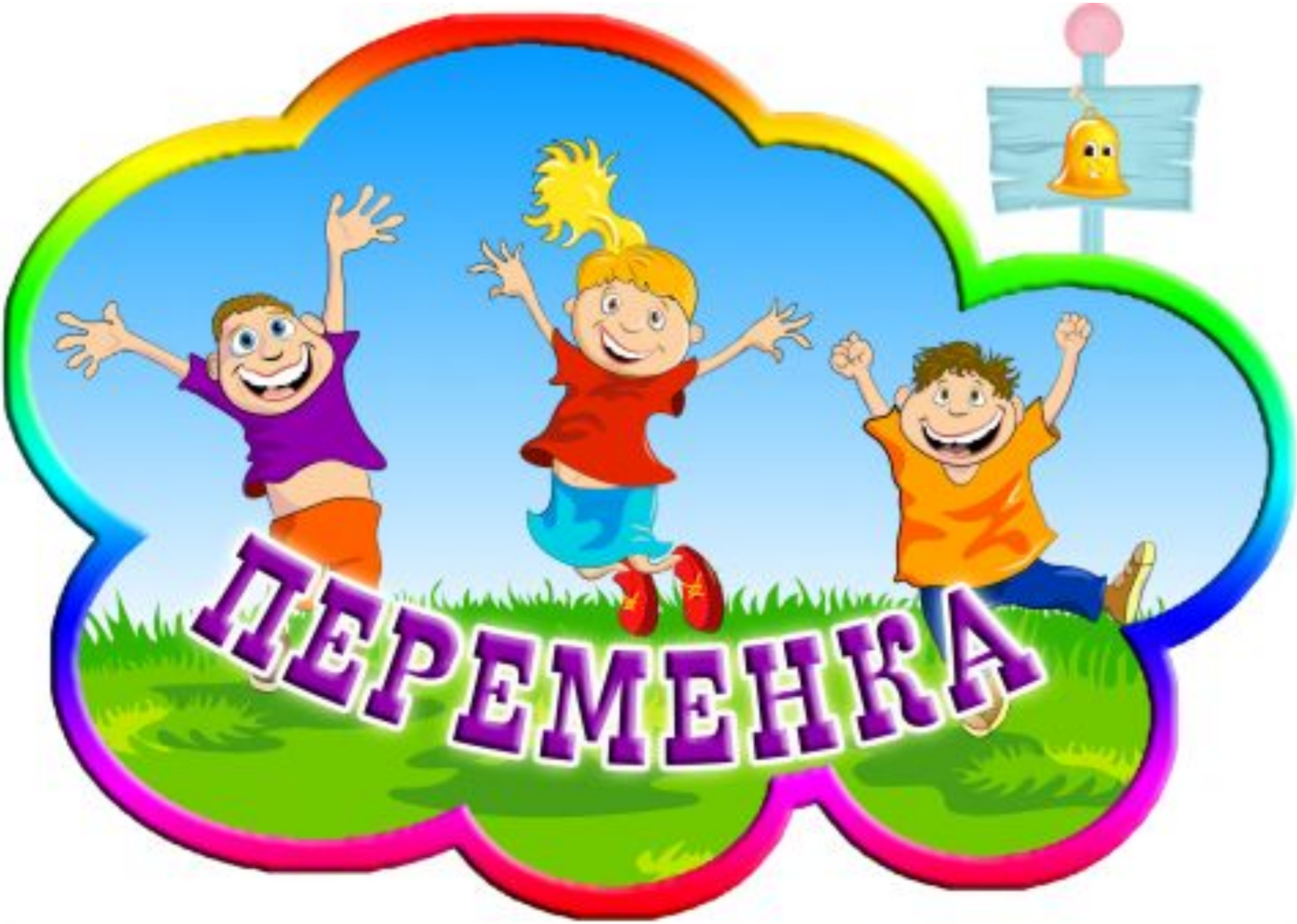
ПЕРЕМЕНКА