ПОЛЕ ЧУДЕС

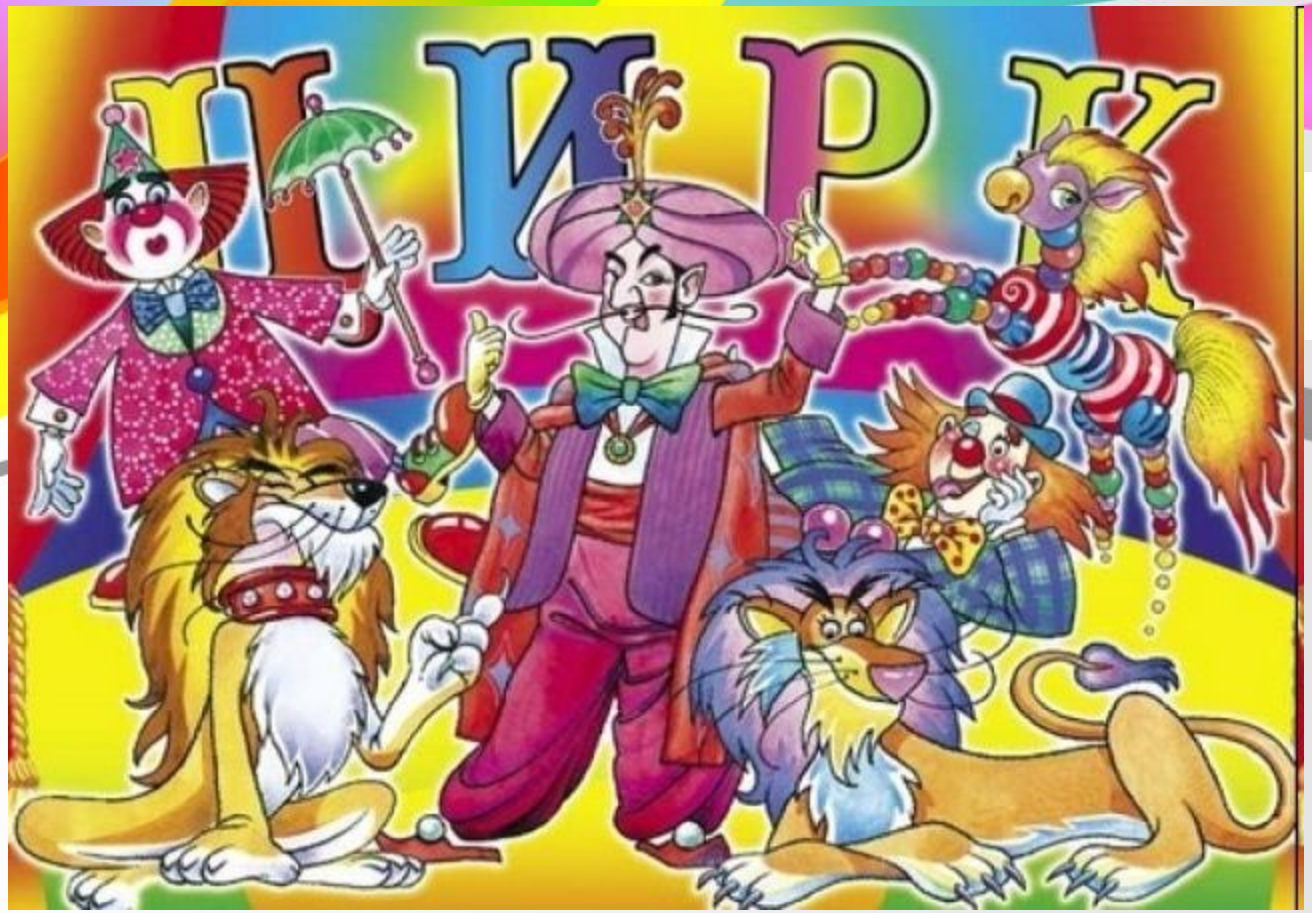

Сосчитай, сколько углов, меньших 180°, изображено на рисунке

10

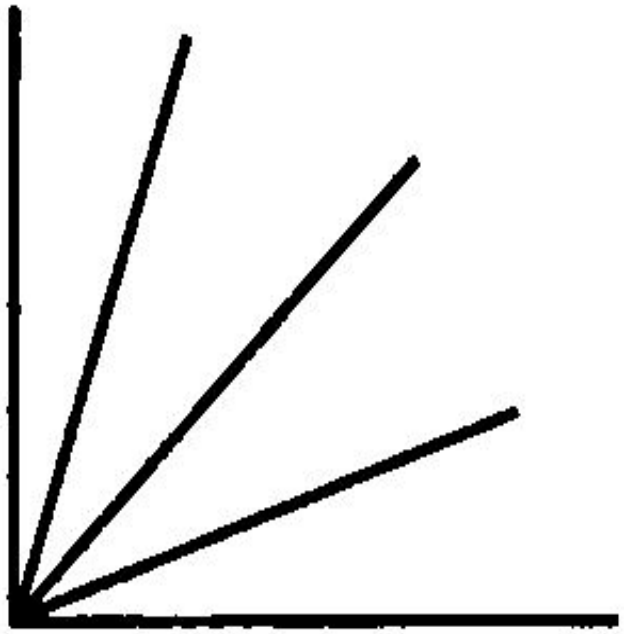

Найдите величины трех неизвестных углов

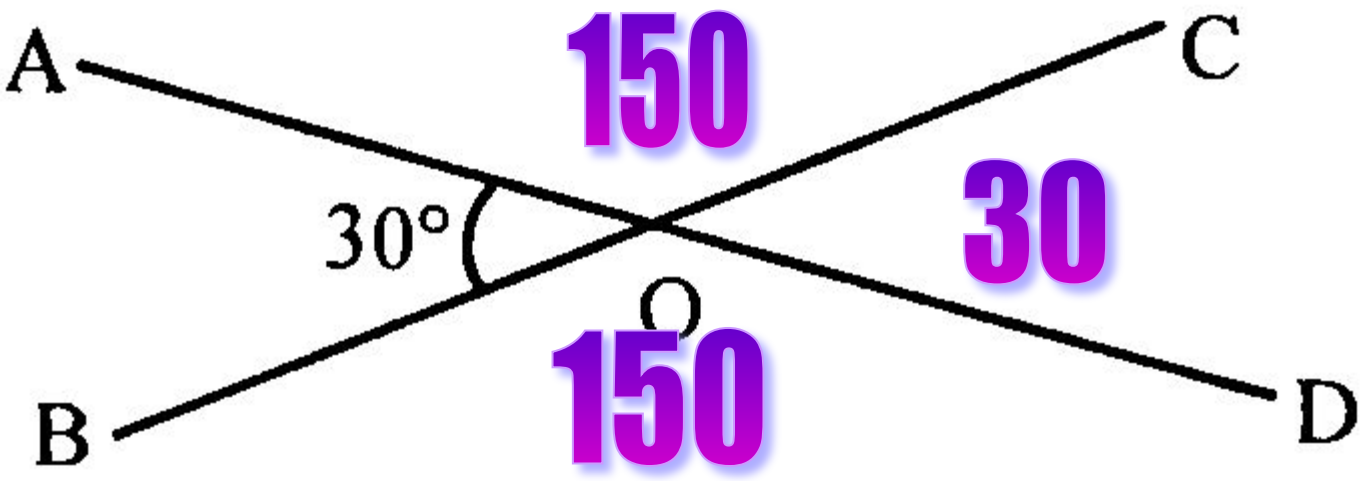

Расскажите, почему площадь треугольника ABC в два раза больше площади треугольника CDE

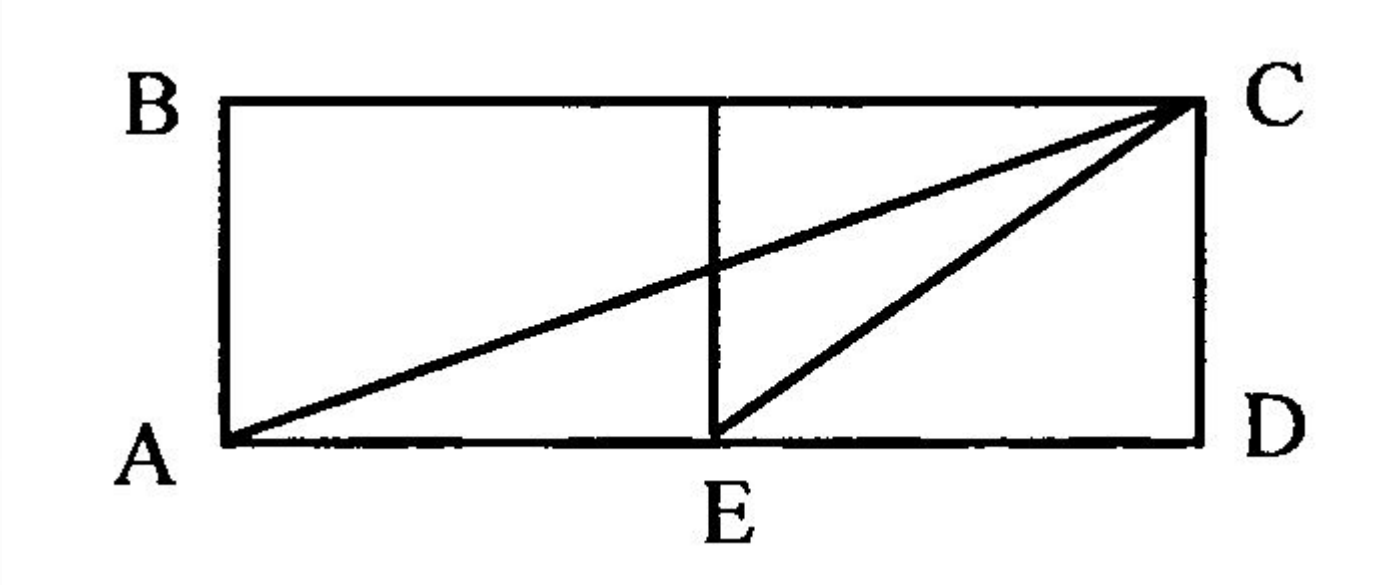

Как называется наука о формах и линиях, которые можно найти везде – даже в цирке?

Так называется плоская геометрическая фигура, каждая точка которой равноудалена от одной?

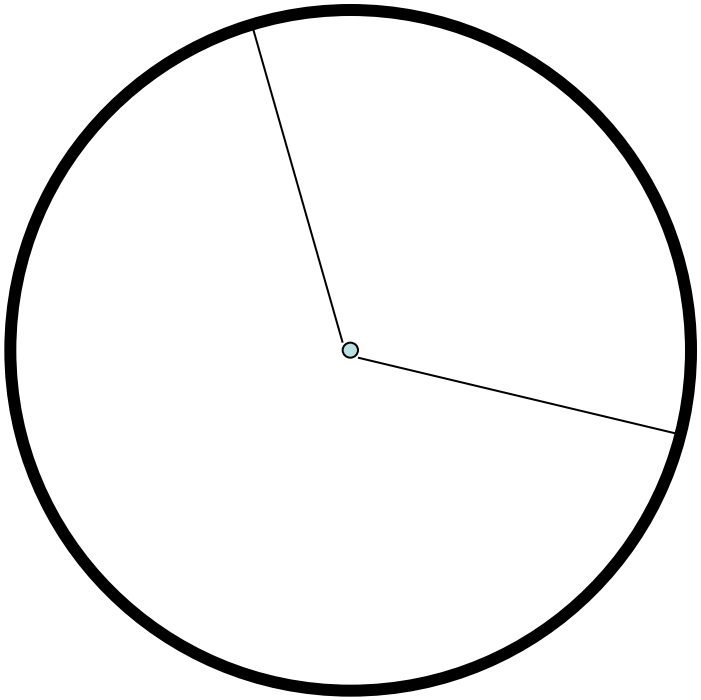

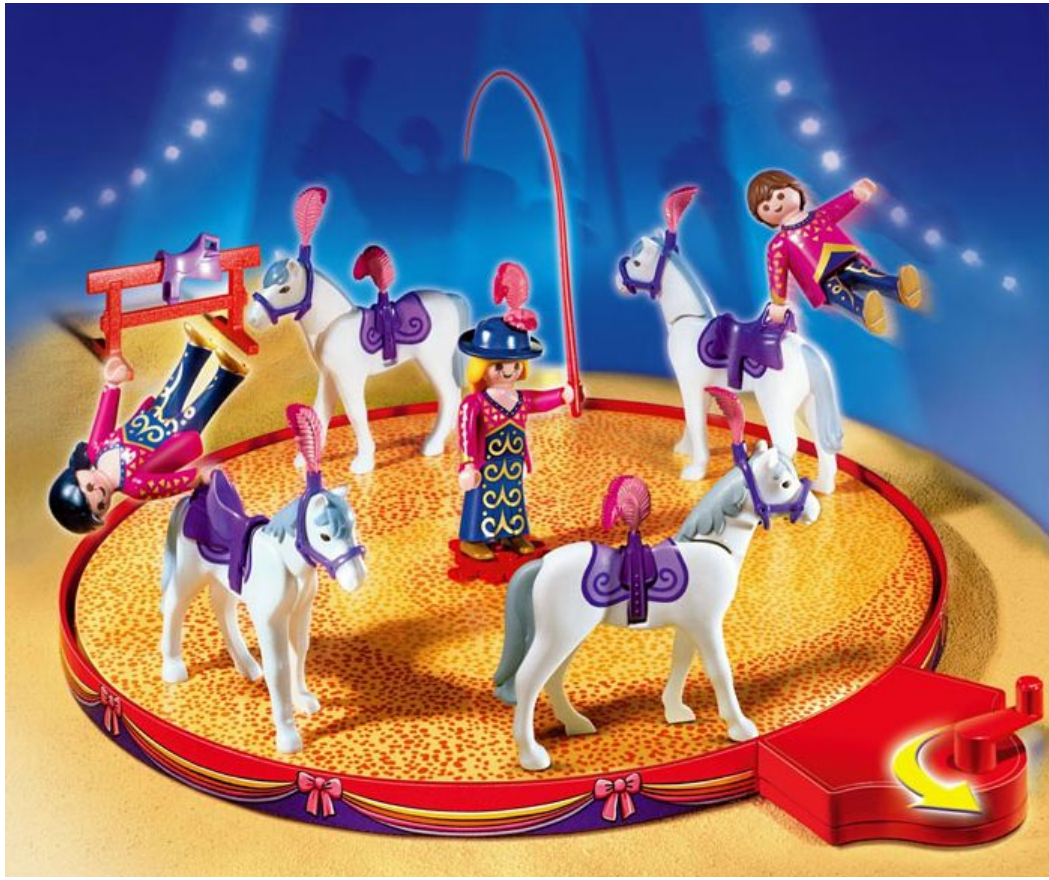

Такую форму имеет цирковая арена

окружность

Как называется фигура, которая получается путем вращения прямоугольного треугольника вокруг катета?

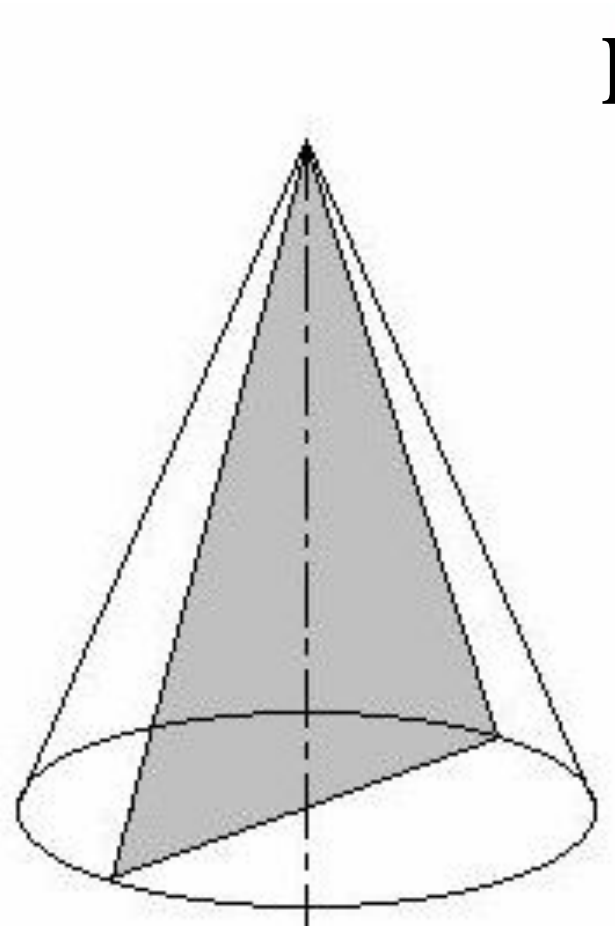

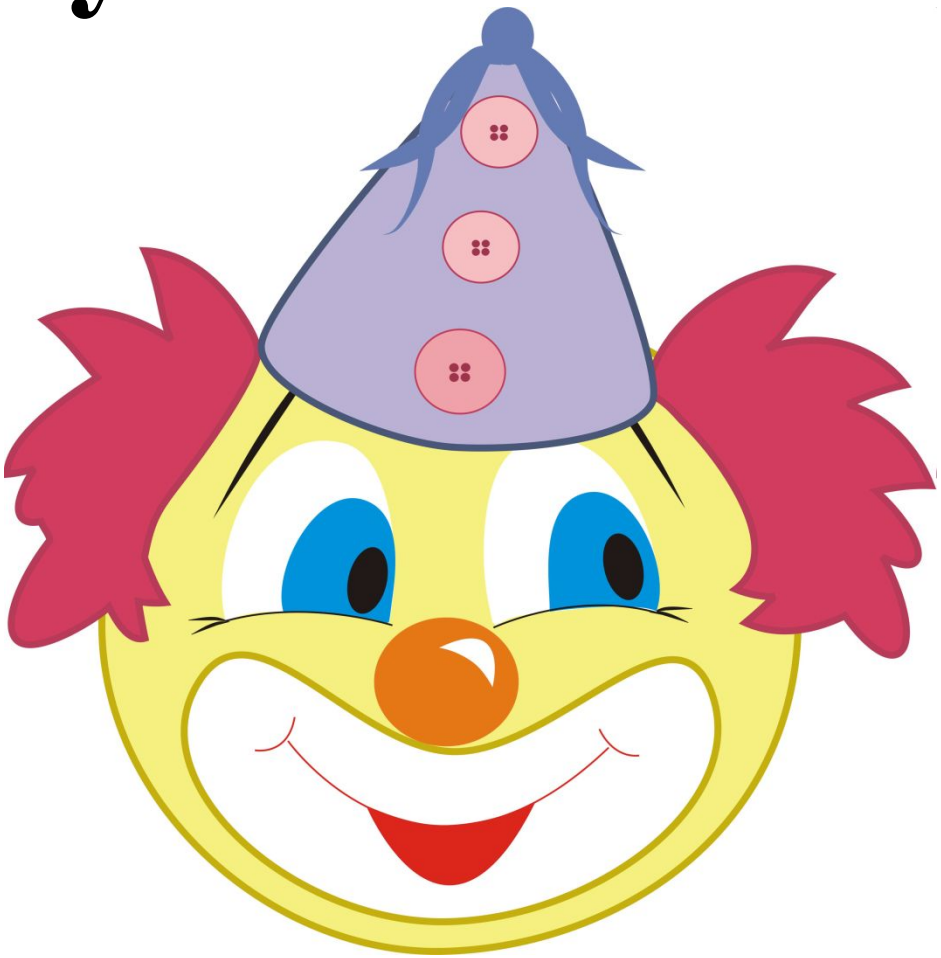

Этот предмет есть у клоуна

конус

Как назвать четырехугольник, у которого две стороны параллельны, а две другие не параллельны?

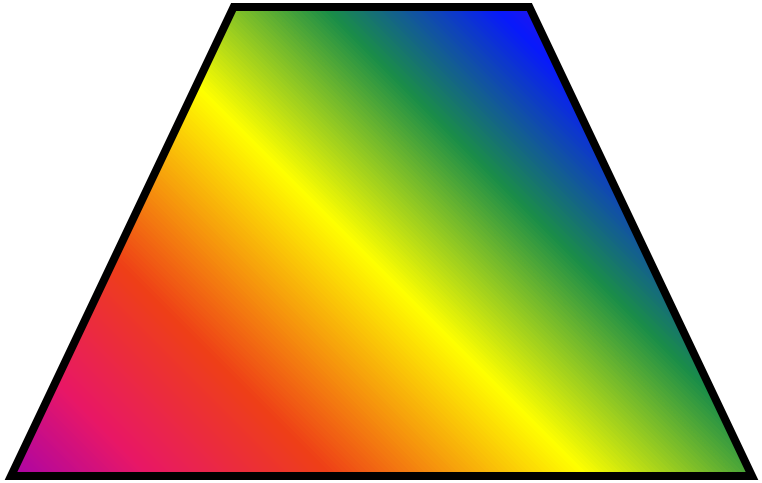

Гимнастический снаряд: жердь и две веревки, привязанные под куполом цирка

трапеция

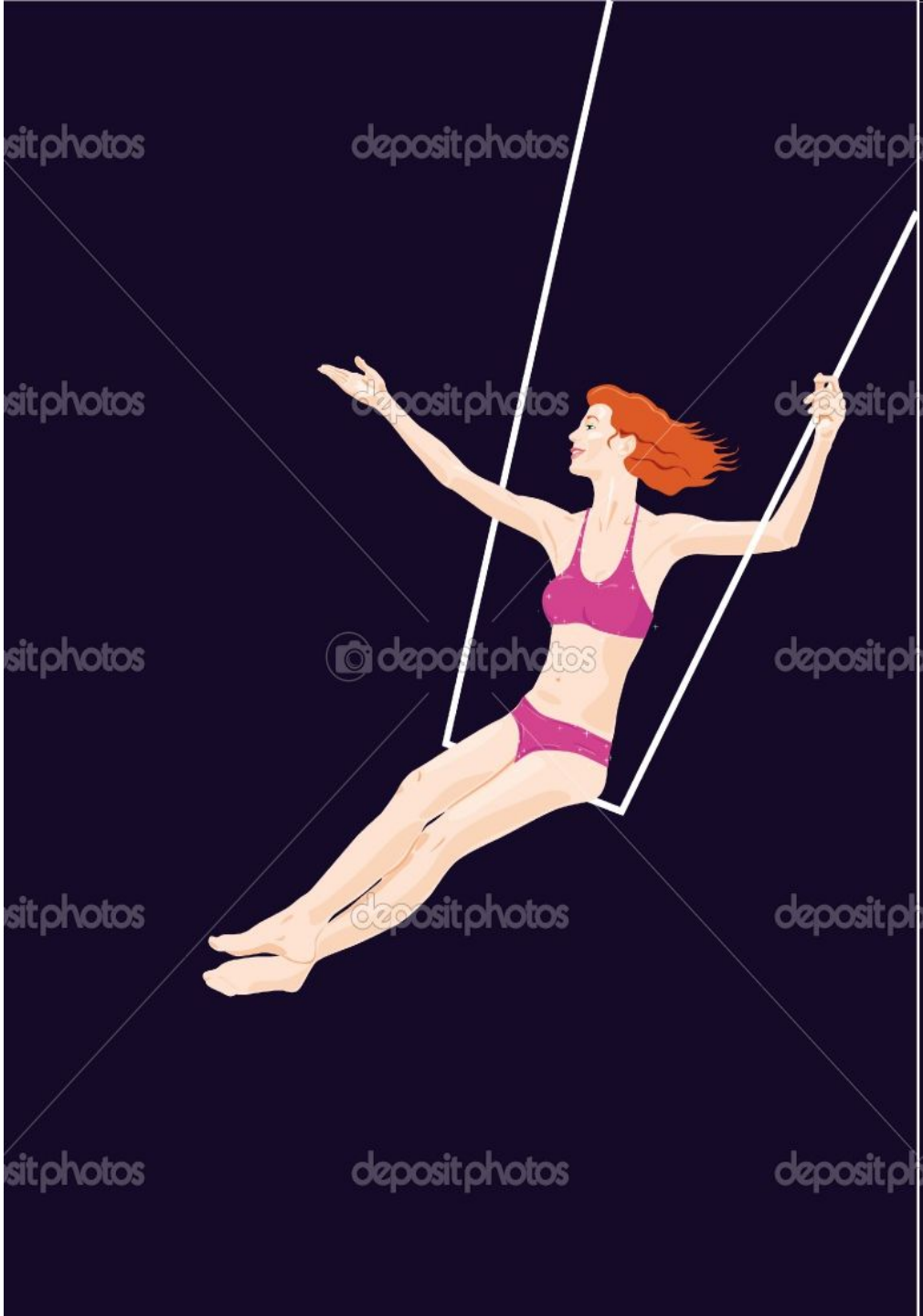

Купол цирка чаще всего имеет такую форму?

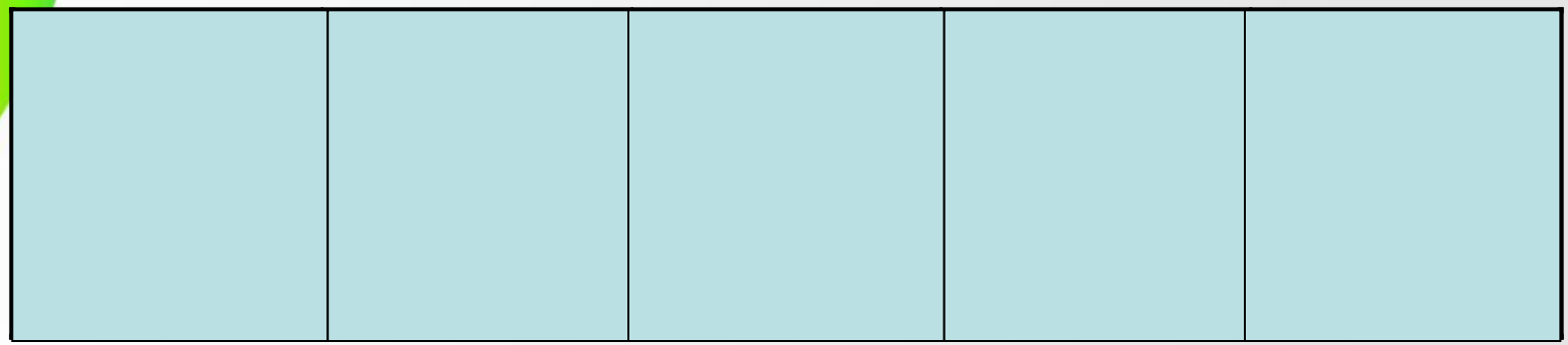

ПОЗДРАВЛЯЕМ