Математика

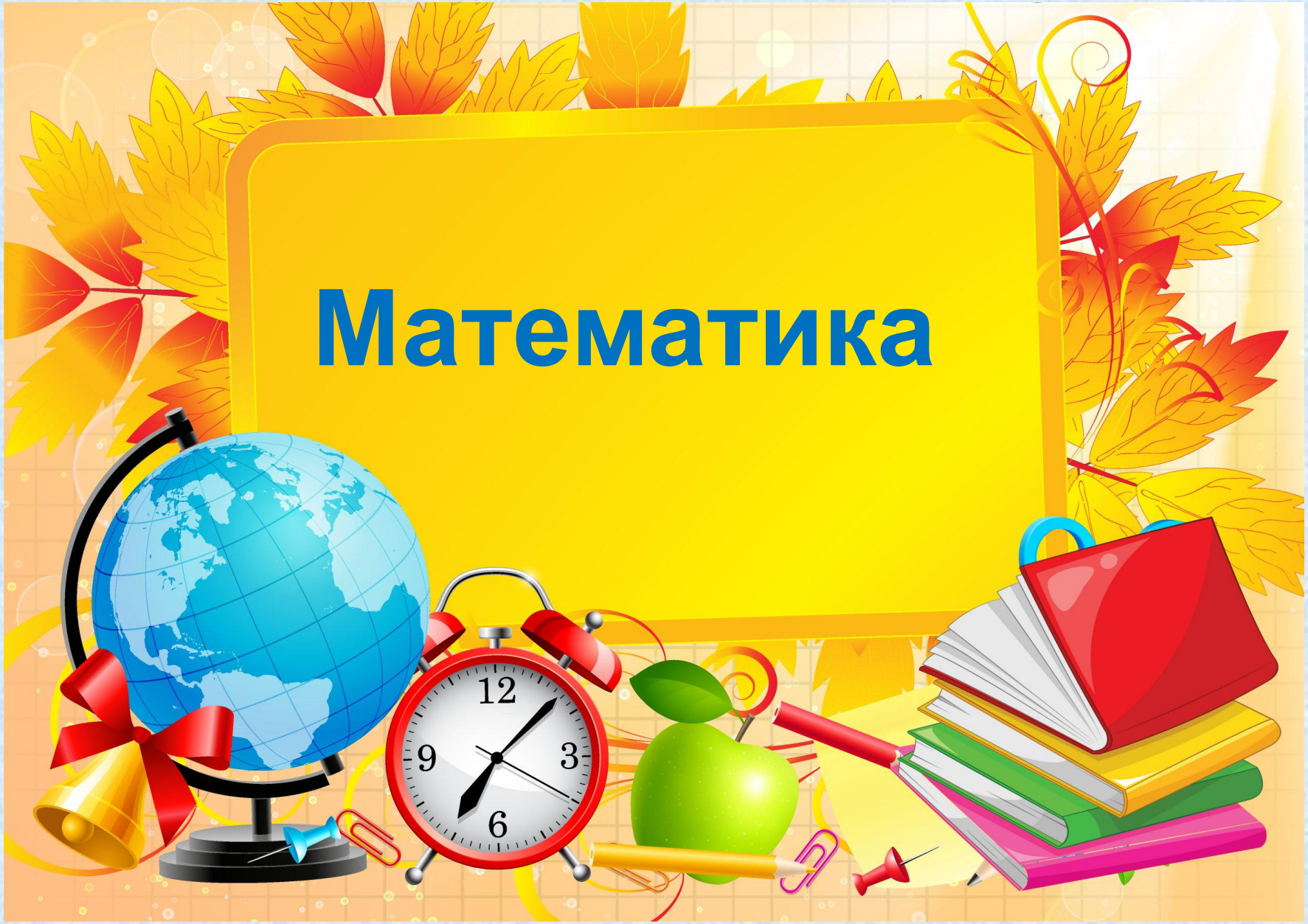

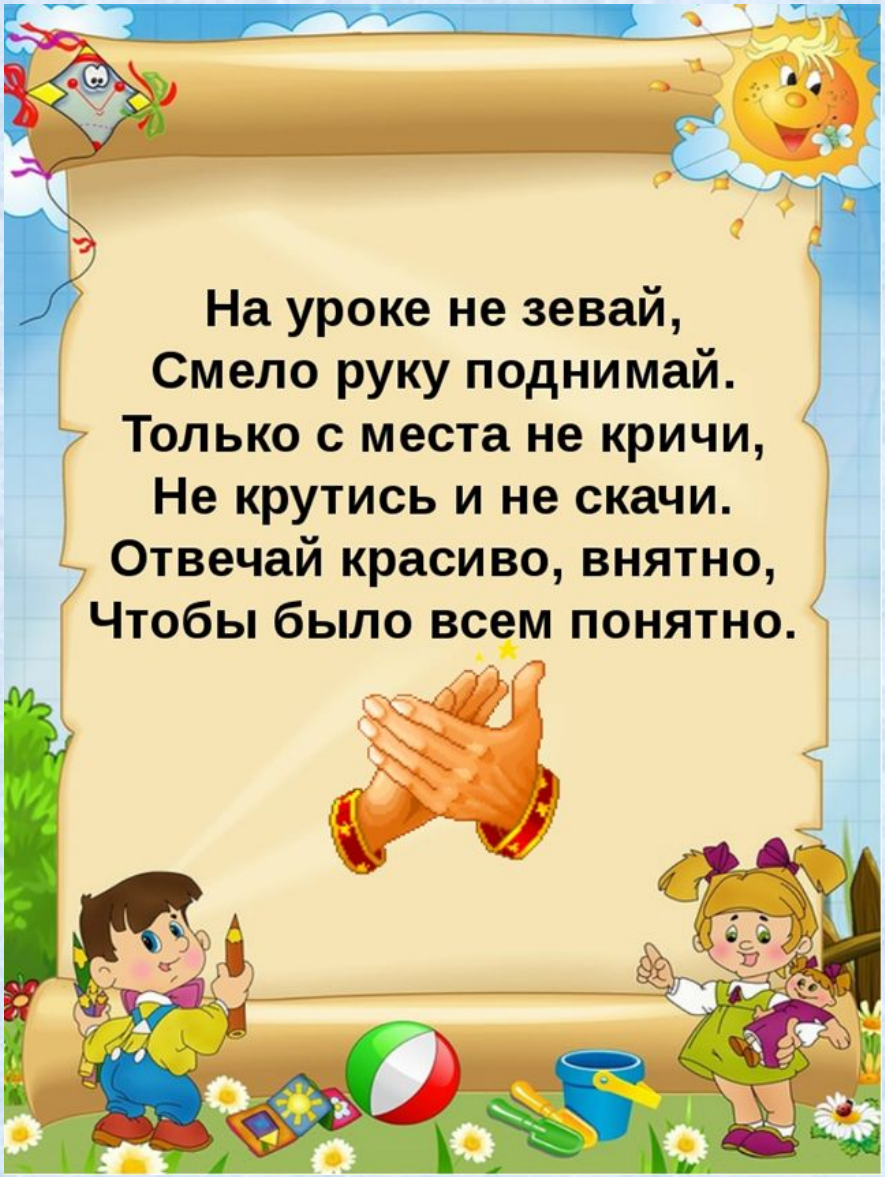
На уроке не зевай,
Смело руку поднимай.
Только с места не кричи,
Не крутись и не скачи.
Отвечай красиво, внятно,
Чтобы было всем понятно.

Математическая разминка

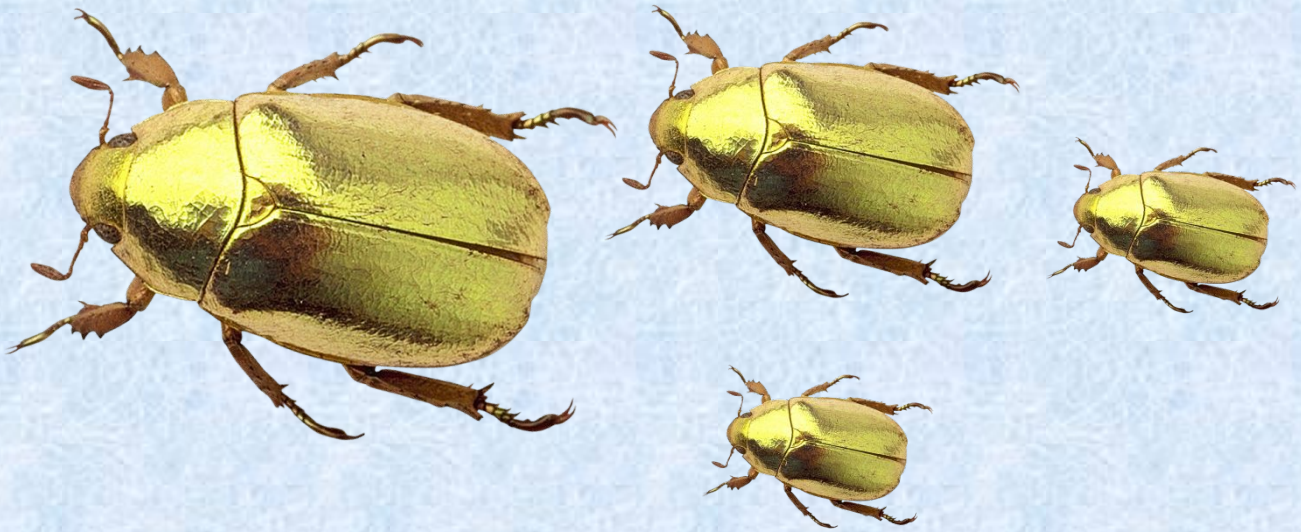

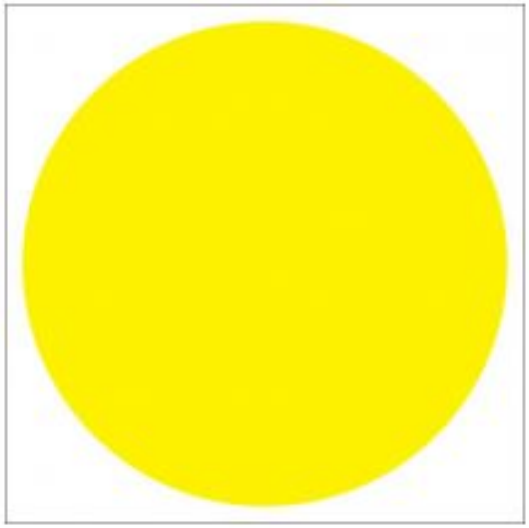

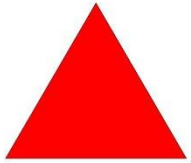

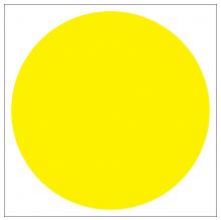

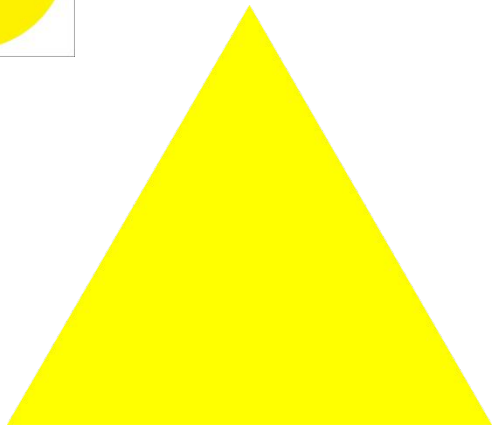

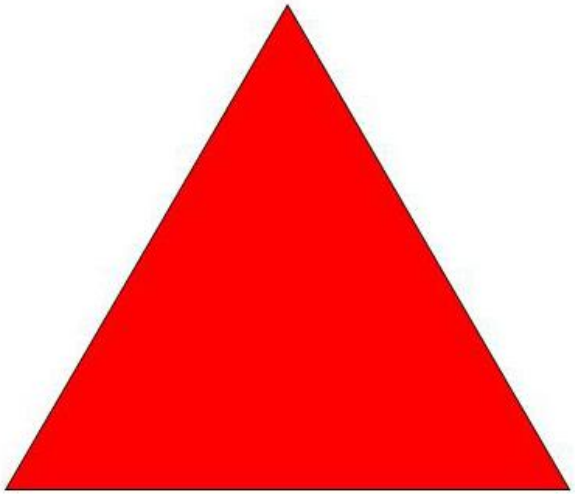

Под кустами у реки
Жили майские жуки:
Дочка, сын, отец и мать.
Кто их может сосчитать?

По форме

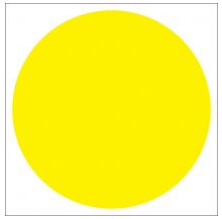

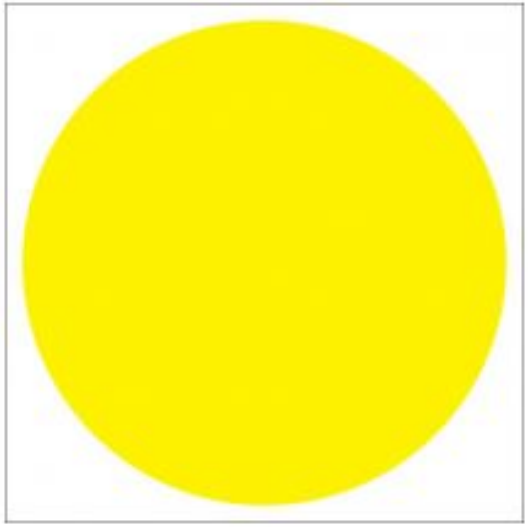

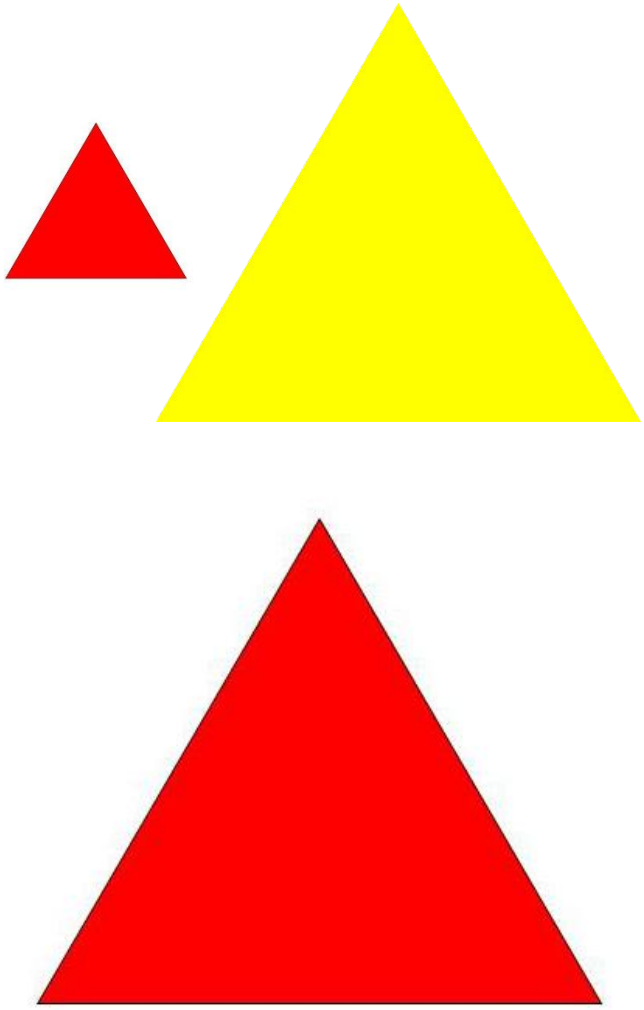

По размеру

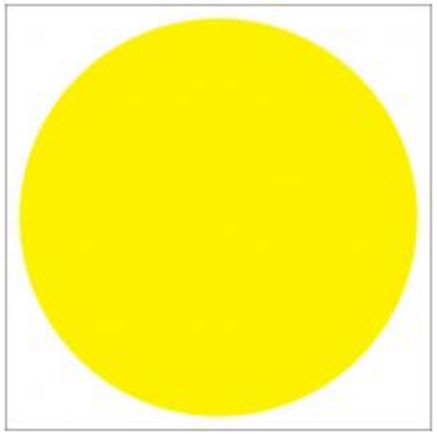

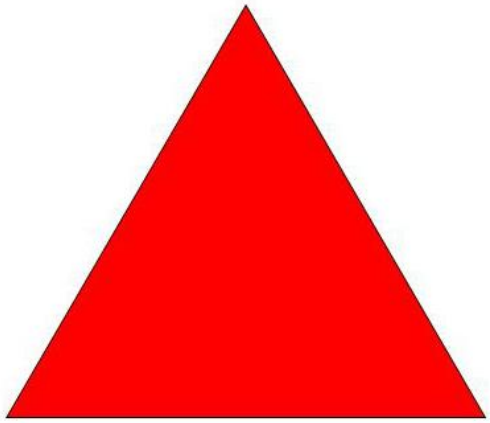

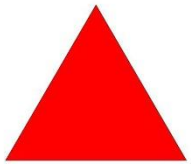

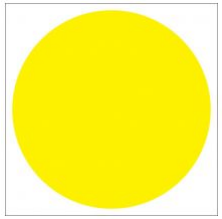

По цвету

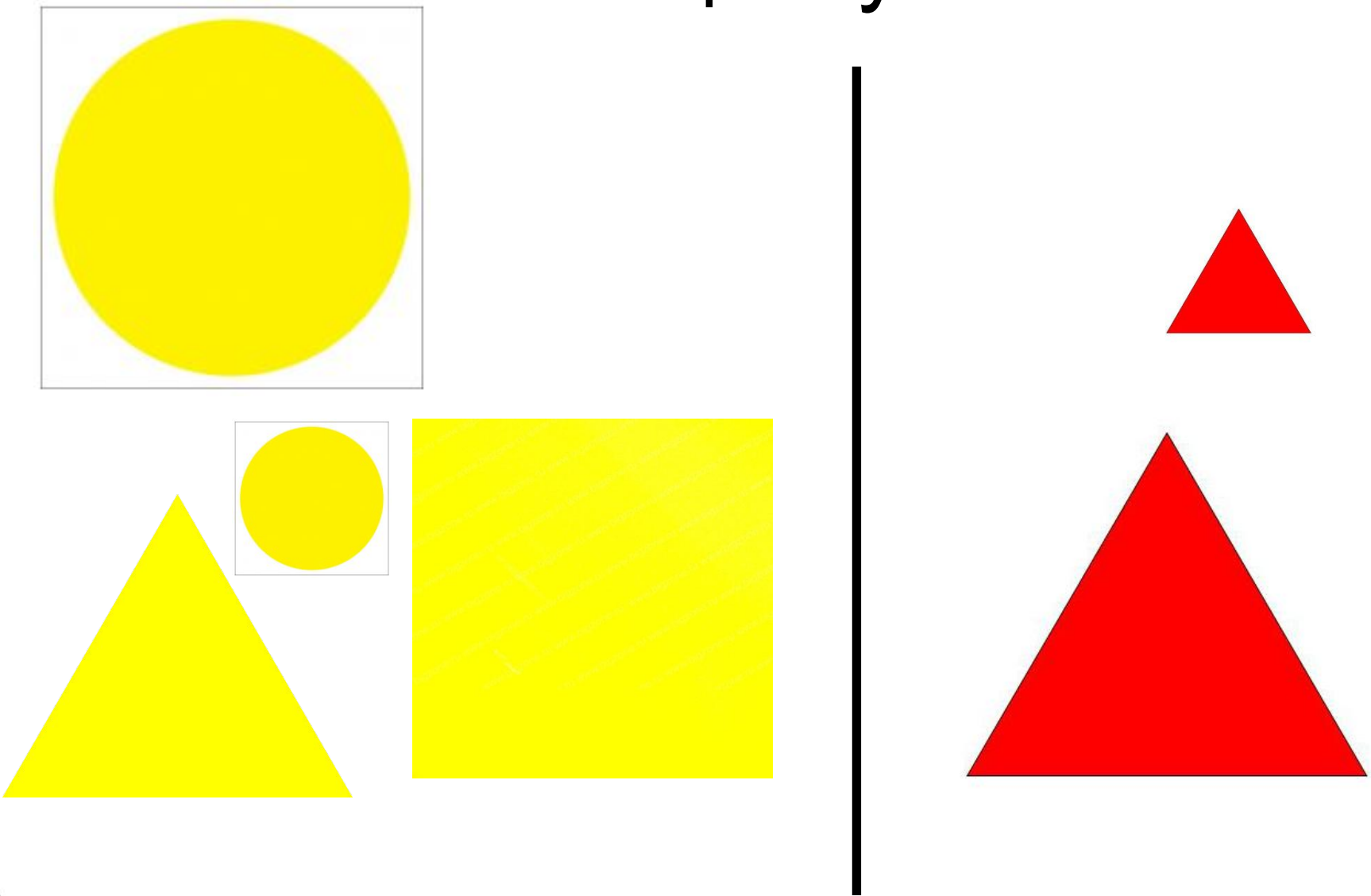

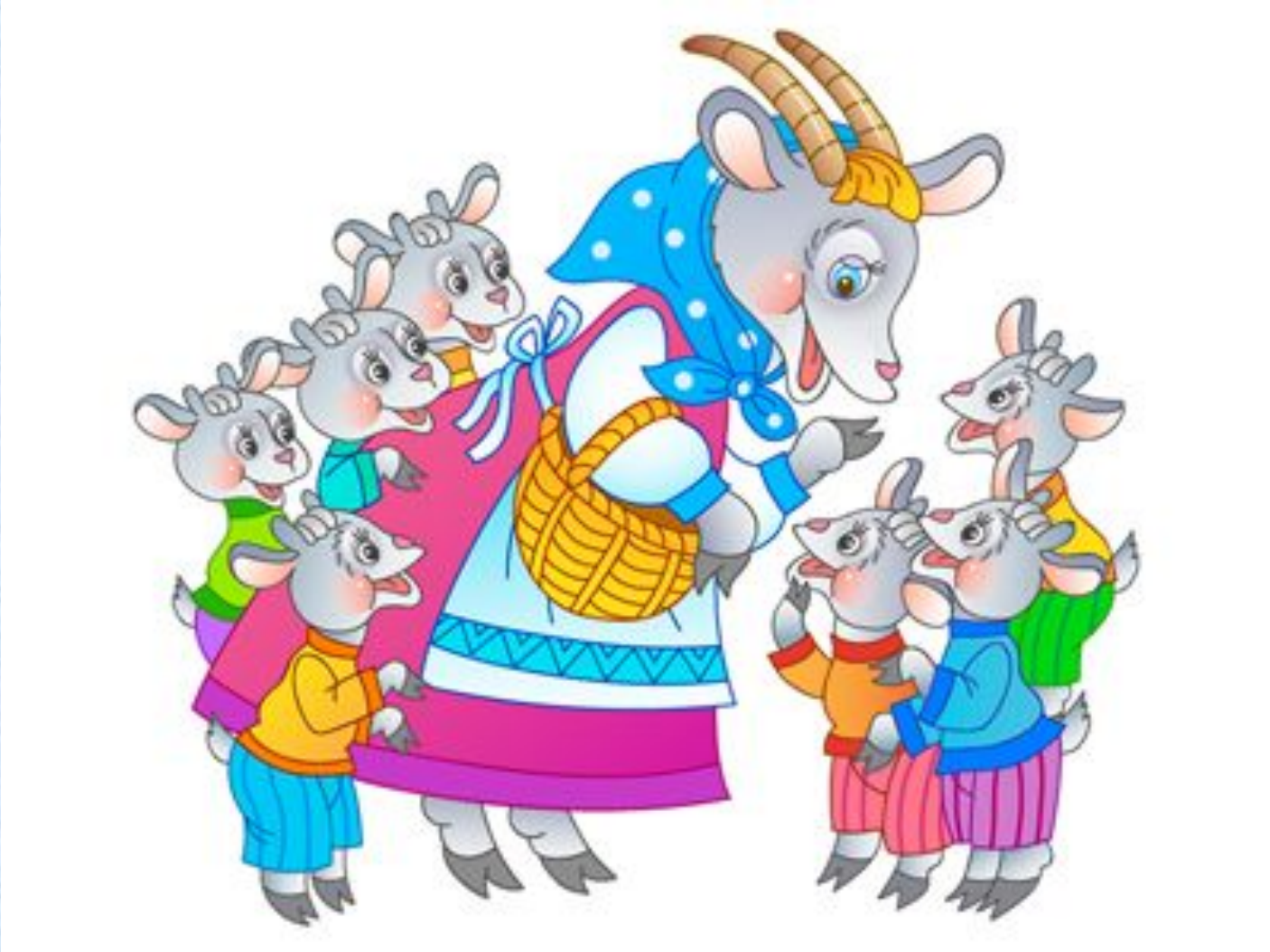

Тема урока:
«Учимся выполнять

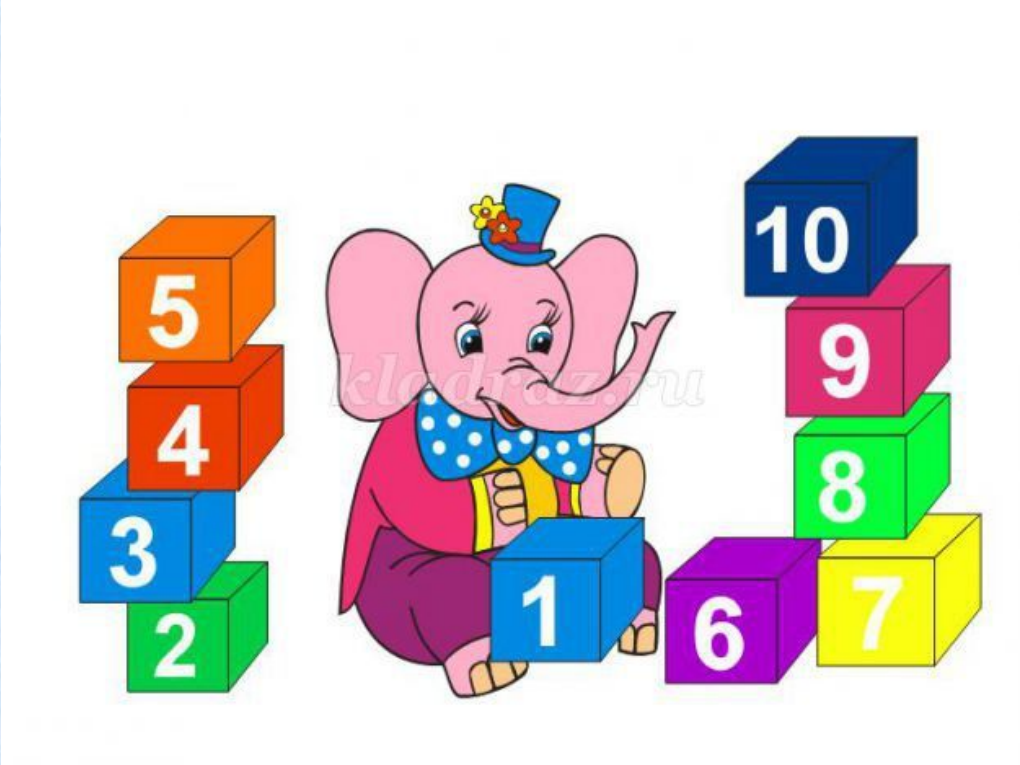

1.

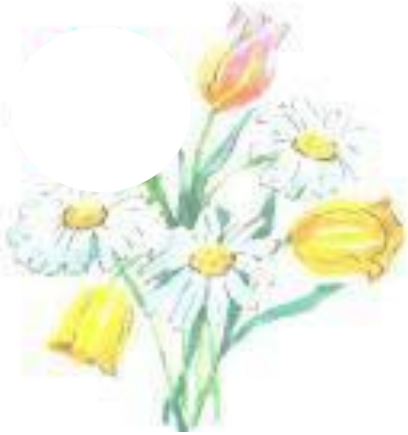

Сколько цветов в каждом букете?

7 3

Урок 12. Учимся выполнять вычитание

1. Сколько слив в тарелке? Сколько взяли? Сколько осталось?

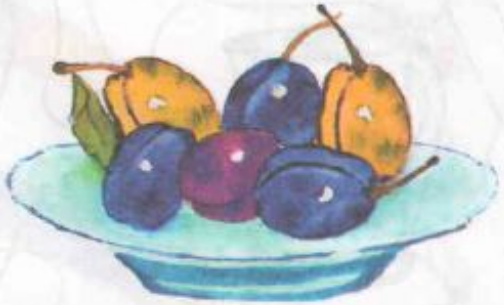

Взяли жёлтые сливы.

6 без 2 это 4

Взяли синие сливы.

6 без 4 это 2

2.

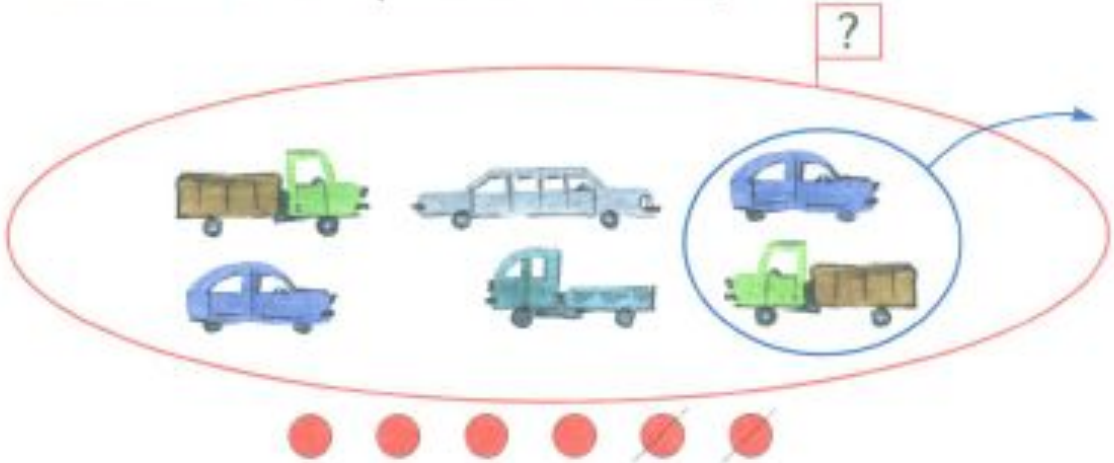

Сколько машин в красном «кольце»? Сколько машин останется в красном «кольце»?

6 без 2 это 4

Учимся выполнять вычитание

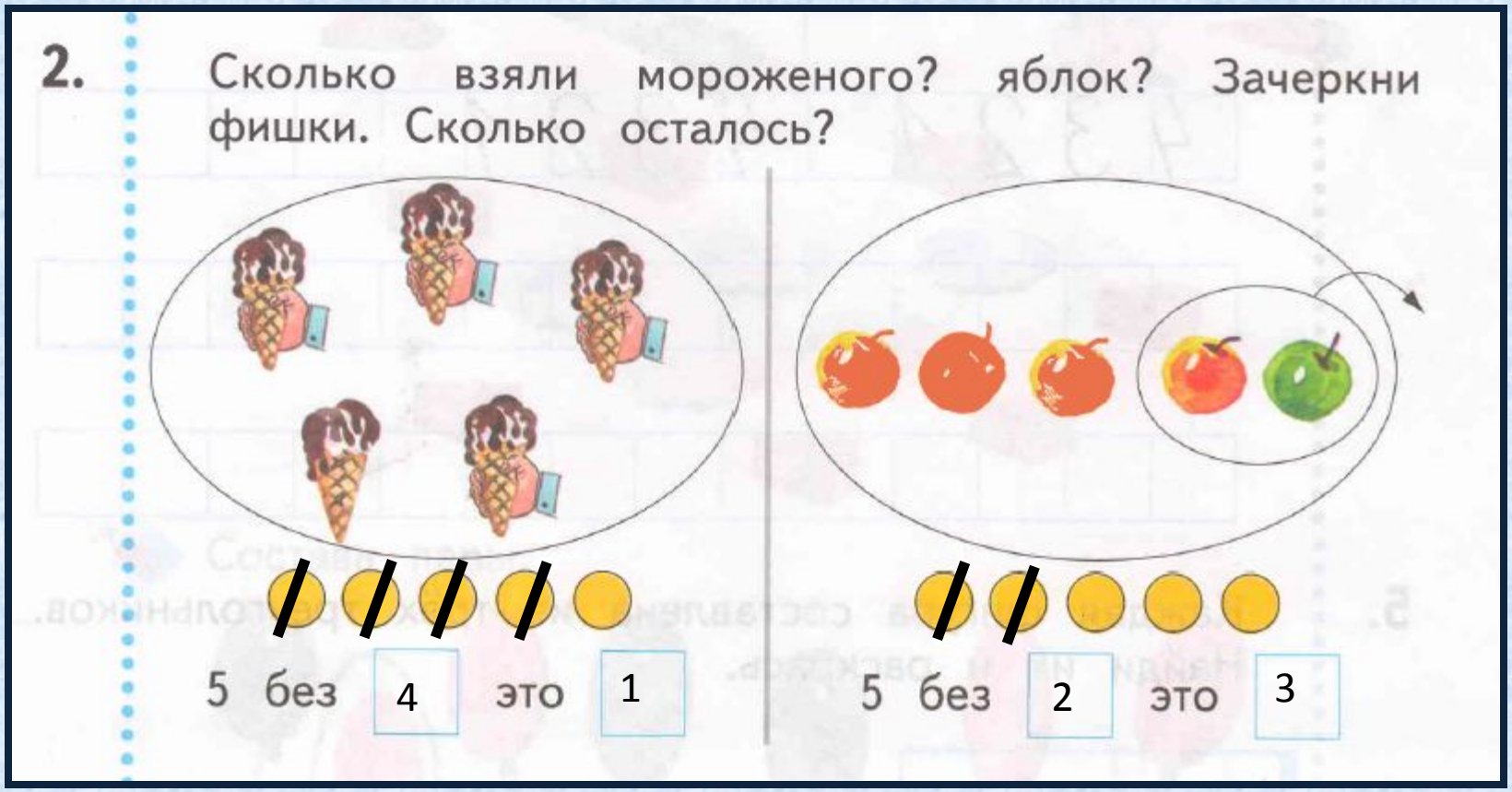

○○○○○∅∅∅

8 без 3 это – 5

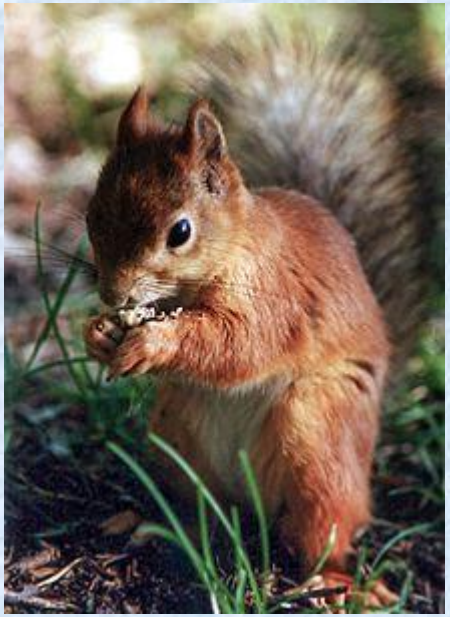

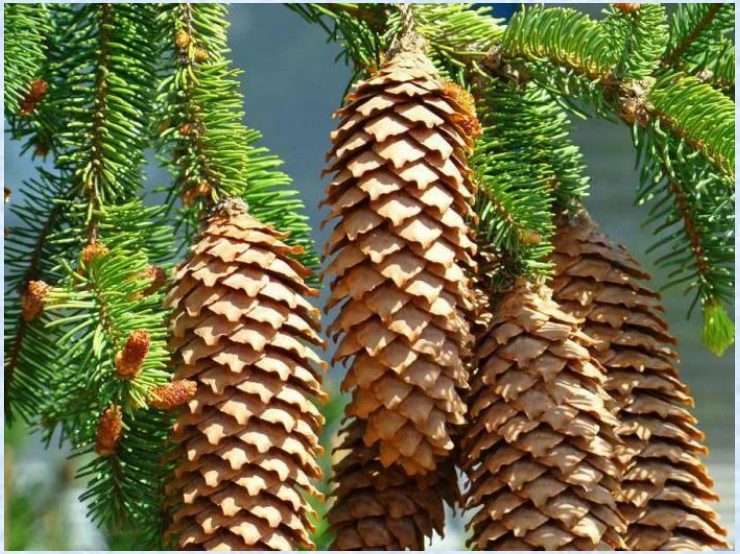

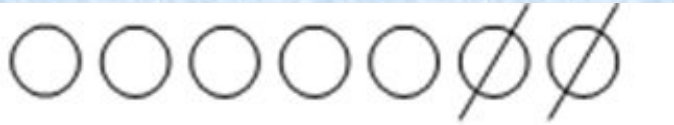

7 без 2 – это 5

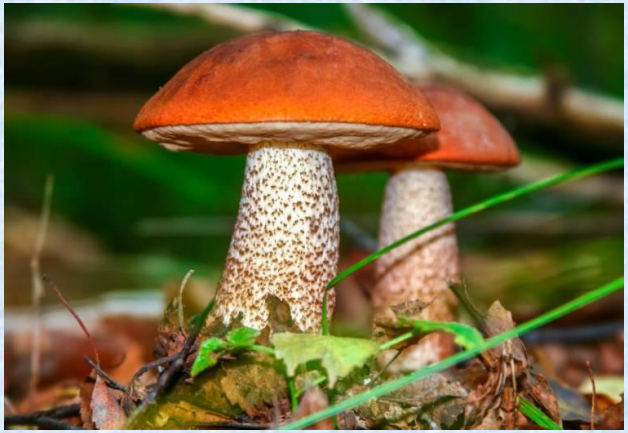

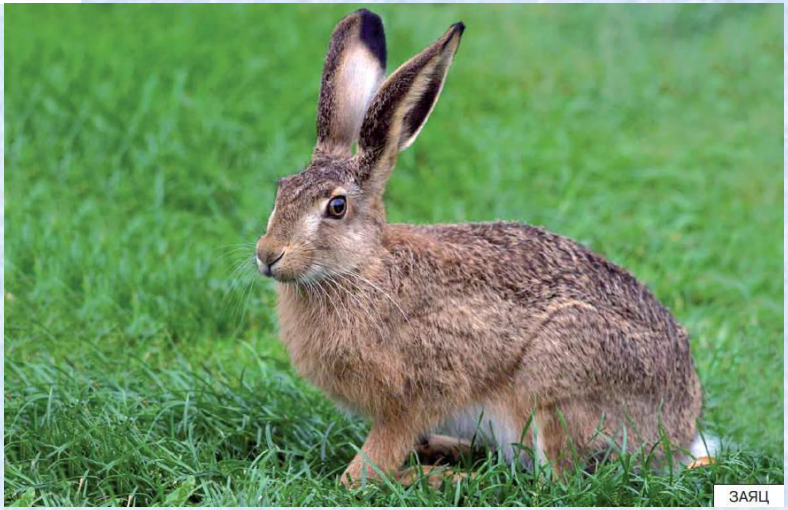

Повторяем пройденное

5.

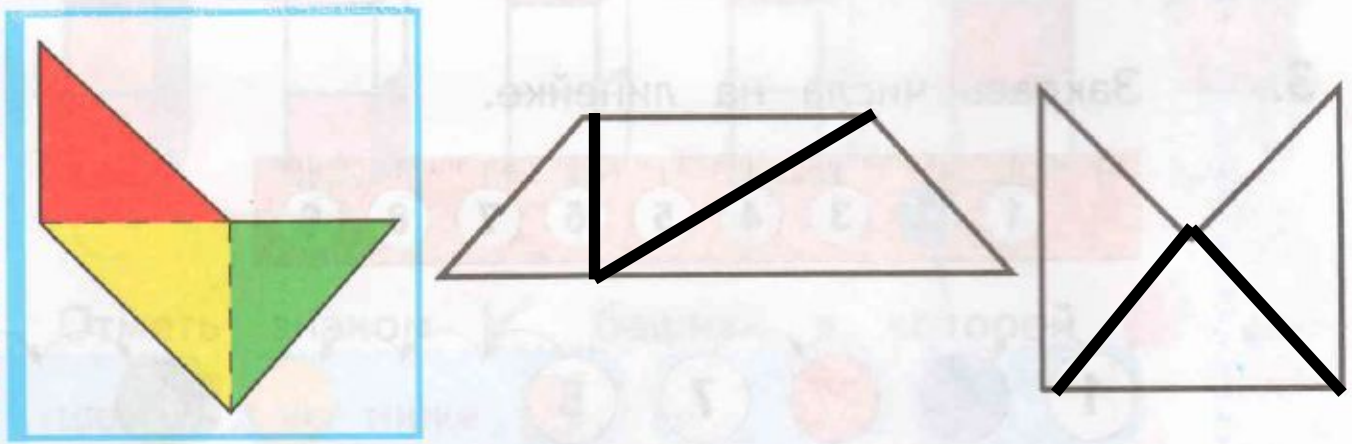

Каждая фигура составлена из трёх треугольников. Найди их и раскрась.

1 2 3 4 1 2 3 4

4 3 2 1 4 3 2 1

Молодцы!
Спасибо за урок!

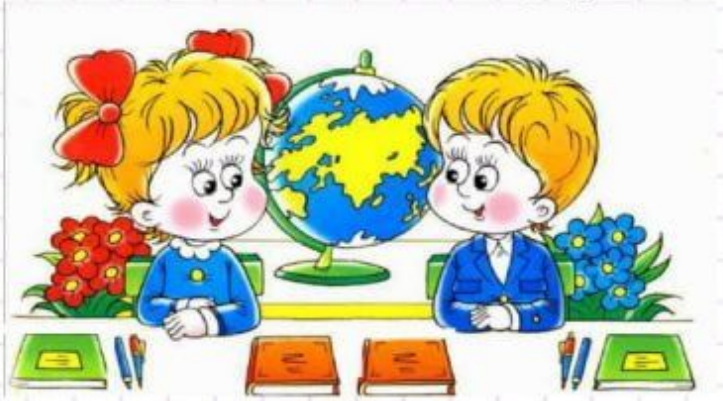

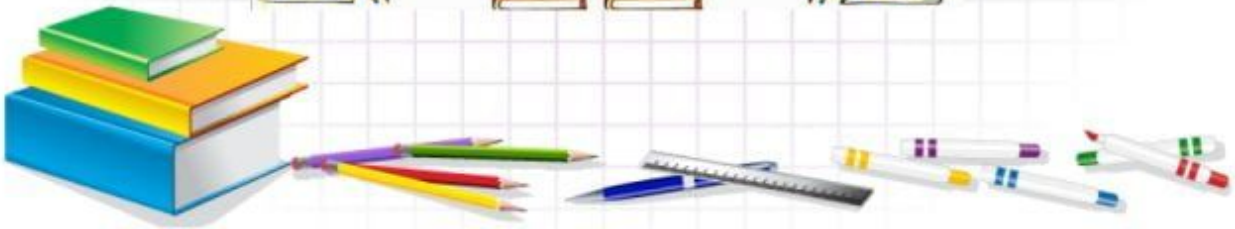