Математика
1 класс

Решение задач

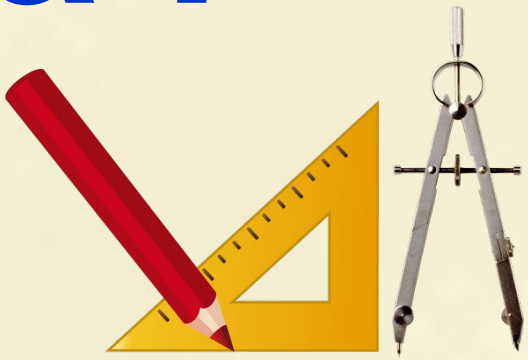

Автор : Бухарова И.В.,
учитель начальных
классов.

Найди задачу

На поляну выбежали 3 зайца и 4 белки. Сколько всего зверей выбежали на поляну?	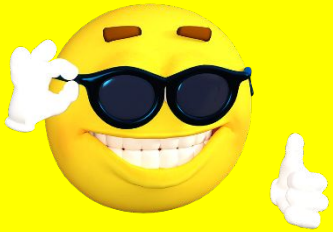
Оля прочитала 3 сказки и 5 рассказов. Сколько всего стихов прочитала Оля?	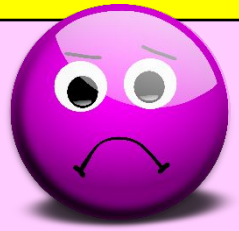
В пенале было 2 ручки и 7 карандашей. На сколько больше было карандашей, чем ручек?	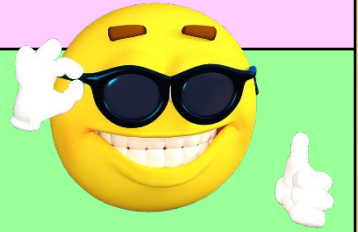
С дерева упало 10 листиков, а яблок на 6 меньше. Сколько яблок упало с дерева?	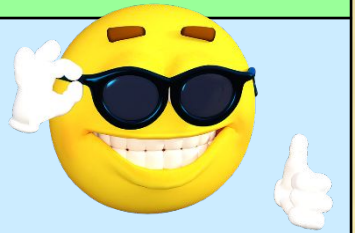

Тема урока «РЕШЕНИЕ ЗАДАЧ»

Цель: научиться решать задачи.

Задачи:

1. Умение определять составные части задачи «условие», «вопрос».

2. Грамотно составлять схему.

3. Внимательно читать условие

4. Находить ключевые слова.

5. Умение определять вид задачи.

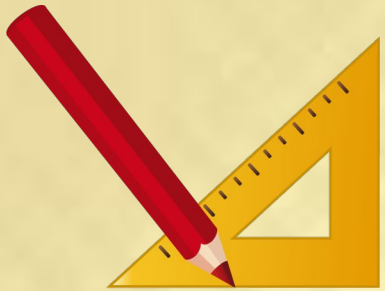

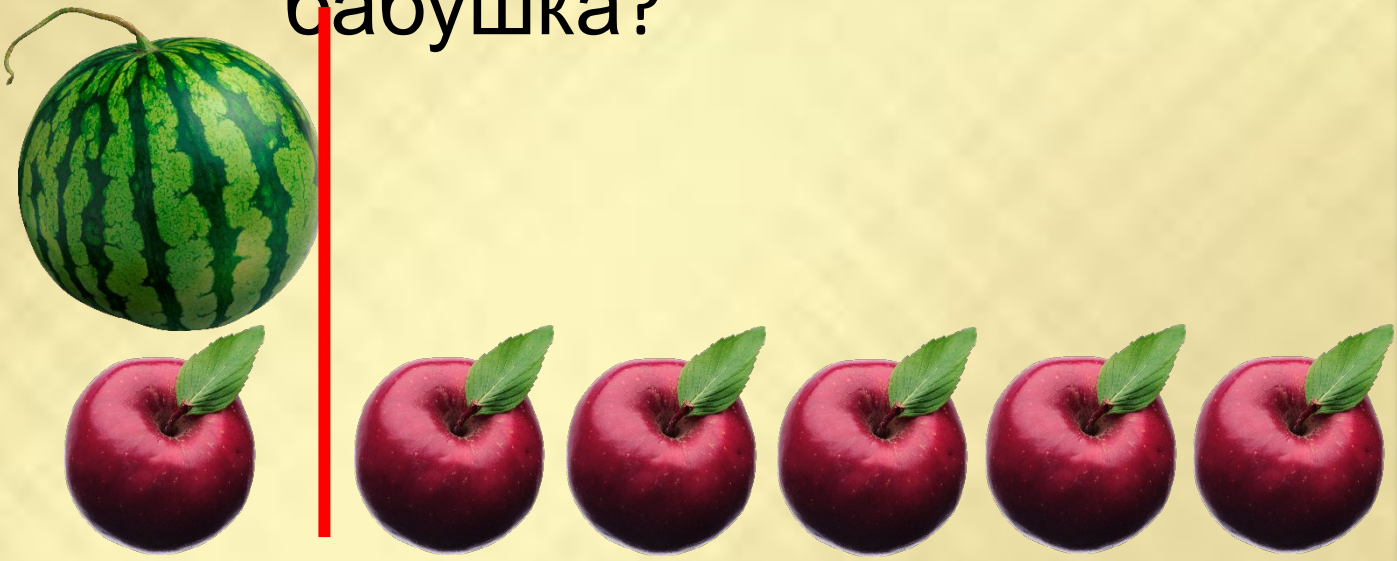

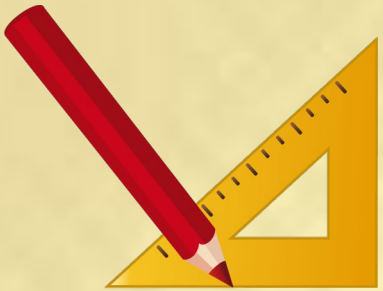

Бабушка на рынке купила 1 арбуз, а яблок на 5 больше. Сколько яблок купила бабушка?

Арбуз

Яблоки

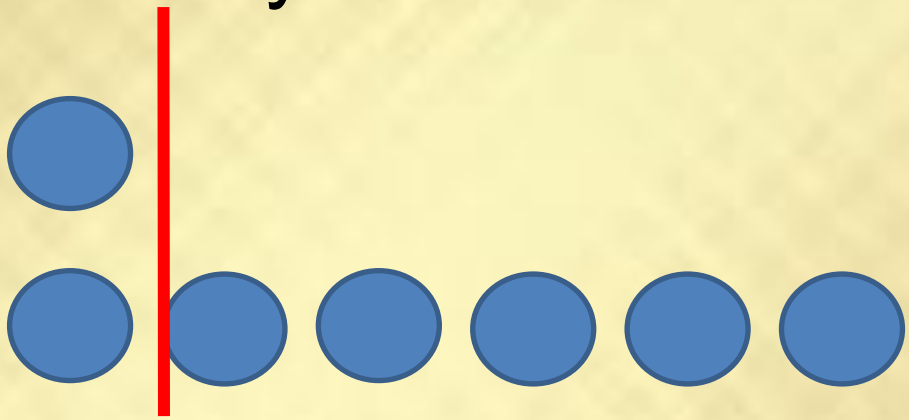

Бабушка на рынке купила 1 арбуз, а яблок на 5 больше. Сколько яблок купила бабушка?

Арбуз

Яблоки

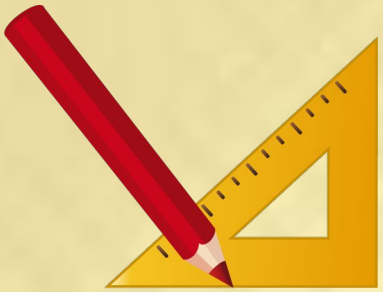

1 + 5 = 6 (яб.)

Ответ: 6 яблок

Вид задачи

НА 5

БОЛЬШЕ

+

НА

УВЕЛИЧЕНИЕ

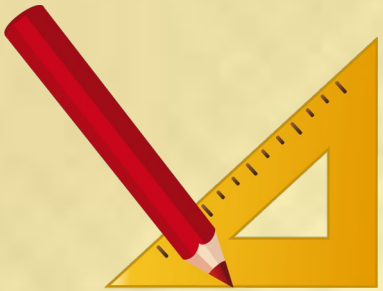

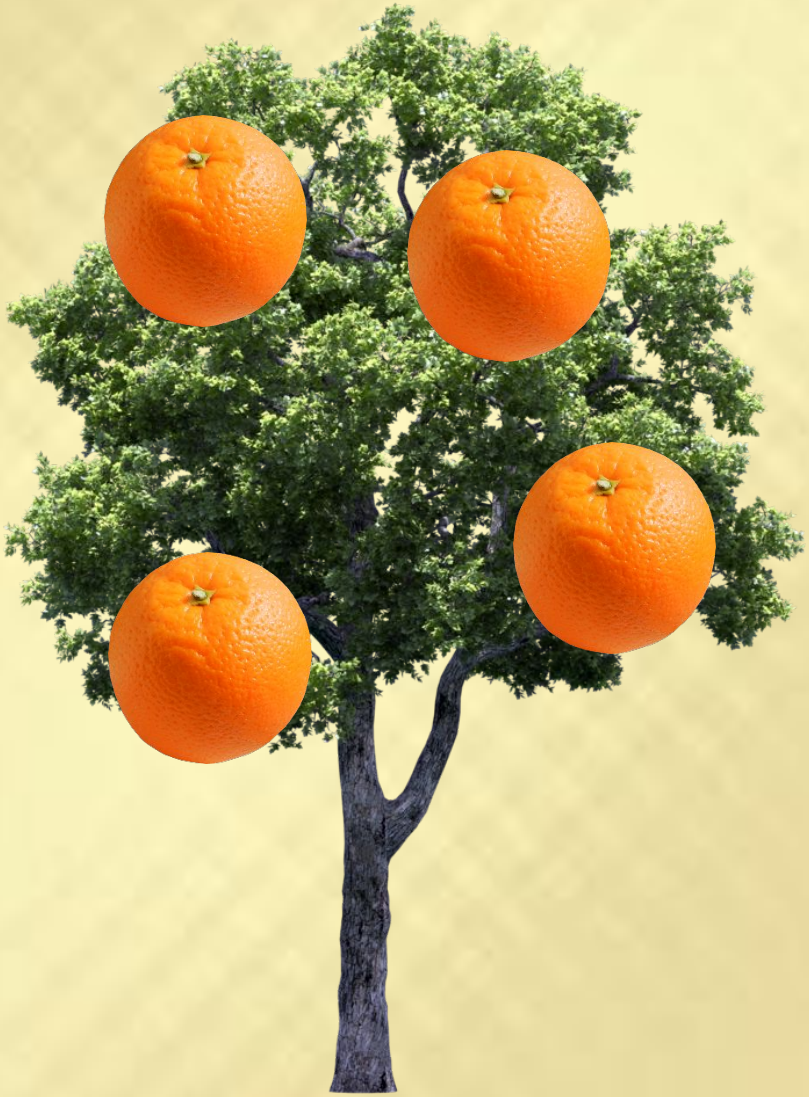

На дереве росло 4 апельсина.
2 апельсина упало.
Сколько апельсинчиков осталось?

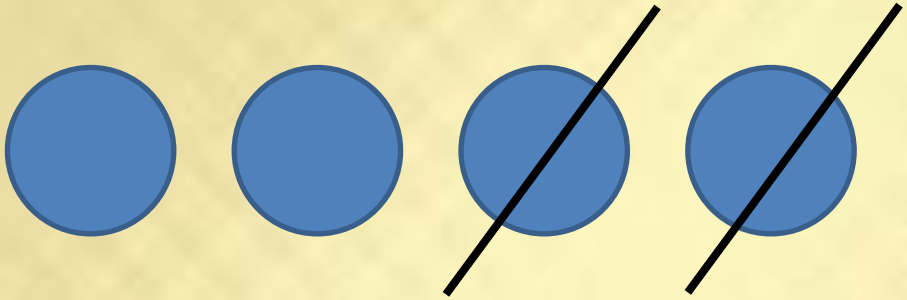

На дереве росло 4 апельсина.
2 апельсина упало.
Сколько апельсинчиков осталось?

4 – 2 = 2 (ап.)

Ответ: 2 апельсина

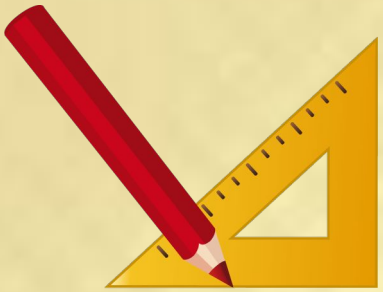

Вид задачи

ОСТАЛОСЬ –

НА НАХОЖДЕНИЕ ОСТАТКА

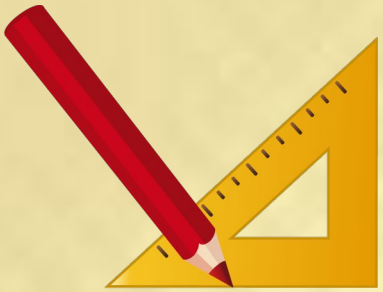

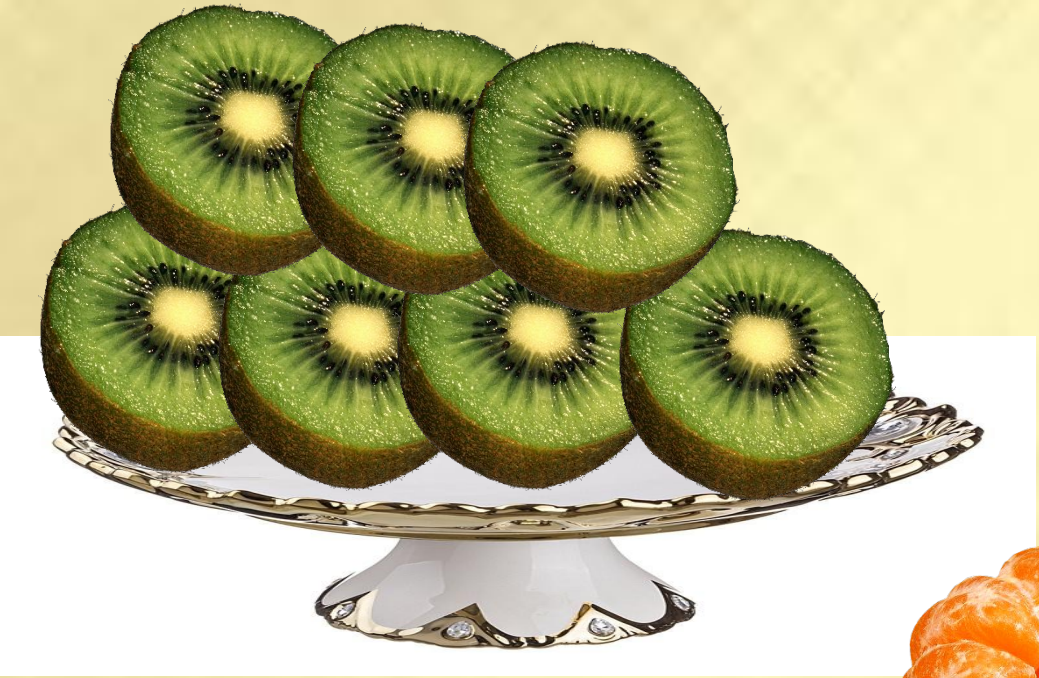

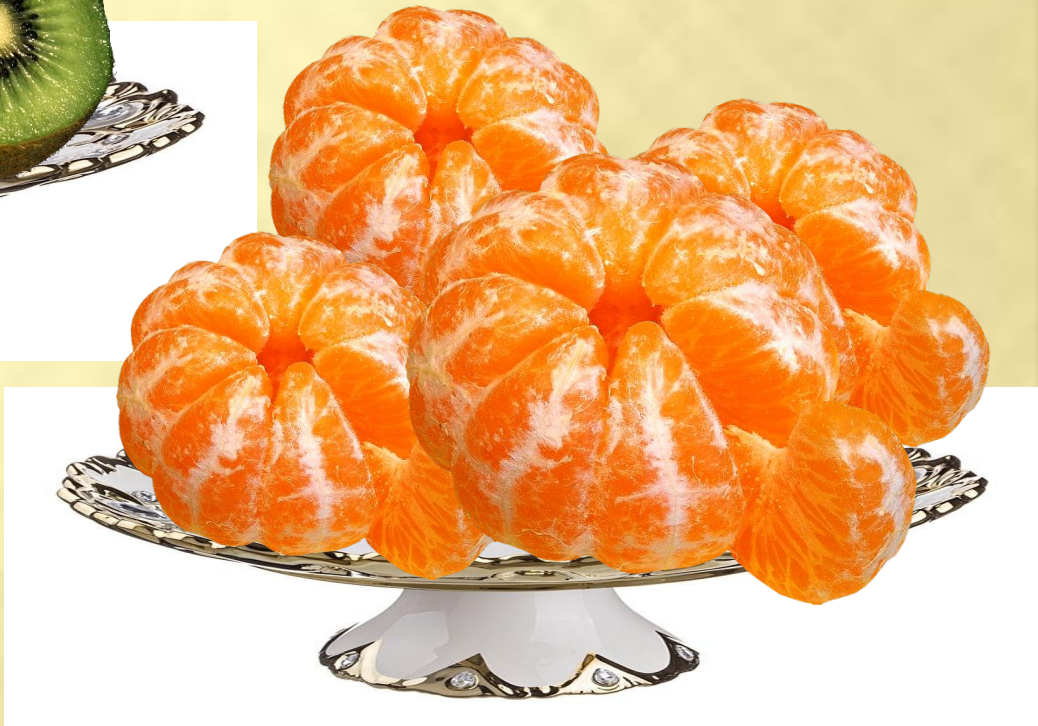

В одной вазе лежало 7 киви, а в другой вазе мандарин было на 3 меньше. Сколько было мандарин?

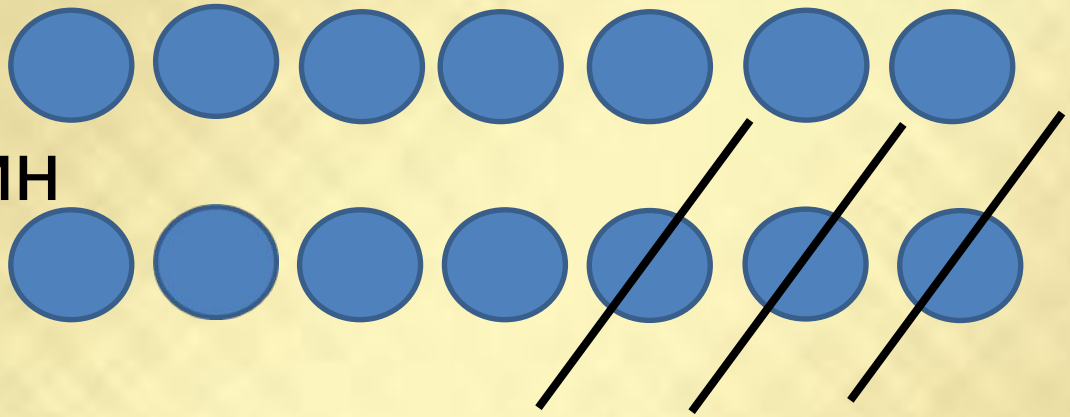

В одной вазе лежало 7 киви, а в другой вазе мандарин было на 3 меньше. Сколько было мандарин?

киви

мандарины

7 – 3 = 4 (м.)

Ответ: 4 мандарина

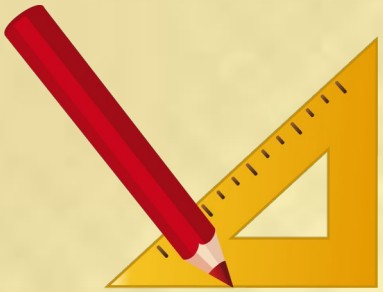

Вид задачи

НА 3

МЕНЬШЕ

НА

УМЕНЬШЕНИЕ

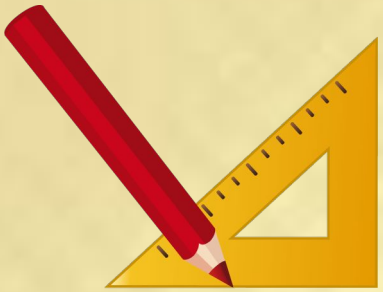

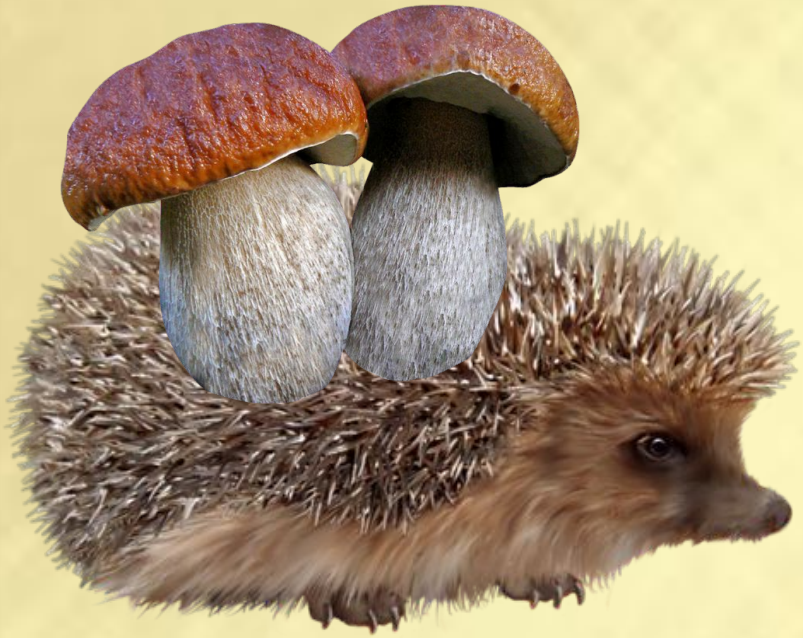

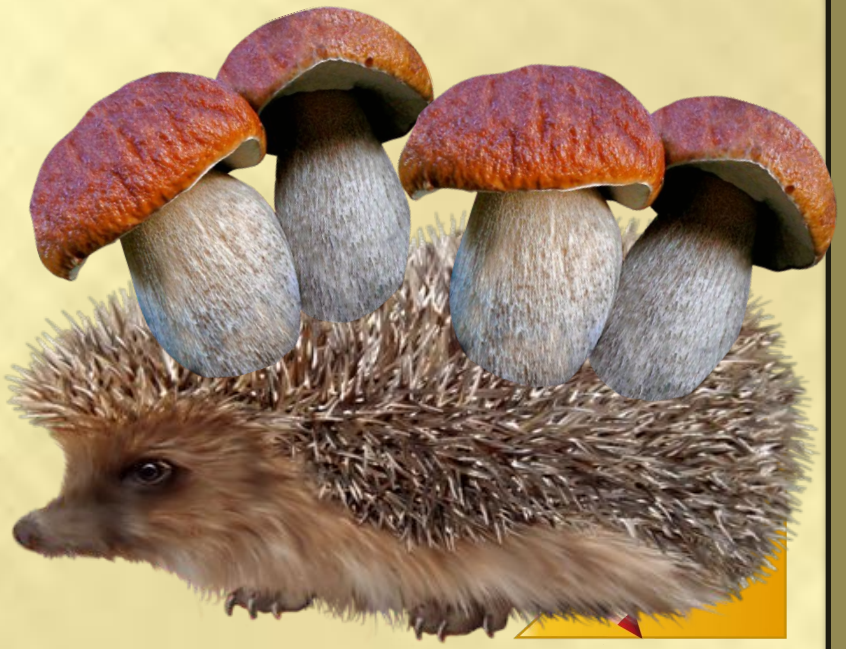

Один ёжик нашёл 2 гриба, а другой ёж 4 гриба. Сколько всего грибов нашли ежи?

Один ёжик нашёл 2 гриба, а другой ёж 4 гриба. Сколько всего грибов нашли ежи?

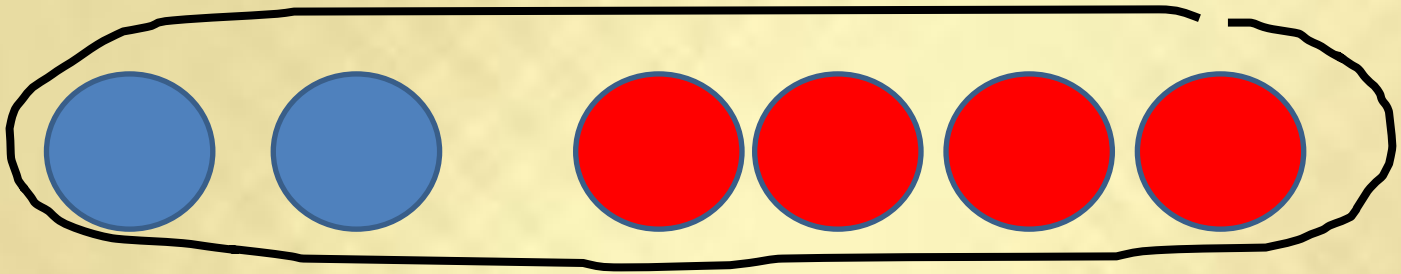

1 ёжик 2 ёжик

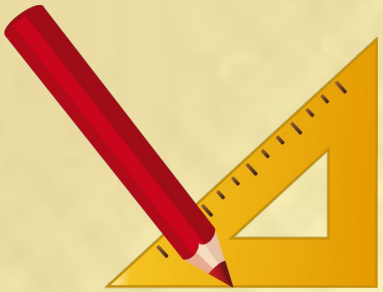

2 + 4 = 6 (г.)

Ответ: 6 грибов

Вид задачи

ВСЕГО

+

ОБЩЕЕ КОЛИЧЕСТВО

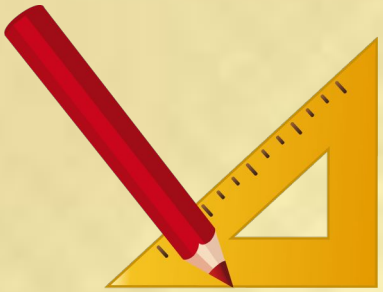

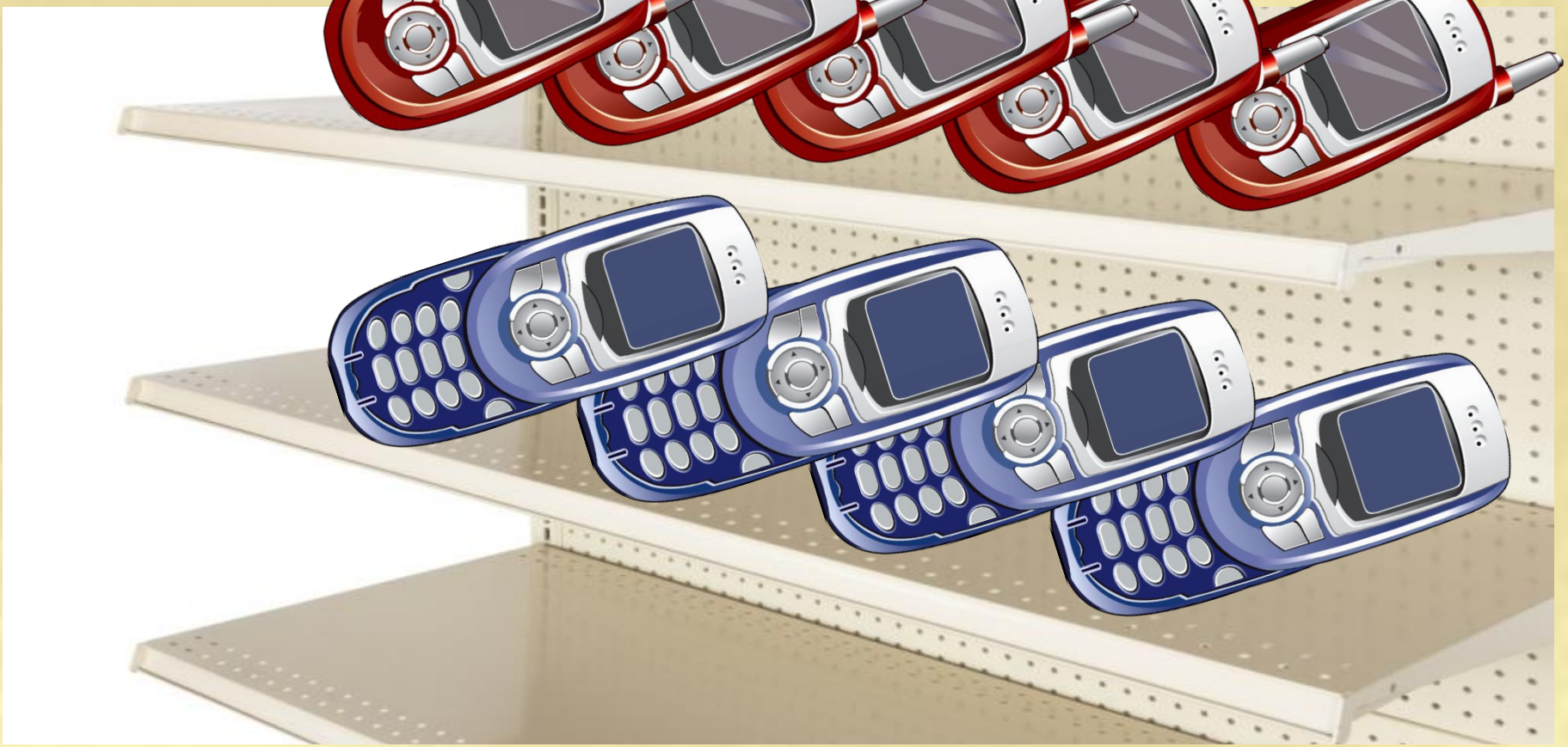

На одной полке было 5 красных телефонов,
а синих было 4.
На сколько красных телефонов было больше?

На одной полке было 5 красных телефонов,
а синих было 4.
На сколько красных телефонов было больше?

1 полка

2 полка

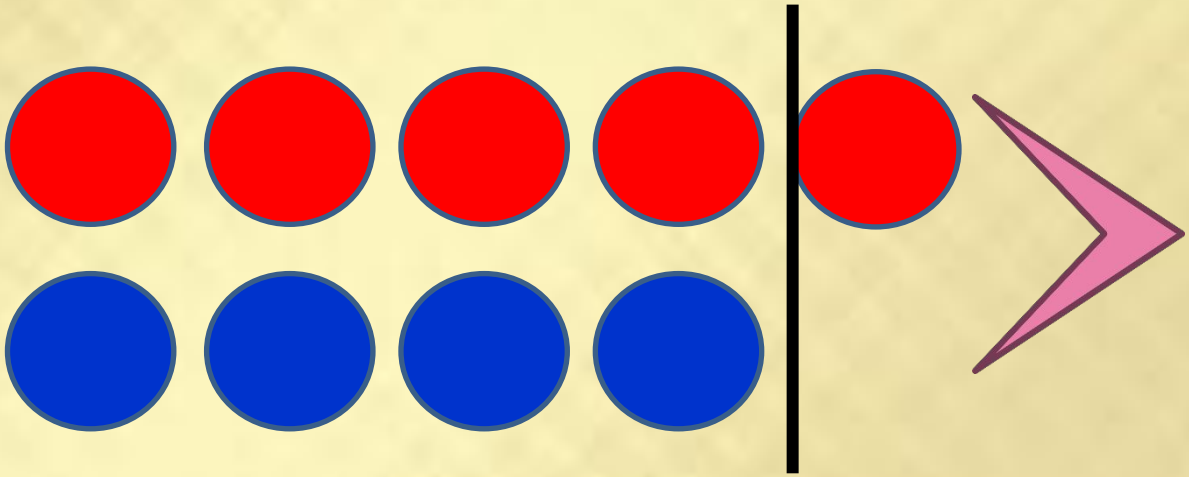

5 > 4

5 – 4 = 1 (т.)

Ответ: на 1 телефон

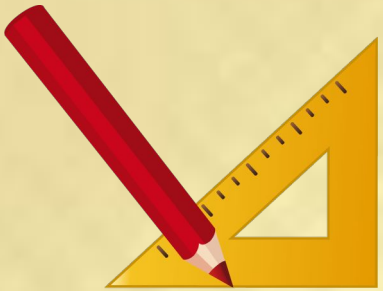

Вид задачи

НА СКОЛЬКО БОЛЬШЕ –

НА СРАВНЕНИЕ

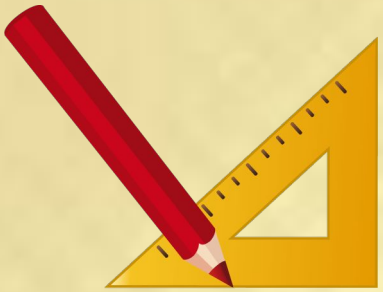

Виды задач

слова	знак	вид задачи
Всего	+	Общее количество
Осталось	-	Нахождение остатка
На больше	+	На увеличение
На меньше	-	На уменьшение
На сколько больше (меньше)	-	На сравнение

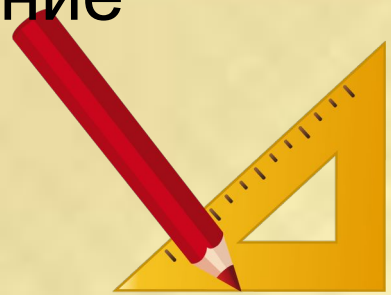

Определи вид задачи

На ёлку повесили 3 сосульки, а хлопушек на 2 больше. Сколько повесили хлопушек?		Общее количество
На клумбе росло 5 цветов. К вечеру 2 цветка завяли. Сколько цветов осталось на клумбе?		Нахождение остатка
Оля получила 3 наклейки. Миша получил 2 наклейки. Сколько всего наклеек получили ребята?		На увеличение
В гараже стояло 2 автобуса и 3 трактора. На сколько больше было тракторов?		На сравнение

САМОСТОЯТЕЛЬНАЯ РАБОТА

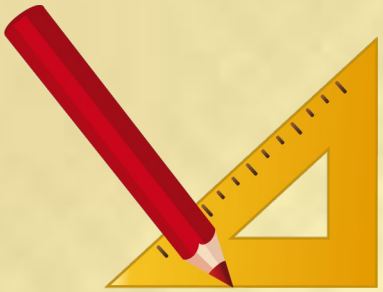