Что? Где? Когда?

5 класс

Леоненко

Ирина Михайловна

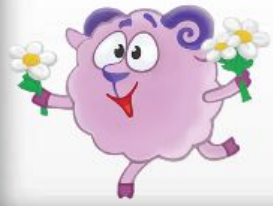

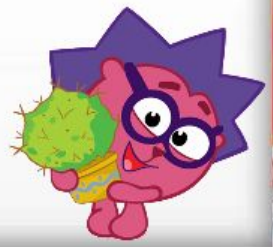

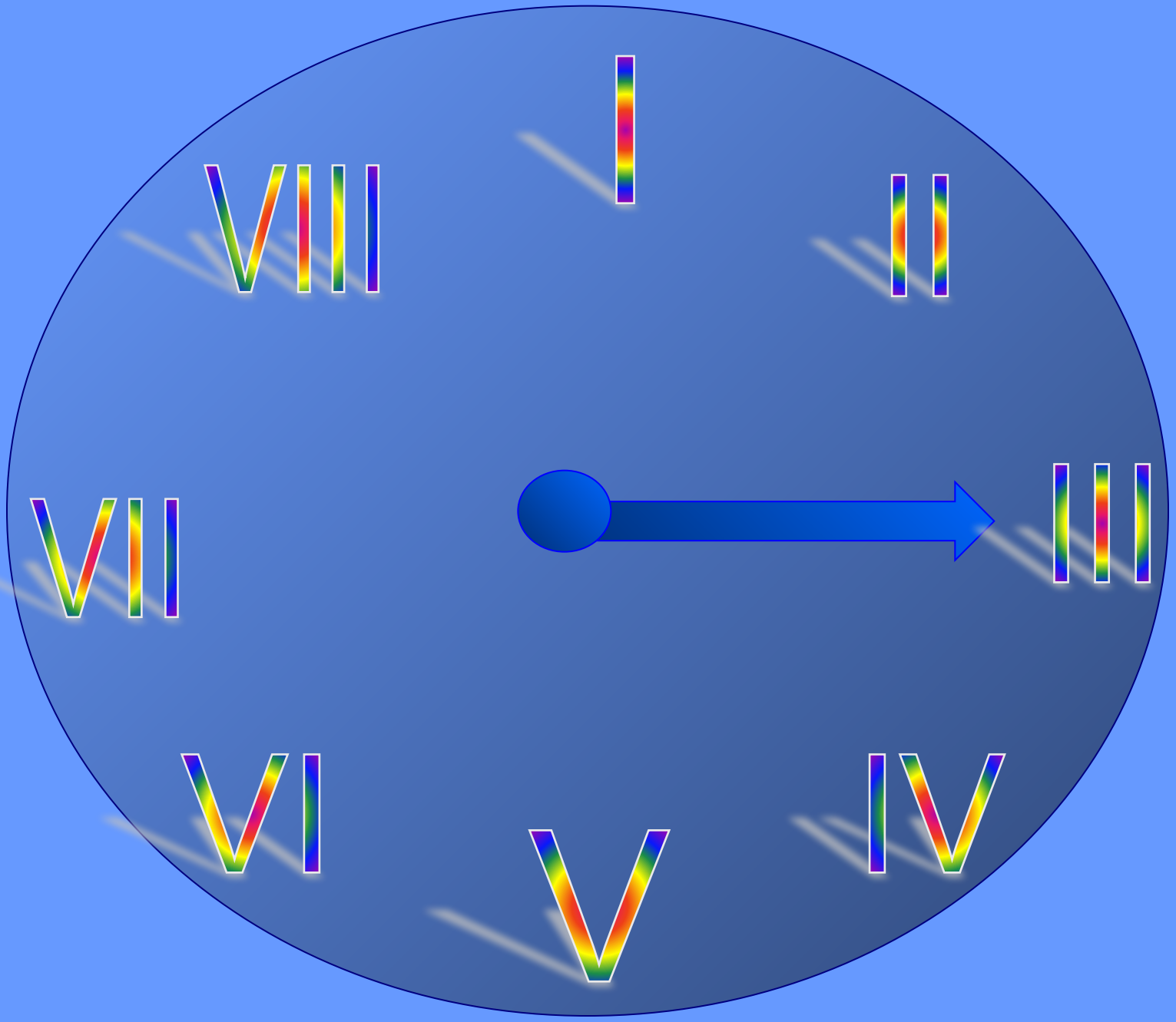
I
II
III
IV
V
VI
VII
VIII

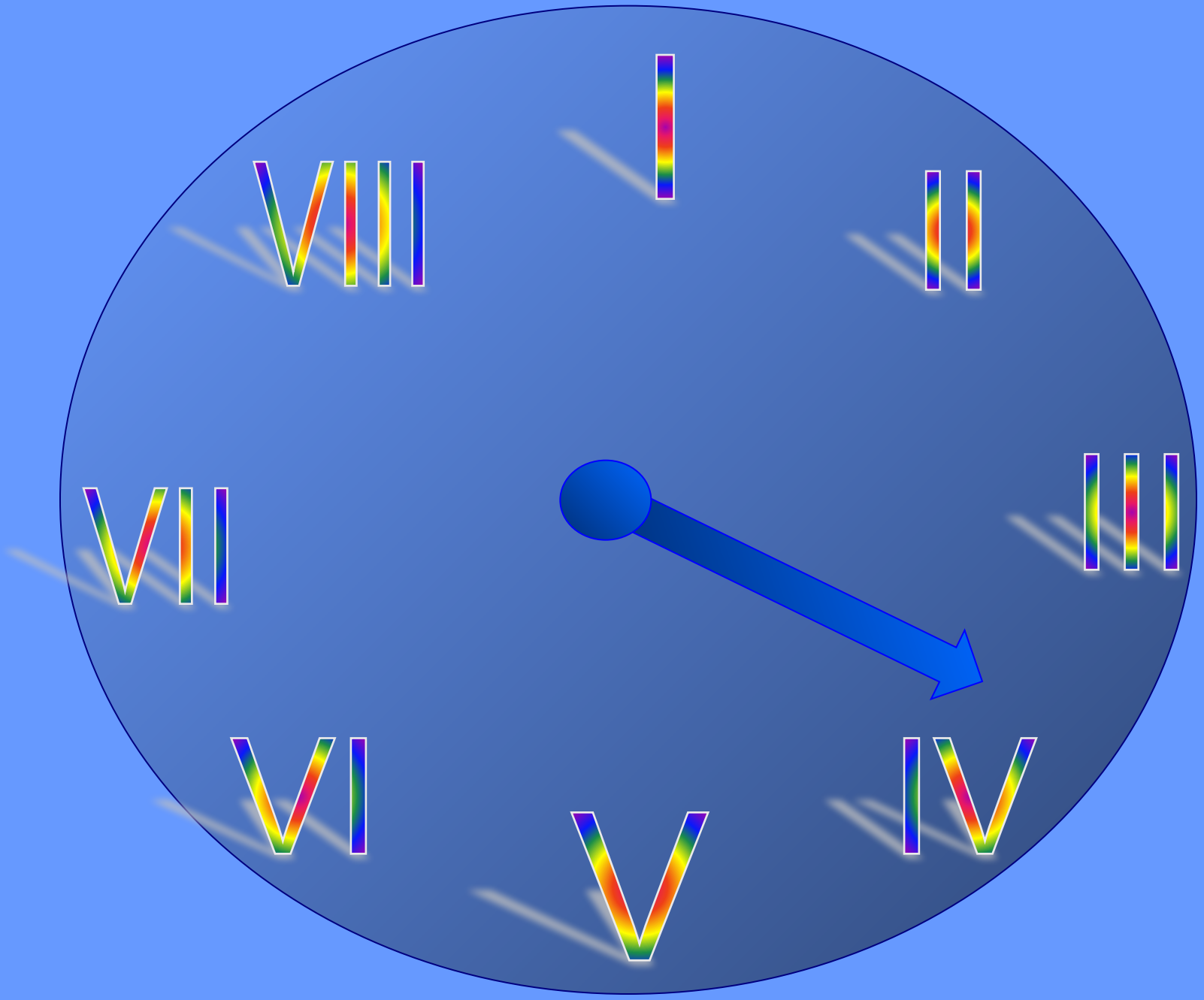
I
II
III
IV
V
VI
VII
VIII

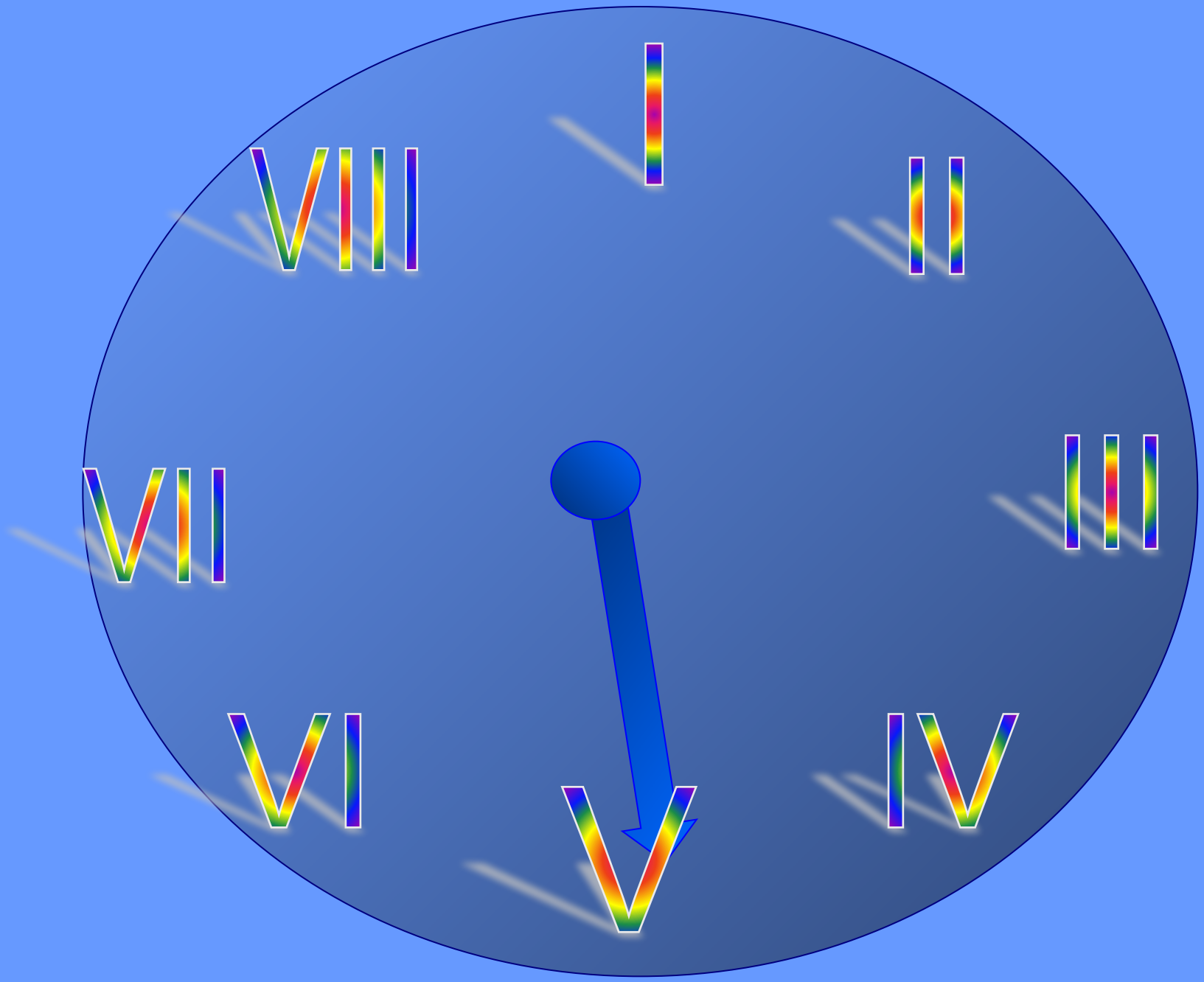
I
II
III
IV
V
VI
VII
VIII

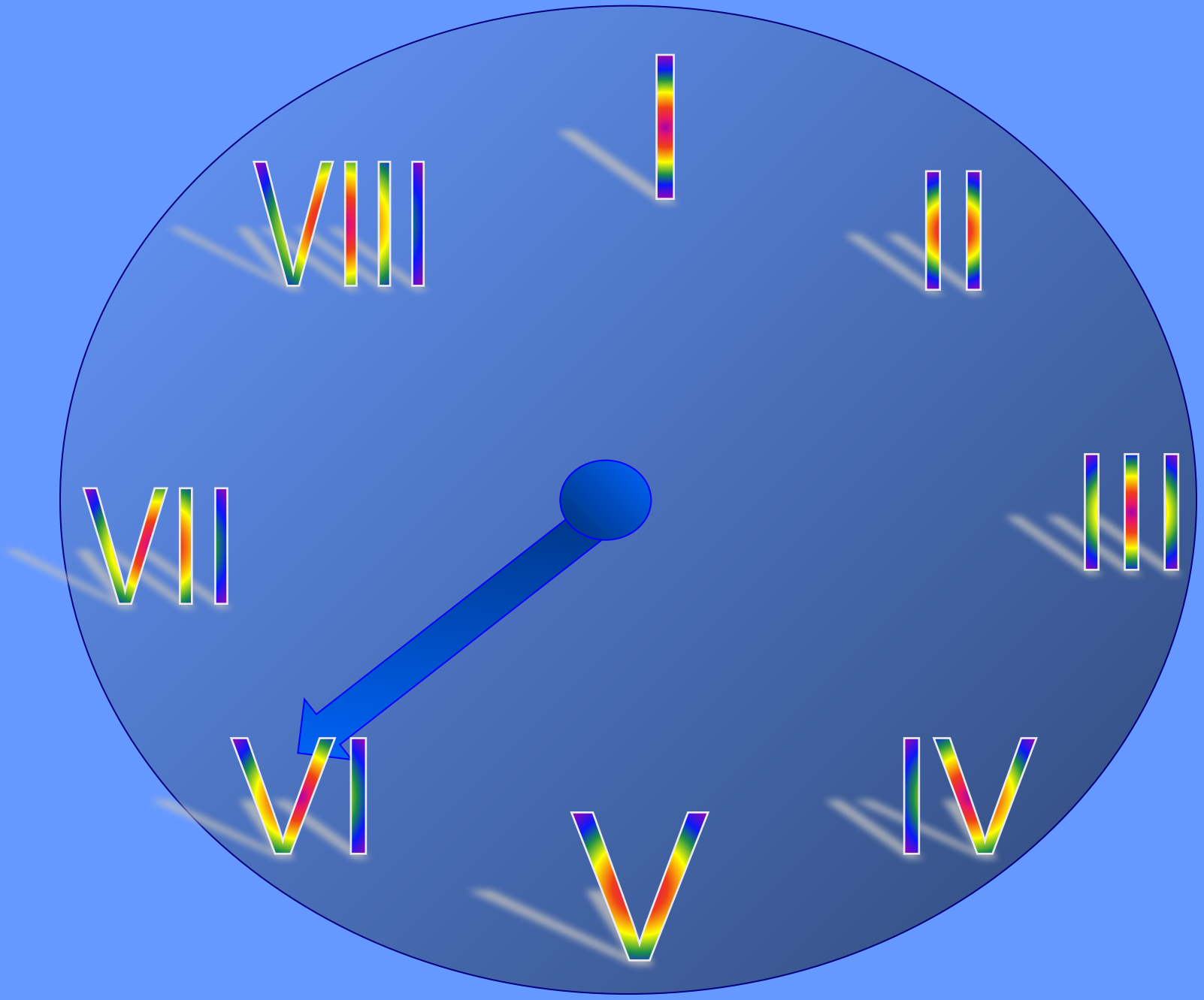
I
II
III
IV
V
VI
VII
VIII

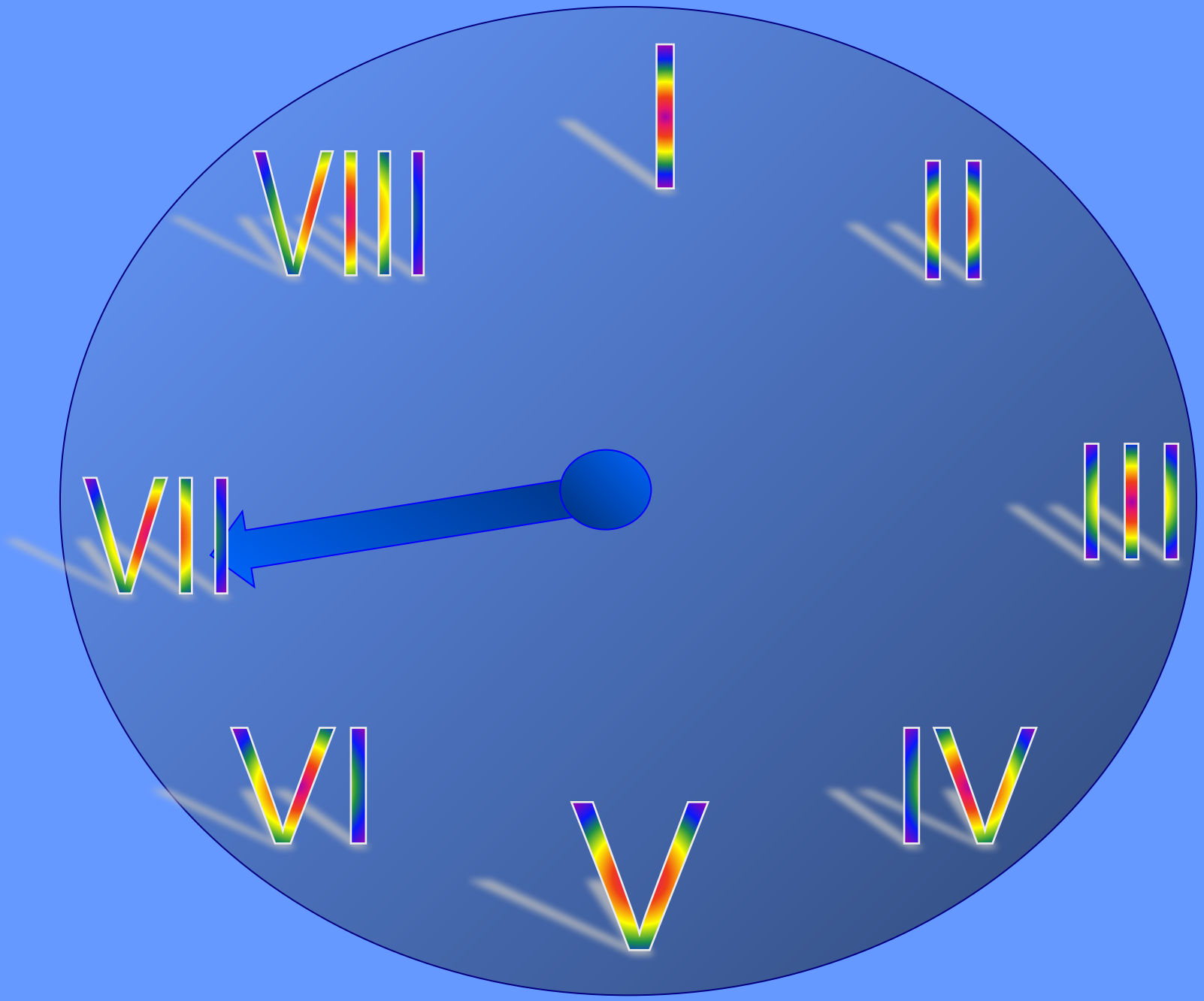
I
II
III
IV
V
VI
VII
VIII

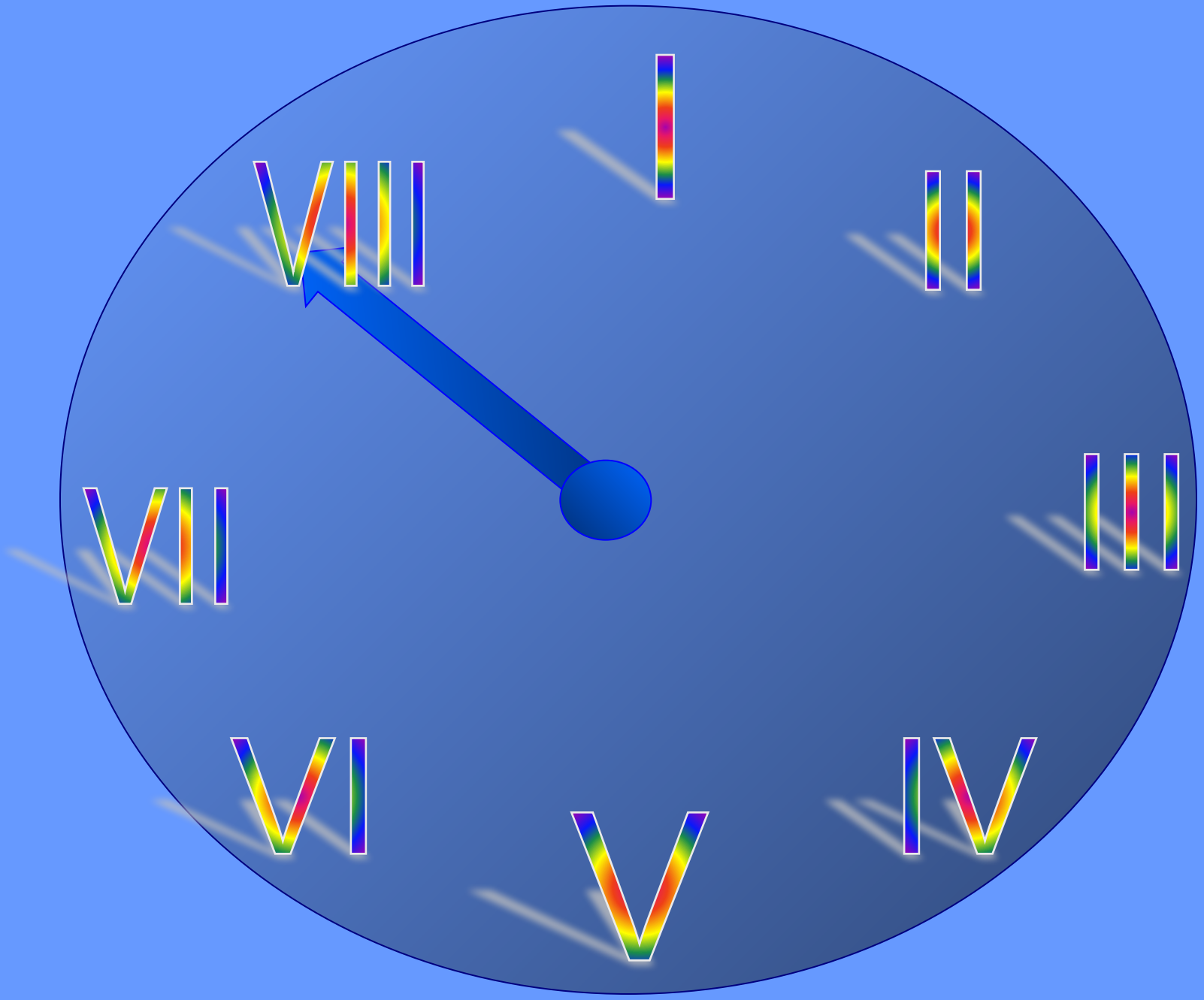
I
II
III
IV
V
VI
VII
VIII

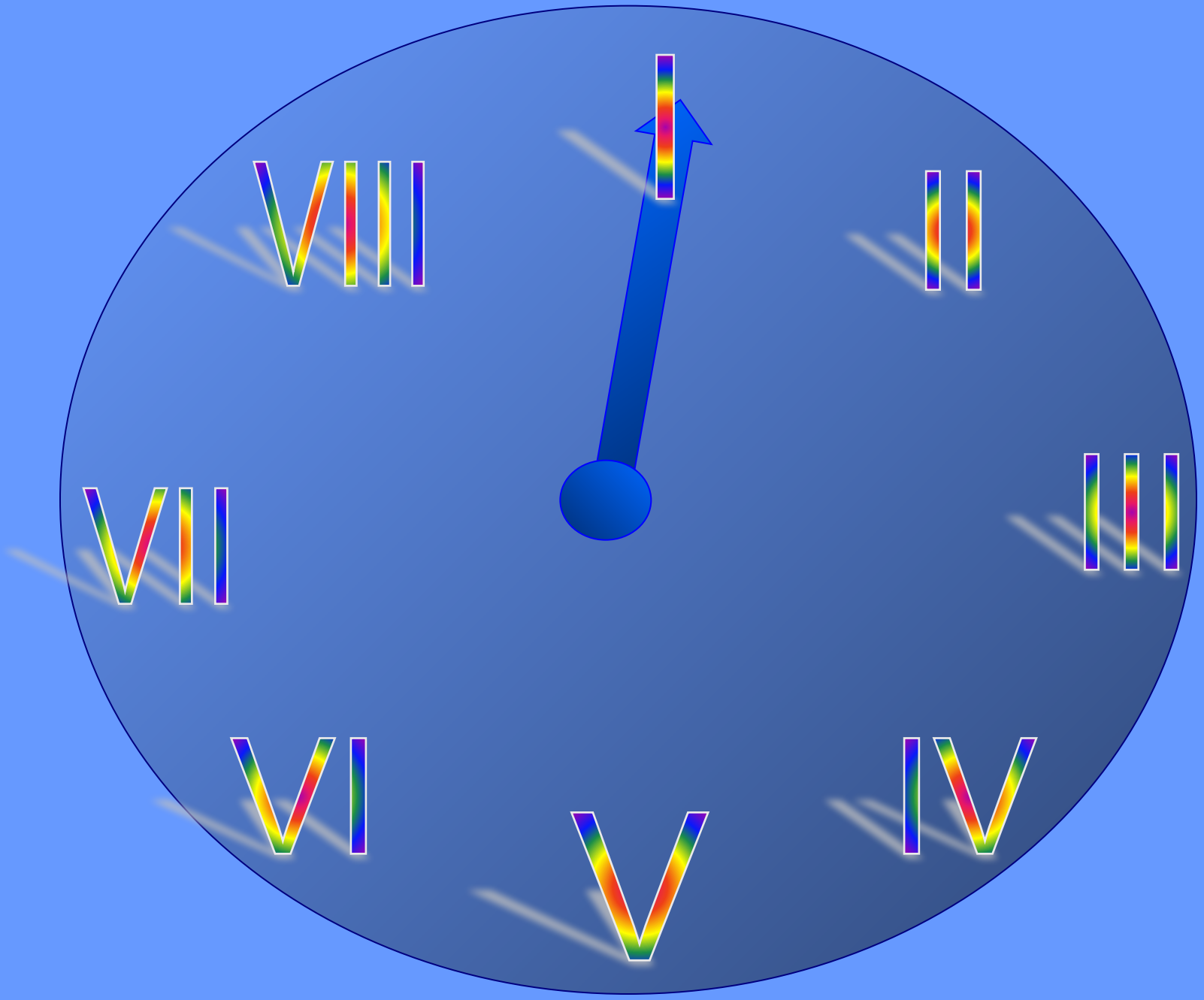
VIII
II
VII
III
VI
V
IV

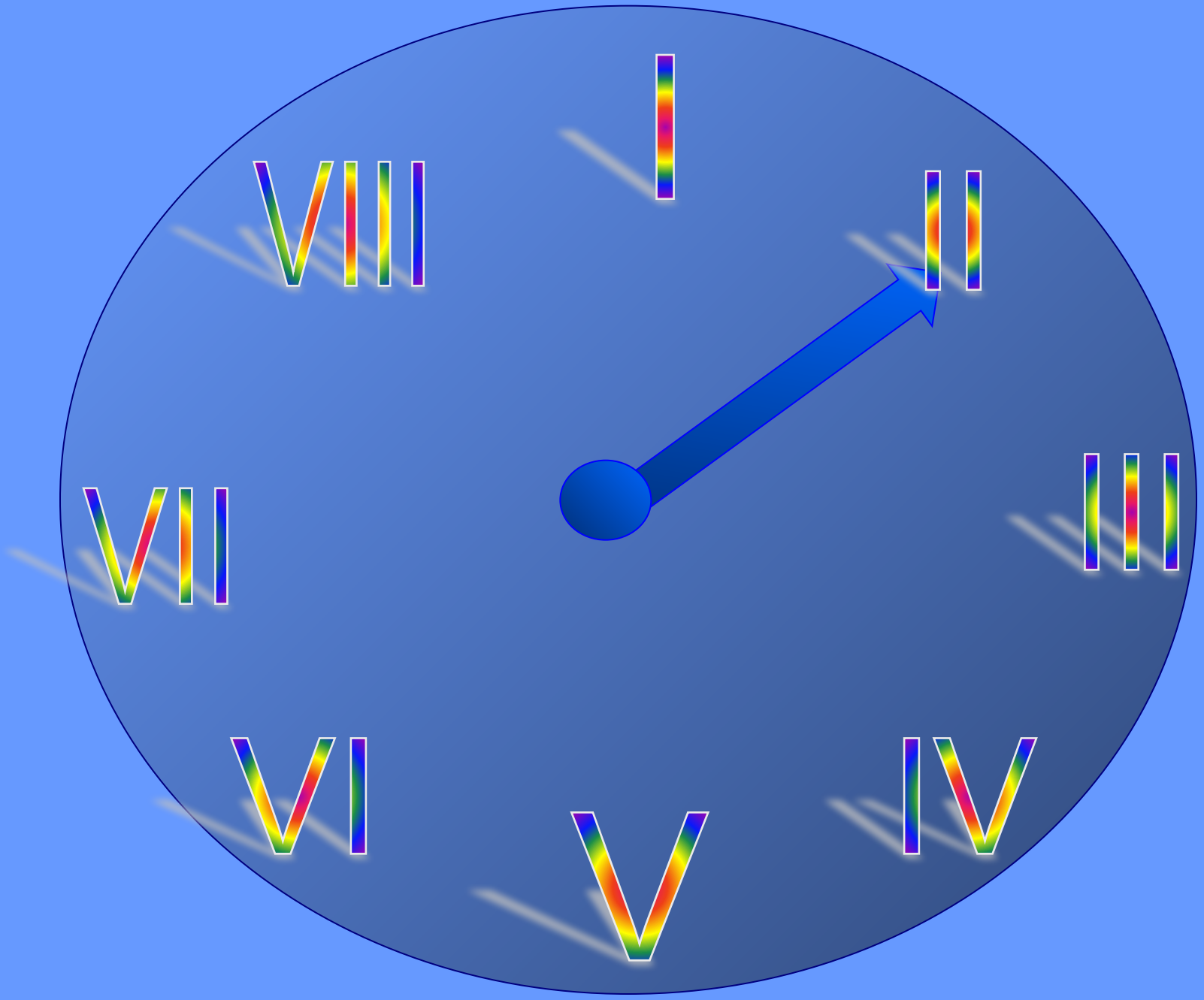
I
II
III
IV
V
VI
VII
VIII

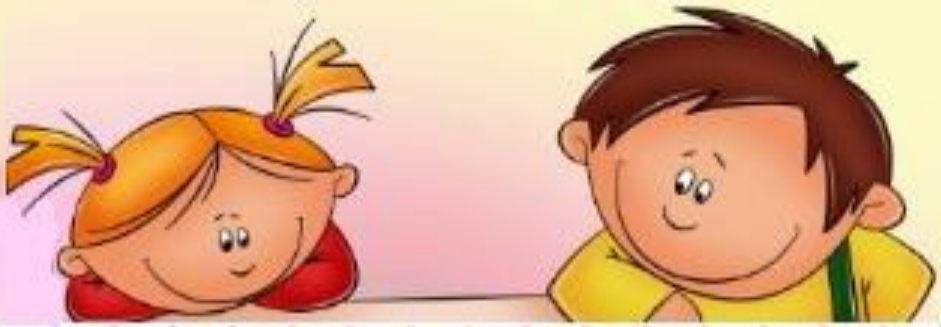

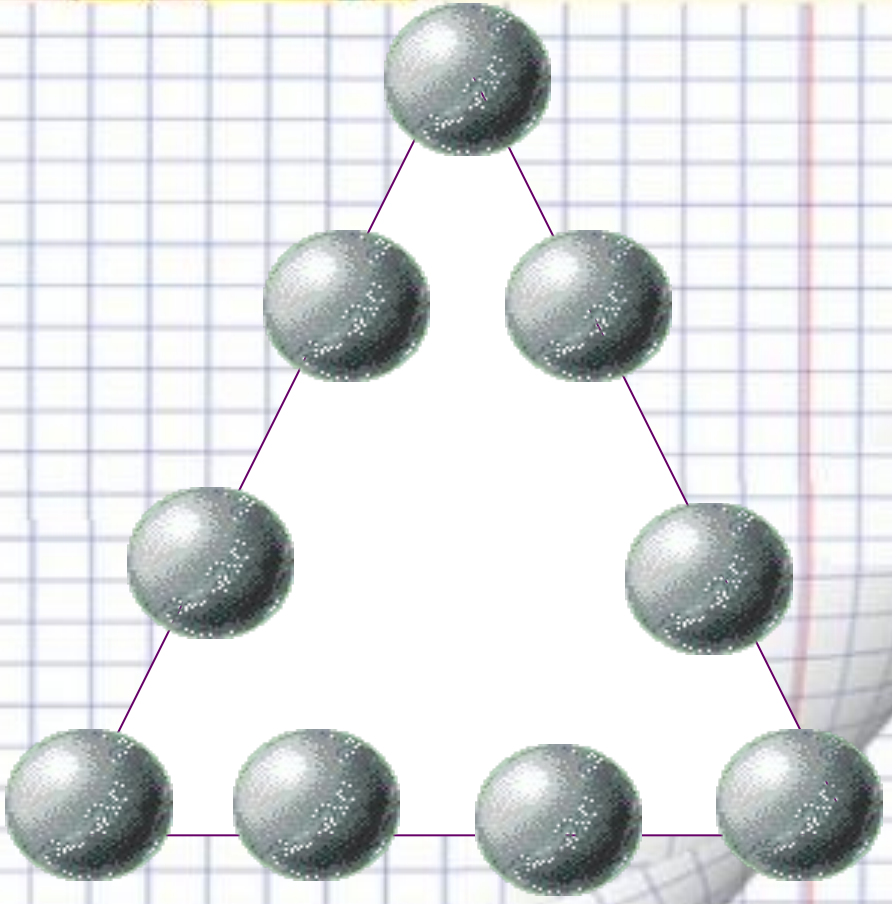

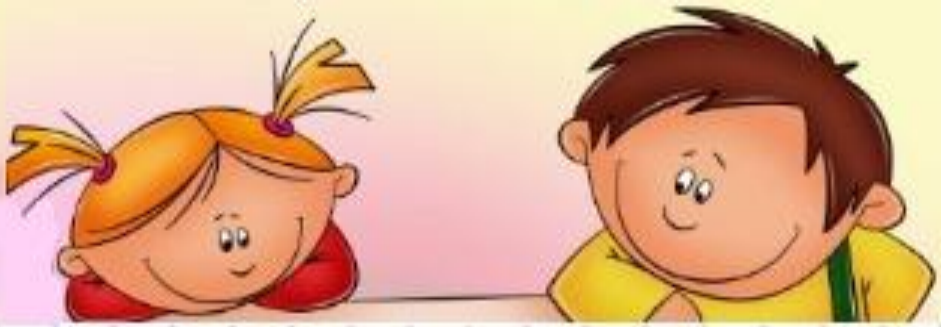

Расставь на шарах цифры от 1 до 9 так , чтобы их суммы на каждой из сторон треугольника были равны.

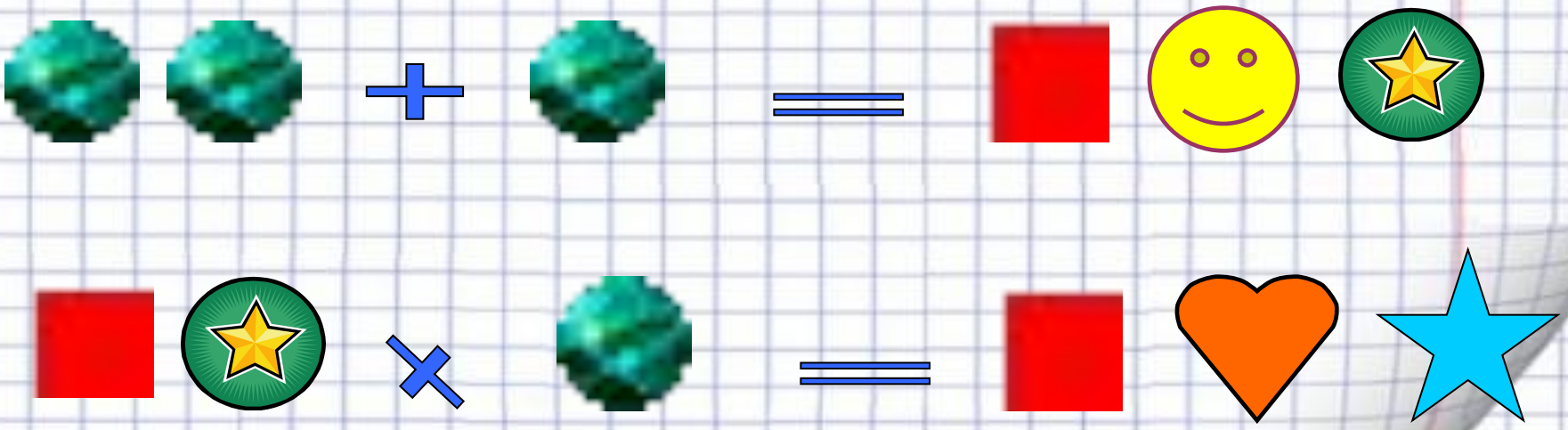

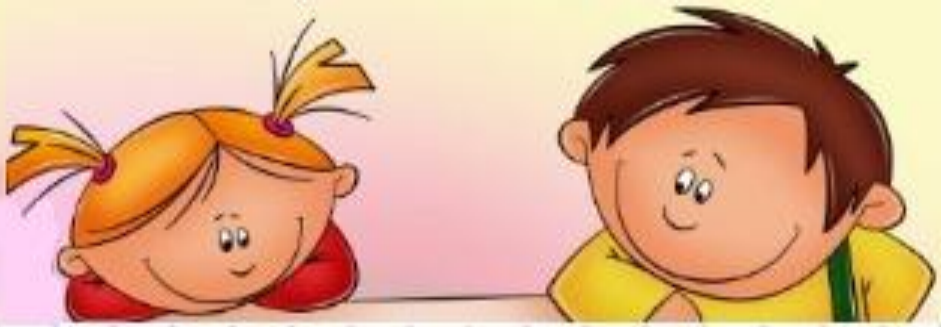

В этой зашифрованной записи одинаковые знаки обозначают одинаковые цифры от 0 до 9. Расшифруйте запись.

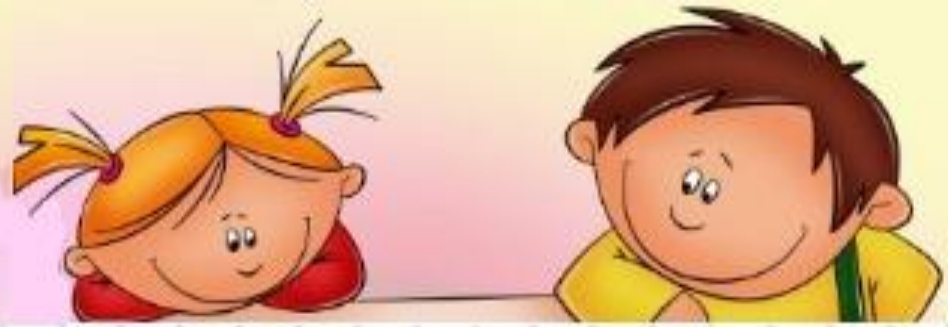

Перед вами стоят шесть стаканов: три с водой и три пустых. Дотроньтесь рукой лишь до одного стакана и добейтесь, чтобы пустые и полные стаканы чередовались.

■■■□□□

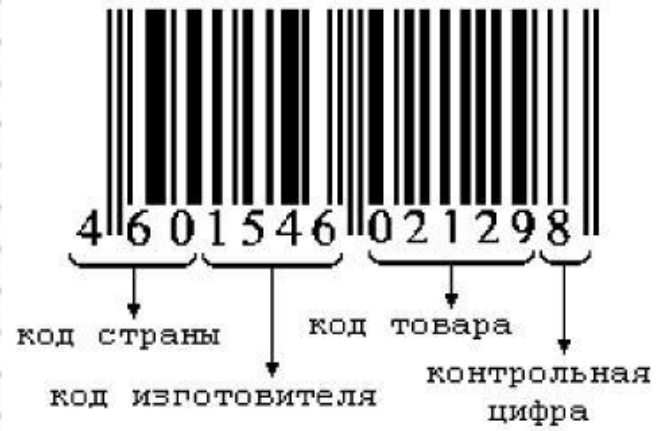

На все товары наносят штрих-код, который образован черными и белыми полосками, причем, крайние полосы черные. Черных полосок обычно 30, они бывают узкие и широкие. Число белых полос на 10 больше, чем узких черных. Сколько широких черных полос имеет такой штрих-код?

черный ящик

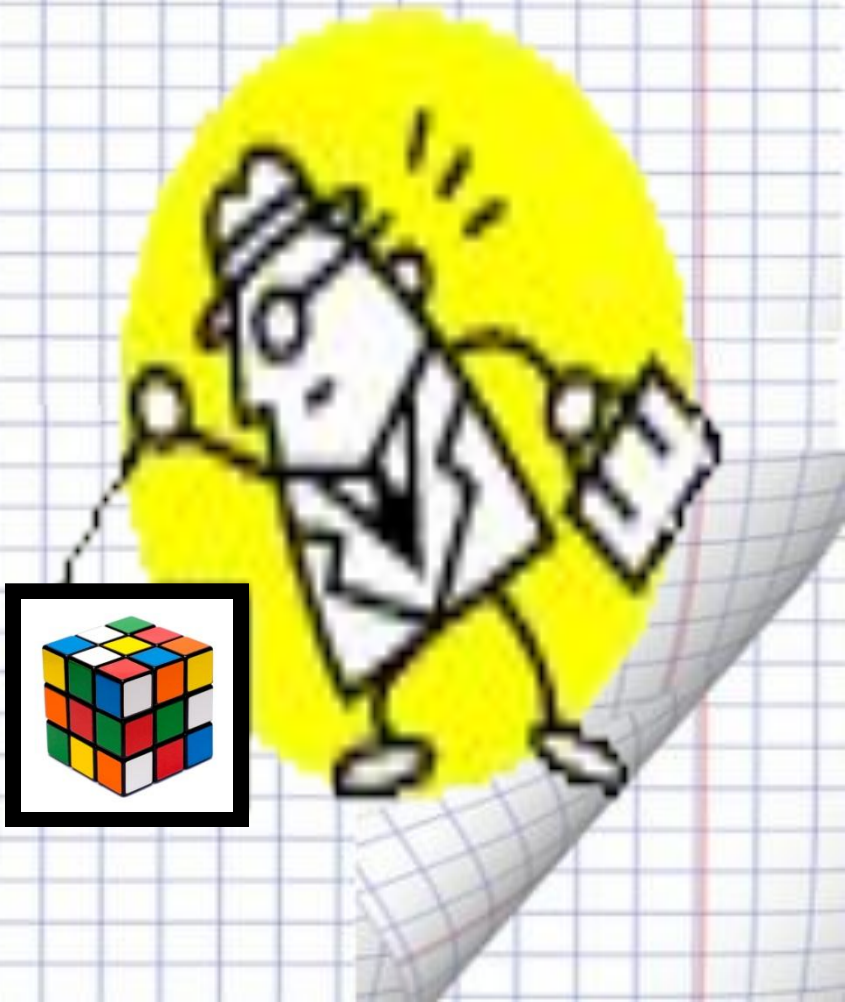

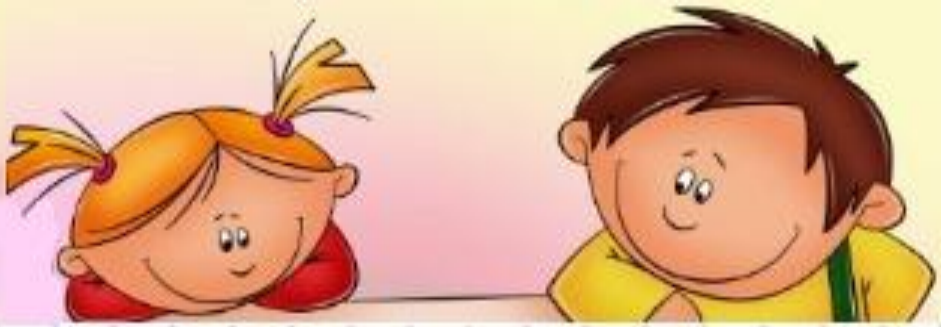

Угадай, что в черном ящике?

Подсказки:

1. Эту игру называют игрой века.
2. Она носит имя создателя.
3. Она удобный спутник в дороге.

17	4	21	11	5
12	16	1	23	8
20	9	25	13	18
2	22	6	24	3
14	7	19	10	15

Т	Я	У	А	Т
Й	И	Р	Н	Д
Р	А	!	Т	Ь
Е	Ж	А	О	Б
Е	.	Д	В	Ж

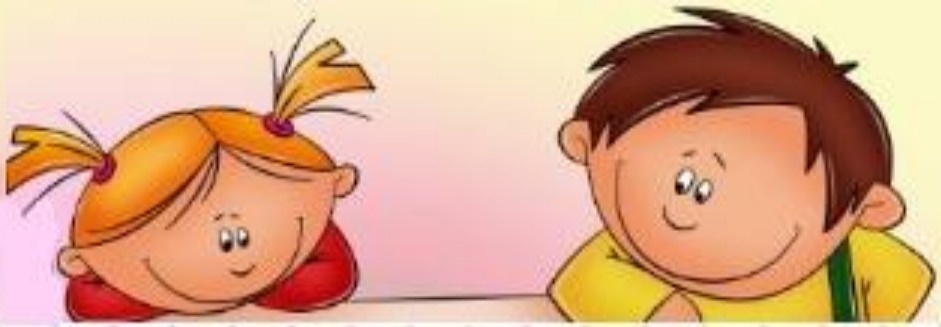

У щенят и утят 42 ноги и голов 12. Сколько щенят и сколько утят?

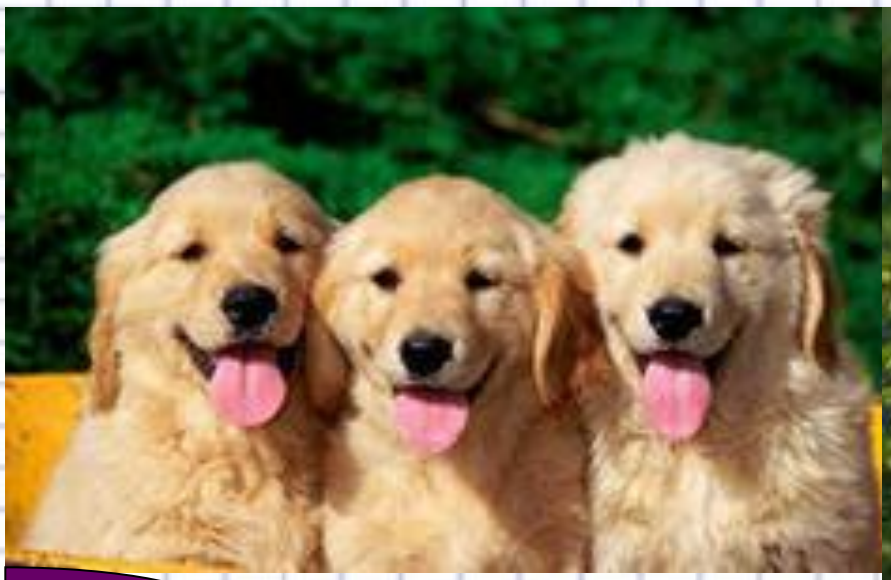

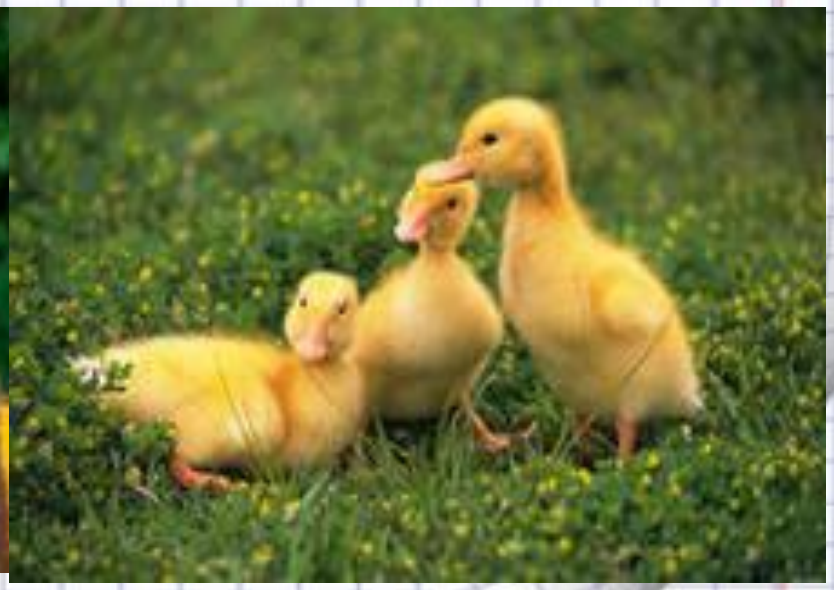

Пути - дороги

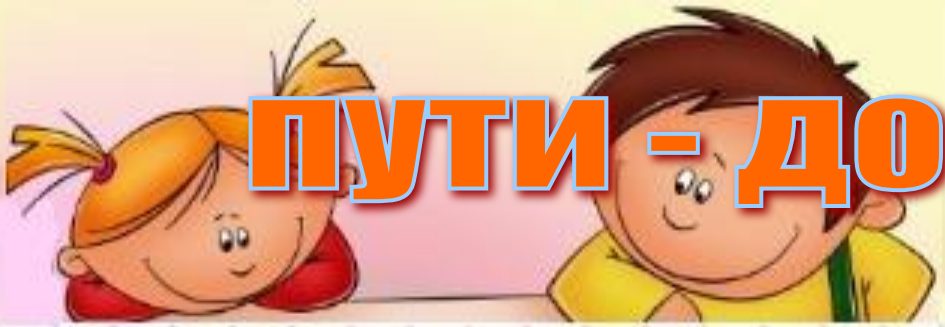

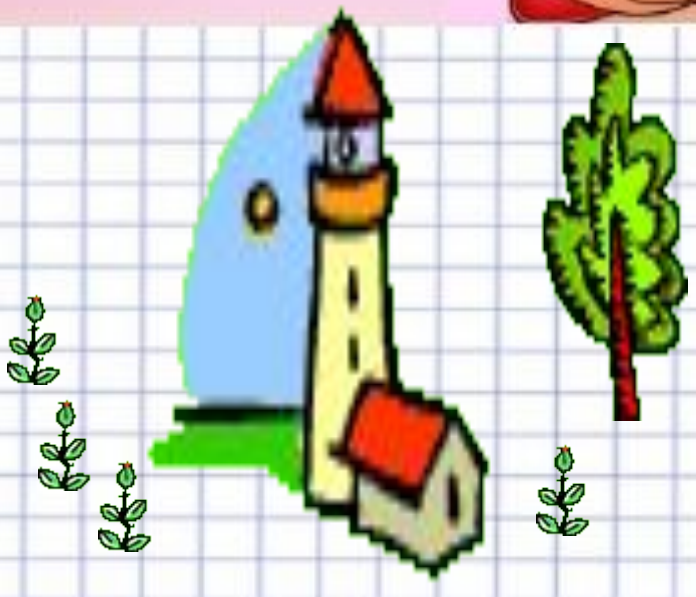

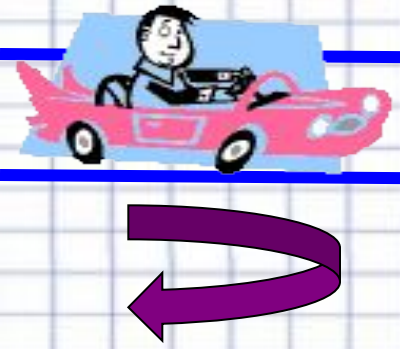

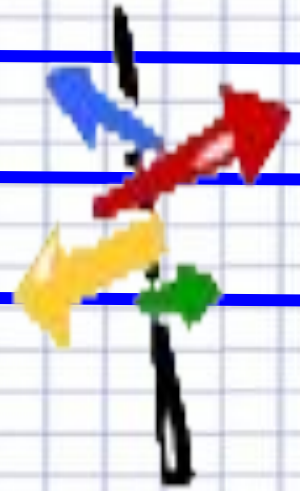

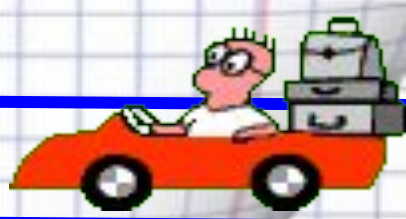

Из Москвы и Санкт- Петербурга одновременно навстречу друг другу выехали два автомобиля. Они двигались равномерно, без остановок со скоростями 80км/ч и 95км/ч. Какое расстояние будет между ними за один час до встречи?

Спасибо за игру!

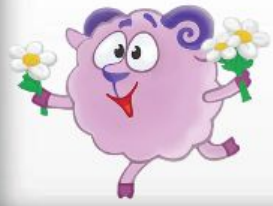

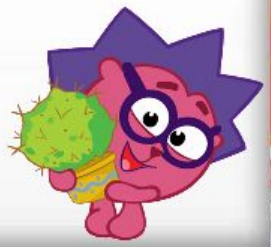