Отрезок.
Длина отрезка.

Автор: Титкина Татьяна Константиновна
учитель математики
Слободского филиала
МБОУ Старожиловская СОШ
2015

http://linda6035.ucoz.ru/

Тип урока: урок объяснения нового материала и первичного закрепления знаний.

Цели урока:

дидактические:

знакомство с историей возникновения геометрии;

введение понятий “точка”, “отрезок”, “длина отрезка”

введение понятий “лежать между” (“лежать на”) для точек отрезка;

обучение решению задач по данной теме;

практическое применение полученных знаний;

развивающие:

формирование правильной математической речи;

развитие творческой и мыслительной деятельности;

формирование навыков самостоятельной работы;

воспитательные:

активизация познавательной и творческой активности учащихся.

http://linda6035.ucoz.ru/

Появление и развитие геометрических знаний

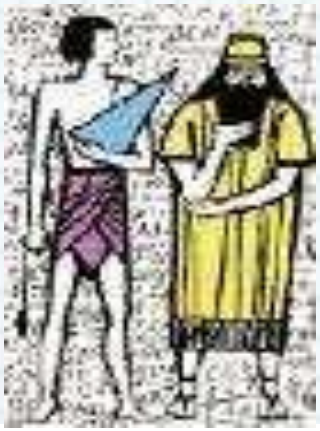

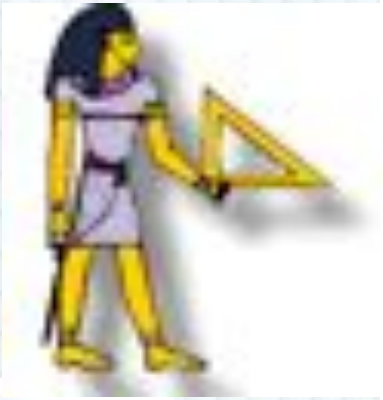

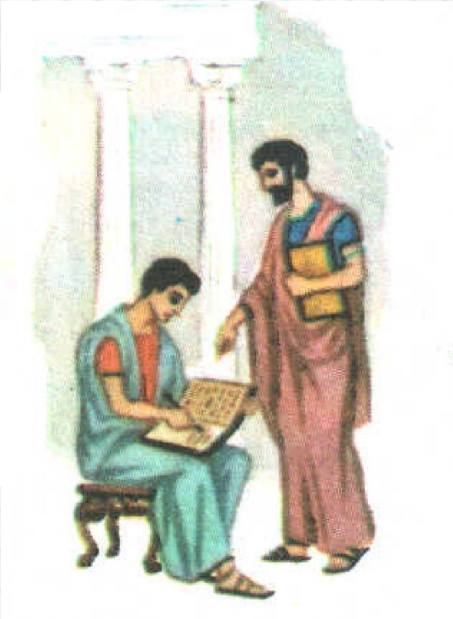

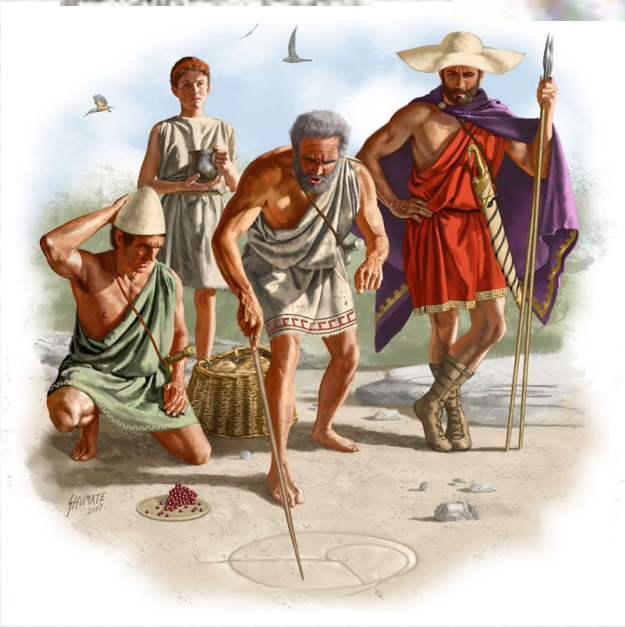

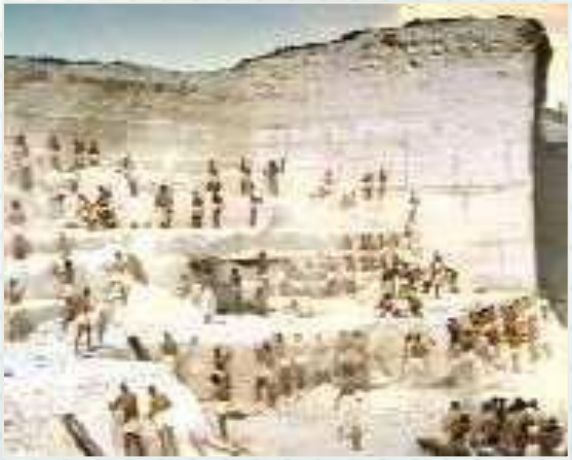

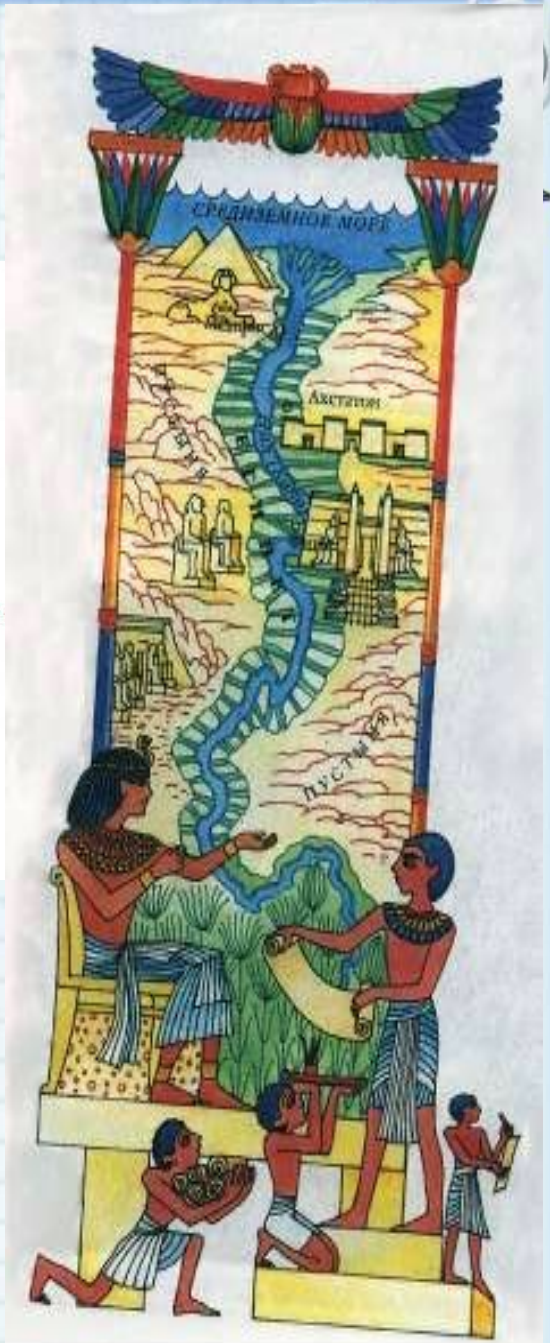

http://linda6035.uccz.ru/

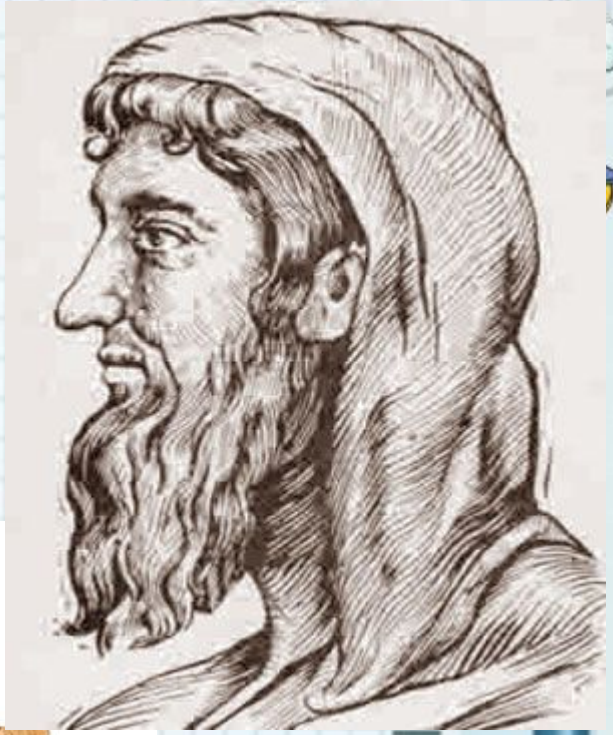

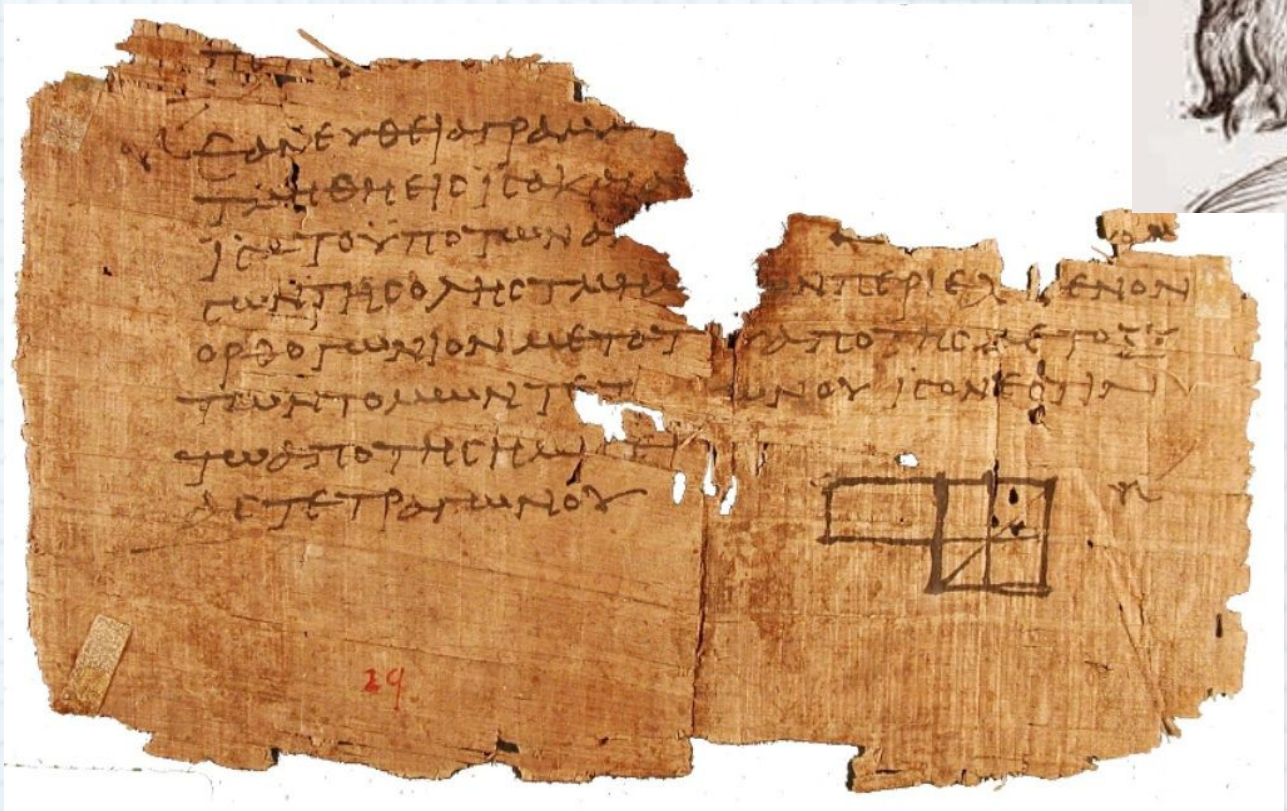

Фрагмент папируса с текстом "Начал" Евклида.

http://linda6035.uccz.ru/

Геометрия – наука, занимающая изучением геометрических фигур

Планиметрия

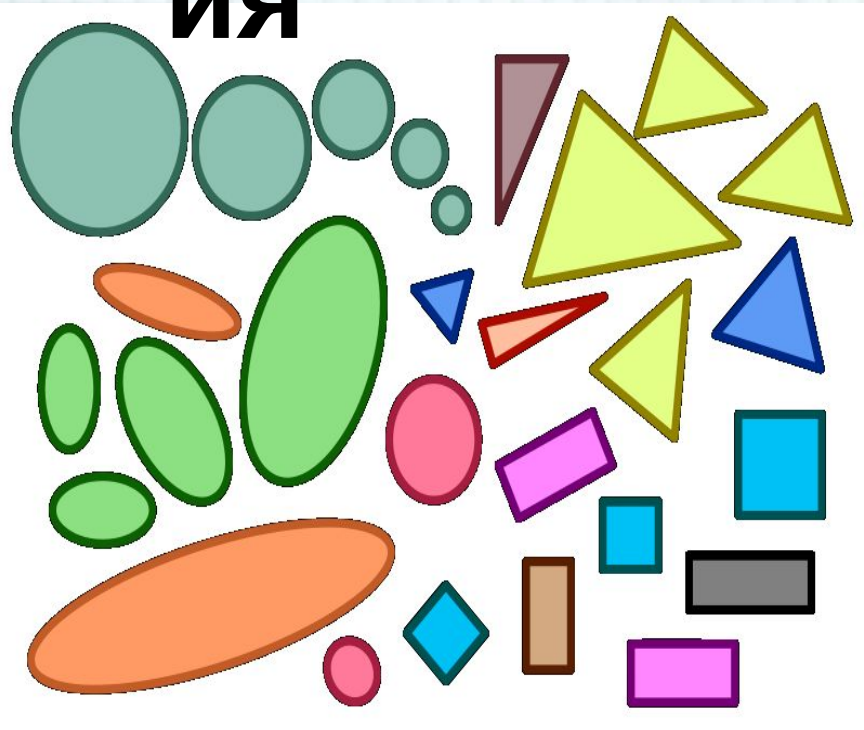

Стереометрия

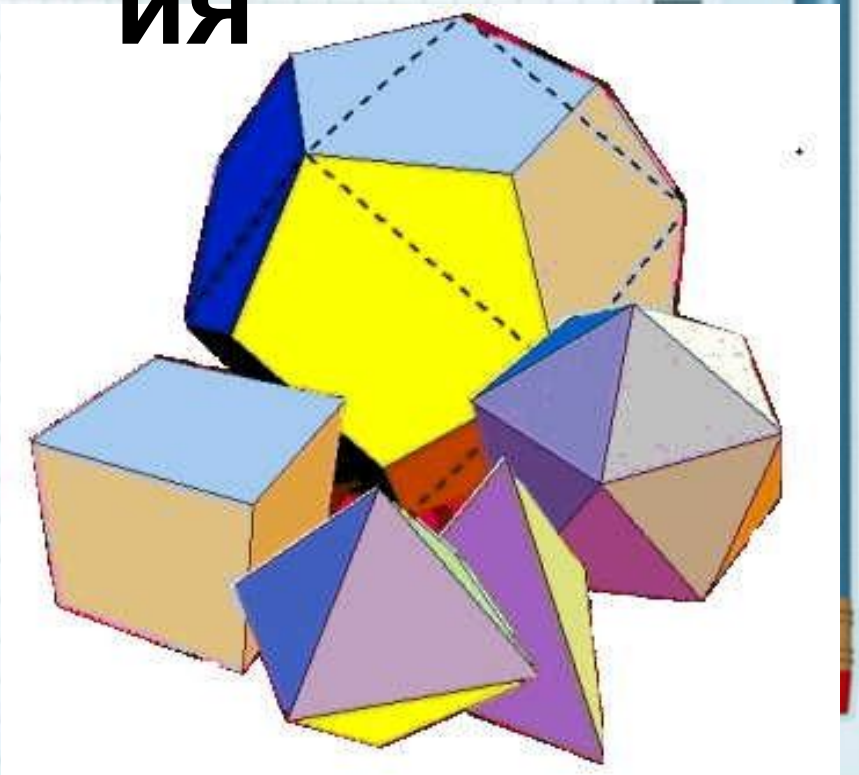

http://linda6035.ucoz.ru/

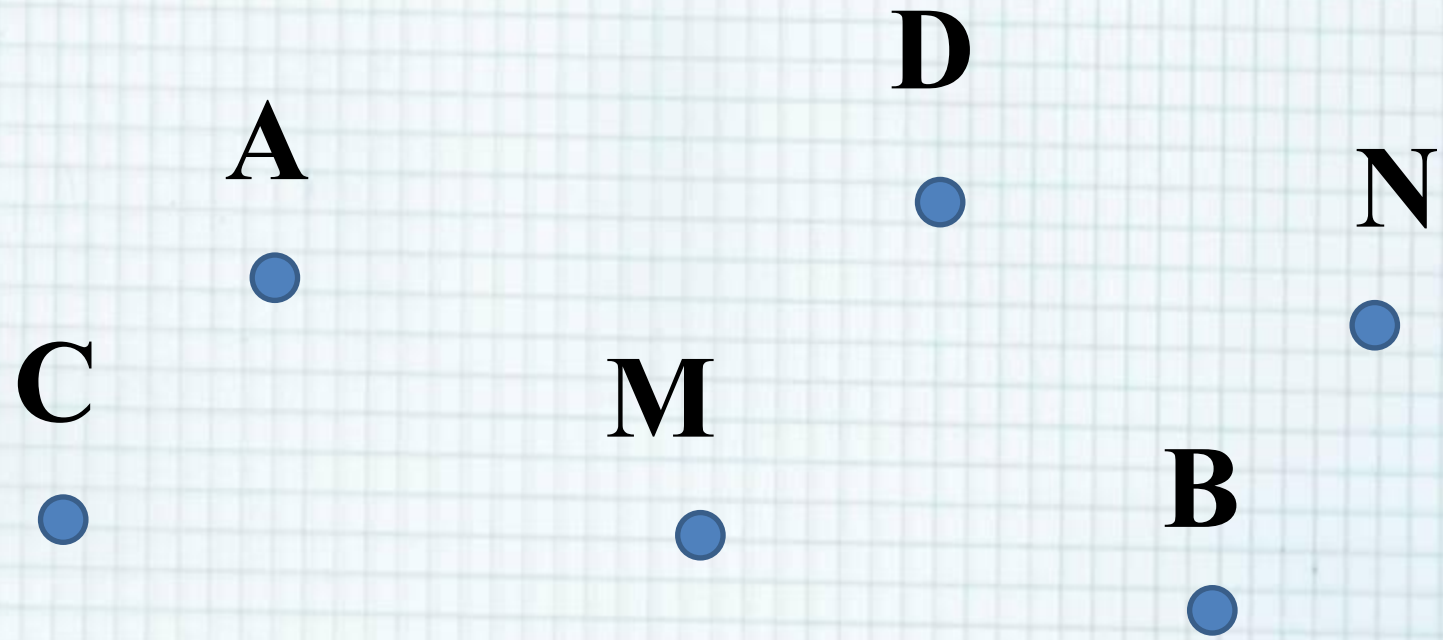

Точка – основное геометрическое понятие

Точки обозначаются большими буквами латинского алфавита

http://linda6035.ucoz.ru/

Отрезок АВ

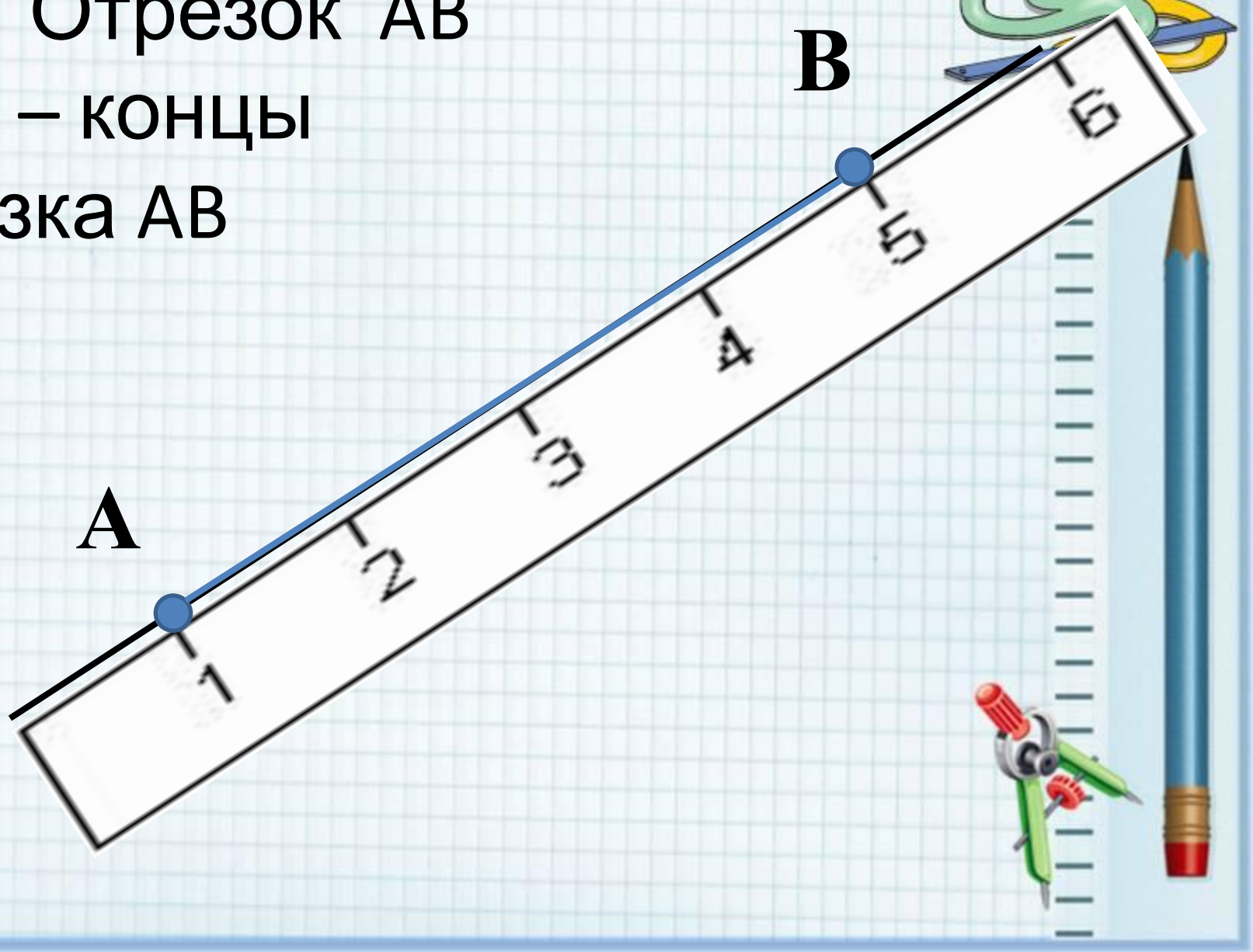

А и В – концы отрезка АВ

http://linda6035.uccz.ru/

Измерение длины отрезка

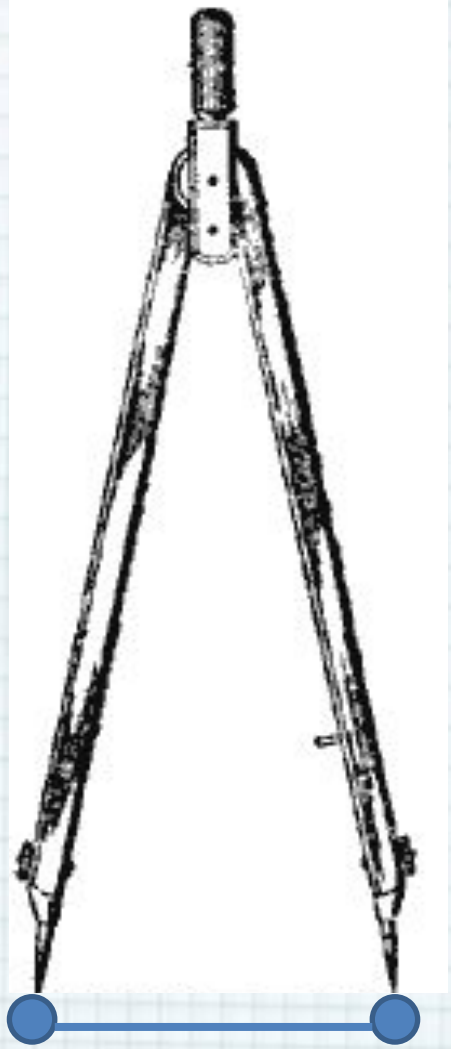

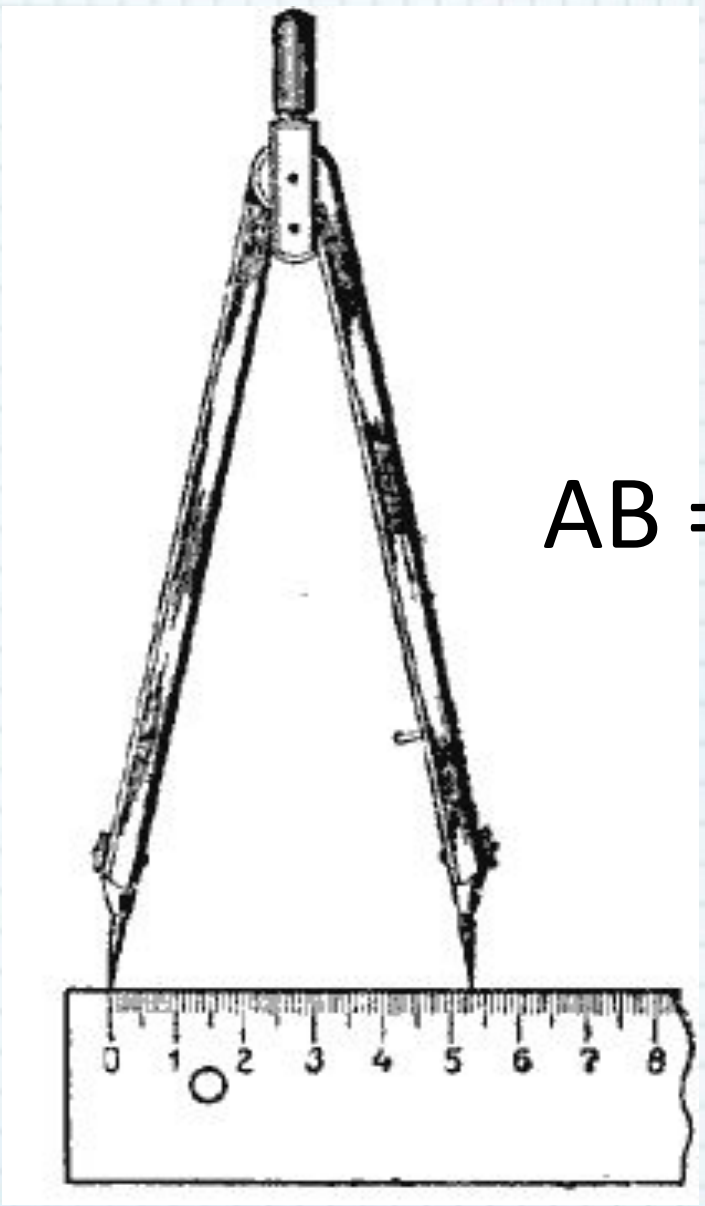

AB = 5см 3 мм

http://linda6035.uccz.ru/

Измерение длины отрезка

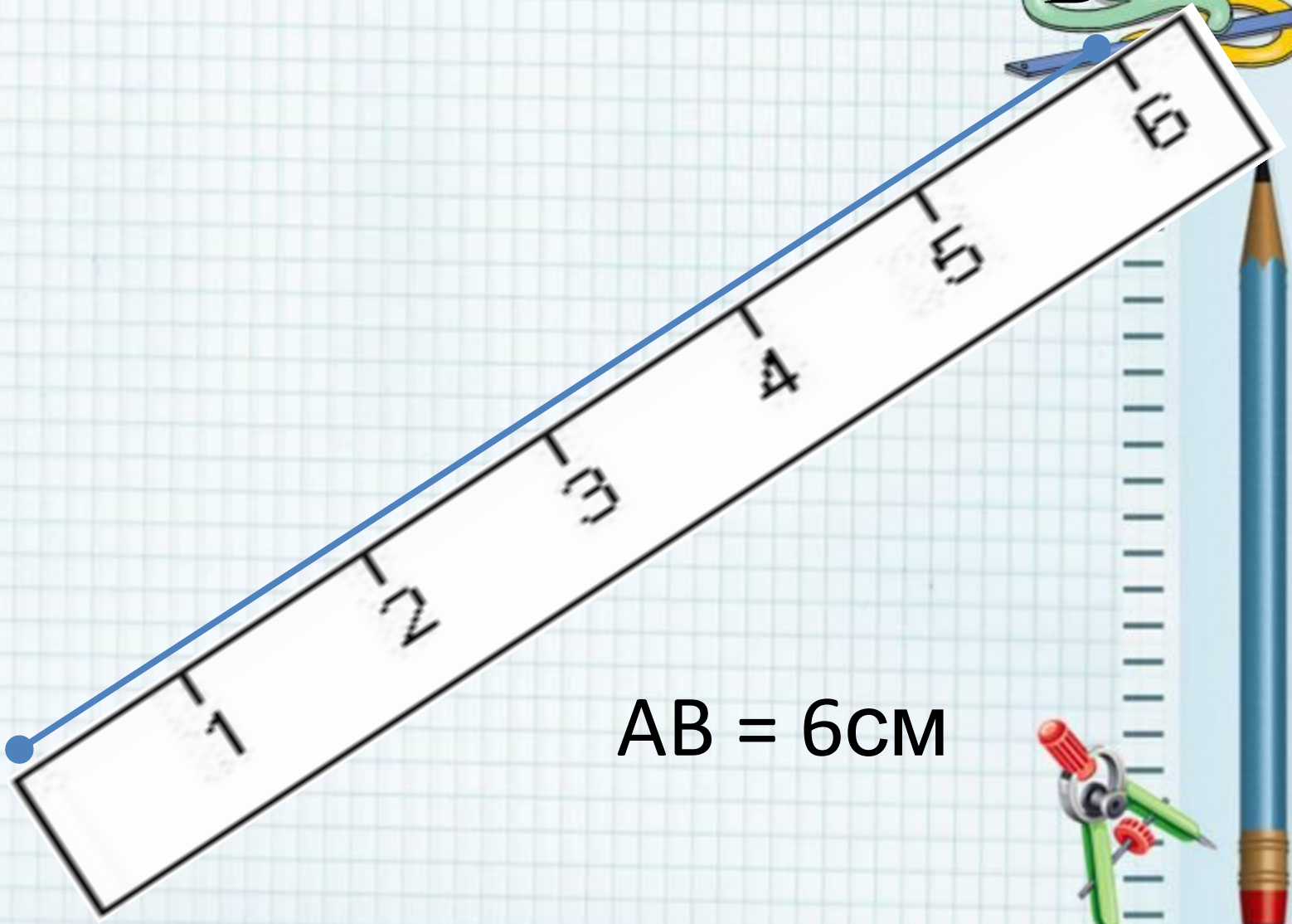

AB = 6см

http://linda6035.uccz.ru/

Единицы измерения длины

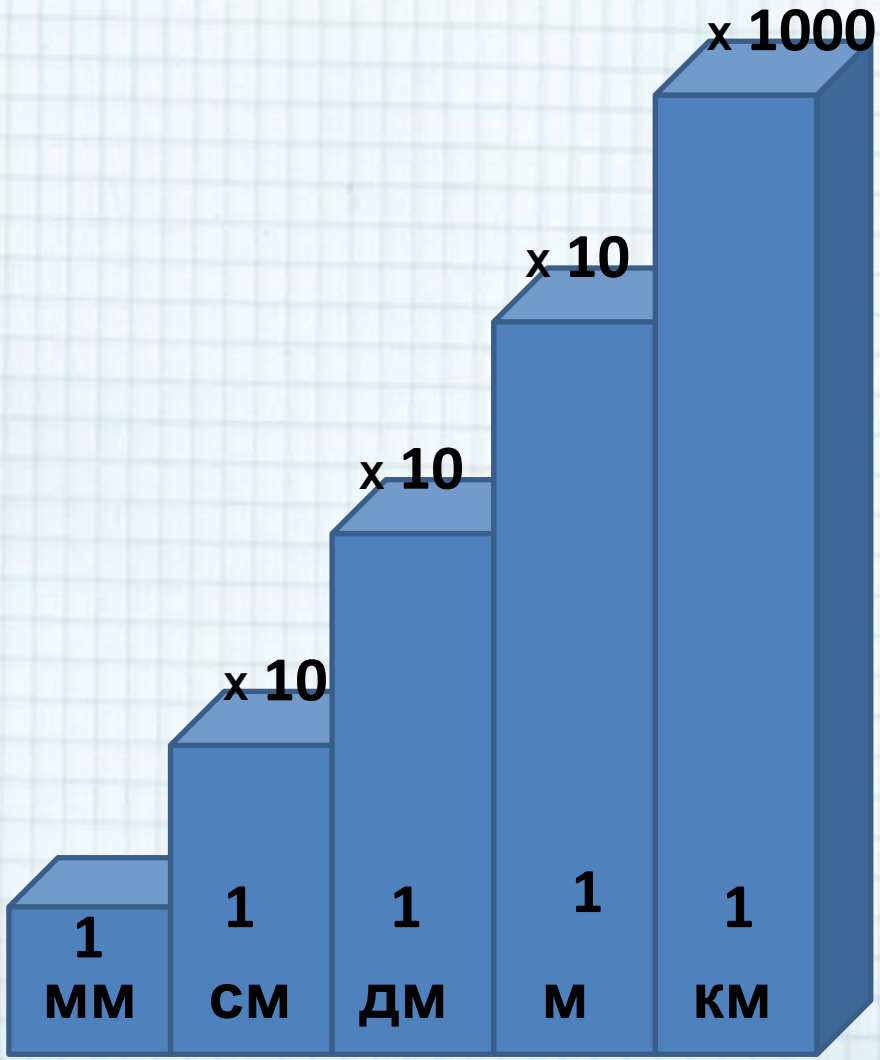

1 см = 10 мм

1 дм =10 см

1 м = 10 дм

1 км = 1000 м

http://linda6035.ucoz.ru/

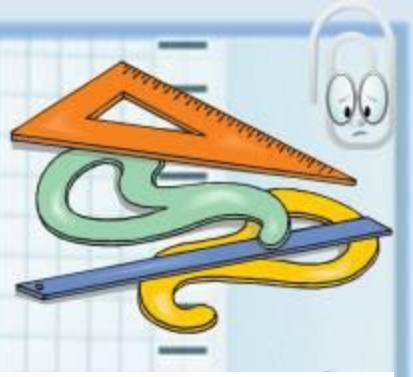

Выразите в сантиметрах

8 дм 6 см; 40 мм; 3 м 5 см

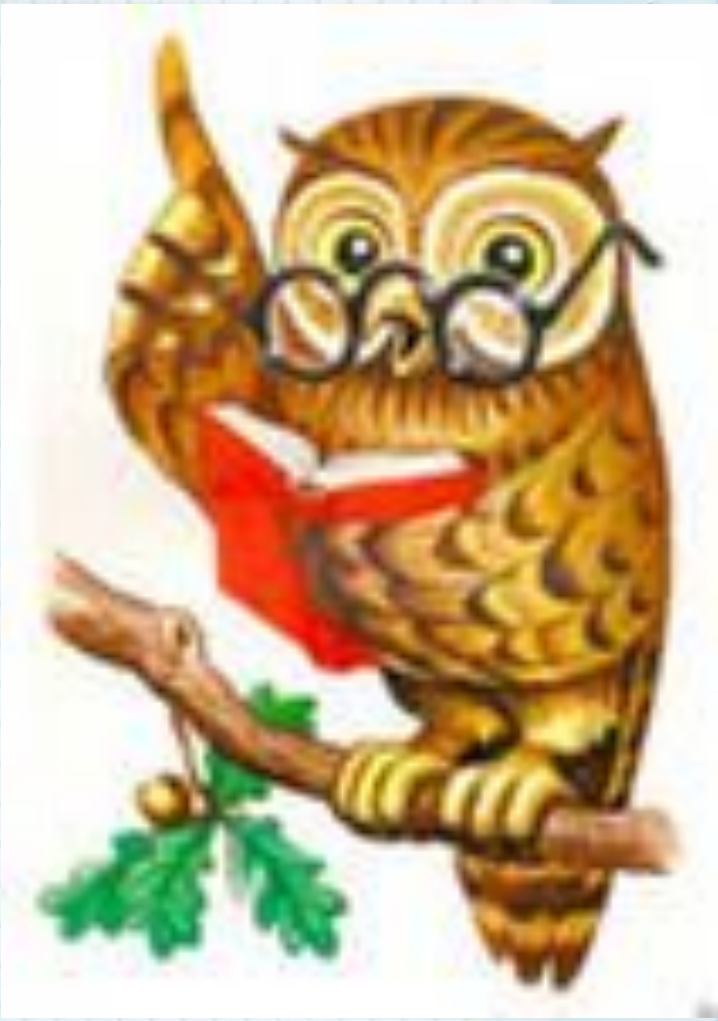

Выразите в метрах

3 км 300м; 7 км 90 м

8 дм 6 см = 86 см

40 мм = 4 см

3 м 5 см = 350 см

3 км 300м = 3300 м

7 км 90 м = 7090 м

http://ln...uccz.ru/

Запишите в тетрадь ответы на вопросы:

- Какие точки лежат на отрезке AB?
- Какие точки не лежат на отрезке AB?
- Какие точки лежат между точками C и D?
- Какие точки лежат между точками N и M?
- Сколько отрезков на рисунке?

http://linda6035.ucoz.ru/

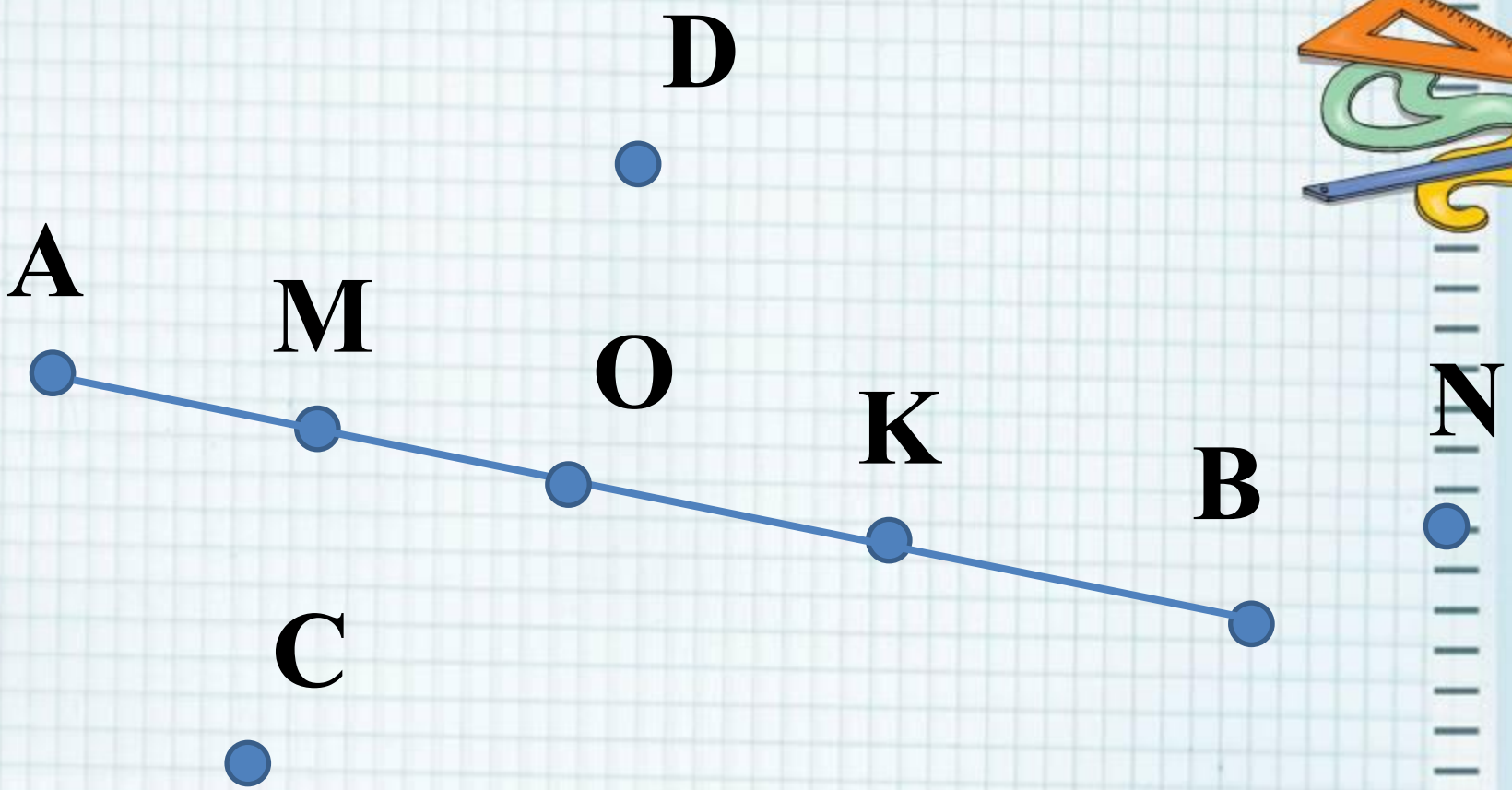

$M \in AB$ $\quad$ $C \notin AB$

$K \in AB$ $\quad$ $D \notin AB$

$O \in AB$ $\quad$ $N \notin AB$

http://linda6035.ucoz.ru/

- N, C, P, O, D, M
- K, H, L, T, Q, G
- P, O
- C,P,O,D
- 28

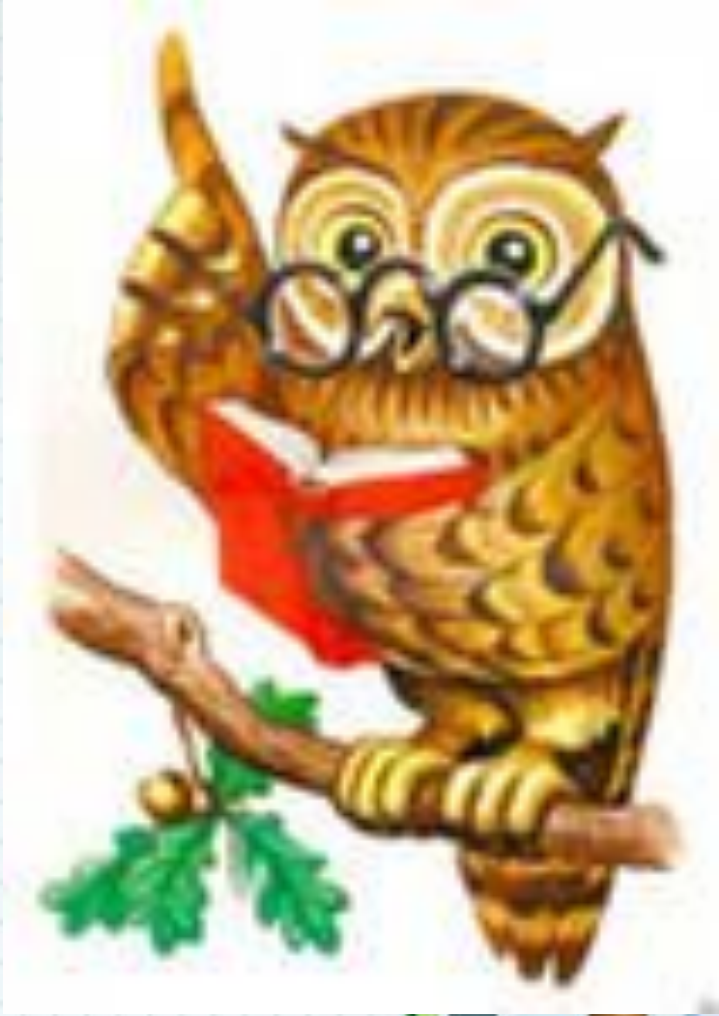

http://linda6035.ucoz.ru/

Домашнее задание

- Творческая работа: подготовить проект на тему:

«Единицы измерения Древней Руси»

- № 31, 42, 41, 46

http://linda6035.ucoz.ru/