Число 5. Сравнение чисел.

РАЗМИНКА

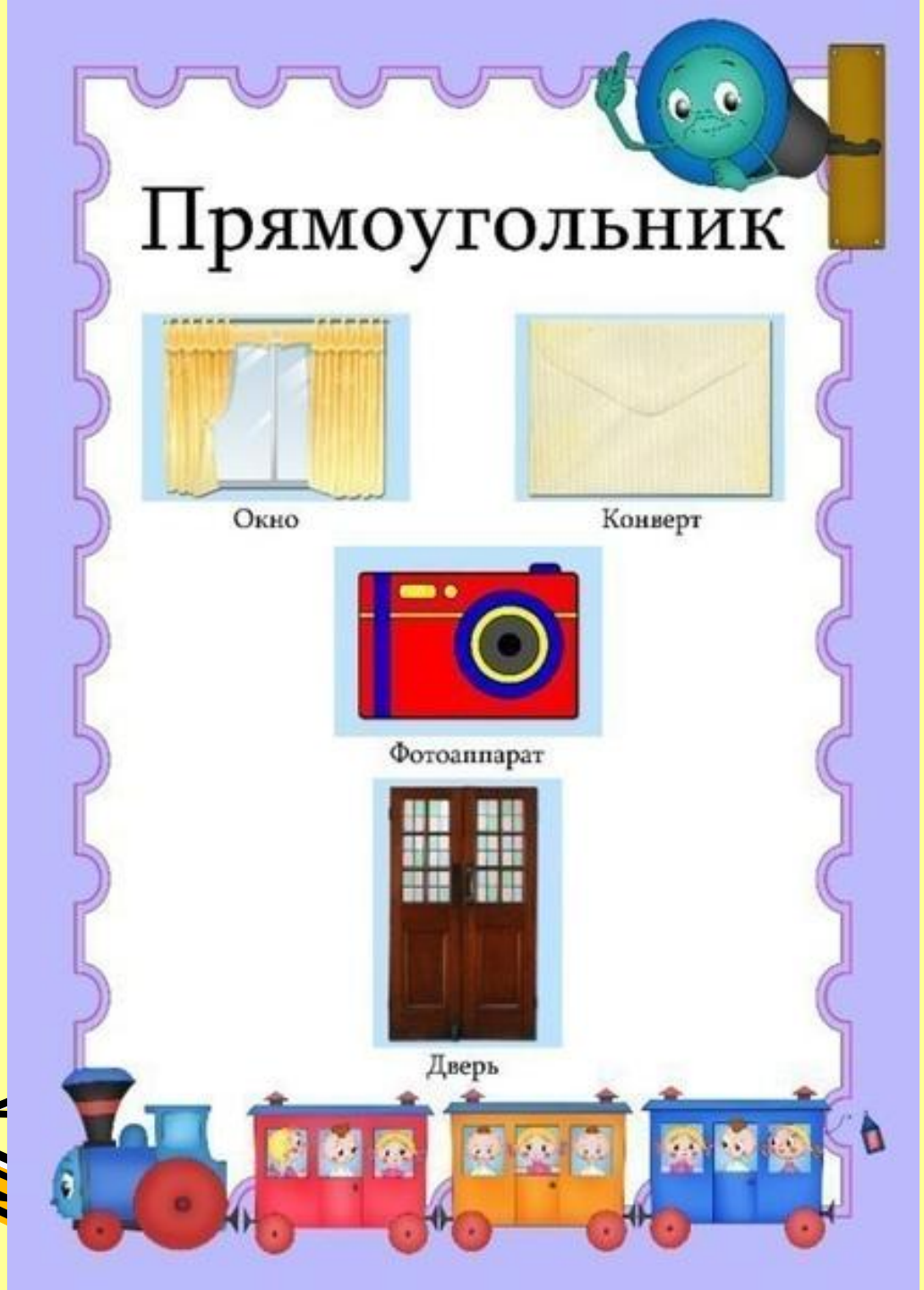

1.Покажи прямоугольник
2.Назови предметы прямоугольной формы

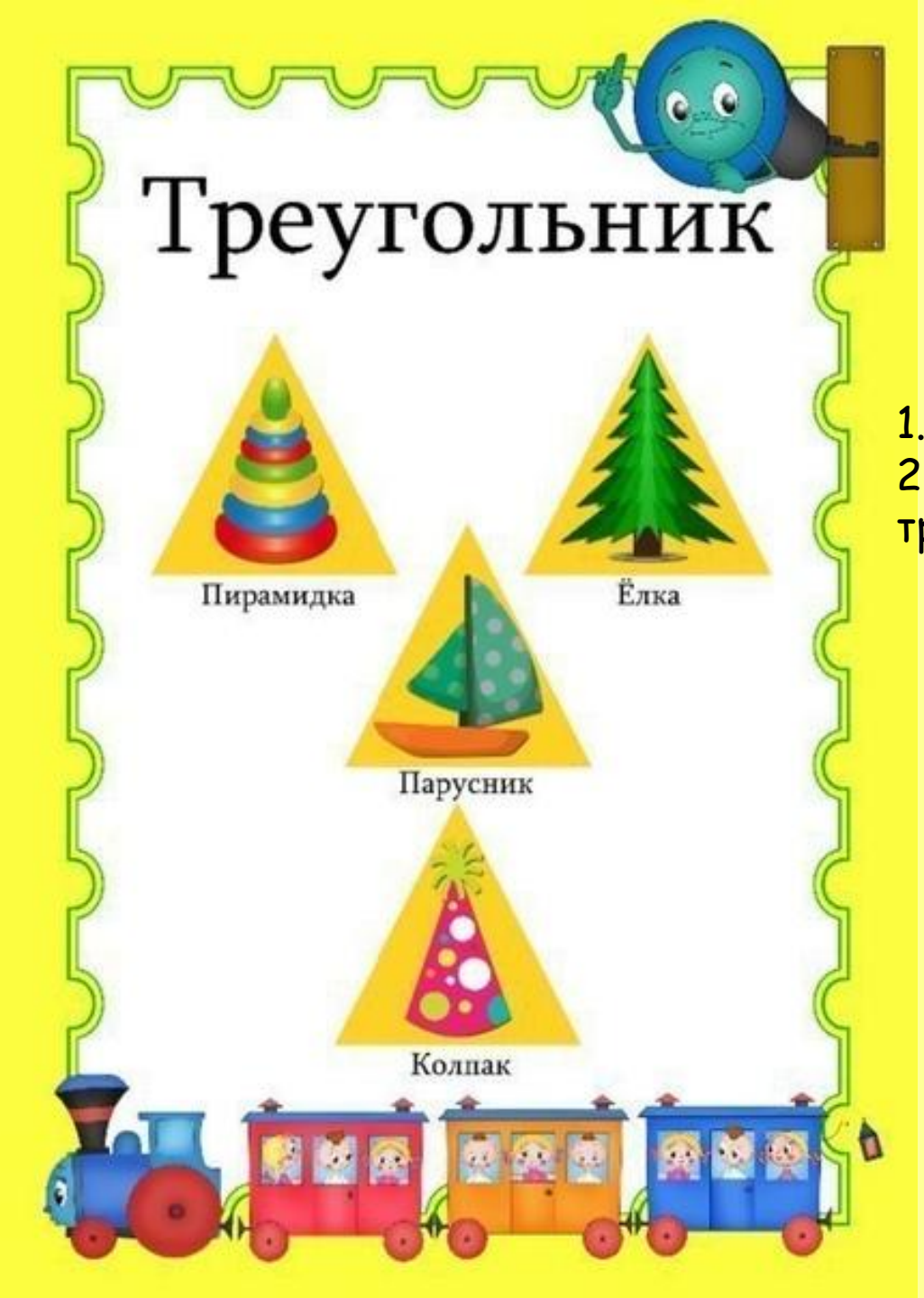

1.Покажи треугольник
2.Назови предметы треугольной формы

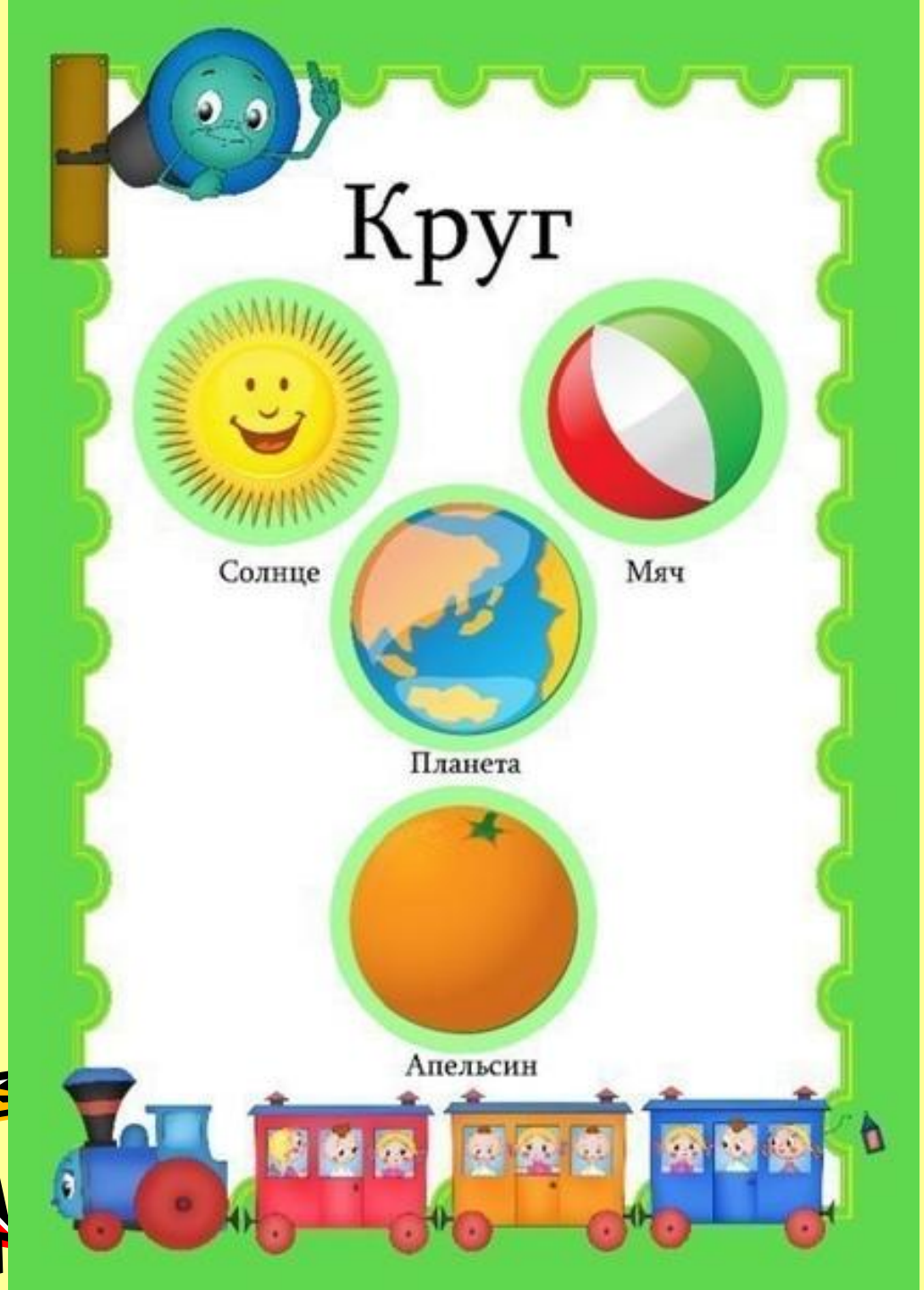

1.Покажи круг
2.Назови предметы круглой формы

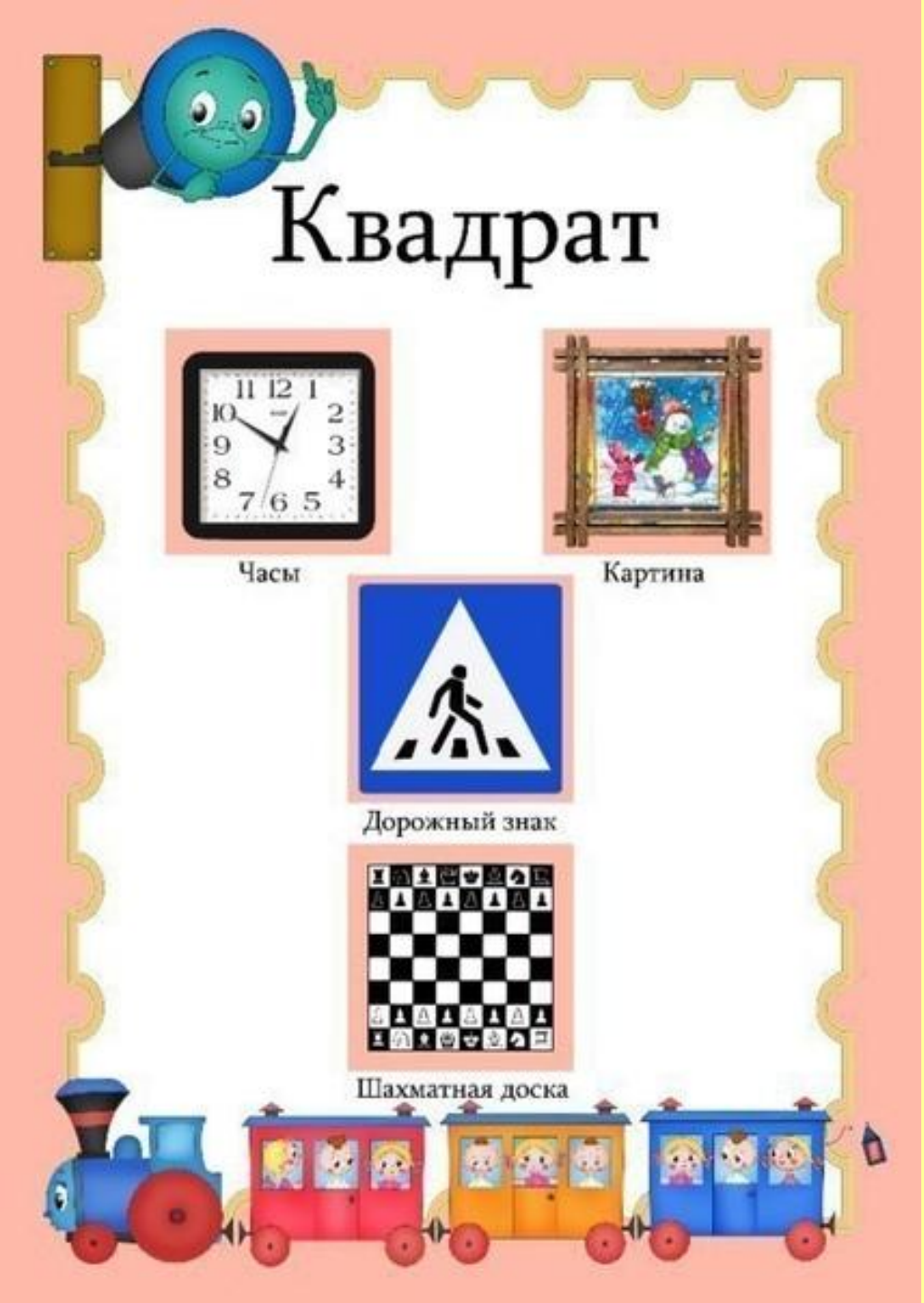

1.Покажи квадрат
2.Назови предметы
Квадратной формы

ПРЯМОЙ СЧЁТ

1 2 3 4 5

ОБРАТНЫЙ СЧЁТ

5 4 3 2 1

СОСЧИТАЙ

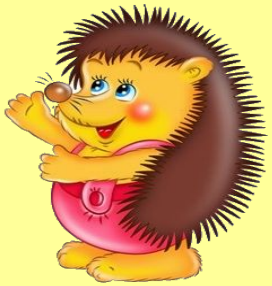

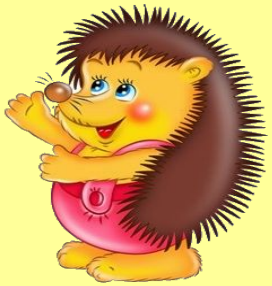

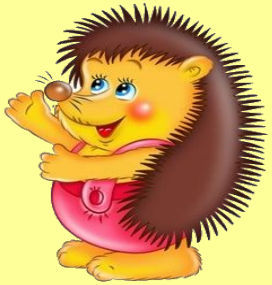

3

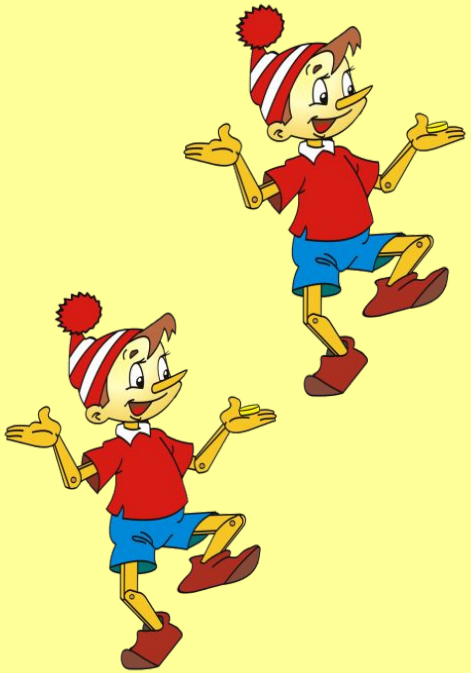

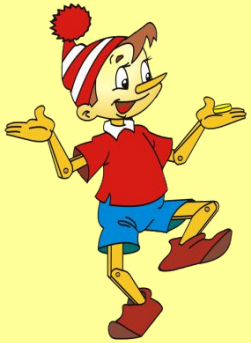

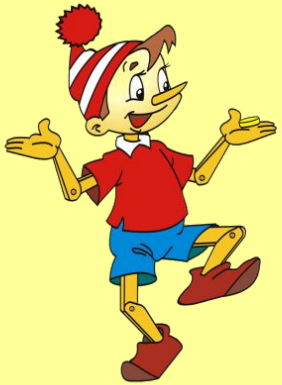

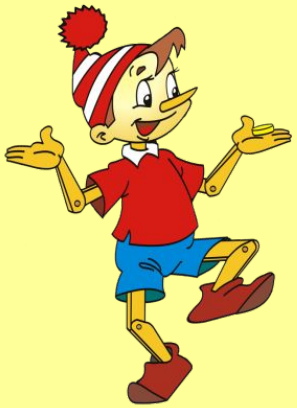

5

4

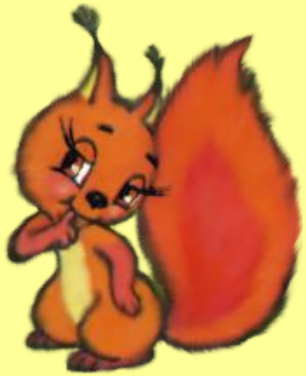

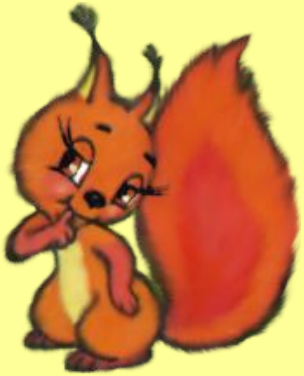

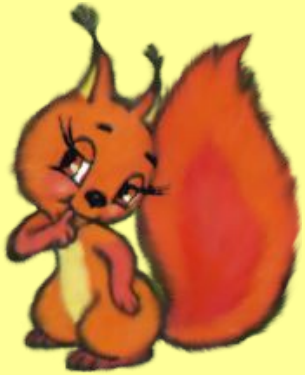

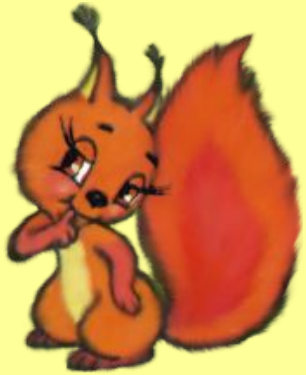

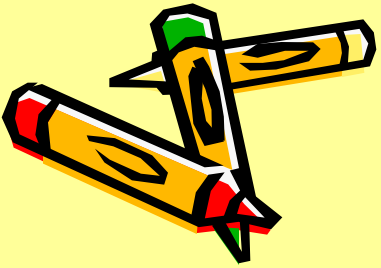

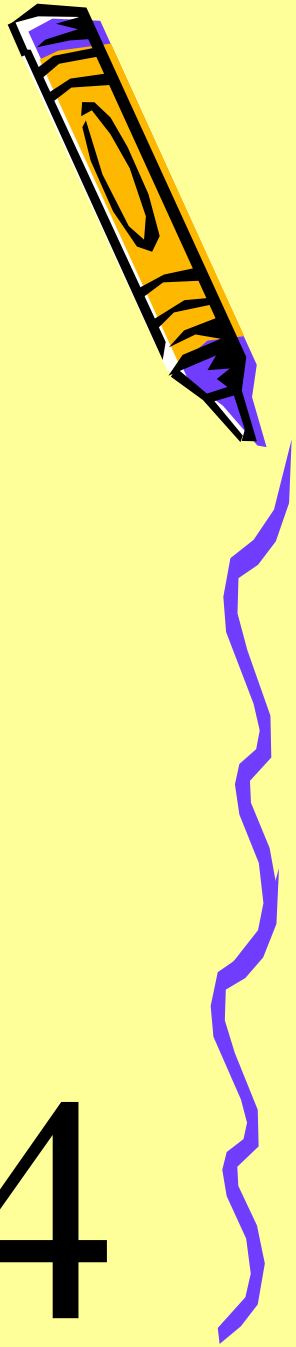

4

Сравнение чисел

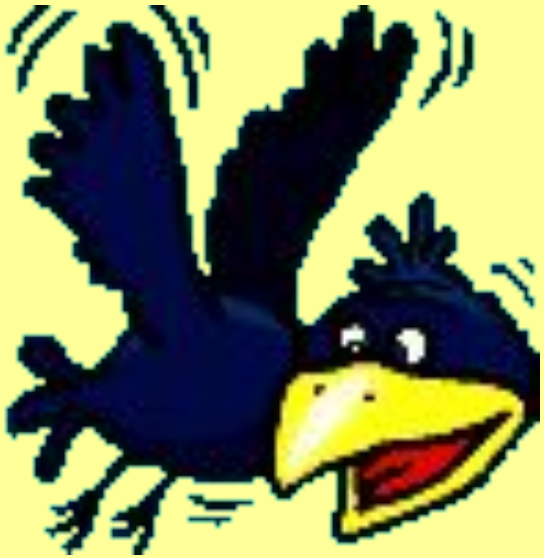

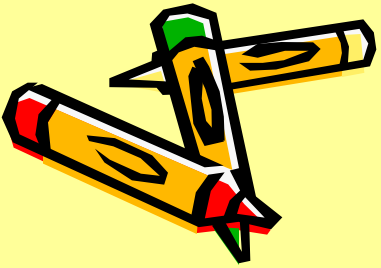

Жила-была жадная ворона.
Она везде летала,всё знала.

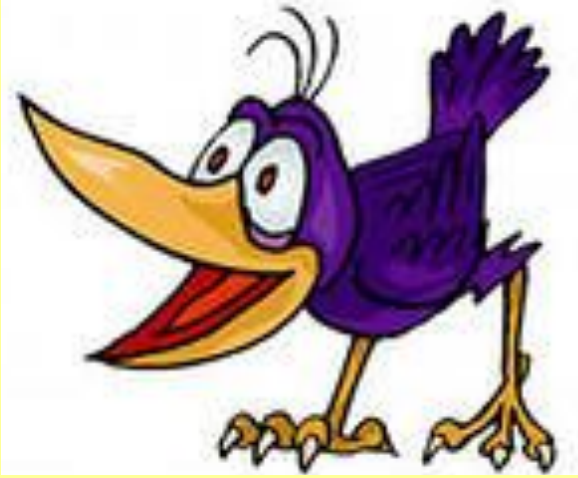

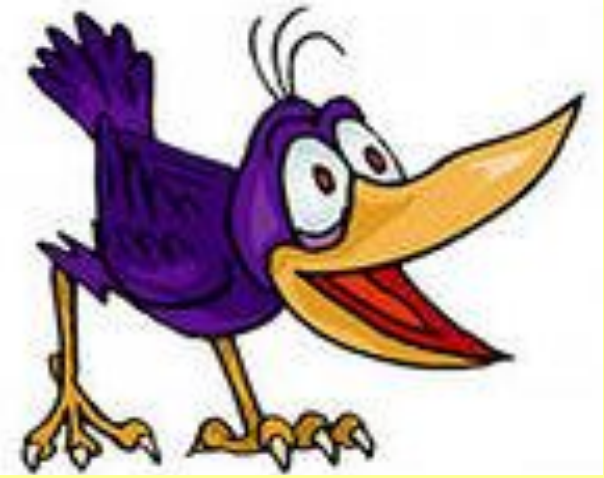

И всего , и всегда ей хотелось побольше.

И как только увидит ворона
чего-то больше-клюв открытый повернёт.
А там где чего-то меньше – хвостик.

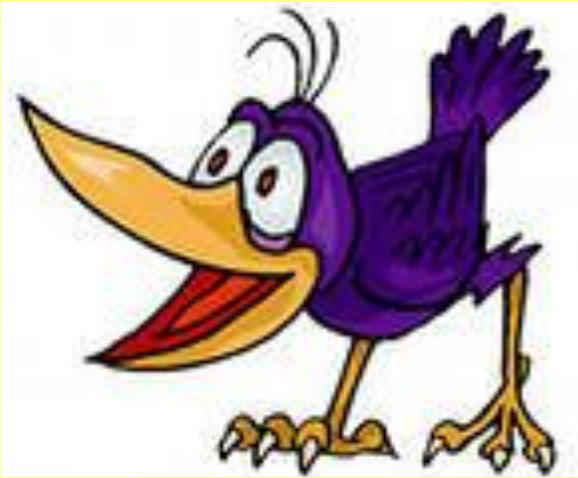

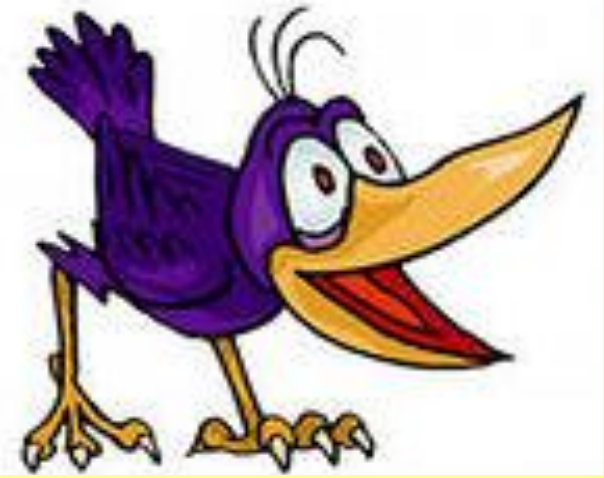

Ворона даже знаки свои придумала – больше и меньше.

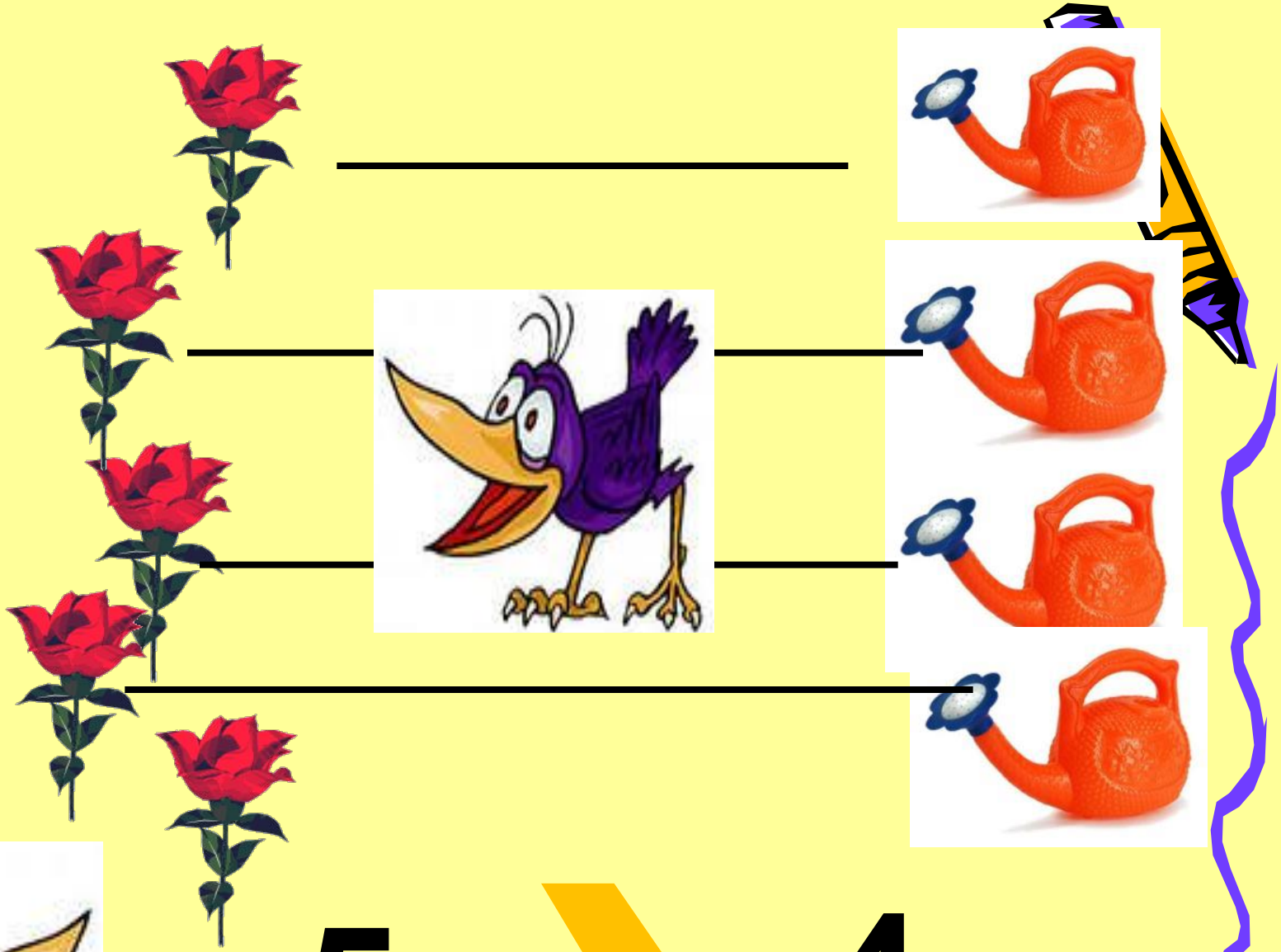

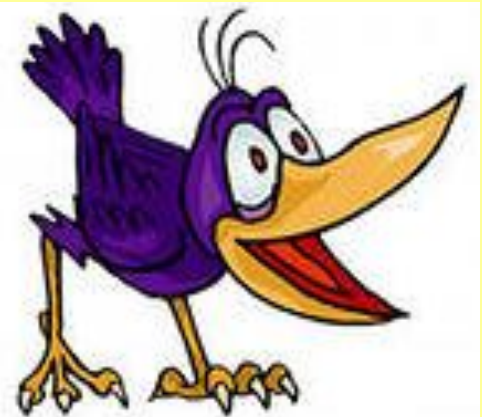

5 > 4

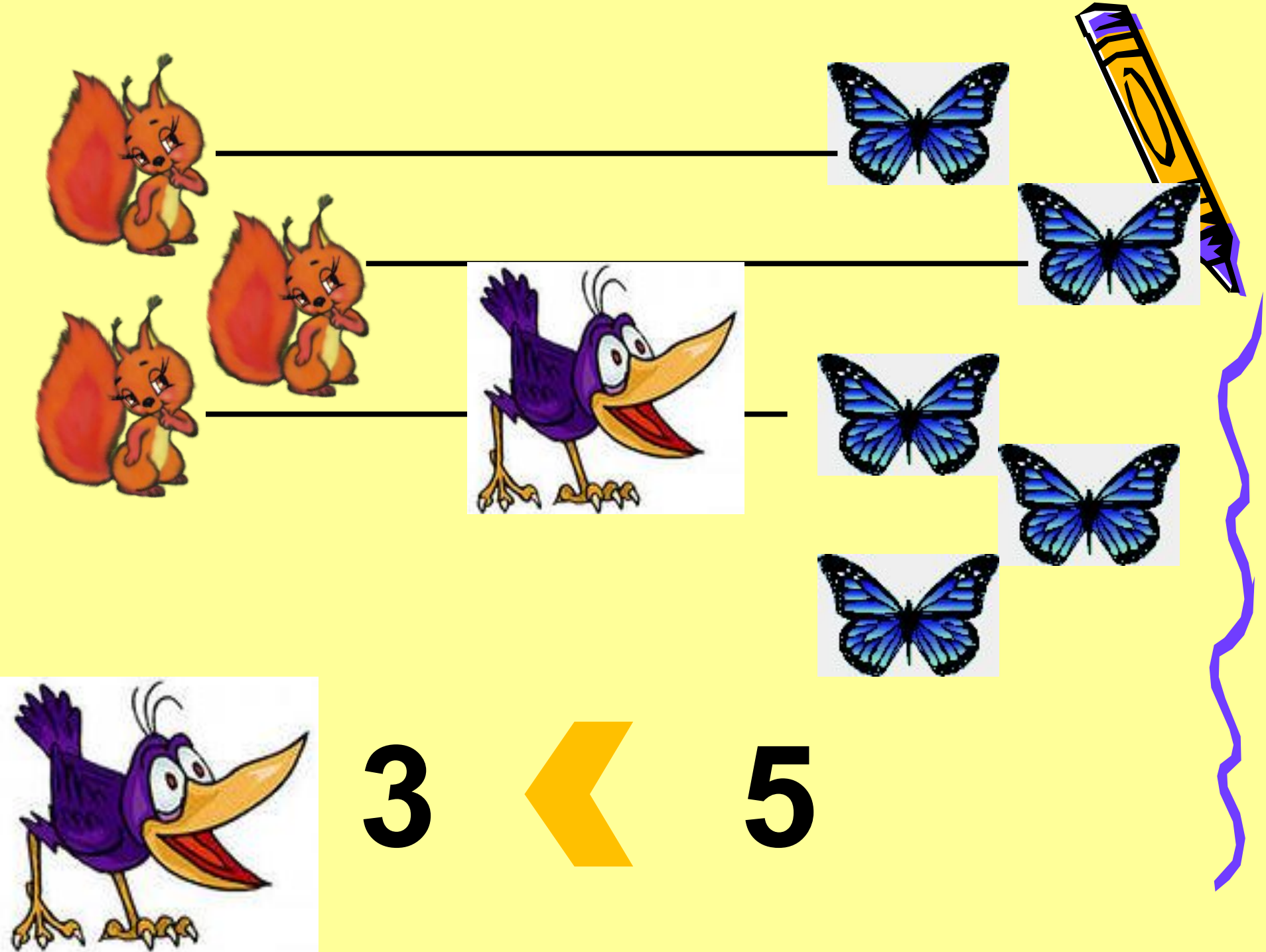
3
5

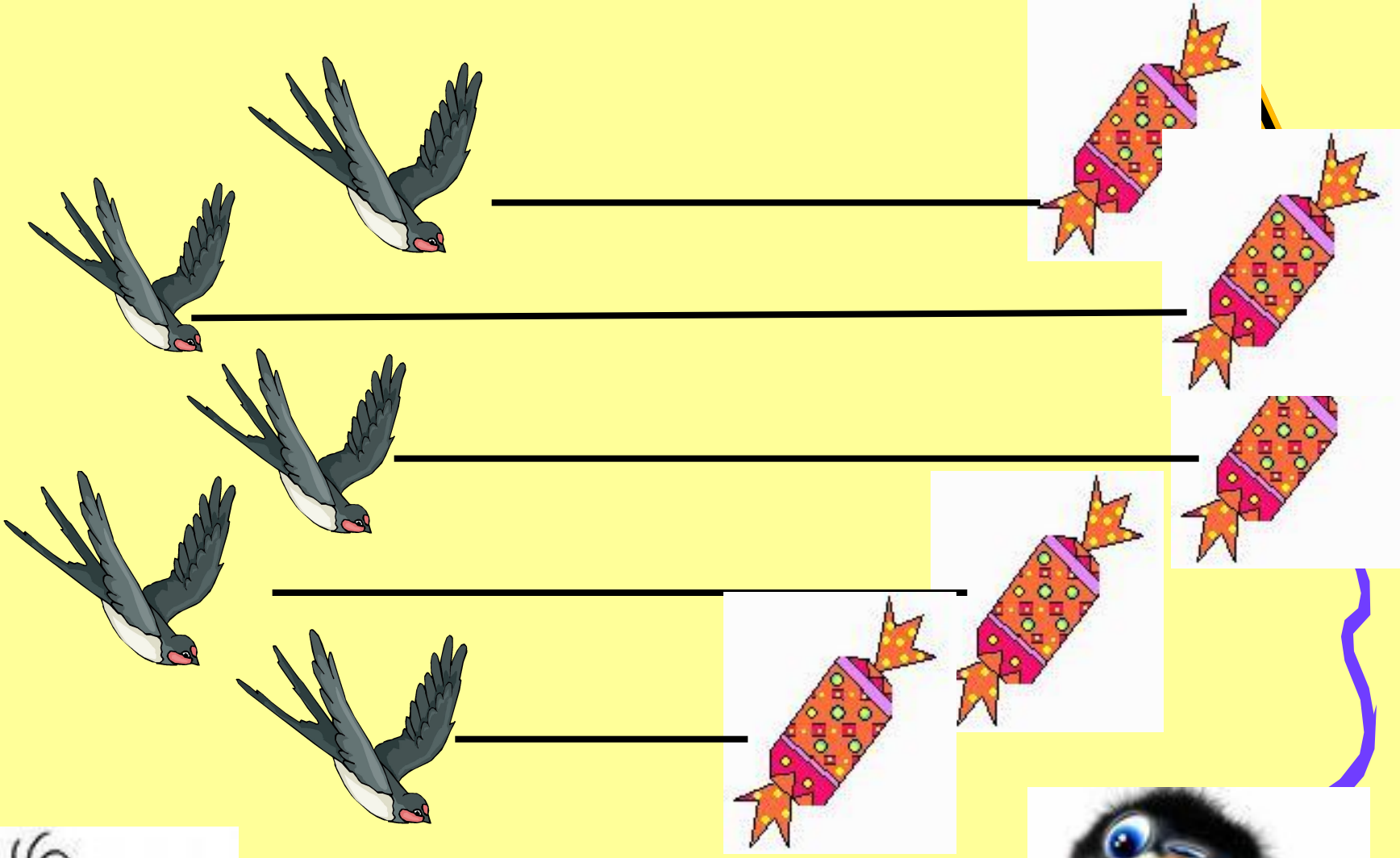

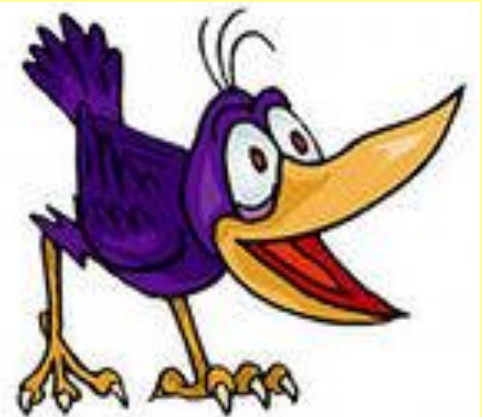

5 = 5

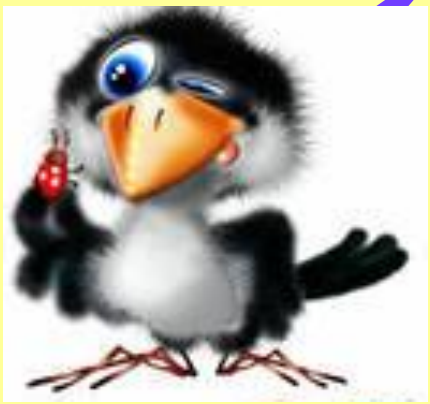

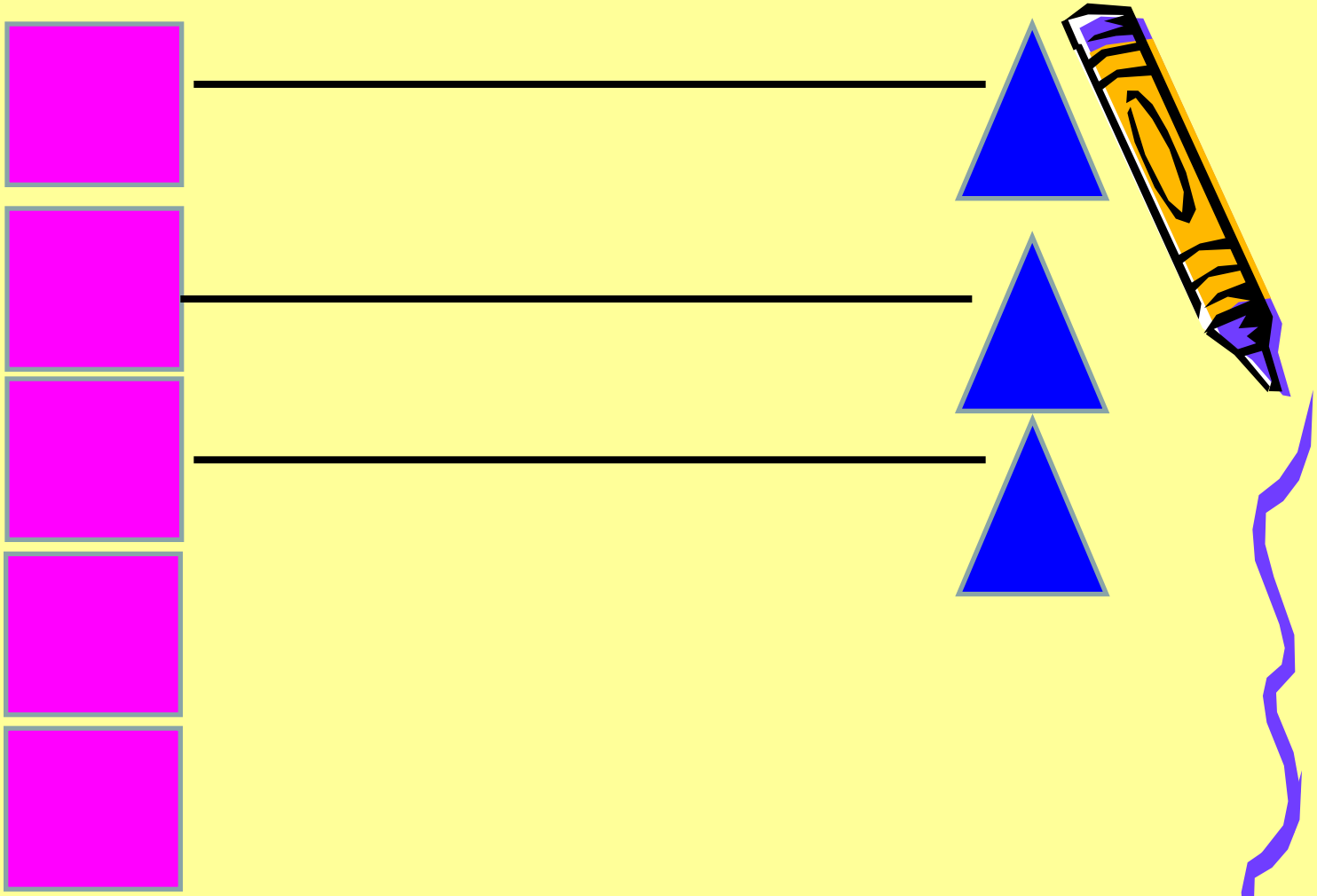

5 > 3

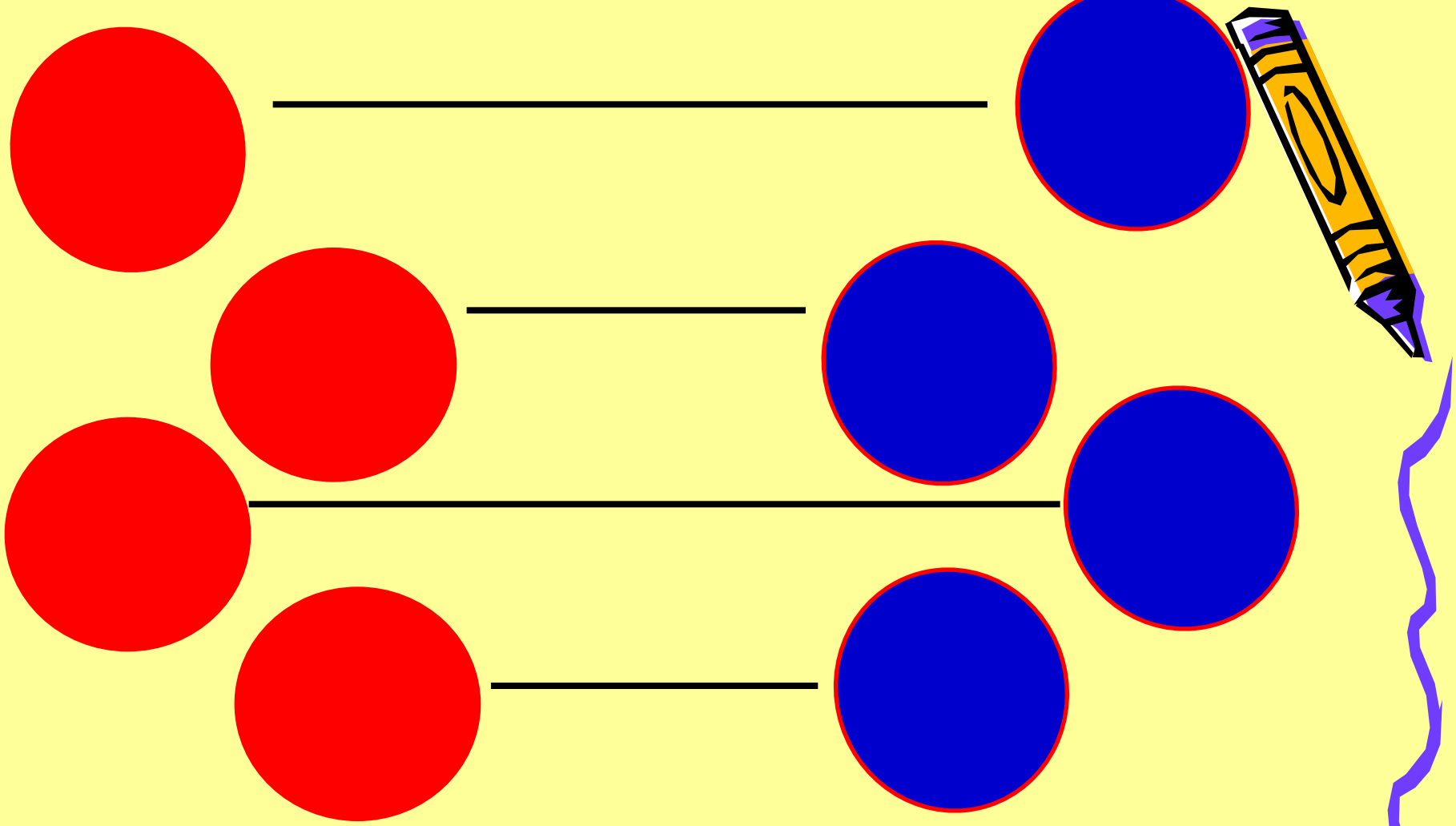

4 = 4

Молодцы!