Урок математики во 2 С классе

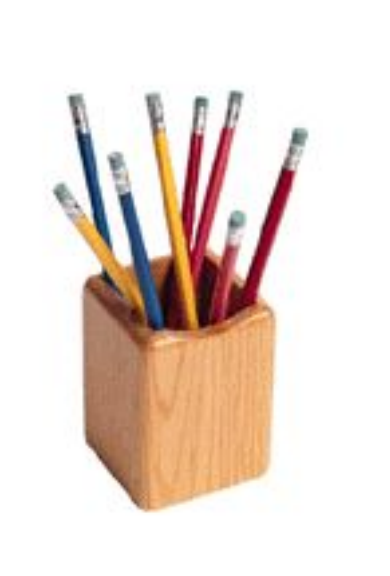

« Площадь фигуры »

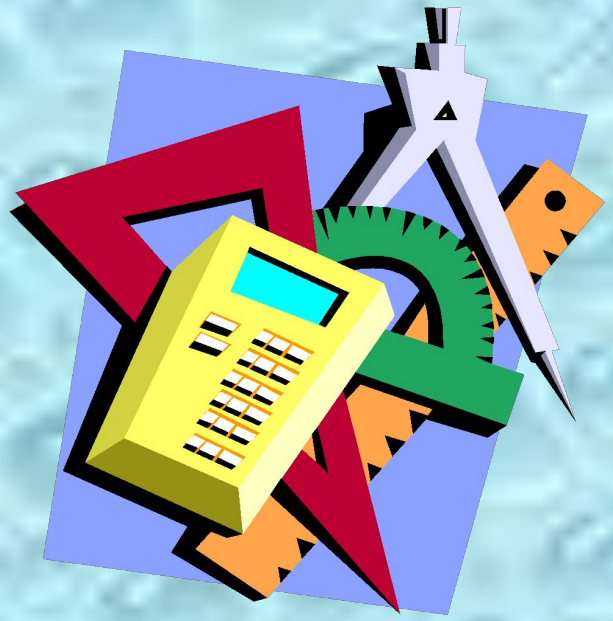

Учитель начальных классов
ГБОУ школы № 106
Приморского района СПб
Сапрыкина Ольга Алексеевна

Величины

Объём

Длина

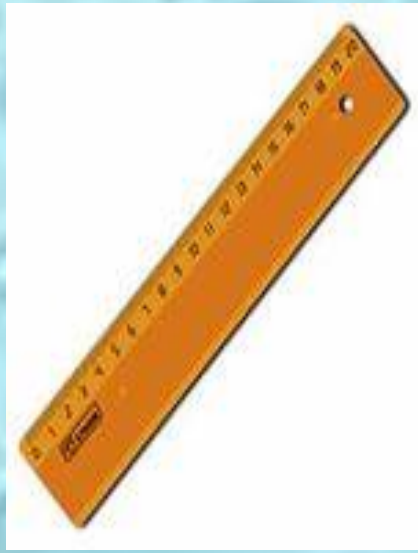

Масса

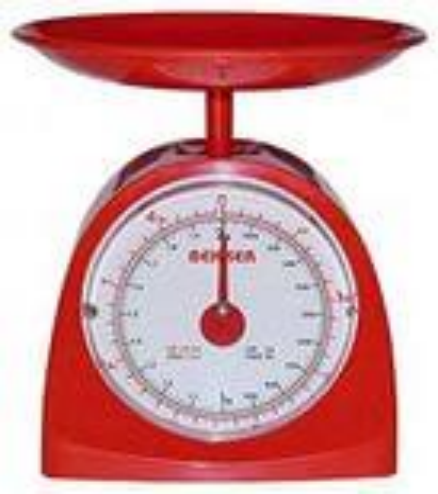

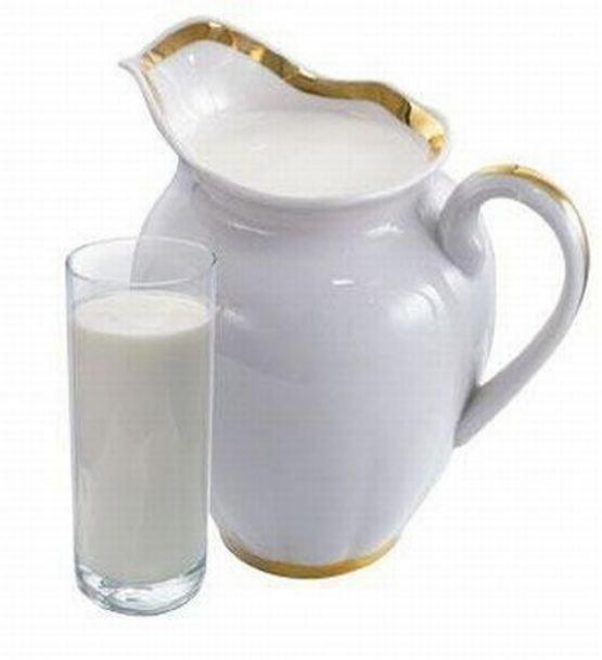

Повторяем единицы измерения величин

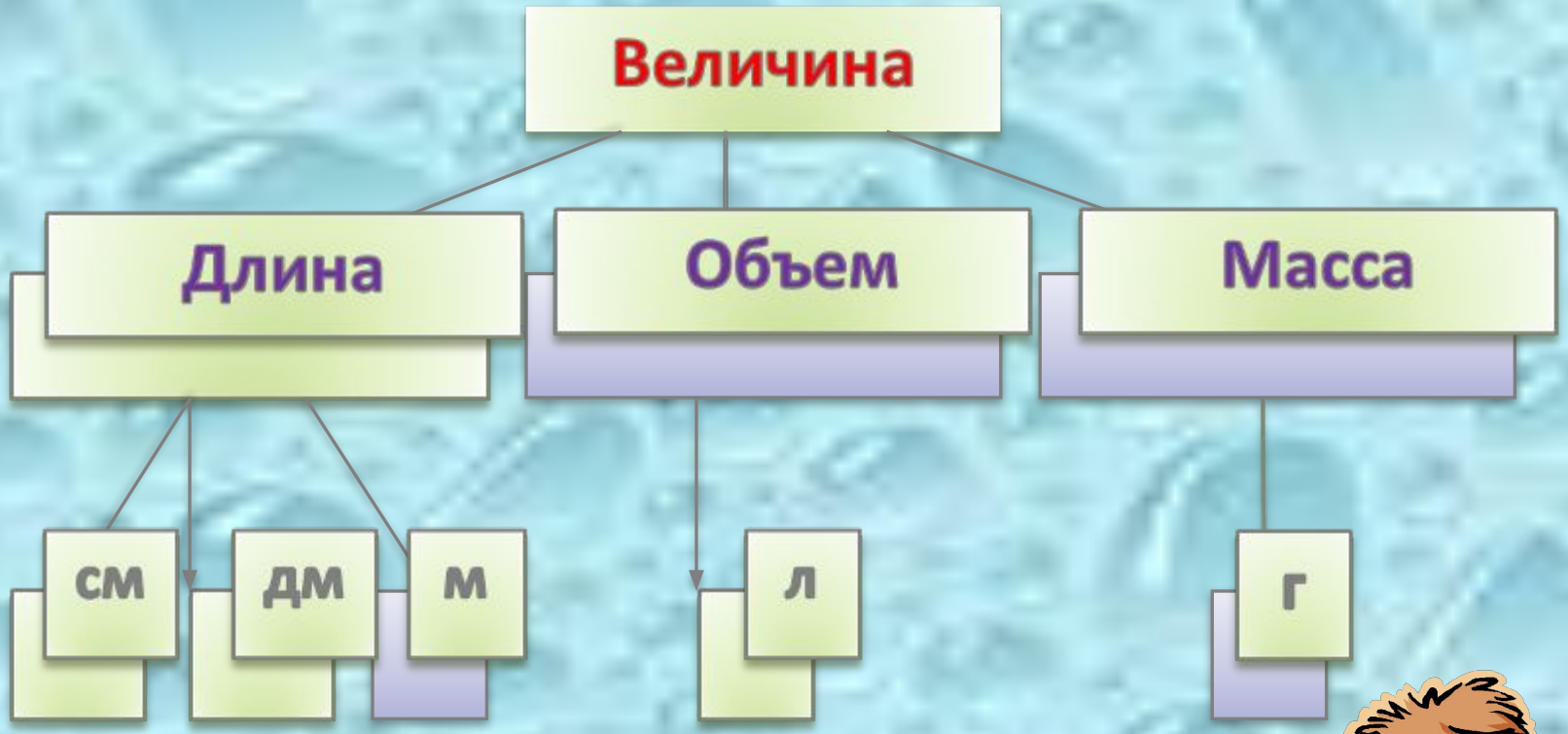

Думайте вместе!

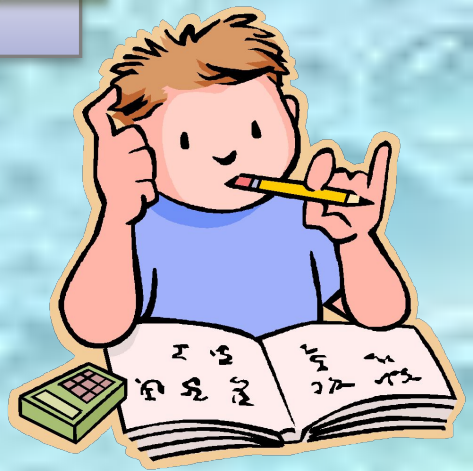

Способы измерения величин

« на глаз »

наложением

с помощью измерений

Работа в парах

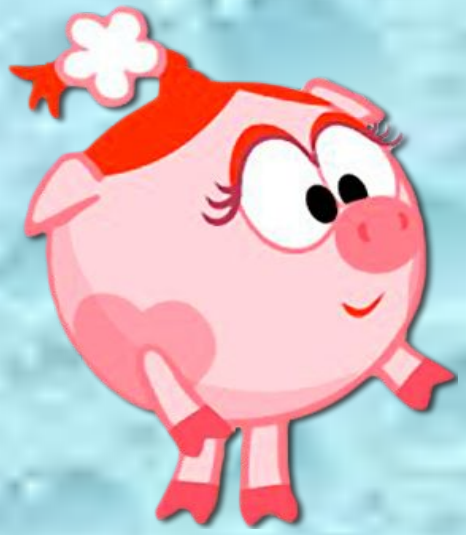

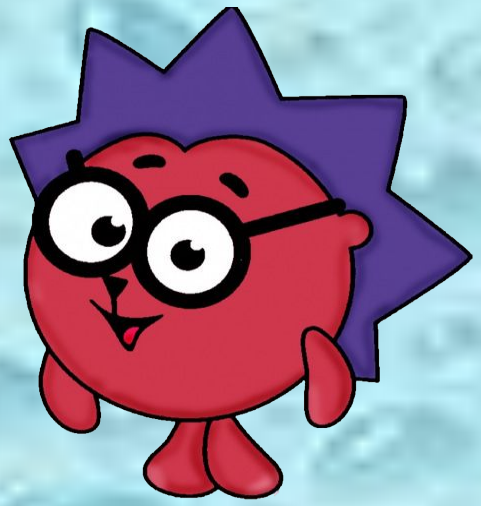

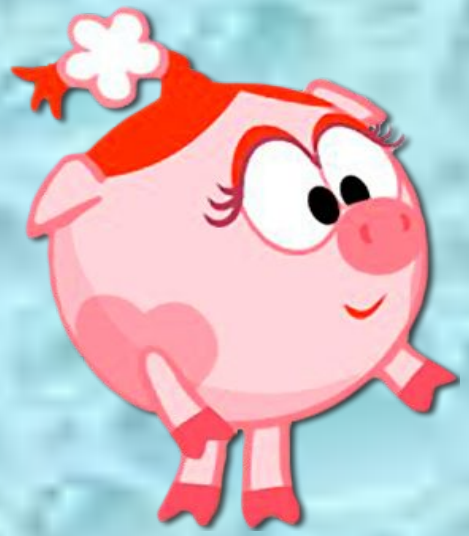

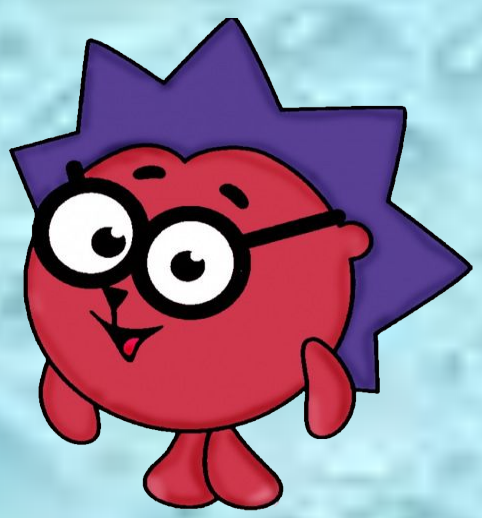

5

3

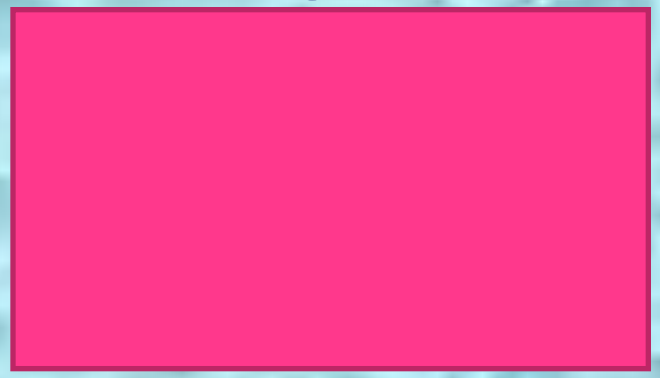

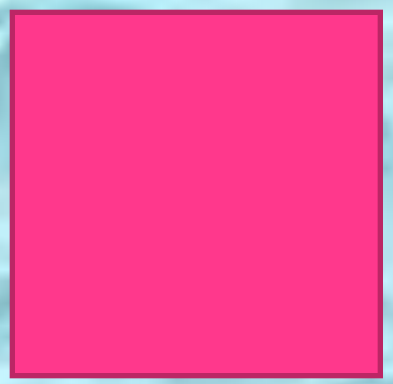

4

P = 5+5+3+3=16

P = 4+4+4+4=16

Тема урока
« Площадь фигур »

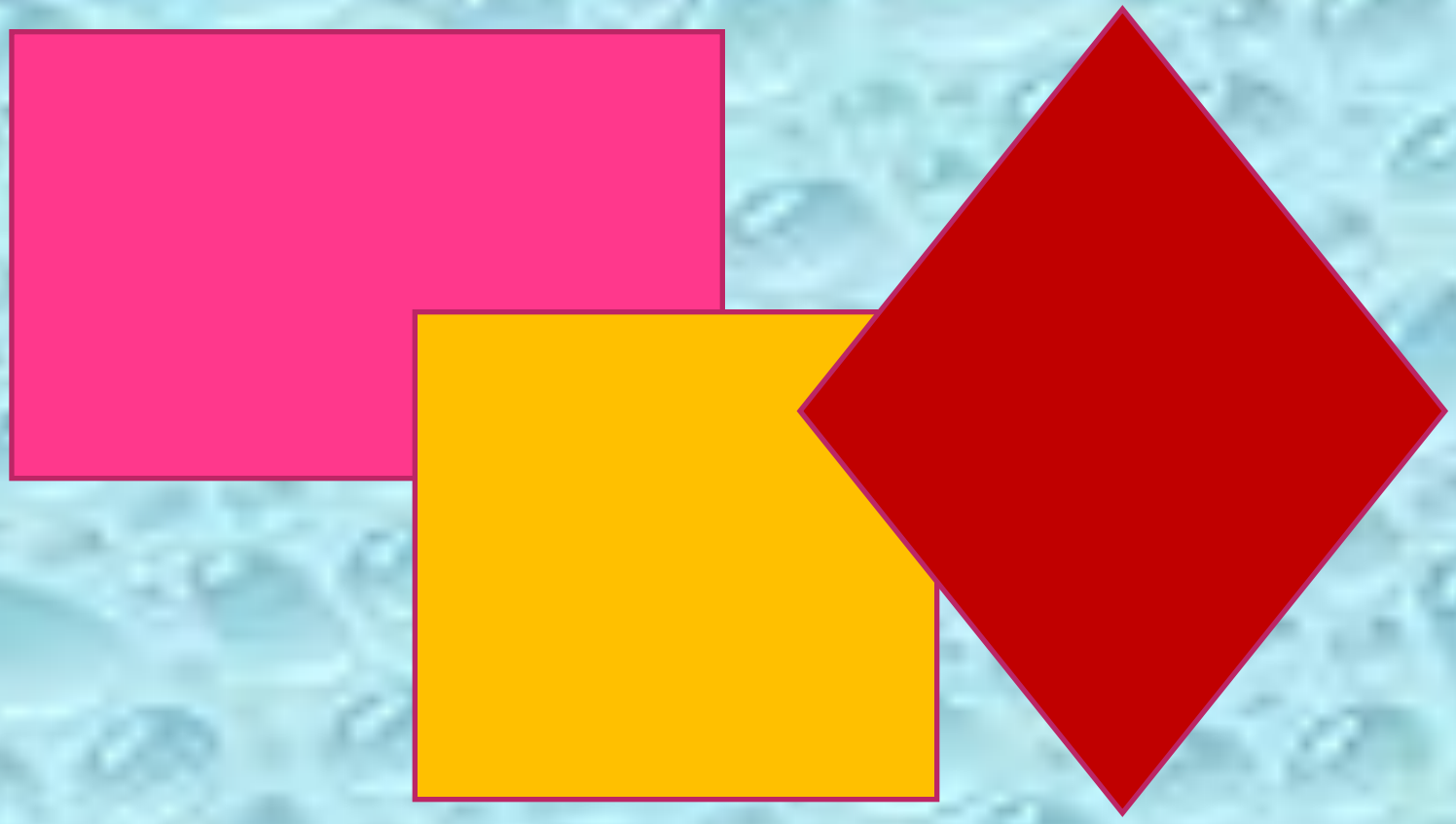

ПЛОЩАДЬ -

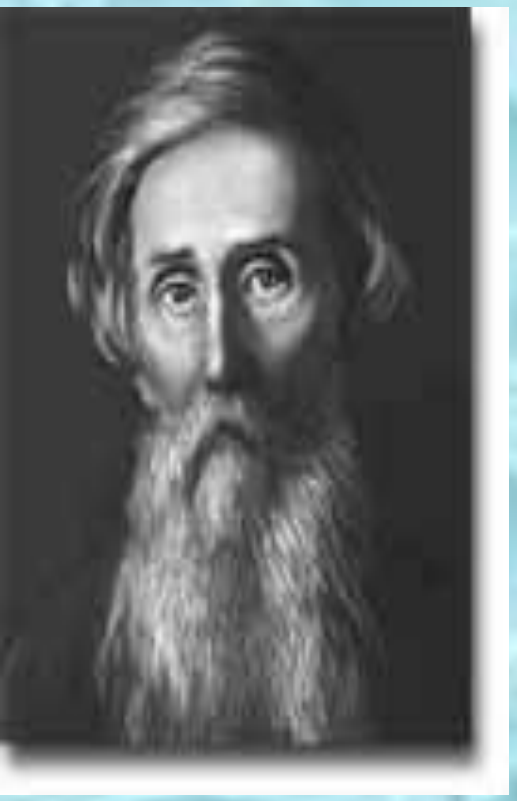

это величина, которая указывает, сколько места занимает фигура на плоскости

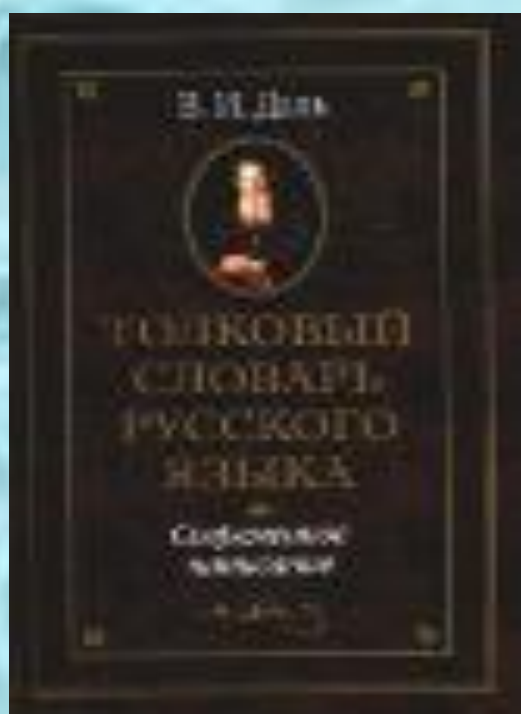

Чей участок больше ?

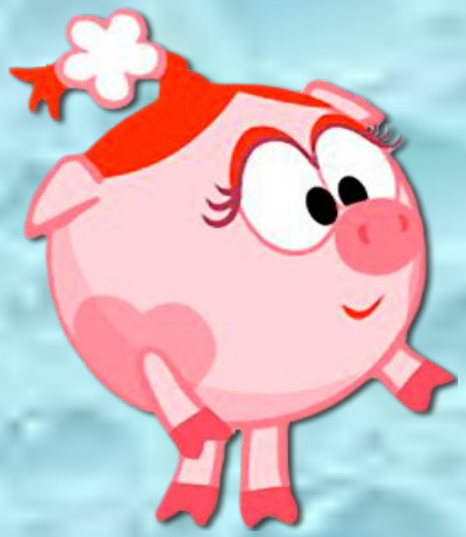

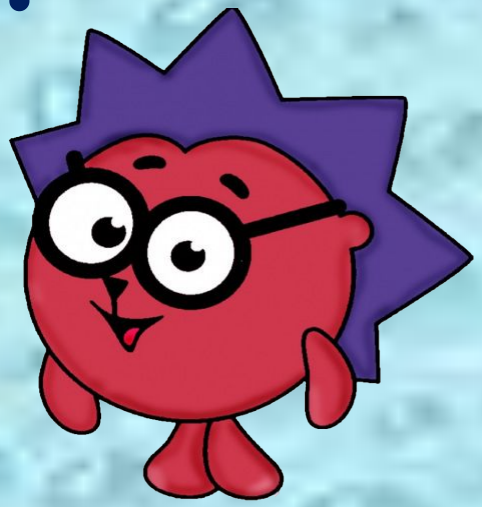

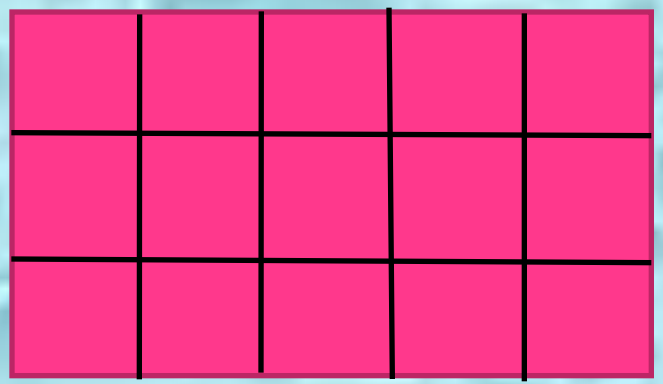

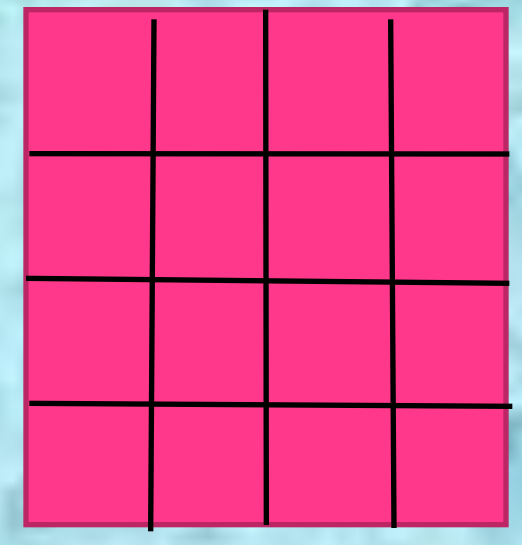

Работа с учебником

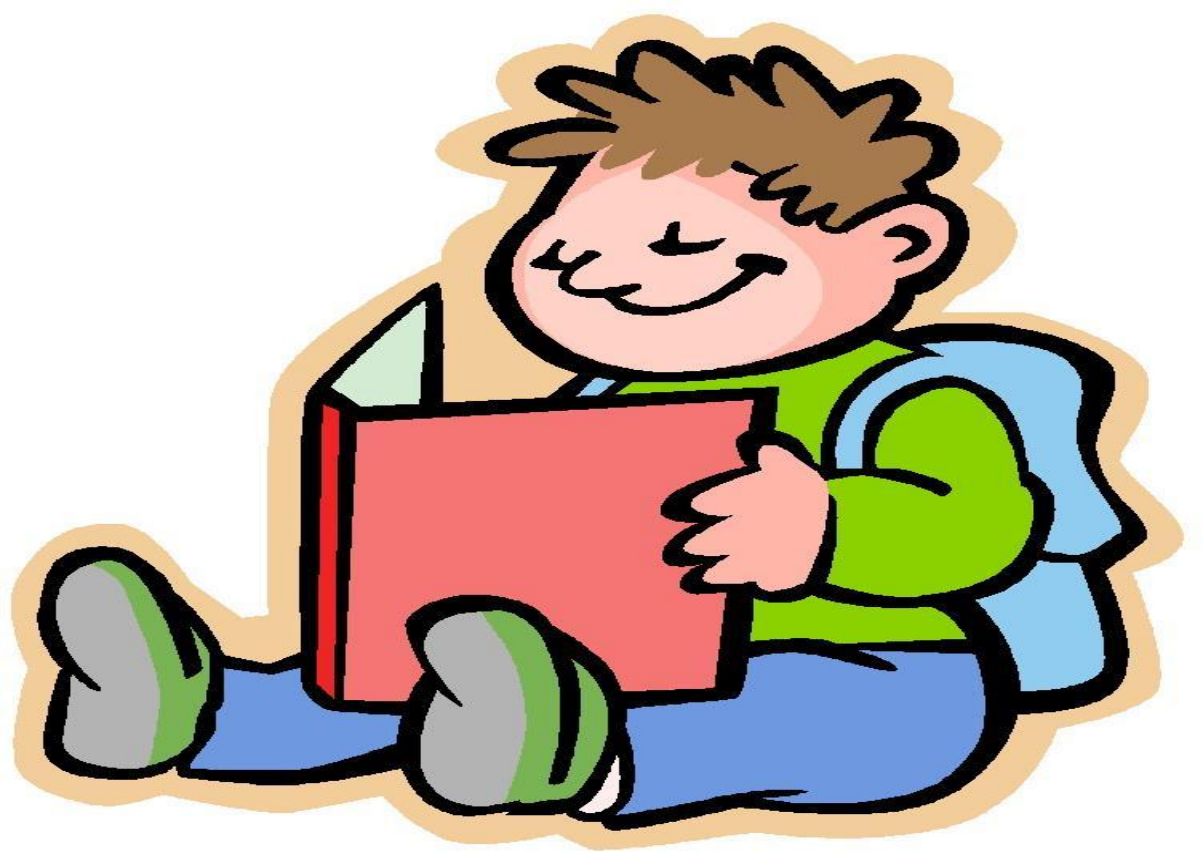

На зарядку

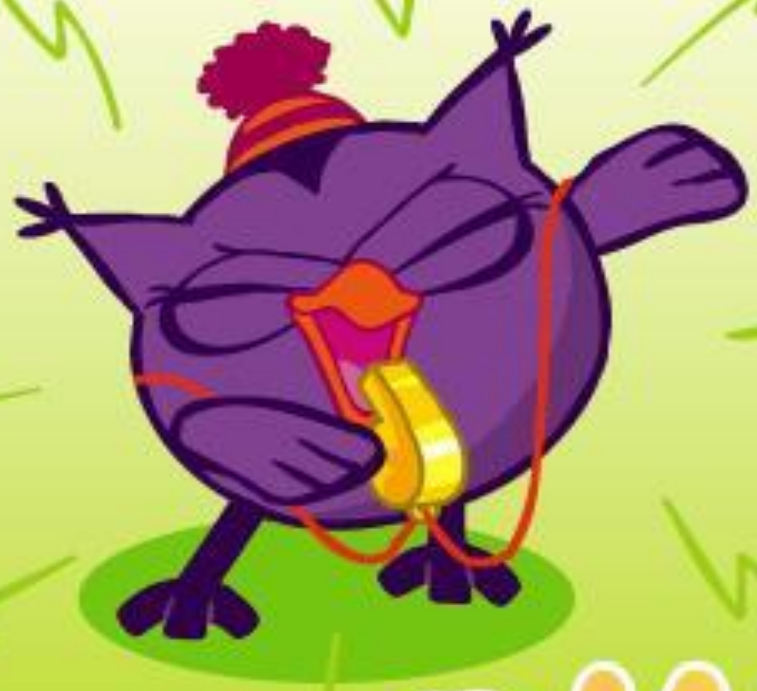

становись!

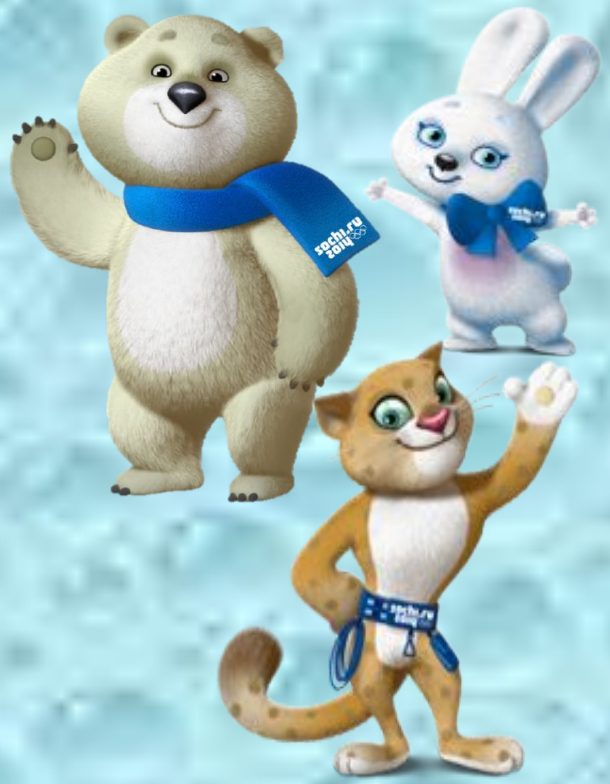

Реши задачу

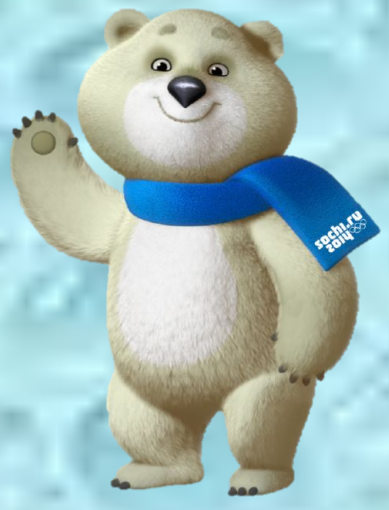

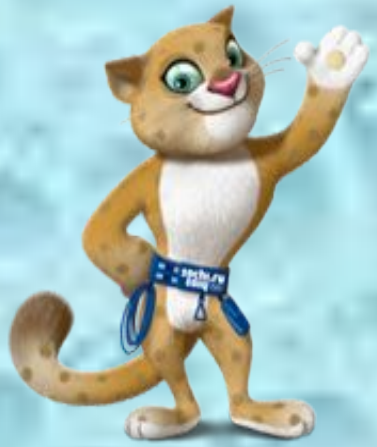

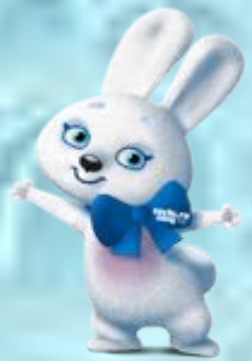

Барсик обежал площадь больше Зайки, а Белый медведь больше, чем зайка, но меньше, чем Барсик.
Кто обежал площадь больше всех?

2	1	3

2

1

3

РЕФЛЕКСИЯ

- Мне на уроке было все понятно
- На уроке мне было интересно
- Я почувствовал, что смогу выполнить домашнее задание самостоятельно
- Мне сегодня было трудно и не все понятно