2 сыйныф
Математика дәресе

Күппочмакның периметры

Биектау муниципаль районы Олы Кавал гомуми урта белем мәктәбенең башлангыч сыйныф укытучысы Сафина Гөлфия Хафиз кызының эше

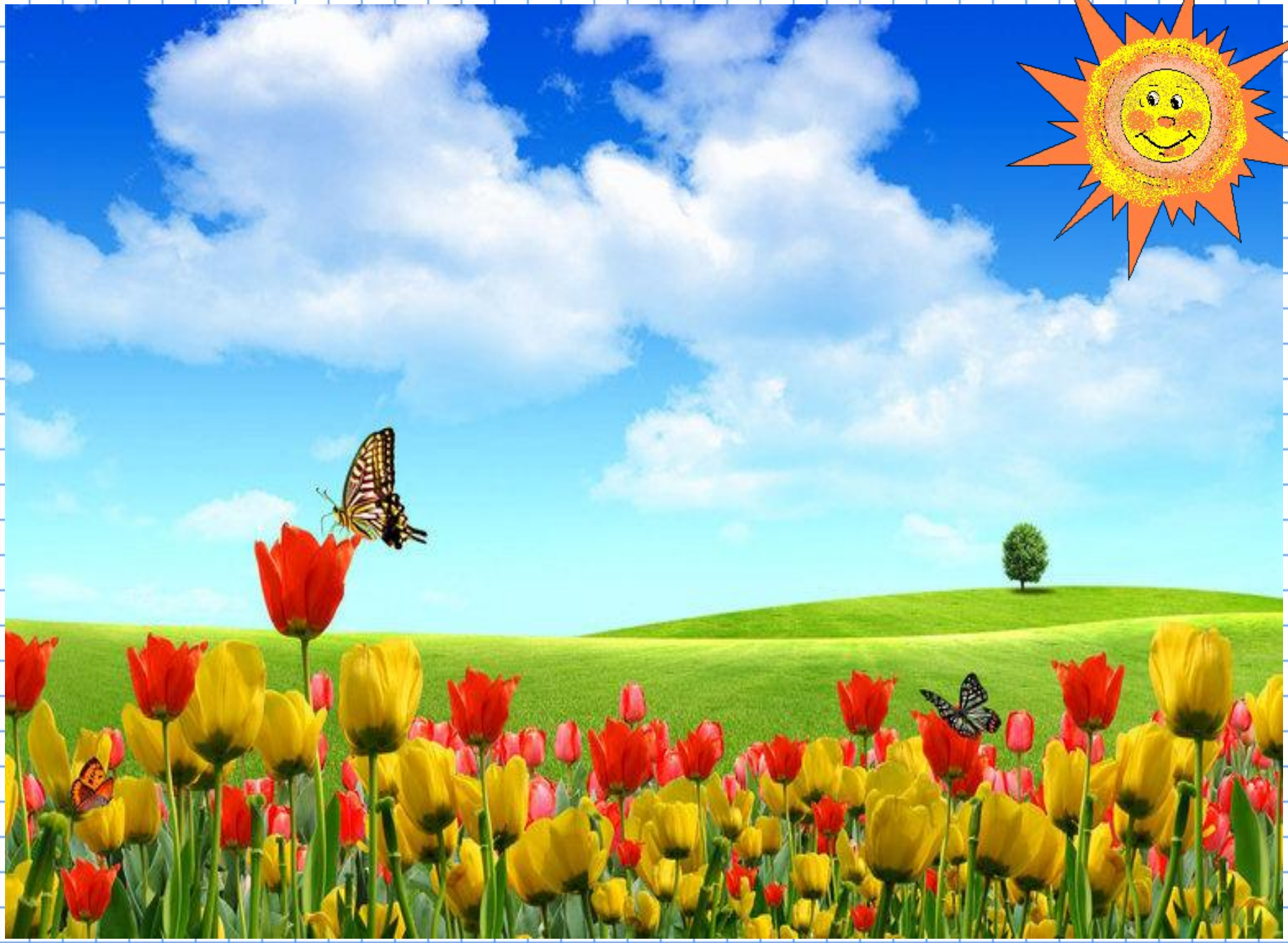

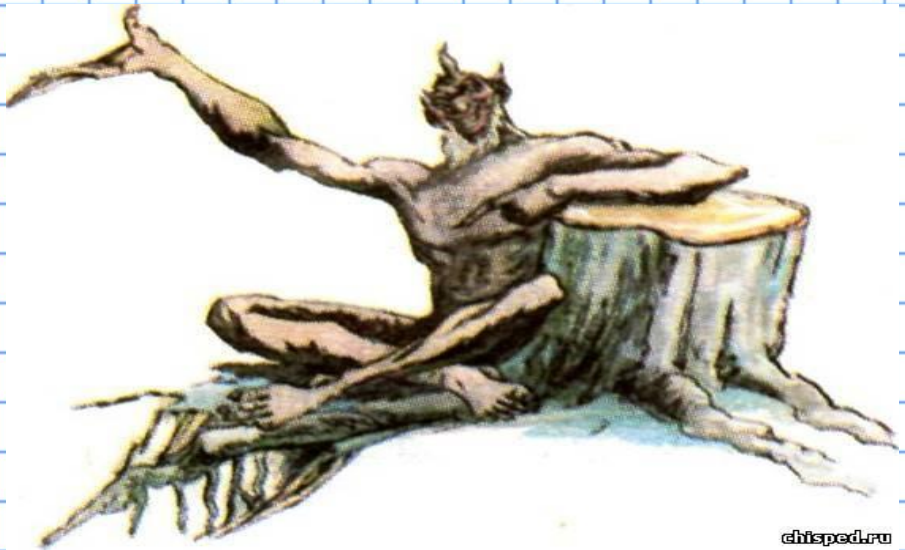
chisped.ru

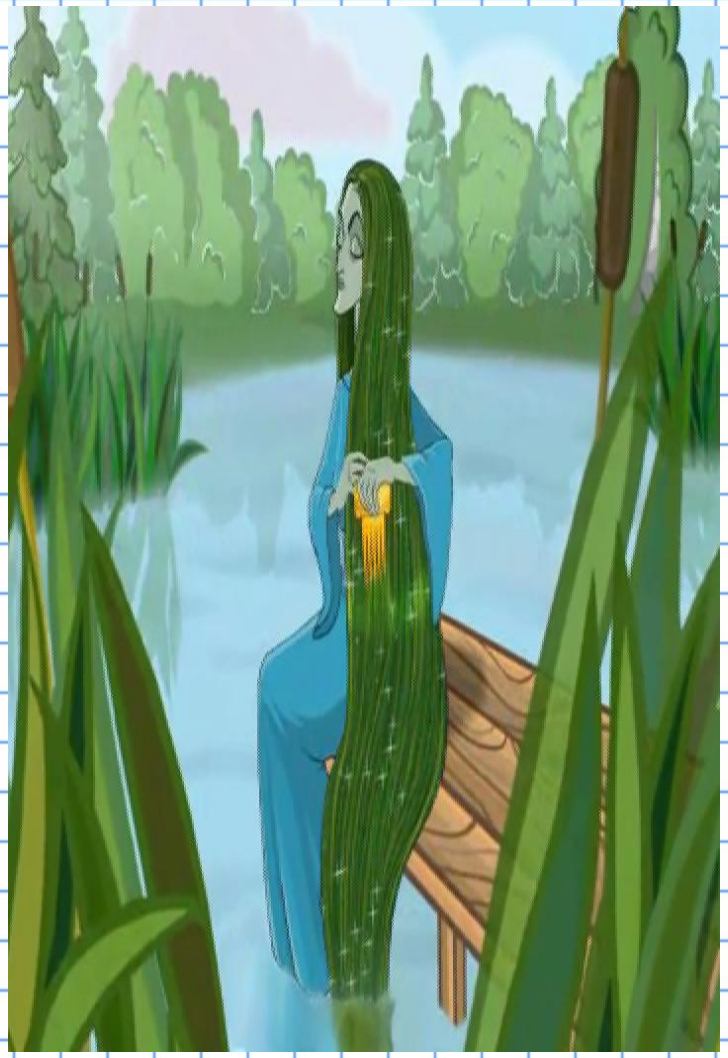

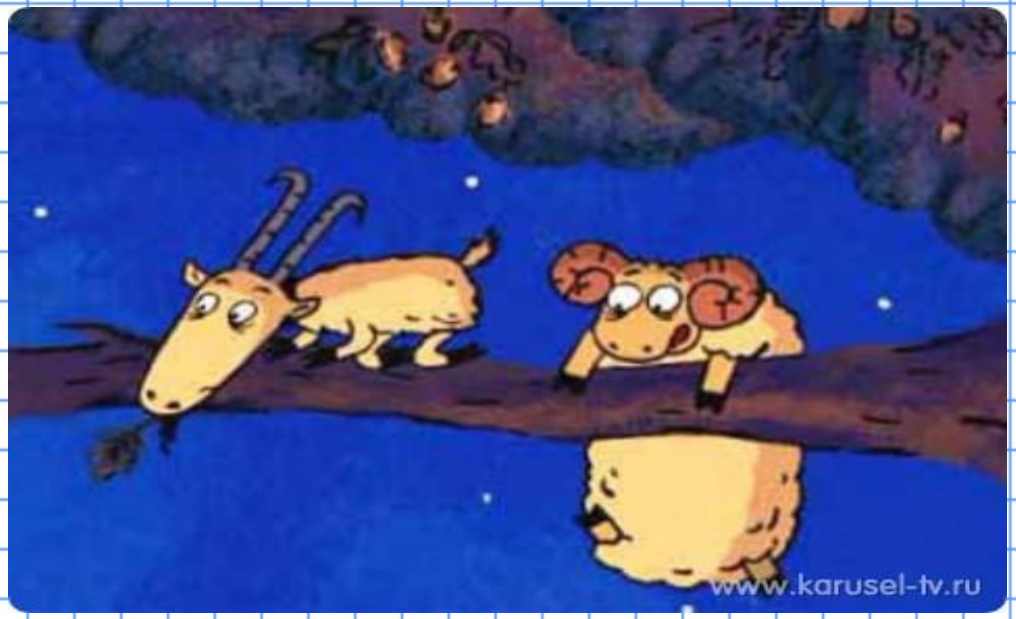
www.karusel-tv.ru

Габдулла Тукай

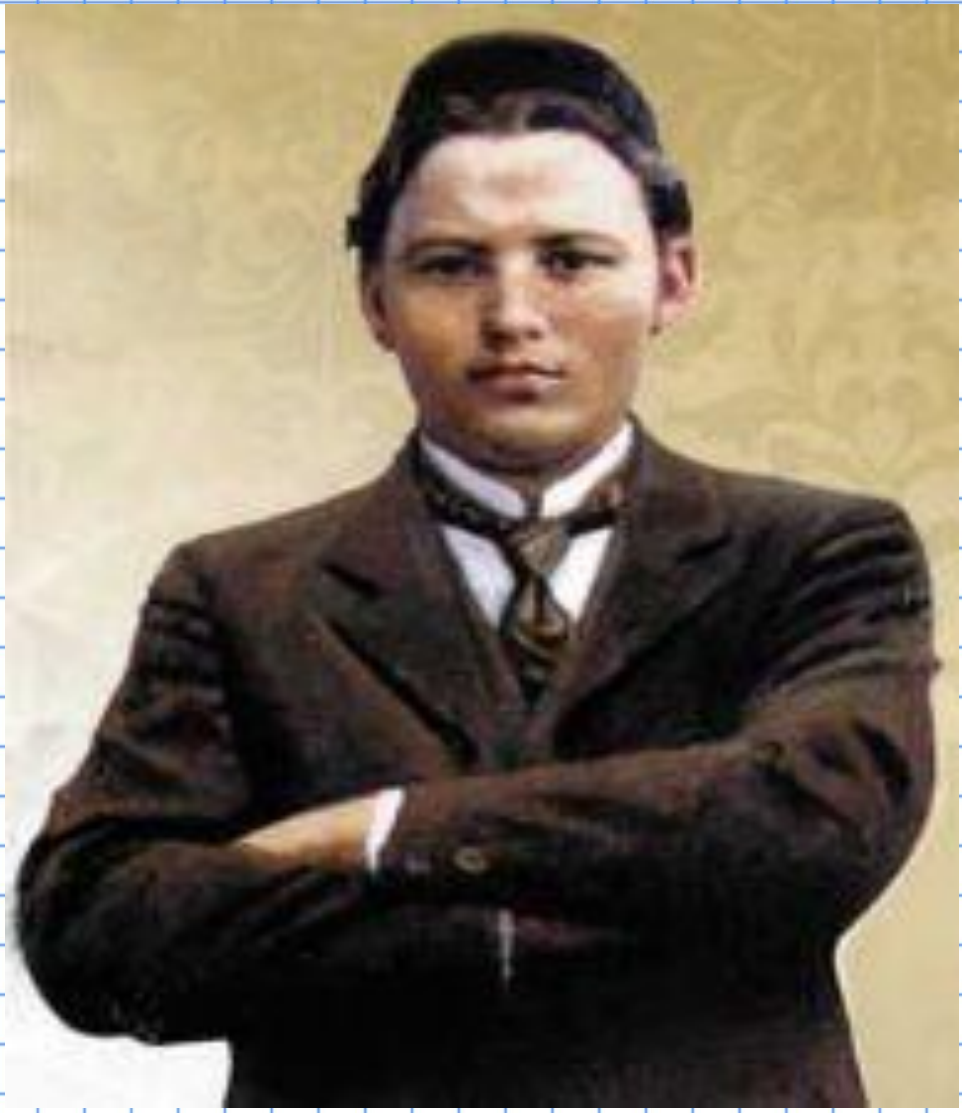

Мисаллар чишәбез:

60-7 О 5Х6 Л 20+50 И

80:8 О 25:5 Э 56+4 Г

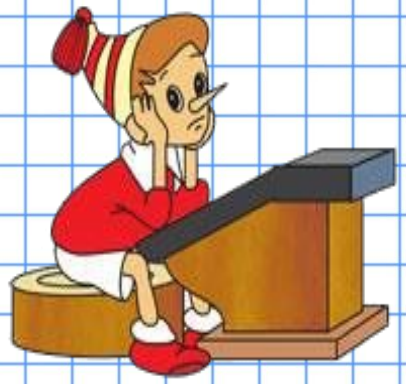

85-7 Я 36:6 К

Жаваплар:

5	6	10	30	53	60	70	78
э	к	о	л	о			

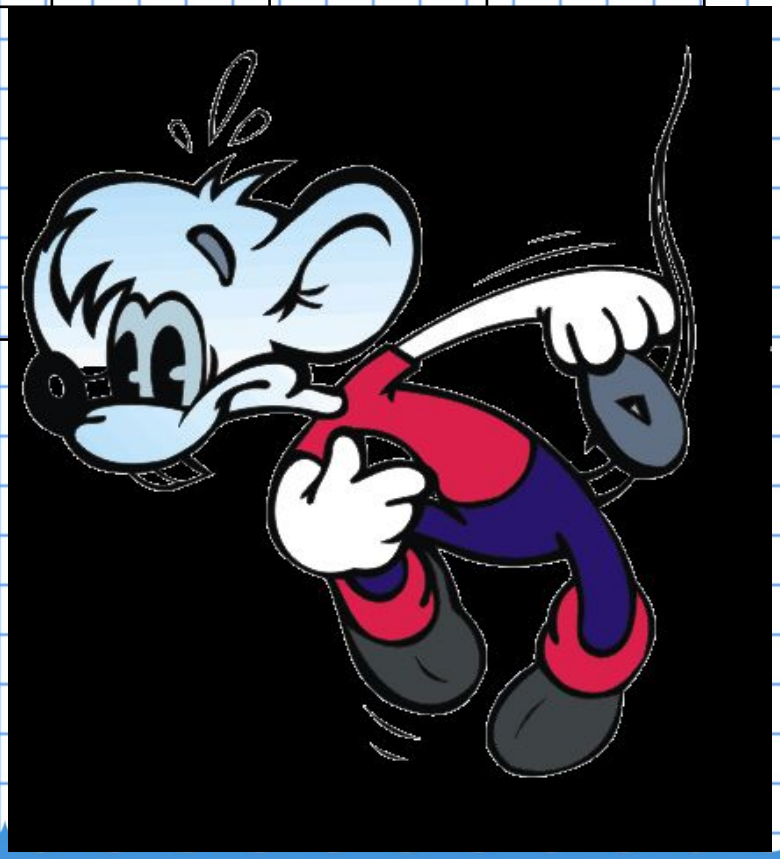

Экология-

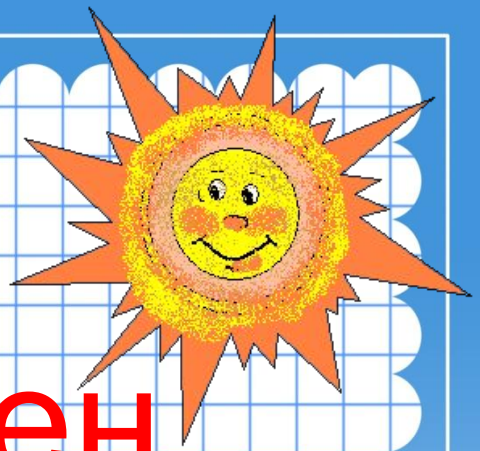

терек табигатьнең әйләнә-тирә белән бәйләнешен өйрәнә торган фән.

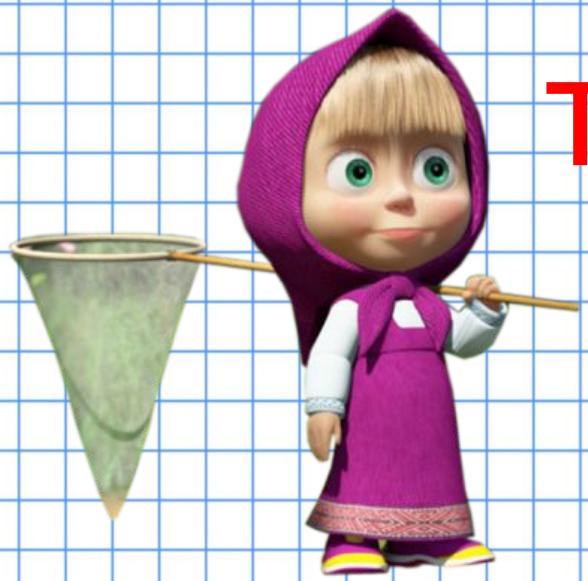

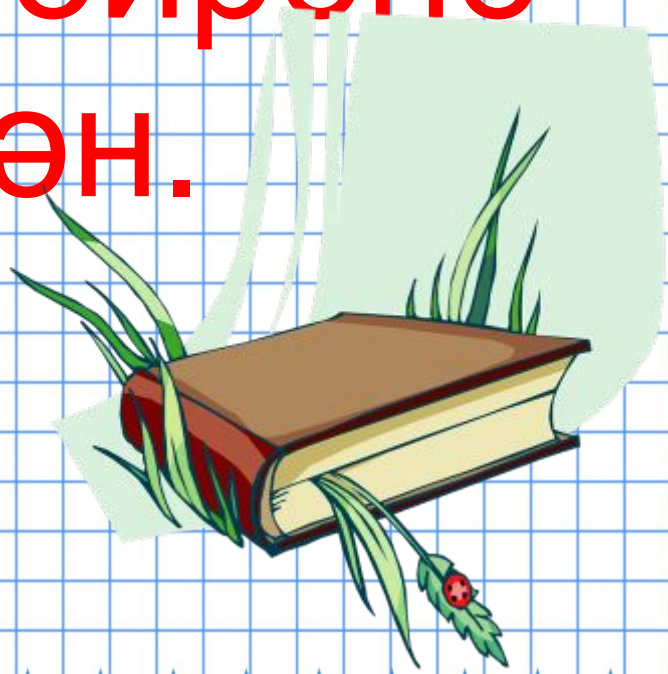

Белемнәрне бәялик :

ХАТАСЫЗ – ЯШЕЛ

1 ХАТА - САРЫ

2-3 ХАТА - КЫЗЫЛ

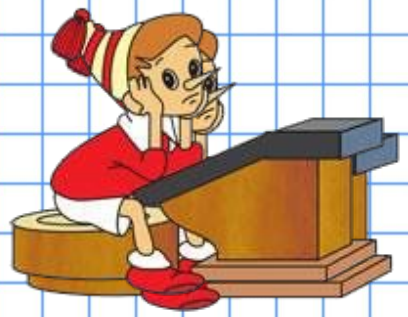

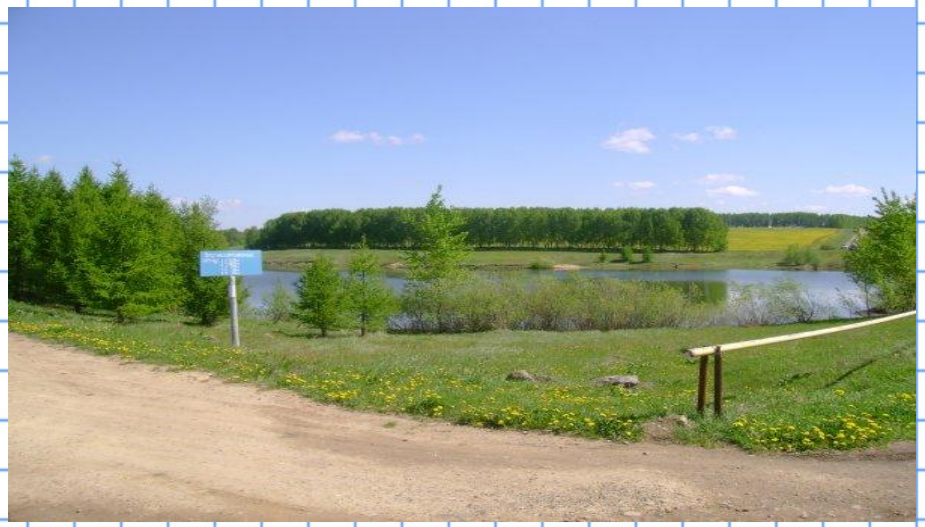

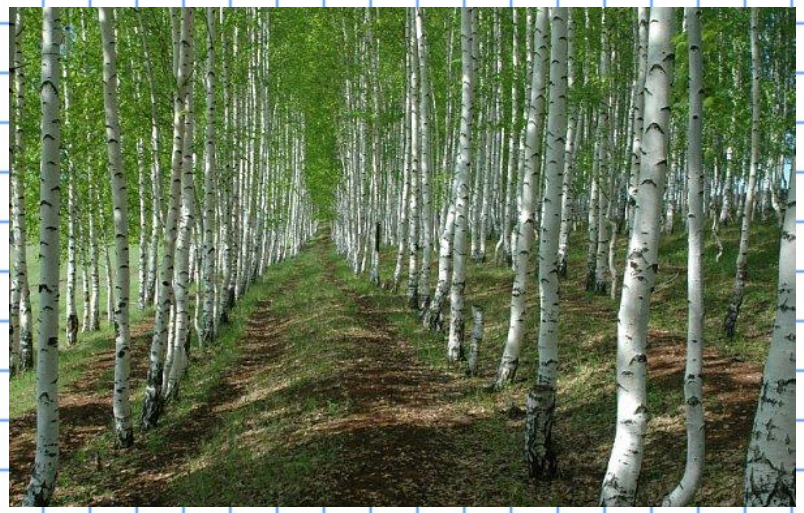

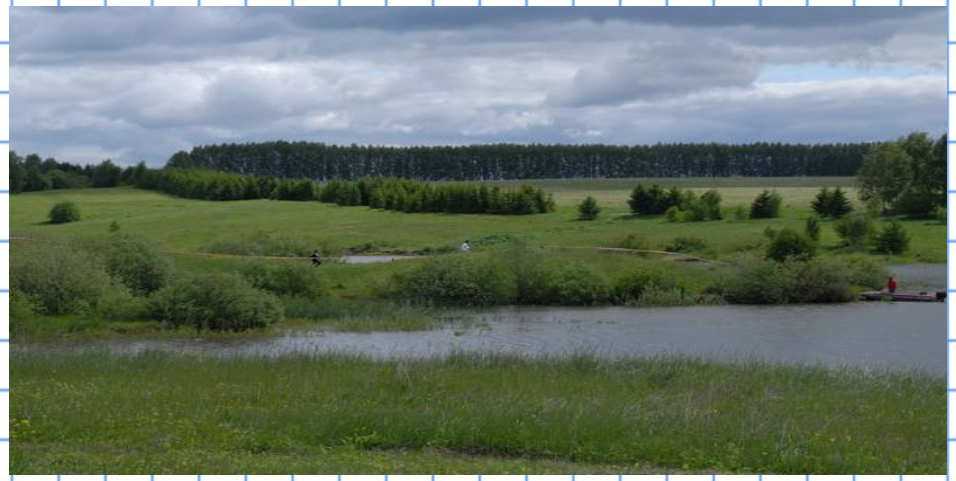

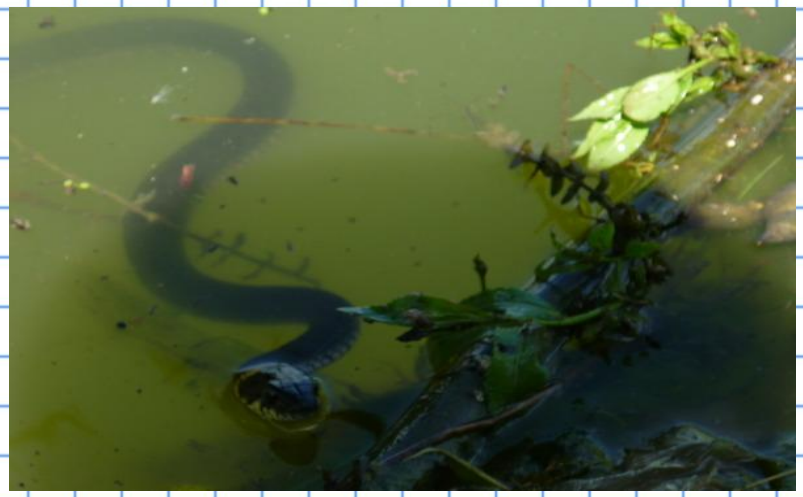

“Чулпан” табигый заказнигы

Без сезнен белән горурланабыз!

Гимадиев Фәнил Камил улы

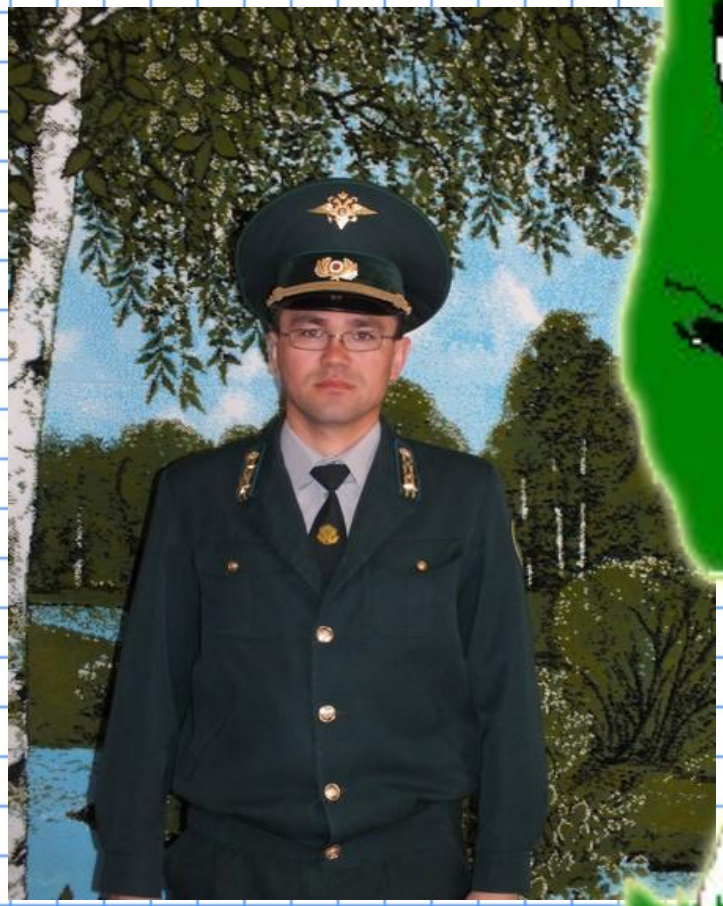

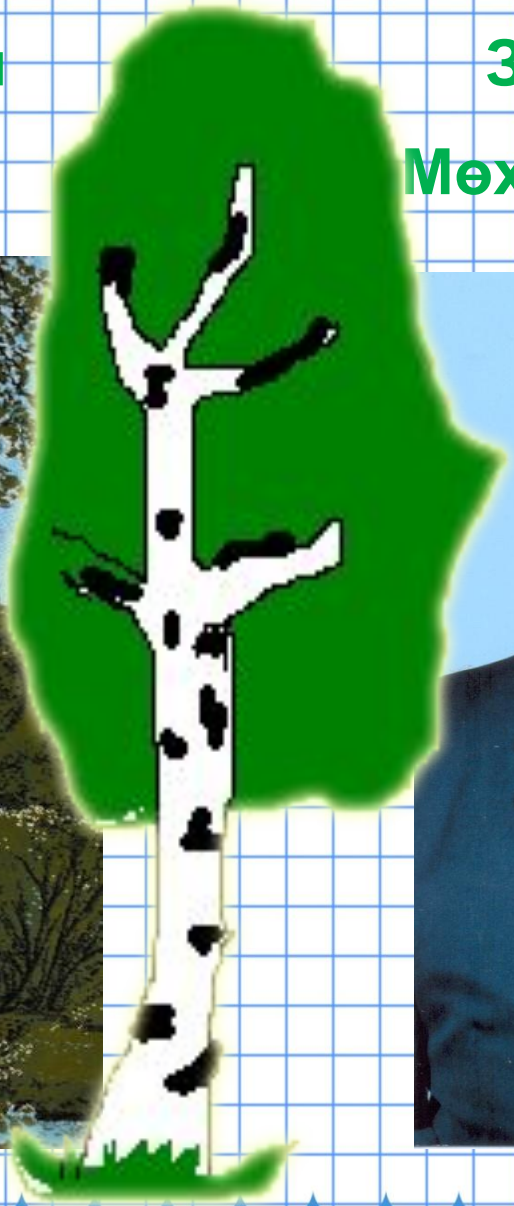

Зарипов Әнәс Мөхәммәтгали улы

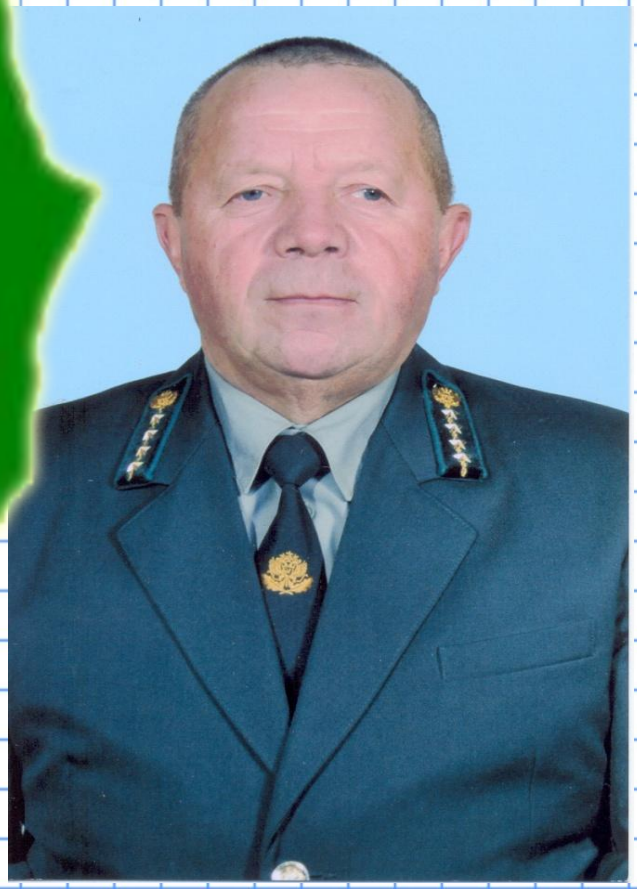

Бу нинди геометрик фигуралар?

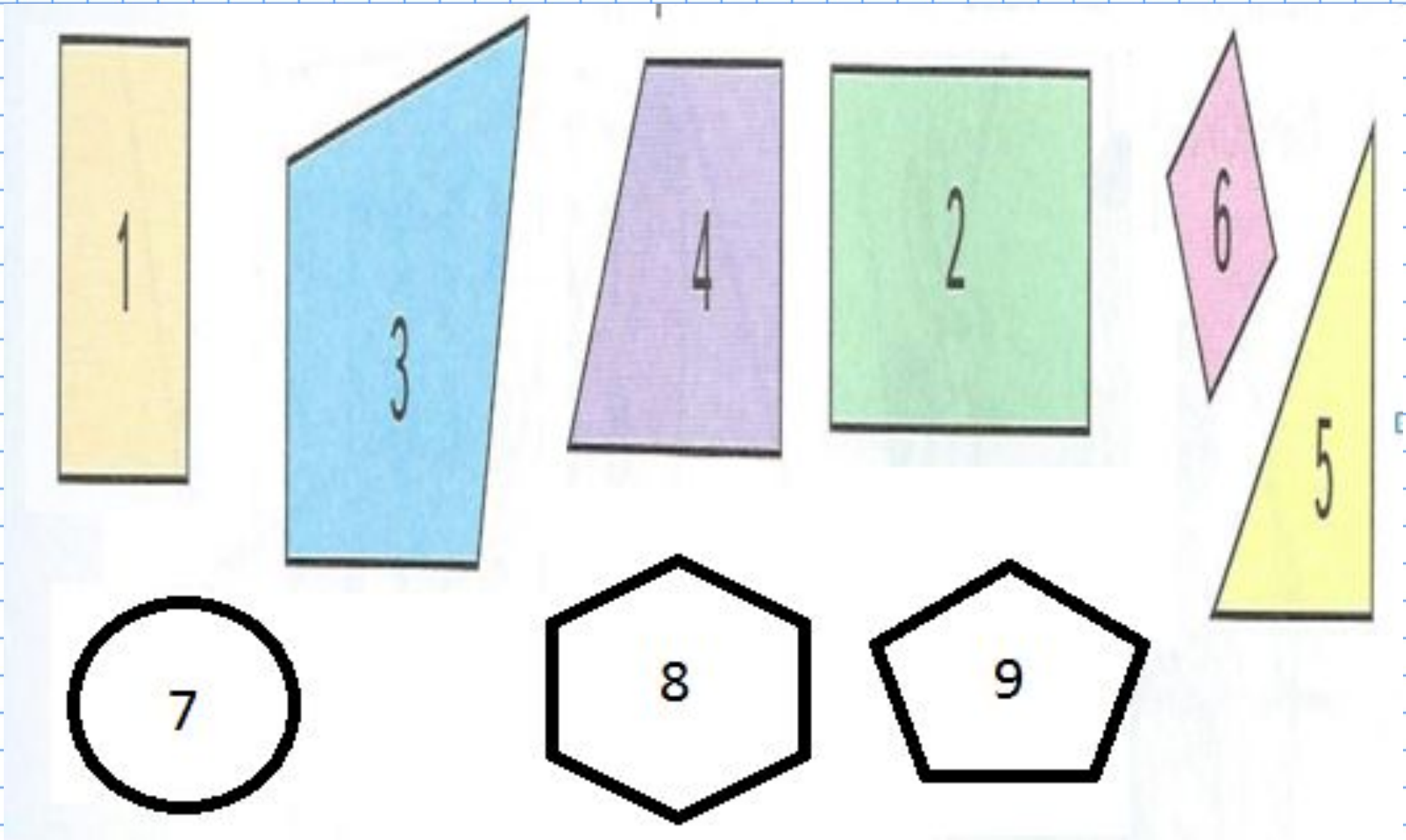

Турыпочмаклыкны күрсәт:

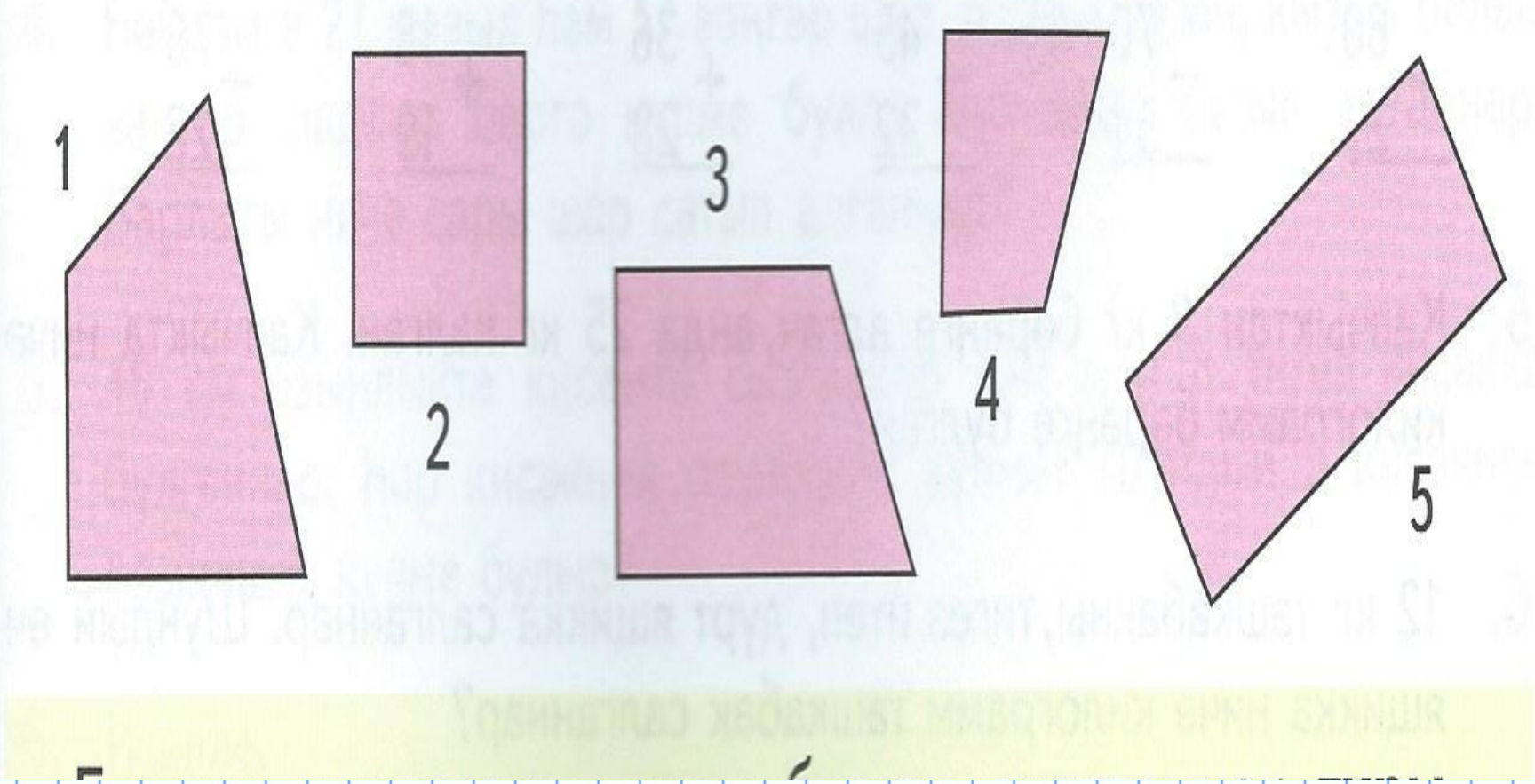

Мәсьәлә:

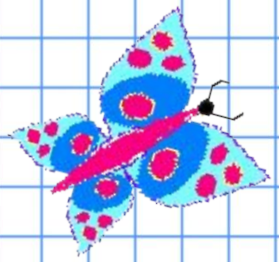

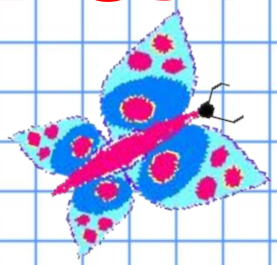

БУЕ -25 СМ
ИҢЕ -? 15СМ ГА КЫСКАРАК
Р - ?

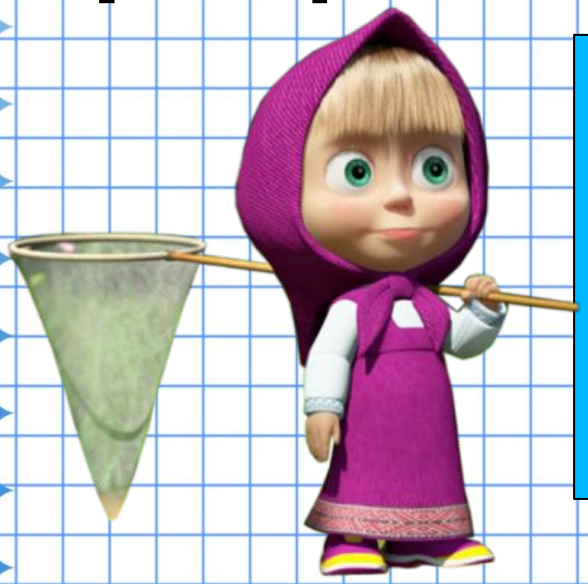

Чишү:25-15=10 см

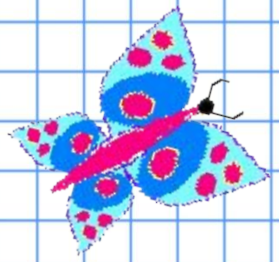

25+10+25+10=70см

ЖАВАП: Р= 70 СМ.

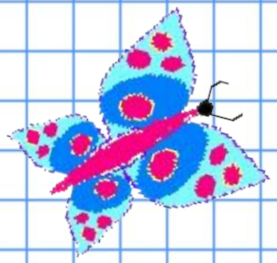

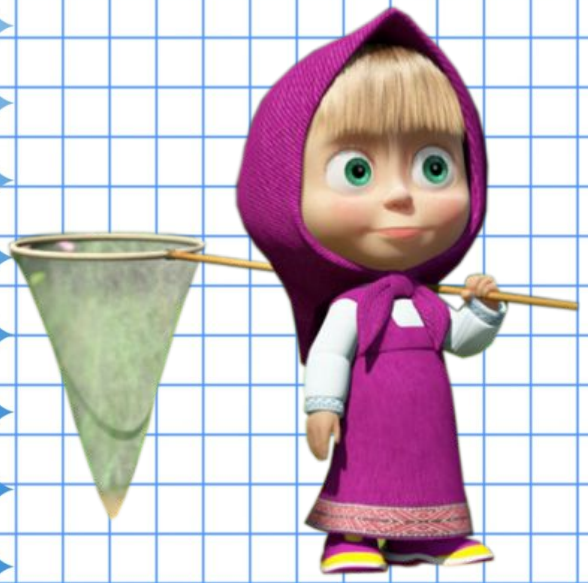

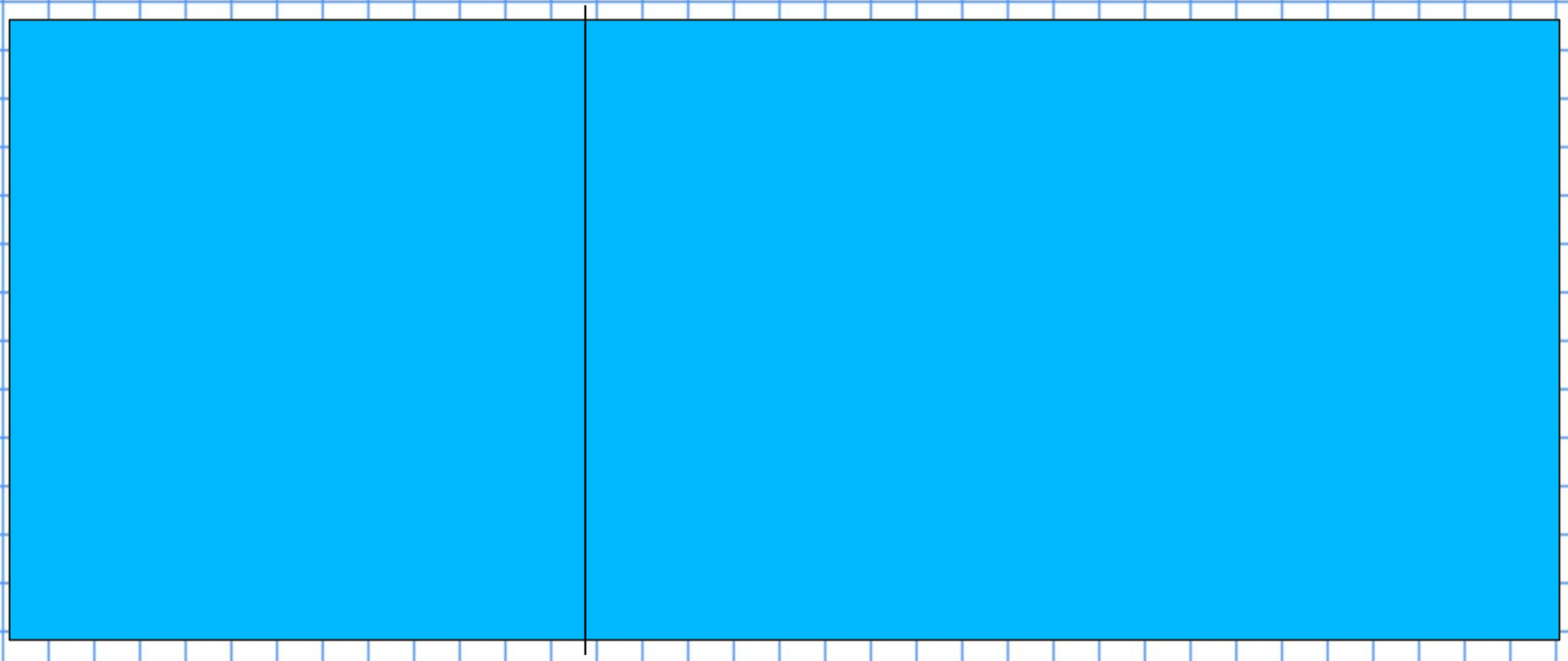

P=?

Рәсемдә ничә турыпочмаклык?

Периметрларын ничек табарга?

Белемнәрне бәялибез:

ХАТАСЫЗ - ЯШЕЛ

1 ХАТА - САРЫ

2-3 ХАТА - КЫЗЫЛ

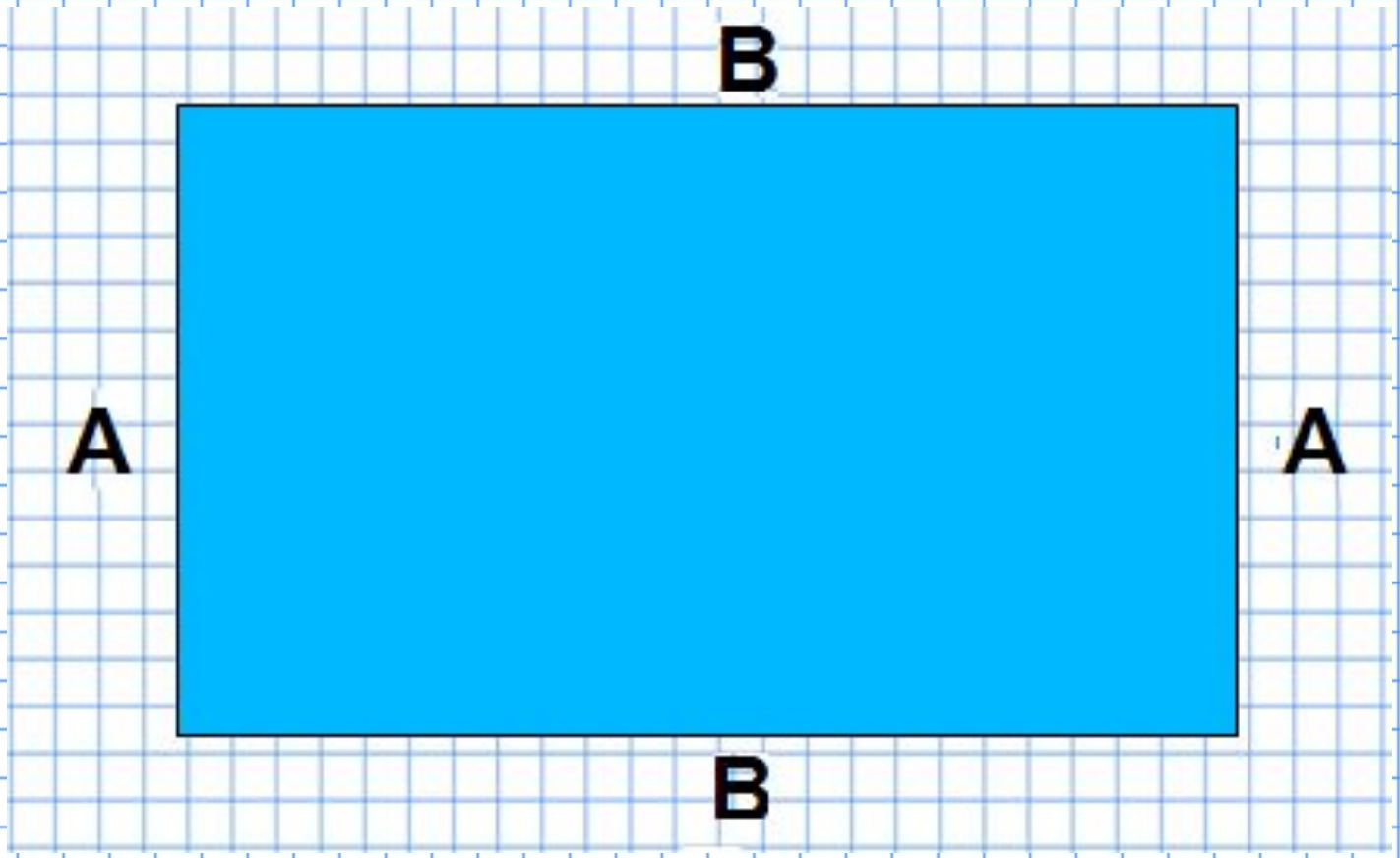

P=A+B+A+B

Белемнәрне бәялик:

- МИҢА БИК КЫЗЫК БУЛДЫ,ЯХШЫ ЭШЛӘДЕМ ДИП БЕЛӘМ.

– БИК ҮК КЫЗЫК БУЛМАДЫ, ЧӨНКИ
КАЙБЕР БИРЕМНӘРНЕ ҮТИ АЛМАДЫМ.

– МИҢА БЕР ДӘ КЫЗЫК БУЛМАДЫ.

Туган җиребезне бергә саклыйк!

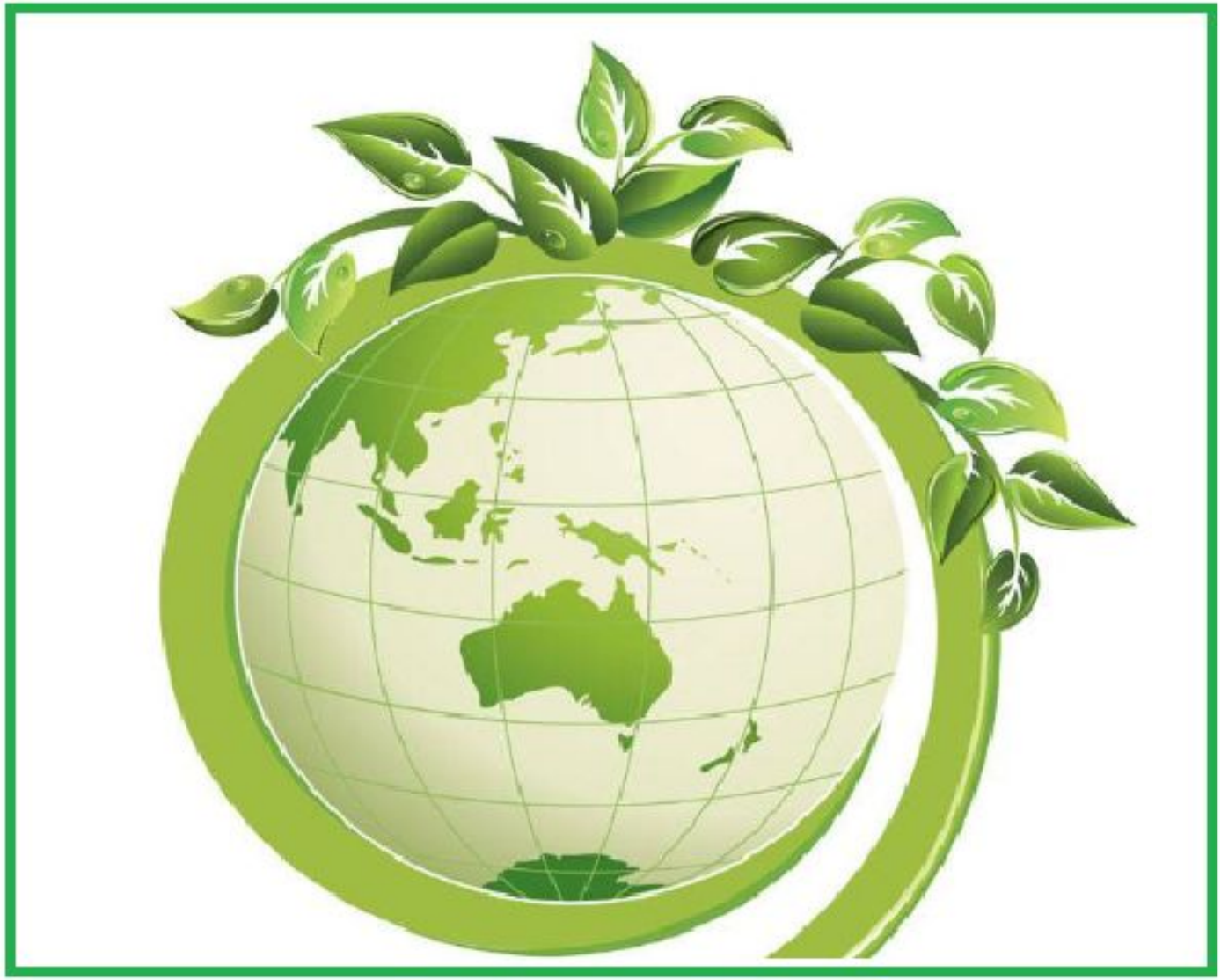