Сабақтың тақырыбы:

Бұрыштың түрлері

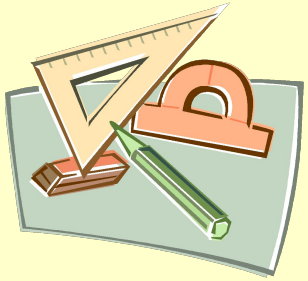

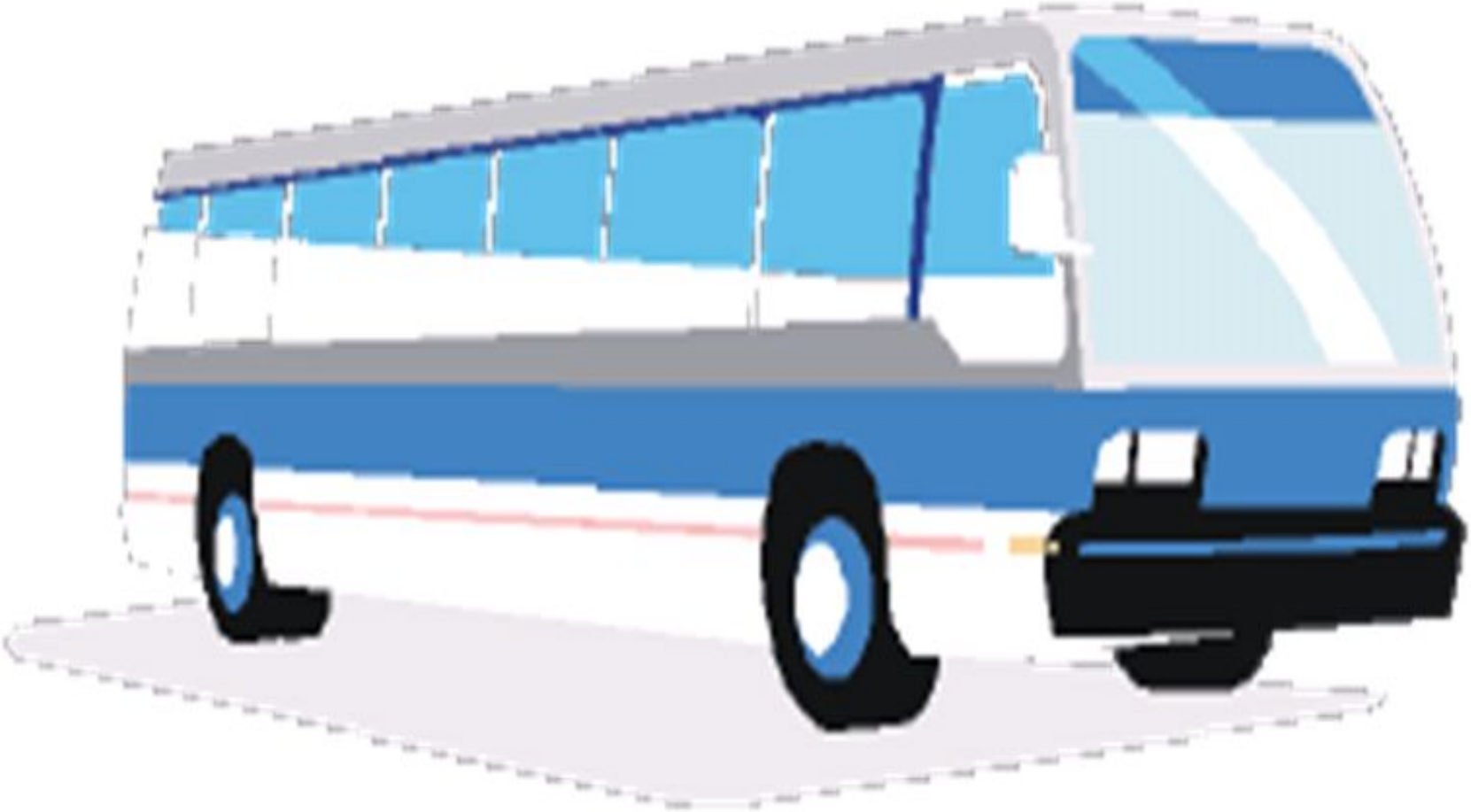

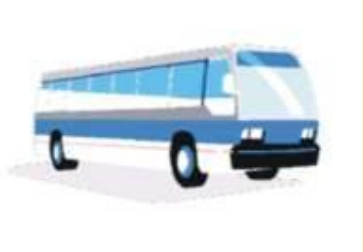

Смирново

Астраханка

Чапай

Бескөл

Петропавл

Мұражай

Бұрыштың элементтері

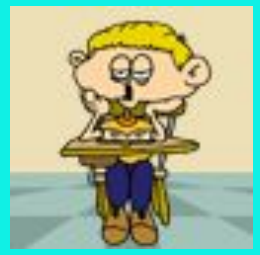

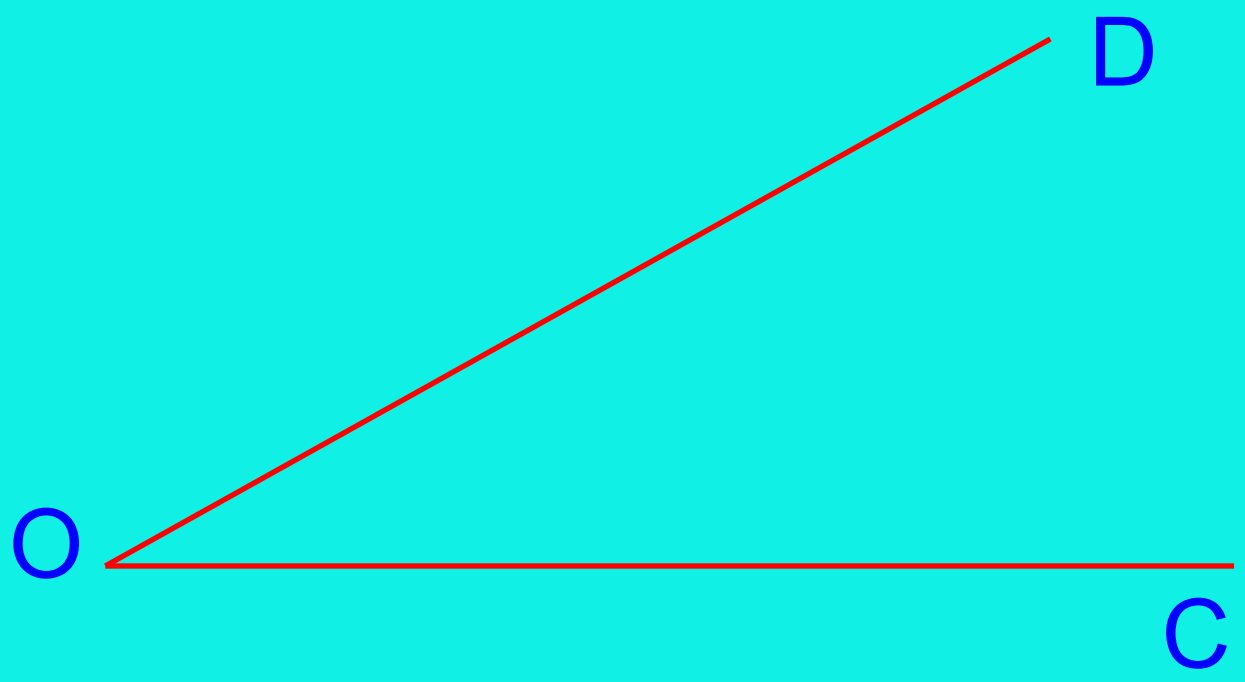

Бұрышты қандай белгімен белгілейді?

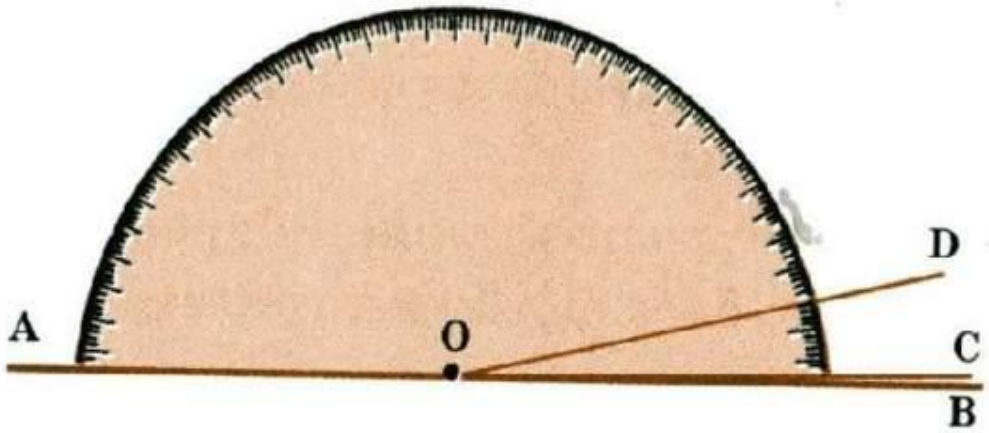

Бұрыштың өлшем бірлігі –

101-сурет

∠

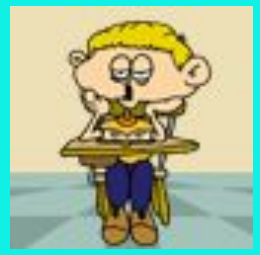

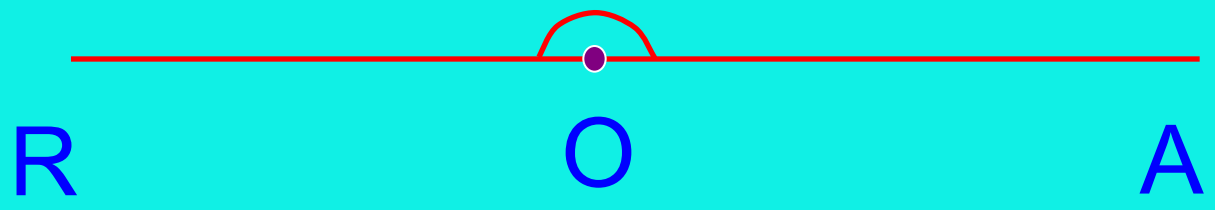

∠ ROA бұрышы

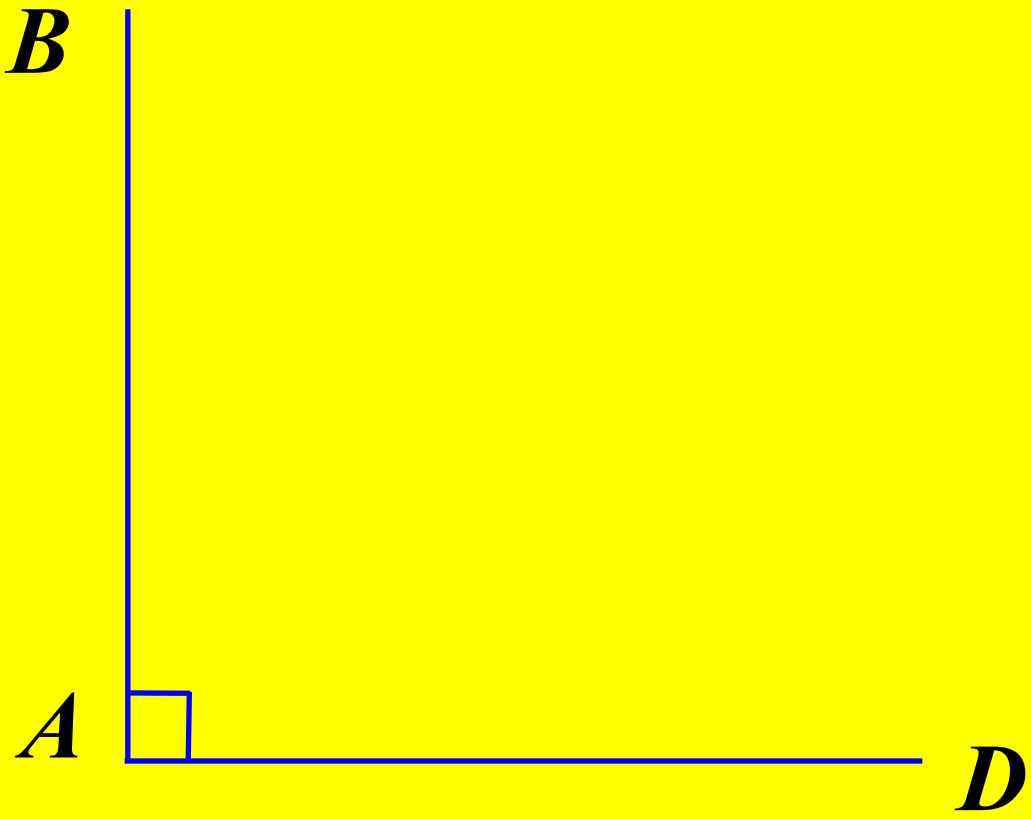

$\angle$ BAD бұрышы

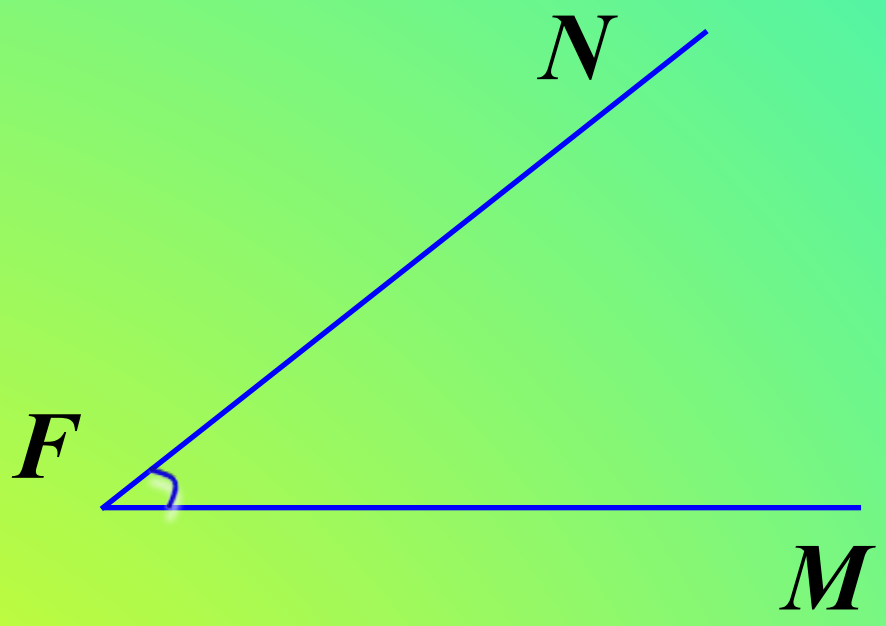

$\angle$ *NFM бұрышы*

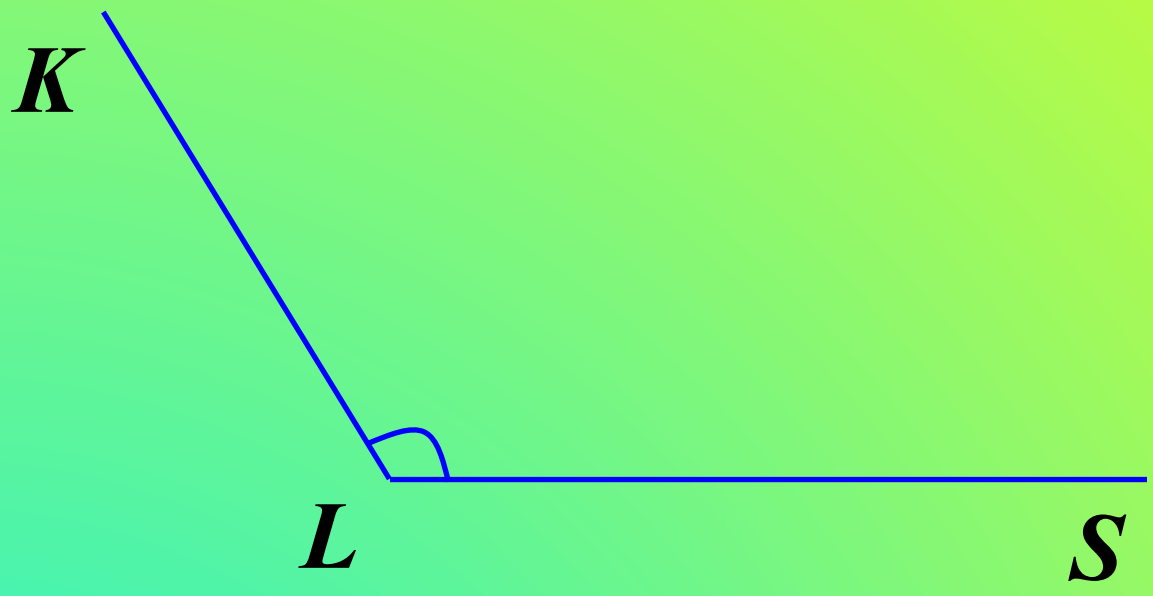

$\angle KLS$ бұрышы

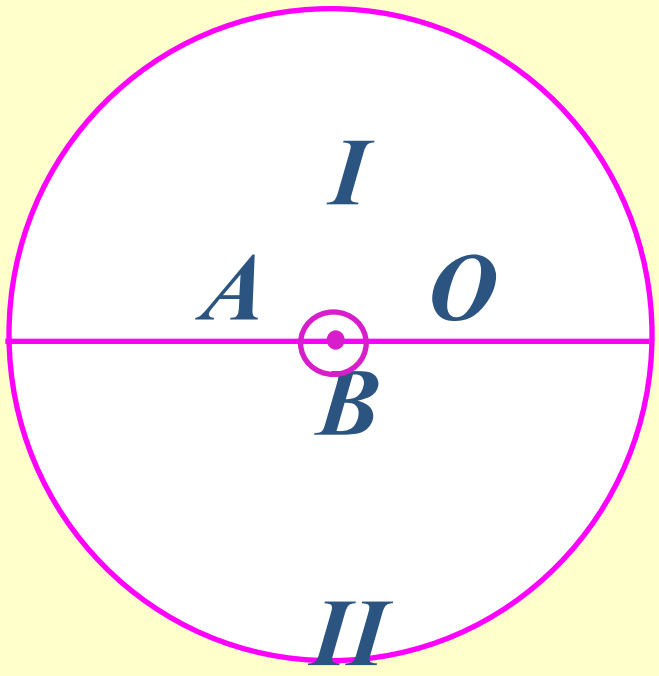
I
A
O
B
II

Есептер шығару

№1

1) ***Жазыңқы бұрыштың 50%-ті, 25 %-ті нешеге тең?***
2) ***150° -тың 30%-тін табыңдар.***

Есептер шығару

№1479

Градустық өлшемі тік бұрыштың $\frac{2}{5}$ -сіне, $\frac{5}{18}$ -сіне және 0,3-іне тең бұрыштарды салып, оларды белілеңдер. Градустық өлшемін табыңдар.

Есептер шығару

№1480

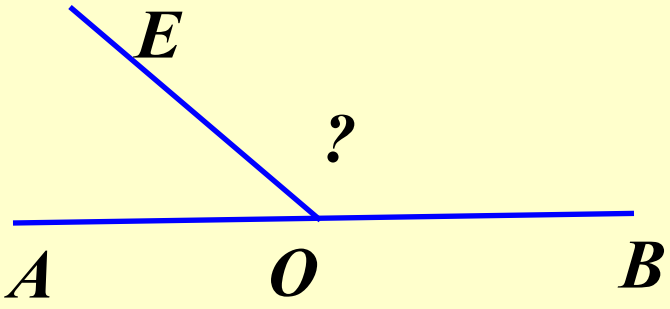

AOB жазыңқы бұрышы OE сәулесімен AOE және EOB бұрыштарына бөлінген. $\angle AOE=40^\circ$ EOB бұрышы неше градус?

Сөзжұмбақ

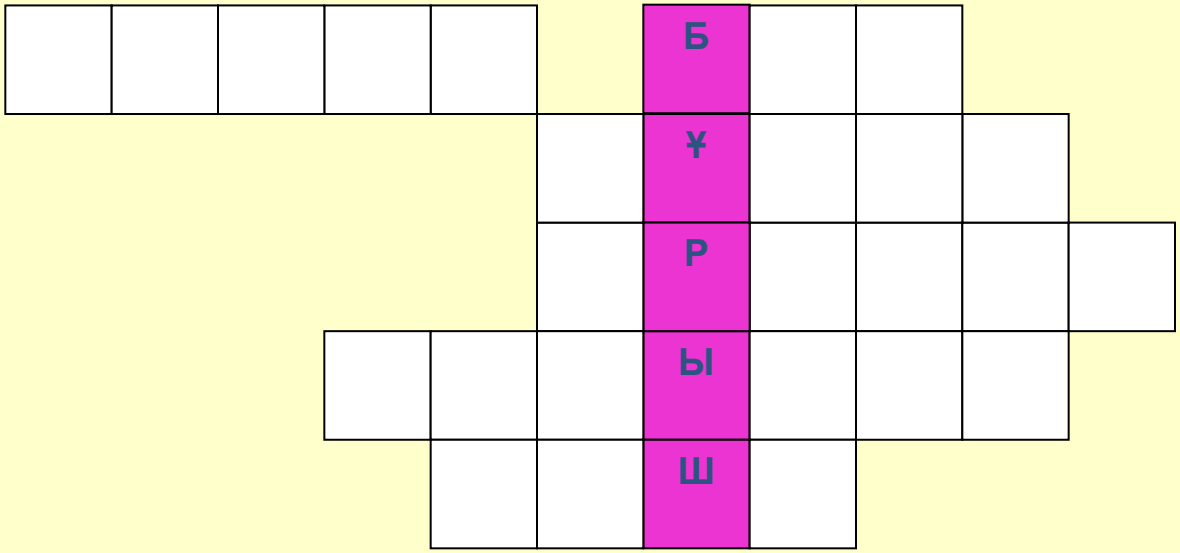

1. Транспортир бұрышты өлшеуге арналған ...
2. Бұрыштың өлшем бірлігі
3. 90°-тың жартысы неше градусқа тең?
4. 180°-қа тең бұрыш қалай аталады?
5. Сүйір бұрыш 90°-тан ...

Жауаптарымен сәйкестендір

I

1. **Сүйір**	**А)** 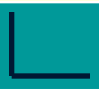
2. Доғал	В) 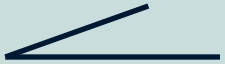
3. Тік бұрыш	С) 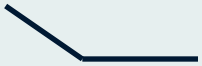

II

1. 90° -қа тең	**А) толық**
2. 360°-қа тең	В) Тік бұрыш
3. 180° -қа тең	С) жазыңқы

III

1. 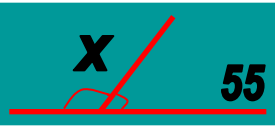	**А) 130°**
2. 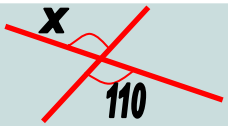	В) 110°
3. 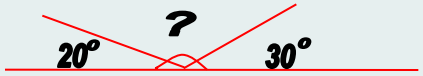	С) 125°

Жауаптары

I. 1. B	*2.C*	*3.A*
II. 1.B	*2. A*	*3.C*
III. 1.C	*2.B*	*3.A*

Бағалау

“5“ – 9 – 10

“4” – 7 - 8

“3” – 5 – 6

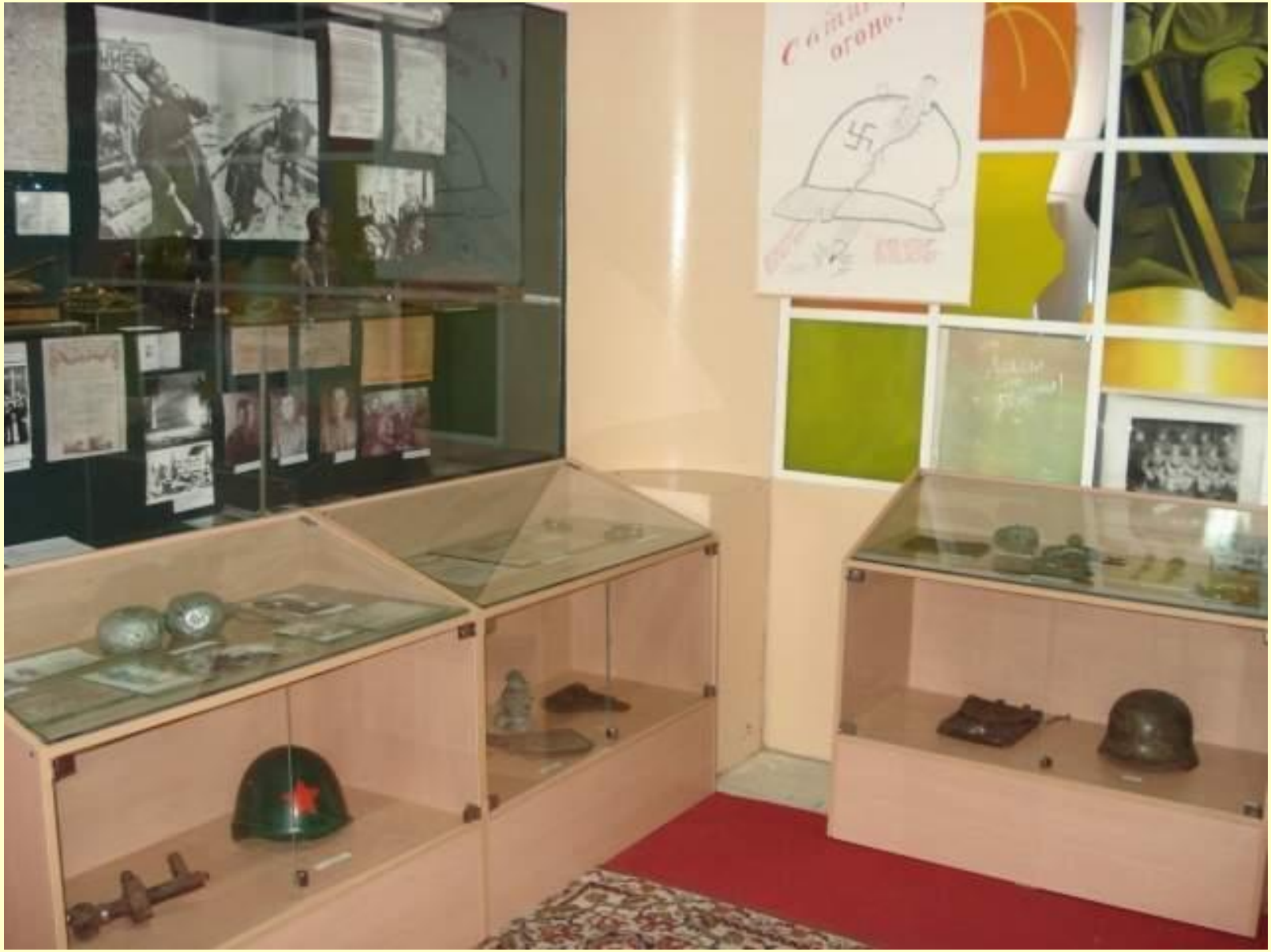
Сойдём
огонь!

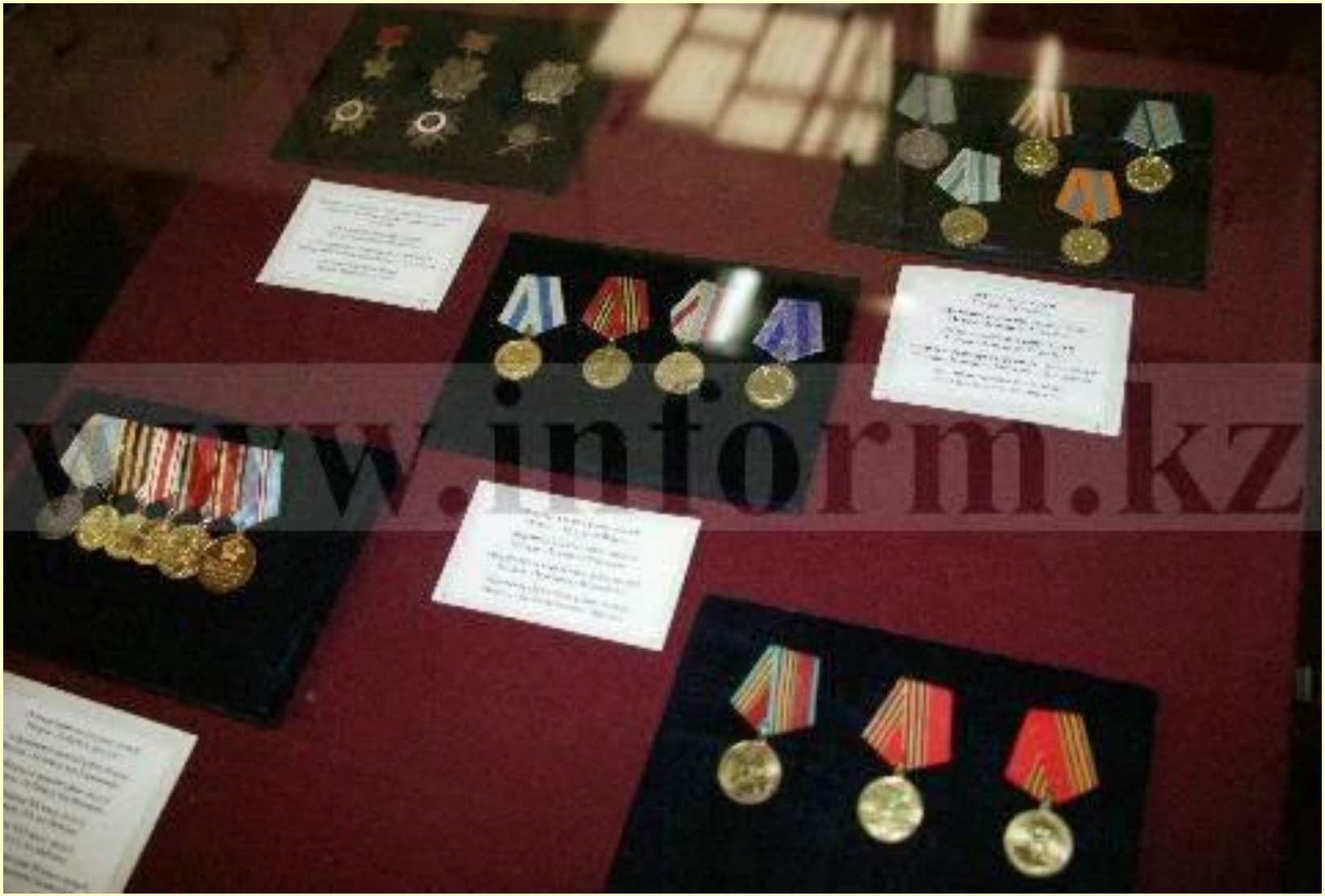
www.inform.kz

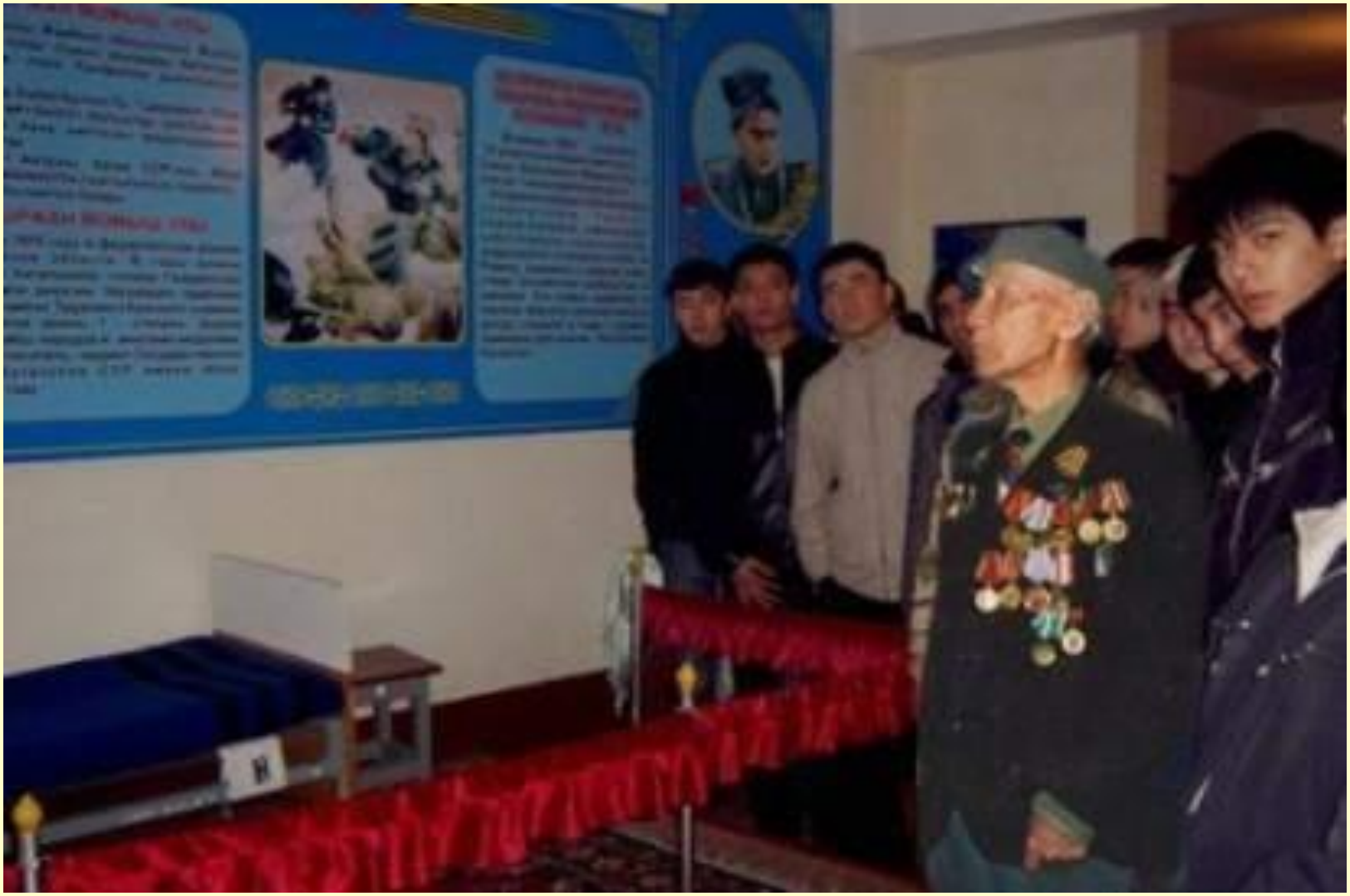

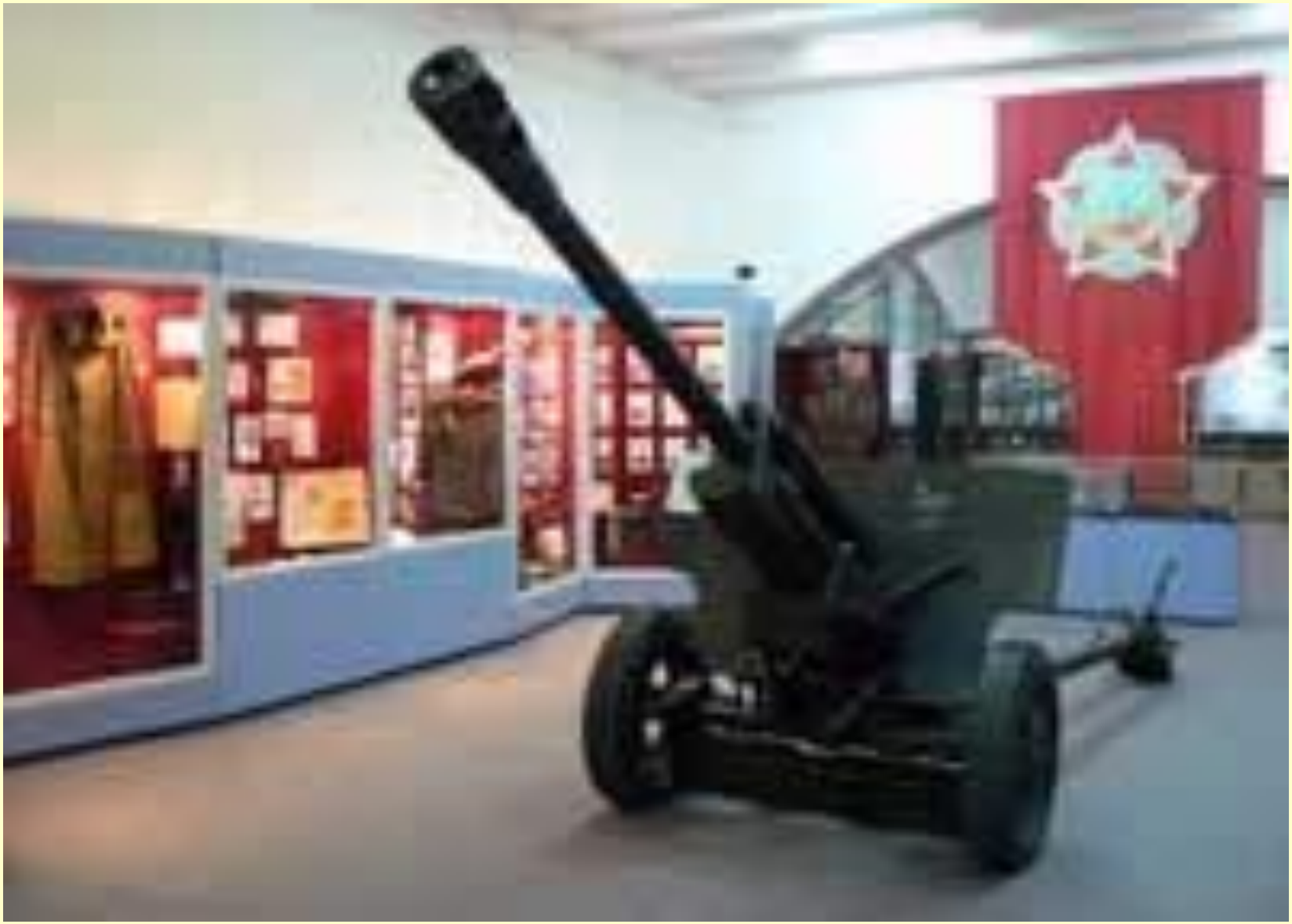

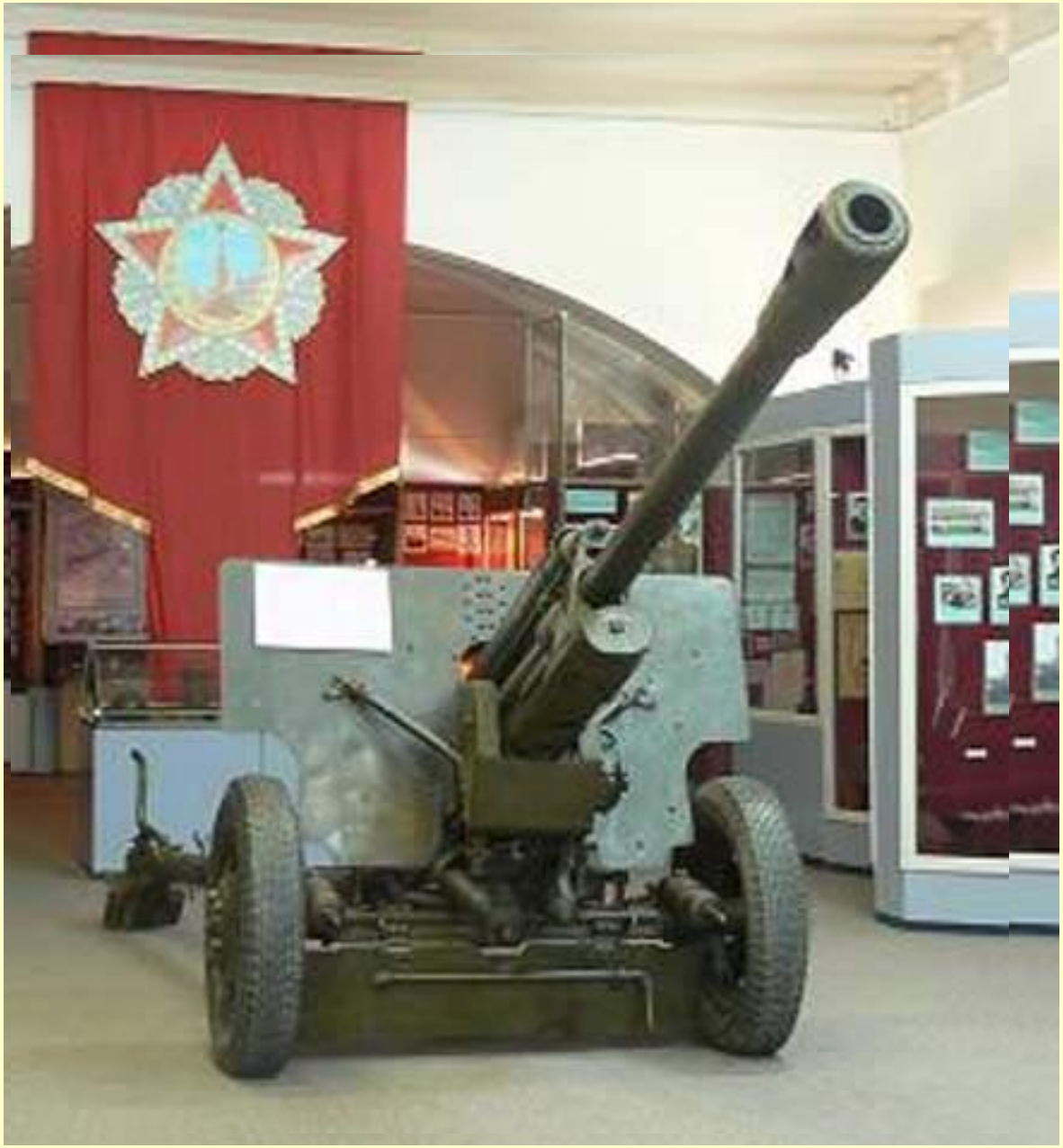

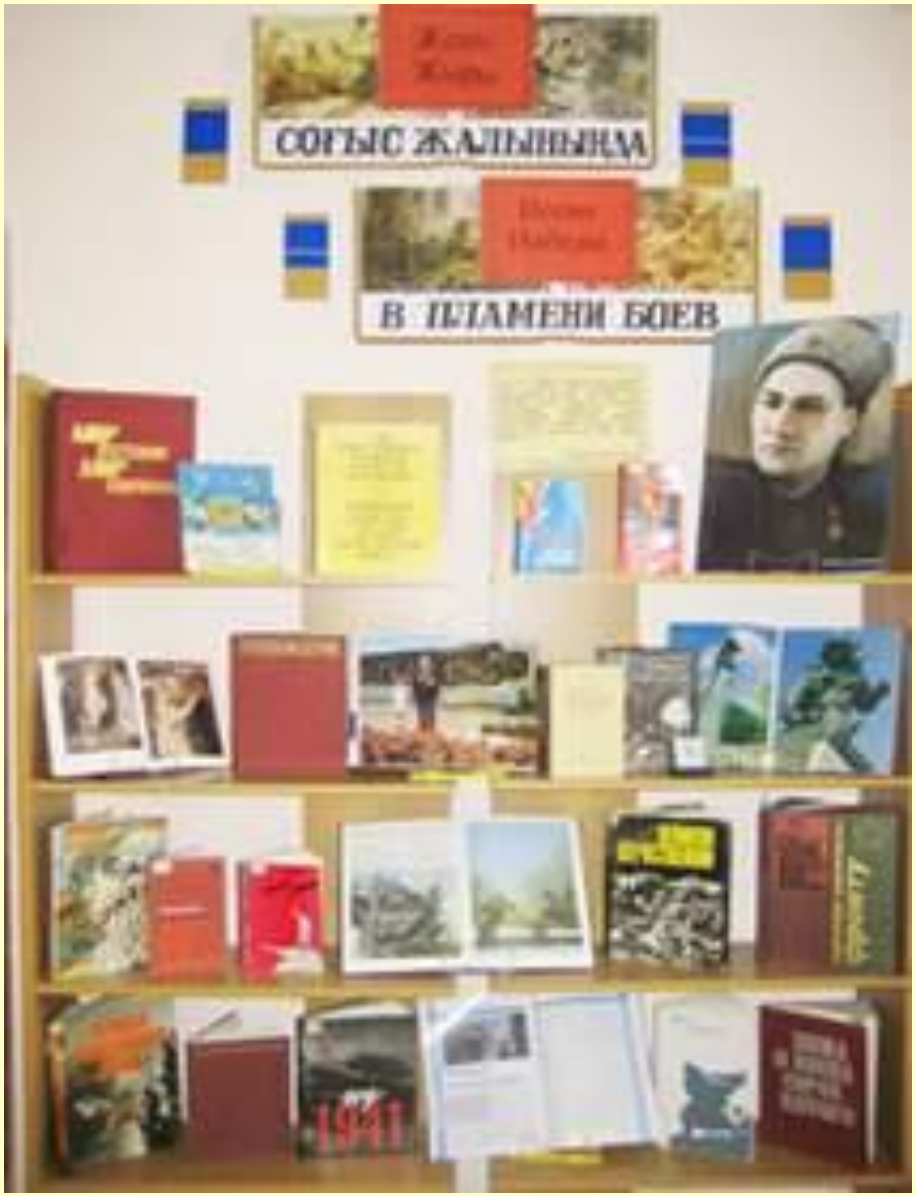
СОҒЫС ЖАЛЫНЫНДА
В ПЛАМЕНИ БОЕВ
1941

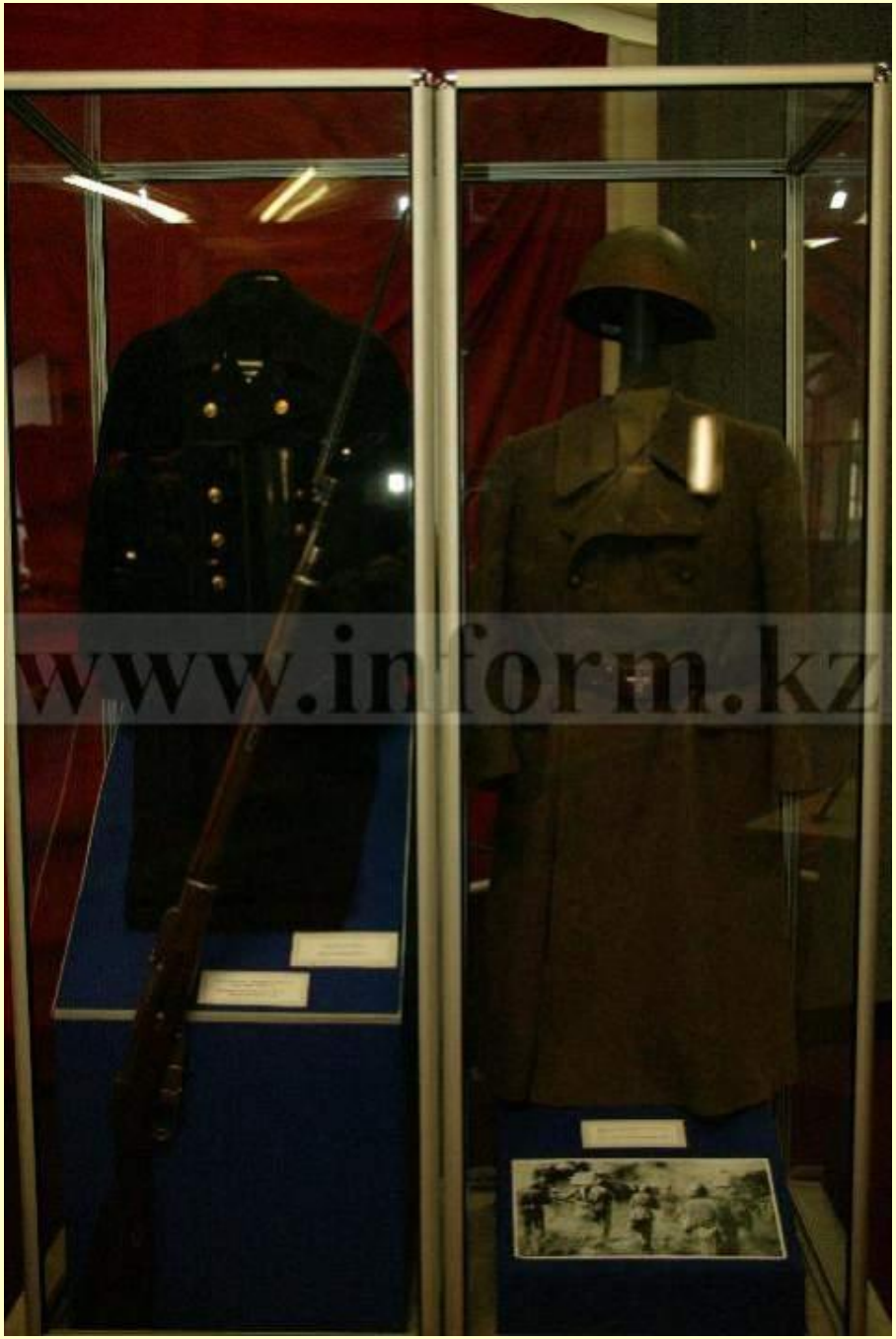
www.inform.kz

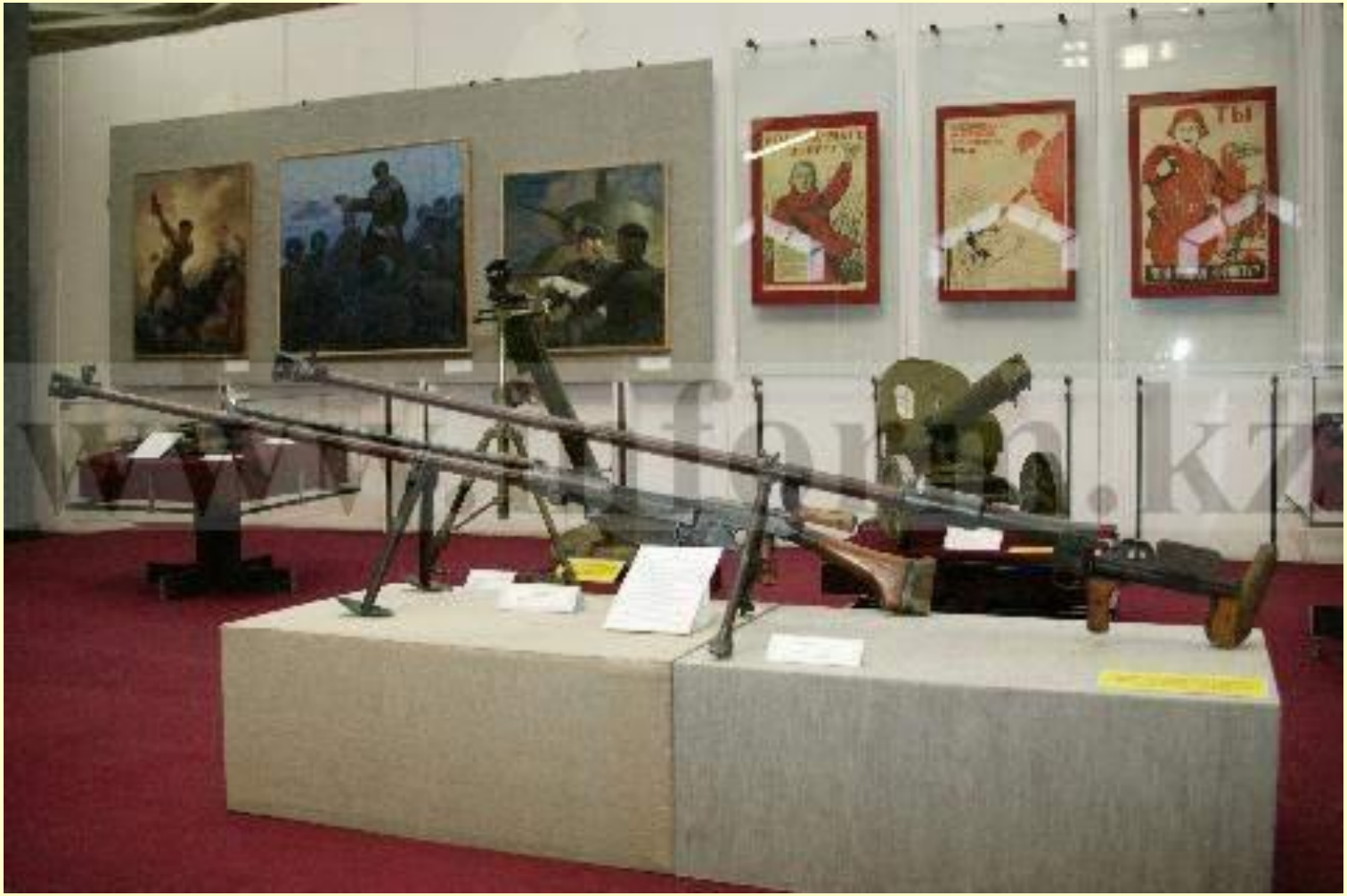

www.kforum.kz

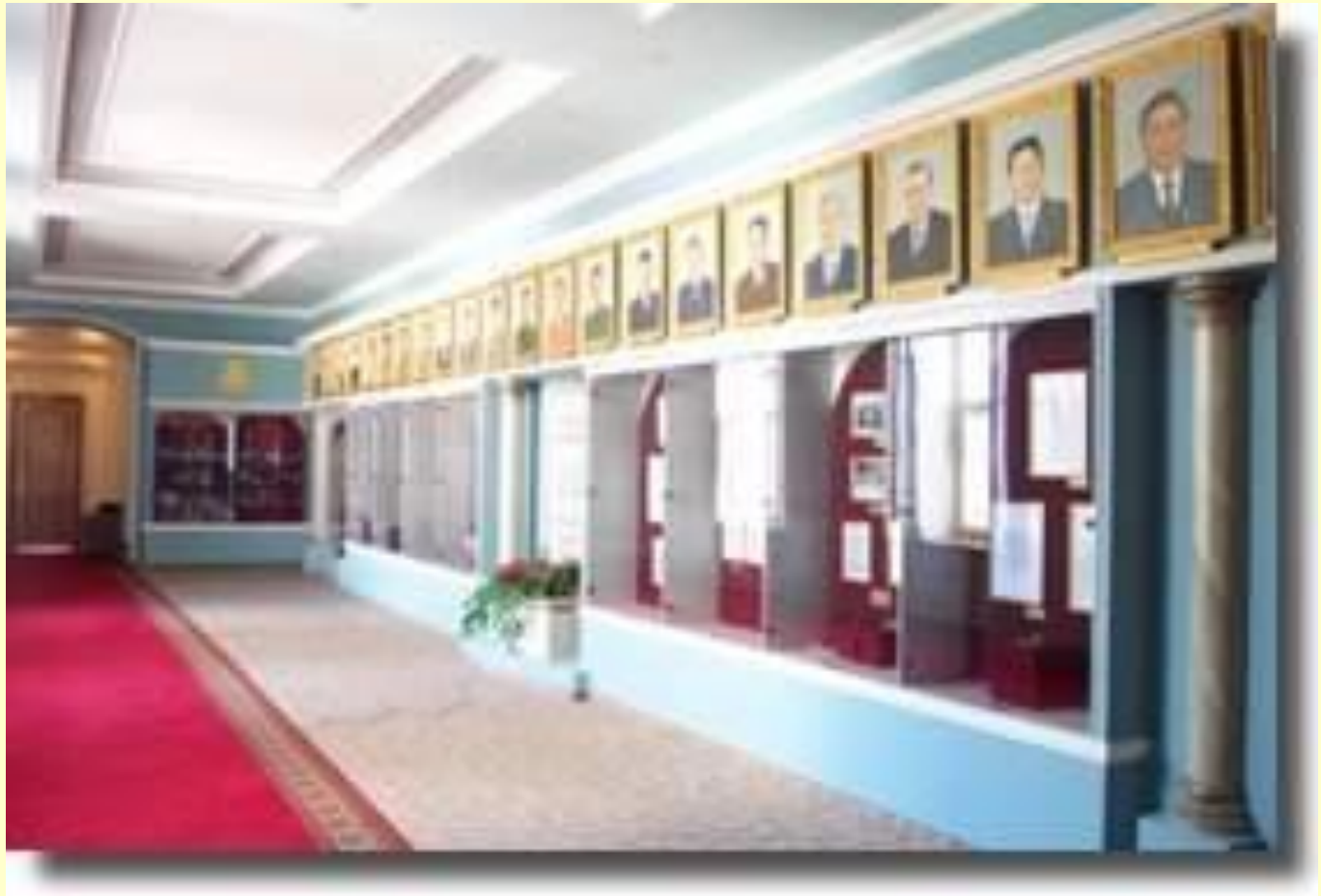

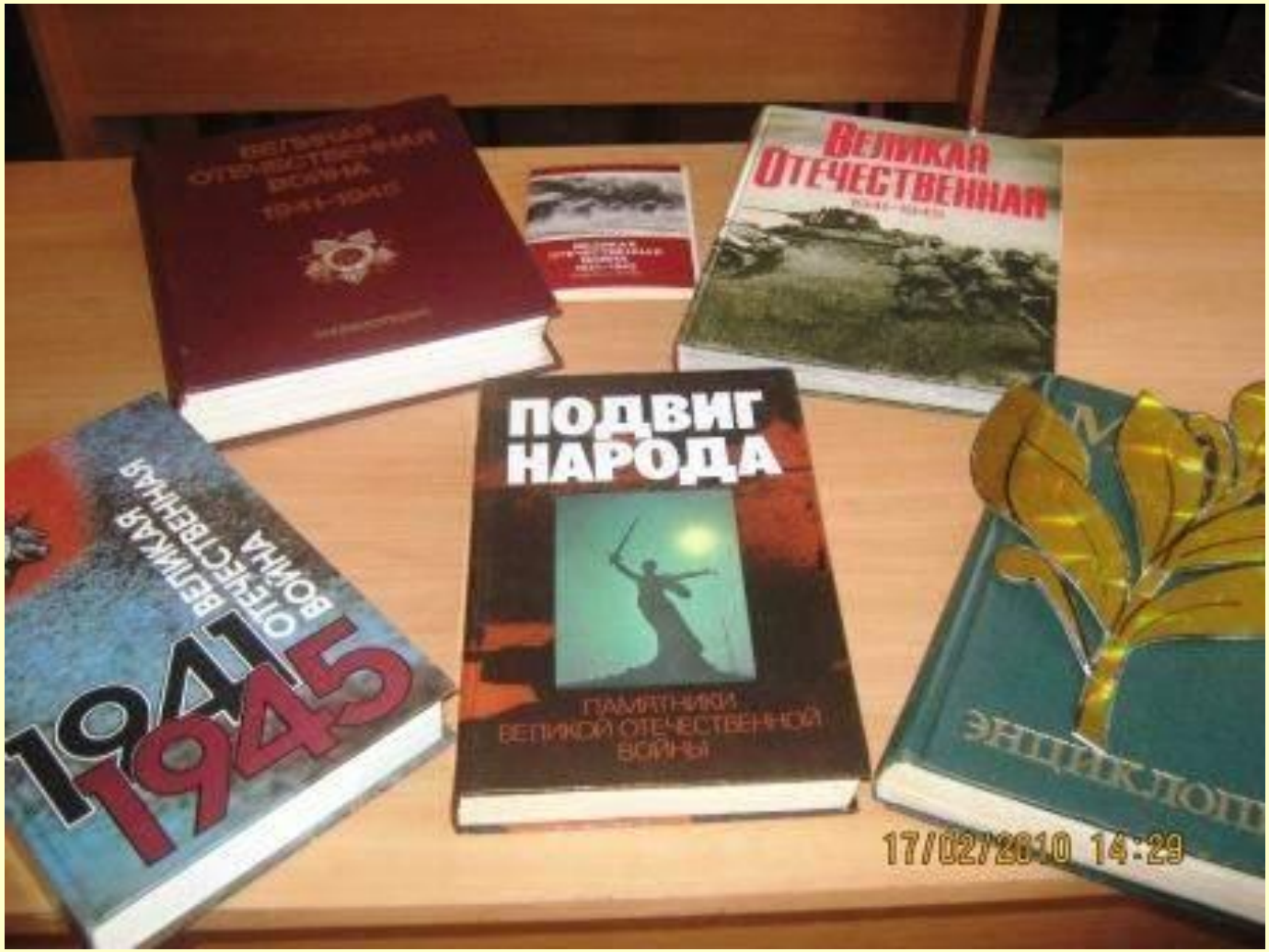
ВЕЛИКАЯ ОТЕЧЕСТВЕННАЯ ВОЙНА
1941-1945
ПОДВИГ НАРОДА
ПАМЯТНИКИ ВЕЛИКОЙ ОТЕЧЕСТВЕННОЙ ВОЙНЫ
ВЕЛИКАЯ ОТЕЧЕСТВЕННАЯ ВОЙНА
1941 1945
17/02/2010 14:29

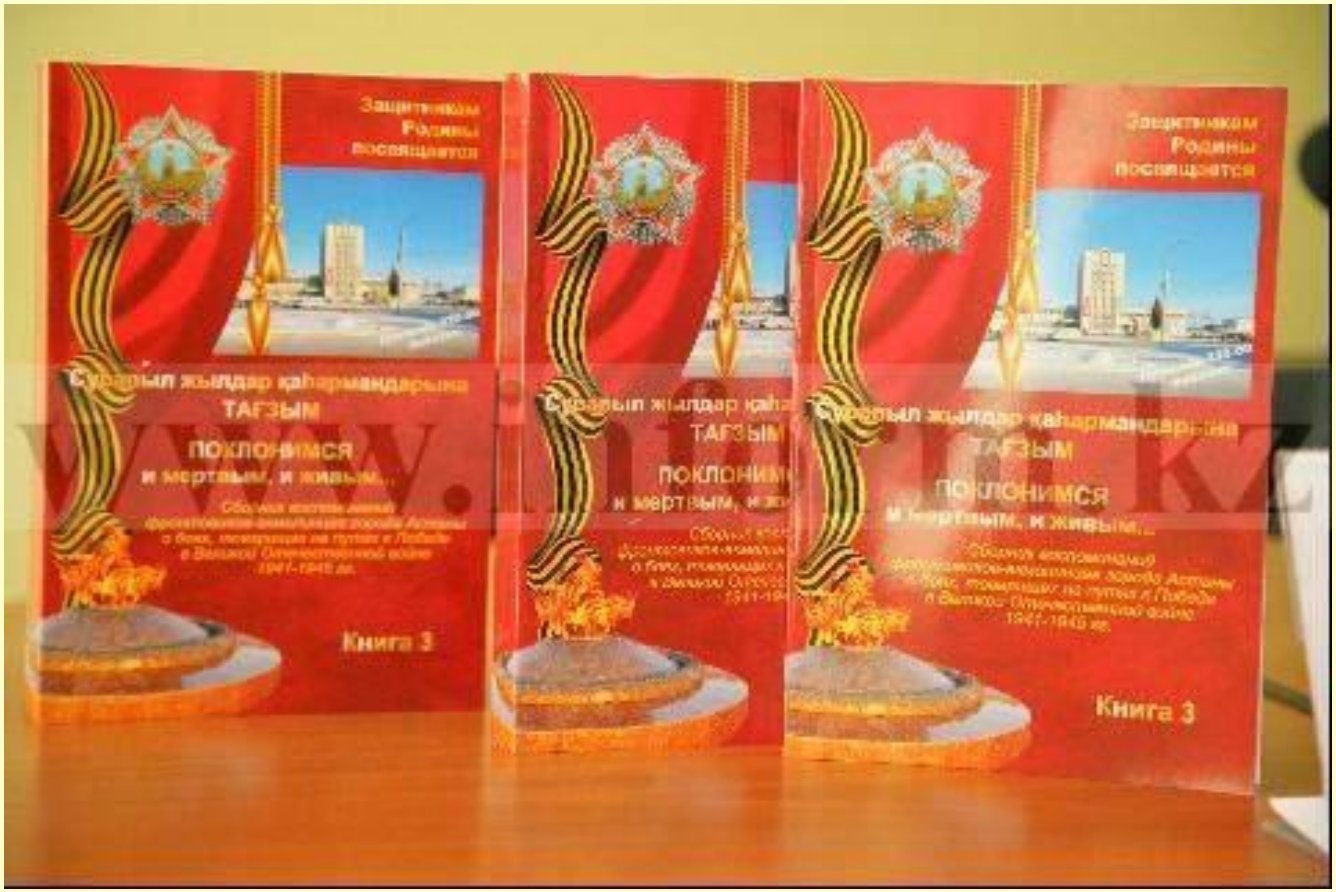
Защитникам
Родины
посвящается
ТАҒЗЫМ
ПОКЛОНИМСЯ
и живым...
Книга 3

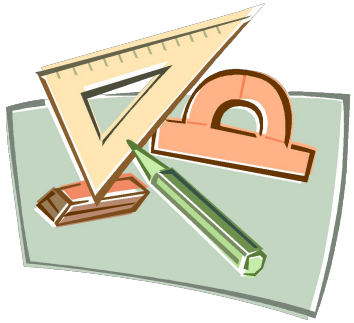

Үйге тапсырма:

- §44. Бұрыштардың түрлері 299-бет
- №1484 жалпыға (№1485, №1486 Рахат, Нарымбек, Фариза, Дулат) есептер.

Ш ы ғ у

Солтүстік Қазақстан облысы

Аққайың ауданы

№3 Смирнов орта мектебі

Математика пәнінің мұғалімі

Аязова Лаззат Серикбаевна

Ш ы ғ у