Математика
1 класс

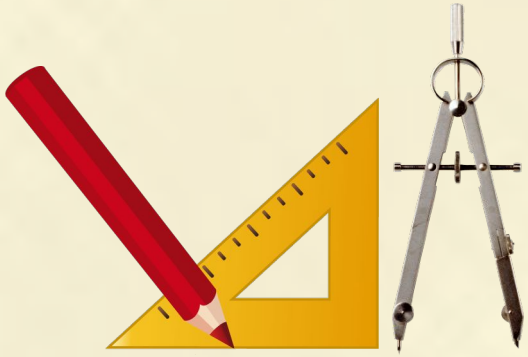

Вставь число

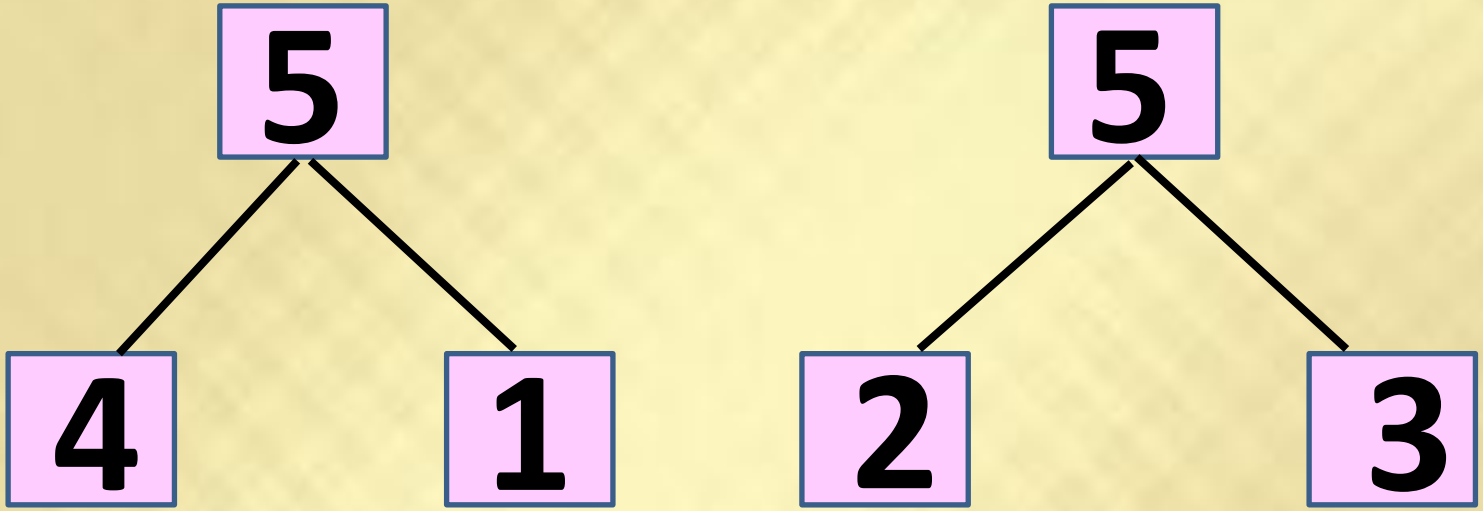

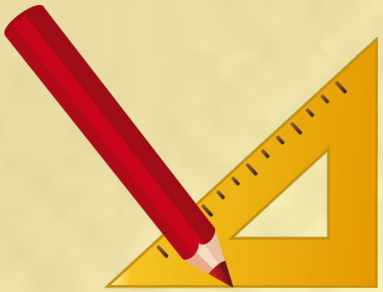

Вставь число

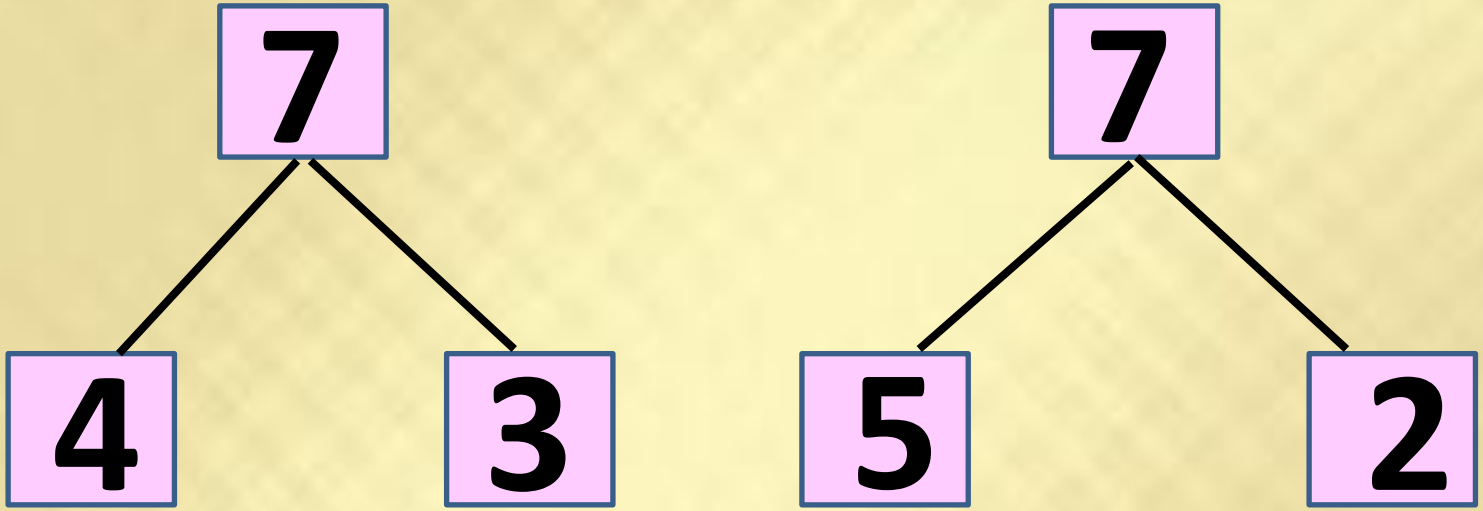

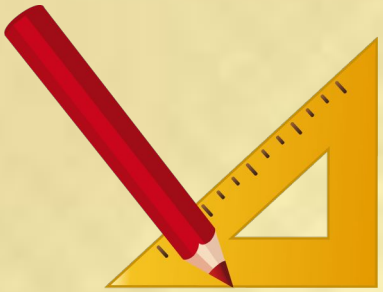

Вставь число

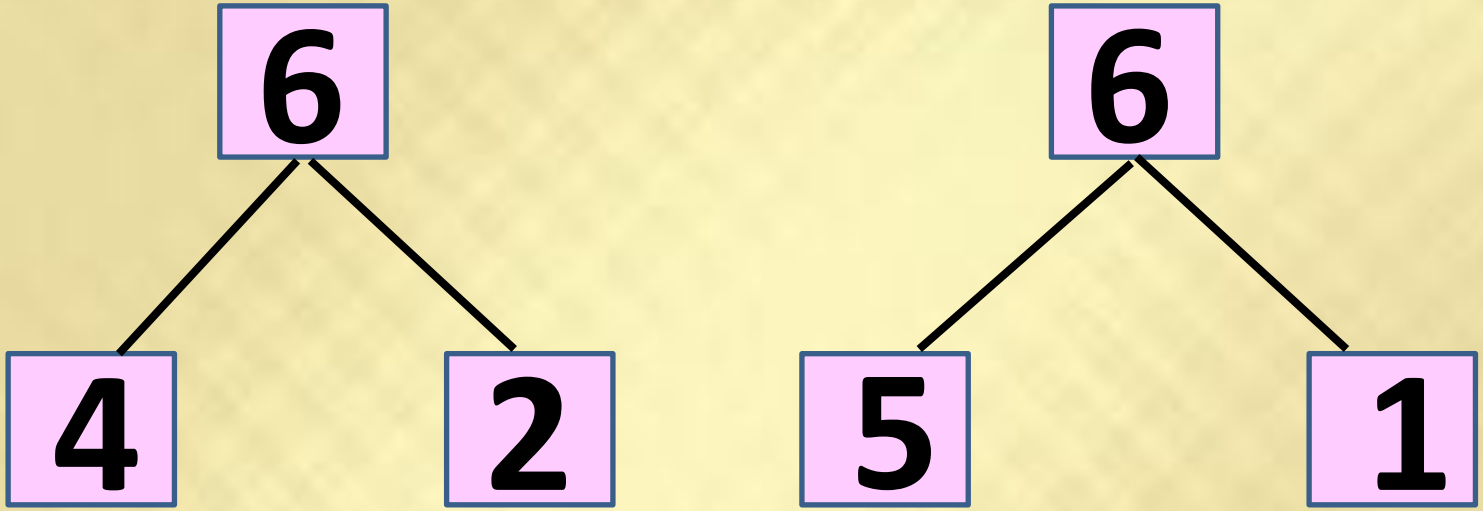

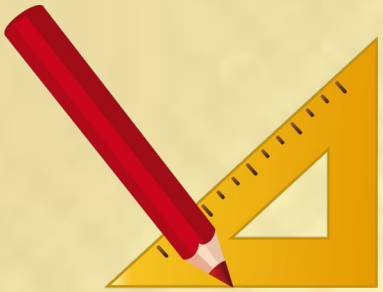

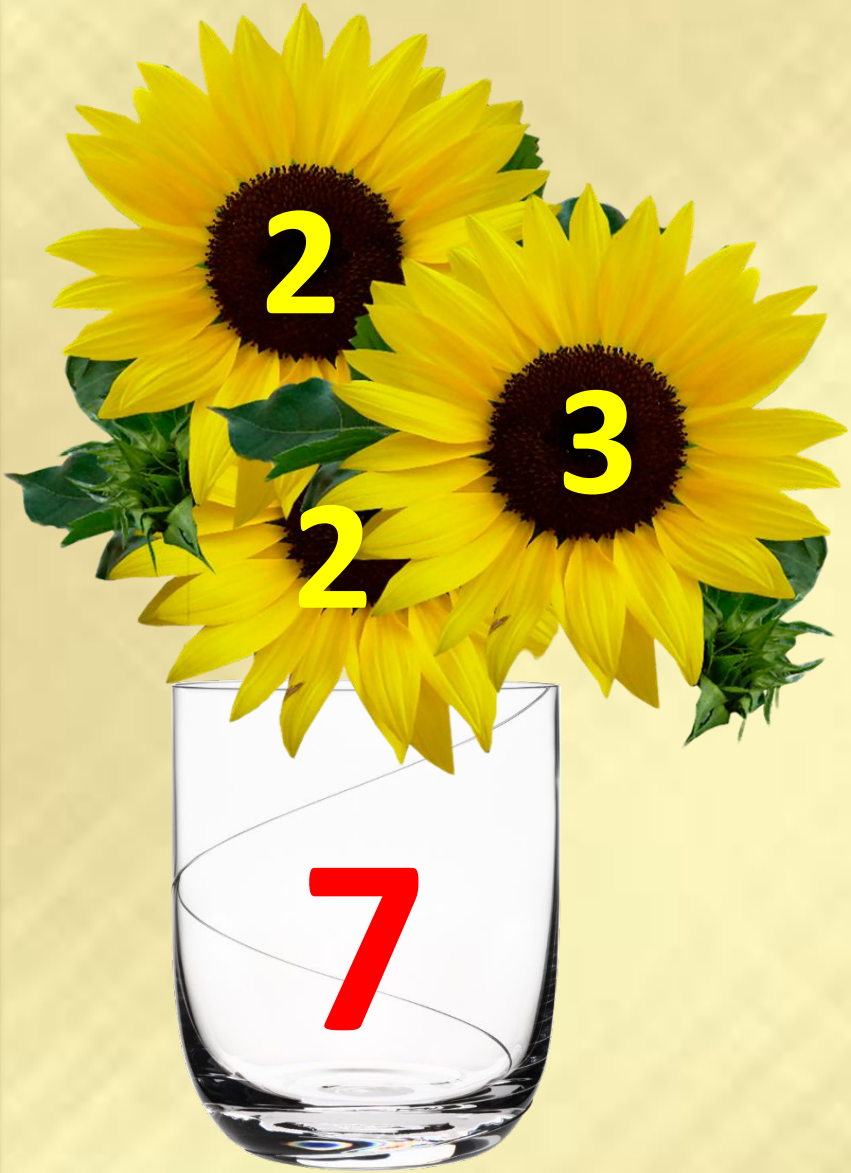
2
3
2
7

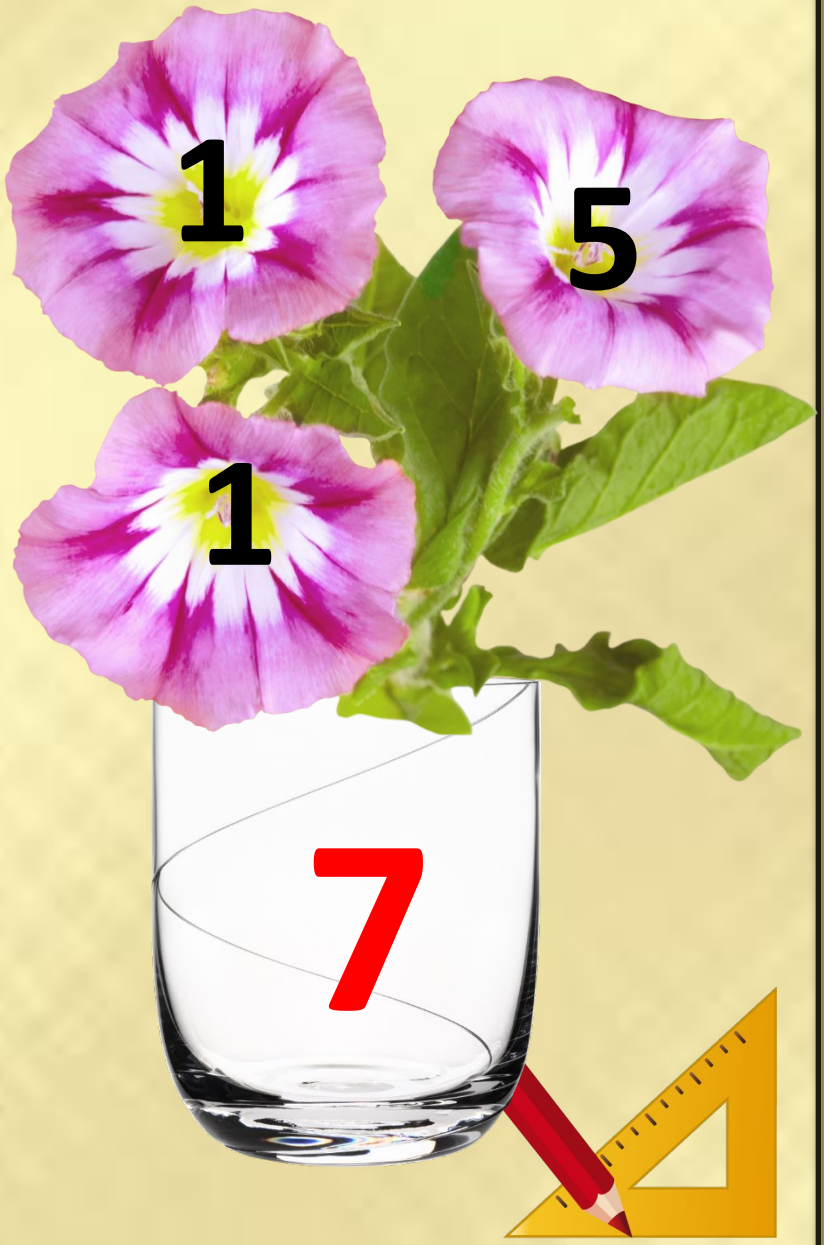
1
5
1
7

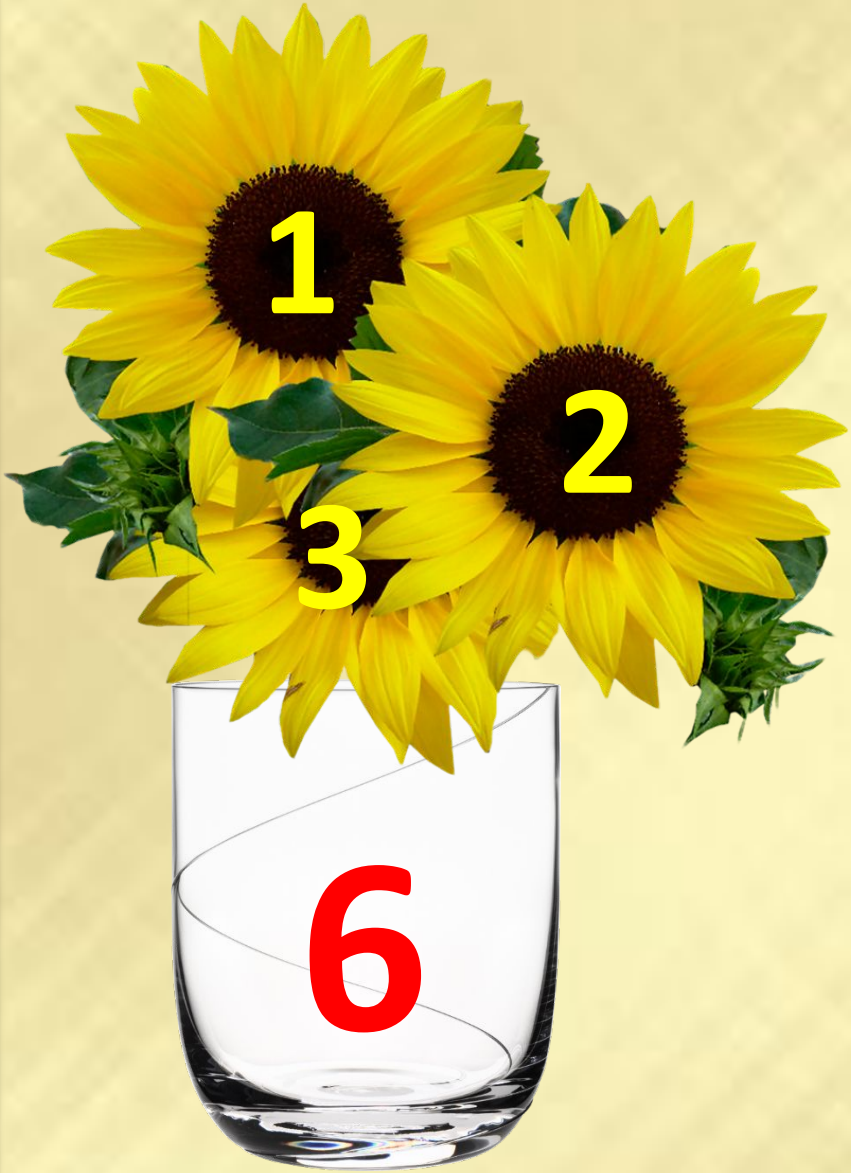
1
2
3
6

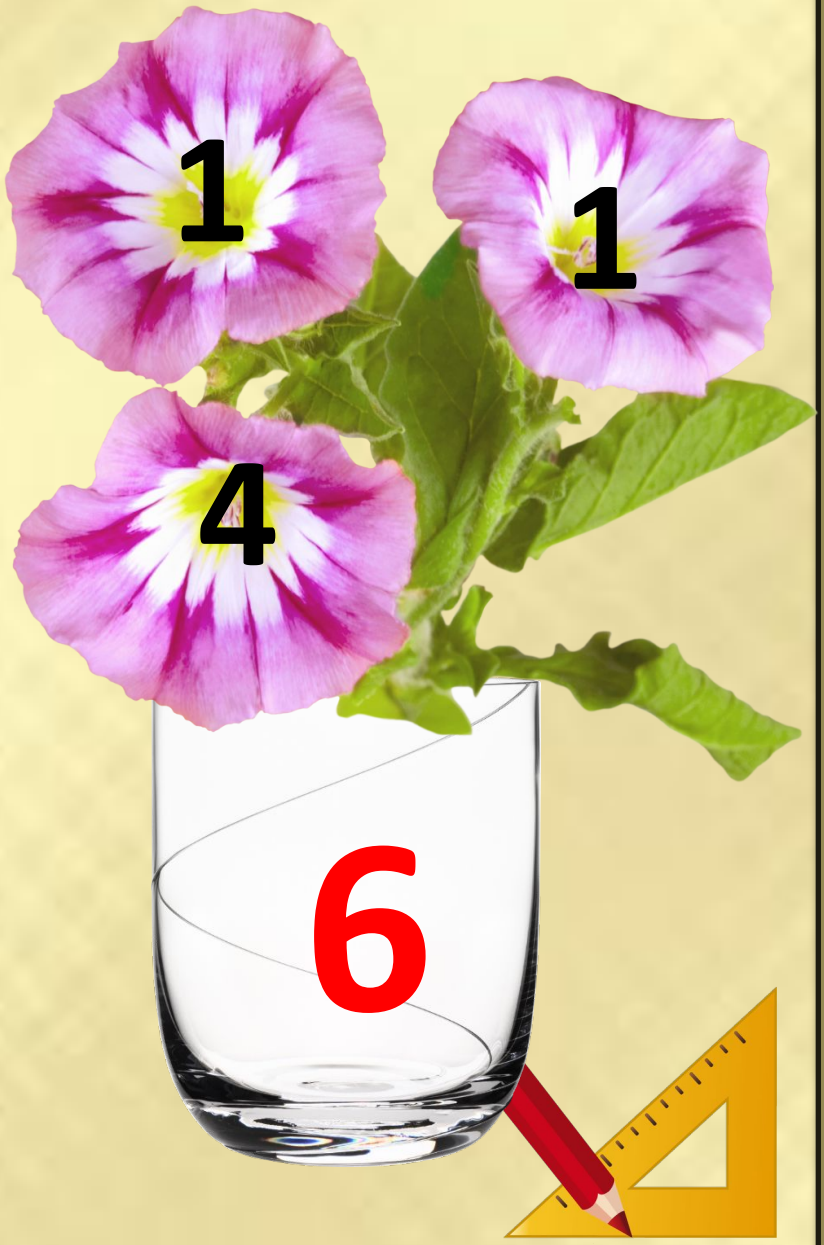
1
1
4
6

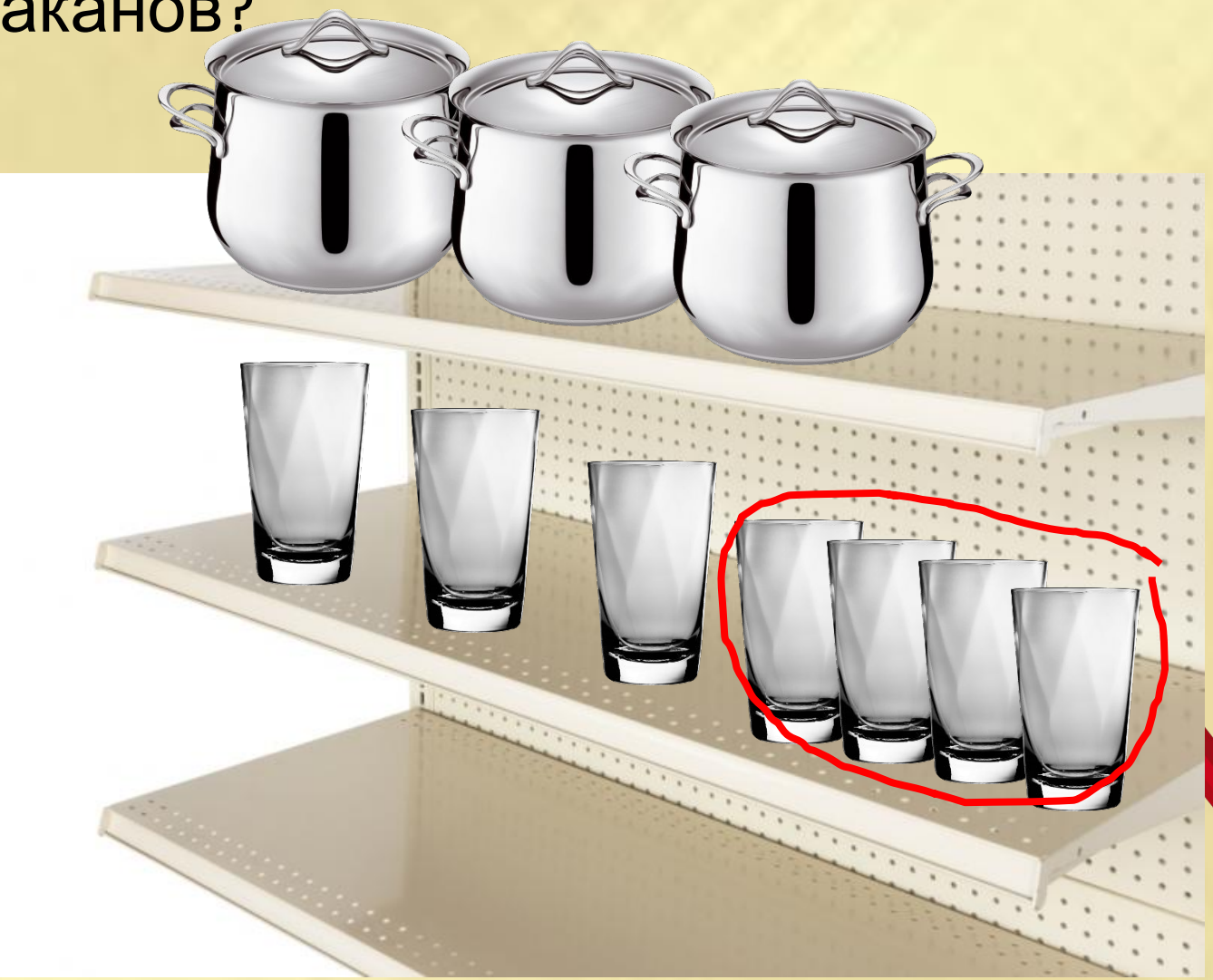

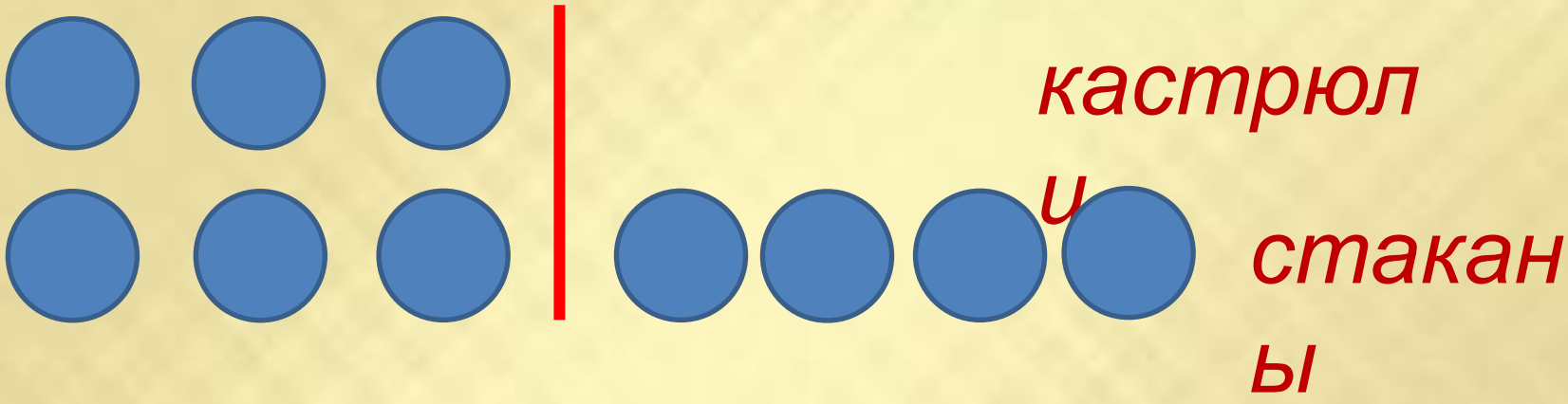

На первой полке продавали 3 кастрюли, а стаканов на 4 больше. Сколько продавали стаканов?

На первой полке продавали 3 кастрюли, а стаканов на 4 больше. Сколько продавали стаканов?

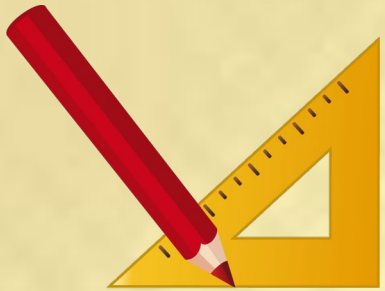

3 + 4 = 7 (с.)

Ответ: 7 стаканов

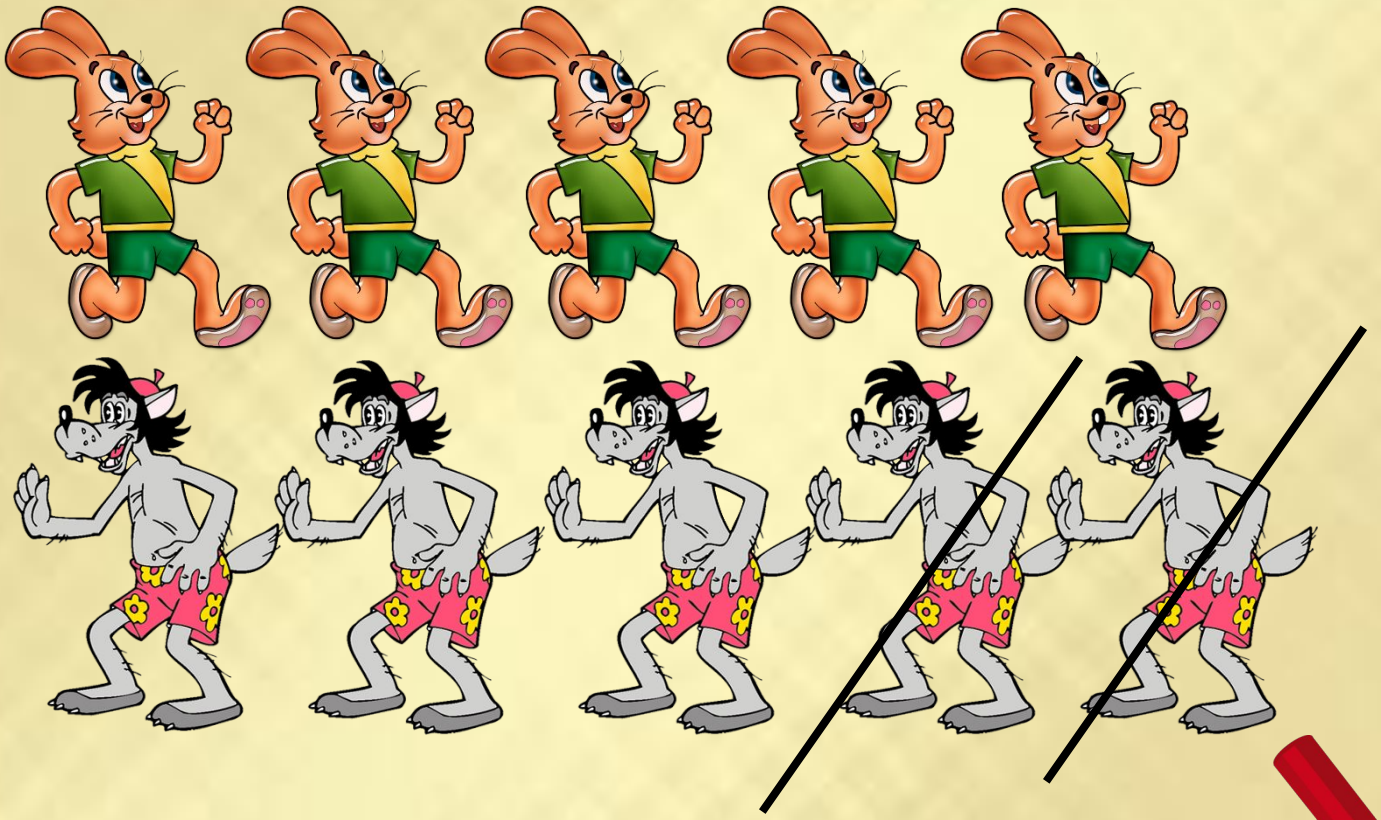

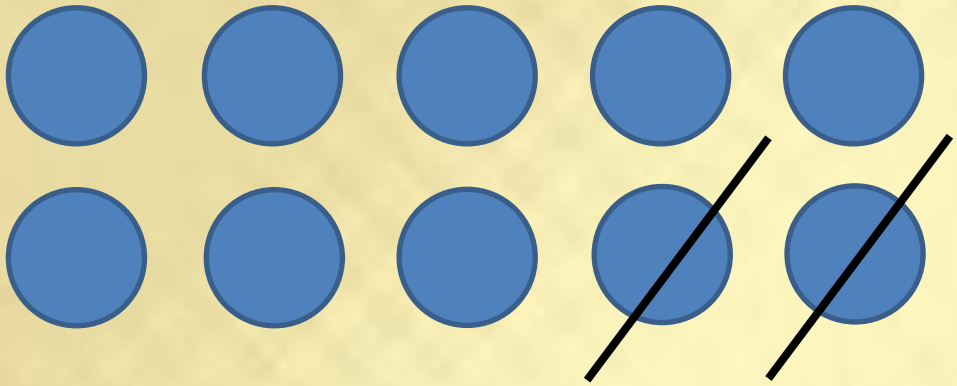

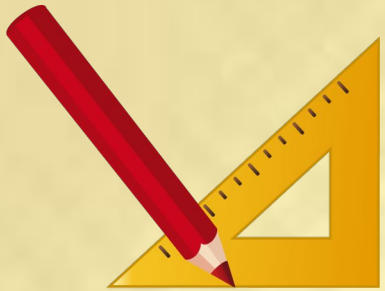

Зайцев из мультфильма «Ну погоди» было 5, а волков на 2 меньше. Сколько было волков?

Зайцев из мультфильма «Ну погоди» было 5, а волков на 2 меньше. Сколько было волков?

зайцы

волки

5 - 2 = 3 (в.)

Ответ: 3 волка

1

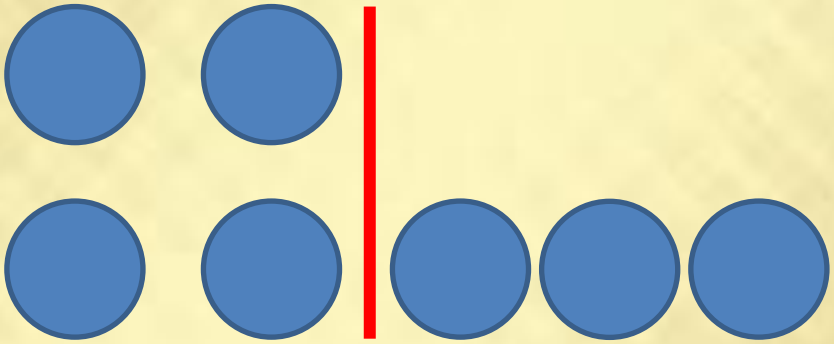

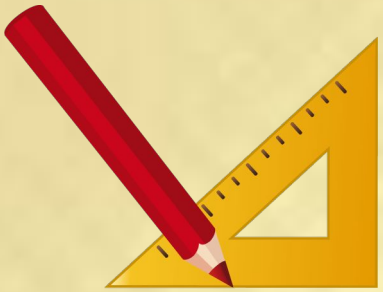

Утром Дима прочитал 2 страницы книги, а вечером — на 3 страницы больше. Сколько страниц Дима прочитал вечером?

Ответ:

Утр

Вечер

2 + 3 = 5 (стр.)

Ответ: 5 страниц

2

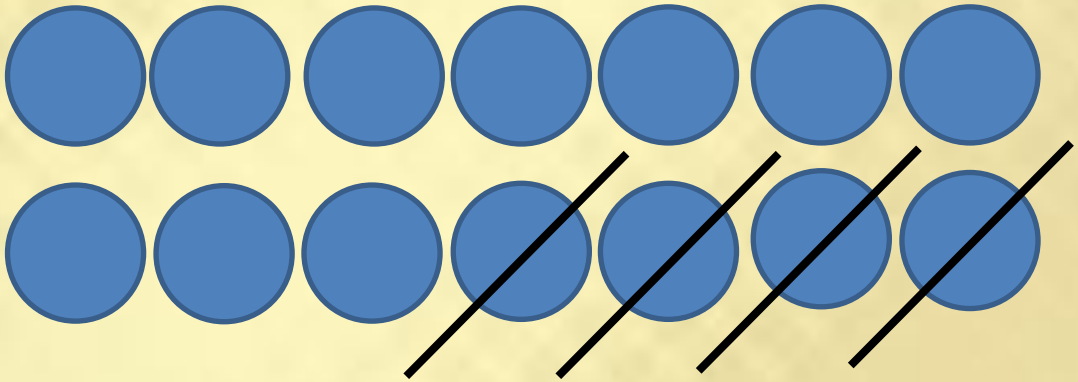

Лена полила 7 цветков, а Таня — на 4 цветка меньше. Сколько цветков полила Таня?

7 – 4 = 3

Ответ: **3** (ц.)

Сколько всего цветков полили Лена и Таня?

Ответ:

Лена

Таня

2

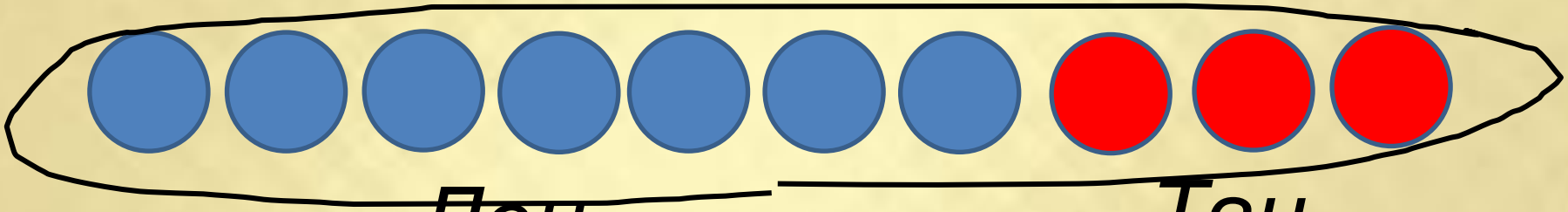

Лена полила 7 цветков, а Таня — на 4 цветка меньше. Сколько цветков полила Таня?

7 – 4 = 3 (ц.) Ответ: **3**

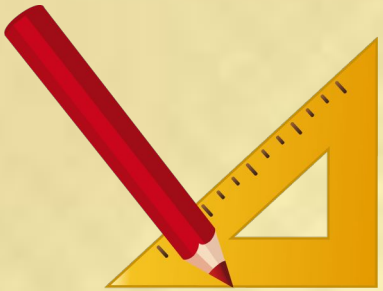

Сколько всего цветков полили Лена и Таня?

7 + 3 = 10 (ц.) Ответ: **10**

Лена

Таня

7 + 3 = 10

СПАСИБО ЗА УРОК !

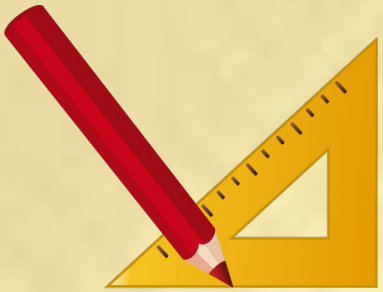