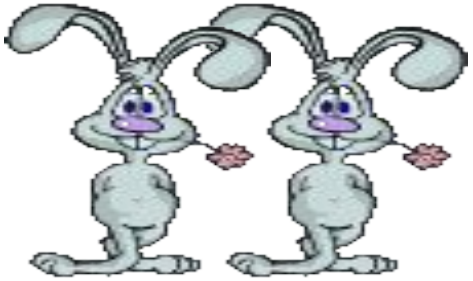
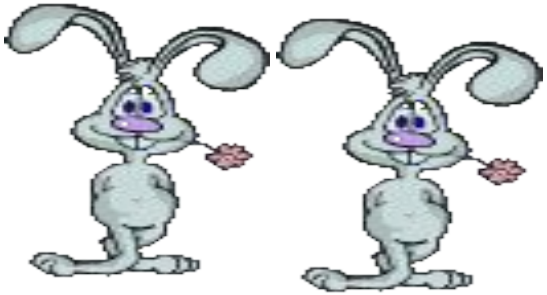
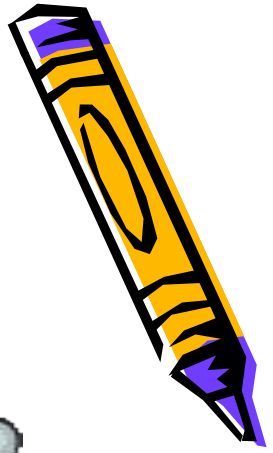

Чтоб не складывать подолгу
Числа одинаковые,
С умножением познакомьтесь,
Пользуйтесь новыми знаками!

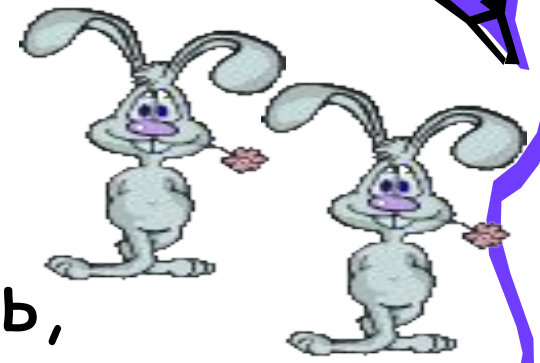
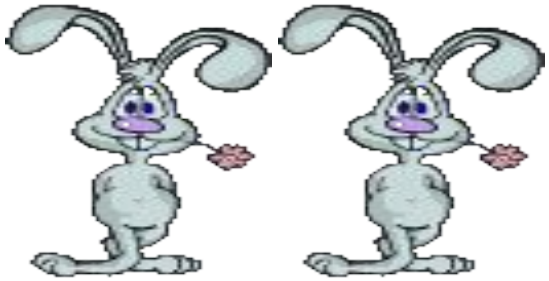
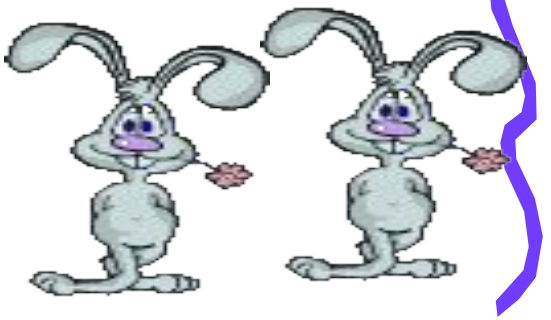
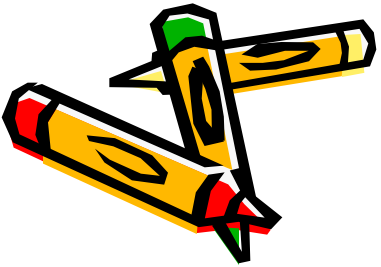

УМНОЖЕНИЕ

Сколько игрушек?

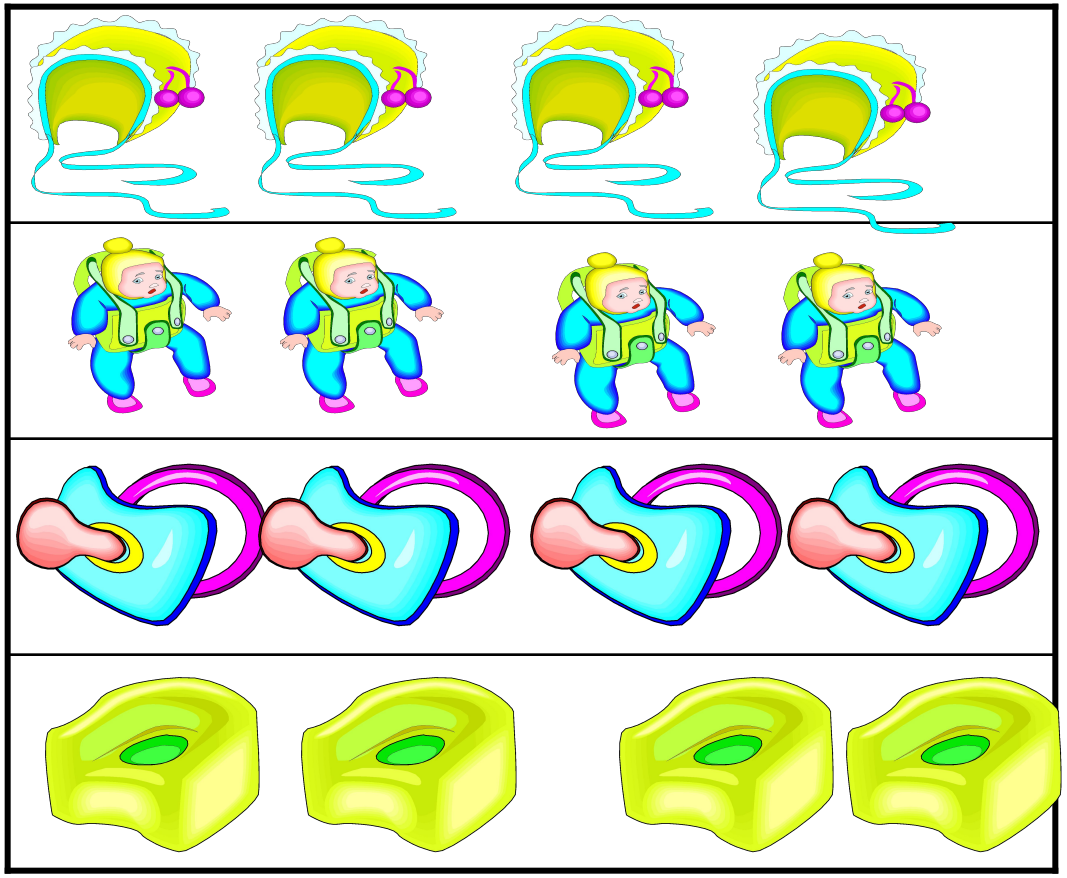

Составь выражение

4	+	4	+	4	+ 4	= 16		

Воспользуйся правилом:
Сложение одинаковых слагаемых называется умножением.

4	*4	= 16		

Запиши умножением

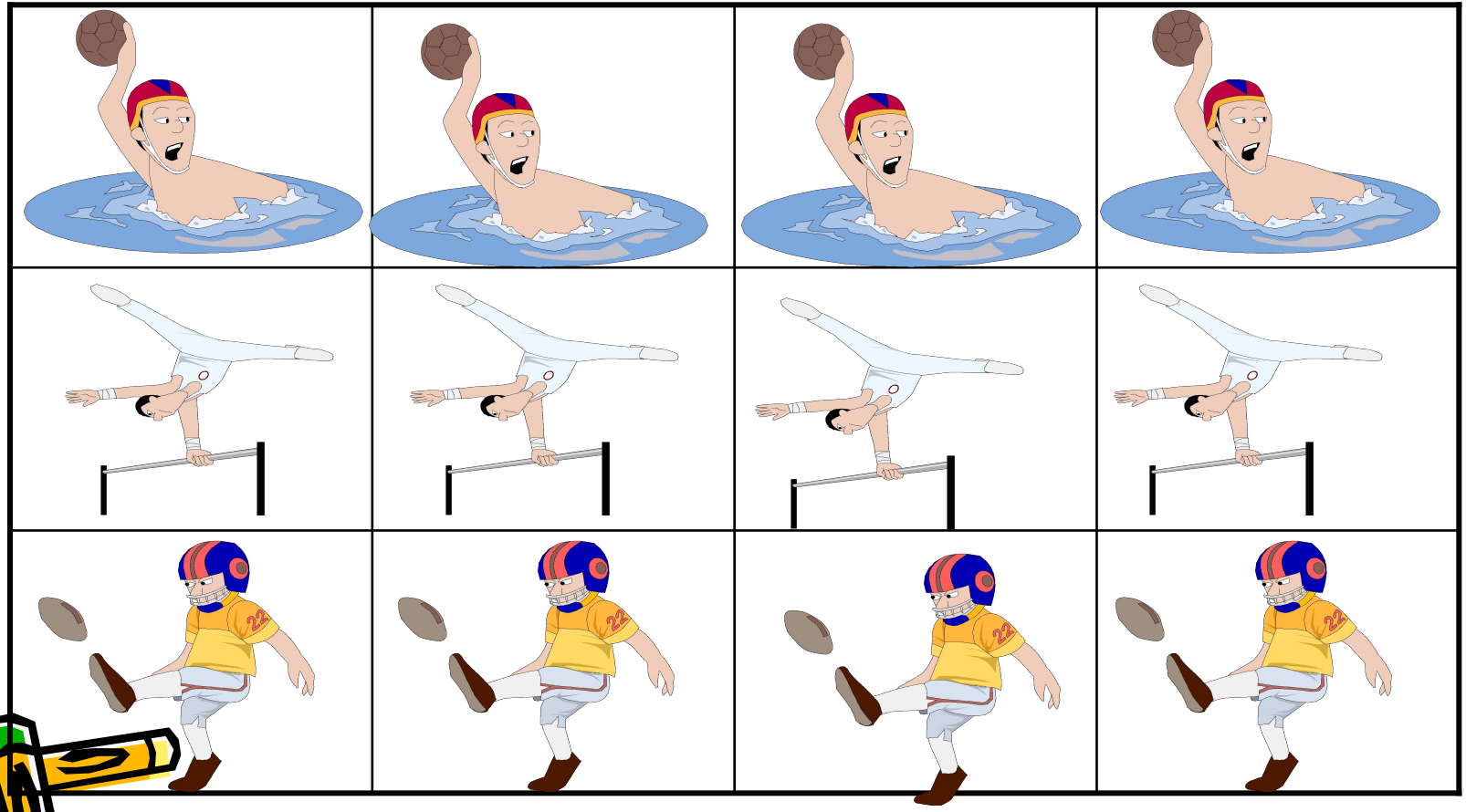

ПРОВЕРИТЬ

Сложение замени умножением

4	+	4	+	4	=	12

4	*	3	=	12

Проверь себя

4+4+4=	12	4*3=	12
5+5+5+5=	20	5*4=	20
3+3+3+3=	12	3*4=	12
2+2+2=	6	2*3=	6

Приземлись на свое место

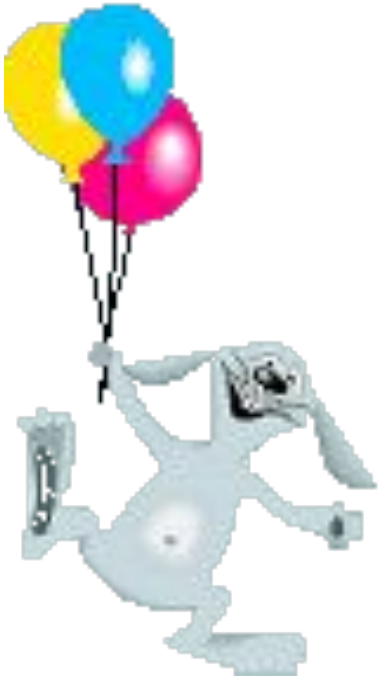

5+5+5

4+4+4+4+4

6+6+6+6

7+7

3+3+3+3+3+3

- 6*4
- 4*5
- 5*3
- 3*6
- 7*2

Молодцы!

Реши задачу

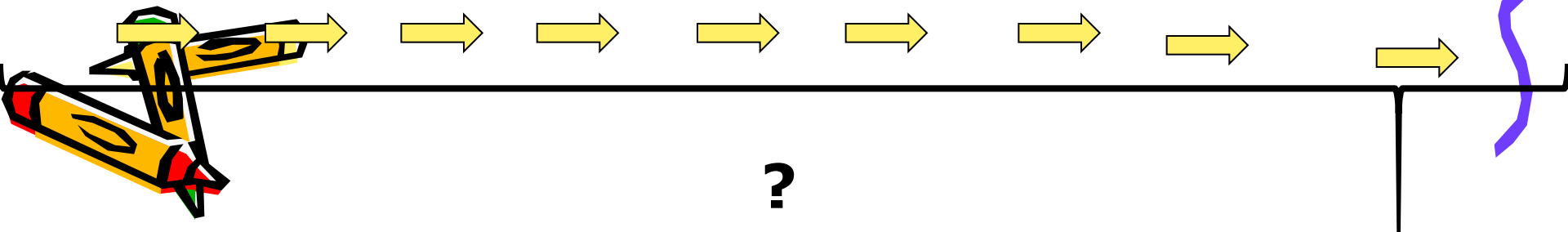

Вдоль дороги посадили 10 елей. Расстояние между соседними елями 10м. *Какое расстояние между крайними елями?*

Решение

10+10+10+10+10+10+10+10+10=90

10*9=90

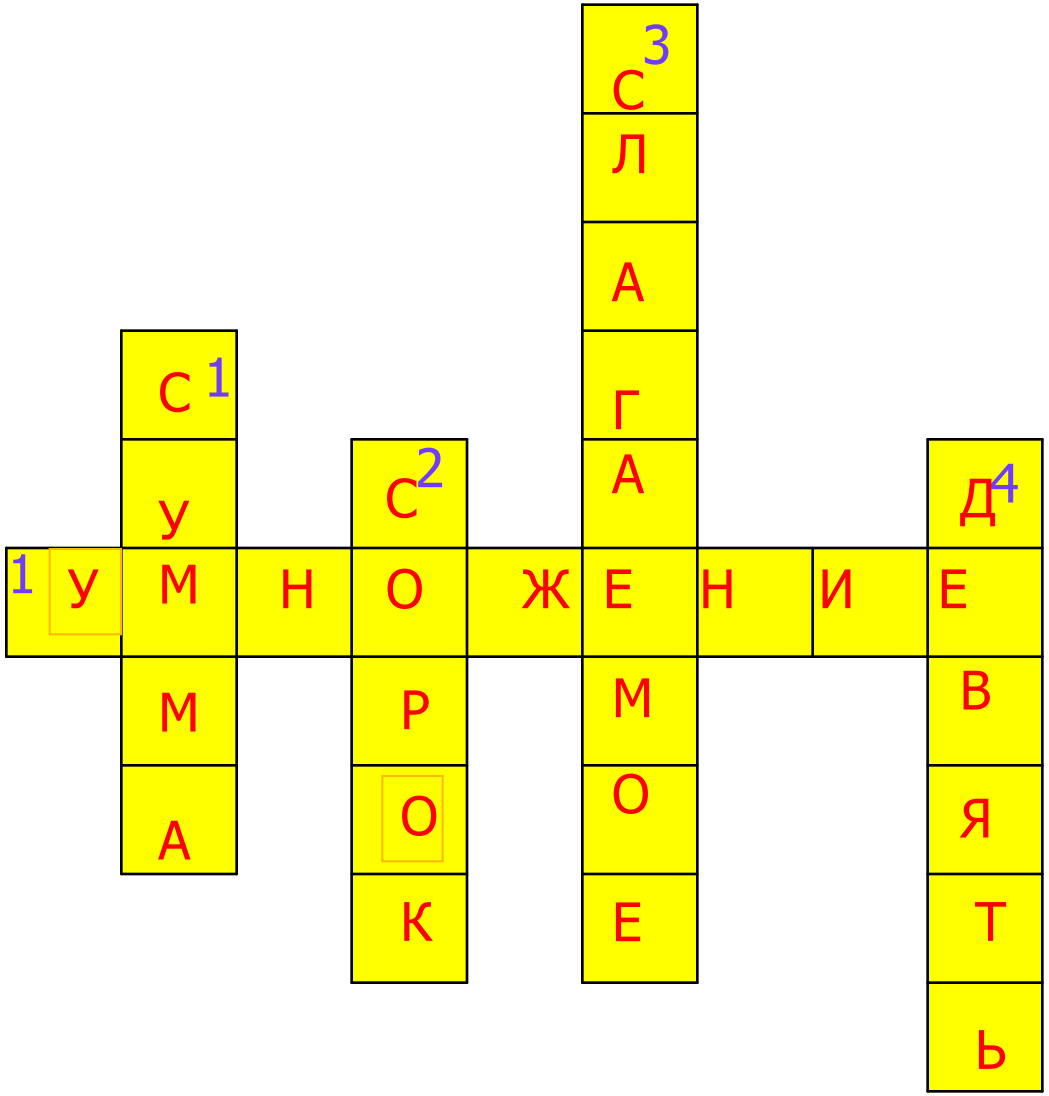

По вертикали:

1.Результат сложения.

2.Сложить 4 раза по 10

3.Каждое число при сложении.

4.По 3 сложить 3 раза

По горизонтали:

1.Сложение одинаковых слагаемых.

ИГРА

«Умножение-сложение одинаковых чисел»

Выбери правильный ответ:

20*5=100

20*4=60

20*1=21

В каком выражении сложение нельзя заменить умножением?

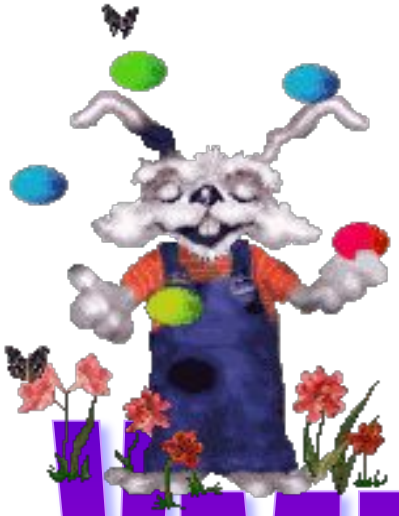

15+15+15+15

23+20+23+20+23

4+4+4+4+4+4

УМНИЦЫ!

Спасибо за урок