Урок математики в *4* классе

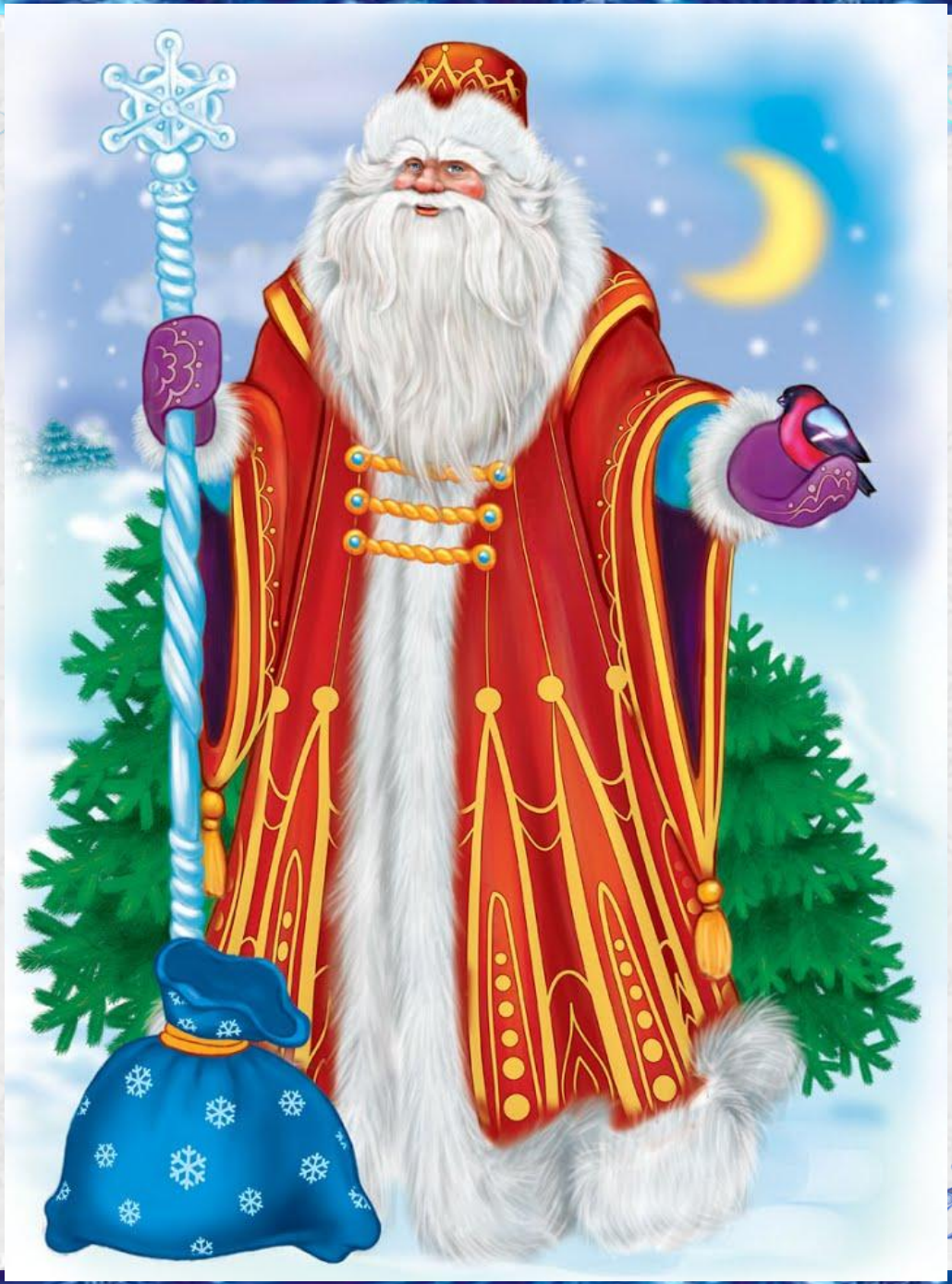

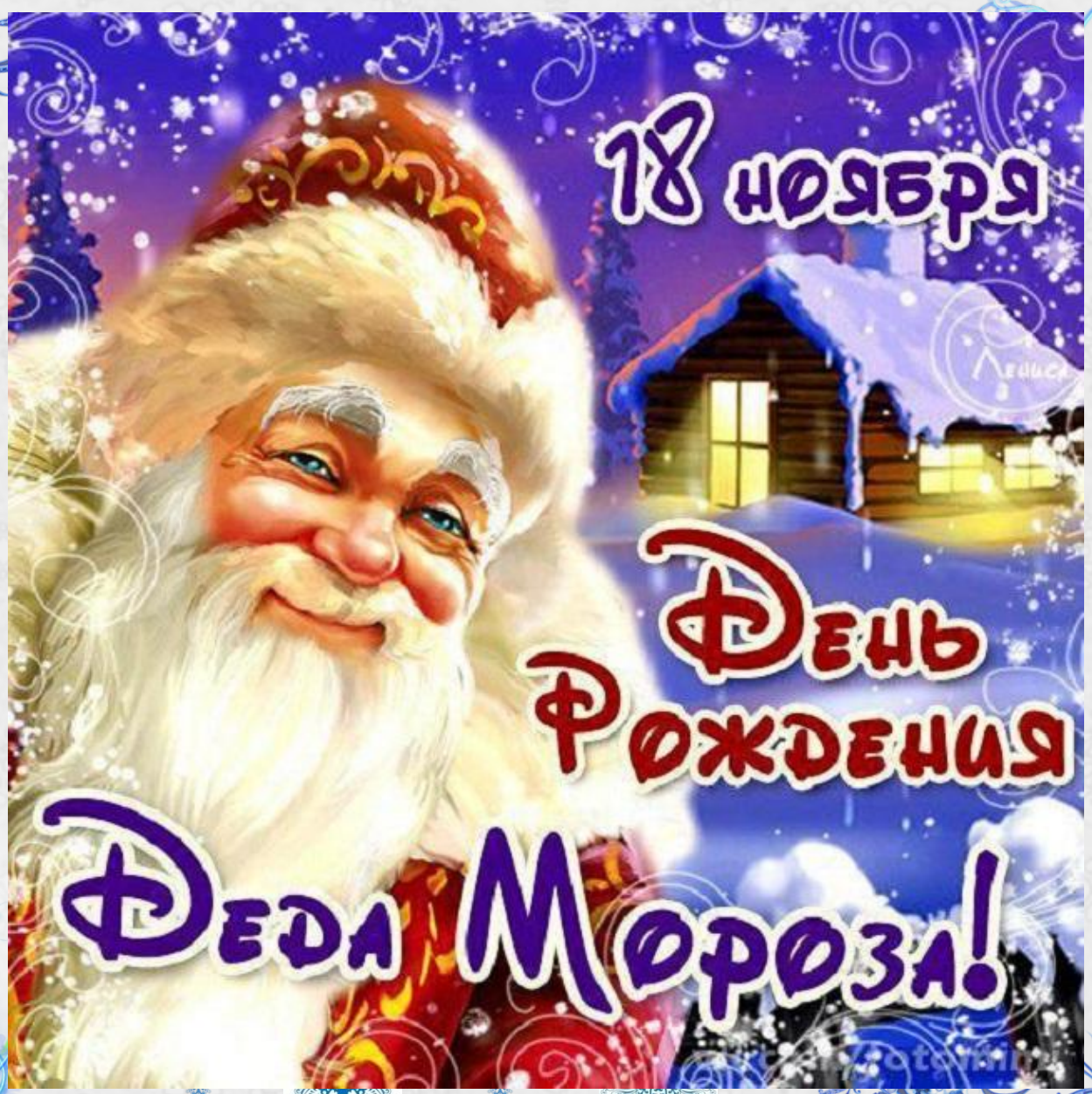

$$\begin{array}{r} 106 \\ \times \quad 9 \\ \hline 954 \end{array} \qquad \begin{array}{r} 164 \\ \times \quad 5 \\ \hline 820 \end{array}$$

18 ноября
День
Рождения
Деда Мороза!

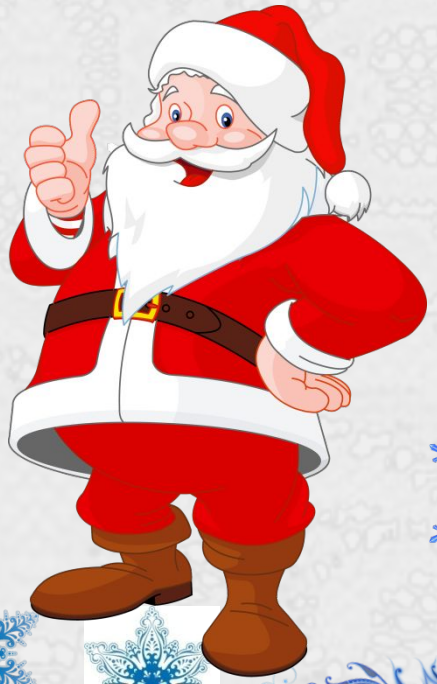

слагаемое	52	15	796
слагаемое	24	68	172
сумма	76	83	968

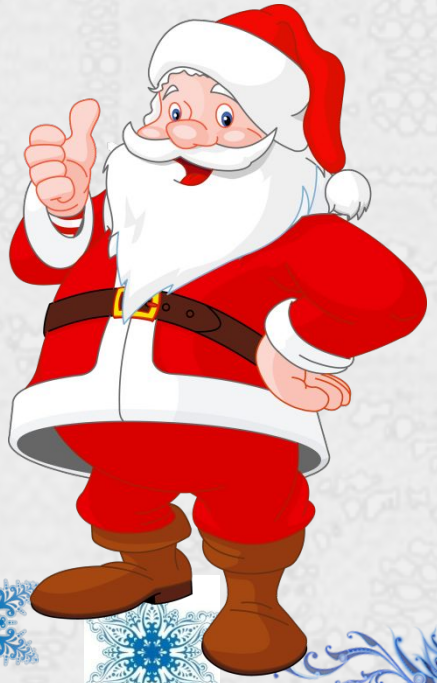

слагаемое		**15**	
слагаемое	**24**		**172**
сумма	**76**	**83**	**968**

«Нахождение неизвестного слагаемого в сложном уравнении»

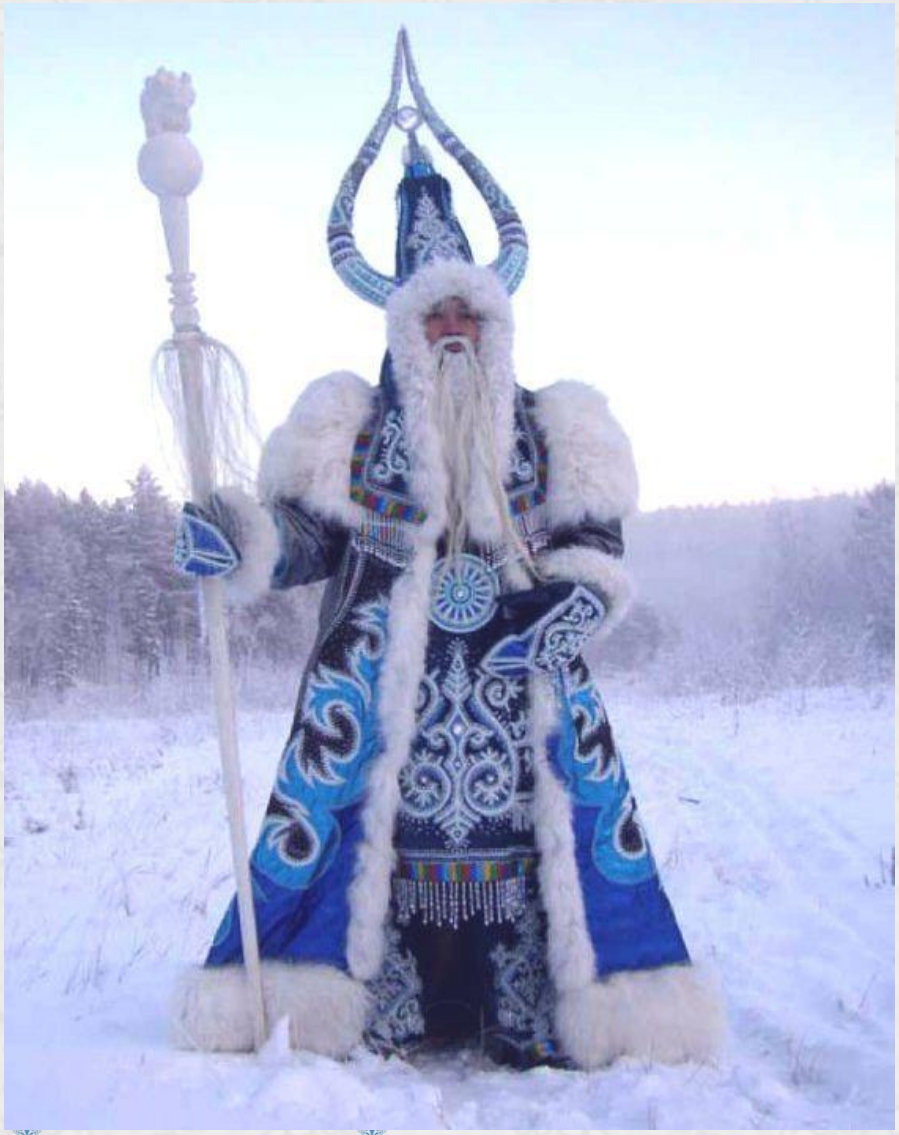

Алгоритм

Найти значение в правой части уравнения.

Назвать компоненты действия.

Назвать неизвестный компонент.

Вспомнить правило.

Найти значение х.

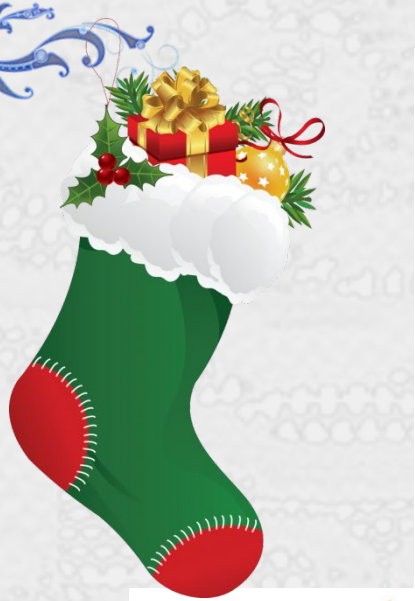

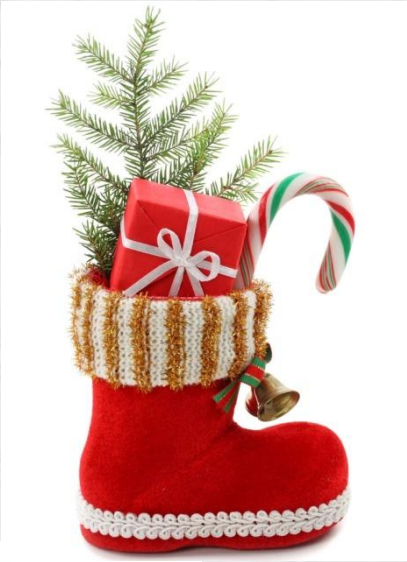

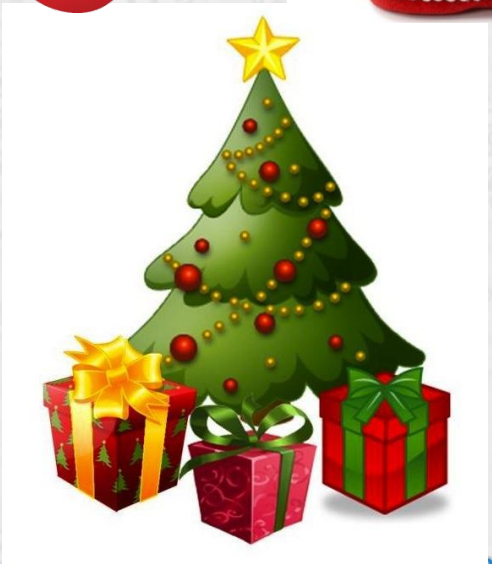

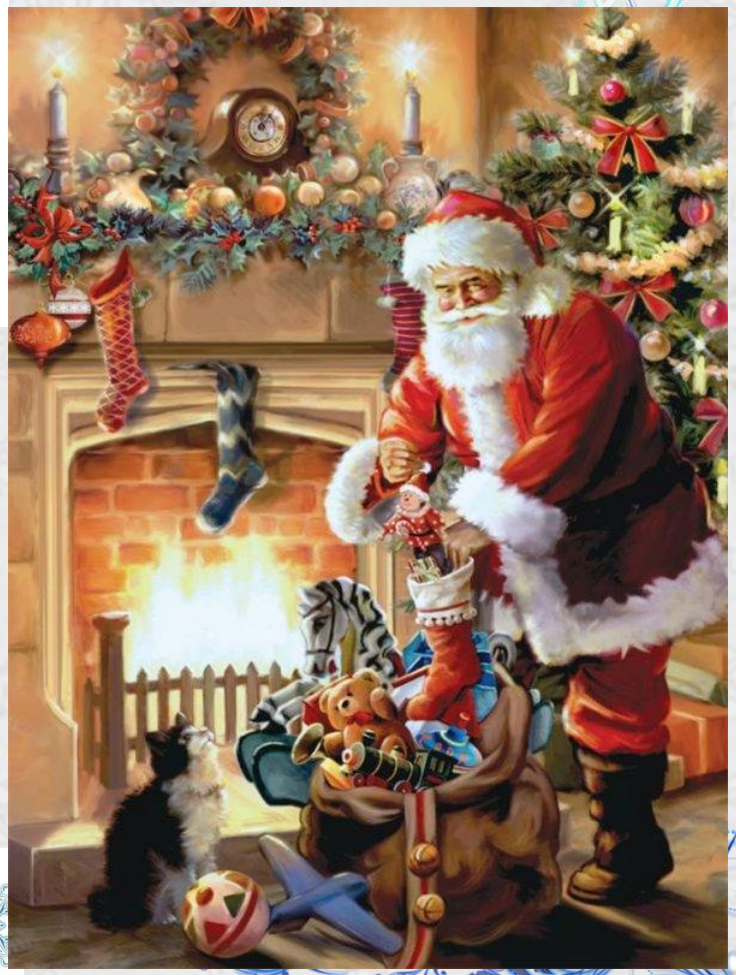

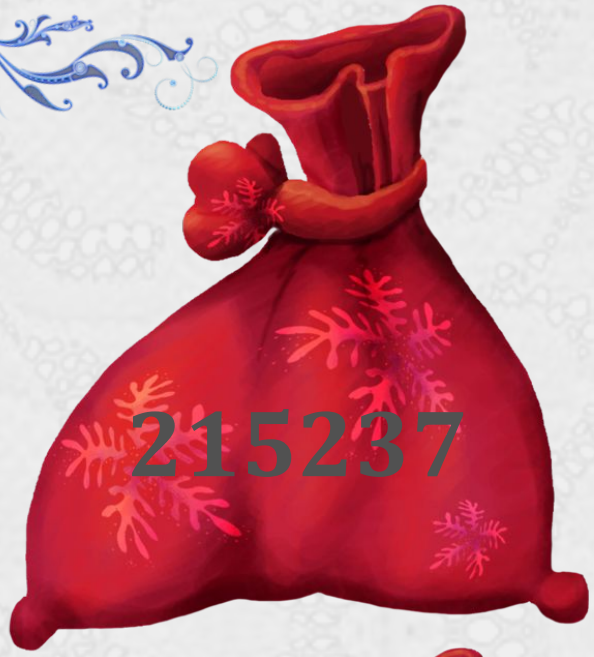
215237

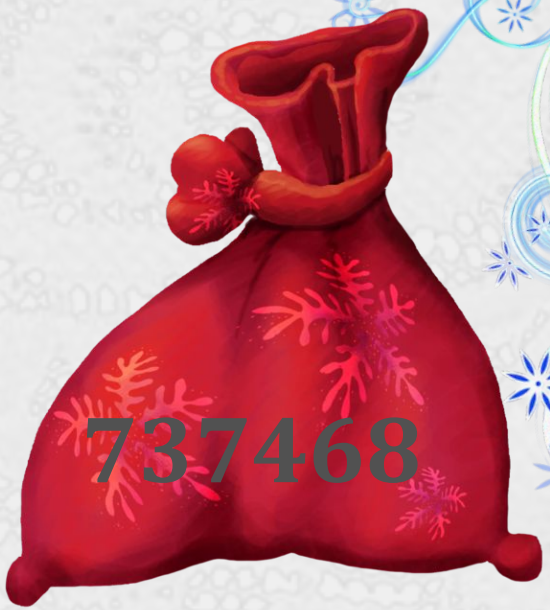
737468

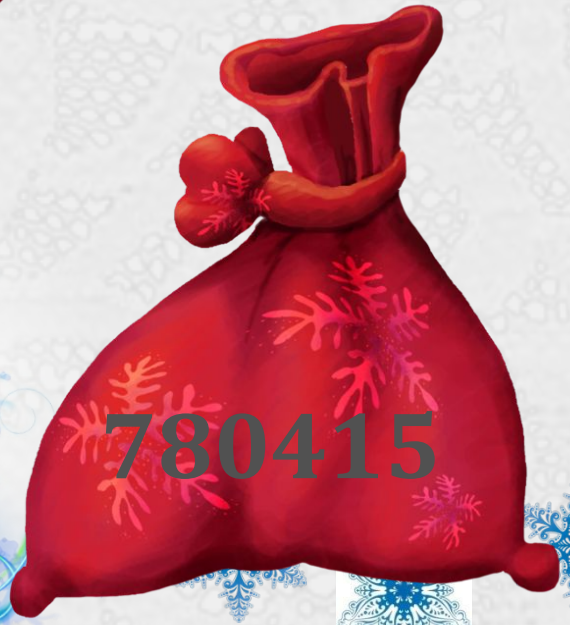
780415

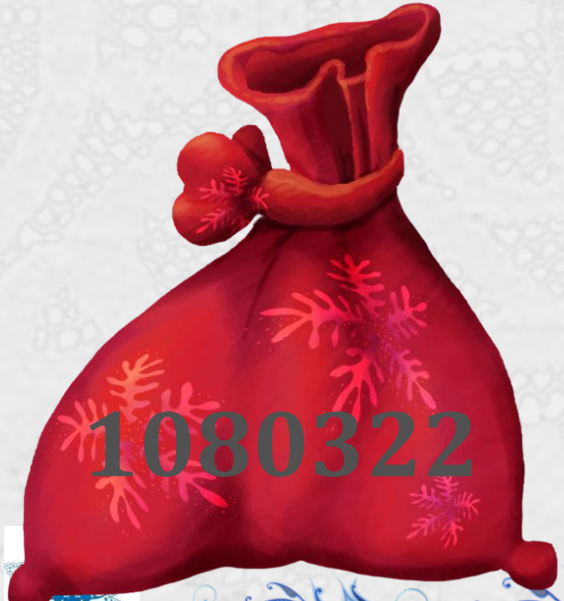
1080322

Физминутка

«Лови снежинку!»

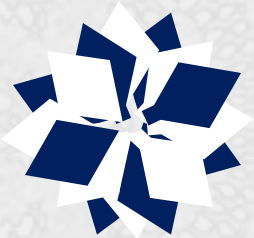

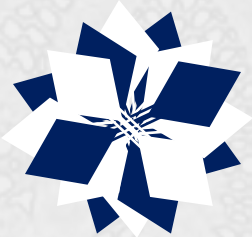

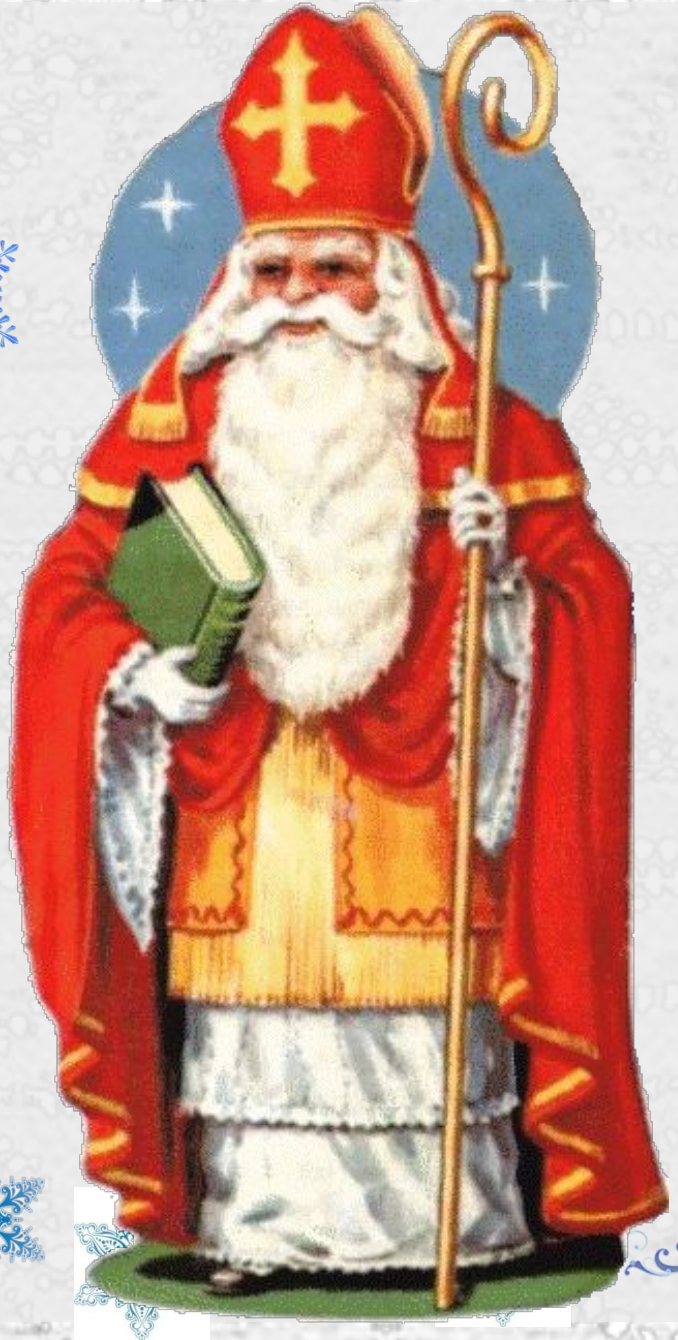

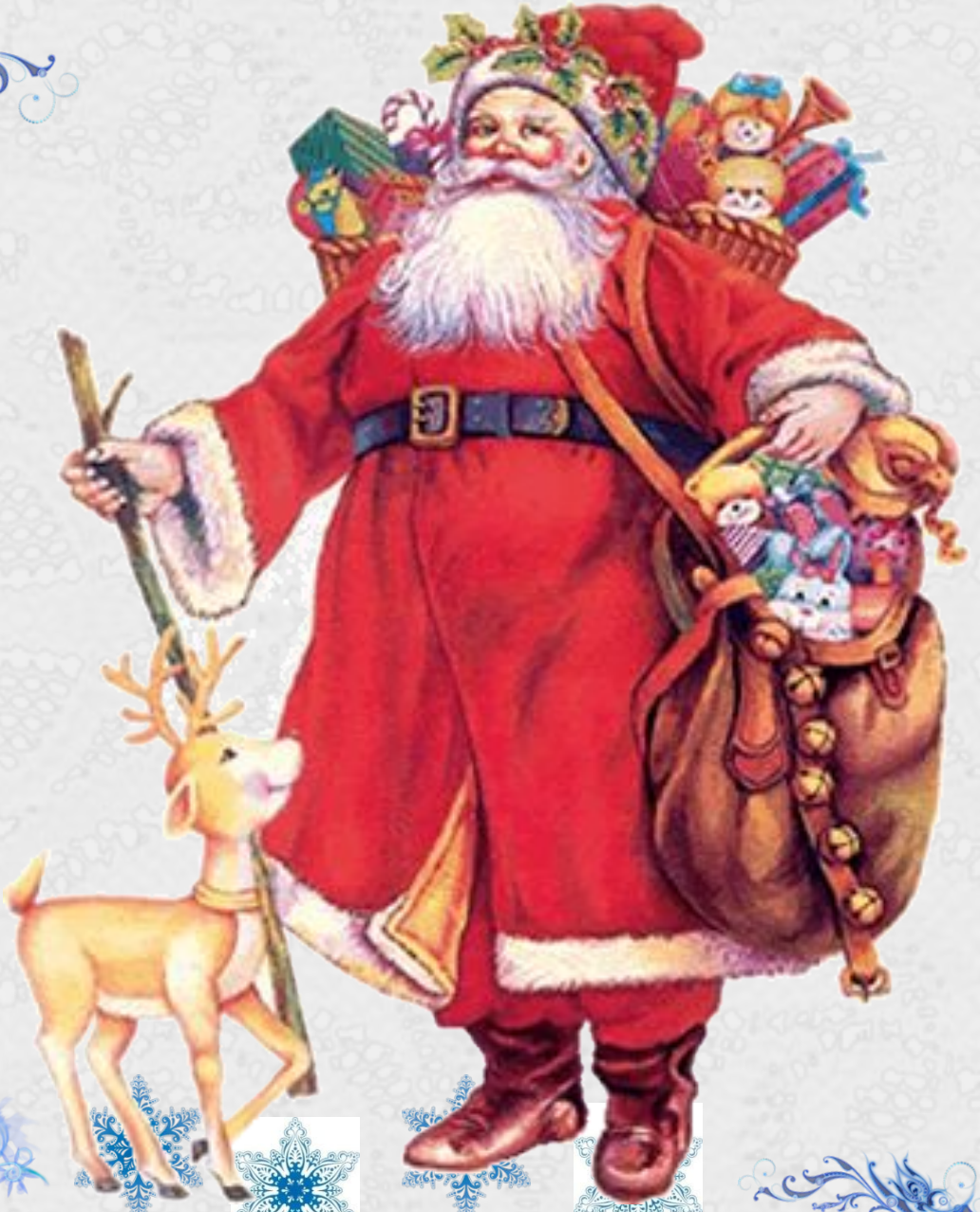

Береги зрение!
Работая на компьютере помни:
через каждые 15 минут необходимо сделать физминутку для глаз!

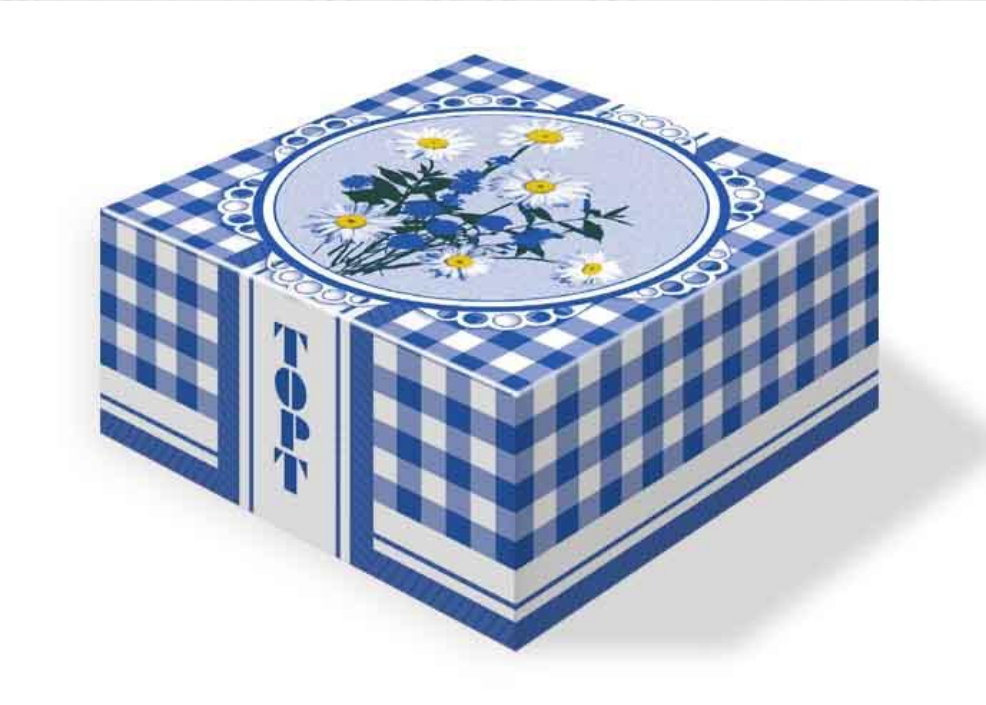

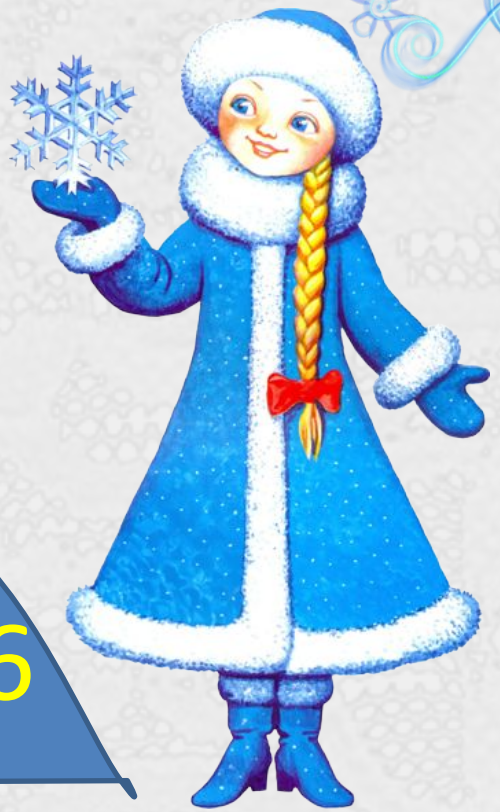

Длина – 5 дм
Ширина – 4 дм
Р - ? дм

28+x=36

X+15=40

X+30=90

Я узнал…

Я смог…

Было интересно…

У меня не получилось…

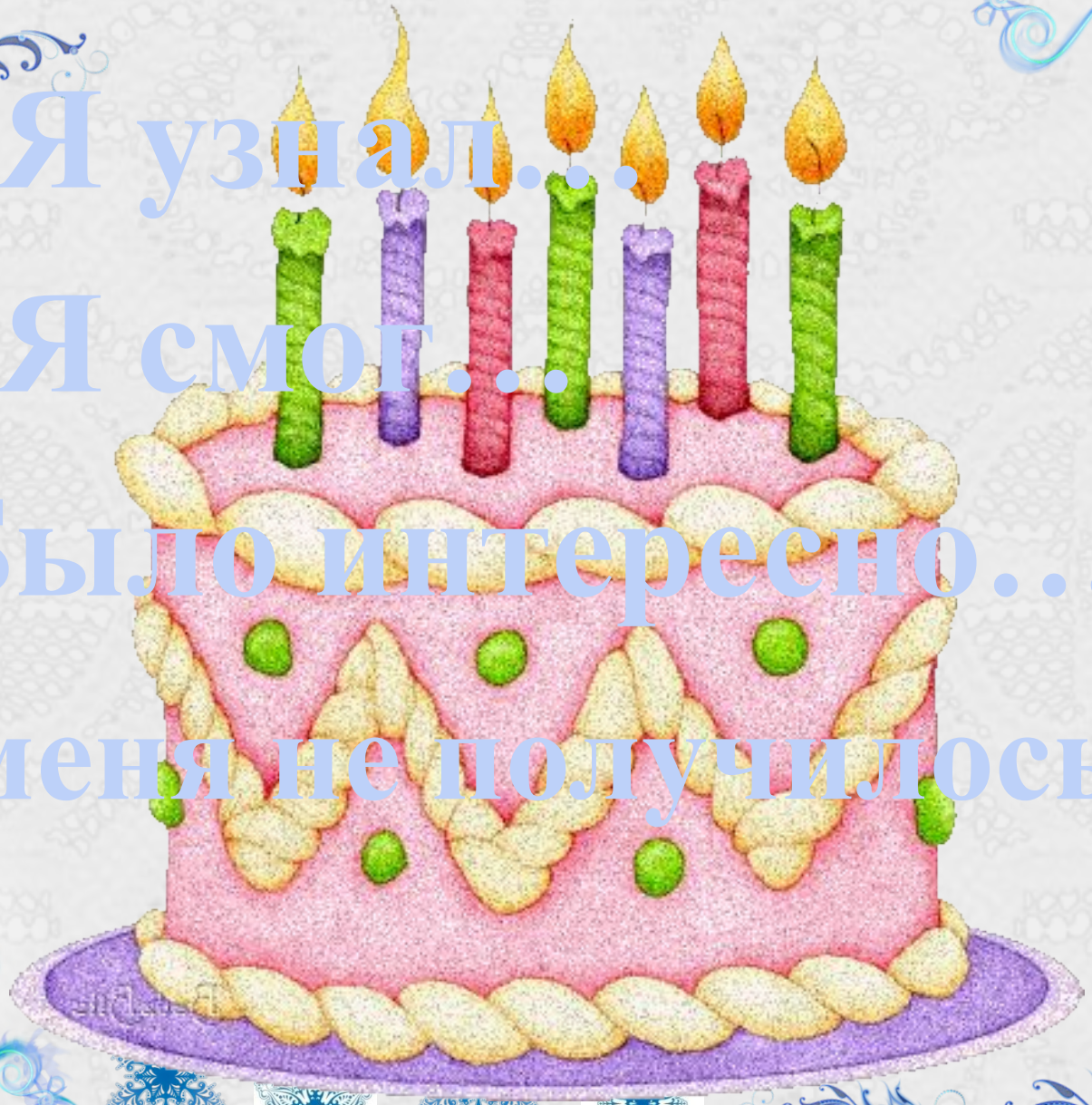

Спасибо за урок!