ПРОЕКТ УРОКА ПО МАТЕМАТИКЕ ДЛЯ 2 КЛАССА

по теме: «Приемы вычислений для случаев вида 30 - 7»

Работу выполнила: учитель начальных классов
МБОУ СОШ № 64
Лаврентьева Наталия Александровна

Логическая разминка

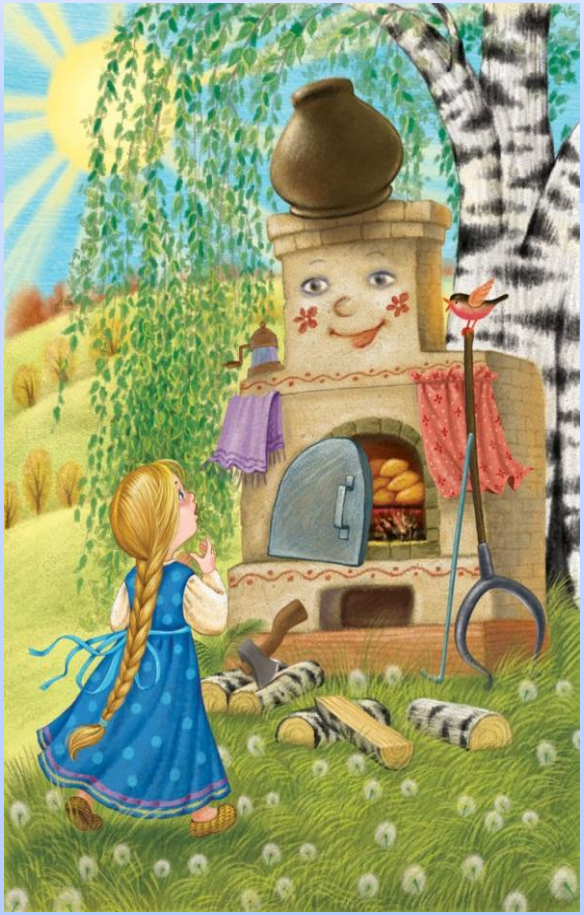

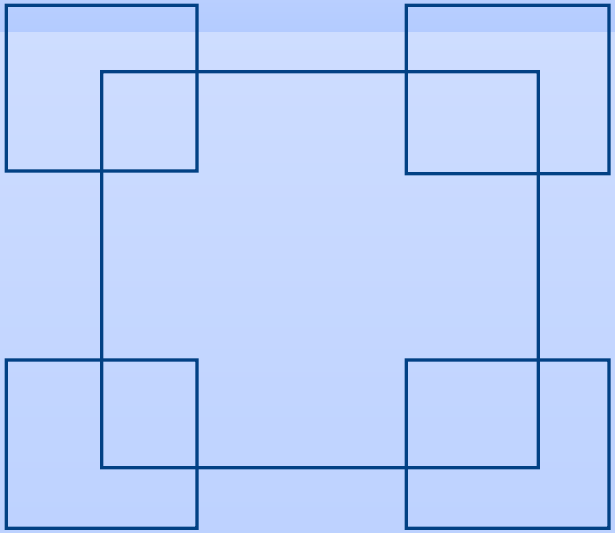

Задала печка такую задачу: «Сосчитайте все квадраты, тогда скажу, куда лебеди Иванушку унесли».

- Сколько же квадратов? - Как догадались? - Как не ошибиться? Что надо сделать?

Устный счёт

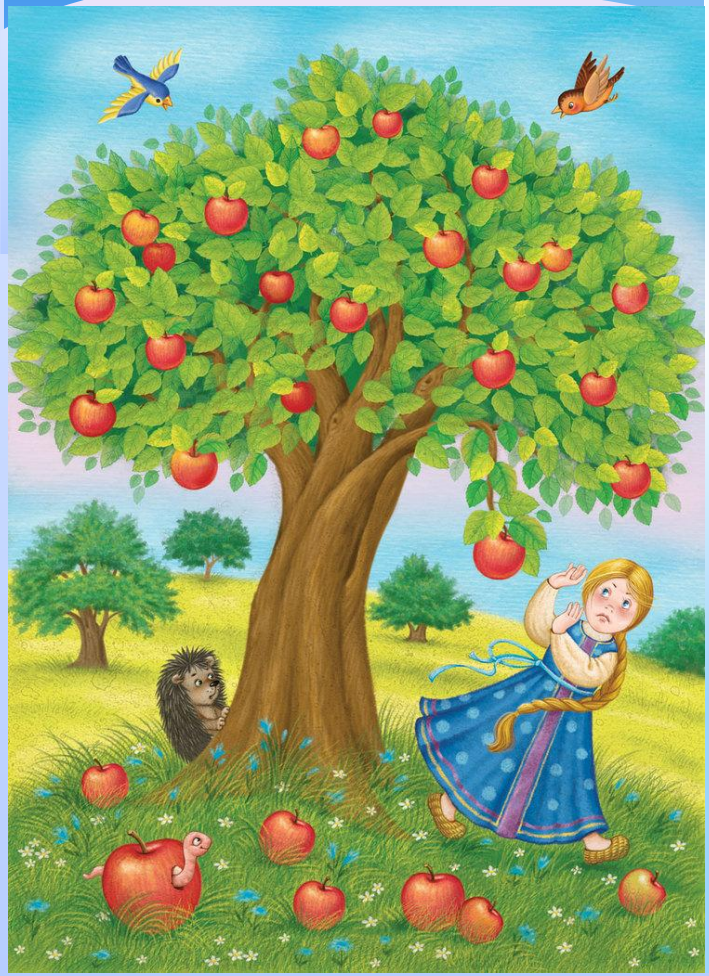

* 1. Запишите число, в котором 8 дес. и 1 ед.; 2 дес. (а сколько это единиц?); 3 дес. и 9 ед.
* 2. Запишите сумму чисел 20 и 10.
* 3. Уменьшаемое 40, вычитаемое 1. Найдите разность.
* 4. Какое число надо прибавить к 20, чтобы получить 25?
* 5. На елке горело 10 синих лампочек, а красных на 5 меньше. Сколько горело красных лампочек?

IV. Этап вторичного закрепления с проговариванием

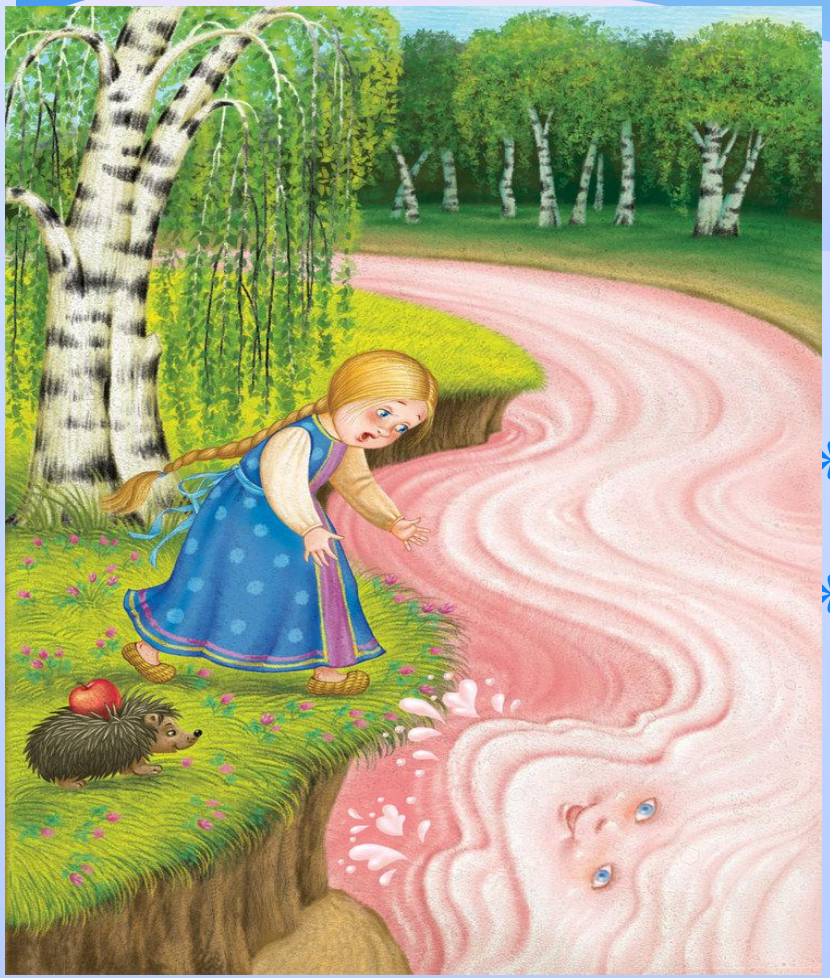

«Примеры решишь, покажу, где Иванушка твой». Стр.51 №2

*50 – 6 90 – 3

*70 – 4 80 – 9

IV. Этап самостоятельной работы с самопроверкой по эталону

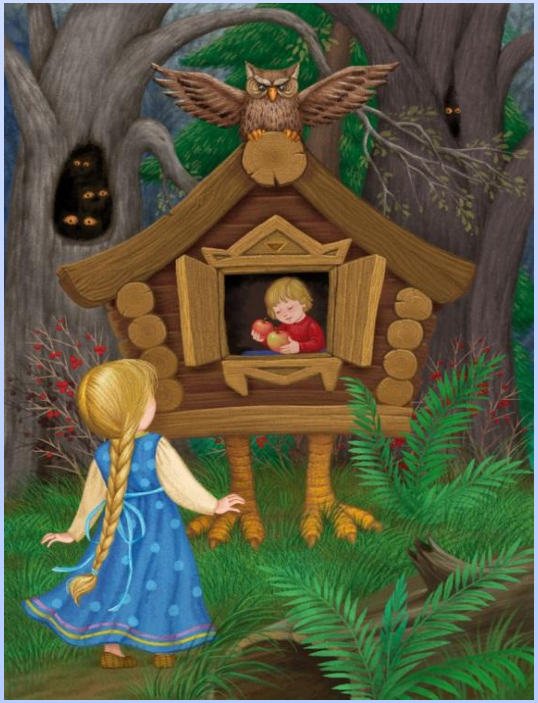

Эти примеры дети решают самостоятельно.

* 60 – 5 20 – 3
* 70 – 8 40 – 7

Проверка - ученик у доски, остальные дети сигнализируют «светофорами».

- Молодцы! Справились!

Дальше путь наш лежит к избушке Бабы-Яги.

VII. Этап включения в систему знаний и повторение

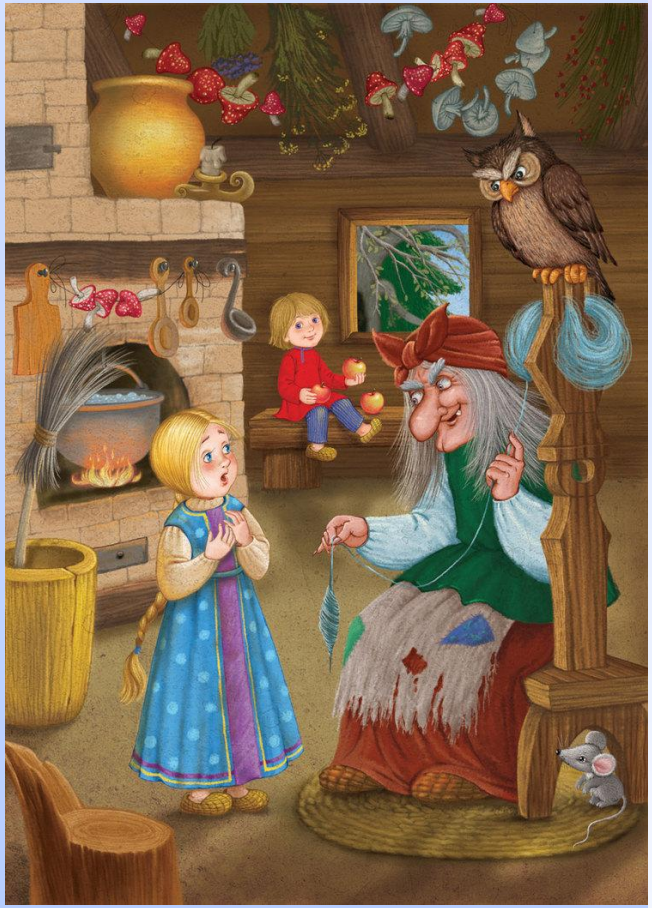

Решение:

1 . Запись условия:

Было - 20 л. 20 –→7→?

Улетели - 7 л.

Осталось - ? л.

- Улетели - значит стало больше или меньше?

- Какое действие выберем для решения?

(Запись в схему)

Разбиение на группы.

*1группа. У детей на партах лежат карточки с изображением пирога. Эти дети записывают решение и ответ задачи самостоятельно.

*2 группа. Дети, у которых на парте карточки с изображением яблока, записывают решение и ответ сами, частично контролируя запись с доской.

*<u>*3 группа.*</u> У этих детей на партах карточки с чашкой киселя. Они решают и записывают задачу, полностью действуя под руководством учителя.

Проверка:

- Прочитайте ответ

- Ответили мы на вопрос Бабы-Яги?

Баба-Яга - Ну что же? Аленушка может забирать Иванушку.

Дополнительное задание

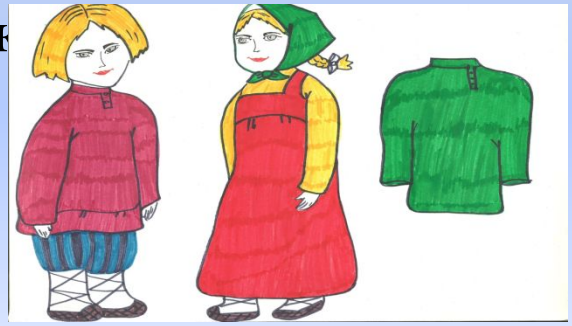

Отдала Баба-Яга Иванушку Аленушке. Вернулись они домой. А батюшка с матушкой привезли им с рынка подарки, рубашки, красную, желтую и зеленую. У Аленушки не красная и не зеленая, а у Иванушки не ж

- Какая у кого рубашка?

- У Иванушки — красная.

- У Аленушки – желтая.

Проверка – на доске рисунок с ответом.

VIII. Этап рефлексии учебной деятельности на уроке, домашнее задание

- Вы все сегодня хорошо поработали. (Отмечаю лучших)

- Путешествие наше закончилось. Возьмите себе на память карточки и решите то задание, которое написано на обороте. Вы узнаете, какой оценкой благодарят вас за помощь Иванушка и Аленушка.

1).

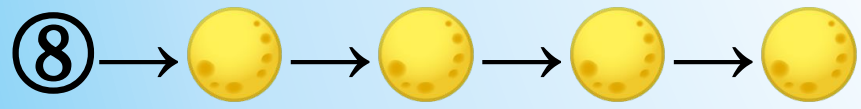

- 2 **+ 1** **+ 3** **- 5**

стр.51 № 5,№7(1 столбик)

2).

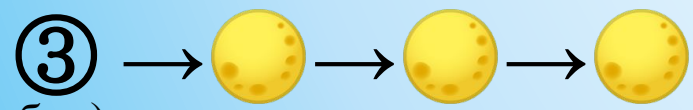

+ 3 **- 2** **+ 1**

стр.51 № 4,№7(2 столбик)

3).

+ 4 **- 1**

- Вот и закончилось наше путешествие. За урок вы преодолели длинный и трудный путь.
- Чем мы сегодня занимались на уроке?
- Чему научились?
- Что вам удалось больше всего?
- Что у нас на уроке хуже получилось?
- Над чем нам нужно ещё поработать на следующем уроке?
- Что понравилось?

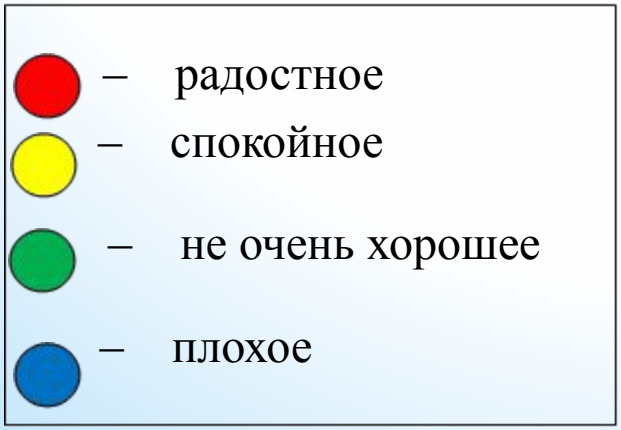

– А сейчас возьмите в руки «лепестки настроения» и покажите, какое настроение от работы на уроке у вас сложилось?(показывают, опираясь на таблицу самооценки настроения, выбирают соответствующий цвет.)

- Наш урок окончен.