Какая фигура лишняя?

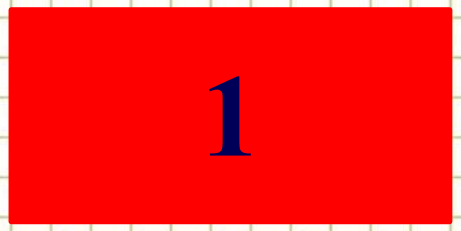

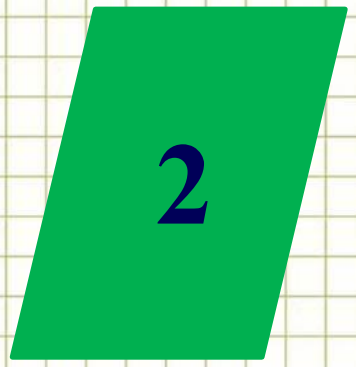

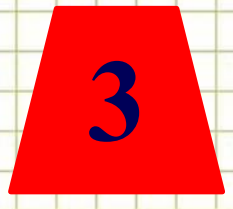

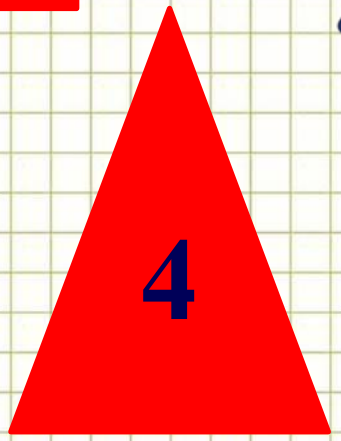

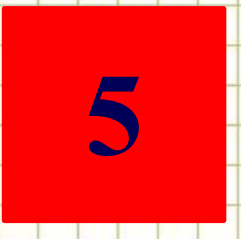

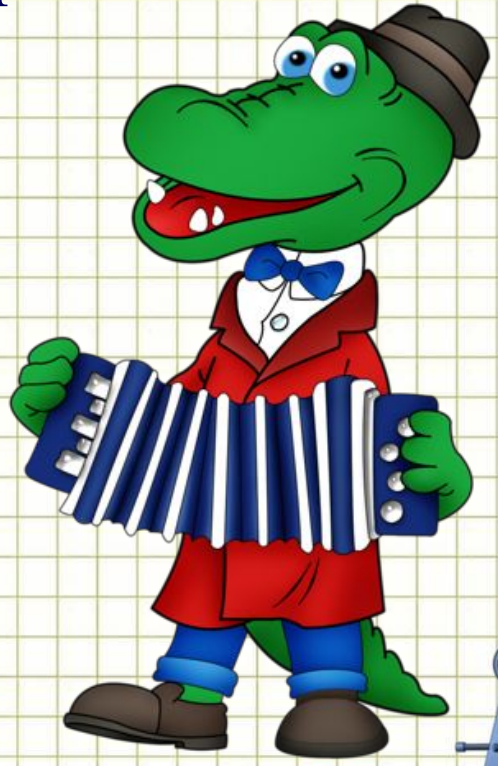

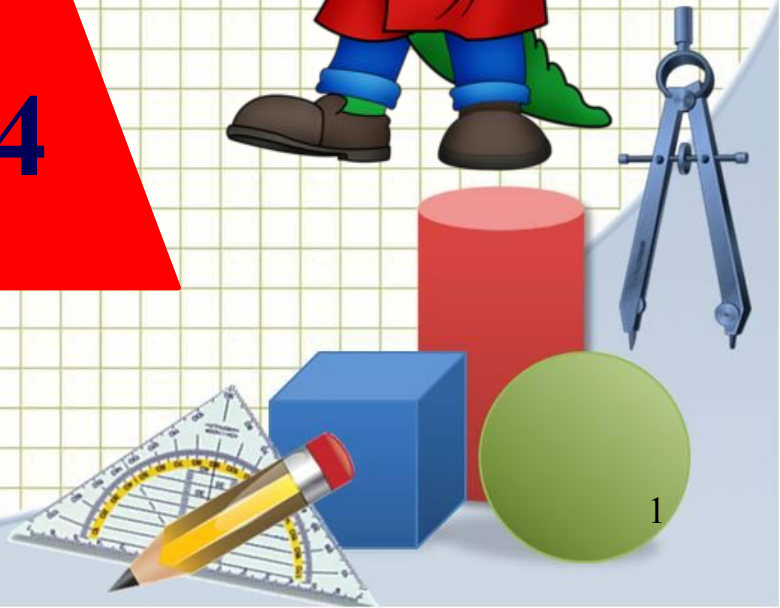

Найдите 3 ответа на вопрос.

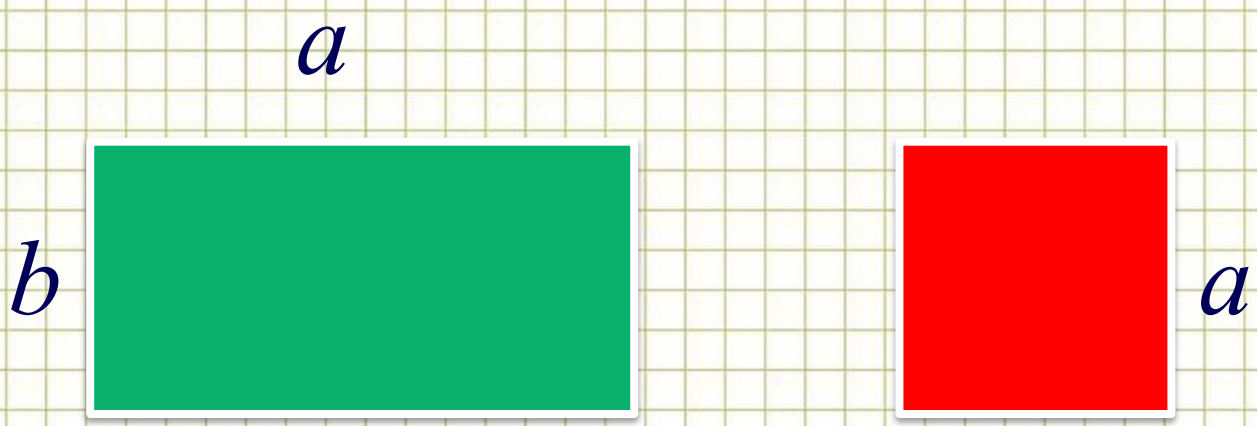

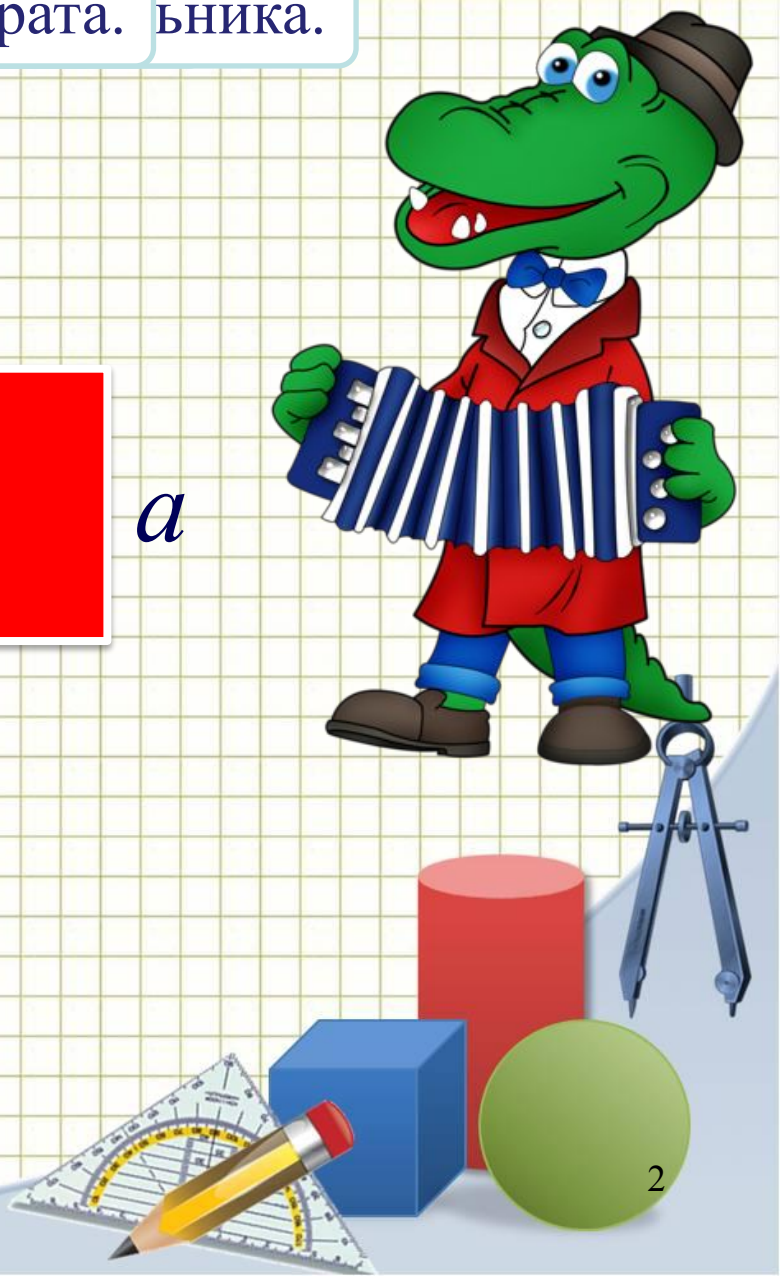

Вспомните формулу периметра квадрата. ьника.

прямоугольник?

А Сколько всего ножек?

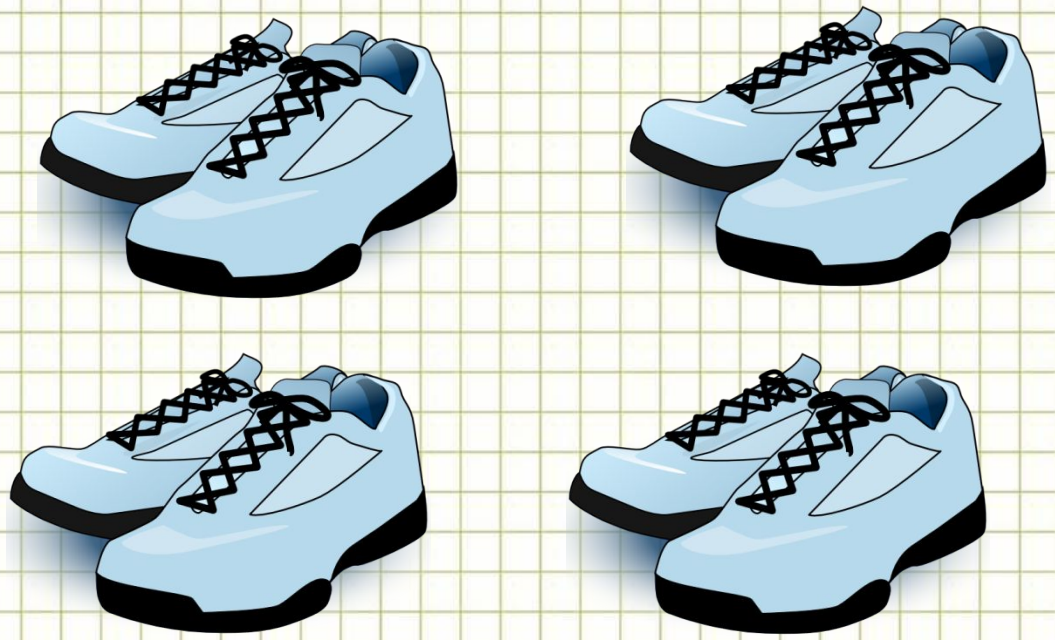

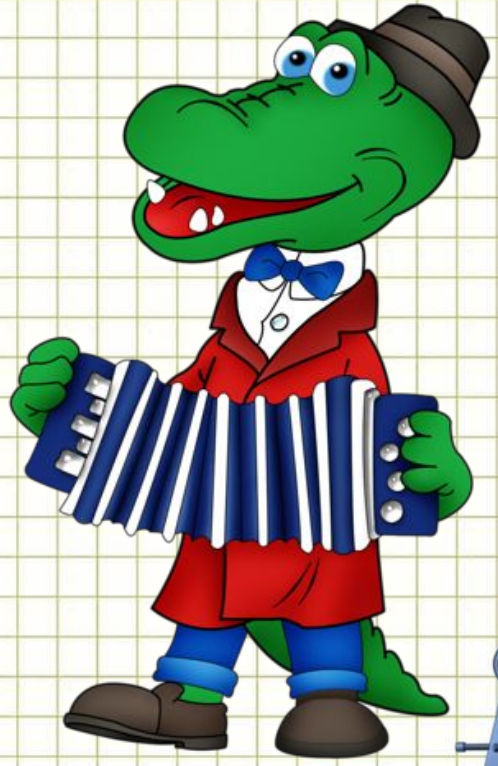

$$2 + 2 + 2 + 2 = 8$$

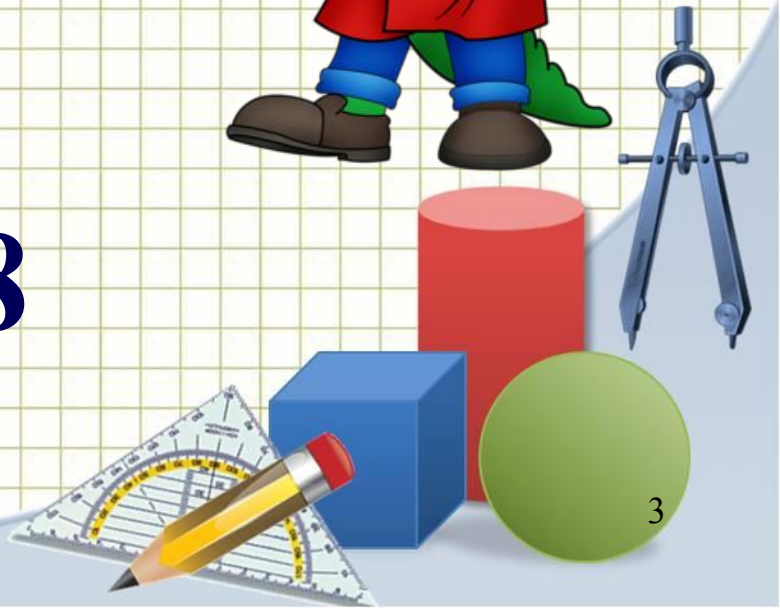

Найдите закономерность и вставьте пропущенные числа.

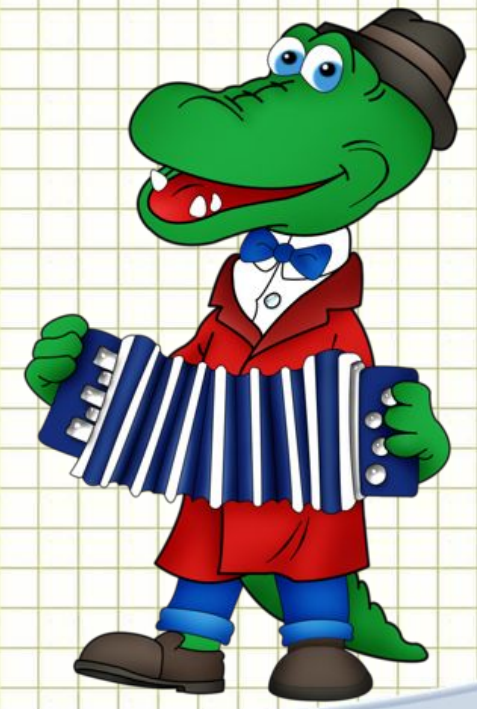

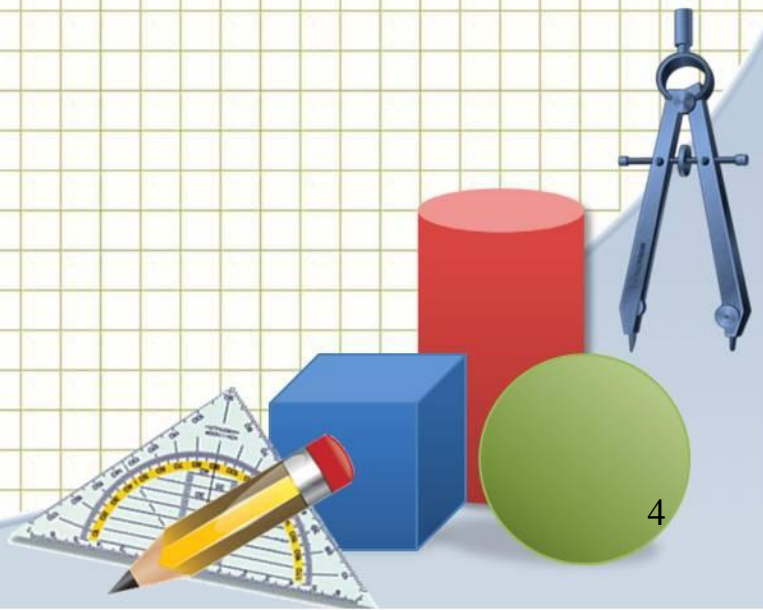

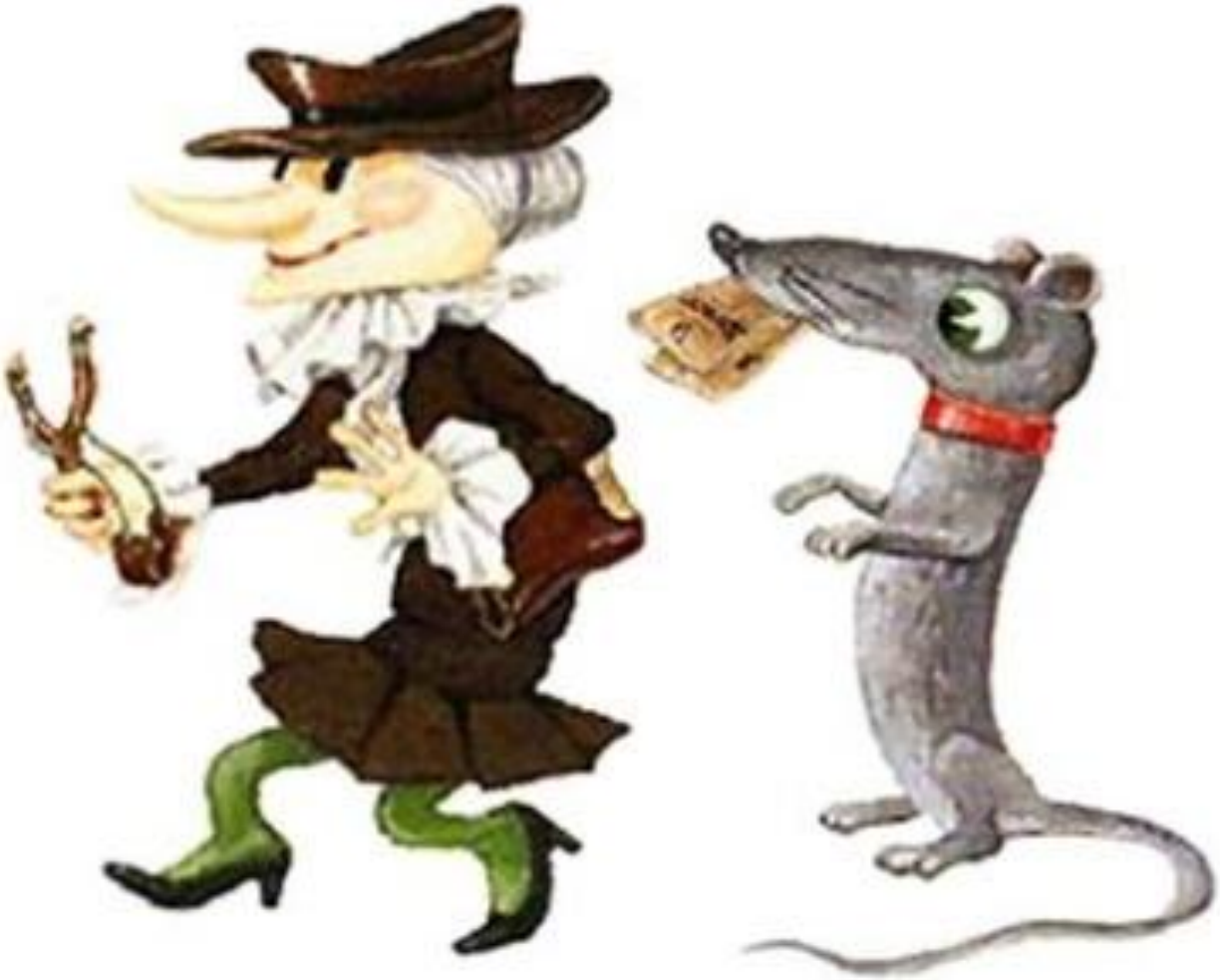

2 4 6 8 10 12 14 16 18 20

Замени число 6 суммой одинаковых слагаемых

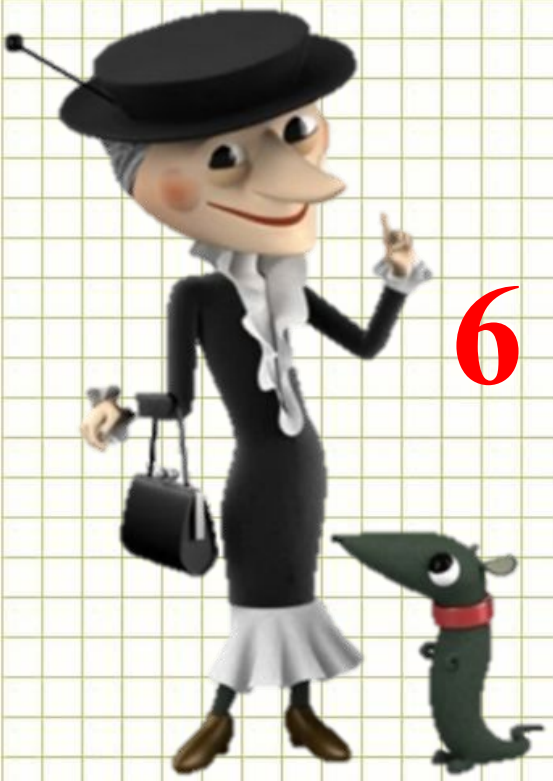

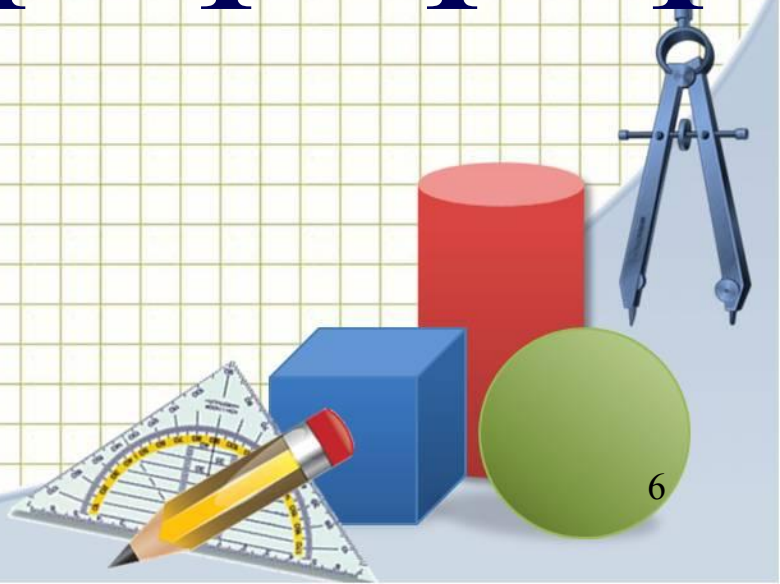

$$6 = 3 + 3$$

$$6 = 2 + 2 + 2$$

$$6 = 1 + 1 + 1 + 1 + 1 + 1$$

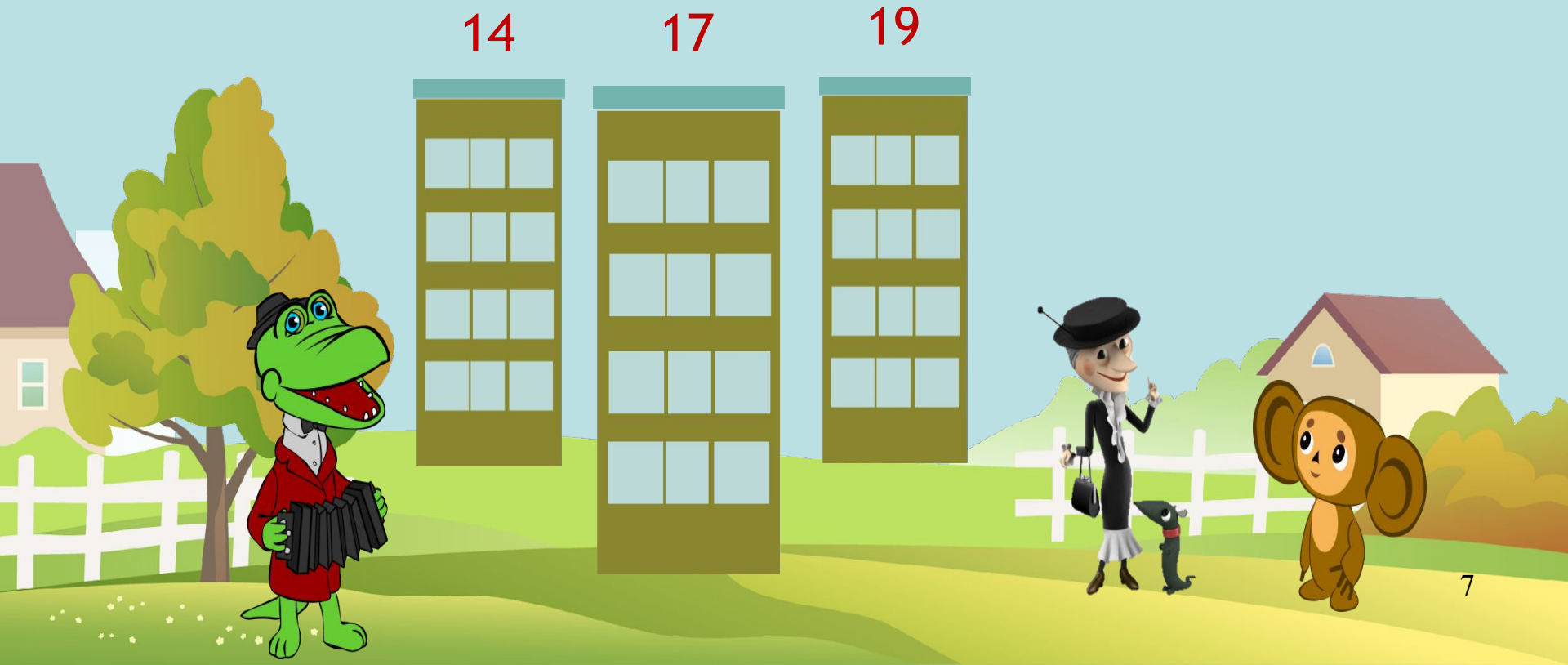

Чебурашка, Гена и Шапокляк живут в домах №14, 17, 19. В каком доме живёт каждый, если Чебурашка не живёт в доме 19 и 17, а Гена не живёт в доме 19?

Гимнастика для глаз

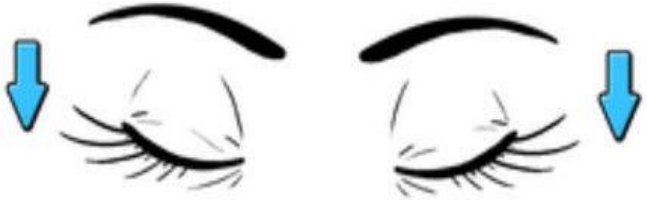

1.

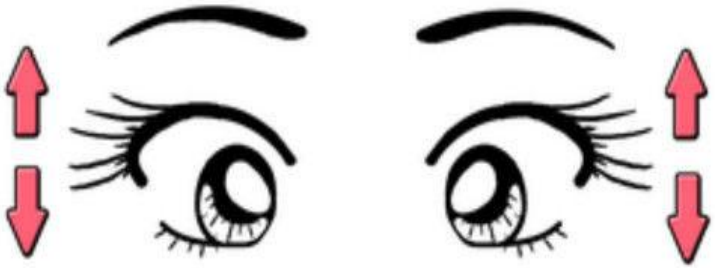

Крепко зажмурились пару секунд.

2.

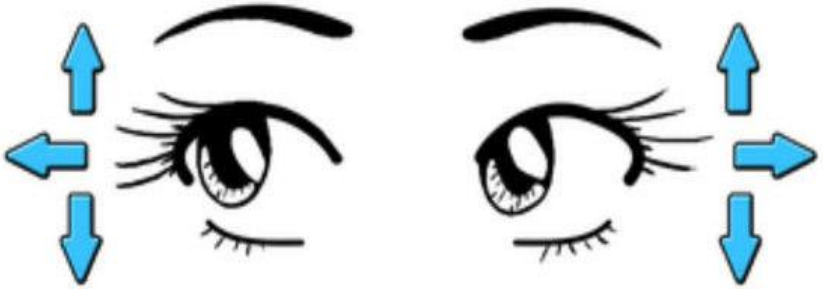

Быстро моргаем минутку.

3.

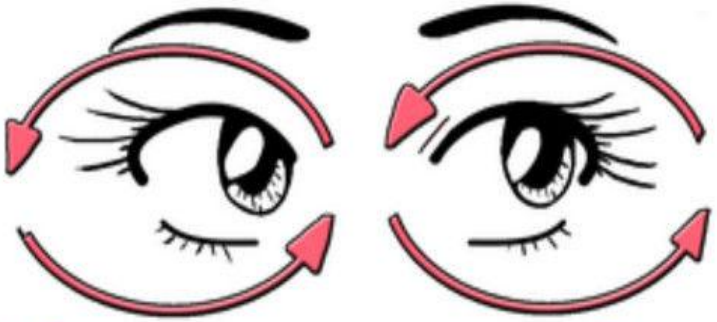

Смотрим вверх, вниз, вправо, влево 2 раза.

4.

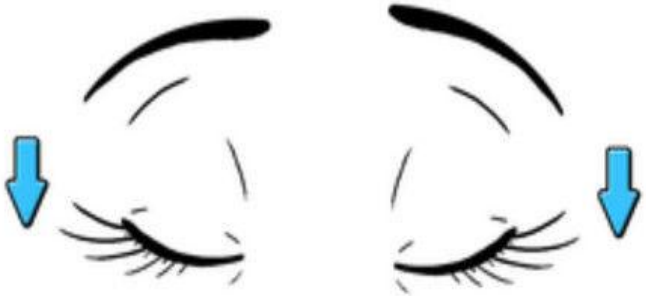

Вращаем по кругу туда и обратно.

5.

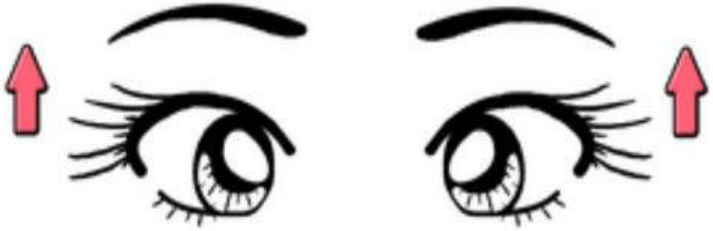

Закроем глаза. Темнота 3 секунды.

6. Откроем глаза, начнём заниматься.

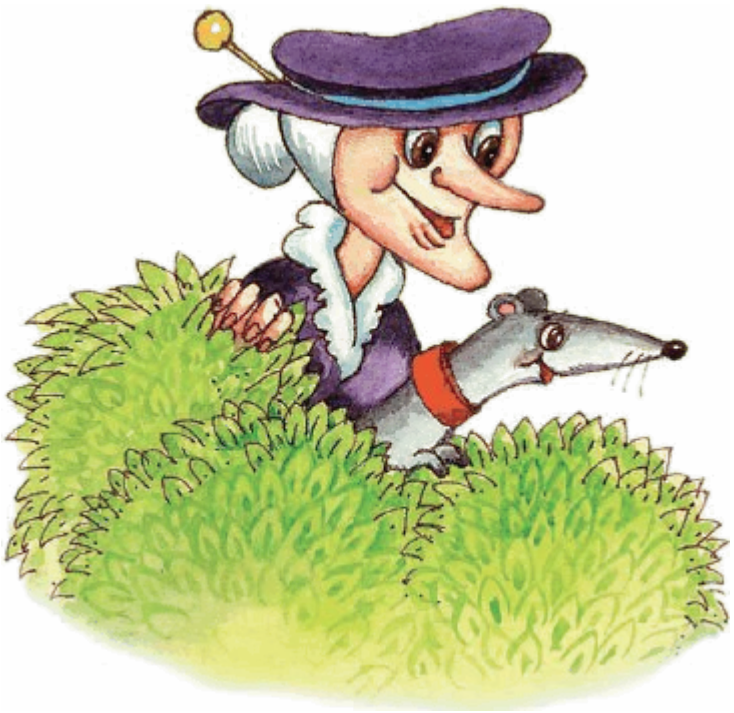

$$42 - 24 = (42 \overset{22}{-} 20) - 4 = 18$$

20 4

	●	10
−	4	2
	2	4
	1	8

3см

2см

4см

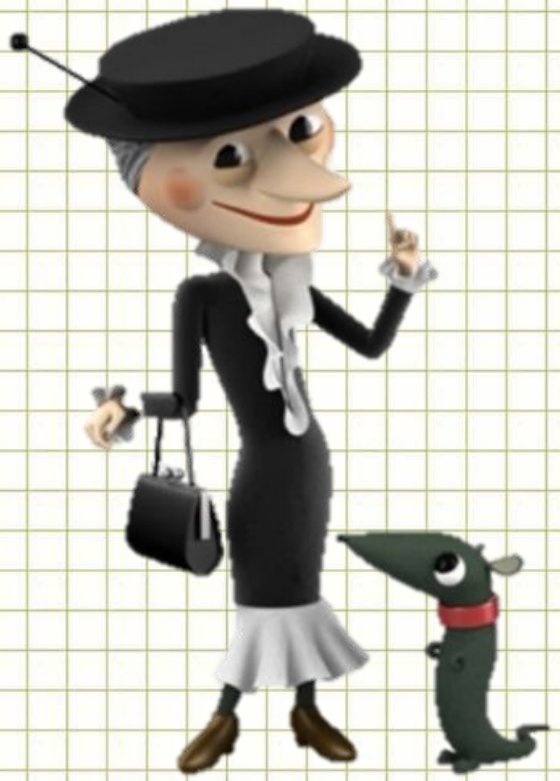

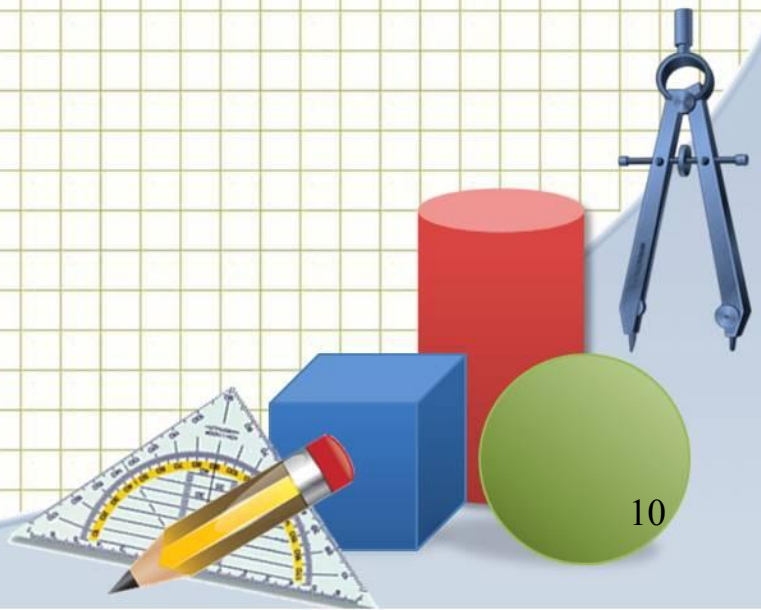

Молодцы!

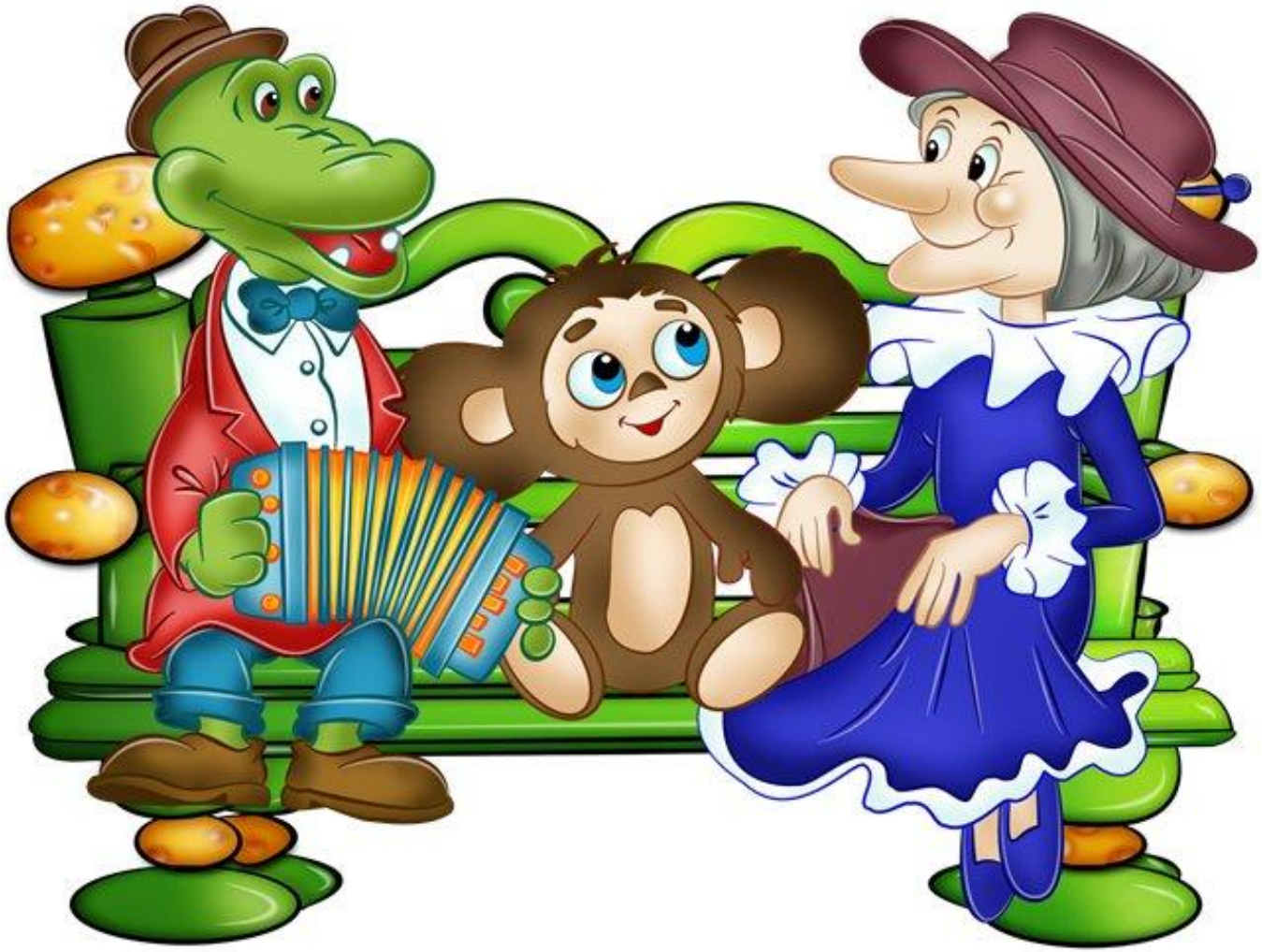

Спасибо за урок