Урок математики 2 класс

Арифметический диктант

- на сколько 7 меньше 14?

- уменьшите 48 на 40.

- сколько получится, если число 3 взять 3 раза?

- увеличьте 11 на 17.

- уменьшите 24 на 6 единиц.

- увеличьте 8 на 9 единиц.

- на сколько 42 больше, чем 6?

- от наименьшего двухзначного числа отнять 6.

7

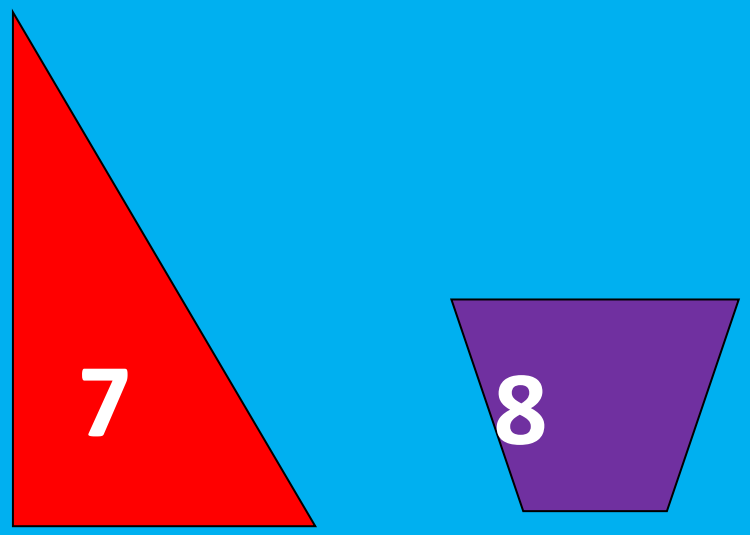
7
8

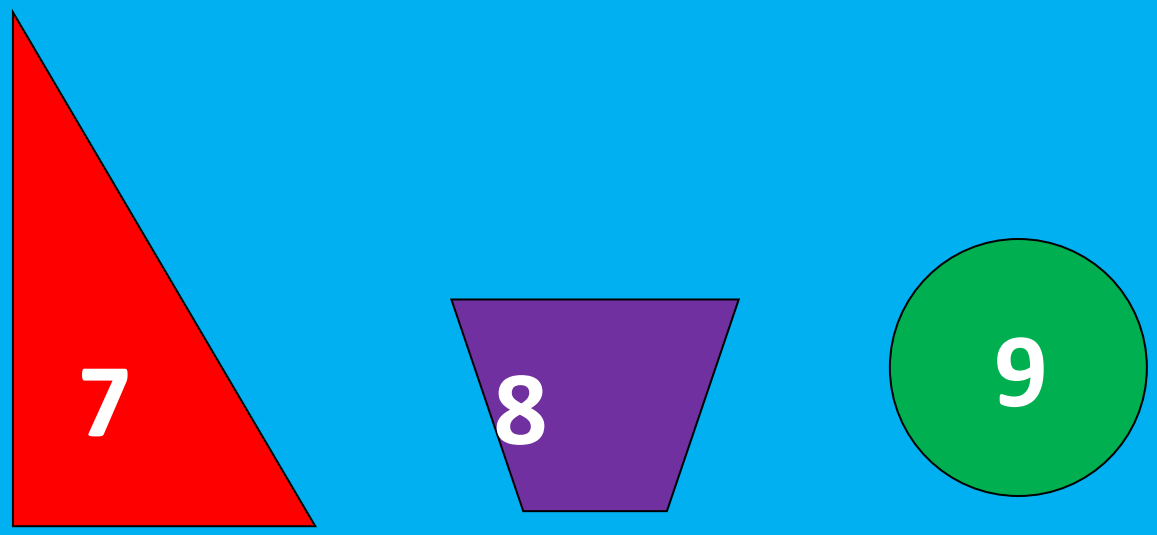
7
8
9

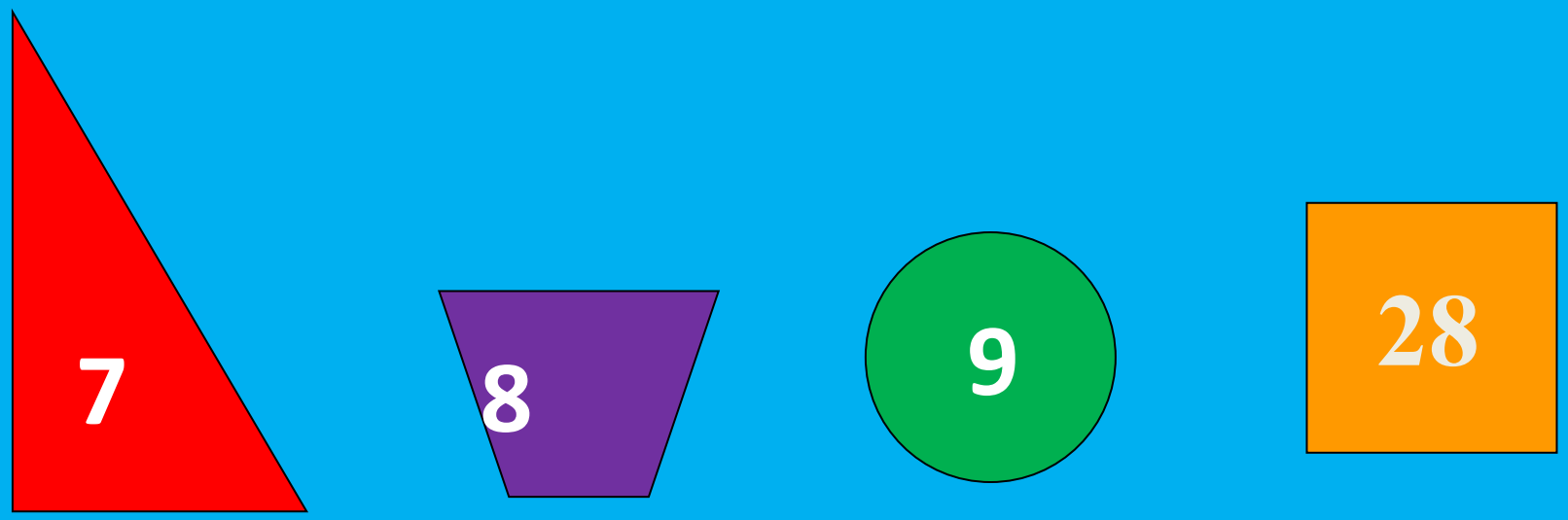
7
8
9
28

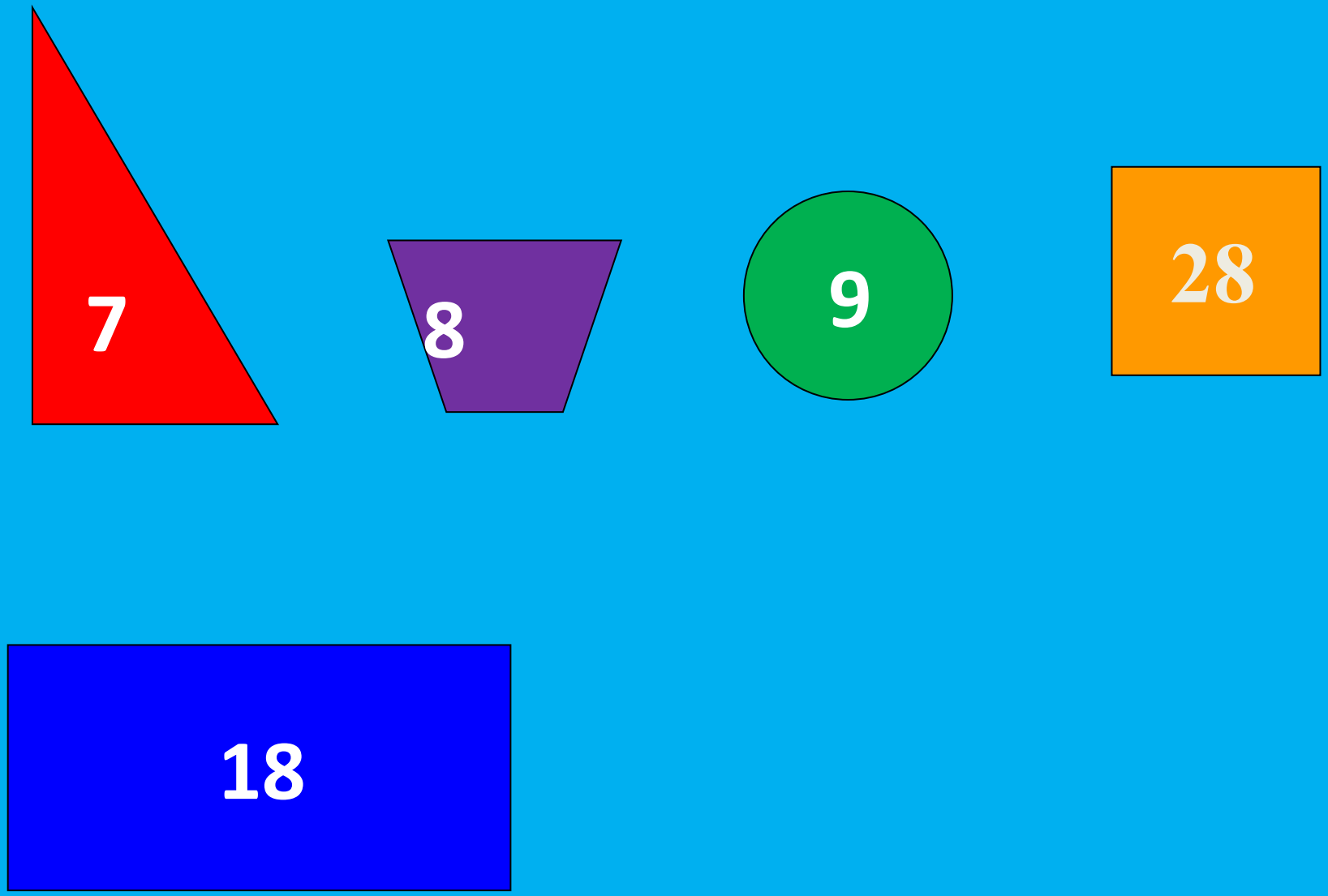
7
8
9
28
18

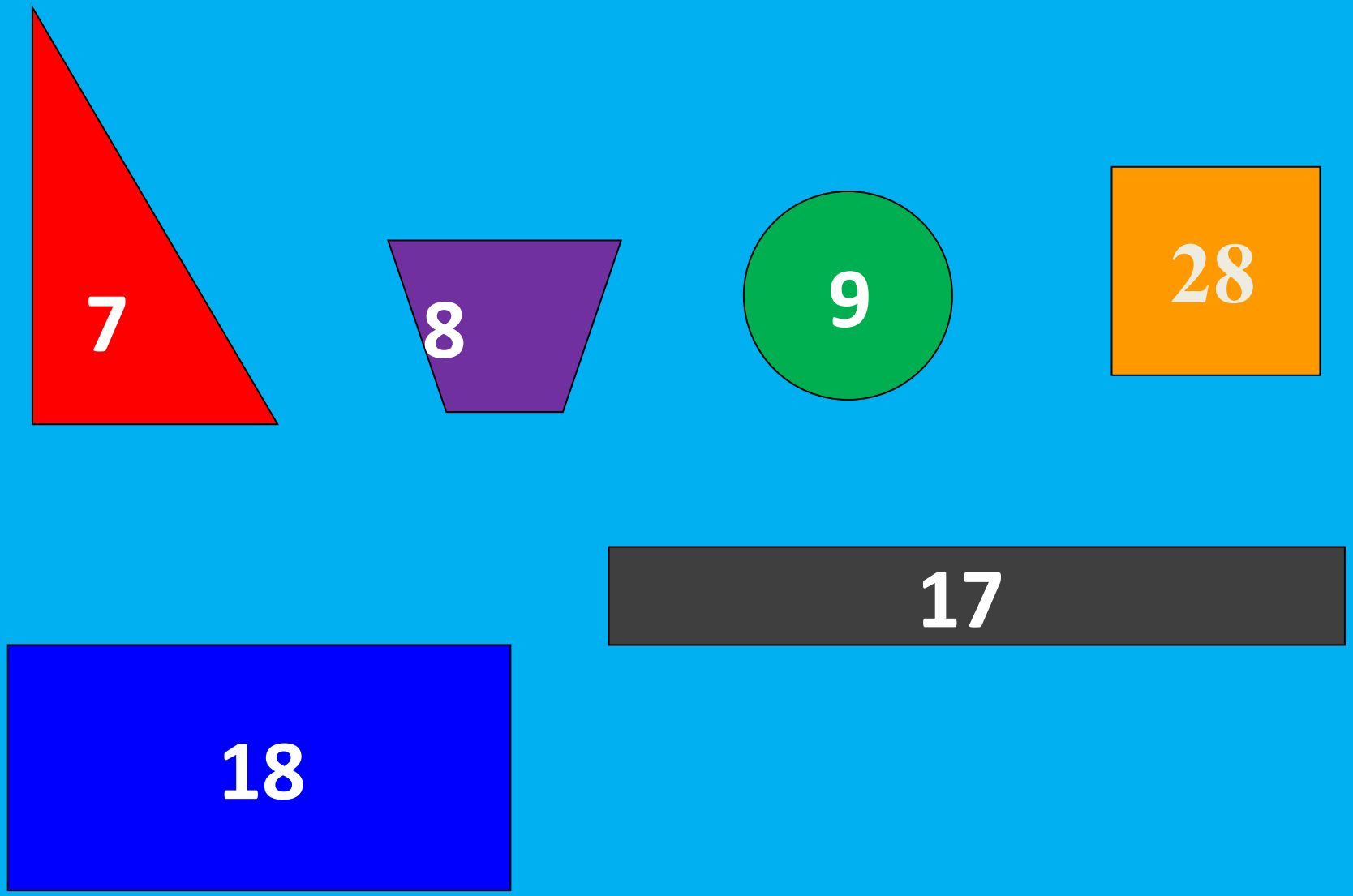
7
8
9
28
17
18

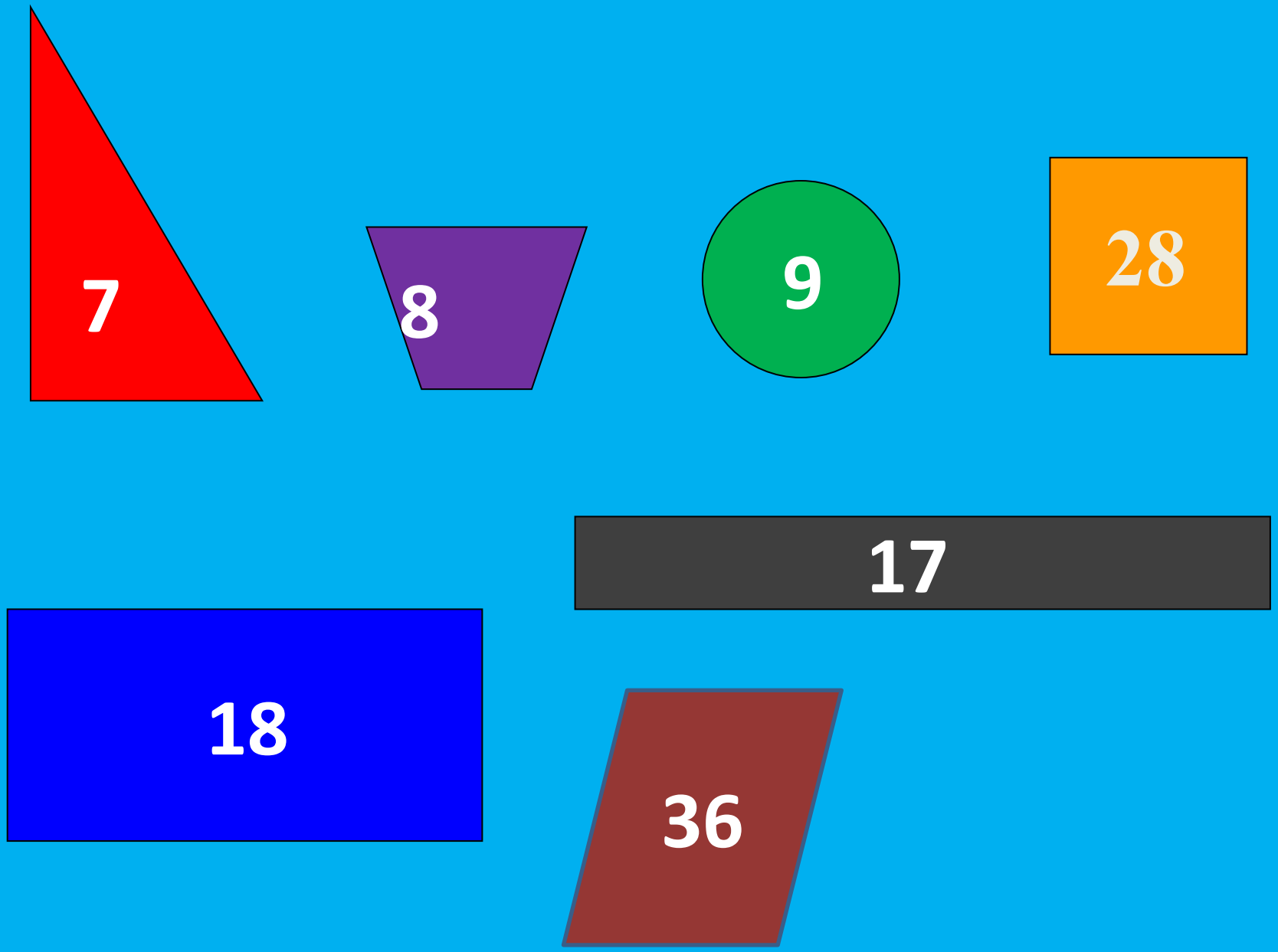
7
8
9
28
17
18
36

7

8

9

28

17

18

36

4

7

8

28

17

18

36

4

8

28

17

18

36

4

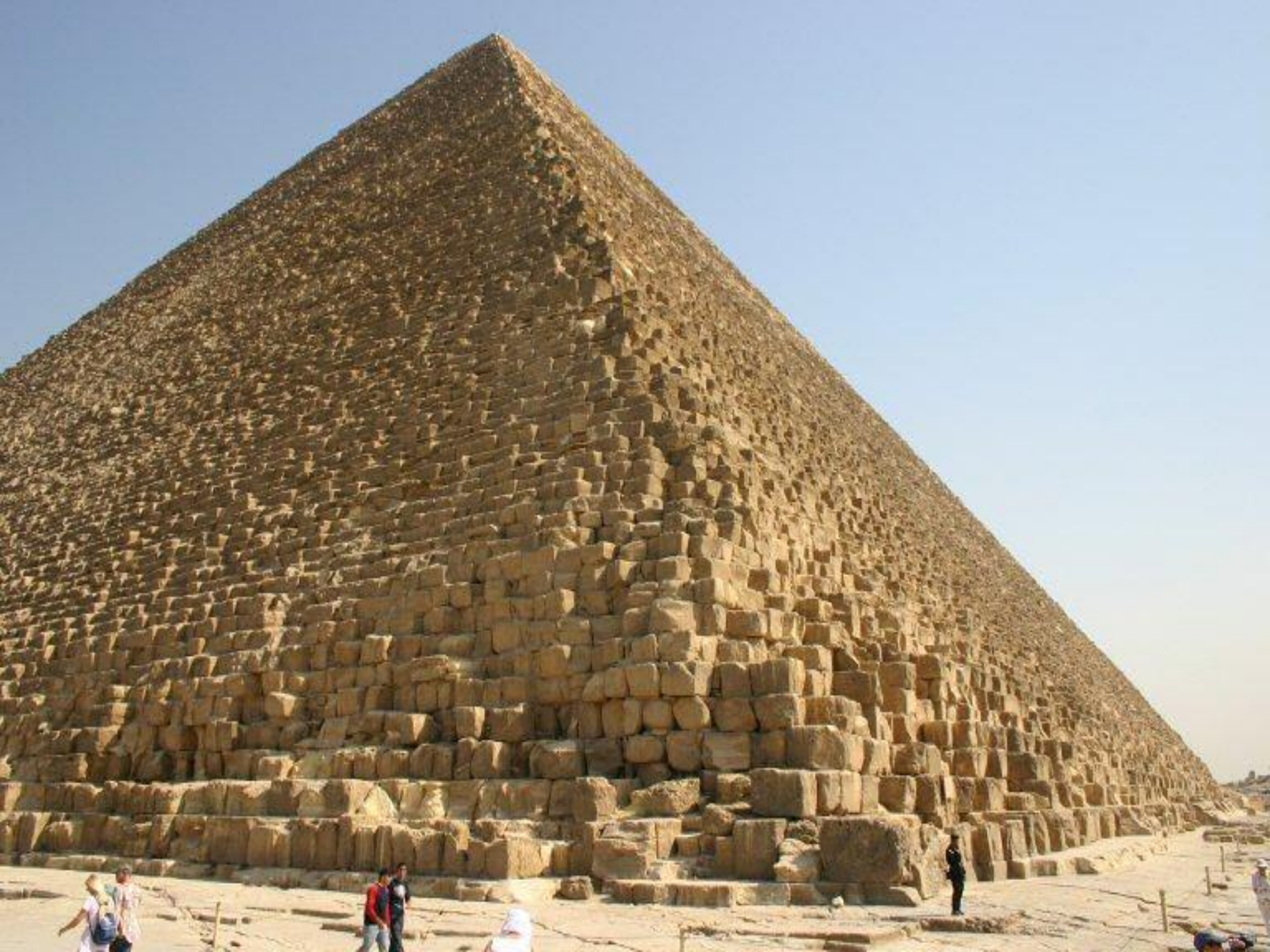

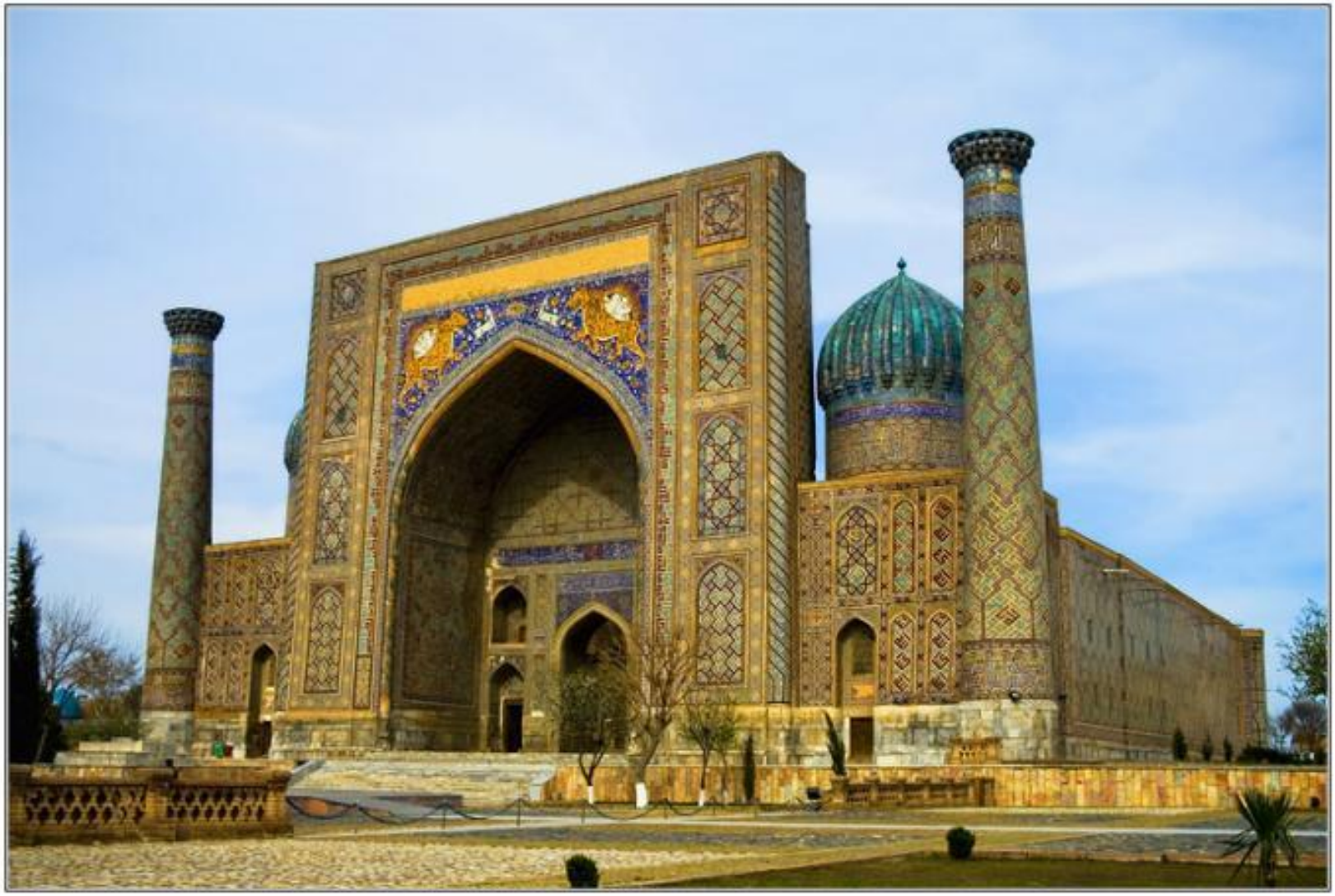

Перед нами дворец

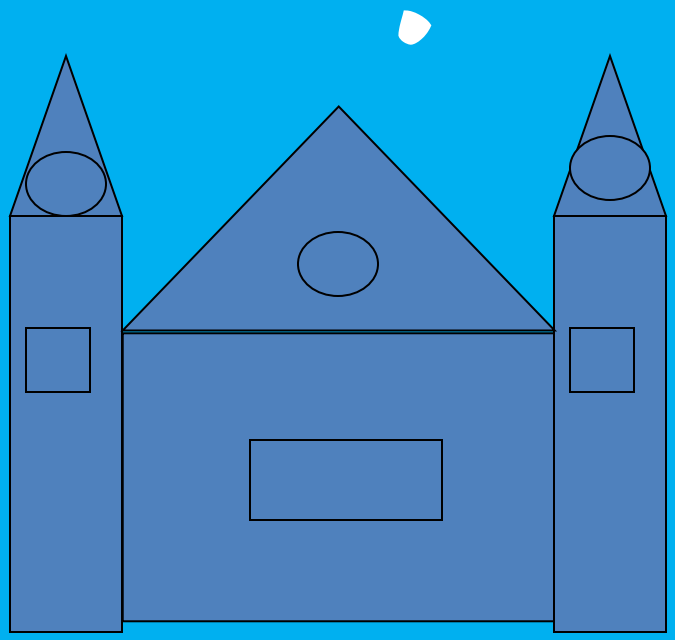

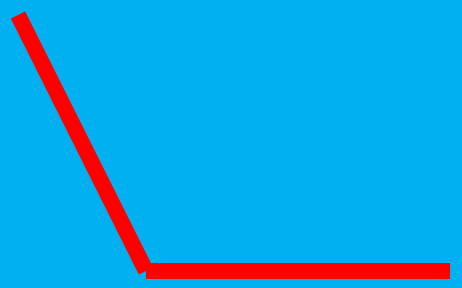

1

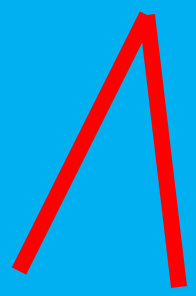

2

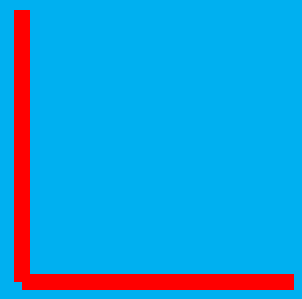

3

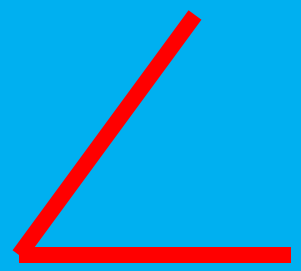

4

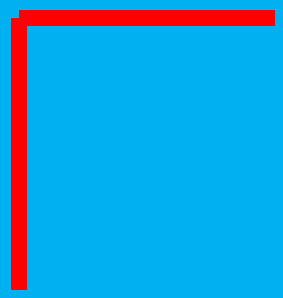

5

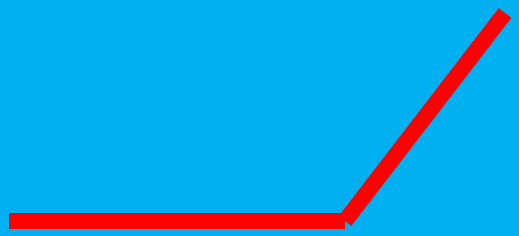

6

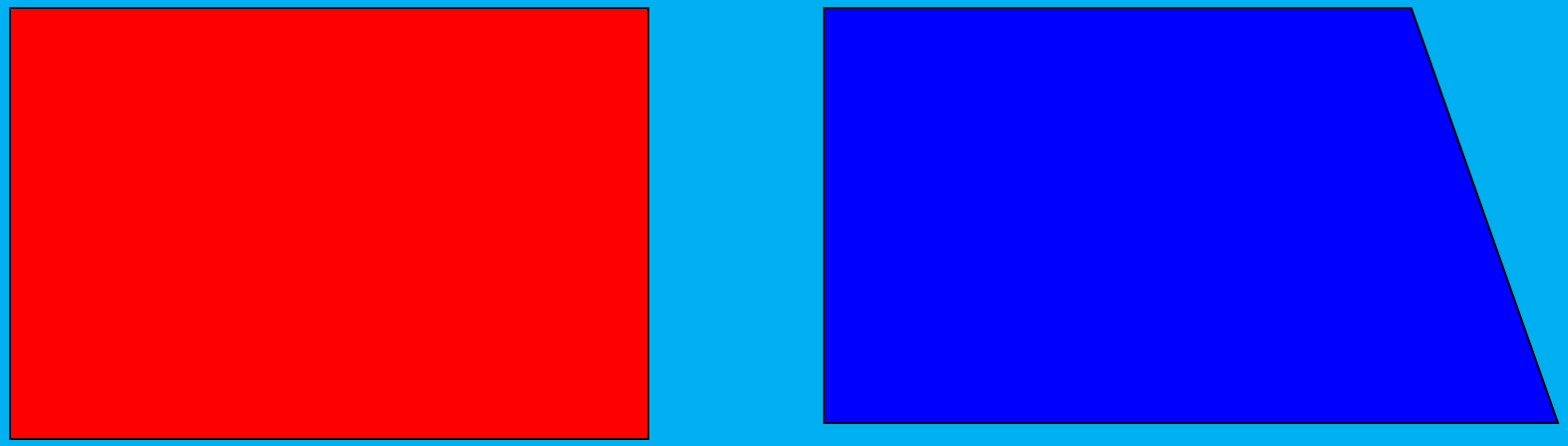

Прямоугольник - это четырёхугольник, у которого все углы прямые .

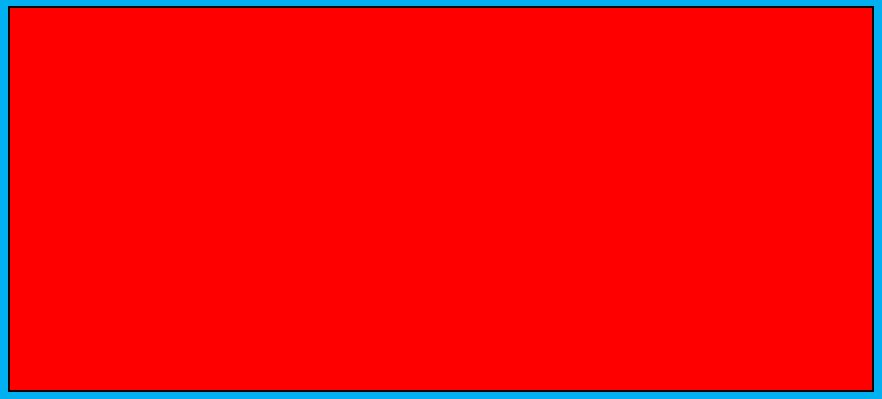

Физкультминутка

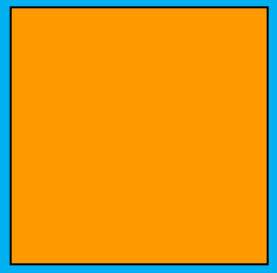

Мы работали отлично,
Отдохнуть не прочь сейчас,
И зарядка к нам привычно
На урок приходит в класс.

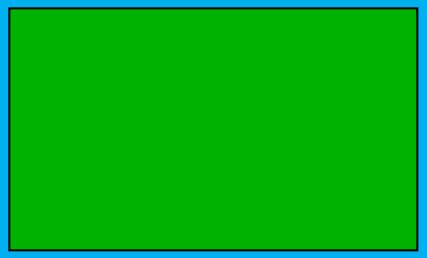

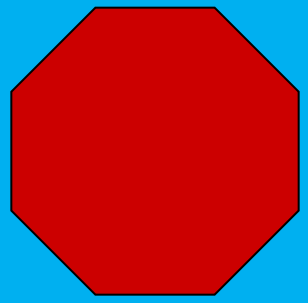

Квадрат – приседаем,
прямоугольник – наклон,
многоугольник – хлопаем в ладоши.

Задание 4.

Начерти прямоугольник со сторонами 5 см и 3см. Найди его периметр.

Родственники

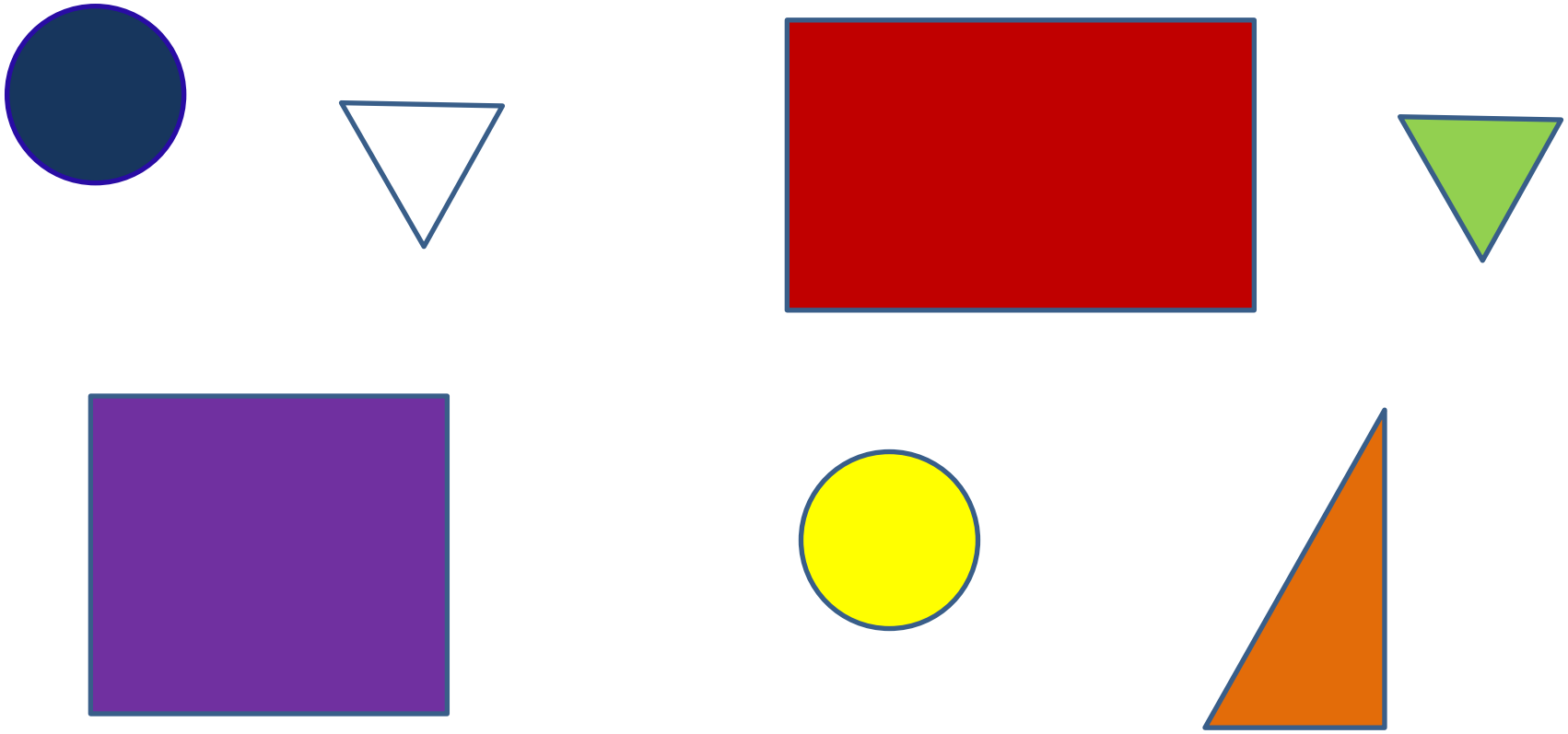

Родственники

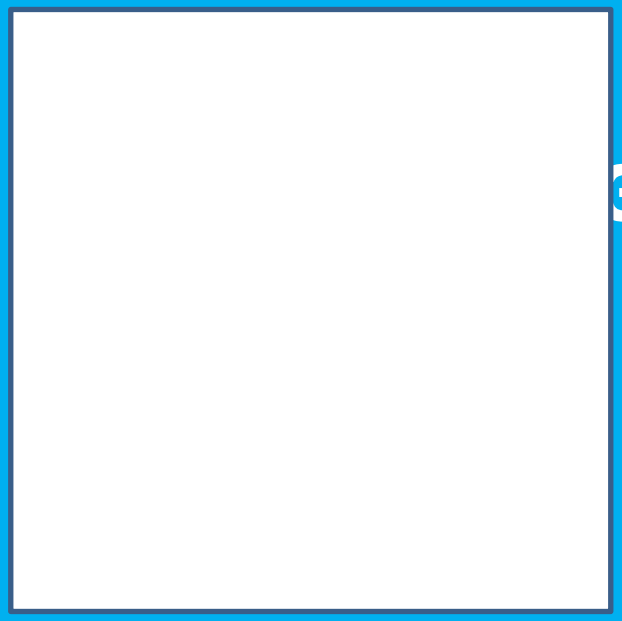

Квадрат **– это прямоугольник, у которого все стороны равны**

Задание 5.

Начерти квадрат со стороной 4 см. Найди его периметр.

Логическая задача

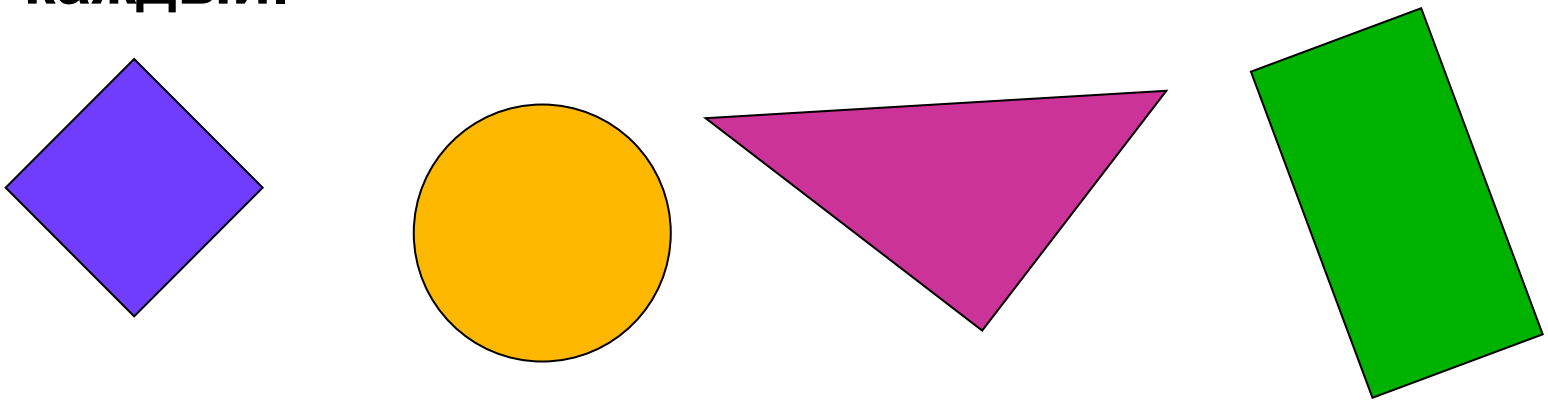

Ученики «лесной школы» Белка, Ёж, Лиса и Заяц начертили такие фигуры, по одной фигуре каждый.

Ёж не стал чертить многоугольник, Заяц не выбрал треугольник, а Лиса начертила такой прямоугольник, у которого есть и своё название. Какую фигуру начертила Белочка?

Логическая задача

Лиса

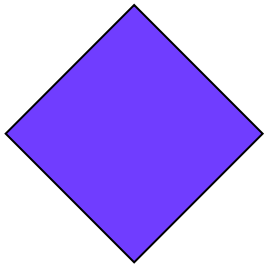

Ёж

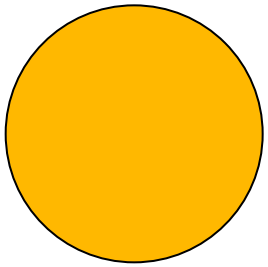

Белка

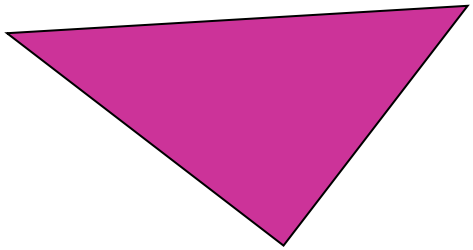

Заяц

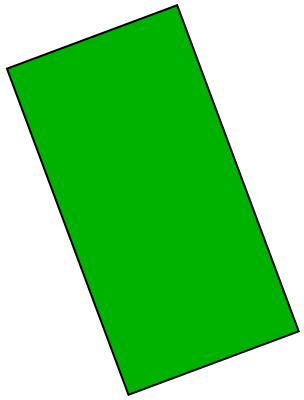

Четырёхугольники

Прямоугольники

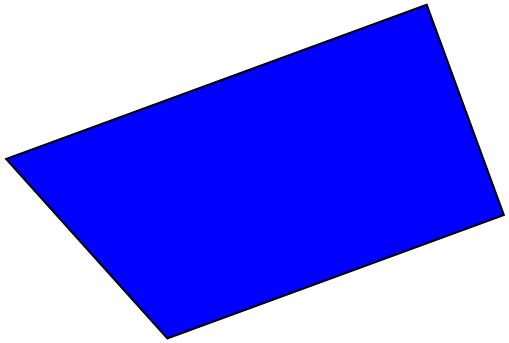

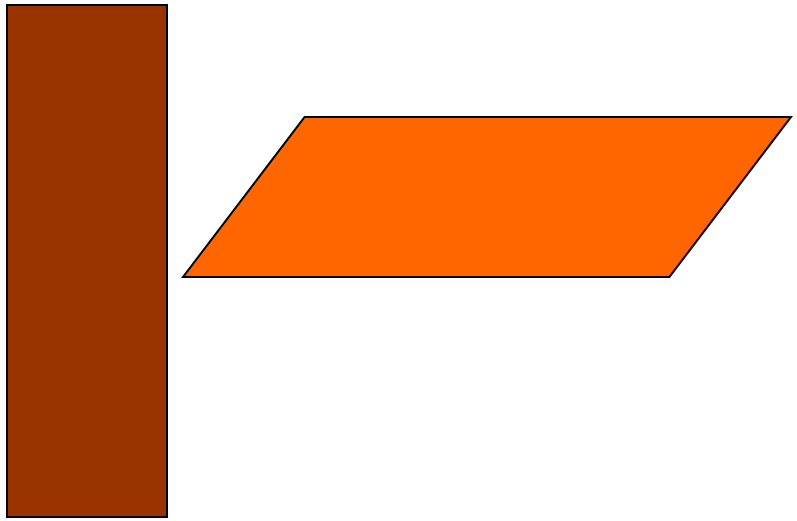

Четырёхугольники

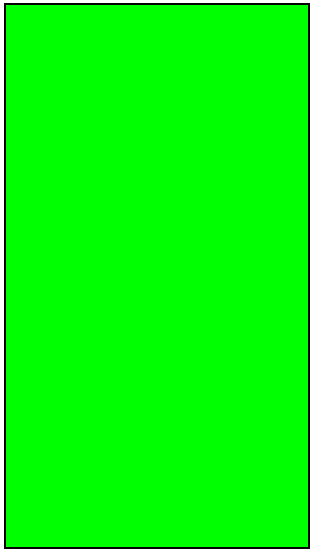

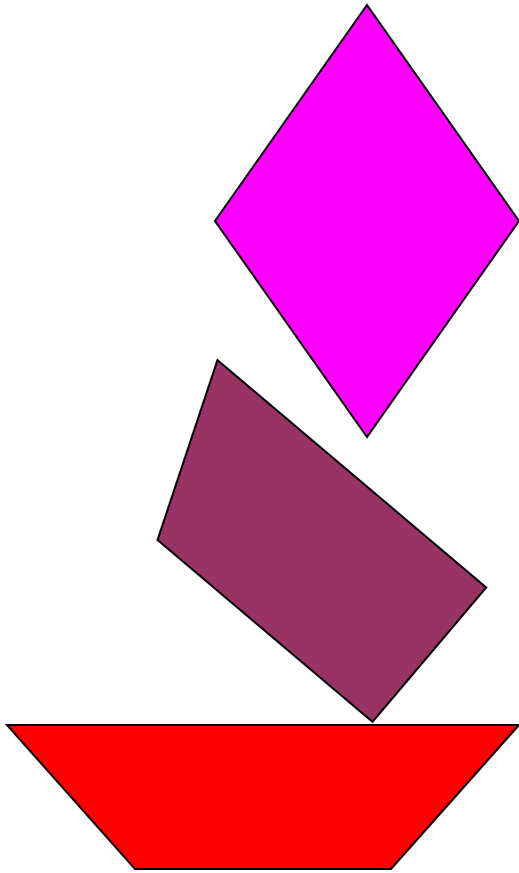

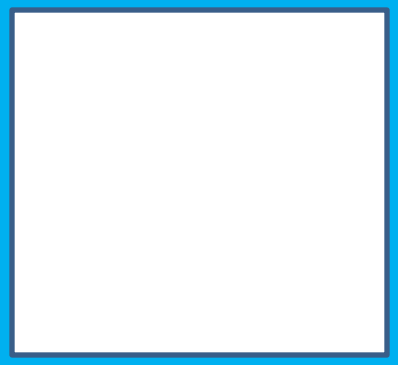

4 угла

Все углы прямые

4 стороны

Все стороны равны

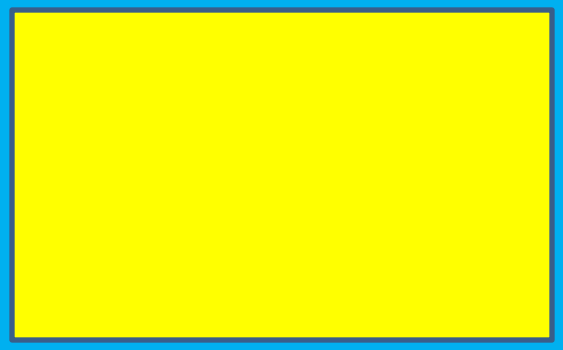

Квадрат

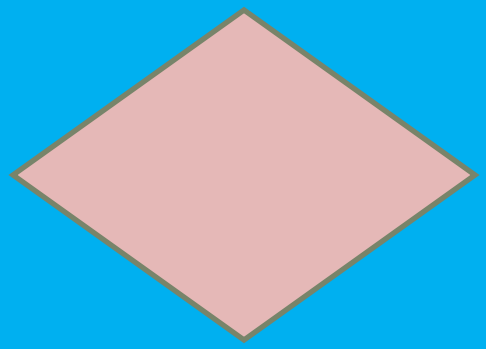

Прямоугольник

4 угла

Все углы прямые

4 стороны

Противоположные стороны равны

4 угла

4 стороны

Четырехугольник

Тест.

1. Выберите правильный ответ:

а) У квадрата все стороны равны.
б) У прямоугольника все стороны равны.

2. Периметр многоугольника это:

а) Сумма всех его углов.
б) Сумма длин всех его сторон.

3. Какие утверждения правильные?

а) Любой квадрат – это прямоугольник.
б) Любой прямоугольник – это квадрат.
в) Любой прямоугольник – это четырёхугольник.

Проверьте .

1 . а

2 . б

3. а , в

Рефлексия

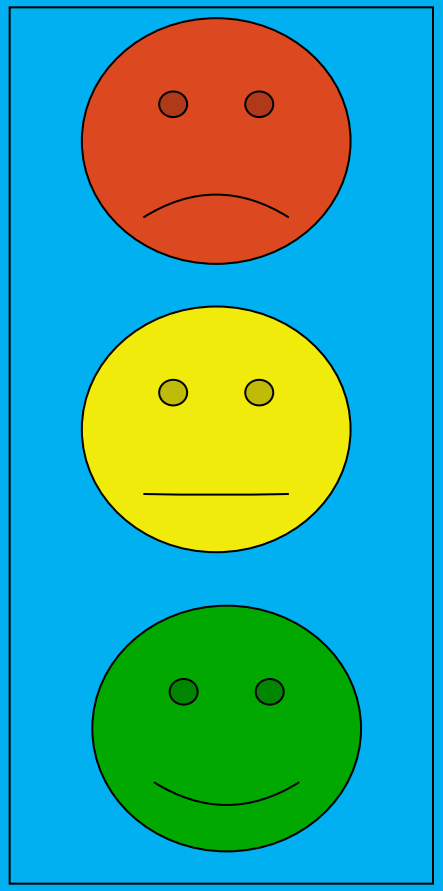

Оцените свою работу на уроке.