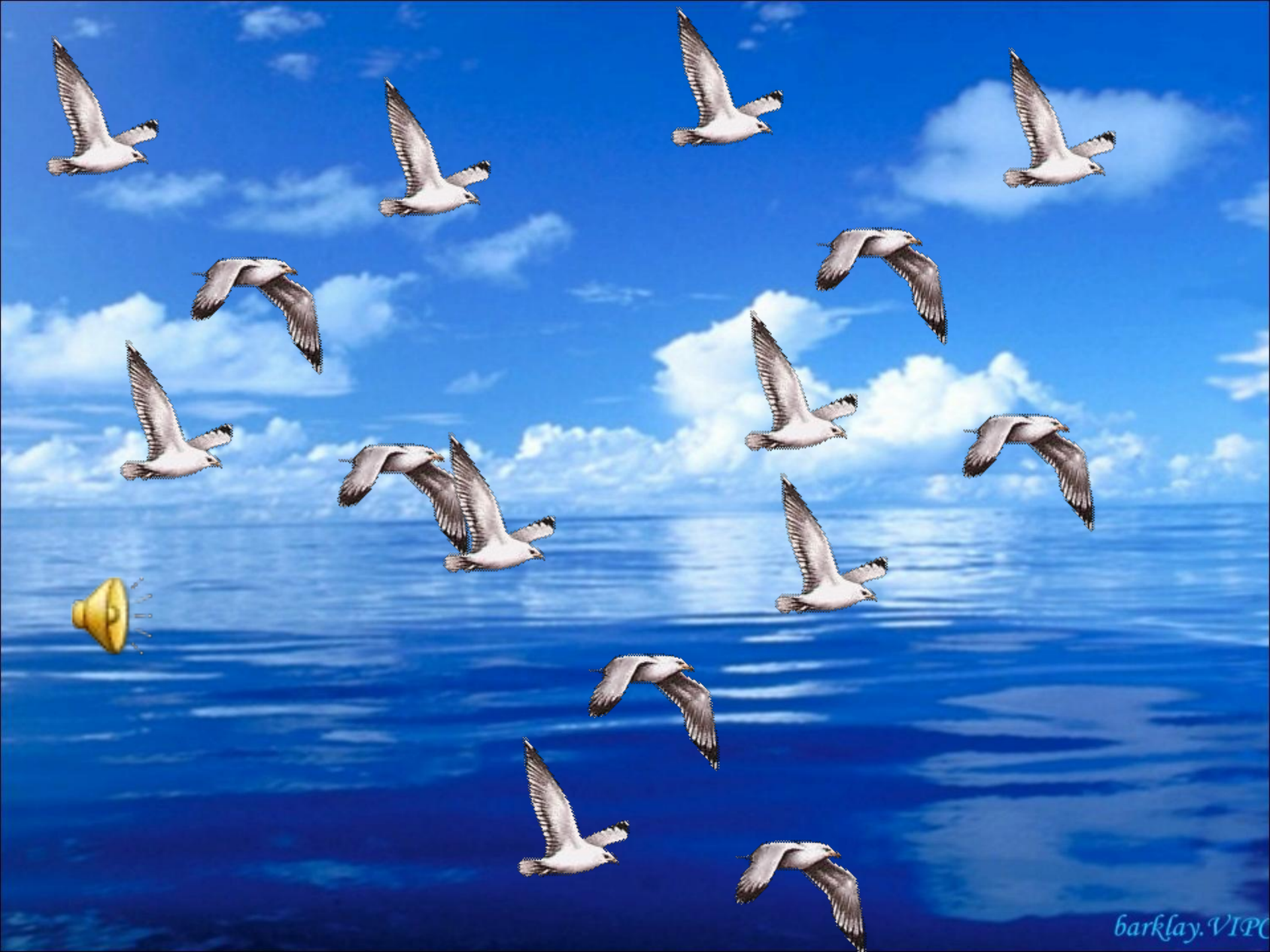
barklay.VIPC

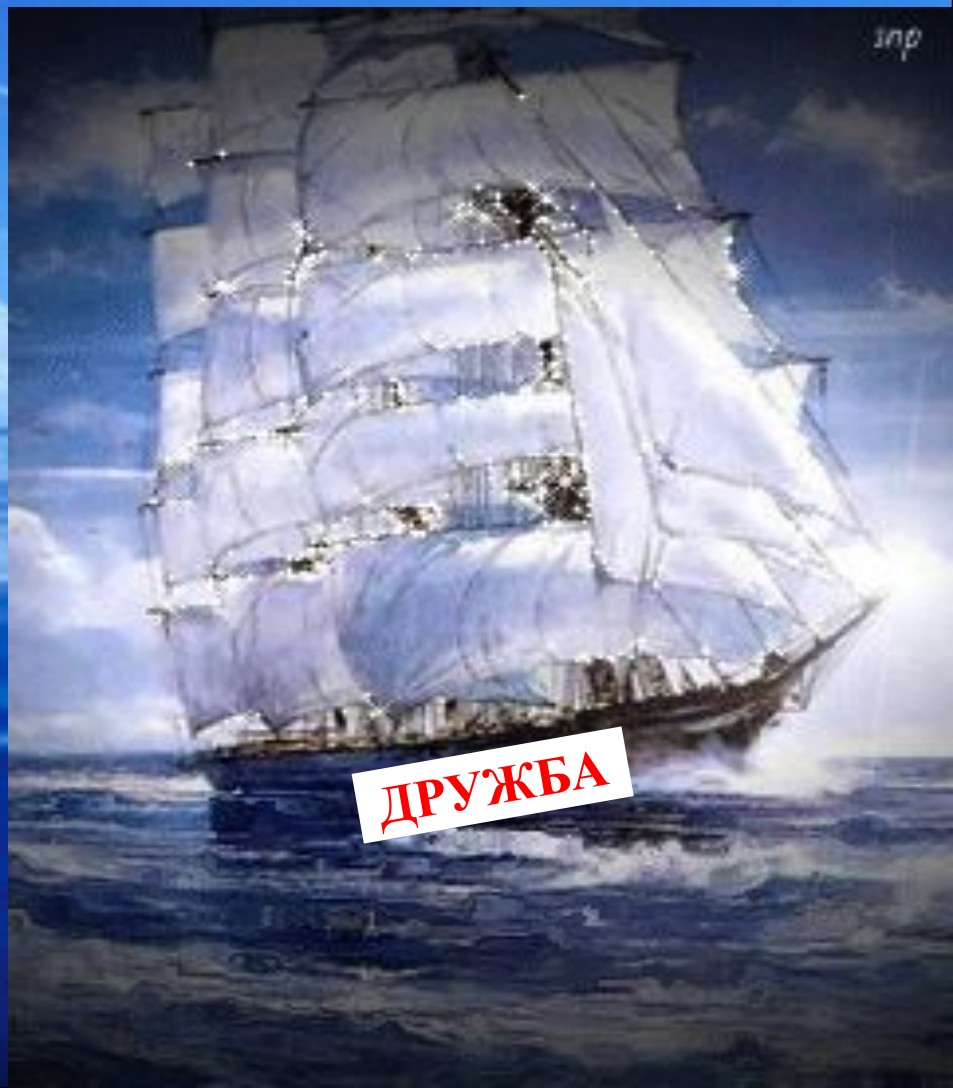

Записать числа в порядке возрастания 20,17,39,61,58,49.

17 Д	20 Р	39 У	49 Ж	58 Б	61 А

БЛИЦ-ТУРНИР

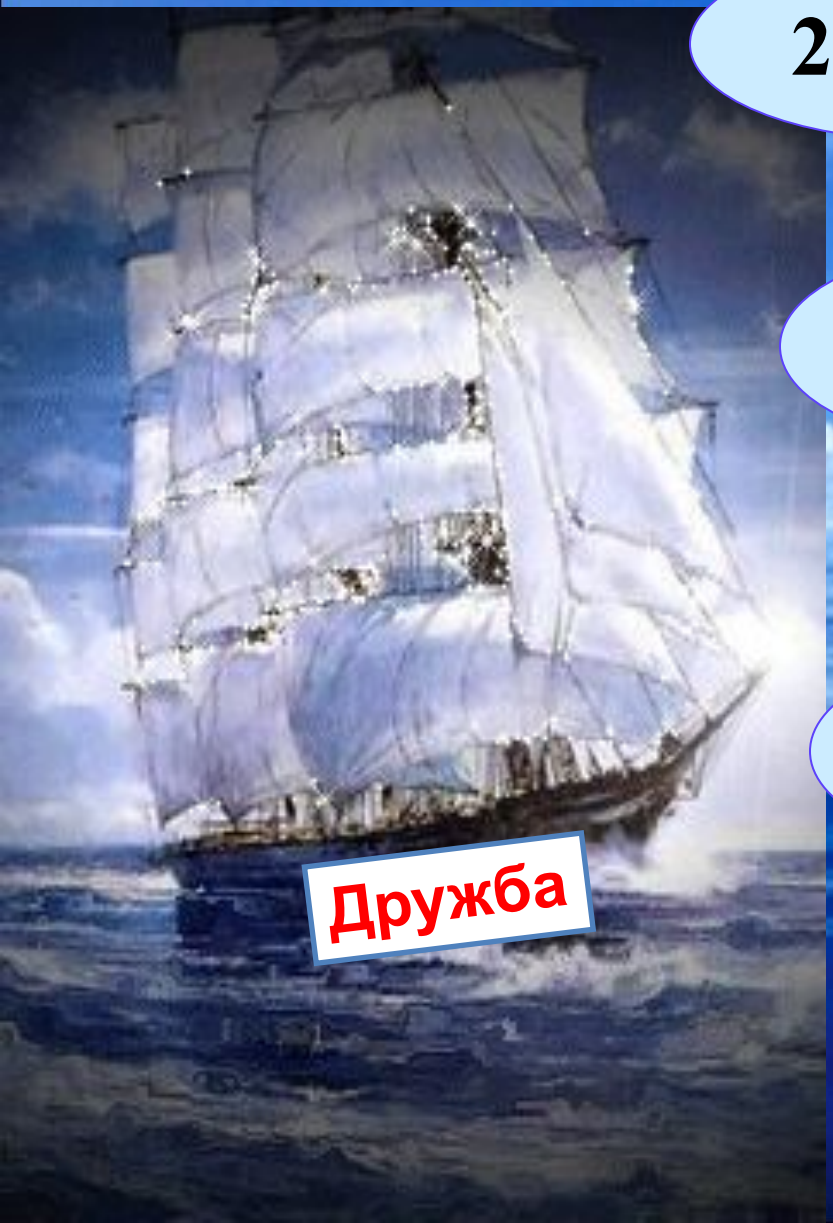

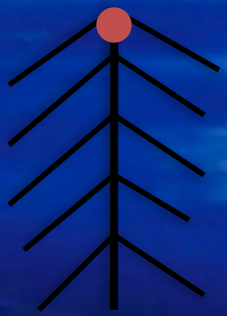

23+54= 77

65-34= 31

54+33 = 87

86-22= 64

20+80 = 100

42+37 = 79

barklay.VIP

Тема: «Сложение и вычитание в пределах 100».Закрепление

barklay.VIPC

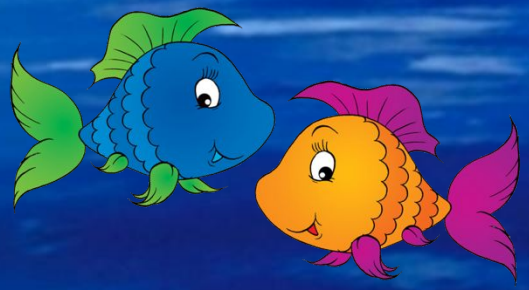

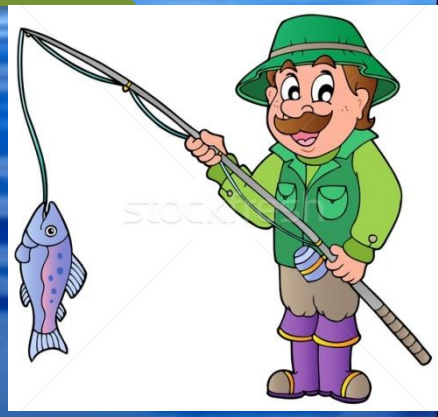

Рыбаки поймали 47 рыб из них 24 рыб они пожарили, а из остальных сварили уху. Сколько рыб пошло на уху?

barklay.VIP

Математическая туманность

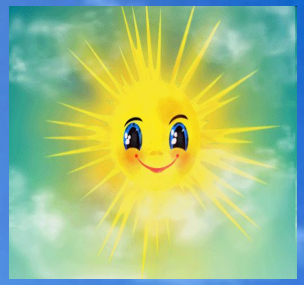

7, 1, 12, 2, 6, 62, 8, 25, 11, 17

barklay.VIPC

Ребусы

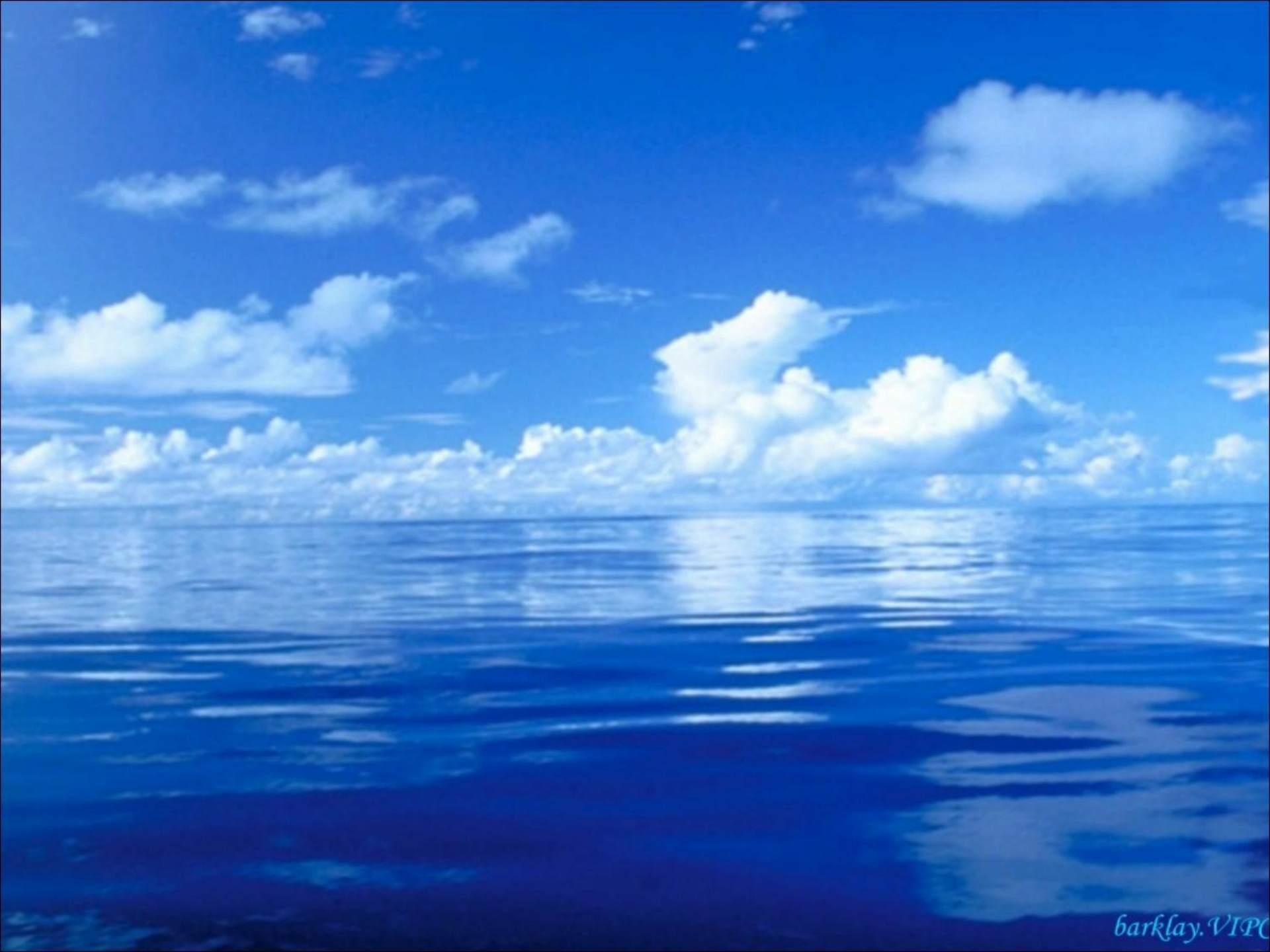

3 ТОН	тритон
100 ЛБ	столб
ЯЯЯЯЯЯЯ	семья
40 А	сорока

barklay.VIP

barklay.VIPC

ОЦЕНИ СЕБЯ

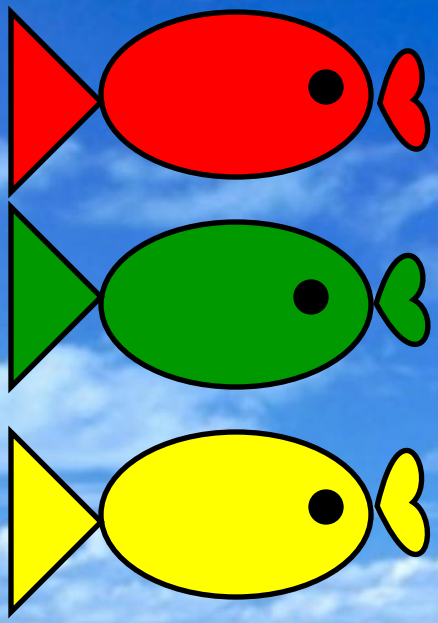

Я доволен своей работой на уроке

На уроке я работал неплохо

На уроке мне было трудно

barklay.VIP