ПУТЕШЕСТВИЕ по ОКЕАНУ ЗНАНИЙ

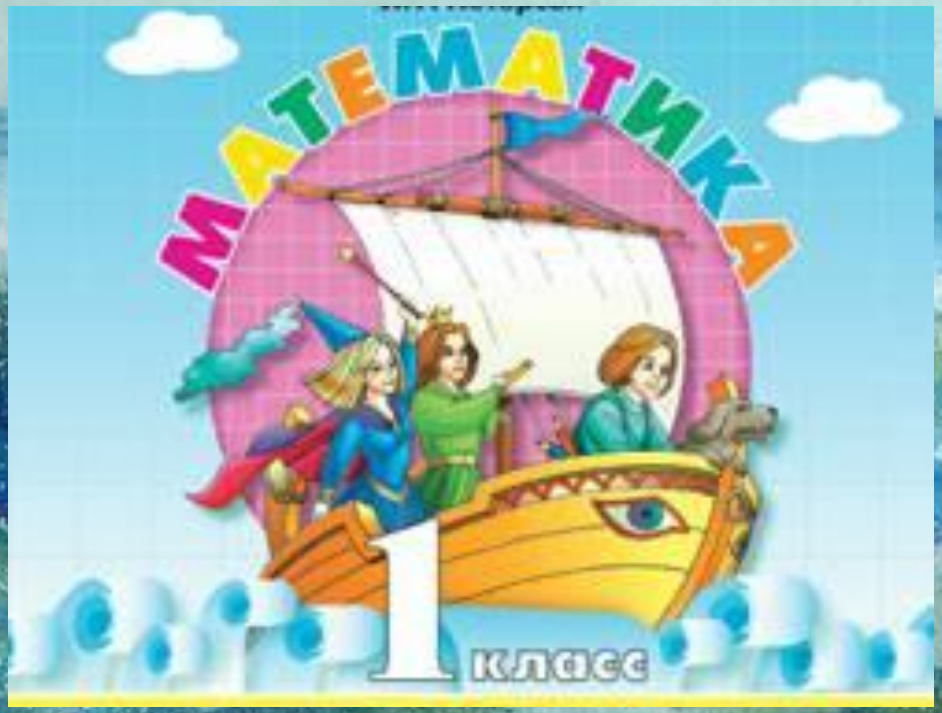

Остров
«ЧИСЛА и ЦИФРЫ»

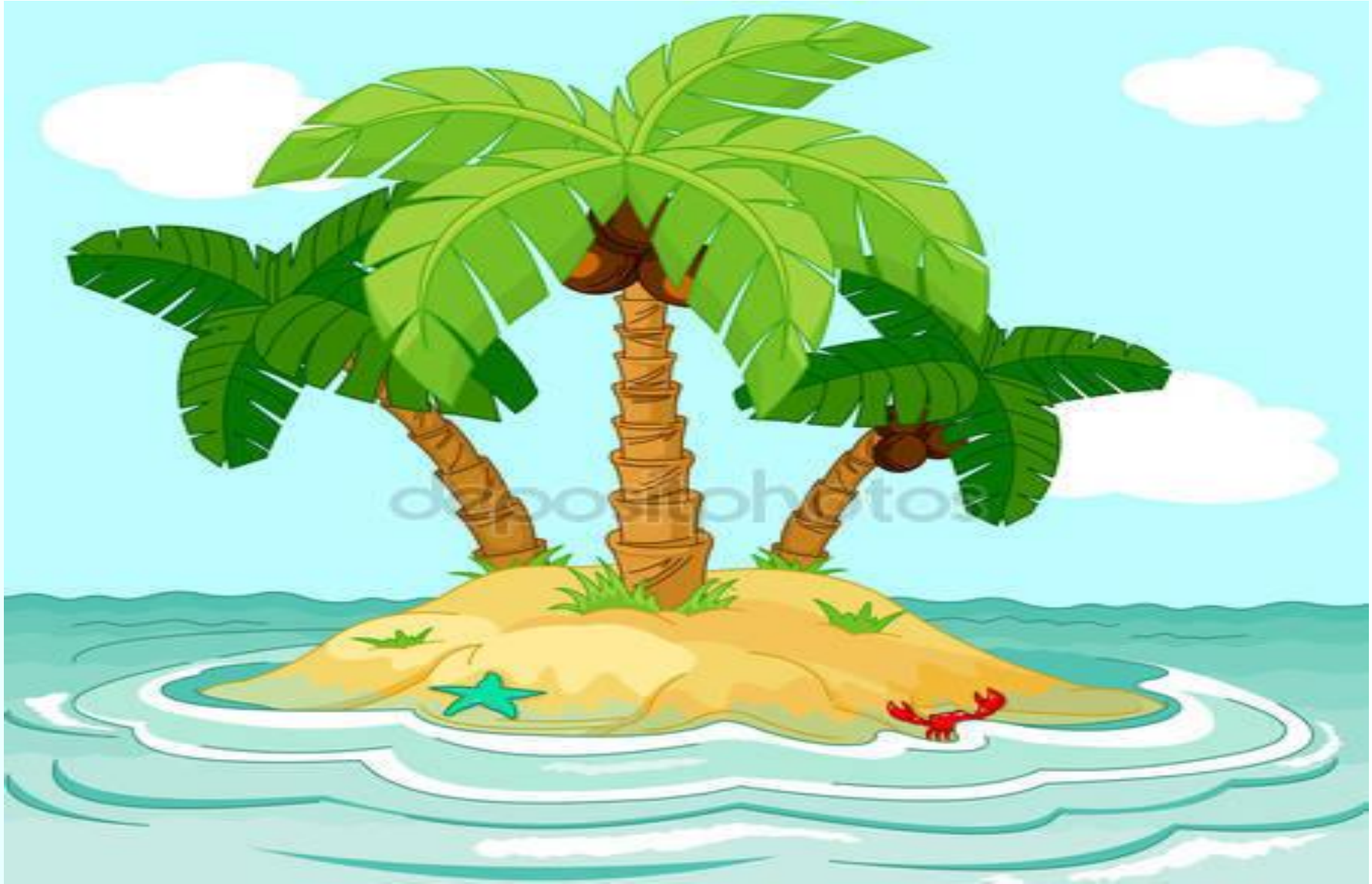

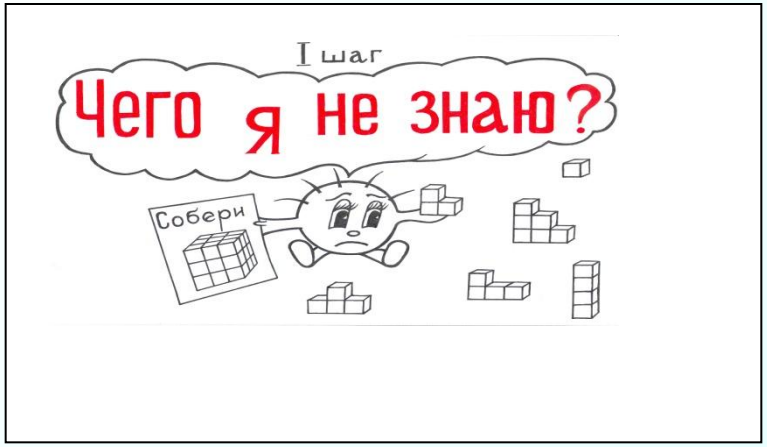
I шаг
Чего я не знаю?

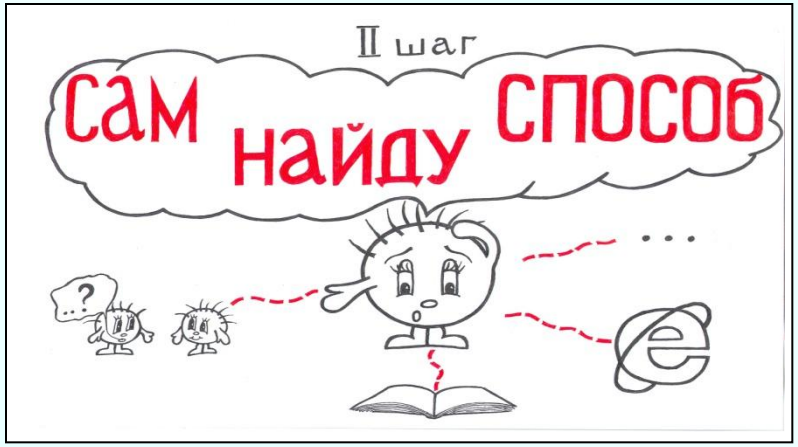

Собери

II шаг
Сам найду способ
...?
...

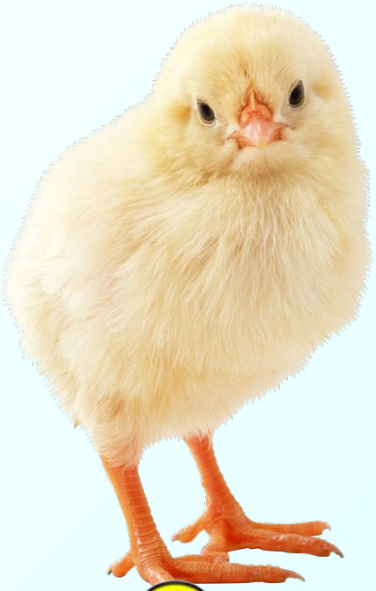

Мишка едет не в первом и не в последнем вагоне.
Цыпленок не в среднем и не в последнем вагоне.
В каких вагонах едут мишка и цыпленок?

1

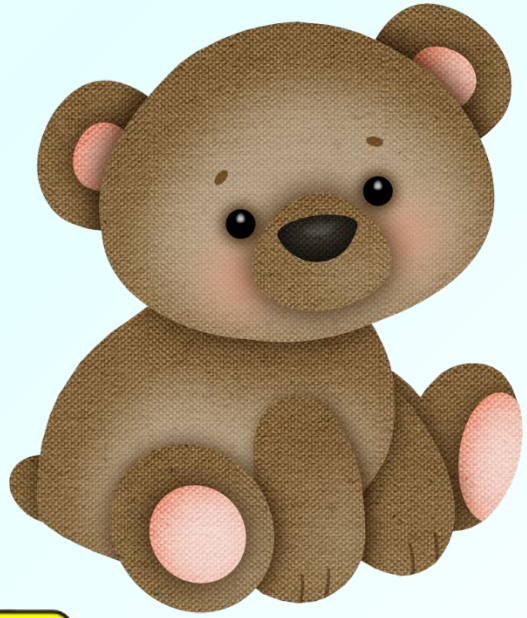

2

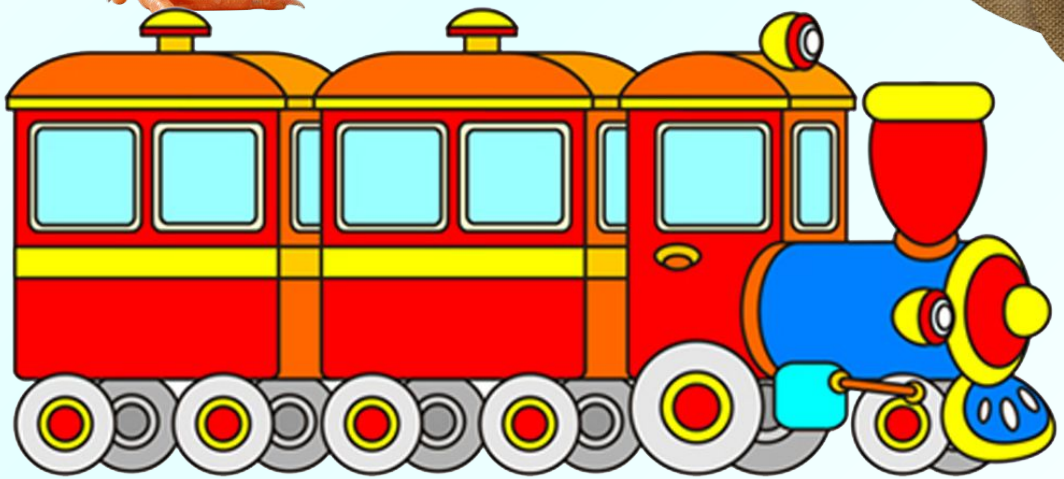

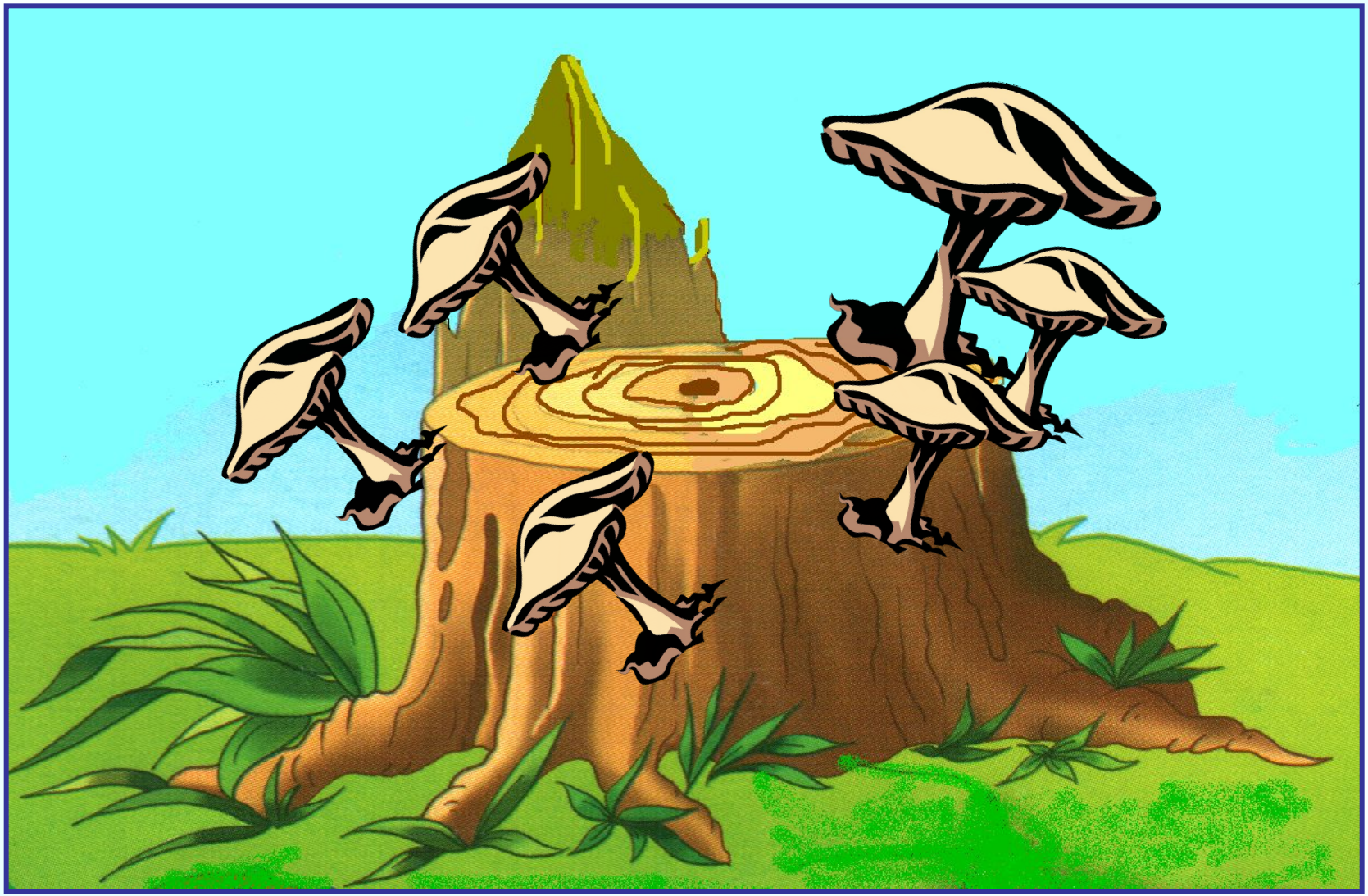

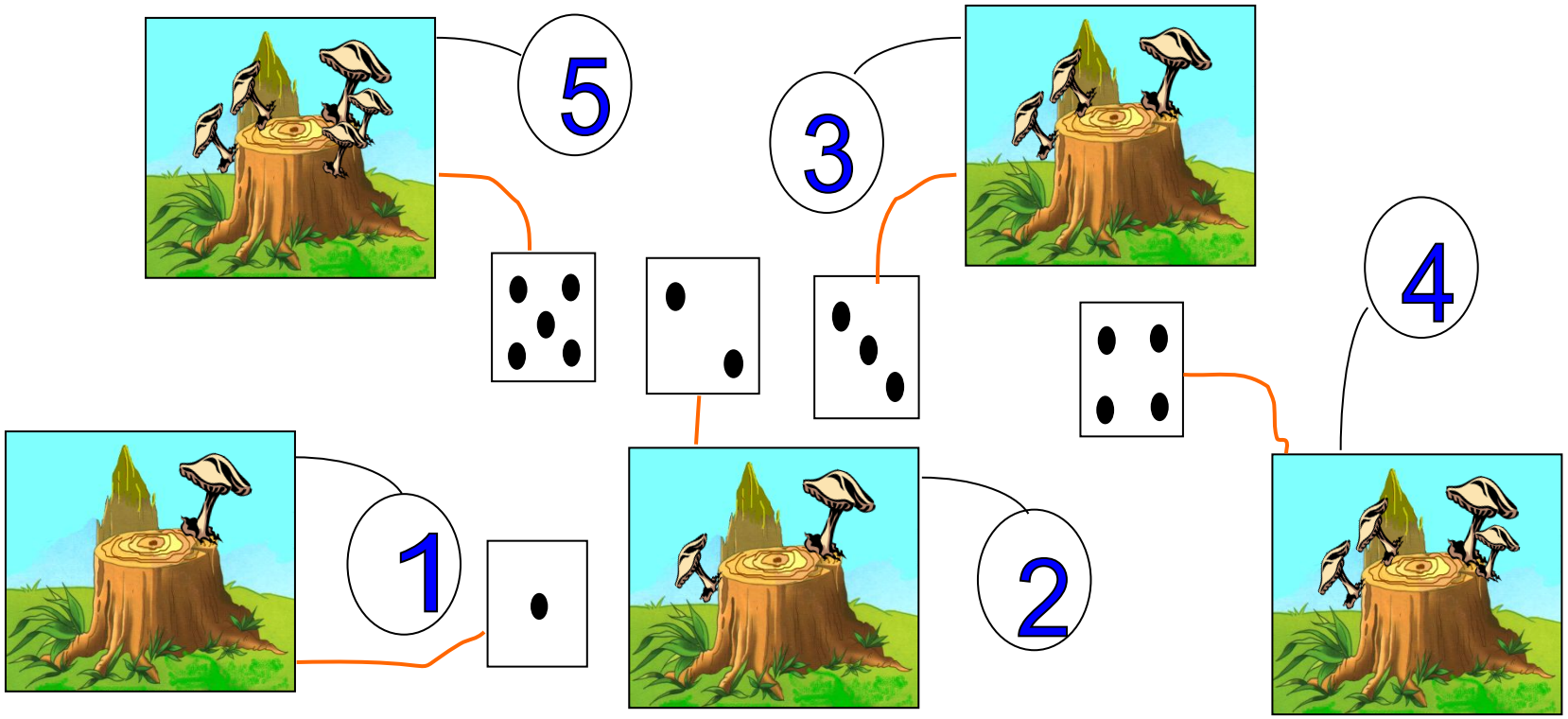
5
3
4
1
2

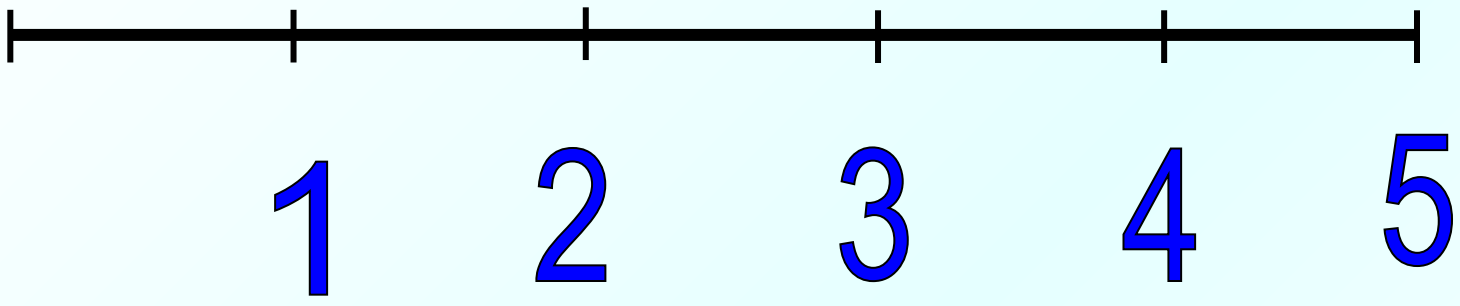

2 + 2 = ☐

5 - 4 = ☐

3 - 2 = ☐

1 + 3 = ☐

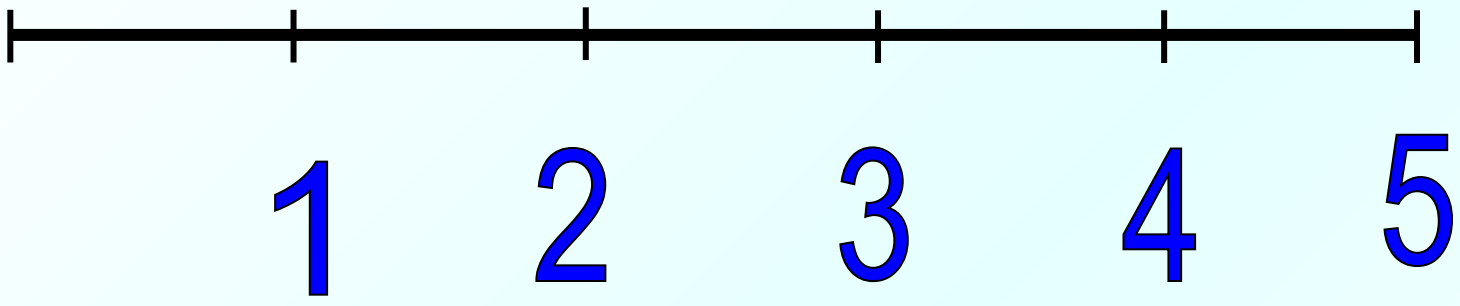

$$4 + 2 = ?$$

Число и цифра 6.

План:

1.

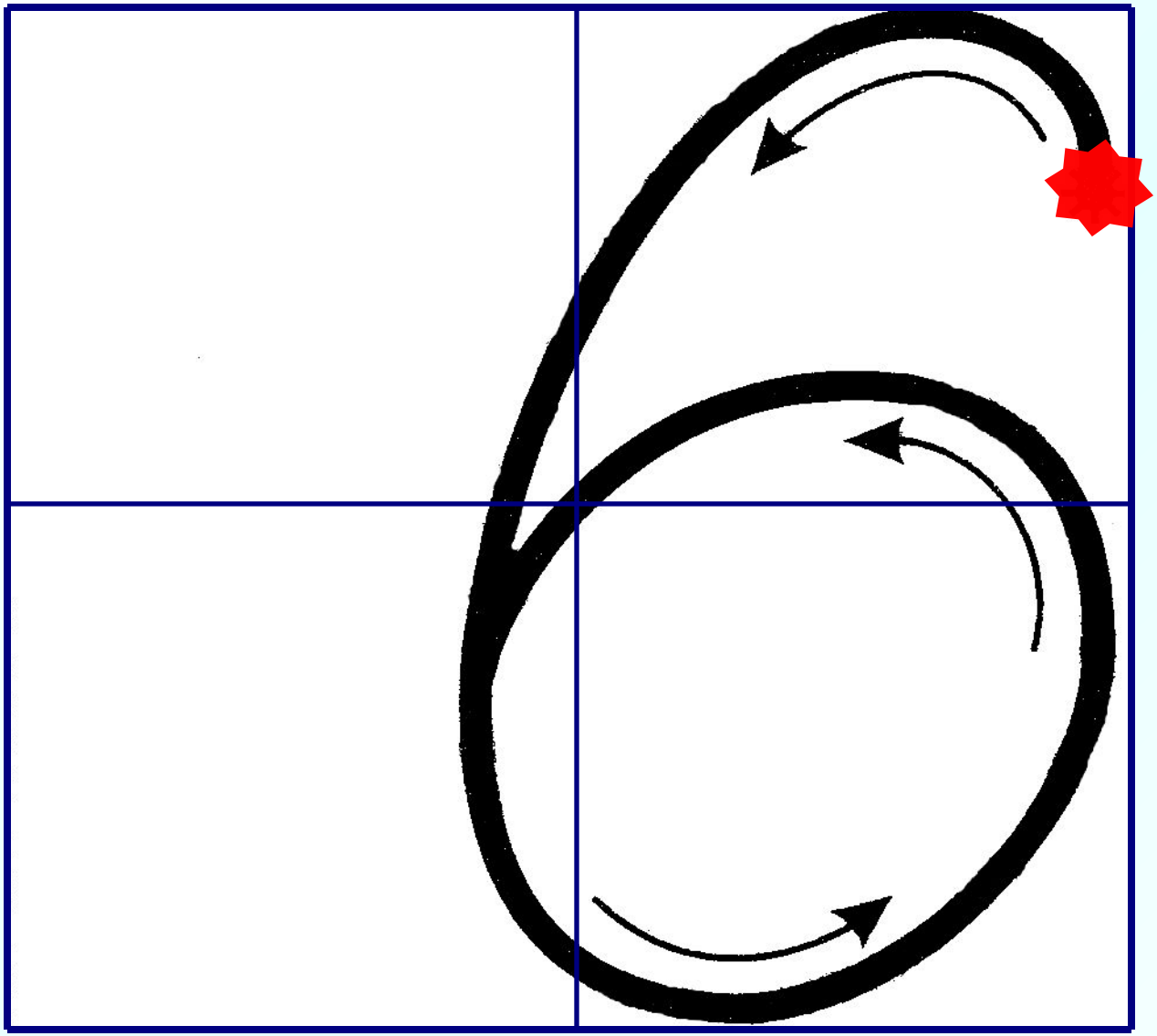

Числовой отрезок.
2.

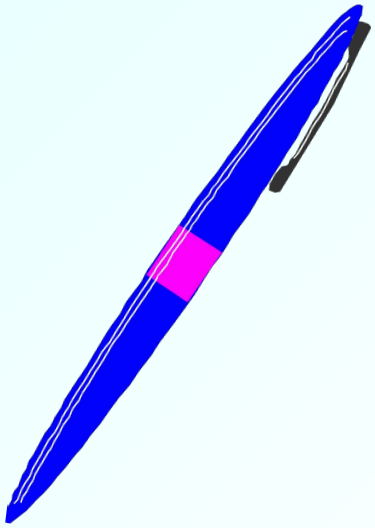

Графическая модель.
3.

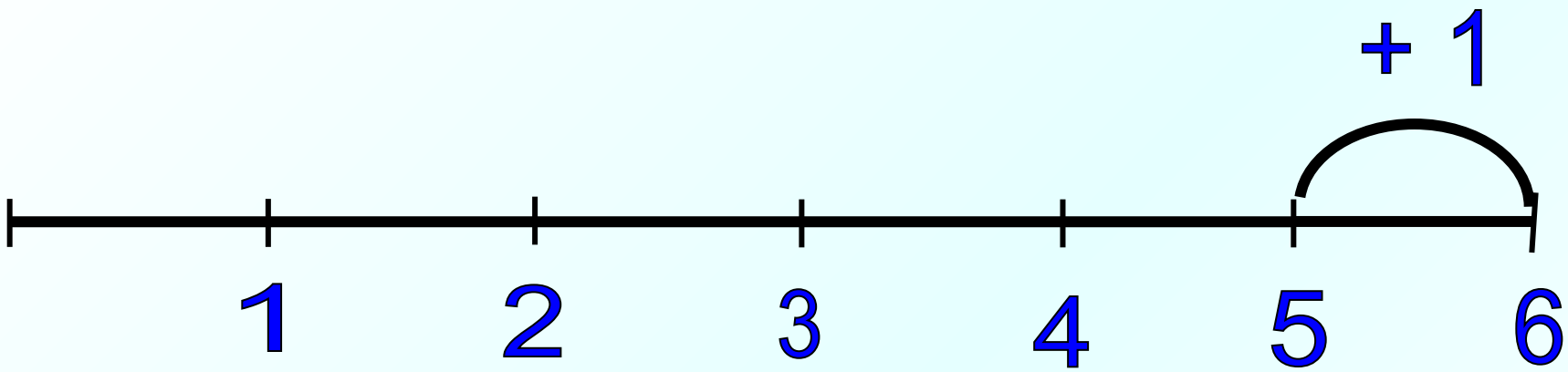

Цифра.
4. Состав числа.

+ 1
1
2
3
4
5
6

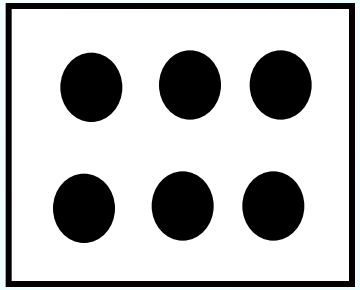

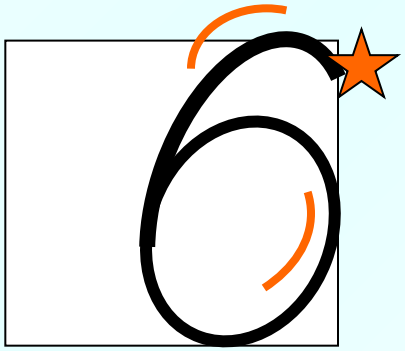

Цифра 6 - дверной замочек:
Сверху крюк, внизу кружочек.
С.Я.Маршак

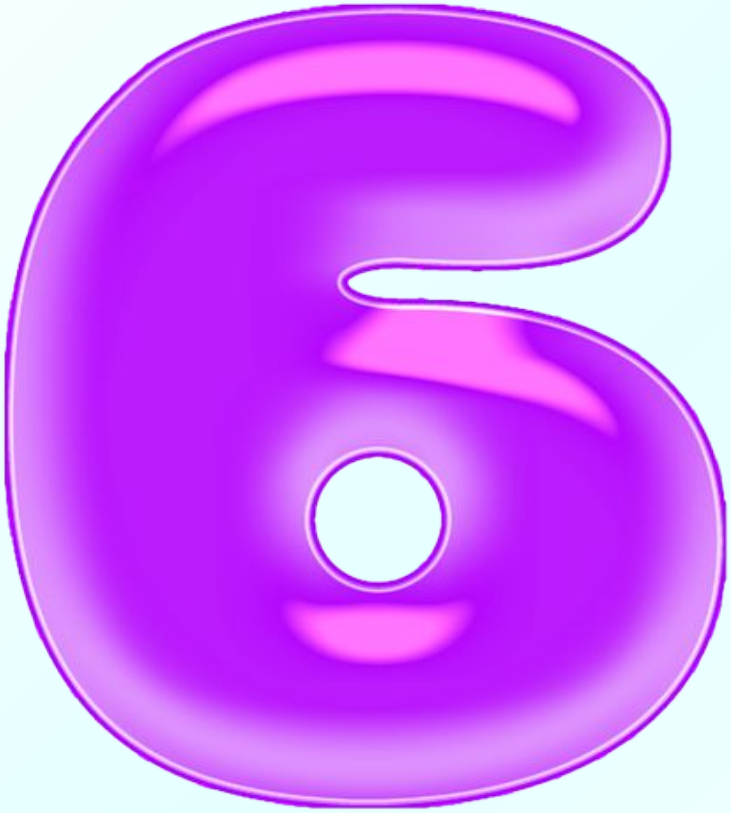

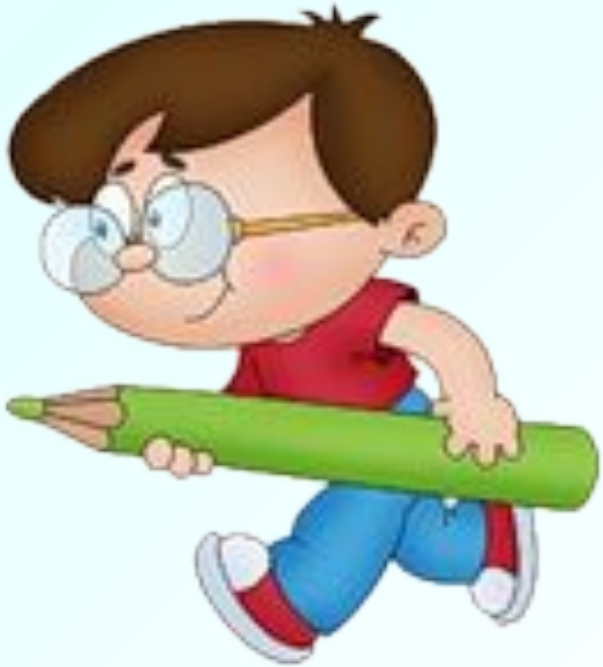

Определите тему урока.

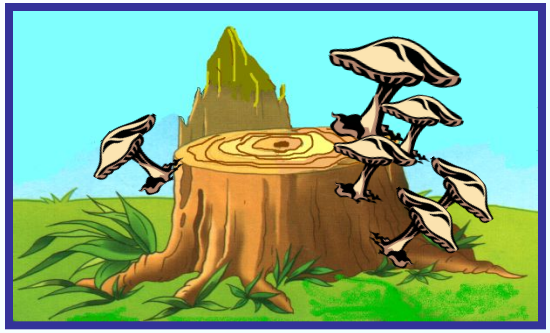

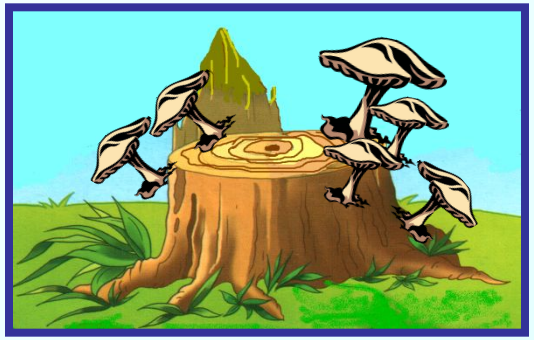

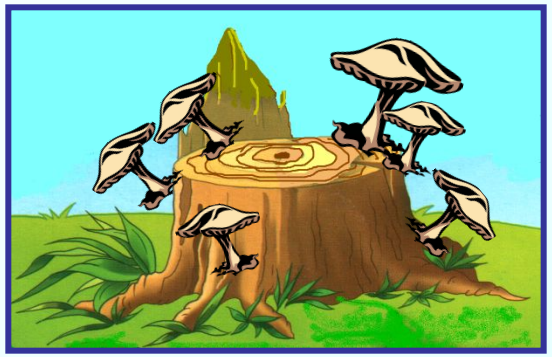

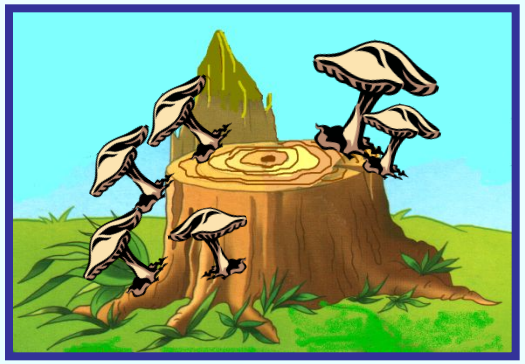

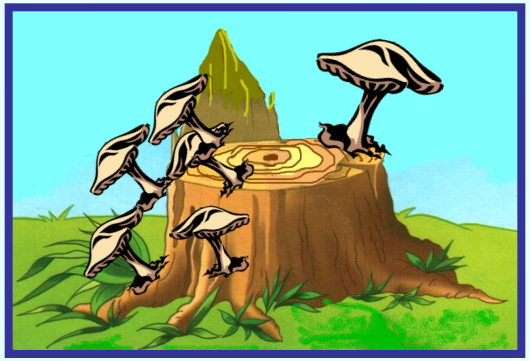

6	
1	5
2	4
3	3
4	2
5	1

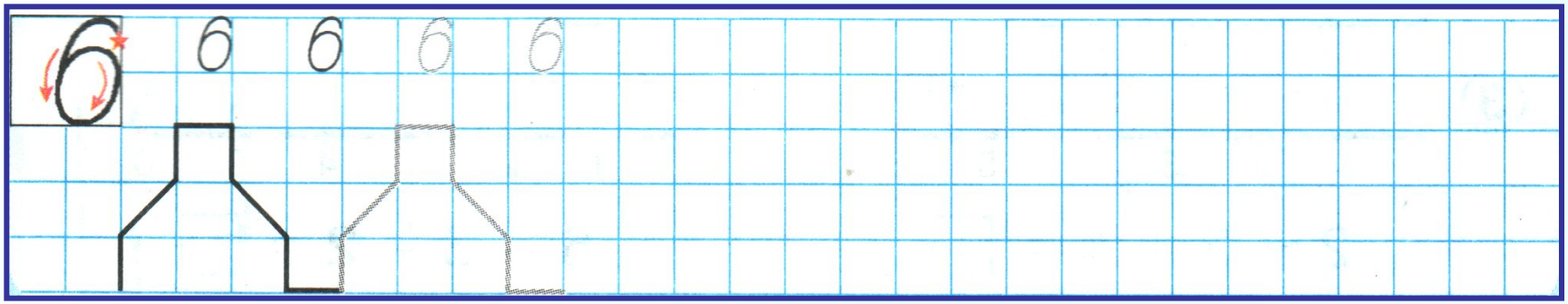

4 Выполни действия и найди в каждом равенстве части и целое:

а) 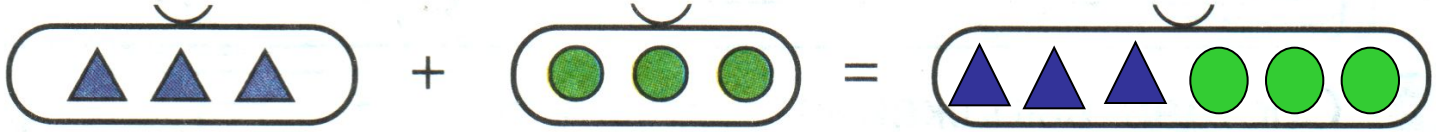

3 + 3 = 6

б) 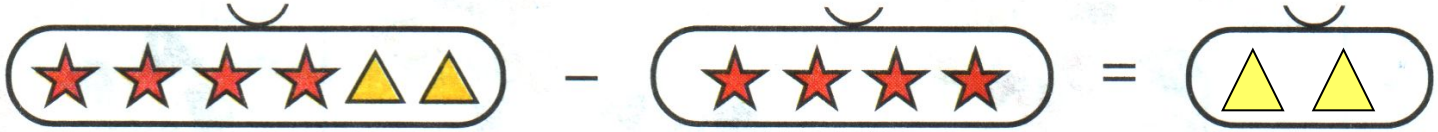

6 – 4 = 1

в) 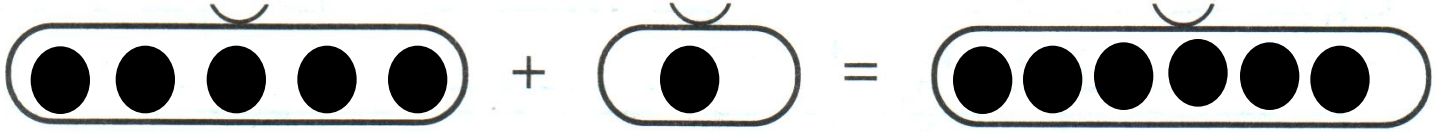

5 + 1 = 6

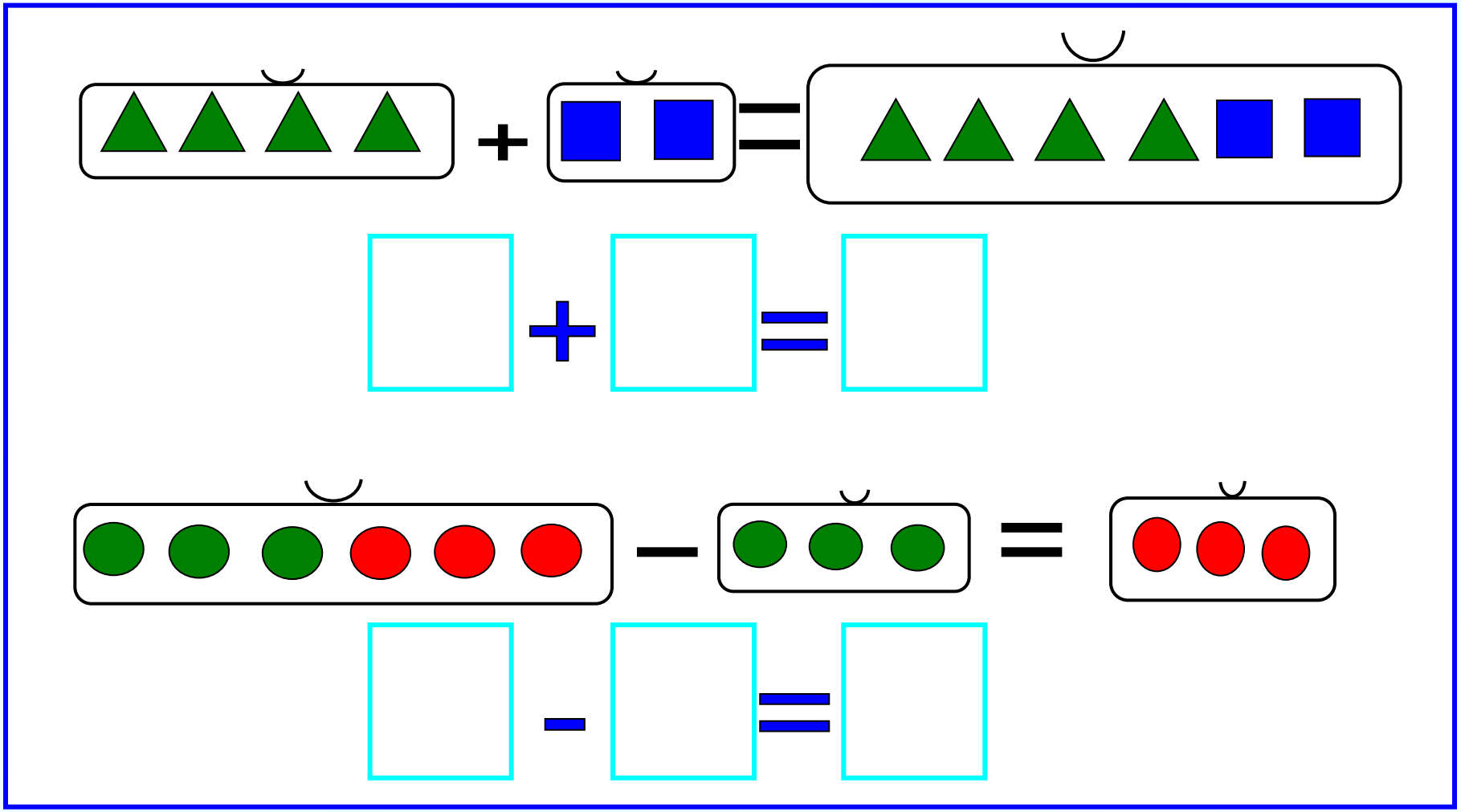

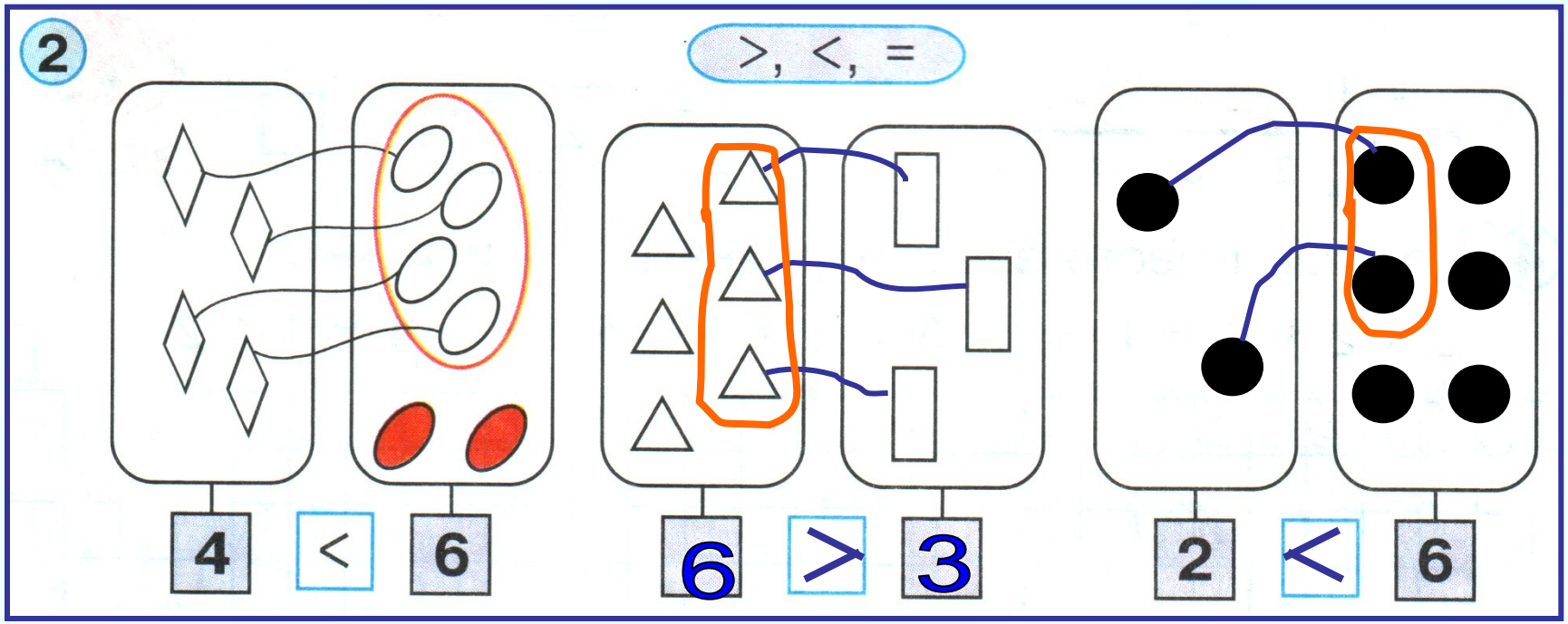
2
>, <, =
4
<
6
6
>
3
2
<
6

6

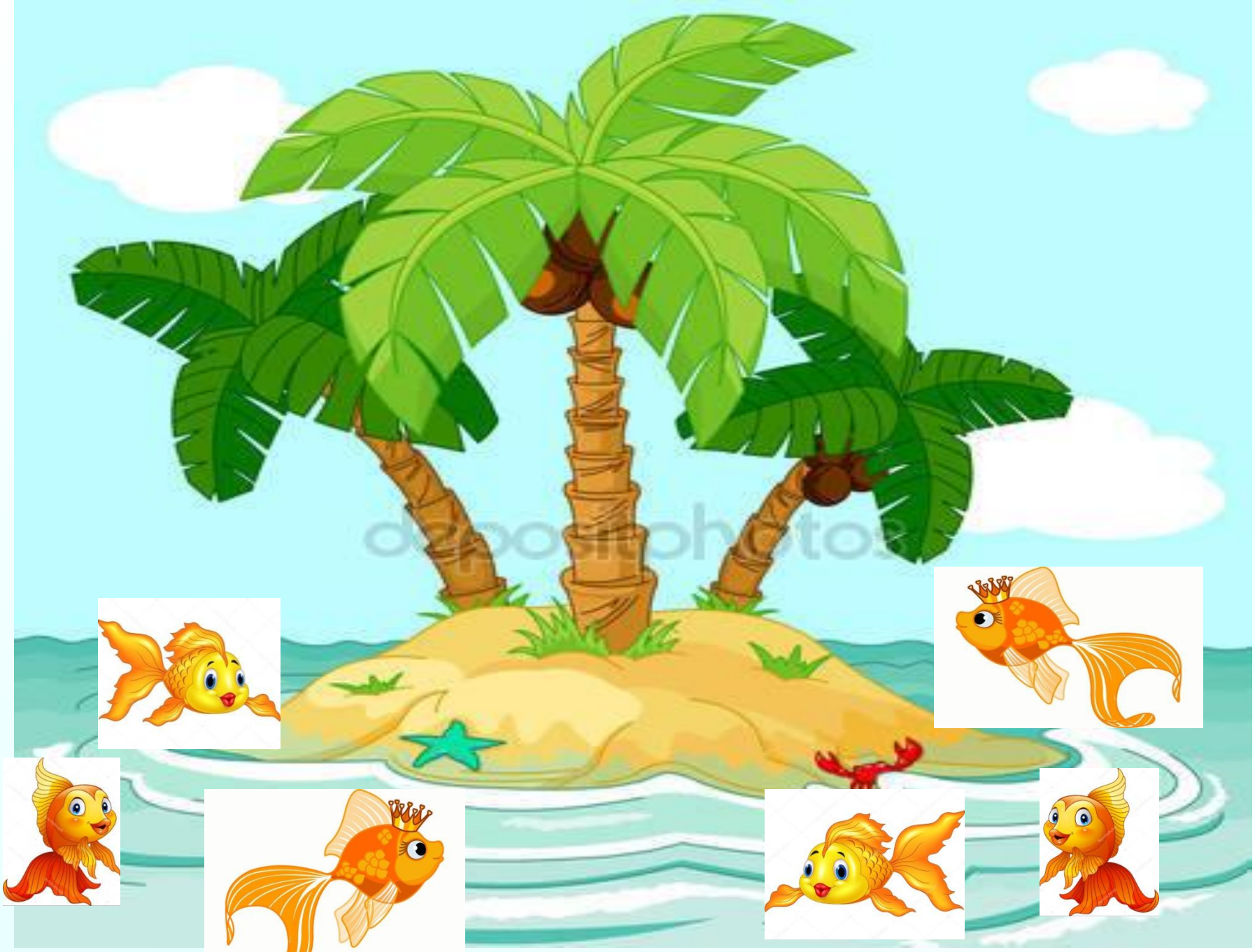

1	5
2	4
3	3
4	2
5	1

depositphotos

РЕФЛЕКСИЯ

Что нового вы узнали?
Какие задания вам понравились больше?
Какие задания были для вас самыми трудными?

Оцените себя.

У меня все получилось.
Я хорошо отвечал.
Я правильно выполнил все задания.
А у кого грустное настроение? Почему?
У меня не все получилось.
Я не смог выполнить все задания правильно.

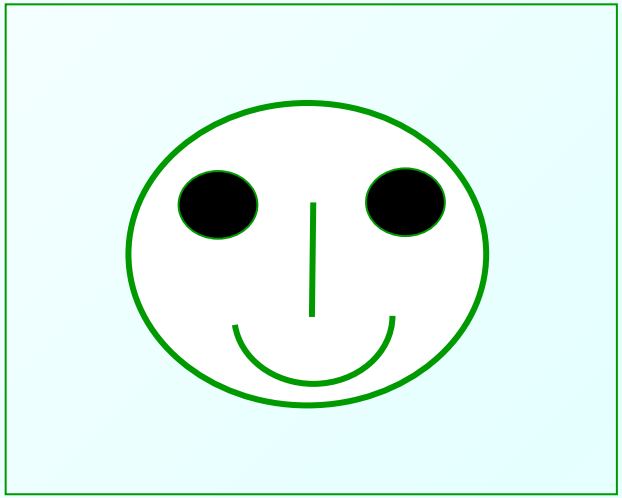

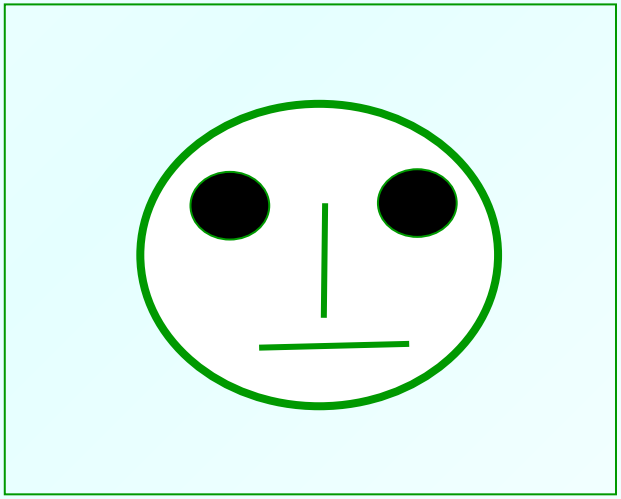