# Урок математики по теме:

# «Квадрат»

**2 класс**

Программа «Школа России»

Учитель:Землянухина А.А.

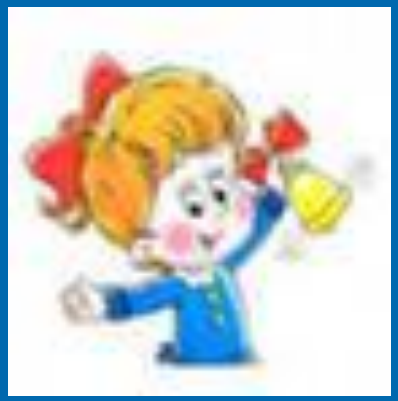

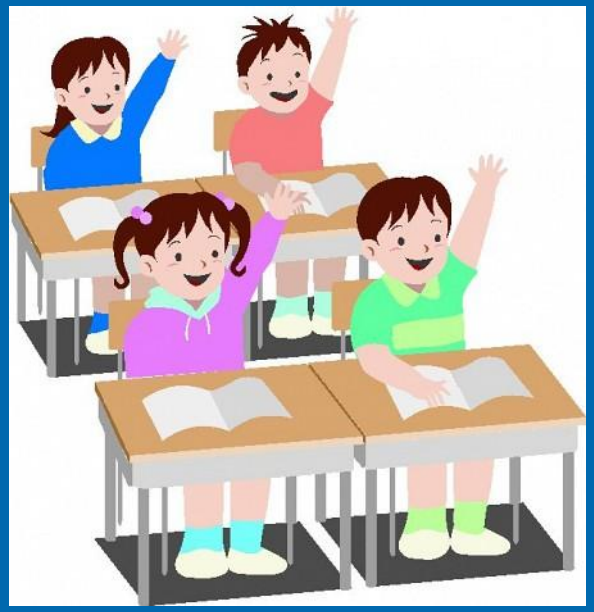

Вот звонок нам дал сигнал,
Поработать час настал.
Время зря мы не теряем
И работать начинаем.

# Надеюсь, у вас хорошее настроение?

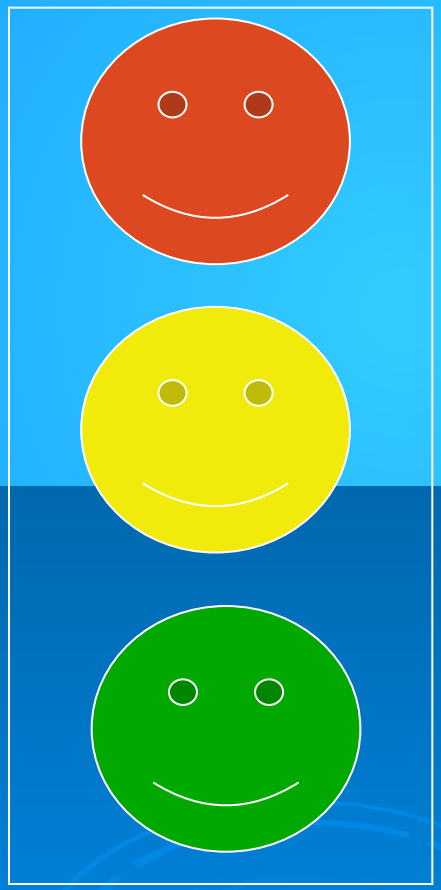

# Устный счёт

20 - 4

+ 3

- 9

+ 52

- 60

+ 38

17 - 9

+ 70

- 30

+ 2

- 3

- 40

# Устный счёт

20 - 4

+ 3

- 9

+ 52

- 60

+ 38

40

17 - 9

+ 70

- 30

+ 2

- 3

- 40

7

# Логическая задача

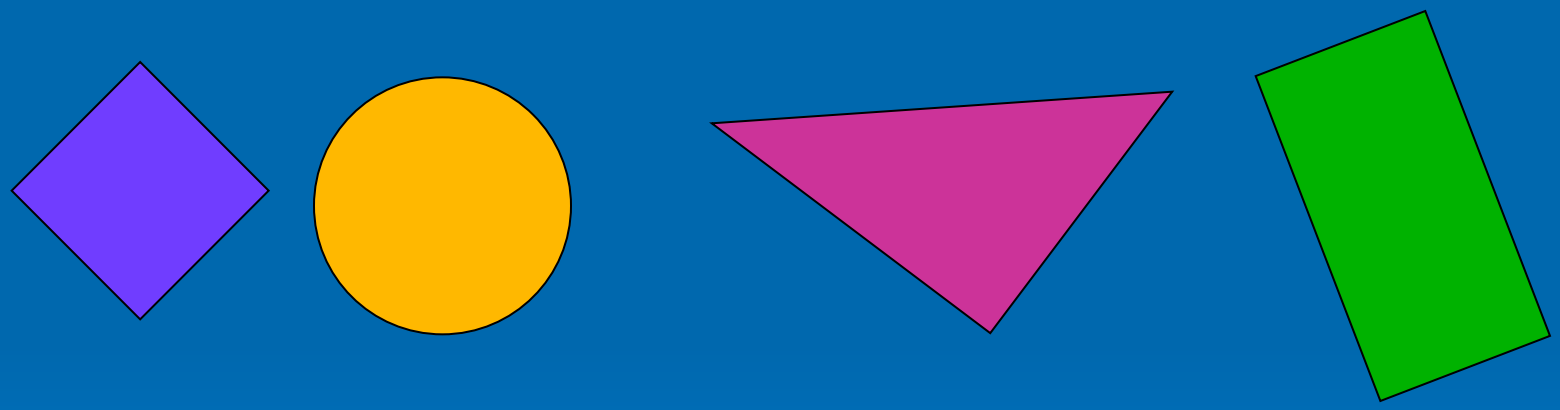

Ученики «лесной школы» Белка, Ёж, Лиса и Заяц начертили такие фигуры, по одной фигуре каждый.

Ёж не стал чертить многоугольник, Заяц не выбрал треугольник, а Лиса начертила такой прямоугольник, у которого есть и своё название. Какую фигуру начертила Белочка?

# Логическая задача

Лиса

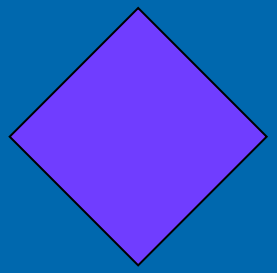

Ёж

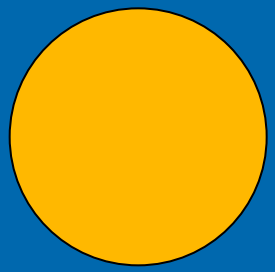

Белка

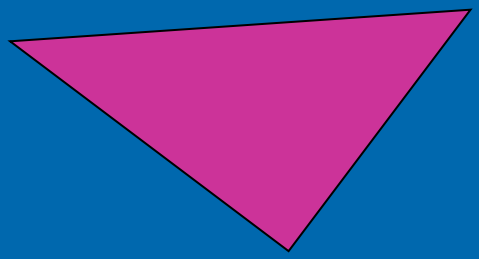

Заяц

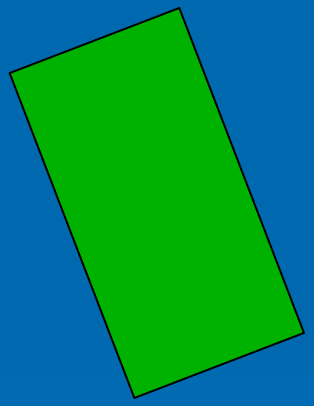

# Автомобили

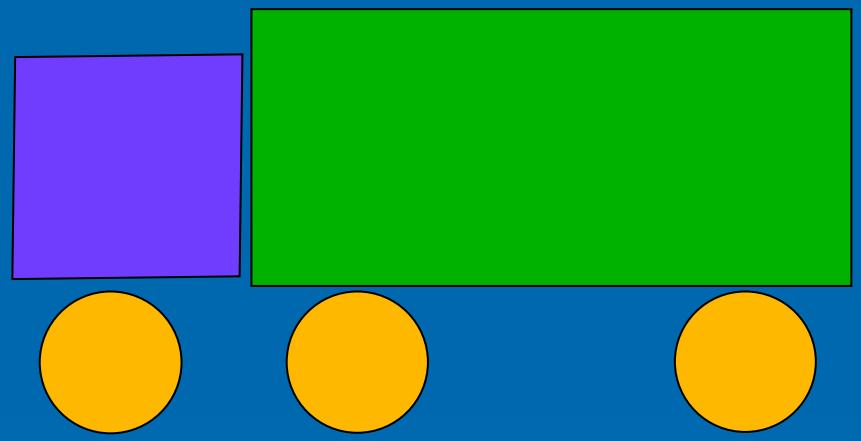

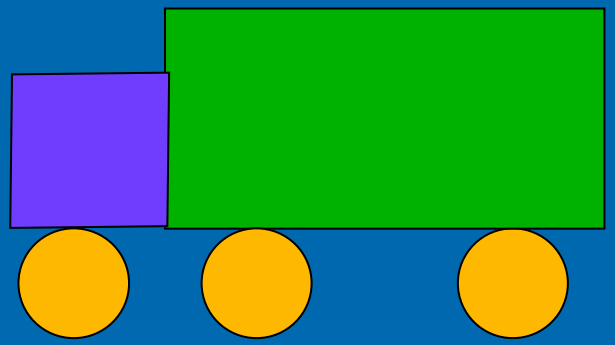

# Тема урока

*Он давно знакомый мой.*
*Каждый угол в нем знаком.*
*Все четыре стороны*
*Одинаковой длины.*
*Вам его представить рад.*
*Как зовут его? …*

# Тема урока

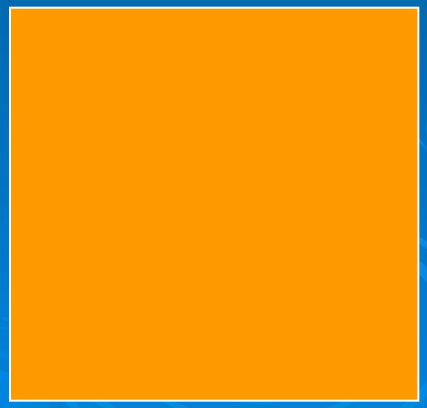

*Он давно знакомый мой.*
*Каждый угол в нём знаком.*
*Все четыре стороны*
*Одинаковой длины.*
*Вам его представить рад.*
*Как зовут его? …* (КВАДРАТ)

# Тема урока: «Квадрат».

## Цели и задачи:

1. Познакомиться со свойствами квадрата.

2. Научиться чертить квадрат и решать задачи на нахождение периметра квадрата.
3. Закрепить вычислительные навыки.

# Квадрат и его свойства

# Сказка «Родственники»

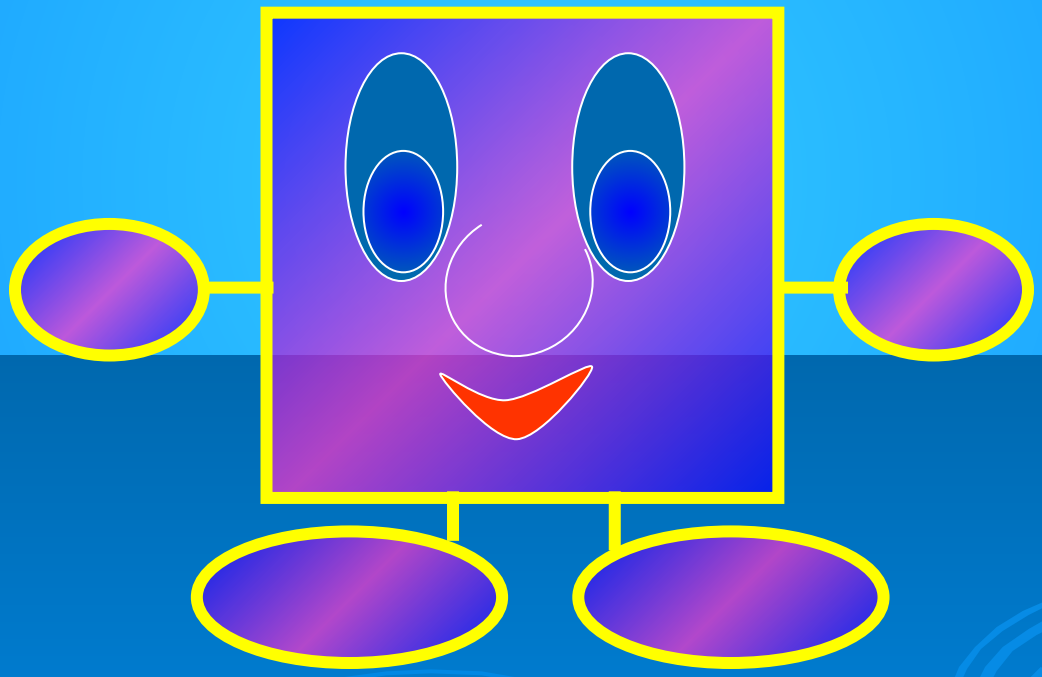

# Сказка «Родственники»

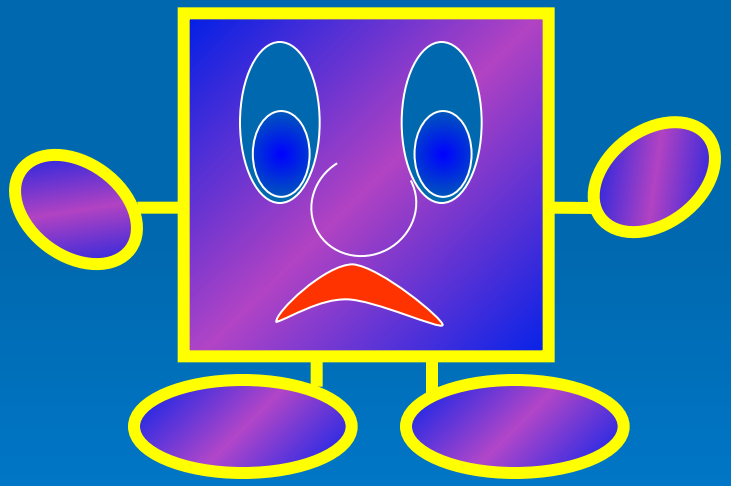

# Сказка «Родственники»

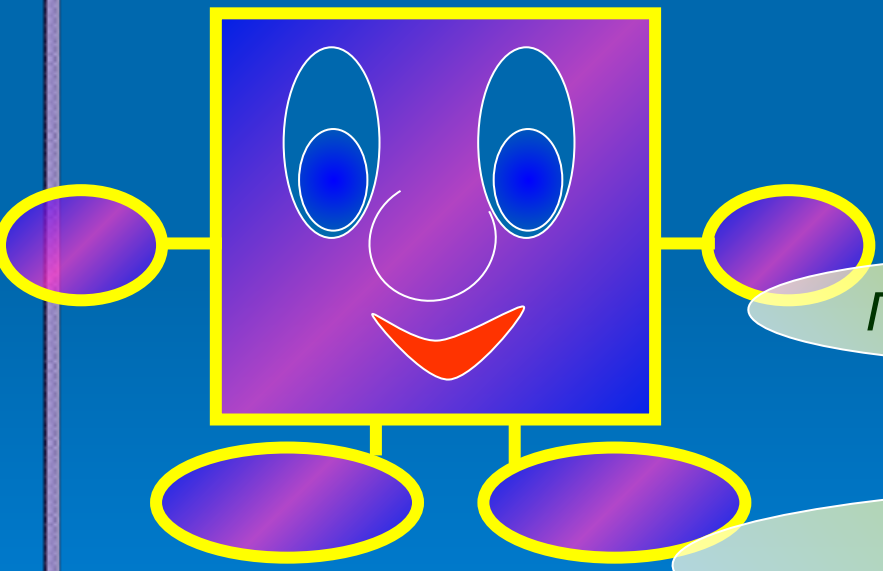

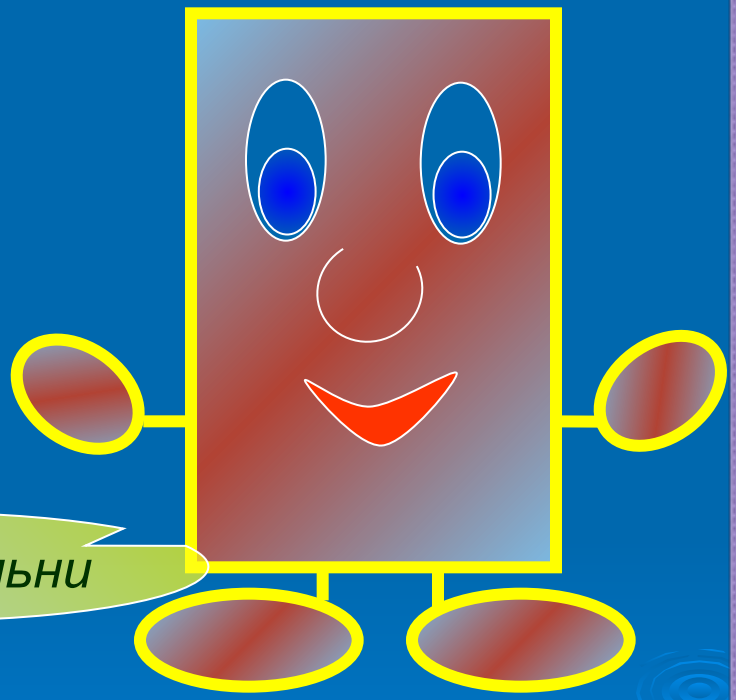

*Прямоугольник*

*А мы не родственники с тобой?*

# Сказка «Родственники»

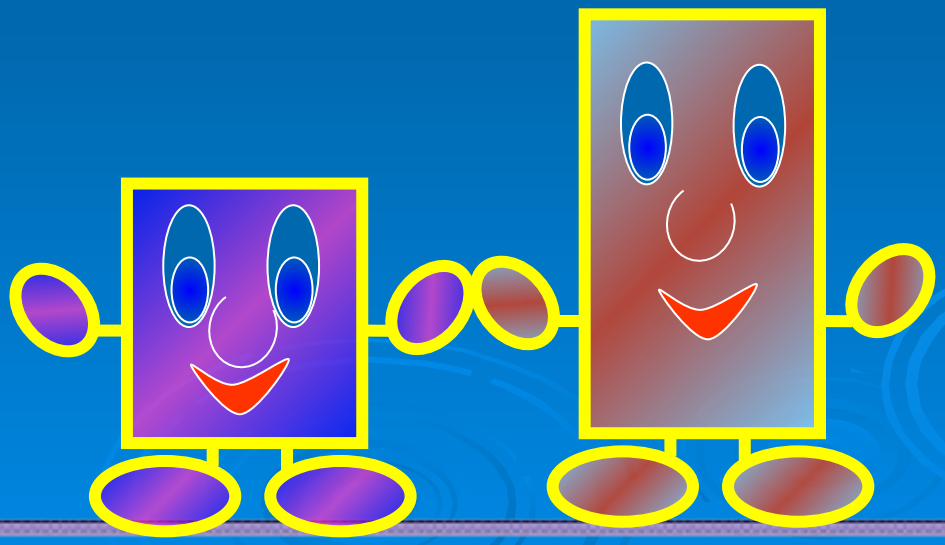

*Стали они искать, и нашли у себя четыре признака сходства.*

1. *4 угла.*
2. *Все углы прямые.*
3. *4 стороны.*
4. *Противоположные стороны фигур равны.*

# Кто ремонтирует автомобили?

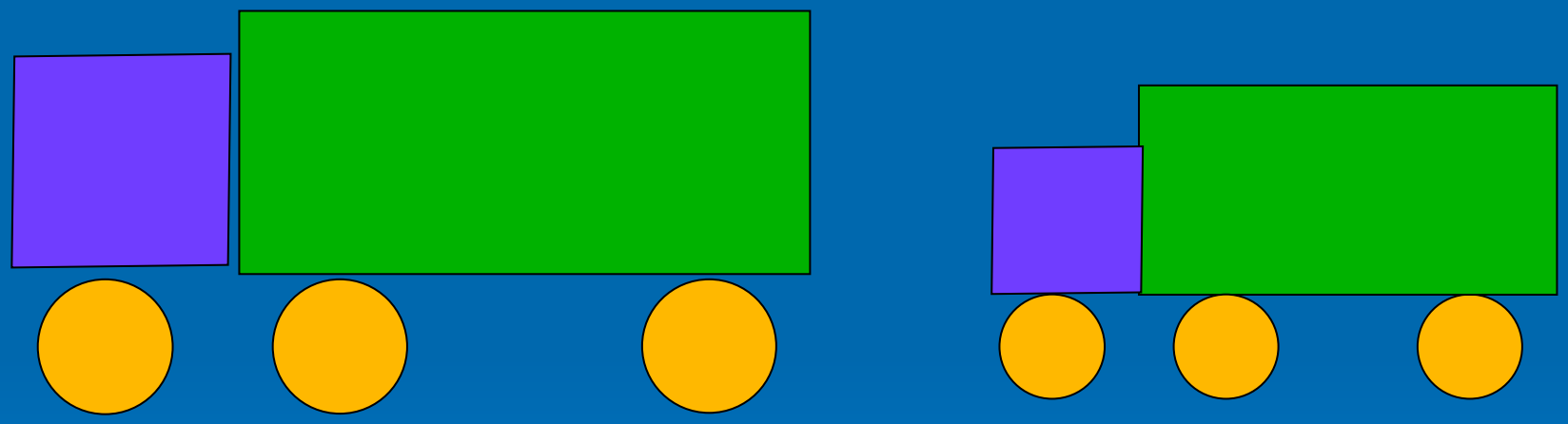

Автослесари

# Периметр квадрата

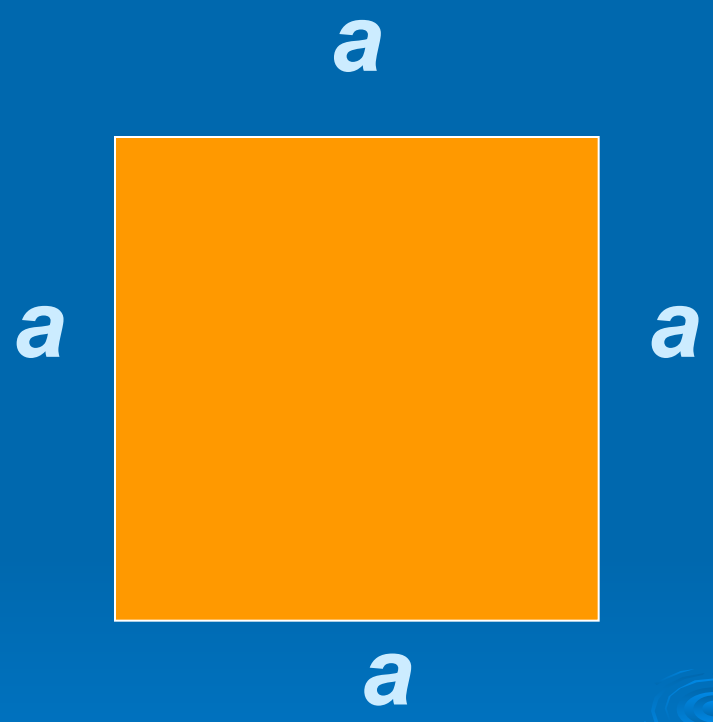


$$P = a + a + a + a$$

# Периметр квадрата

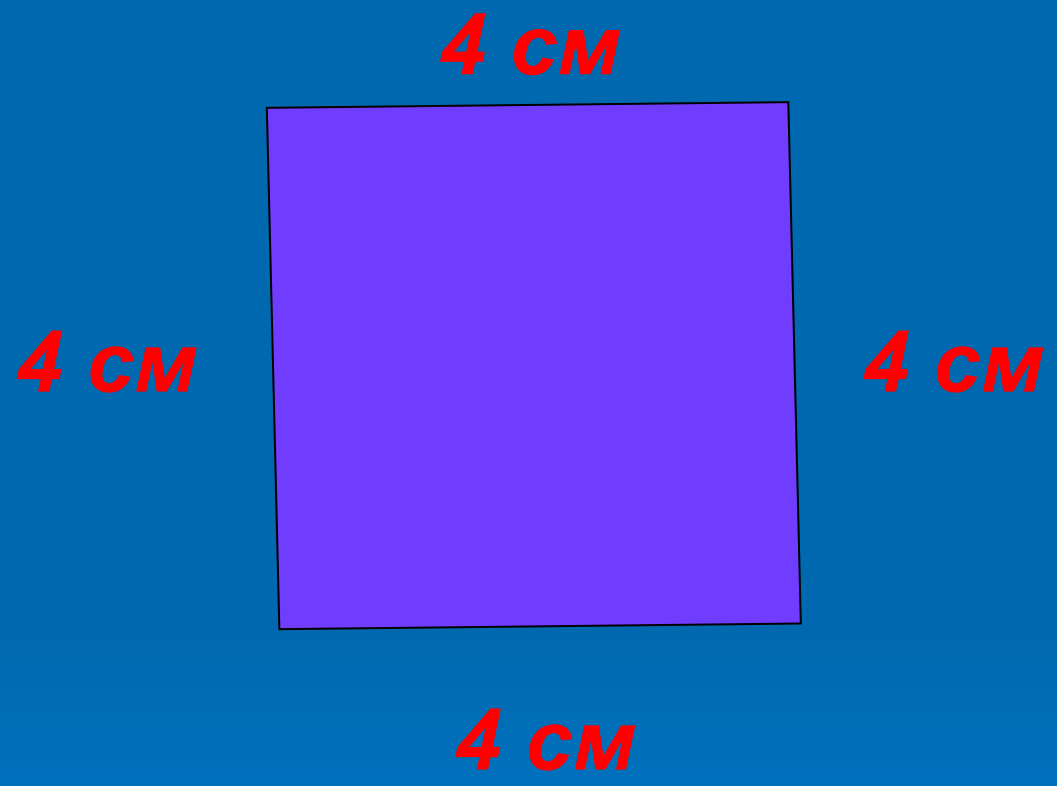


***a = 4 см***

***P = 4 + 4 + 4 + 4 = 16(см)***

# Физкультминутка

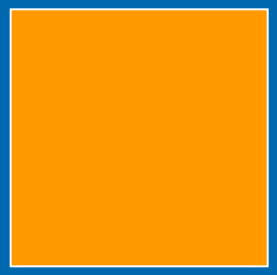

Мы работали отлично,
Отдохнуть не прочь сейчас,
И зарядка к нам привычно
На урок приходит в класс.

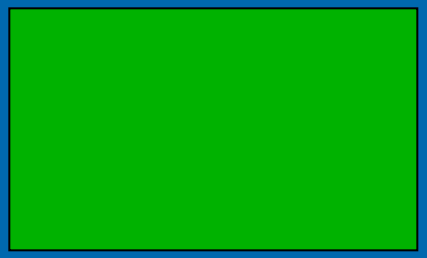

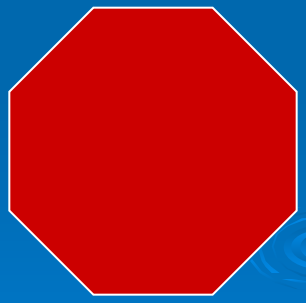

***Квадрат*** – приседаем,
***прямоугольник*** – наклон,
***многоугольник*** – хлопаем в ладоши.

# Работа по учебнику (с. 34)

## Запомни!

***Квадрат* – это прямоугольник, у которого все стороны равны.**

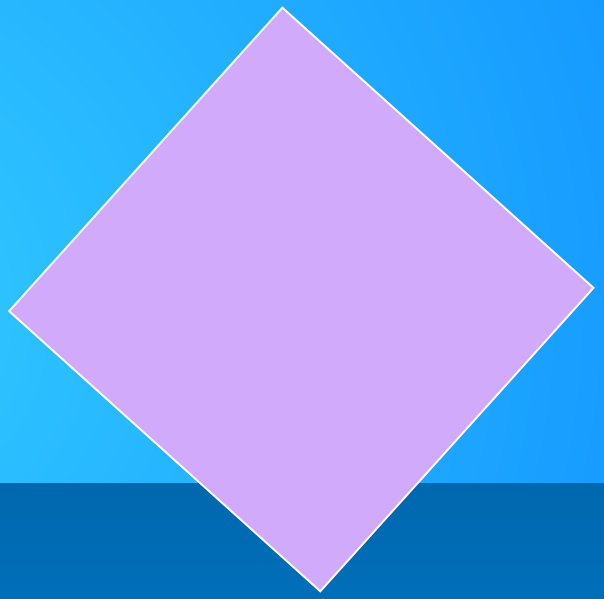

Многоугольник

Четырехугольник

Прямоугольник

Квадрат

# Задание на смекалку

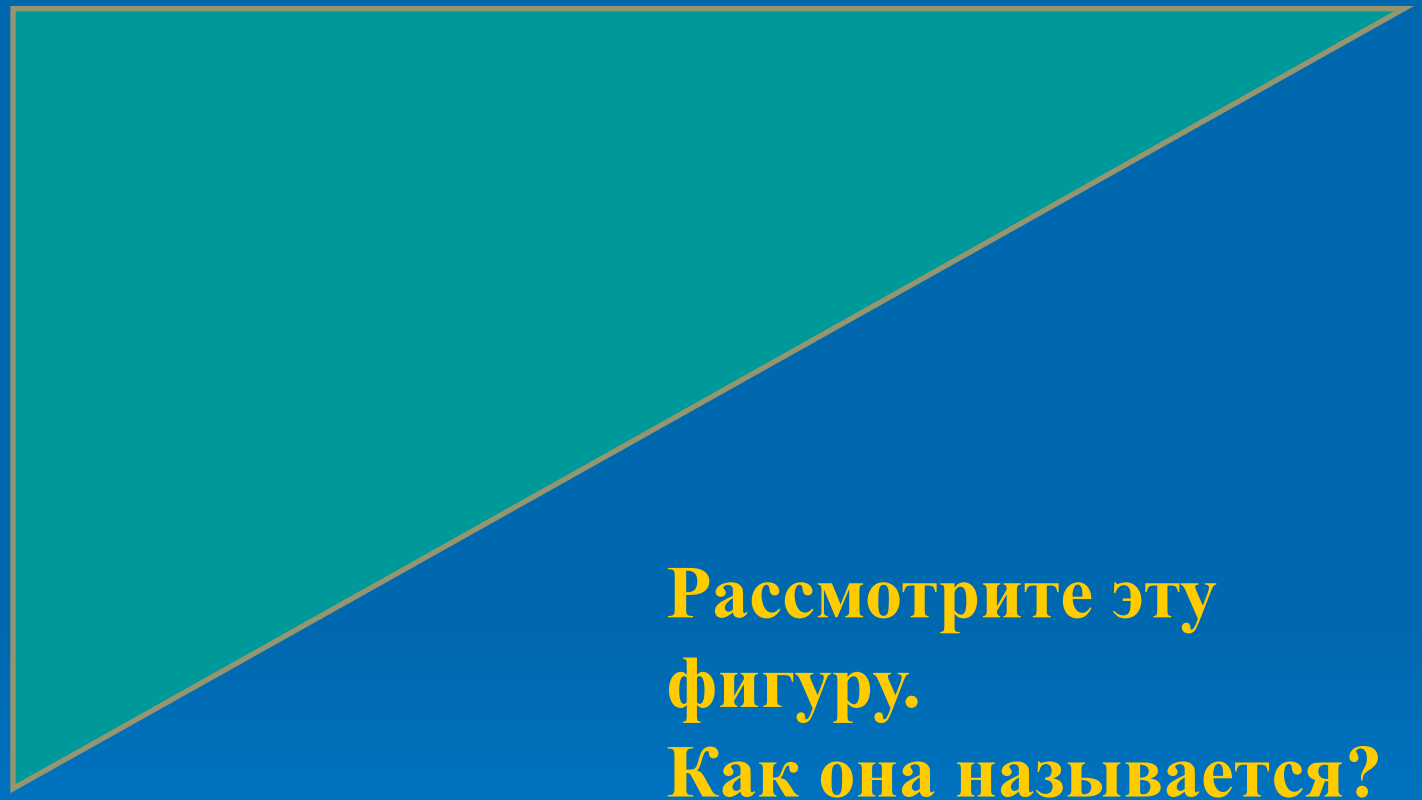

**Рассмотрите эту фигуру.**
**Как она называется?**

**Подумайте, как из этой фигуры при помощи одного разреза сложить квадрат?**

# Решение задачи на смекалку

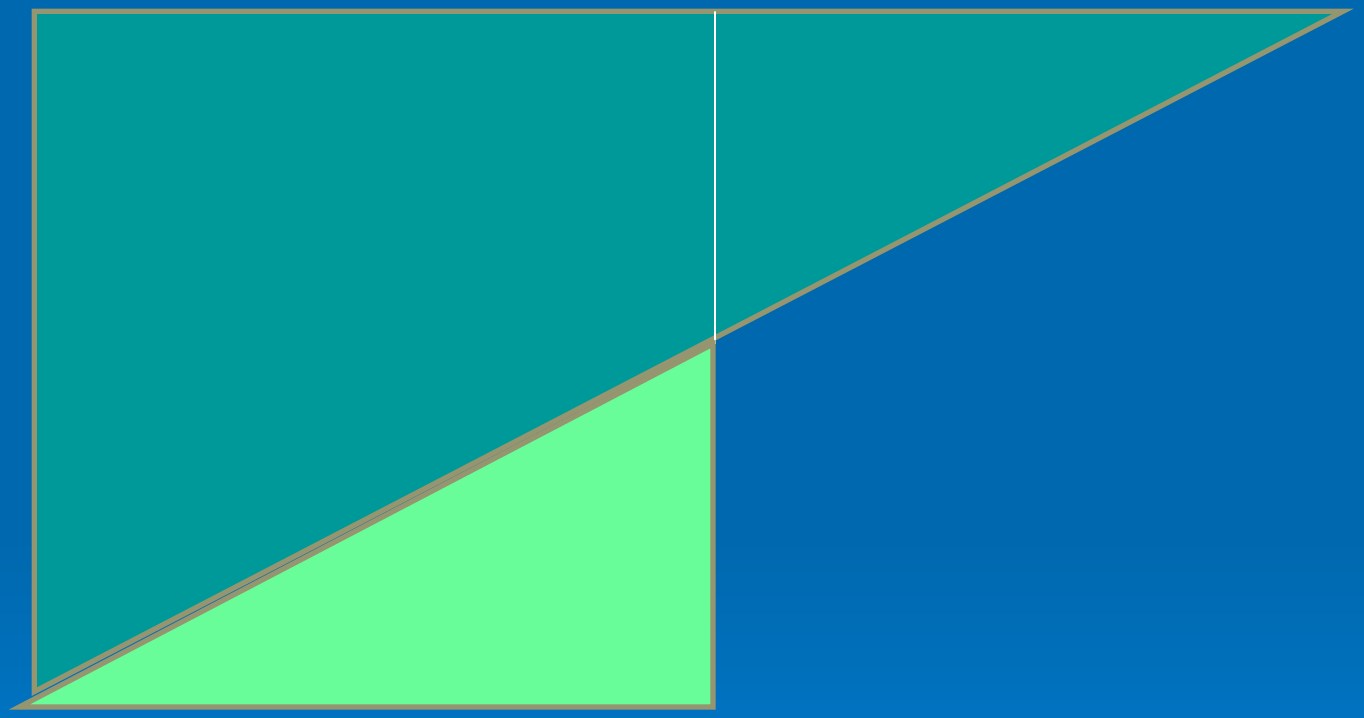

# Рефлексия

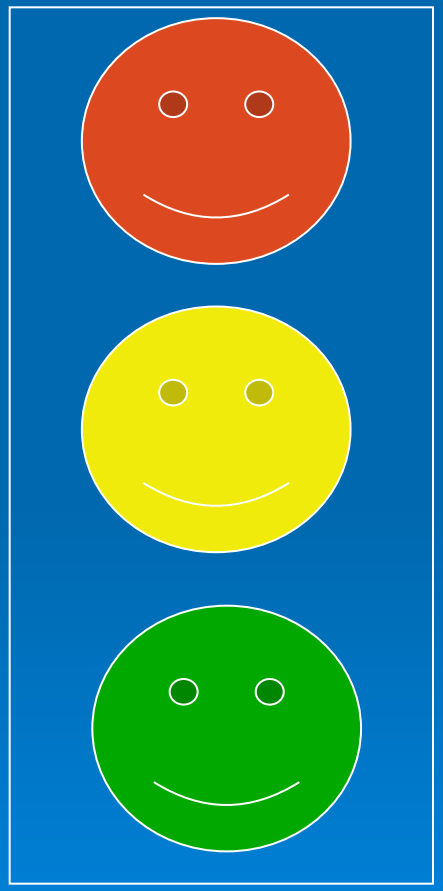

**Оцените свою работу на уроке.**

# Подведение итогов.

1. Любой квадрат – это прямоугольник.
2. Любой прямоугольник – это квадрат.
3. Любой четырёхугольник – это многоугольник.

**Домашнее задание**

Учебник: № 4 (с. 34).

Молодцы!

Спасибо за работу!