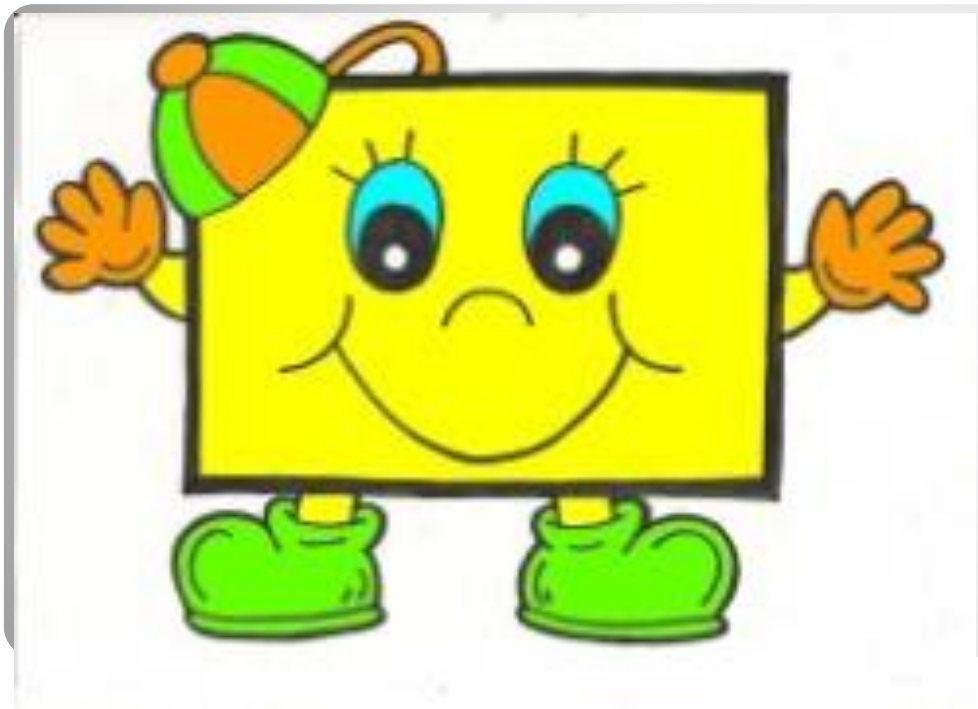

Квадрат и прямоугольник

УРОК МАТЕМАТИКИ 2 КЛАСС
УМК «ПНШ»

УЧИТЕЛЬ МБОУ «СОШ№44»
МАМАЕВА ТАТЬЯНА НИКОЛАЕВНА

В субботу и воскресенье Оля гостит у бабушки, а в остальные дни недели живёт дома. Сколько дней в неделю Оля живёт дома?

Учительница пишет на доске числа в таком порядке: 5, 10, 15, 20,… Какие следующие три числа она должна записать?

Найдите значения выражений и расположите их в порядке убывания

18 +42 =

42+ 28 =

35+ 63 =

30- 12=

60- 25 =

47+ 53 =

КОД К СЛОВУ:

60	35	28	18	70	100
Г	У	Р	Ы	И	Ф

Проверка правильности ответов:

ФИГУРЫ

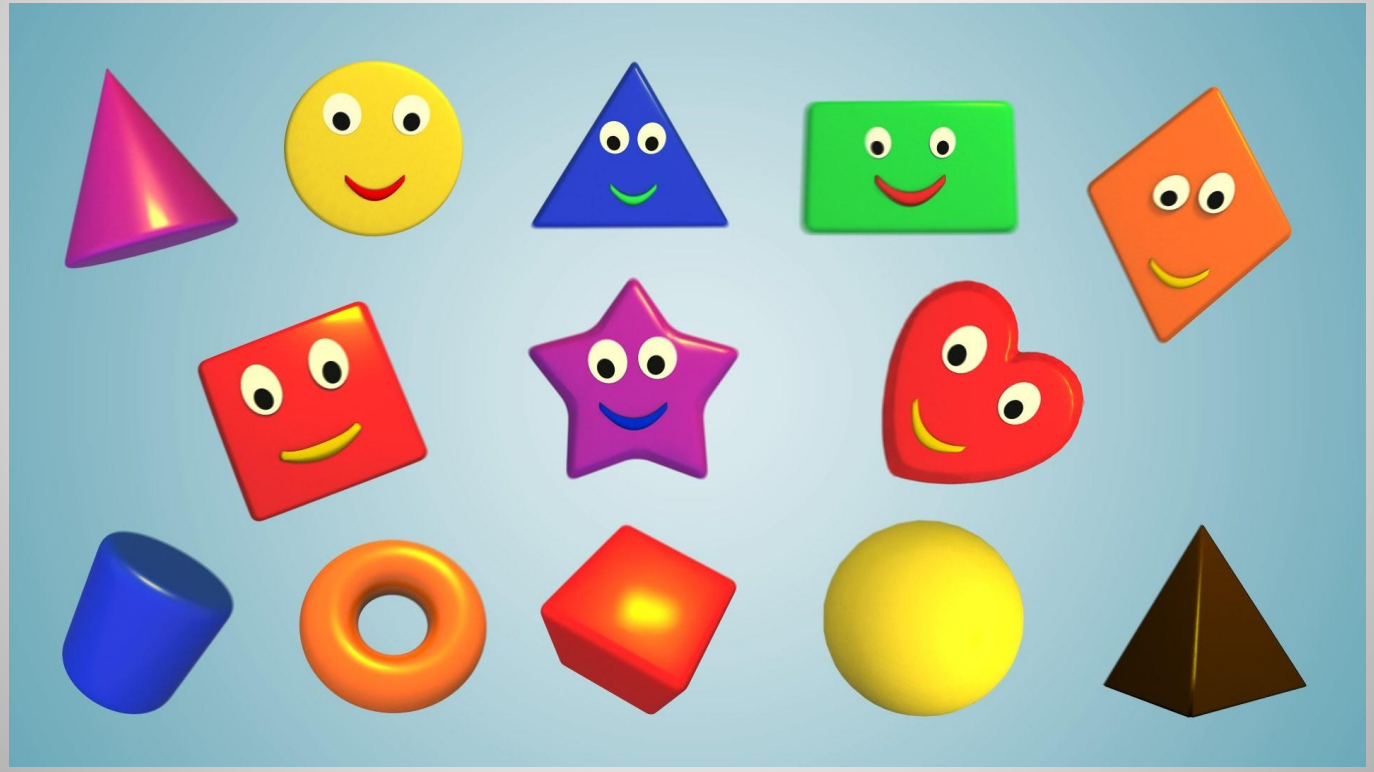

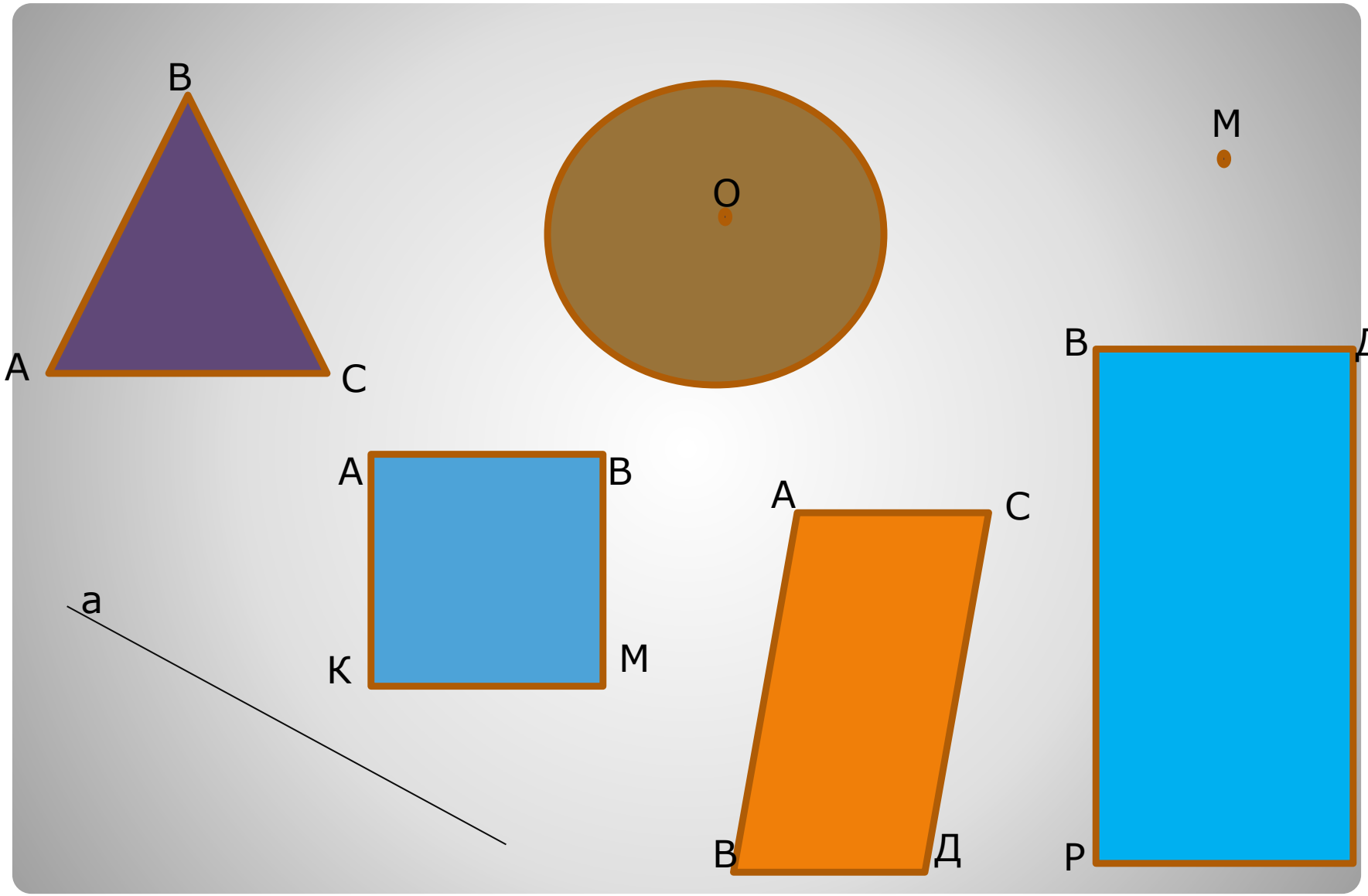
B
A
C
O
M
B
Д
A
B
A
C
a
K
M
B
Д
P
K

ЧЕТЫРЁХУГОЛЬНИКИ

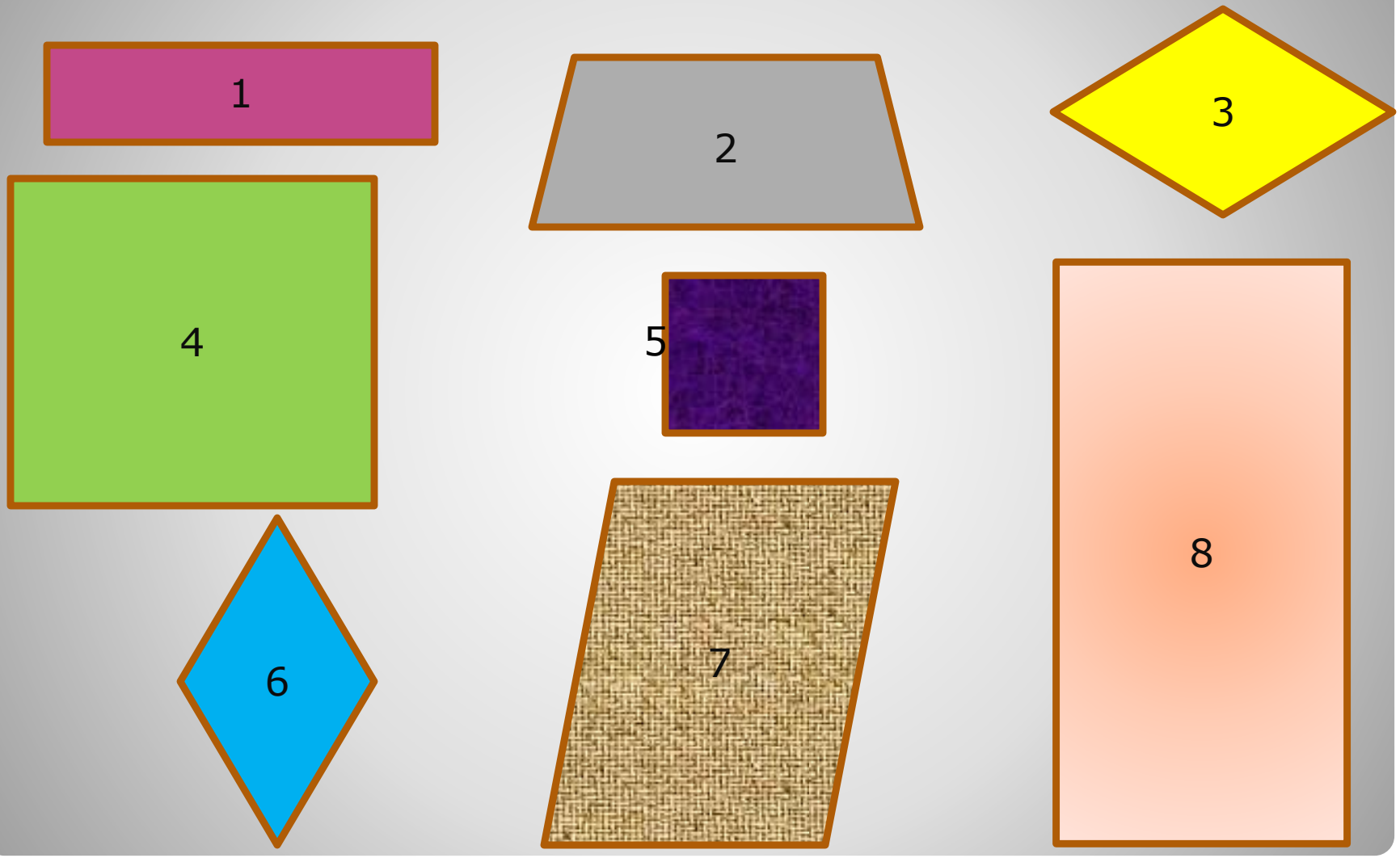

- РАЗДЕЛИ ФИГУРЫ НА ДВЕ ГРУППЫ

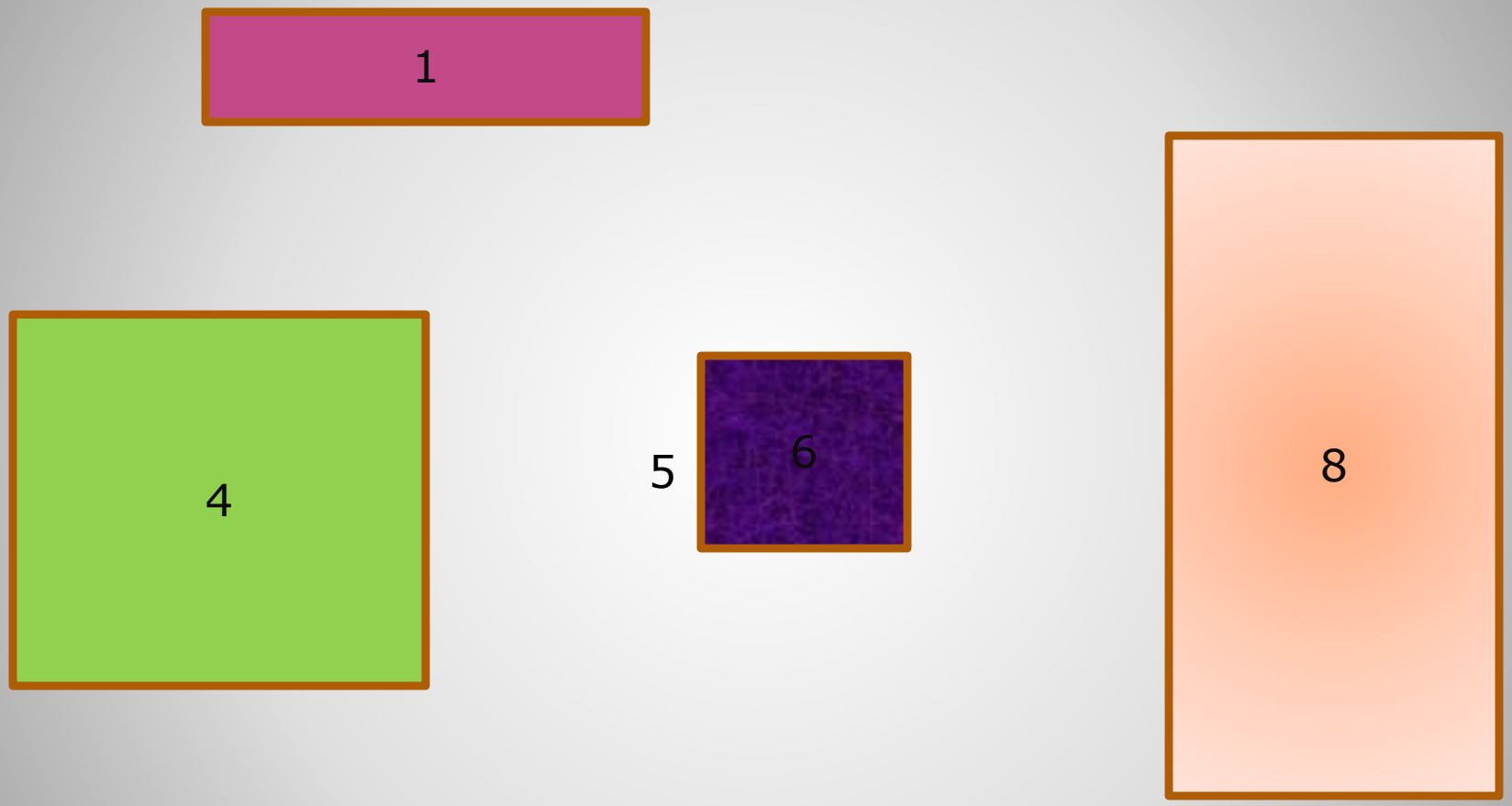

Четырёхугольник, у которого все углы прямые, называется

ПРЯМОУГОЛЬНИКОМ

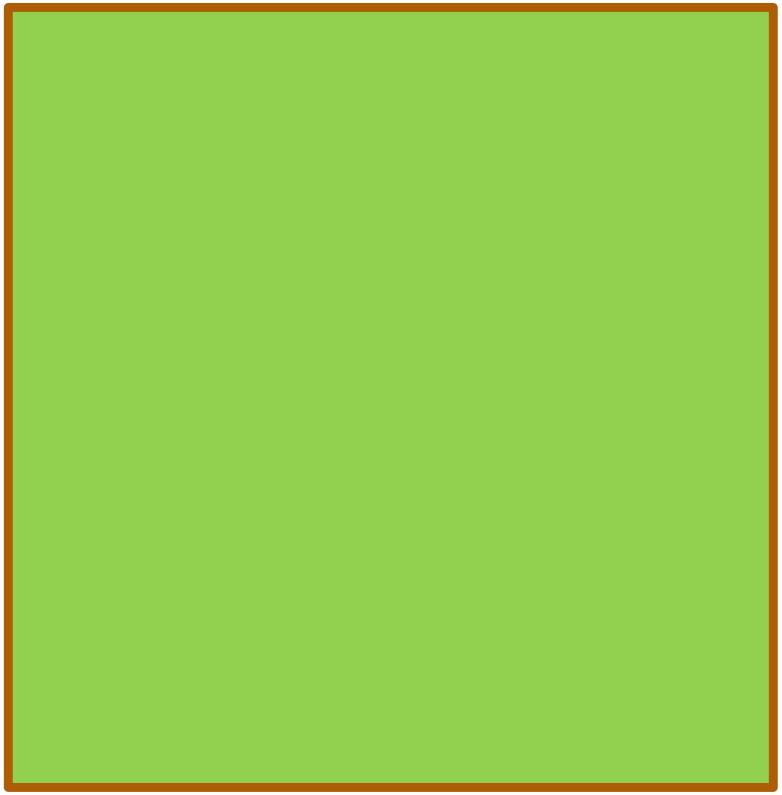

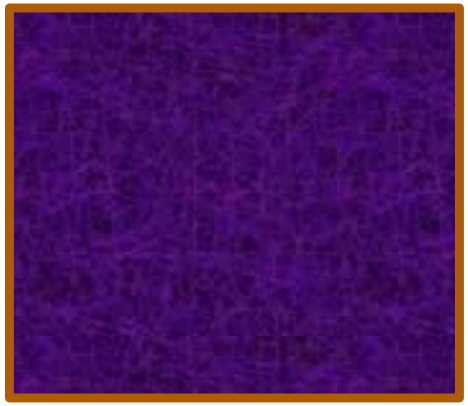

Прямоугольник, у которого все стороны имеют одинаковую длину, называются **КВАДРАТОМ**

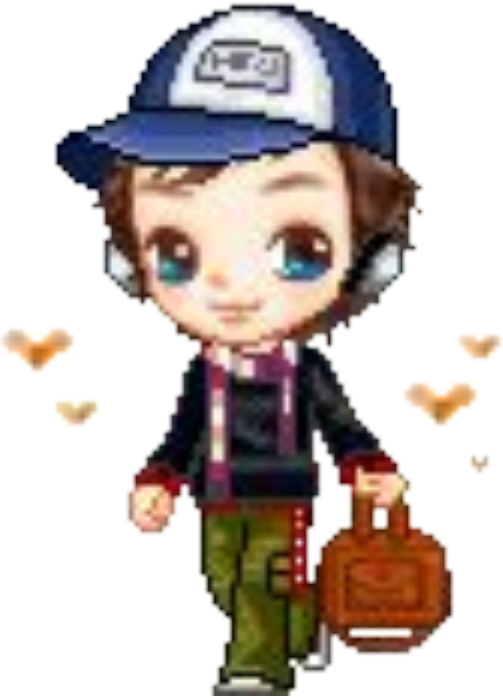

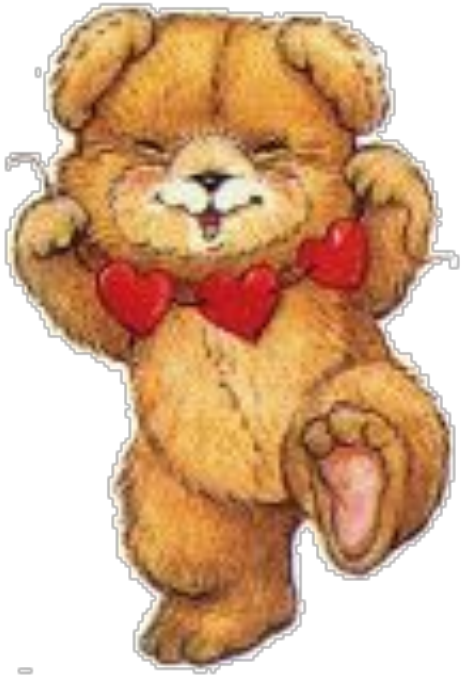

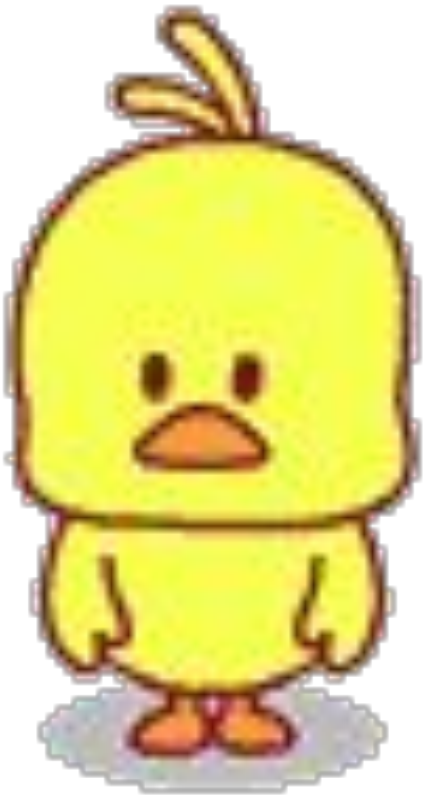

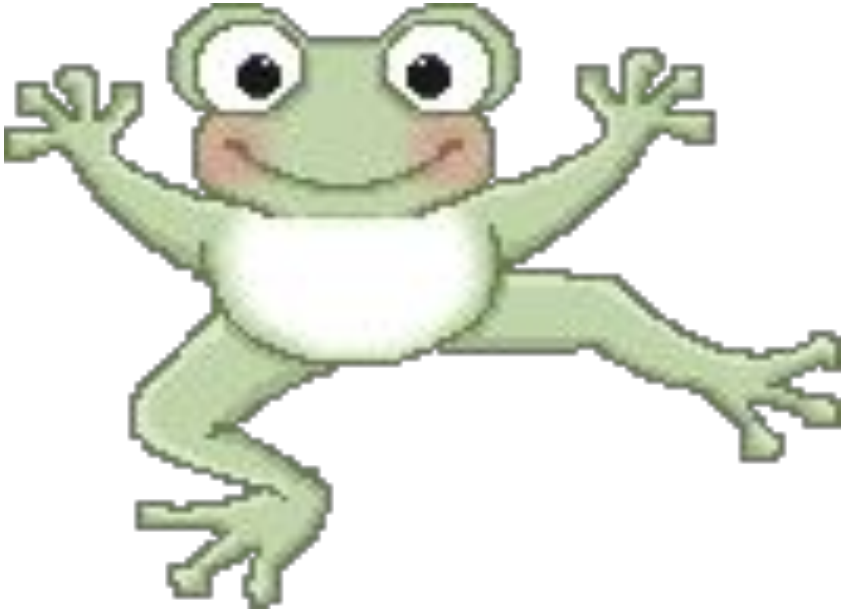

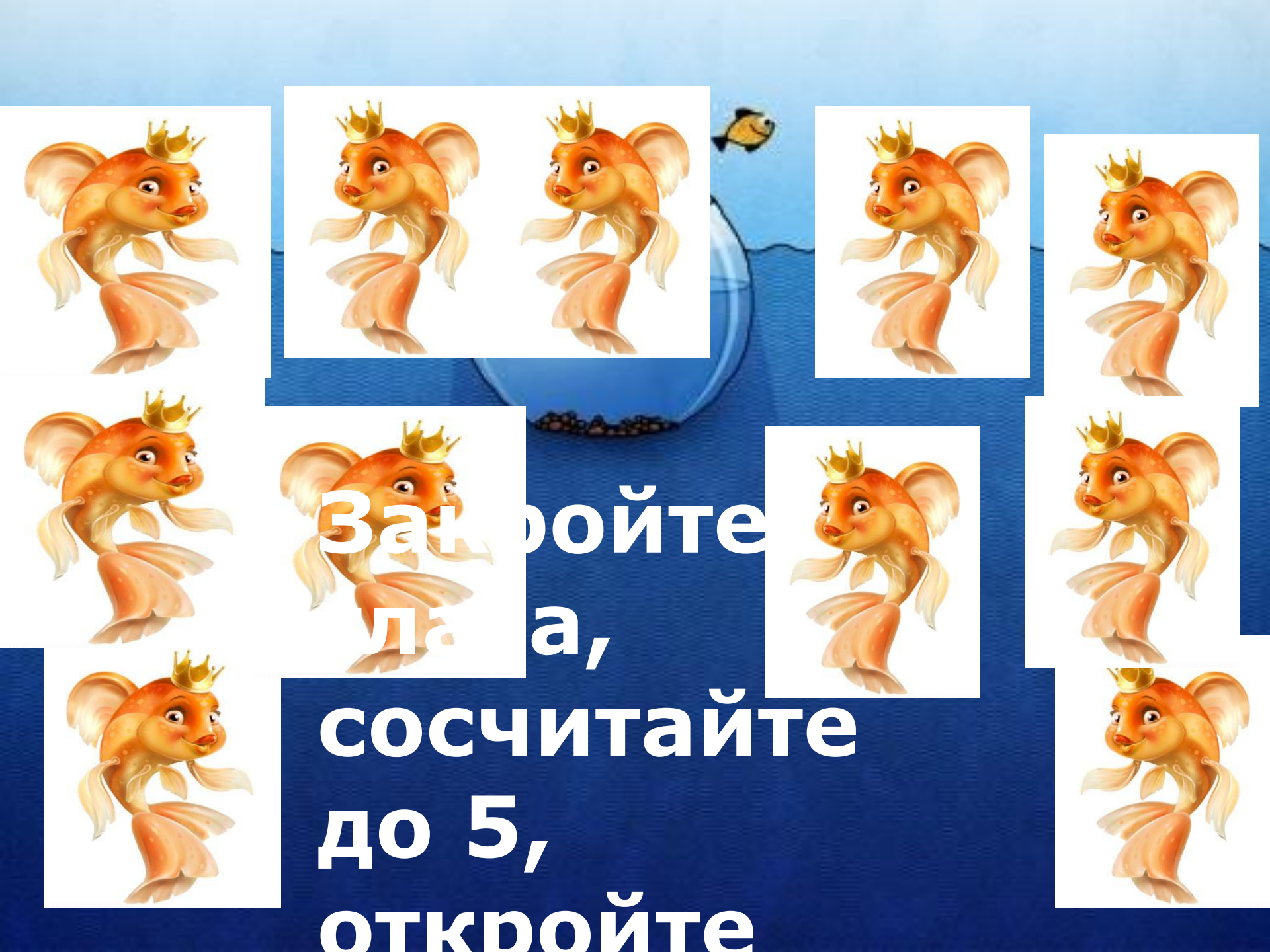
Закройте
глаза,
сосчитайте
до 5,
откройте

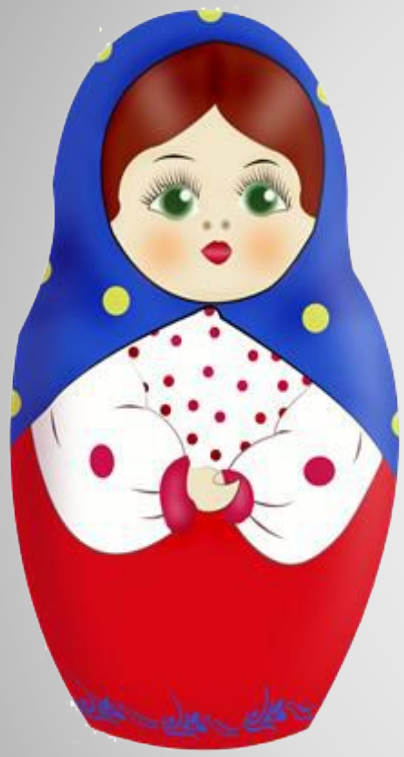

КВАДРАТЫ

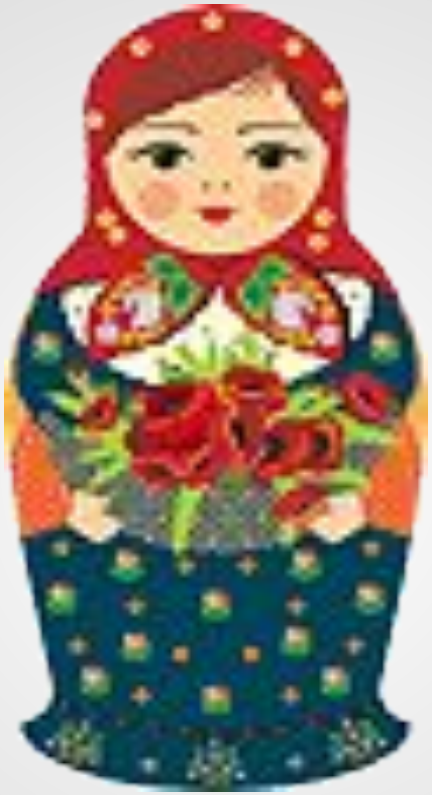

ЧЕТЫРЁХУГОЛЬНИКИ

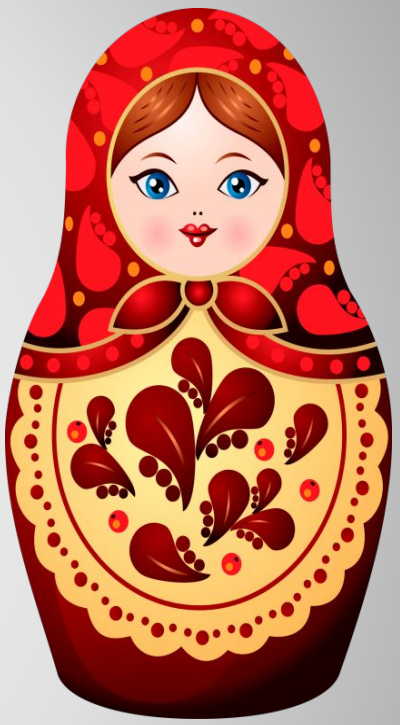

ПРЯМОУГОЛЬНИКИ

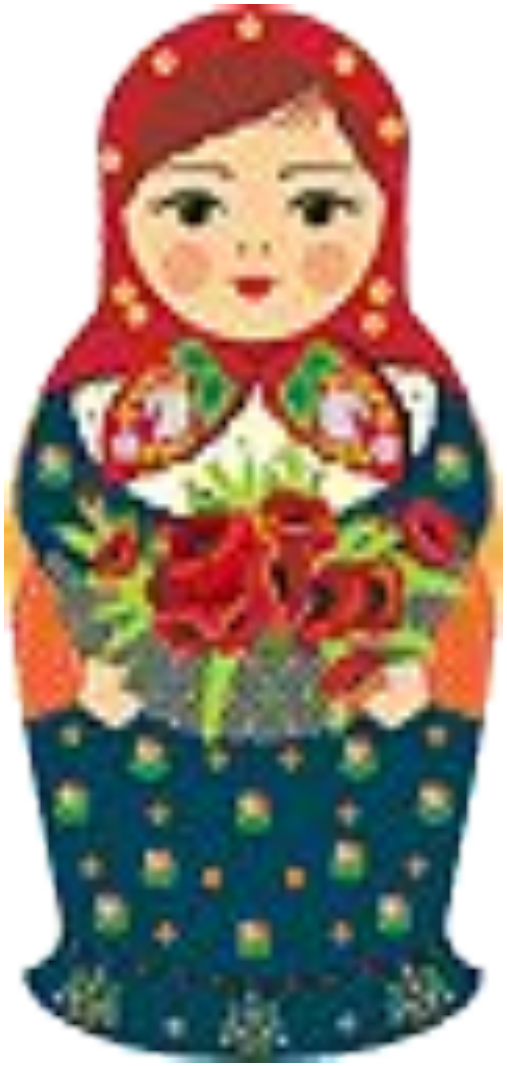

ЧЕТЫРЁХУГОЛЬНИКИ

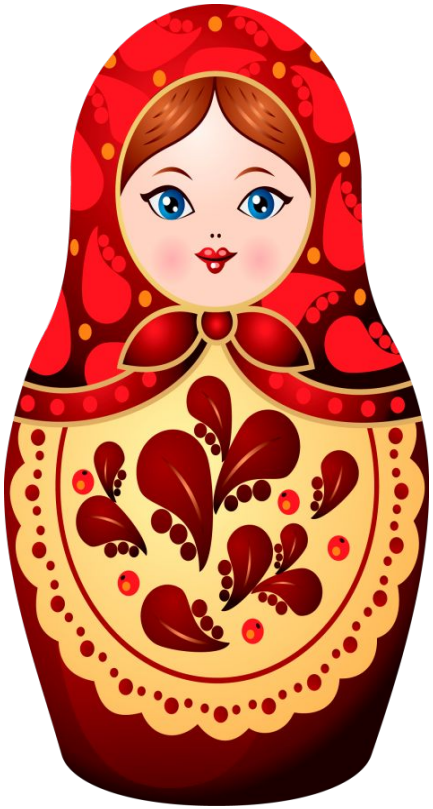

ПРЯМОУГОЛЬНИКИ

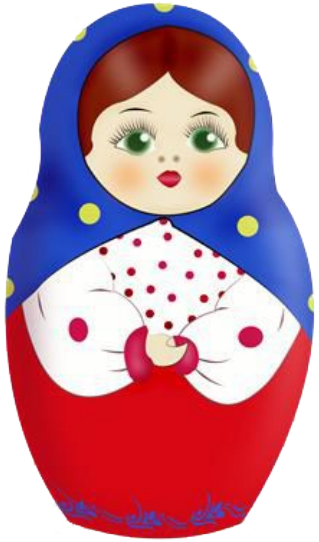

КВАДРАТЫ

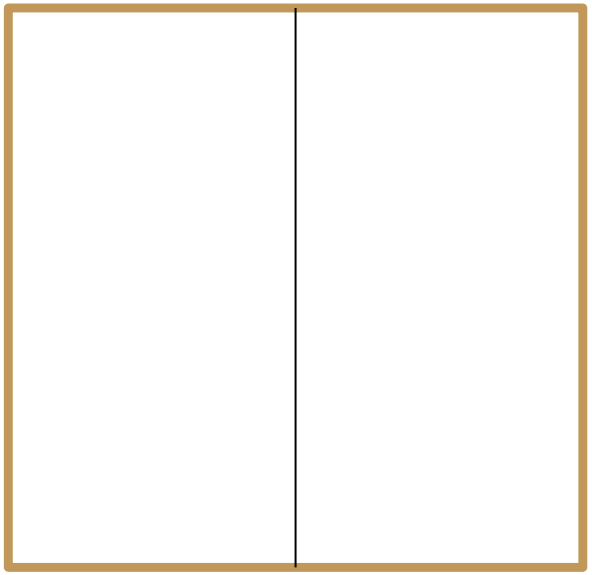

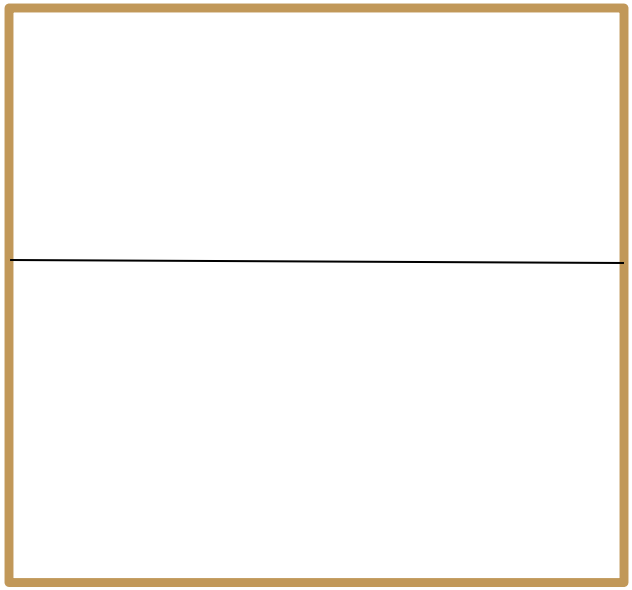

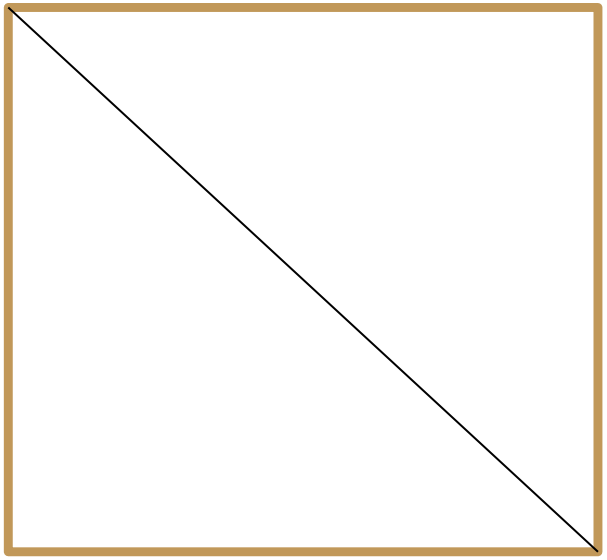

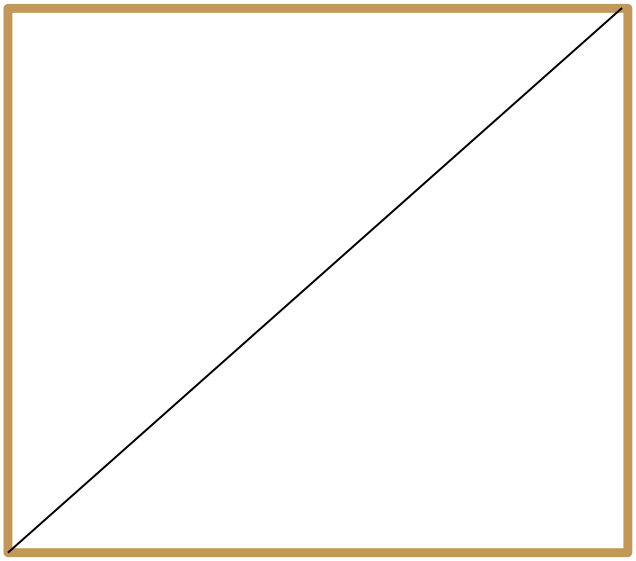

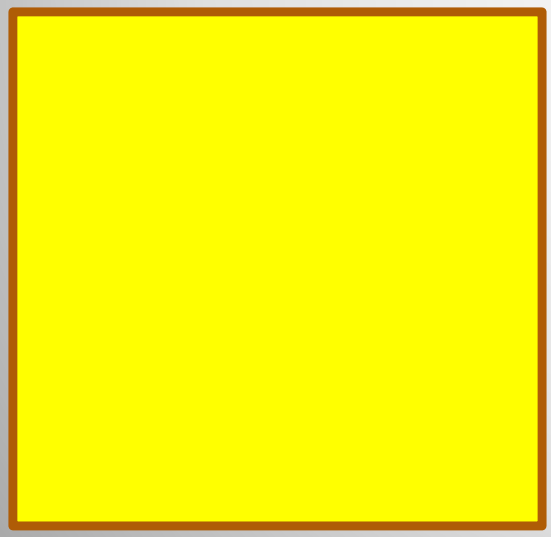

- Чем похожи прямоугольник и квадрат?

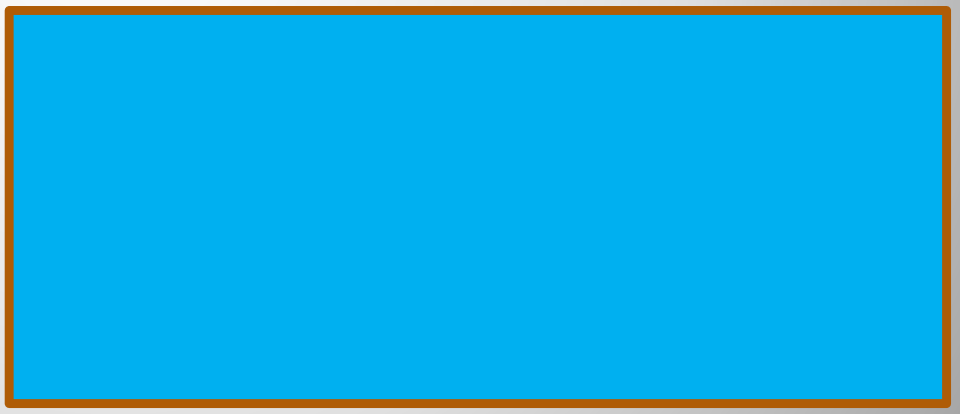

- Чем отличается прямоугольник от квадрата?

Найдите правильное утверждение:

любой квадрат прямоугольник

любой прямоугольник квадрат

Молодцы!

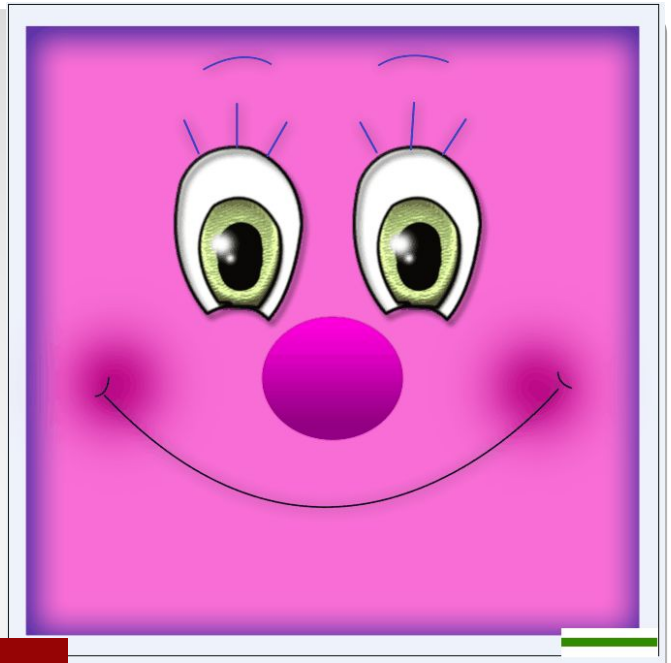

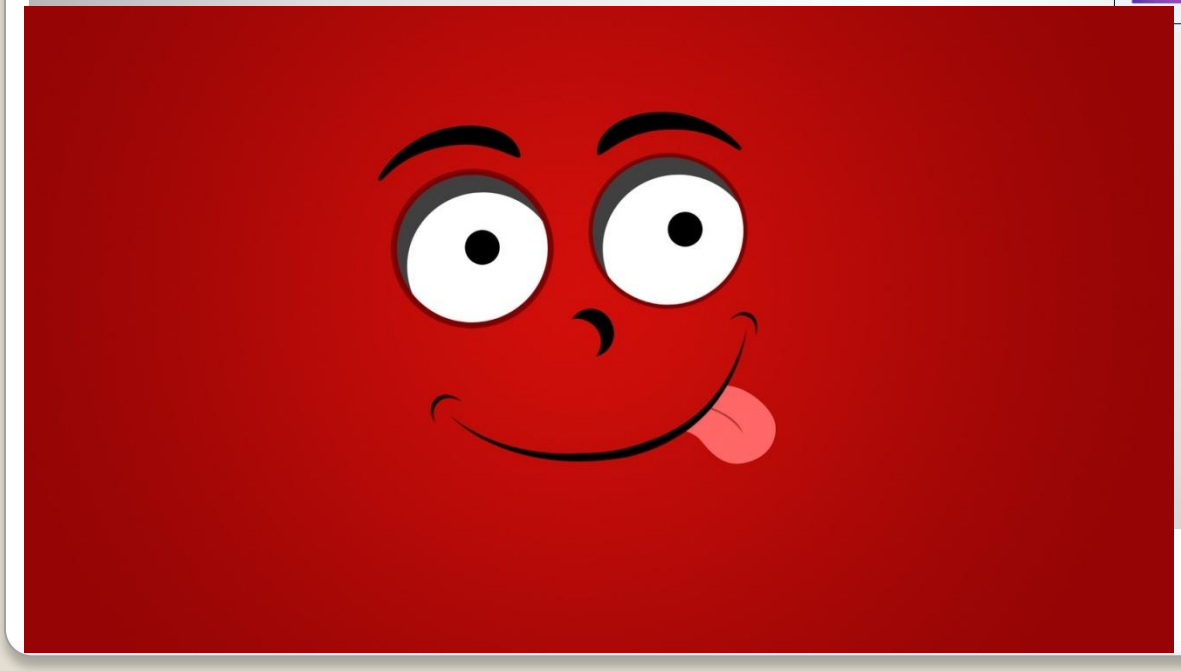

До встречи.