ТЕТРАДЬ

для работ

по математике

учени ка 5а класса

средней школы №5

г. Липецка 5

Иванова Ивана

Простейшие геометрические фигуры

Плоскость

- Плоскость – всякая ровная поверхность, на которой изображают чертежи и рисунки, проводят линии и делают разметку.

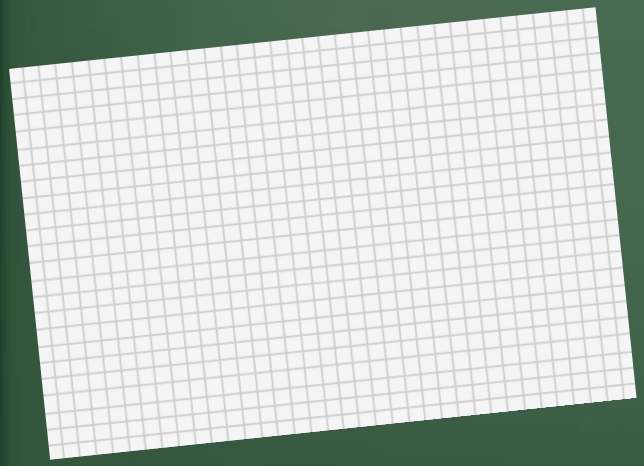

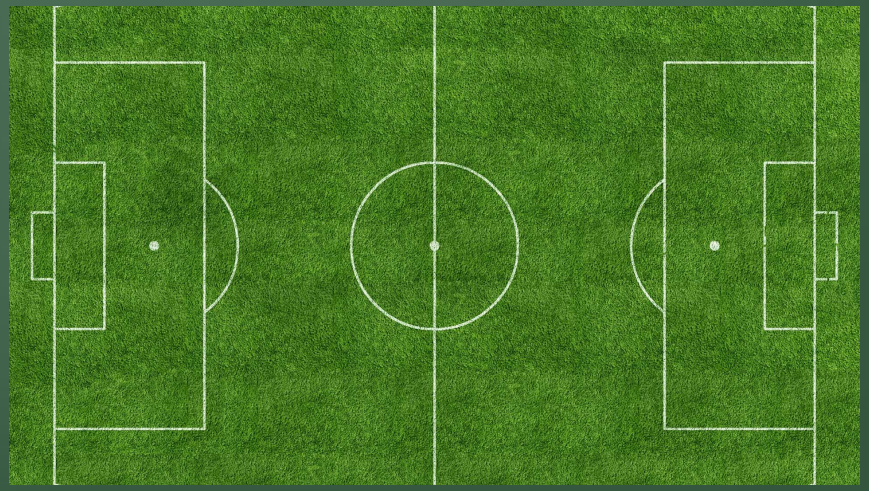

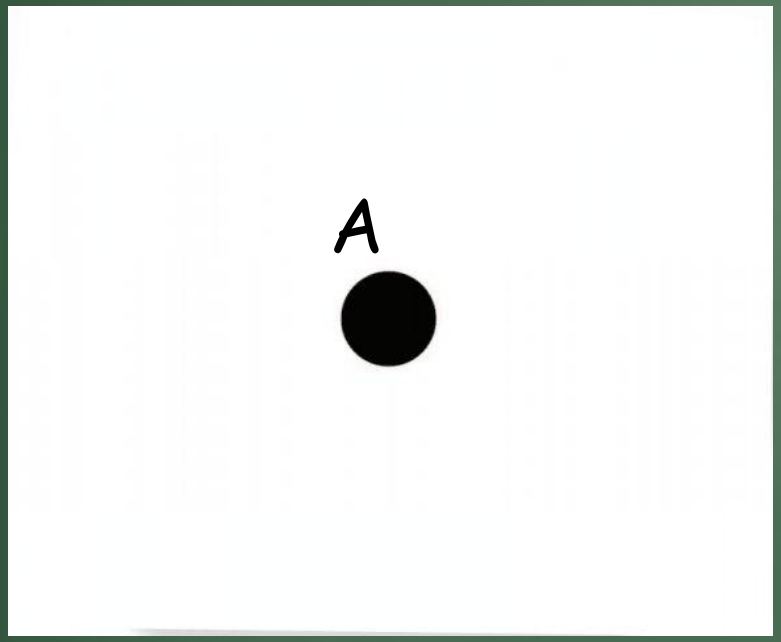

Точки B и C называются концами отрезка

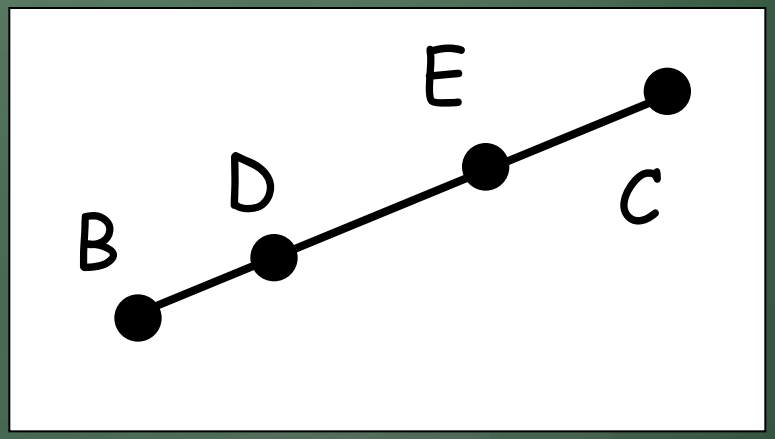

Точки D и E – внутренние точки отрезка

Отметьте точки Х и У. С помощью линейки постройте отрезок ХУ. Отметьте на этом отрезке точки А и В. Назовите полученные отрезки.

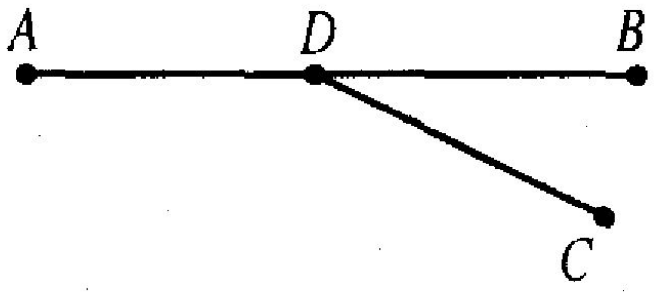

а)

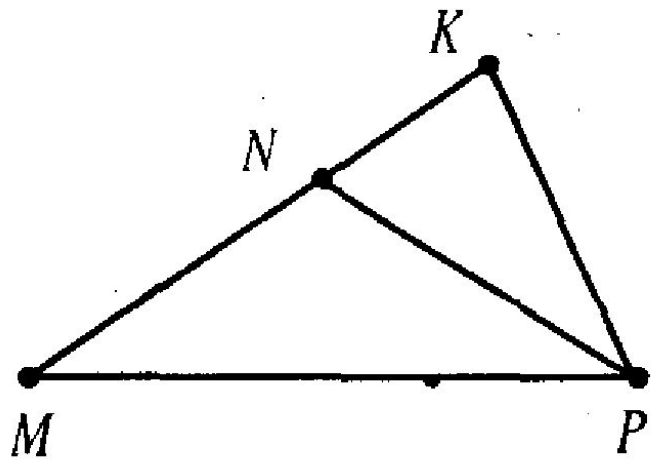

б)

Домашнее задание
стр. 7 № 4,5,6