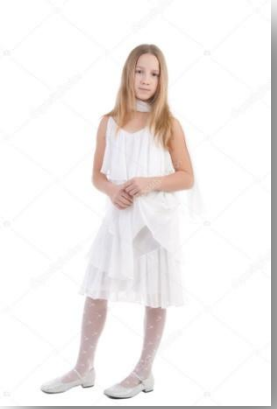

Маша, Катя и Ира одеты в платья разных цветов – синее, желтое и белое. У Кати платье не белое и не желтое. У Маши платье не белое. Какого цвета платье у каждой девочки?

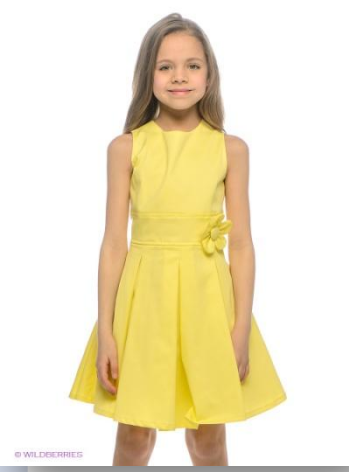

	Синее	Желтое	Белое
Маша			
Катя			
Ира			

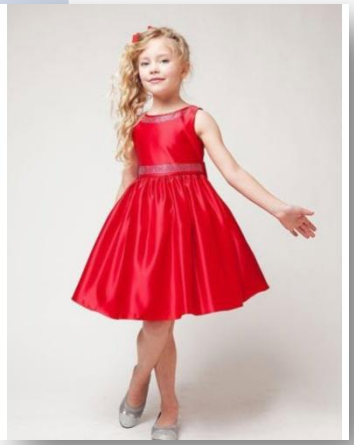

Сколько четырехугольников на рисунке?

9

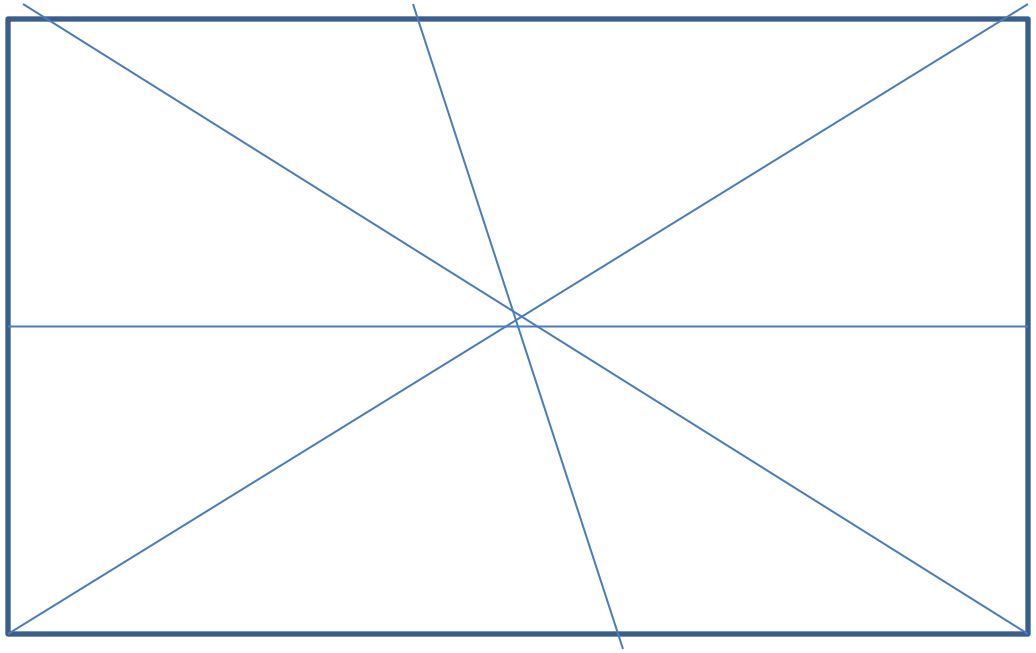

Сколько треугольников на рисунке?

16

Исправьте или дополните текст так, чтобы он стал задачей.

- В новой Катиной книге 35 сказок. Катя прочитала 24 сказки.
- Костя пылесосил ковер в своей комнате 10 минут, делал домашнее задание 30 минут, а потом смотрел мультфильмы 20 минут. Сколько минут Костя смотрел мультфильмы?
- На пруду плавали 16 уток и 12 гусей. Сколько лебедей было на пруду?

Назовите решение и ответ задачи.

- У белой кошки родились 3 котенка, а у рыжей кошки – 2 рыжих котенка и 4 полосатых. Сколько котят родились у кошек?
- В букете 15 одуванчиков и 8 васильков. На сколько больше одуванчиков, чем васильков?
- В цирковой выступали 3 жонглера, а клоунов на 2 больше, а акробатов было столько, сколько жонглеров и клоунов вместе. Сколько было акробатов?

Задачи, обратные данной.

Задача

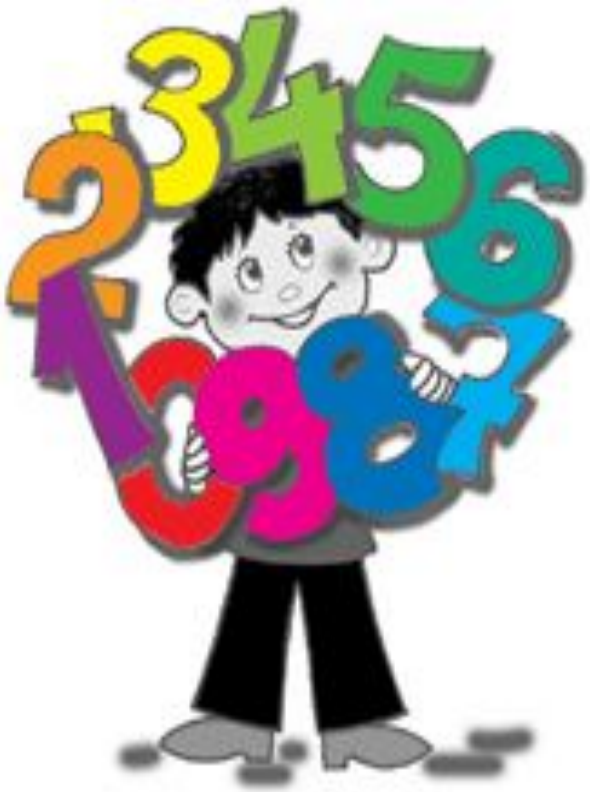

Блокнот стоит 5 руб., а линейка – 4 руб. Сколько стоят вместе блокнот и линейка?

Блокнот и линейка стоят 9 рублей. Линейка стоит 4 рубля. Сколько стоит блокнот?

Блокнот и линейка стоят 9 руб. Блокнот стоит 5 руб. Сколько стоит линейка?