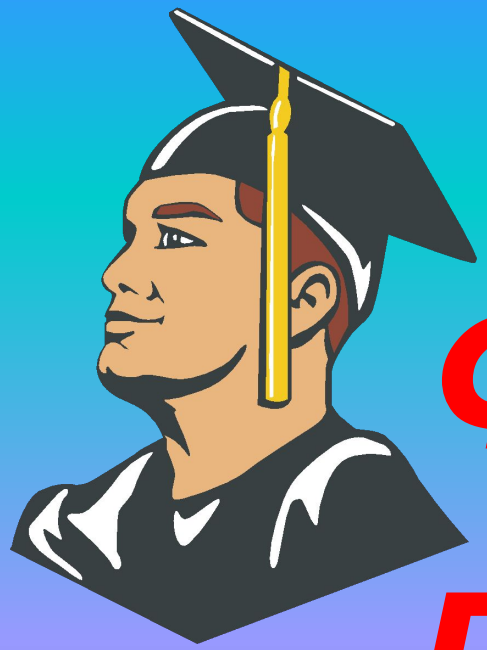

Формула площади квадрата

Алексина А. Ю. 2010 год

Задача №1

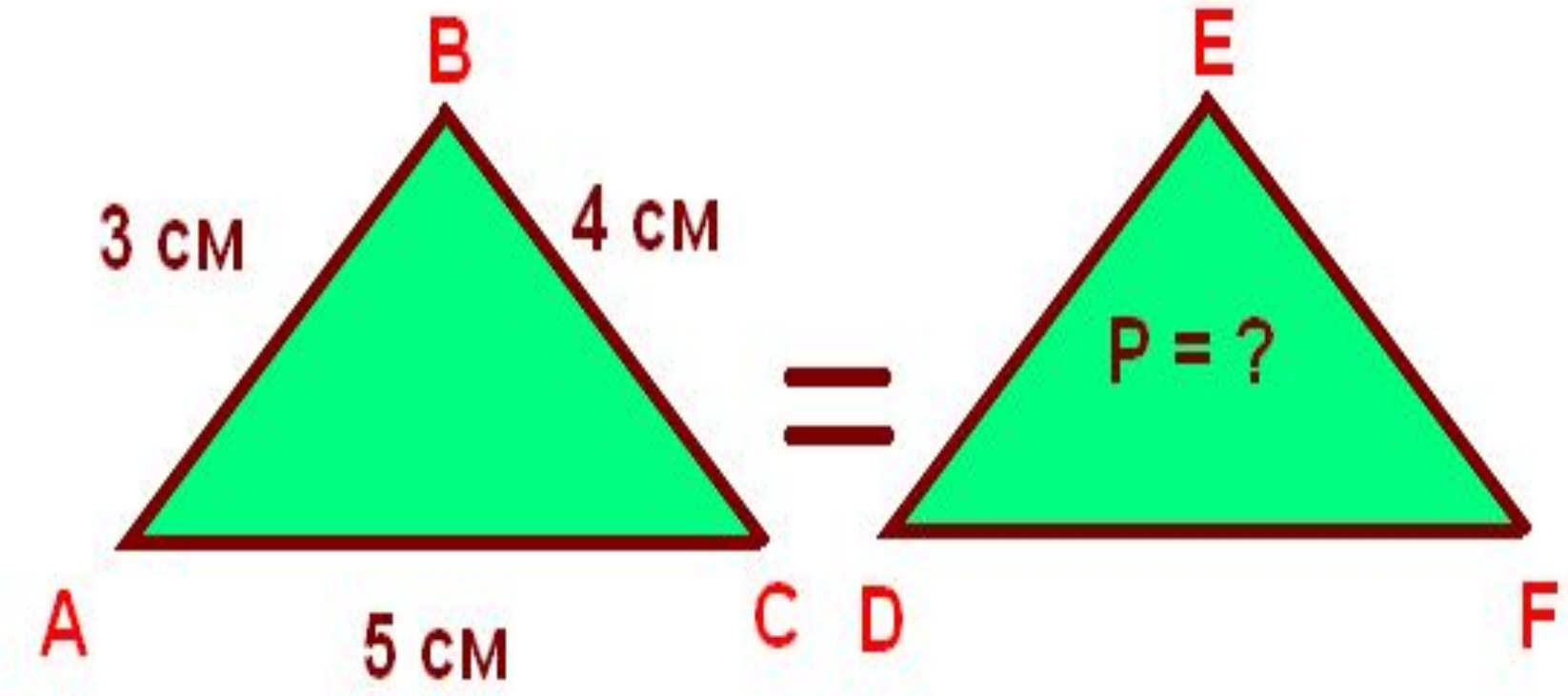

Найди площадь прямоугольника

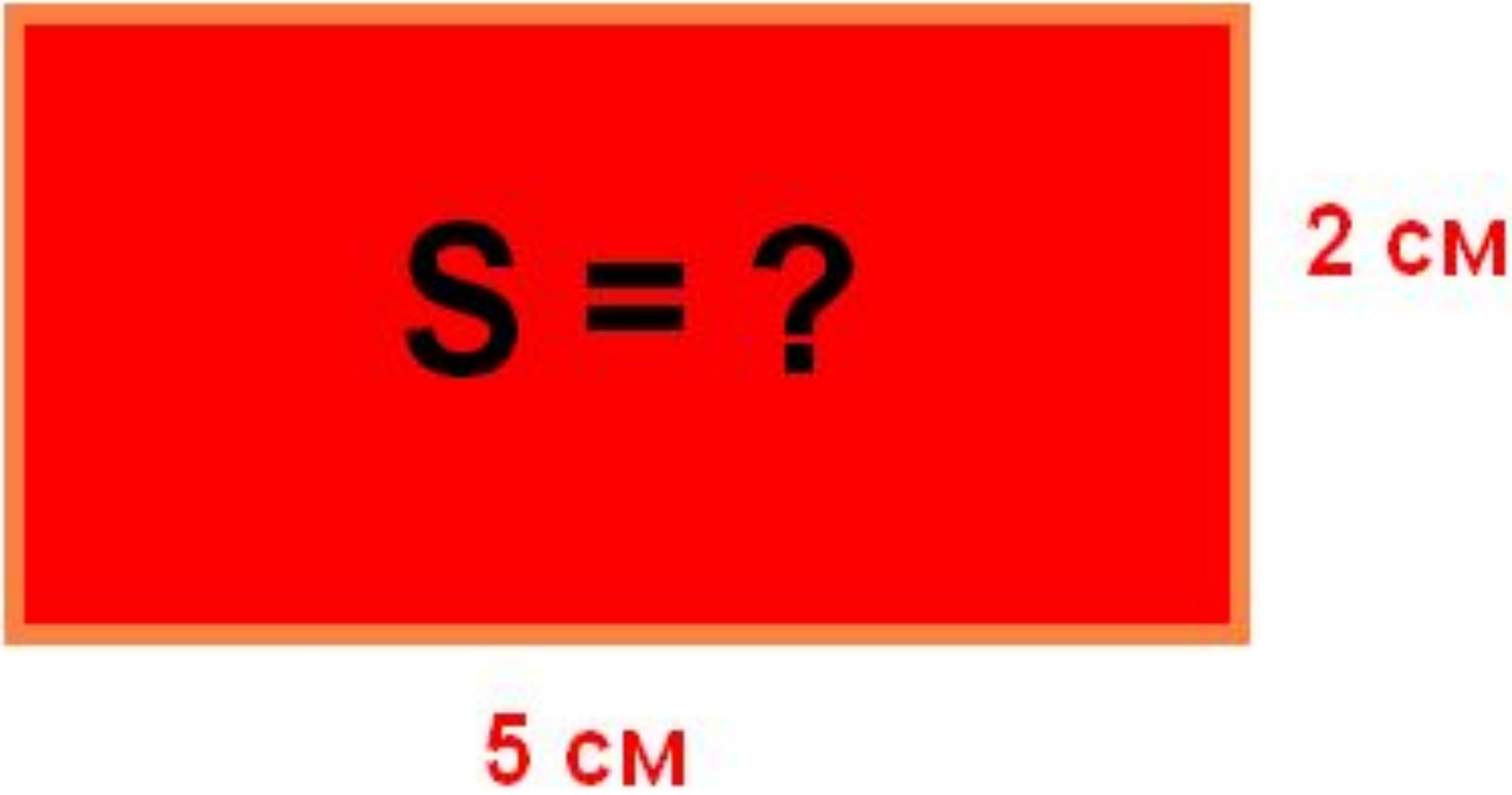

Найди S прямоугольника MNOP

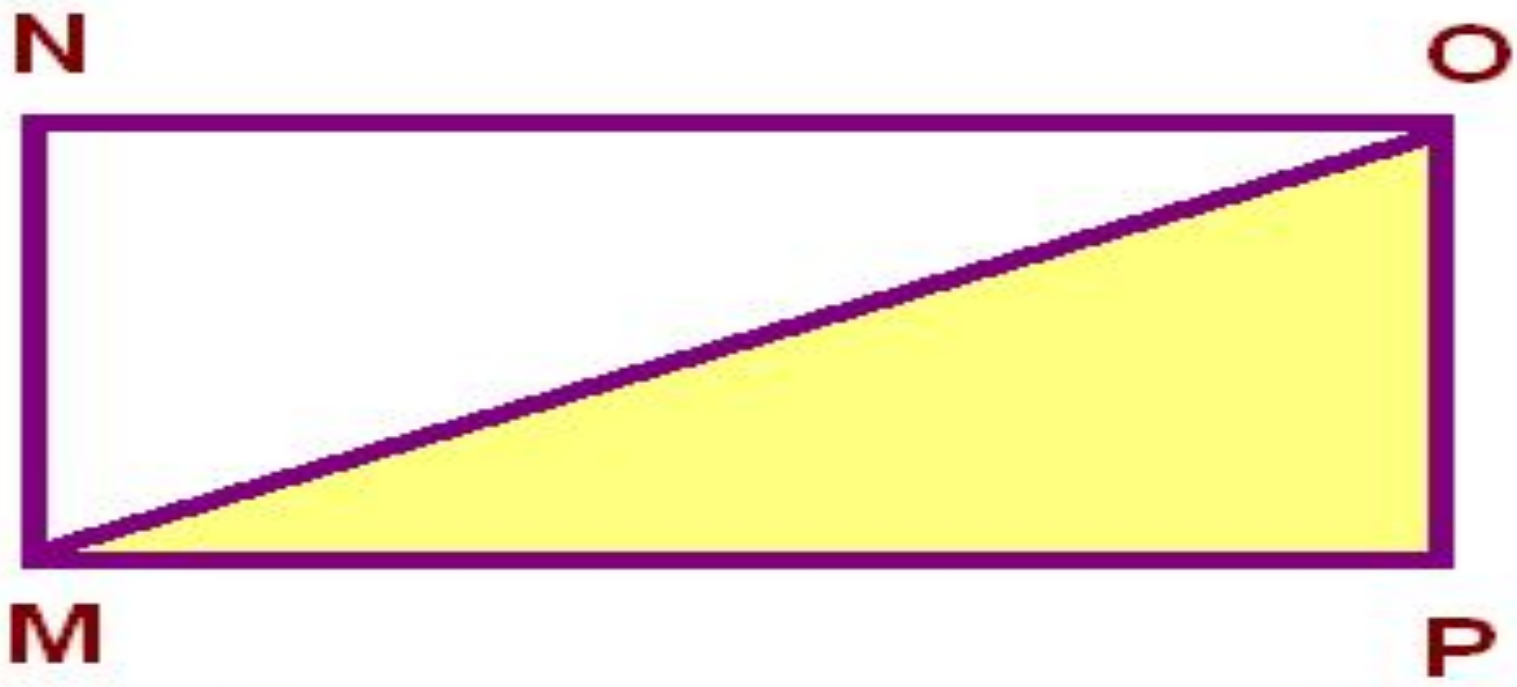

$S_{\triangle MOP} = 11 см^2$

Устный счёт

№ 723 (а, б, в)

стр. 111

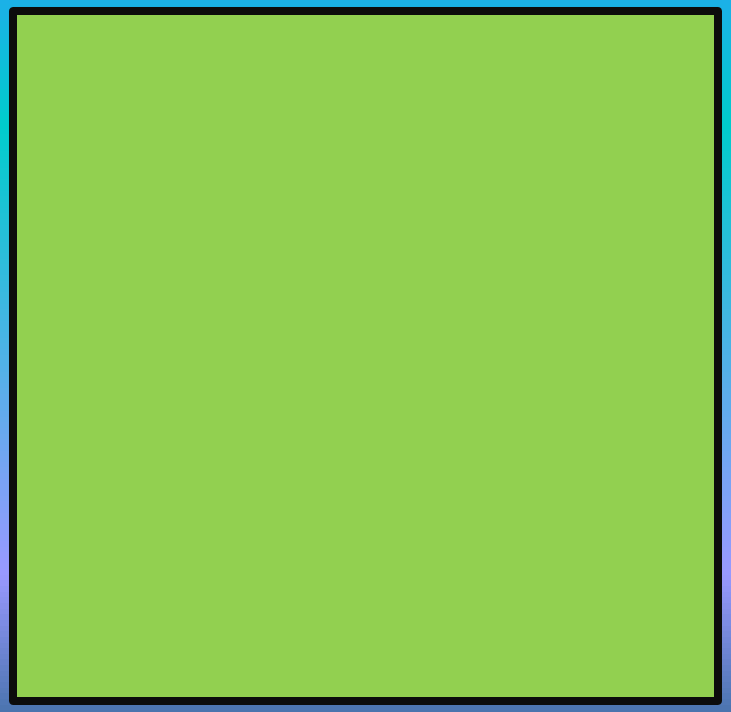

Какая фигура изображена?

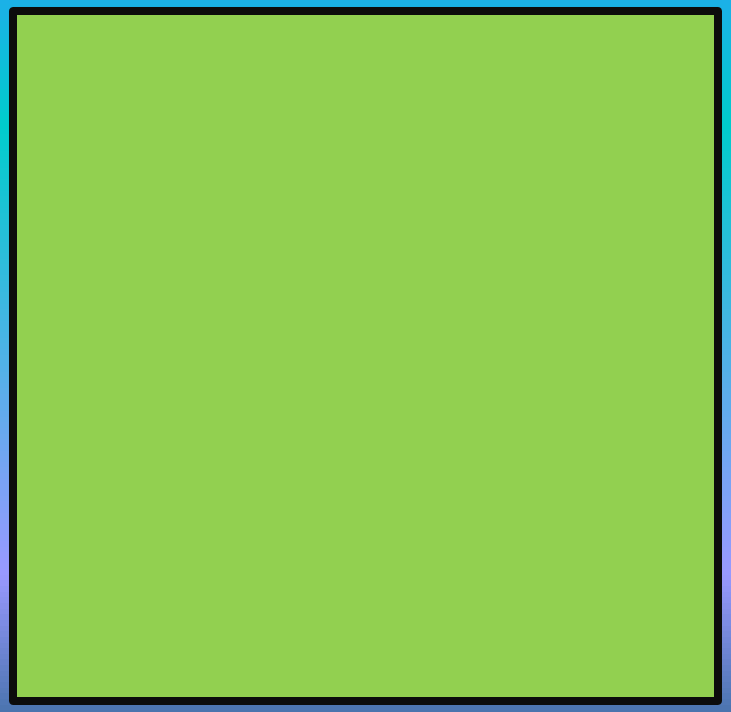

Чему равна площадь квадрата?

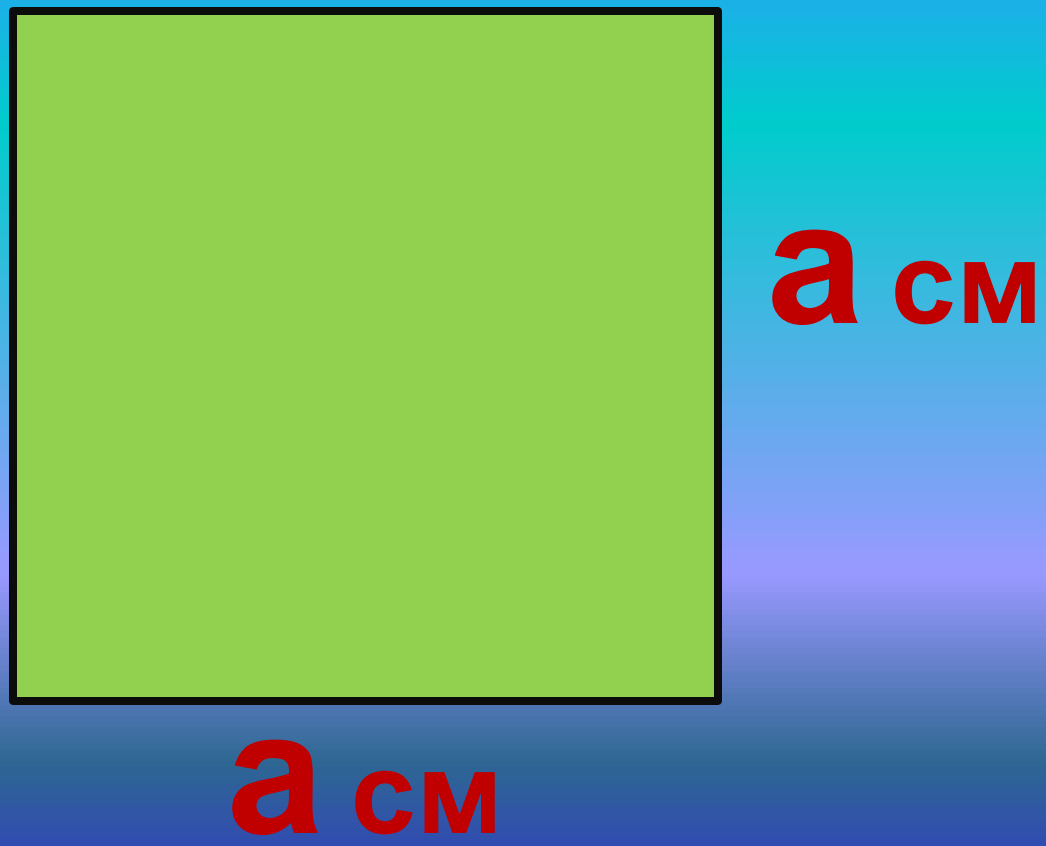

Чему равна площадь квадрата со стороной а?

Формула площади квадрата

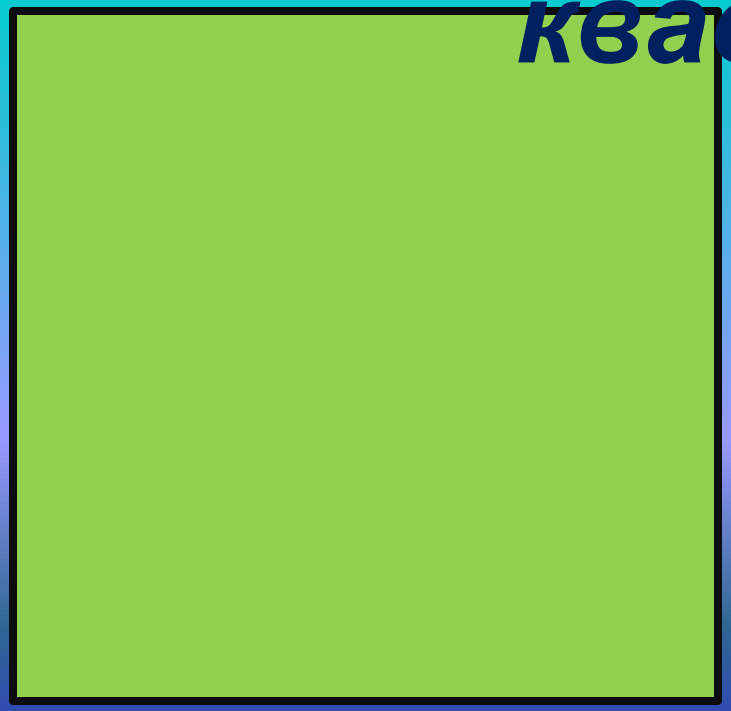

a см

a см

$S = a \bullet a = a^2$

Упражнения в классе:

№ 719	225 см ^{2}
№720	6 см
№735(1)	6 ч

Домашняя работа:

п. 18

(учить все определения)

№738

№740

№746(устно)

17 см

4 см ^{2}