14 ноября
Классная работа

ВЫЧИСЛИТЕ:

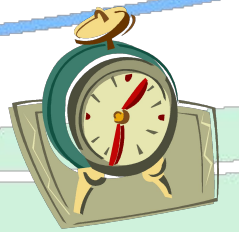

$$\begin{array}{r} 5{,}834 \\ -\ 3{,}516 \\ \hline 2{,}318 \end{array} \qquad \begin{array}{r} 3{,}421 \\ +\ 4{,}729 \\ \hline 8{,}150 \end{array} \qquad \begin{array}{r} 29{,}66 \\ +\ 14{,}18 \\ \hline 43{,}84 \end{array} \qquad \begin{array}{r} 66{,}50 \\ -\ 37{,}94 \\ \hline 28{,}56 \end{array}$$

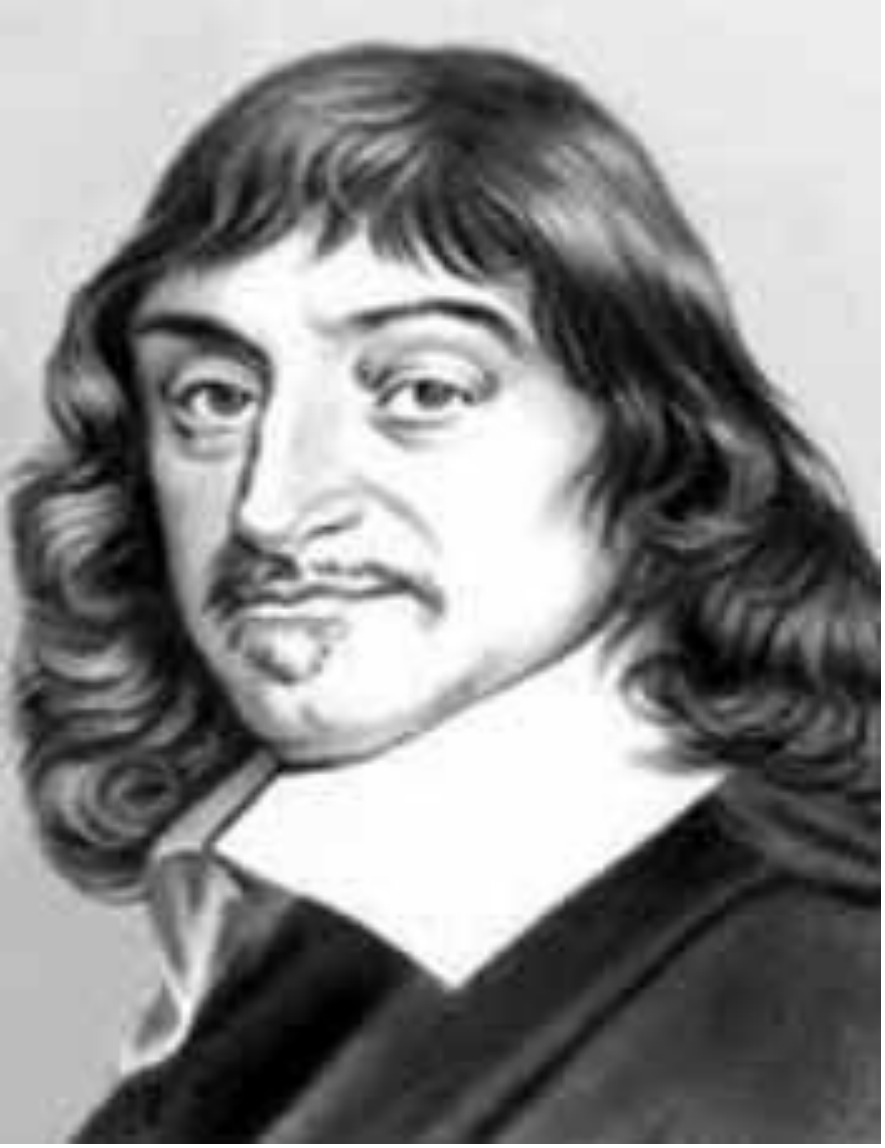

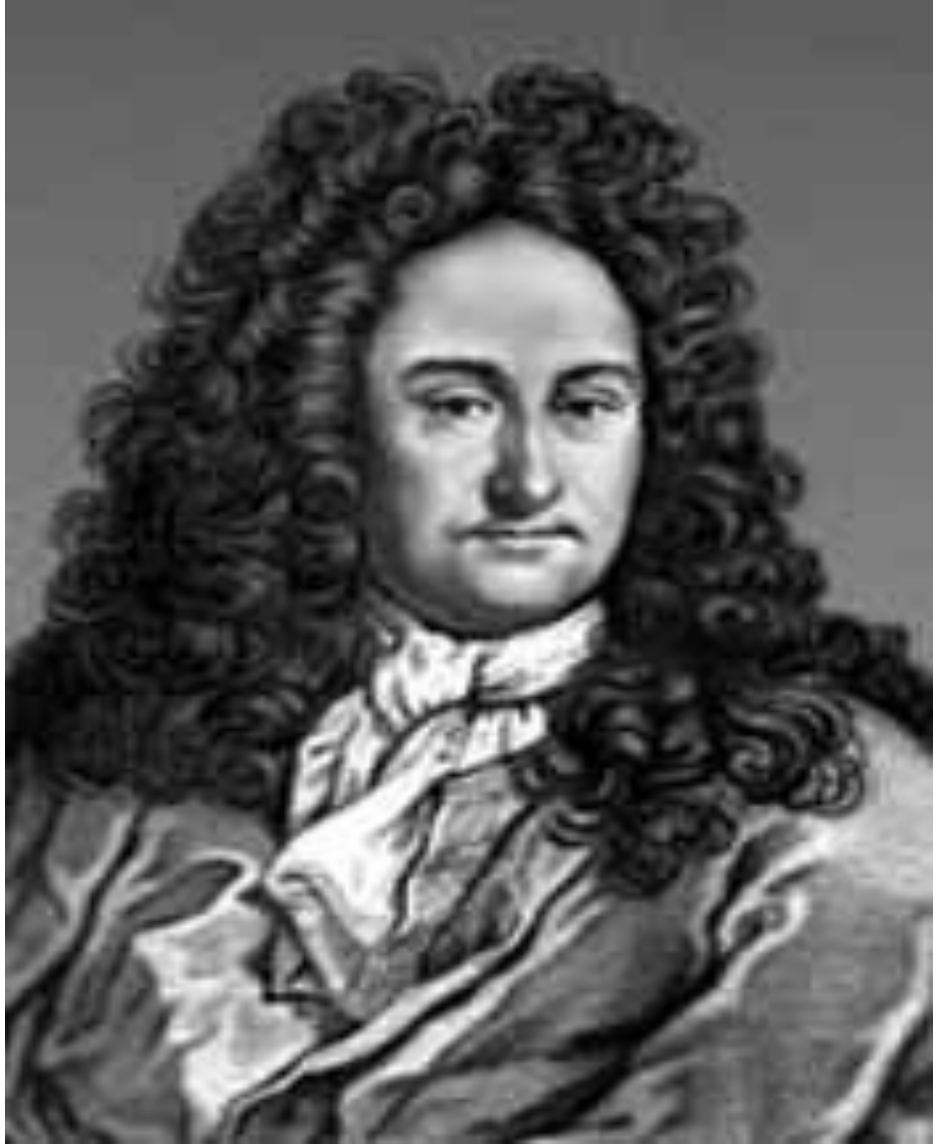

Постройте две перпендикулярные прямые. Проведите прямую, параллельную одной из этих прямой.

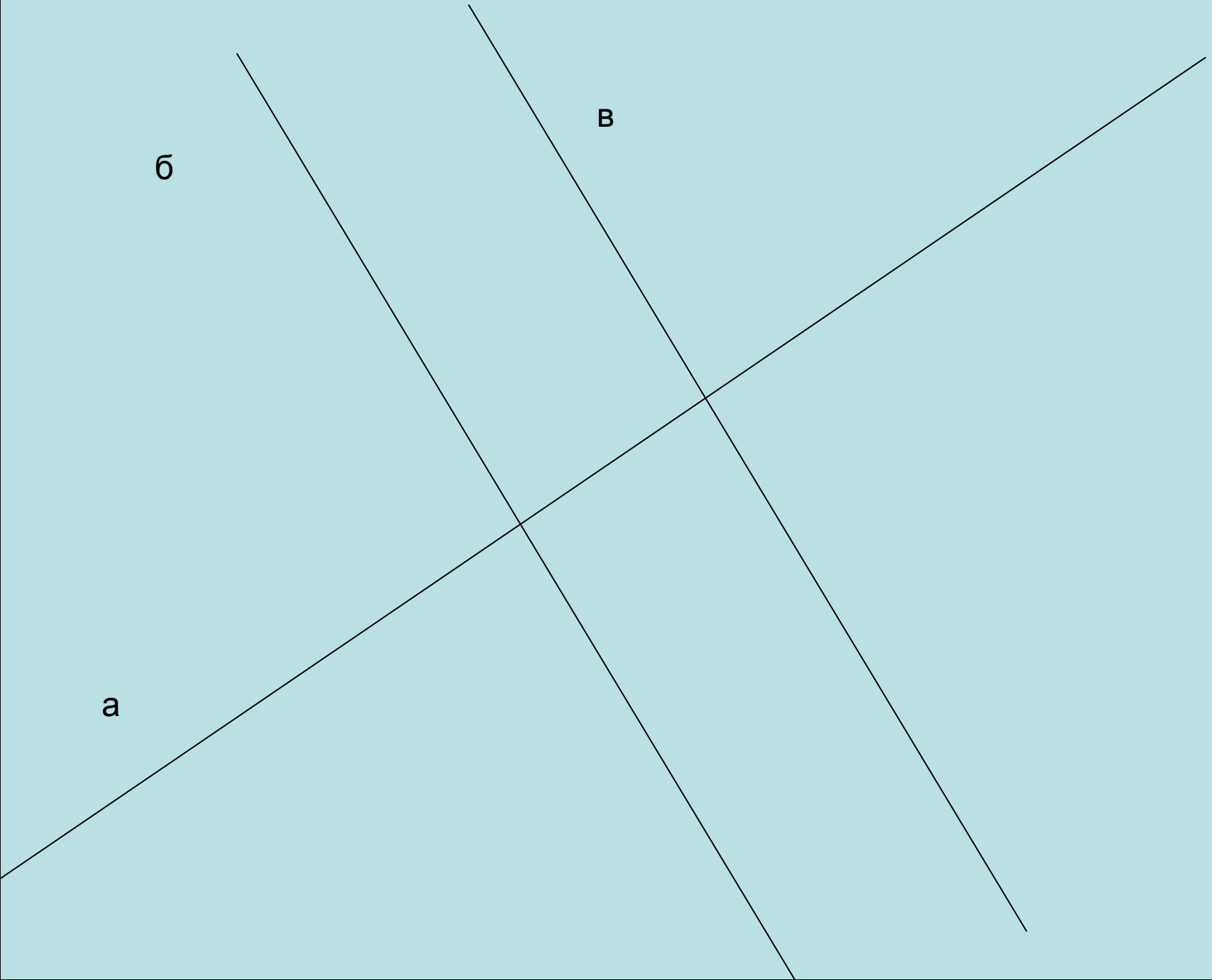

Рене Декарт

Готфрид Вильгельм Лейбниц.

в
б
а

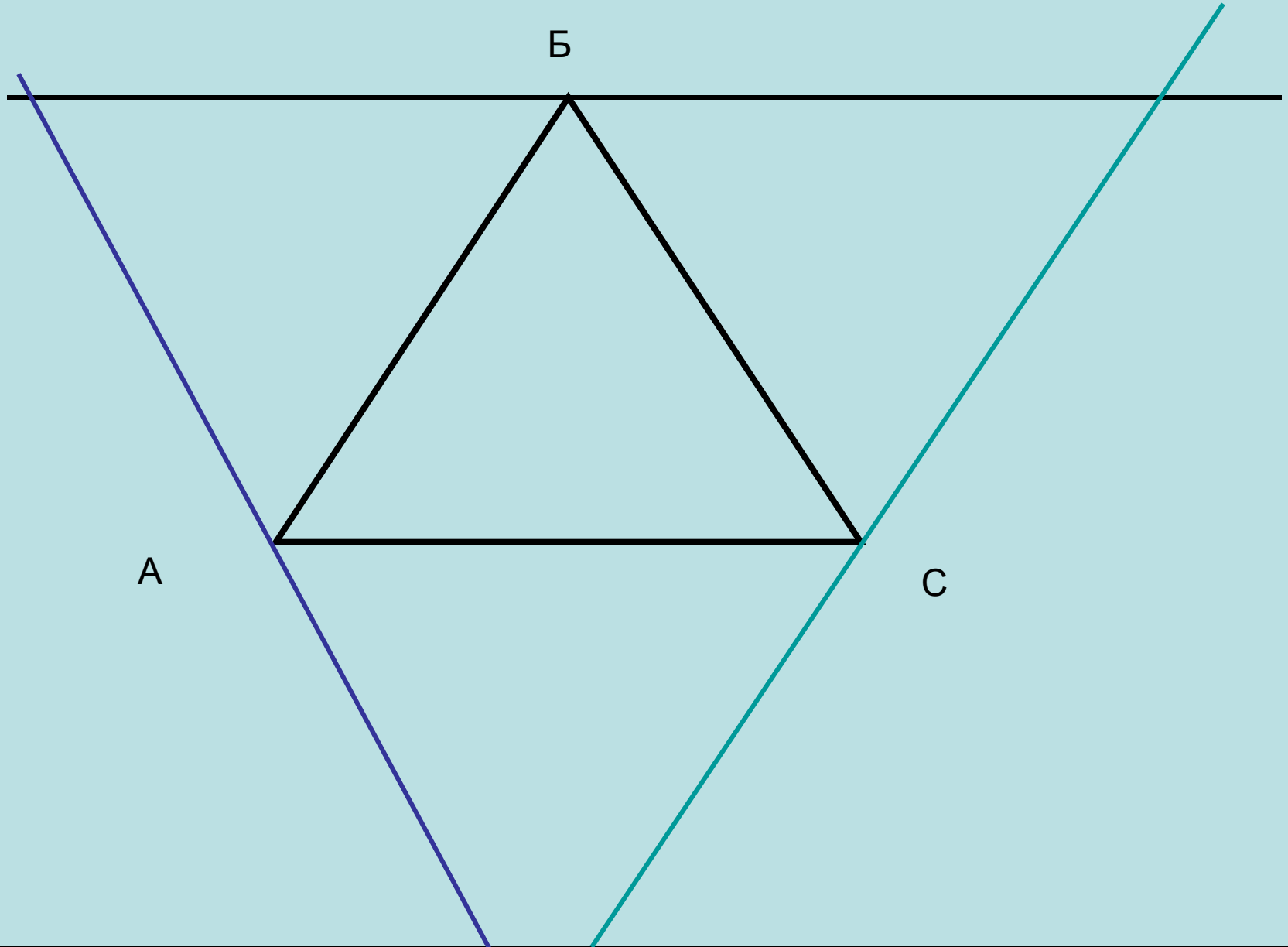

Постройте треугольник. Через каждую вершину, проведите прямую, параллельную противоположной стороне.

Б
А
С

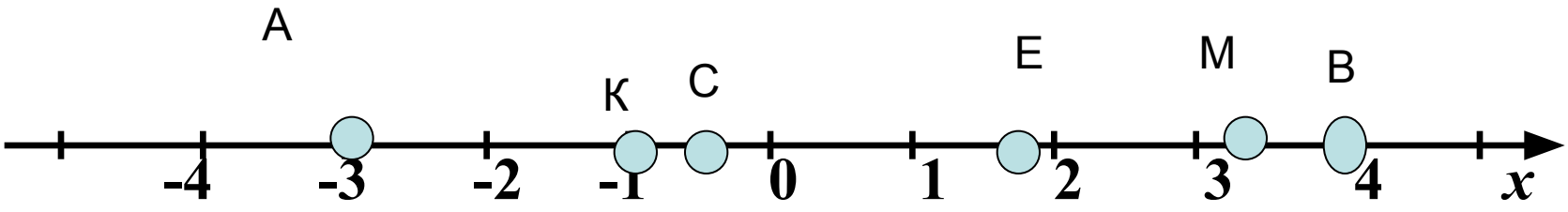

Отметьте на числовом луче:

A(-3), B(4), C(-0,5), E(1,8), M (3,1), K(-1),X(2;3).

A(-3), B(4), C(-0,5), E(1,8), M(3,1), К (-1),X(2,3).

Координатная плоскость

Игра Морской Бой

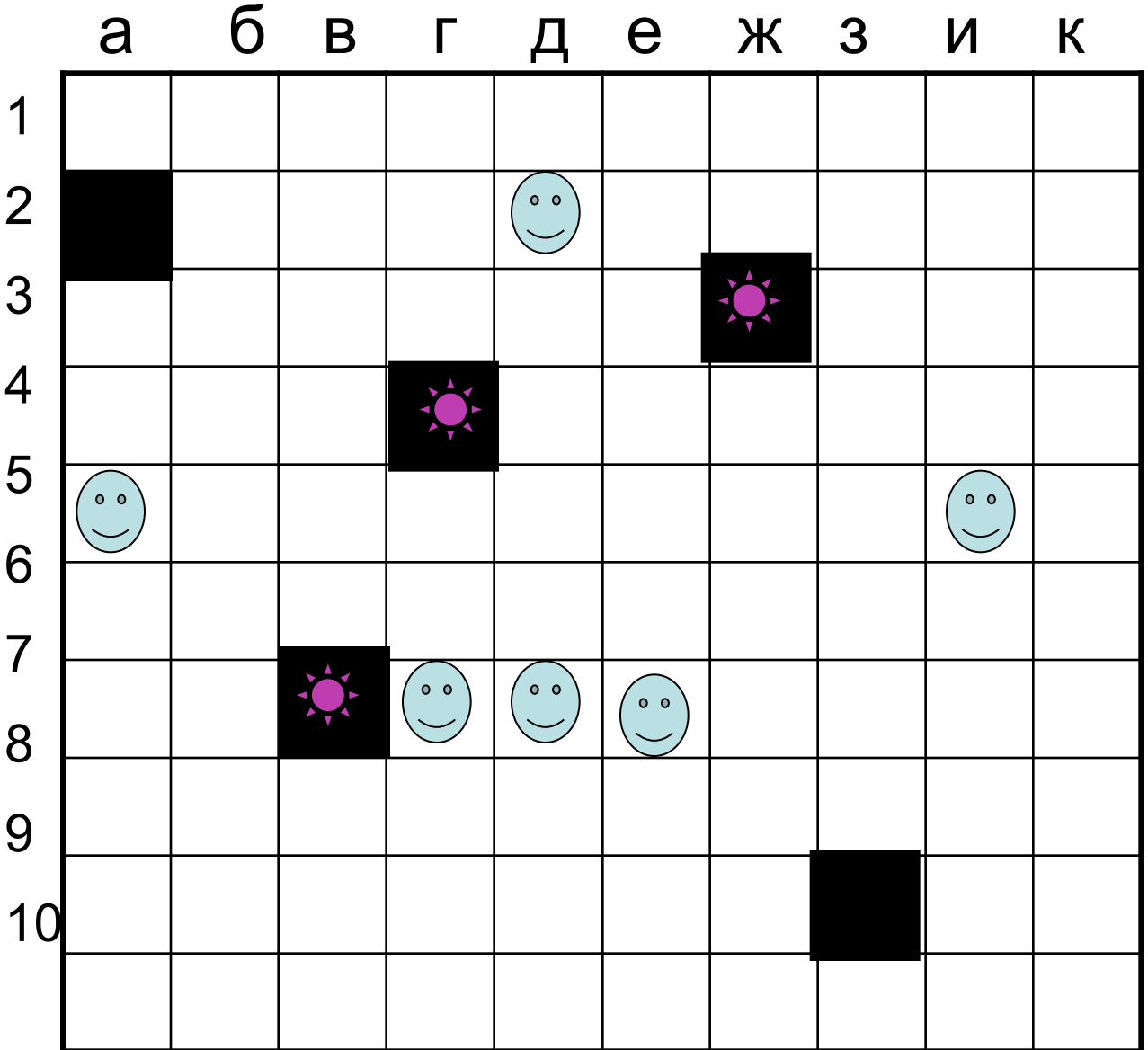

Наши Выстрелы: А2, В7, Г4, Ж3, З9

РЕЗУЛЬТАТ

Выстрелов:5

Попадений:3

Промахов:2

Убито:2

Ранено:1

Осталось:3

Система координат

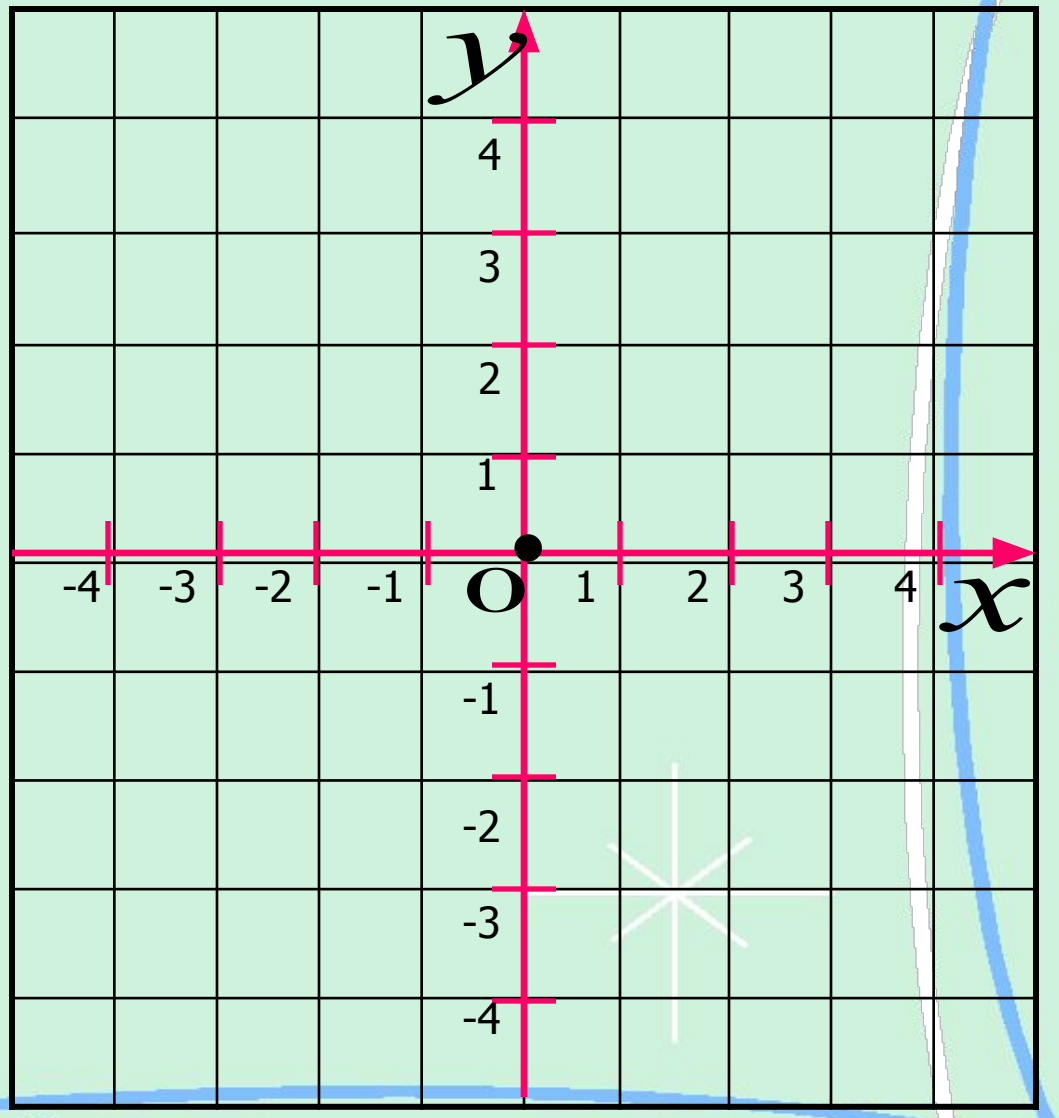

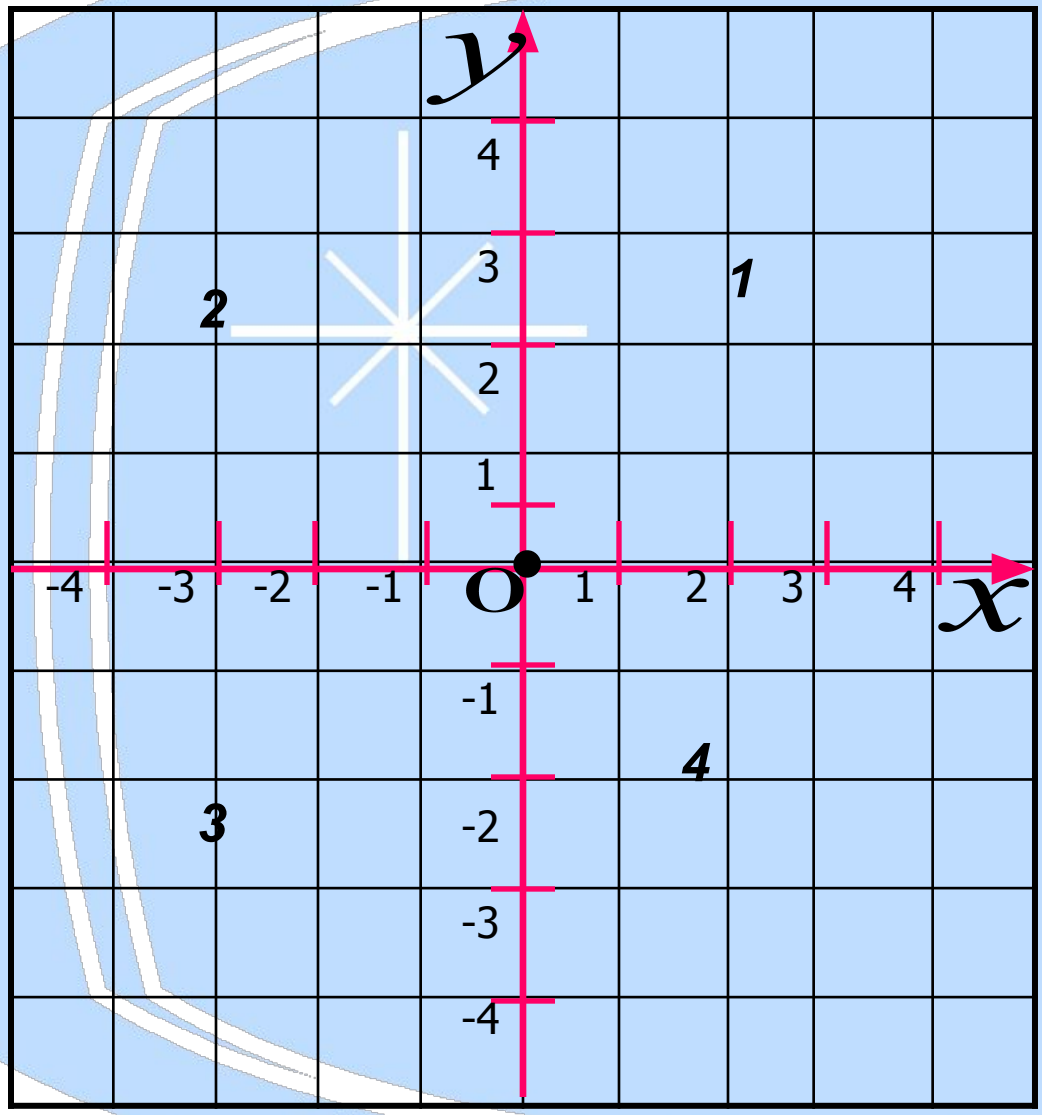

- Две взаимно перпендикулярные прямые с общим началом координат и заданными единичными отрезками образуют систему координат на плоскости.

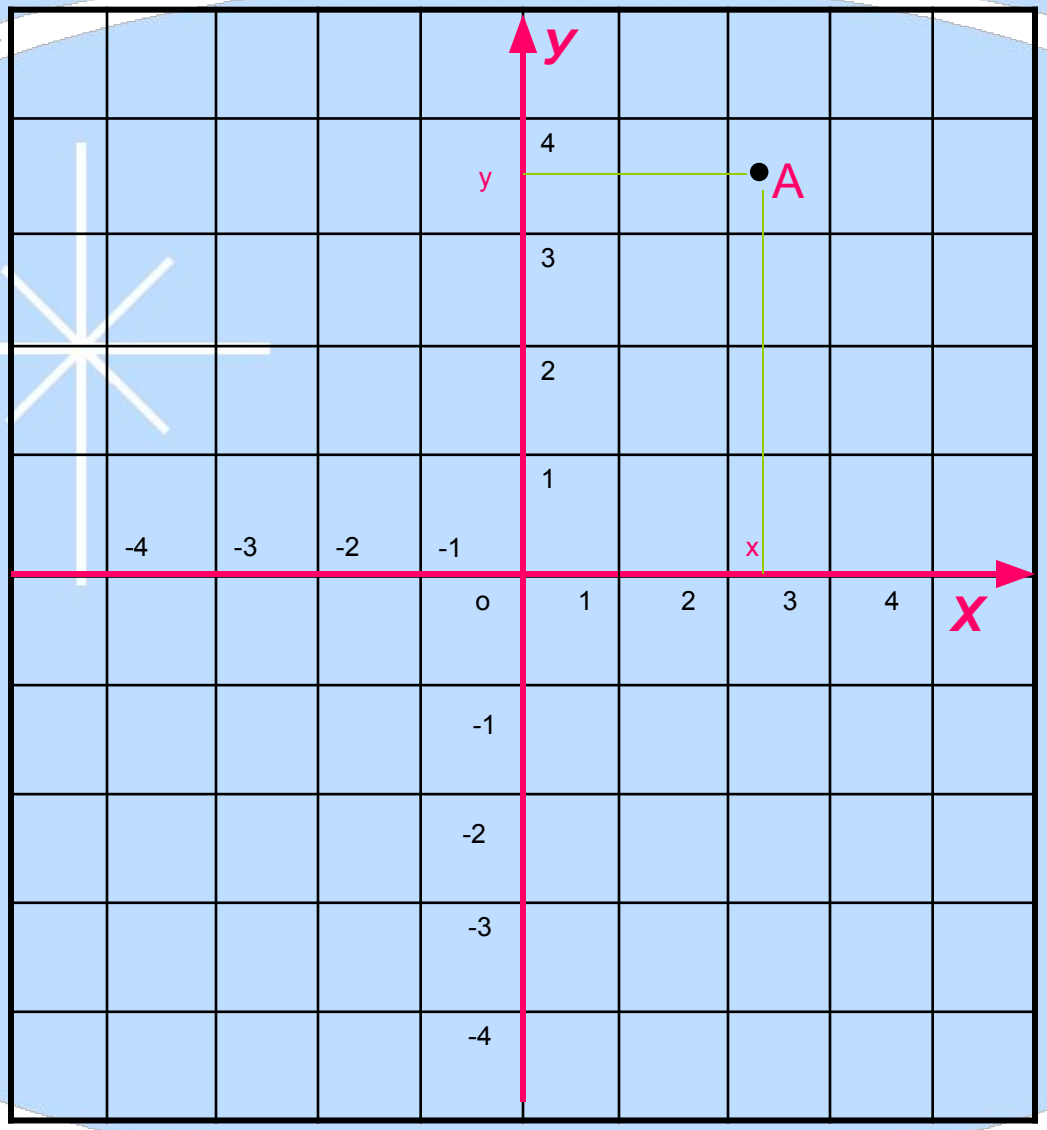

Ось *У* – это *ось ординат*

Ось *Х* – это *ось абсцисс*

Точка О – начало координат

1,2,3,4 – координатные четверти

A (x ; y)

X - абсцисса

У - ордината

Отметим на координатной плоскости т.А (3;5), В(-2;8), С(-4;-3), Е(5;-5).

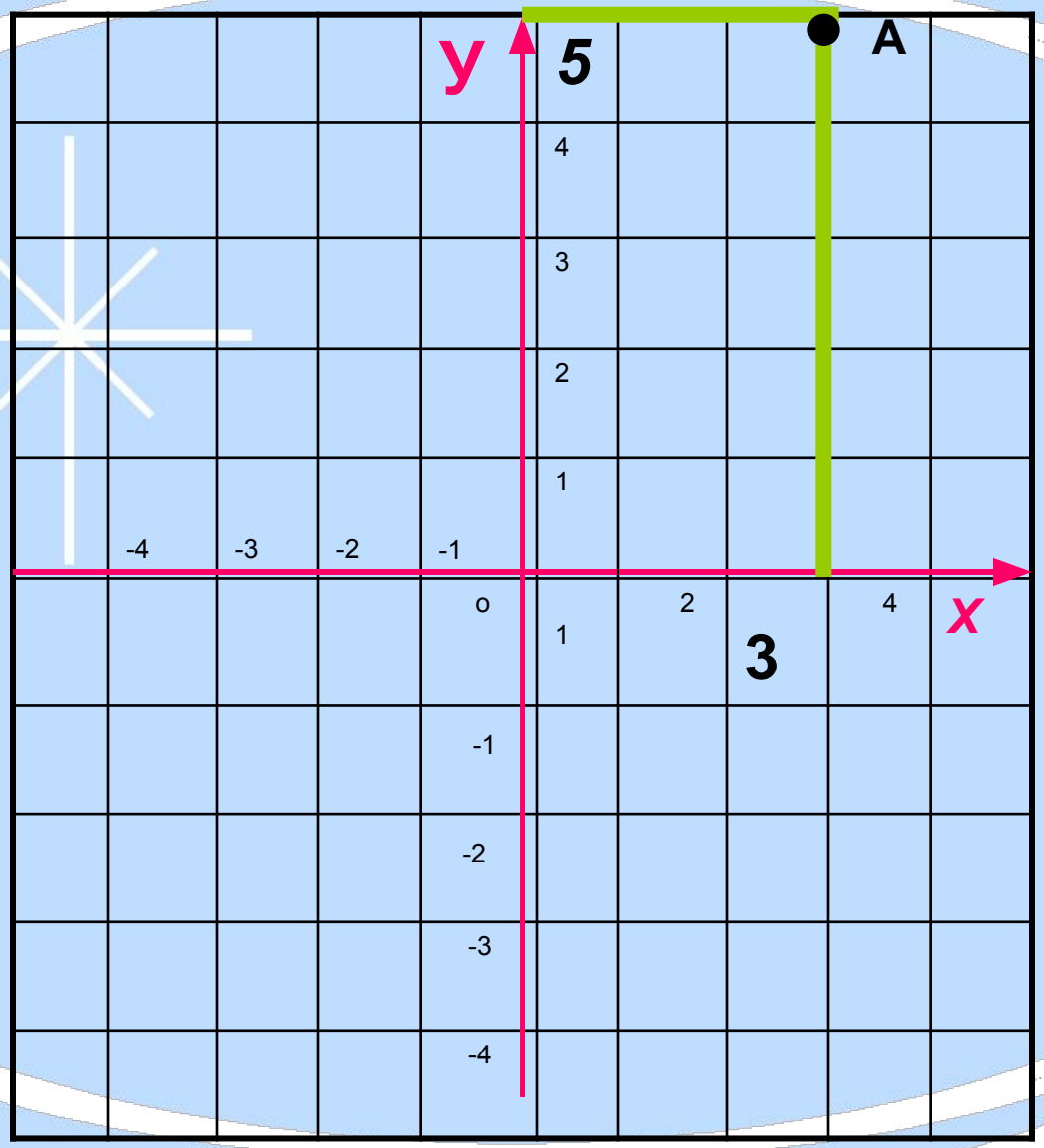

Алгоритм построения:

1. Построим координатную плоскость.
2. Отметим начало отсчёта и единичные отрезки на каждой оси.
3. Первое число в скобке отложим по оси абсцисс (х), второе число – по оси ординат (у).
4. Через отмеченные точки проведём прямые, параллельные осям. Точка пересечения этих прямых является искомой.

A (3 ; 5)

3 - абсцисса

5 - ордината

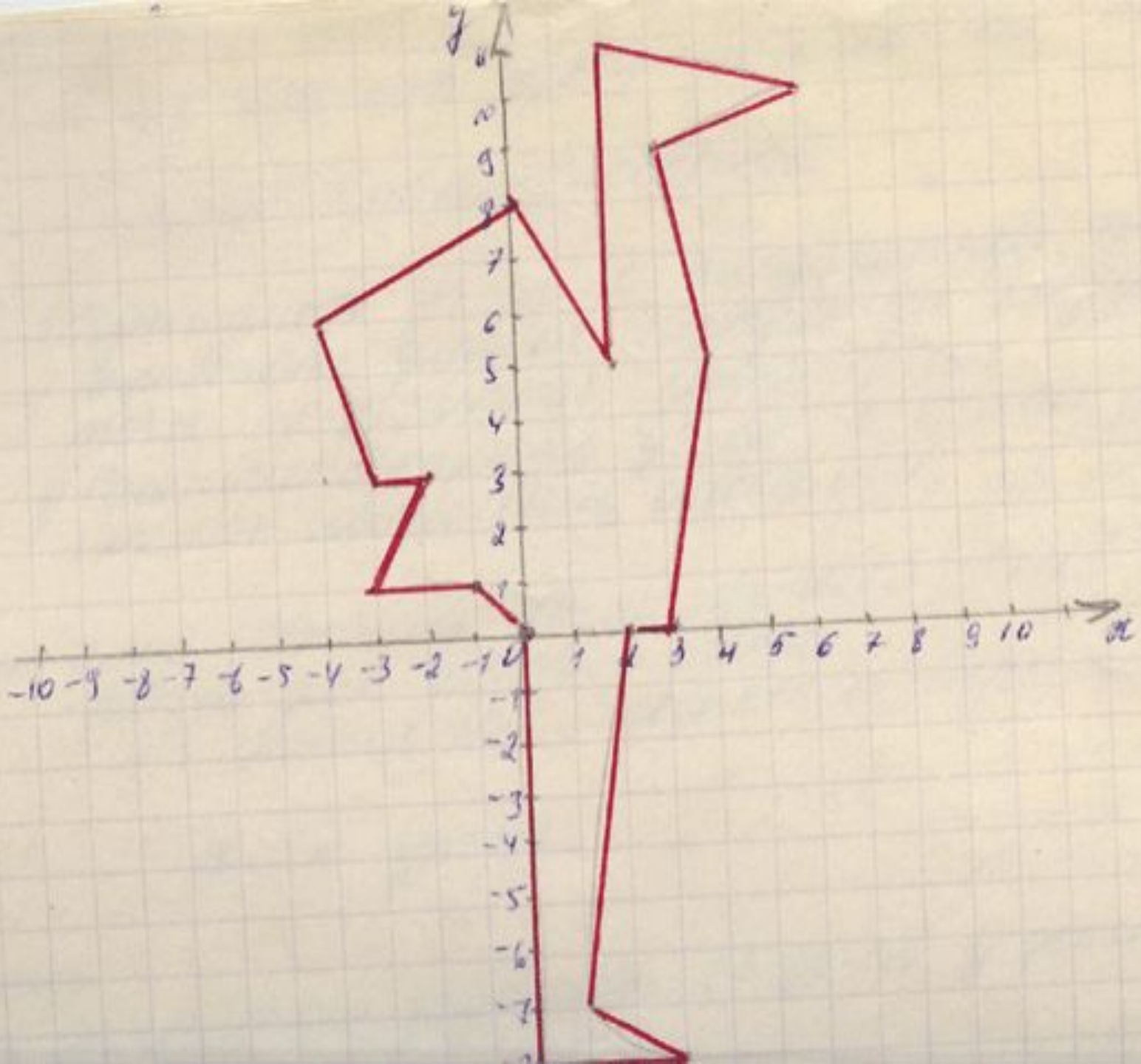

Отметив эти координаты, и соединив их последовательно отрезками, вы получите изображение животного.

(0;0), (-1;1), (-3;1), (-2;3), (-3;3), (-4;6), (0;8), (2;5), (2;11), (6;10), (3;9), (4;5), (3;0), (2;0), (1;-7), (3;-8), (0;-8), (0;0).

y
x
-10 -9 -8 -7 -6 -5 -4 -3 -2 -1 0 1 2 3 4 5 6 7 8 9 10
10 9 8 7 6 5 4 3 2 1 -1 -2 -3 -4 -5 -6 -7

Домашнее задание:

Нарисуйте не большой рисунок на координатной плоскости и опишите его с помощью координат точек.

Итоги урока

С какими новыми понятиями мы сегодня познакомились?

Чему мы научились на уроке?

Что для вас осталось не понятным?

Спасибо за урок, вы свободны.