День республики.

Проверка вычитания

Башкортостан на карте.

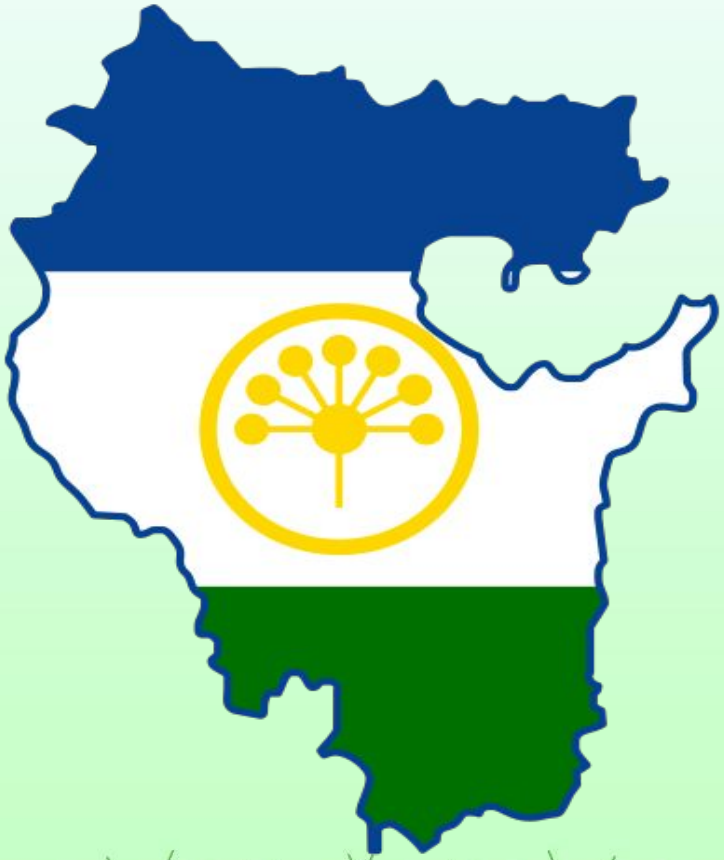

Выполни вычисления,
расположи ответы в порядке убывания.

36 - 17 = □ В 16 : 4 = □ Т 80:2 = □ Л

76-26 = □ А 3 • 5 = □ А 55 + 45 = □ С

63-40 = □ А

ОТВЕТЫ

БУКВЫ

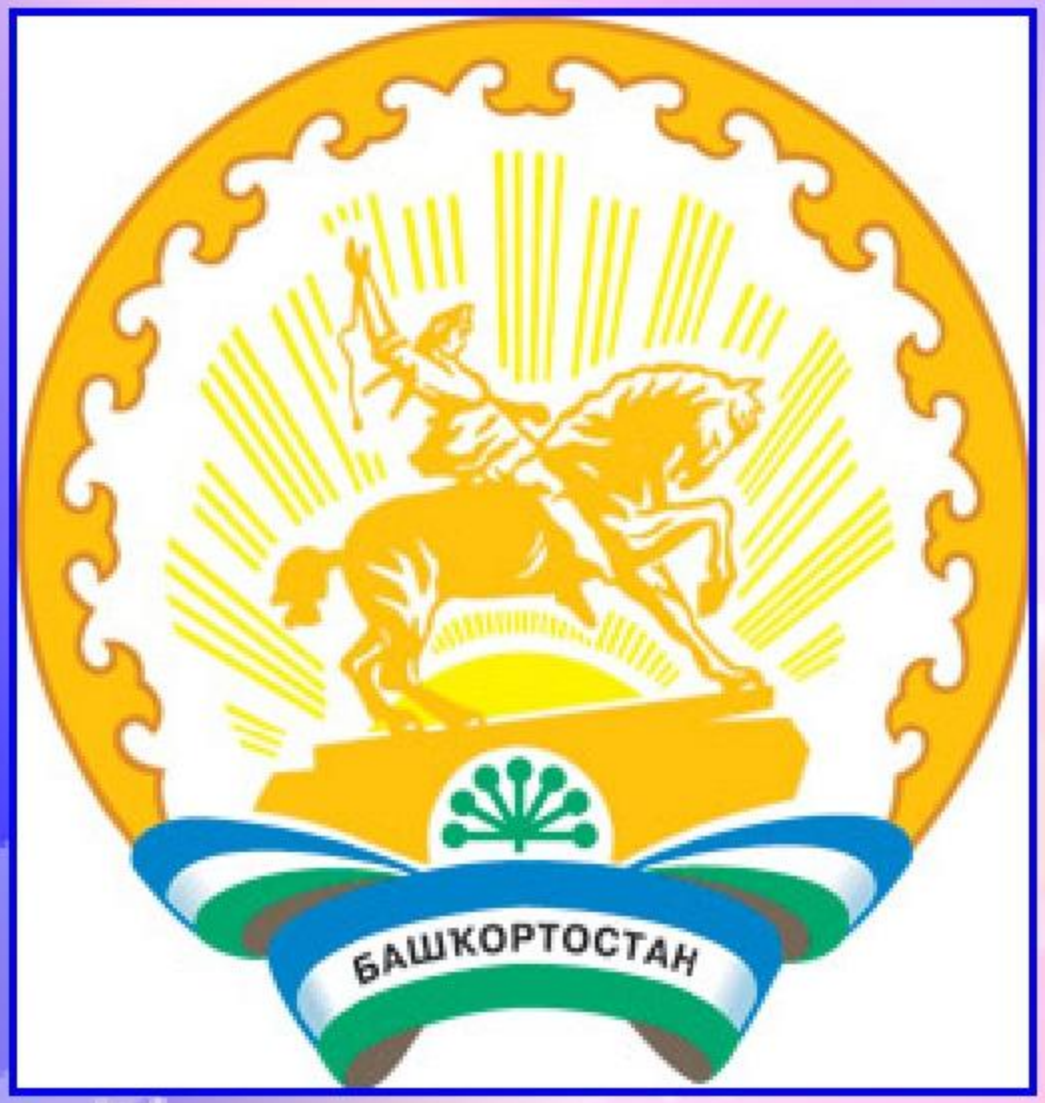

ГОСУДАРСТВЕННЫЙ

ГЕРБ

РЕСПУБЛИКИ

БАШКОРТОСТАН
Принят Парламентом Республики Башкортостан 6 июля 1999 года.

Автор Государственного Герба РБ –

Фазлетдин Фаррахович Ислахов,
художник издательства «Китап»

Игра «Молчанка».

Выполните вычисления устно и запишите результаты в тетрадь через запятую.

(15 + 47) + 3 (68 + 9) + 12 (35 + 25) + 18

(34 + 16) + 9 (27 + 16) + 24 (19 + 29) + 11

ПРОВЕРЬ!

55,59,89,67,78,59П

Банное озеро

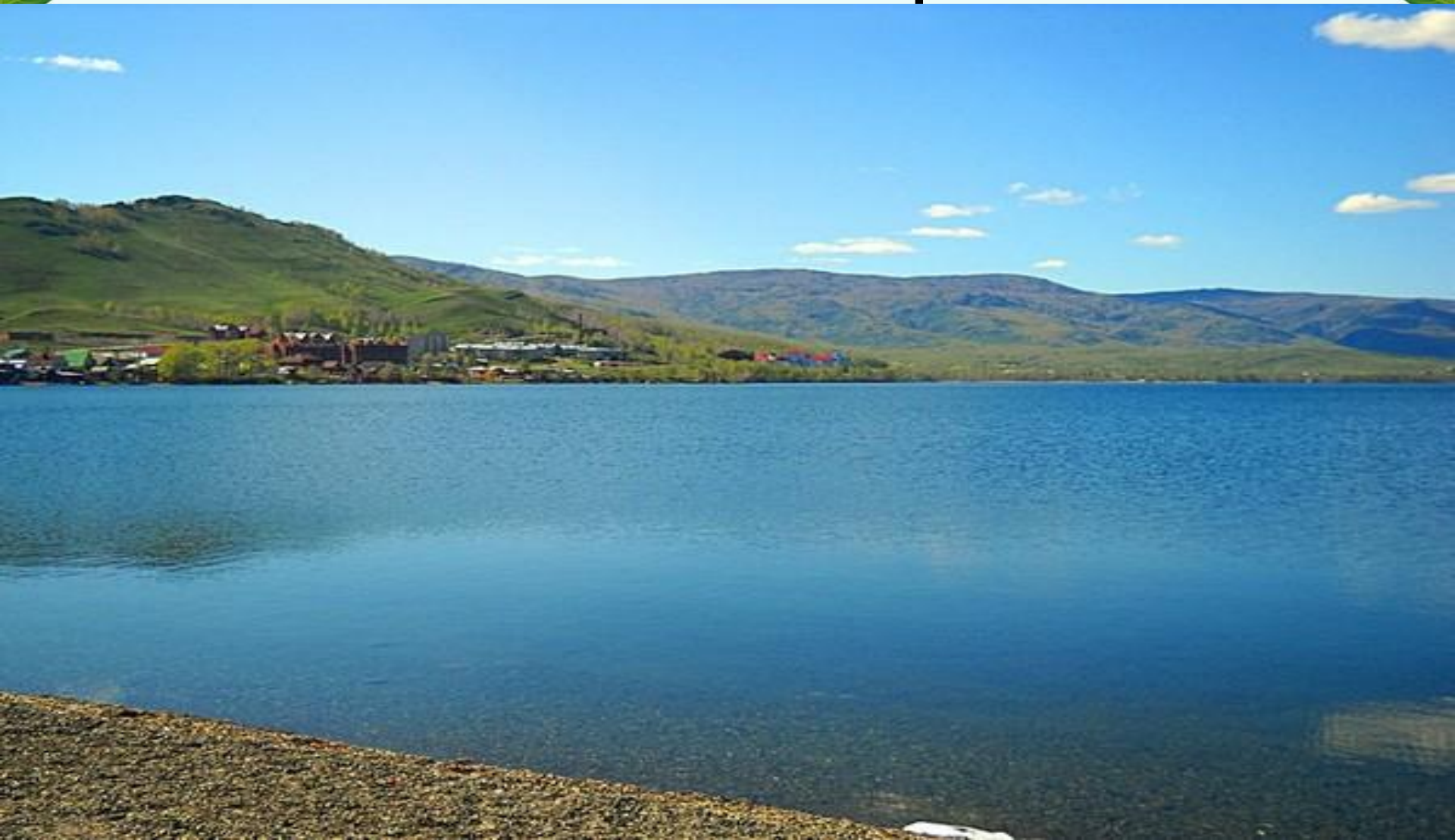

$$\begin{array}{r} 24 \\ +\ 35 \\ \hline 59 \end{array}$$

$$\begin{array}{r} 87 \\ -\ 76 \\ \hline 11 \end{array}$$

Пещера Шульган таш или Капова

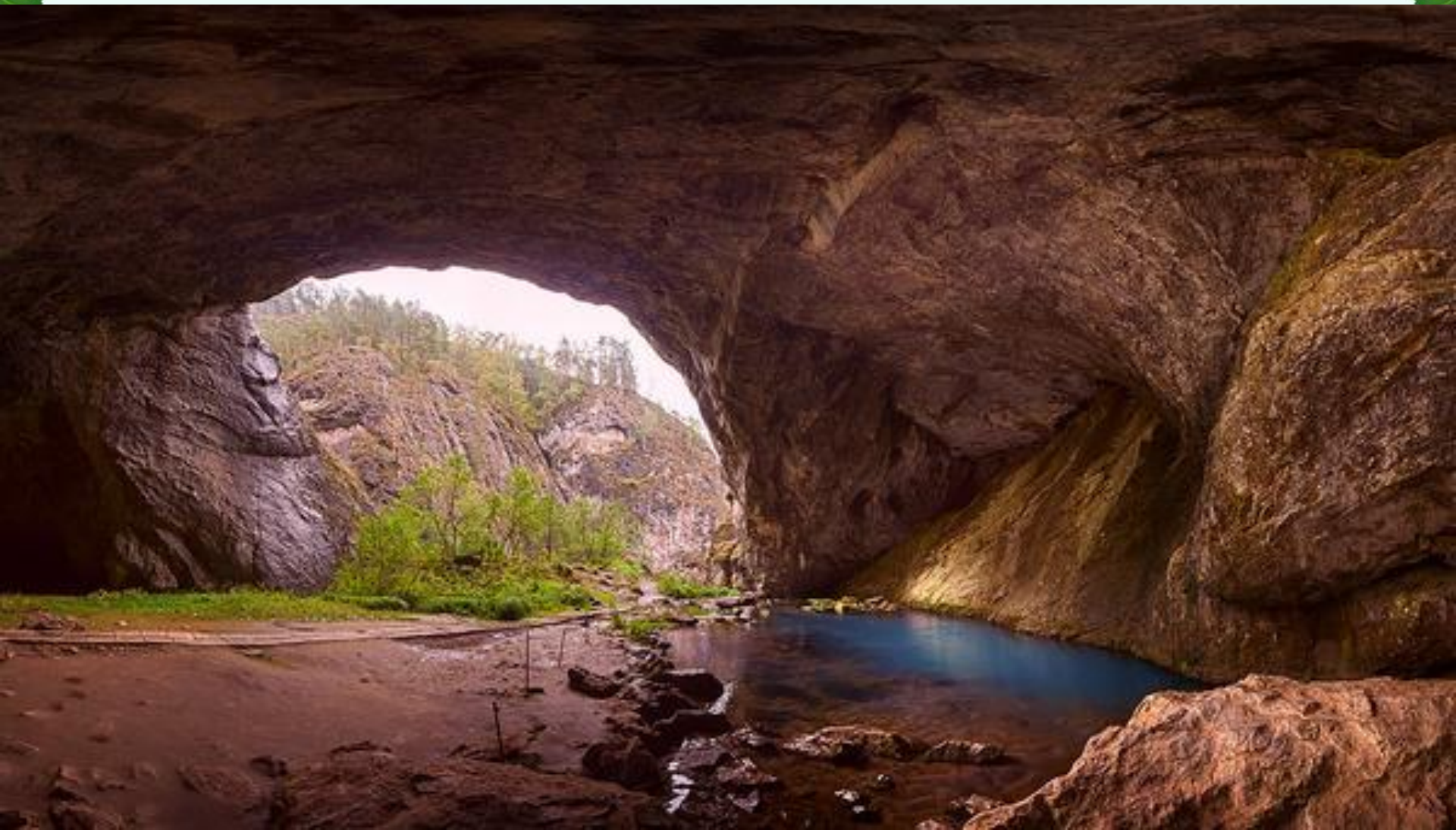

Запиши краткую запись . Выполни проверку двумя способами.

Глубина озера Банное 28 метров, а глубина Голубого озера около Каповой пещеры 80 метров. На сколько метров Голубое озеро глубже Банного?