ПРЯМОУГОЛЬНИК

Урок математики
2 класс
УМК «Школа России»

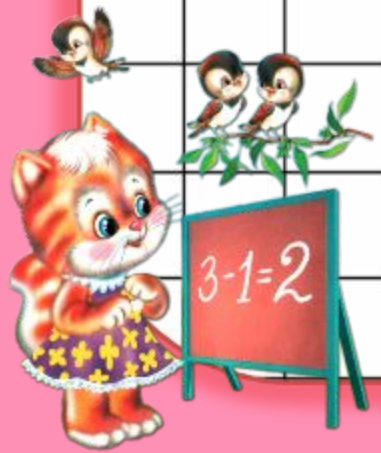

40 – 6 = 34 **Т**

52 – 3 = 49 **И**

33 – 8 = 25 **Е**

17 + 9 = 26 **О**

48 – 7 = 41 **Р**

65 – 5 = 60 **Я**

30 – 3 = 27 **М**

20 – 7 = 13 **Г**

26 + 4 = 30 **Е**

13	25	26	27	30	34	41	49	60
Г	Е	О	М	Е	Т	Р	И	Я

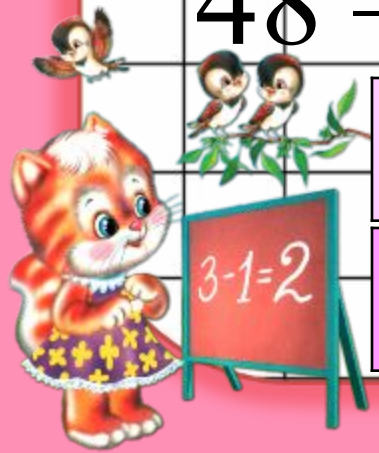

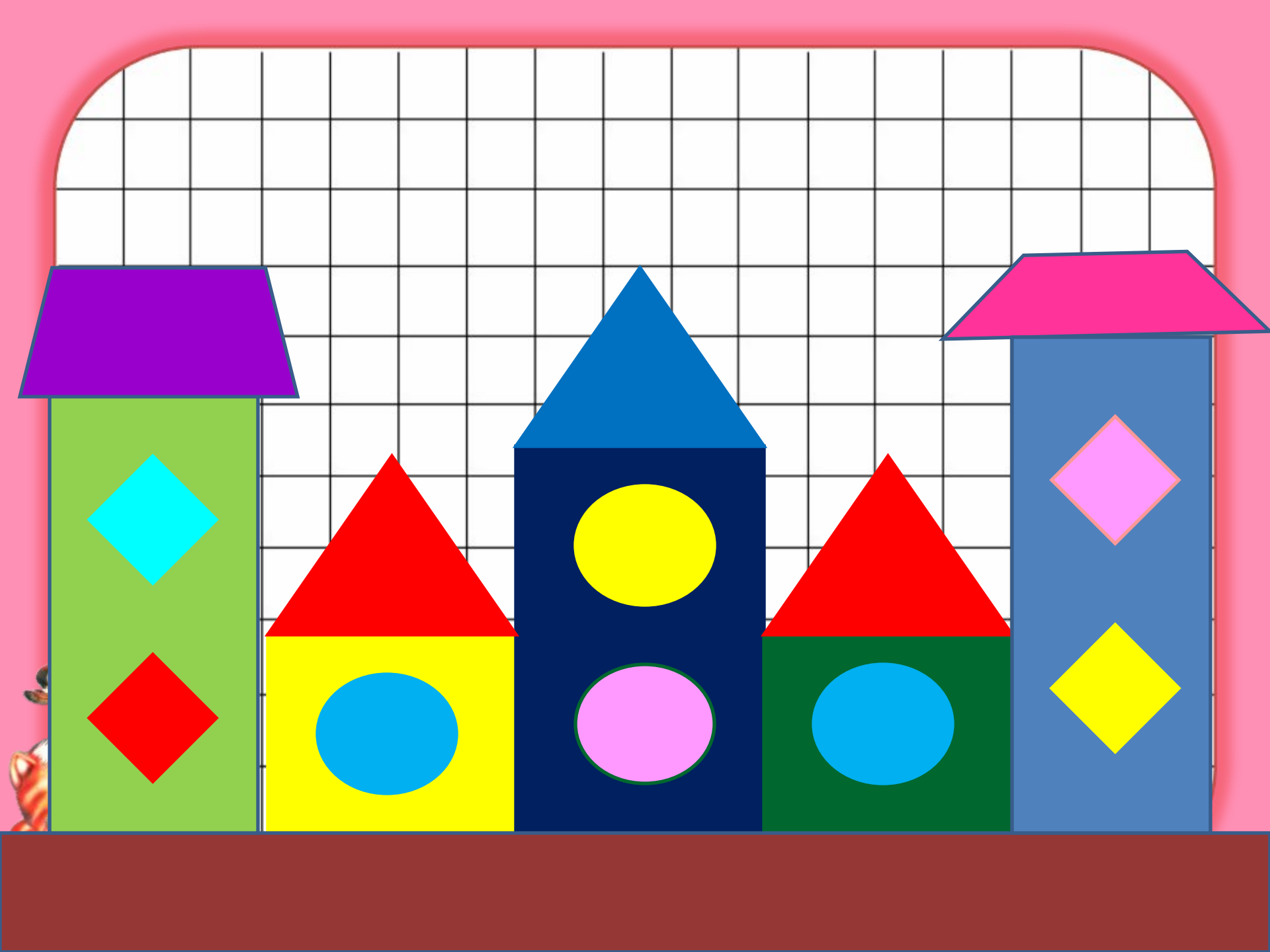

Геометрия- это раздел математики, изучающий пространственные отношения и формы

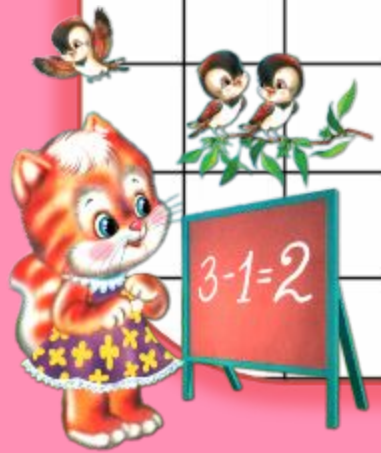

Купили 6 кг риса и 7 кг гречки, а манки – столько, сколько гречки и риса вместе. Сколько манки купили?

(13 кг)

В куске ткани было 42 м. Утром продали 12 м, а вечером – 10 м. Сколько метров осталось?

(20 м)

В школу фигуристов принимают детей не старше 7 лет. Примут ли меня в эту школе на будущий год, если сейчас мне ровно 5.

27 января.
Классная работа.

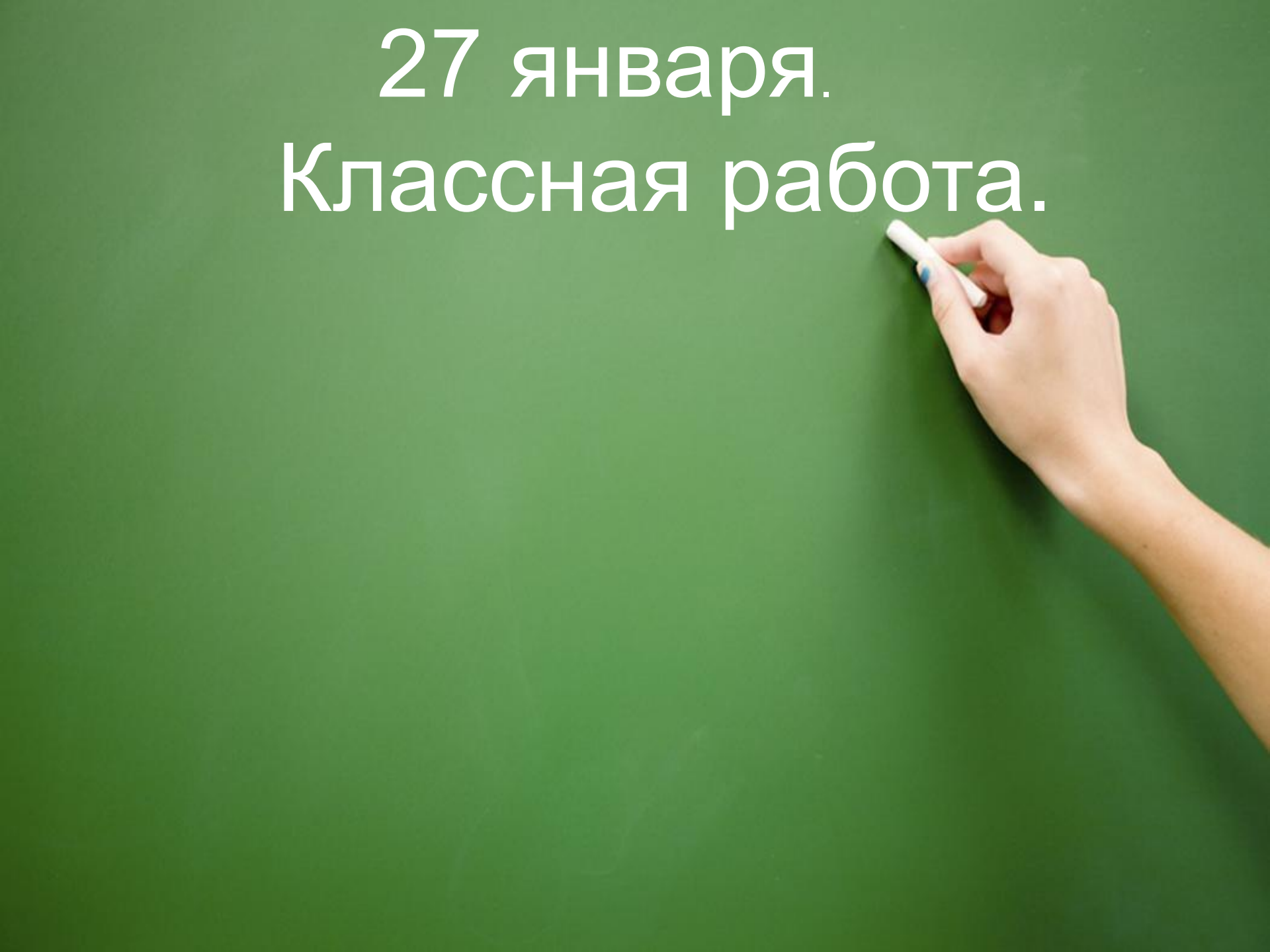

Минутка чистописания

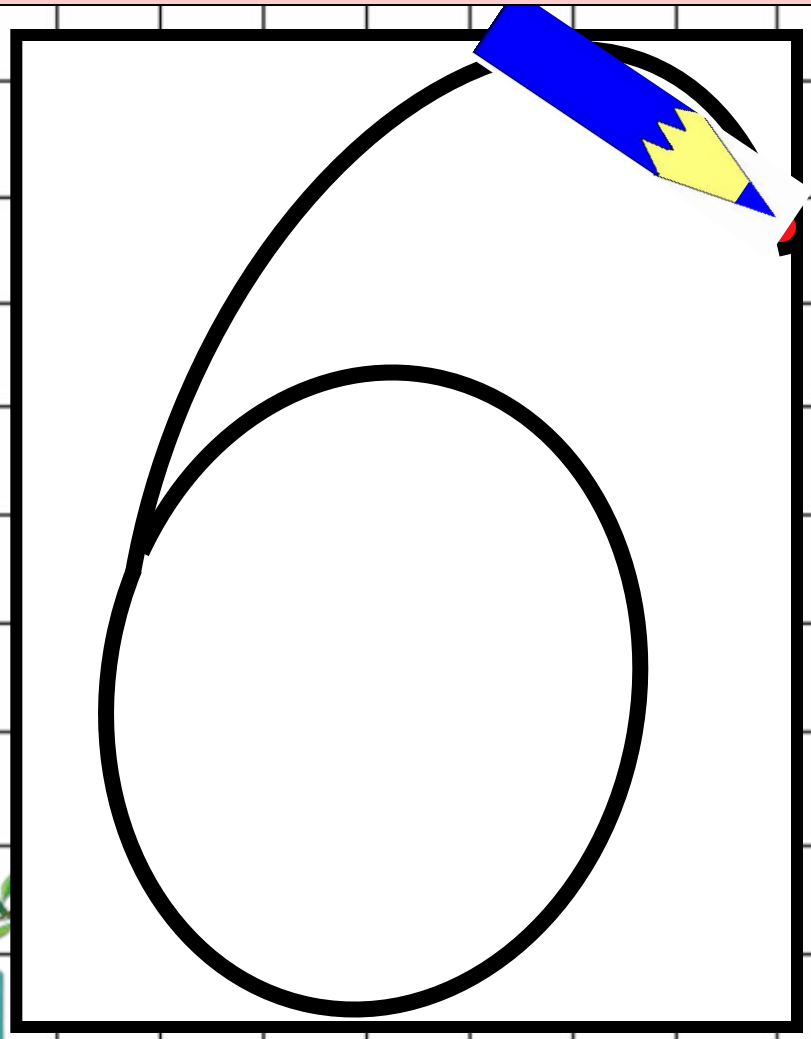

Держи ручку правильно

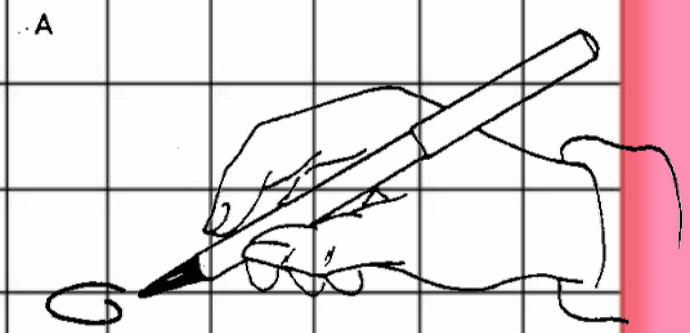

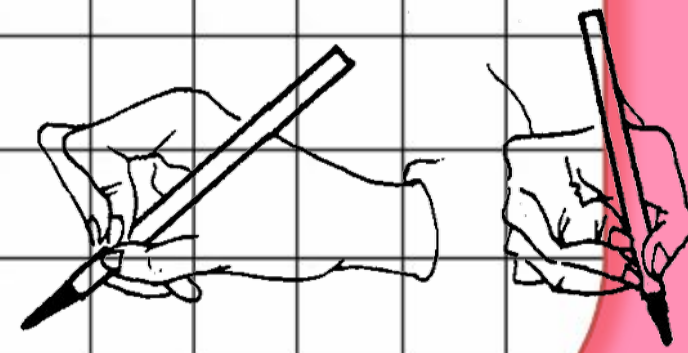

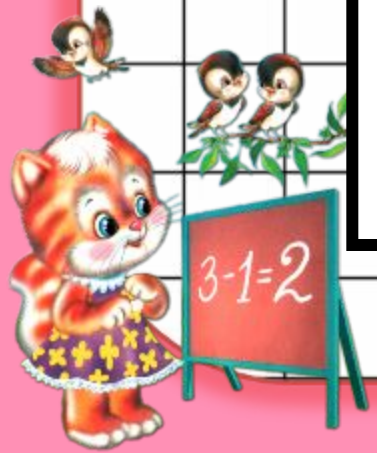

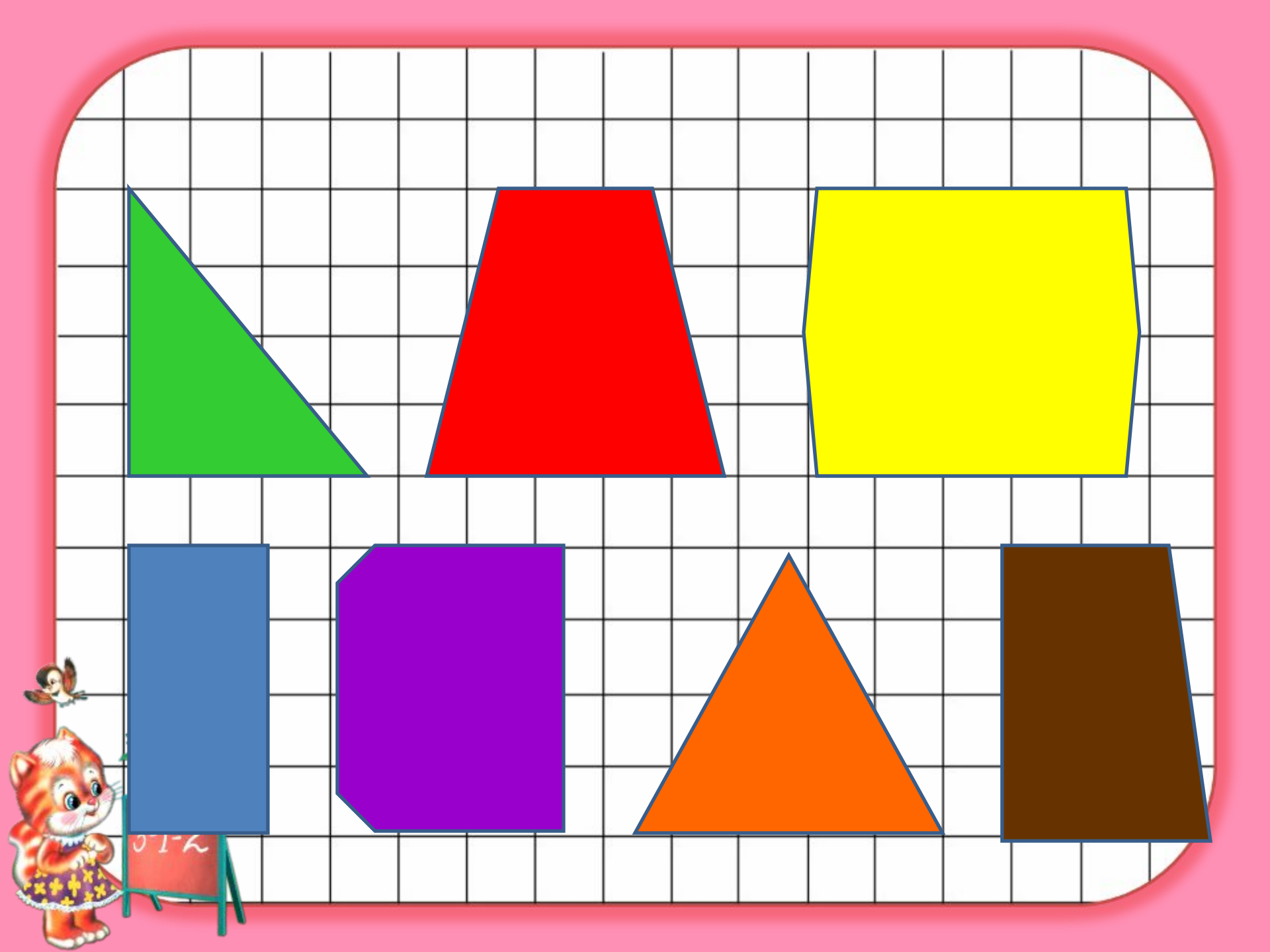

Что такое прямоугольник?

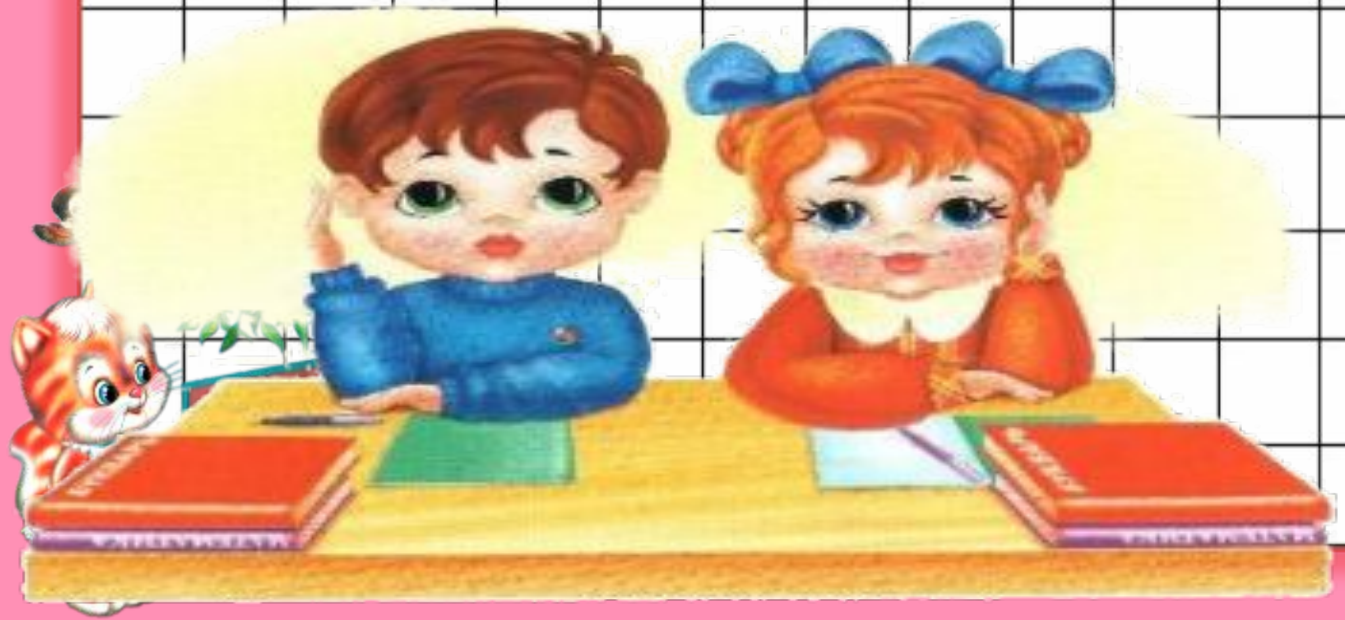

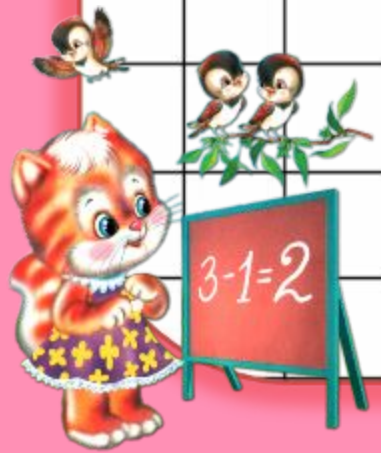
3-1=2

Вывод:

У прямоугольника –

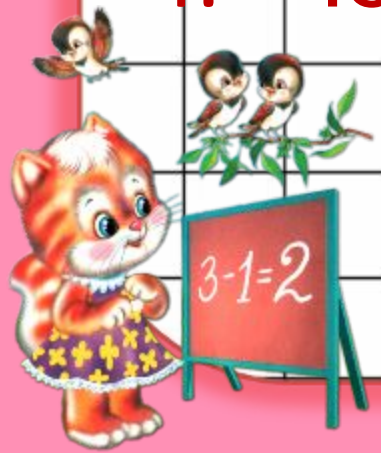

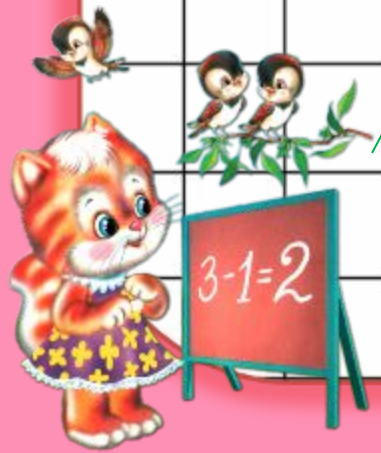

1. Четыре угла.
2. Все углы прямые.
3. Противоположные стороны равны.
4. Четыре стороны.

3-1=2

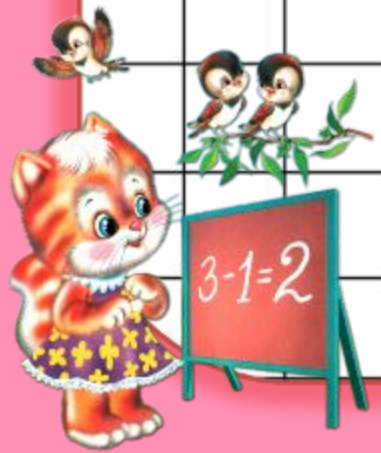

Прямоугольник - это четырёхугольник, у которого углы прямые.

Физкультминутка

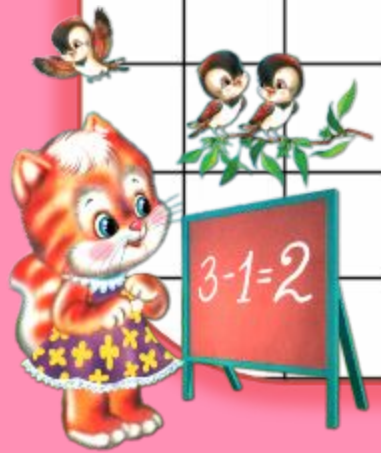

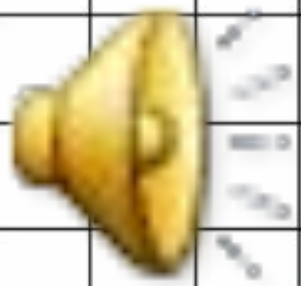

Работа по учебнику

№ 2

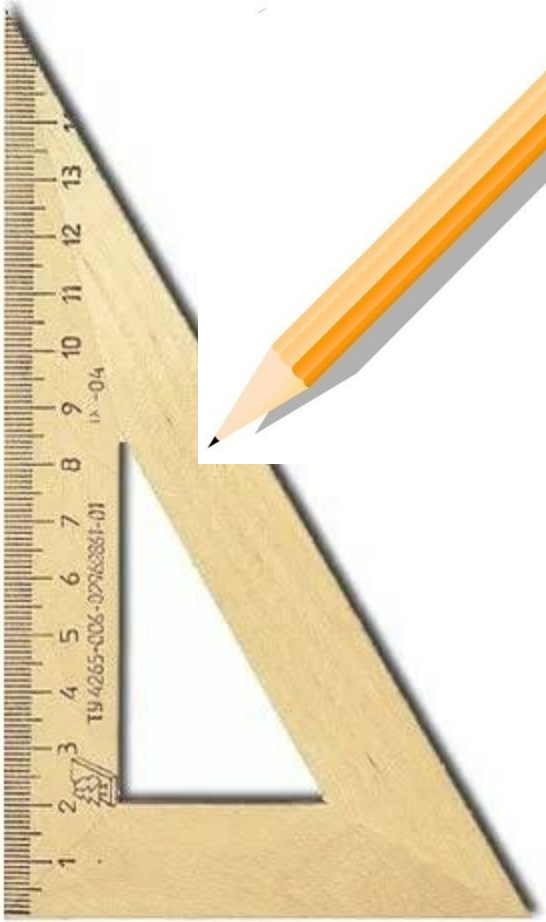

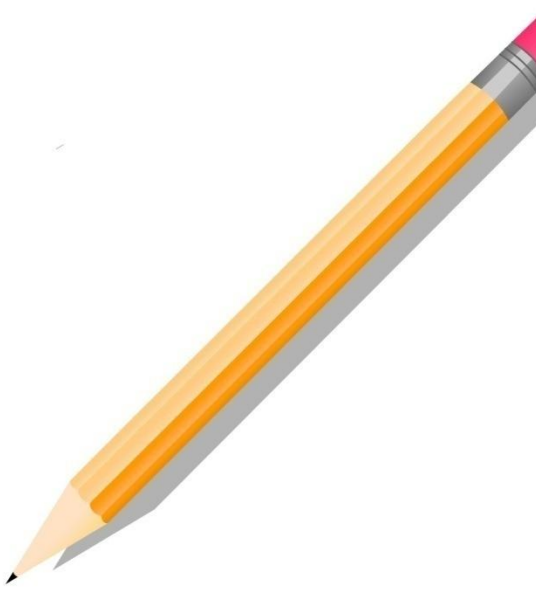

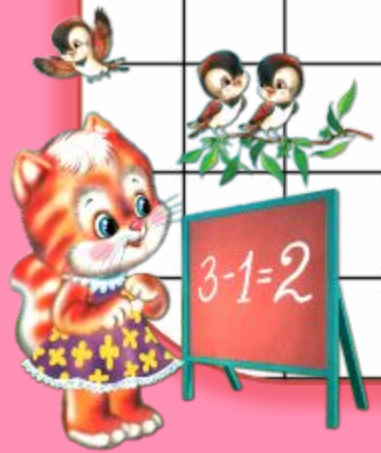

Работа по учебнику

№ 2

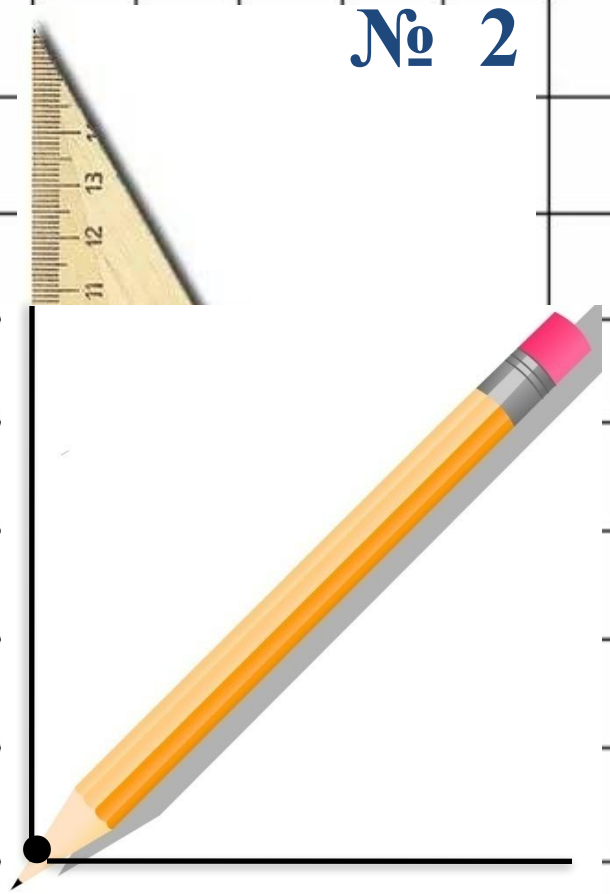

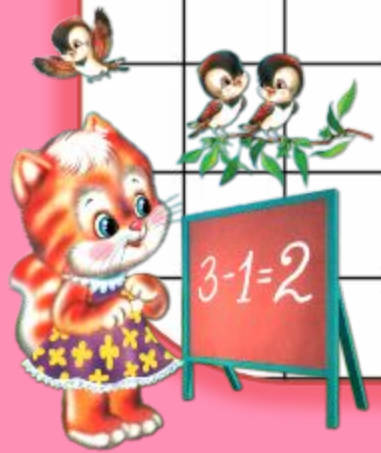

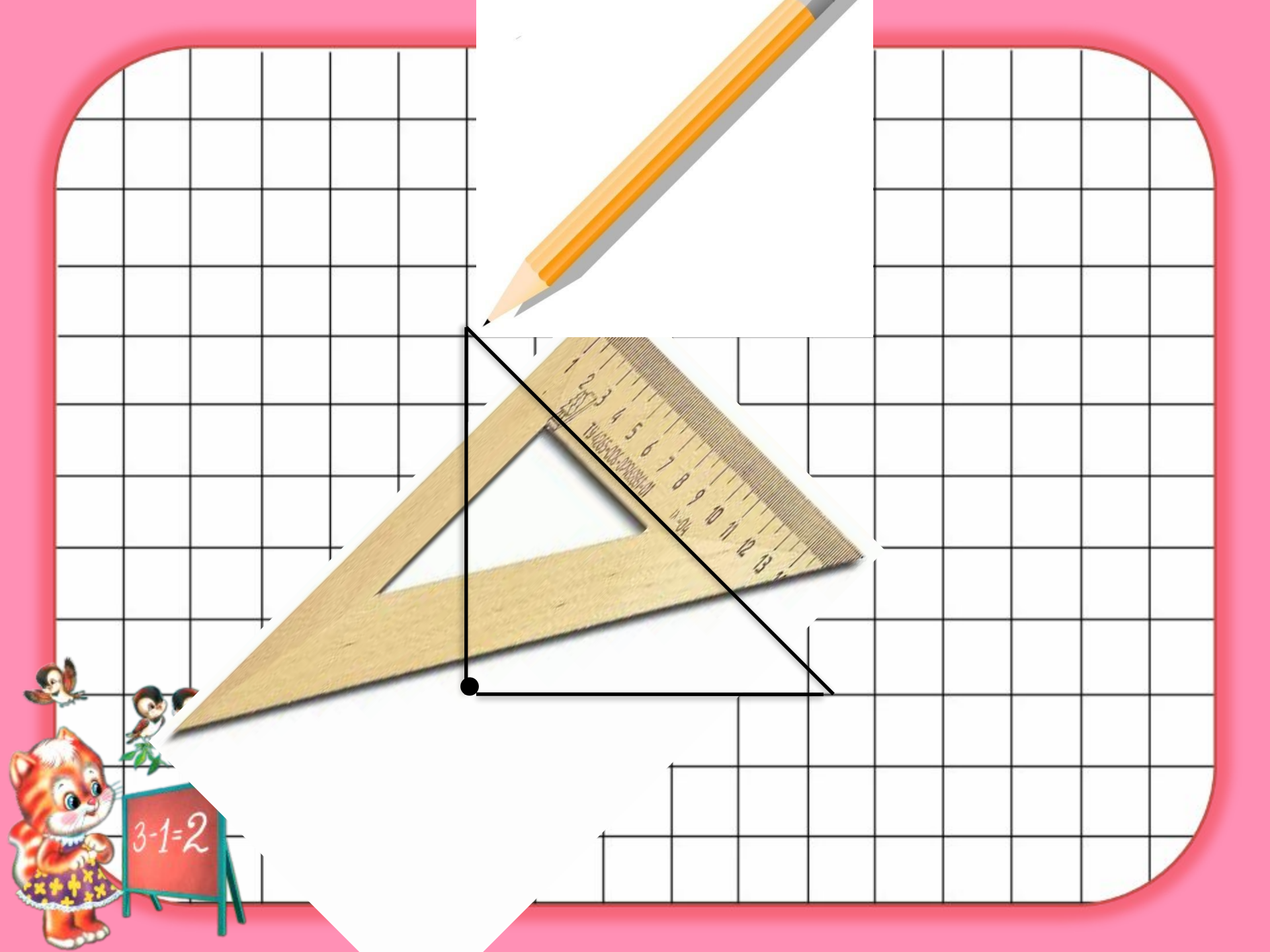
3-1=2

Работа по учебнику

№ 2

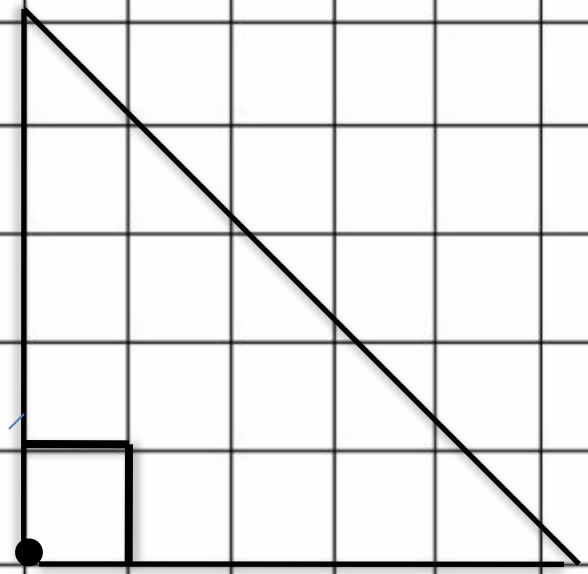

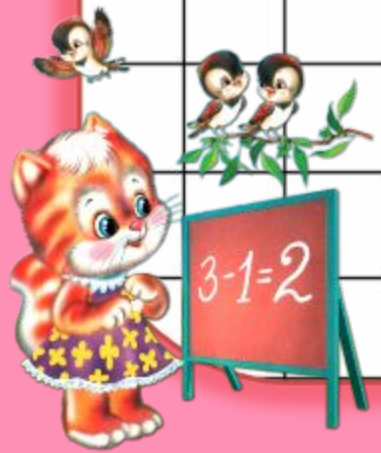

Работа по учебнику

№ 2

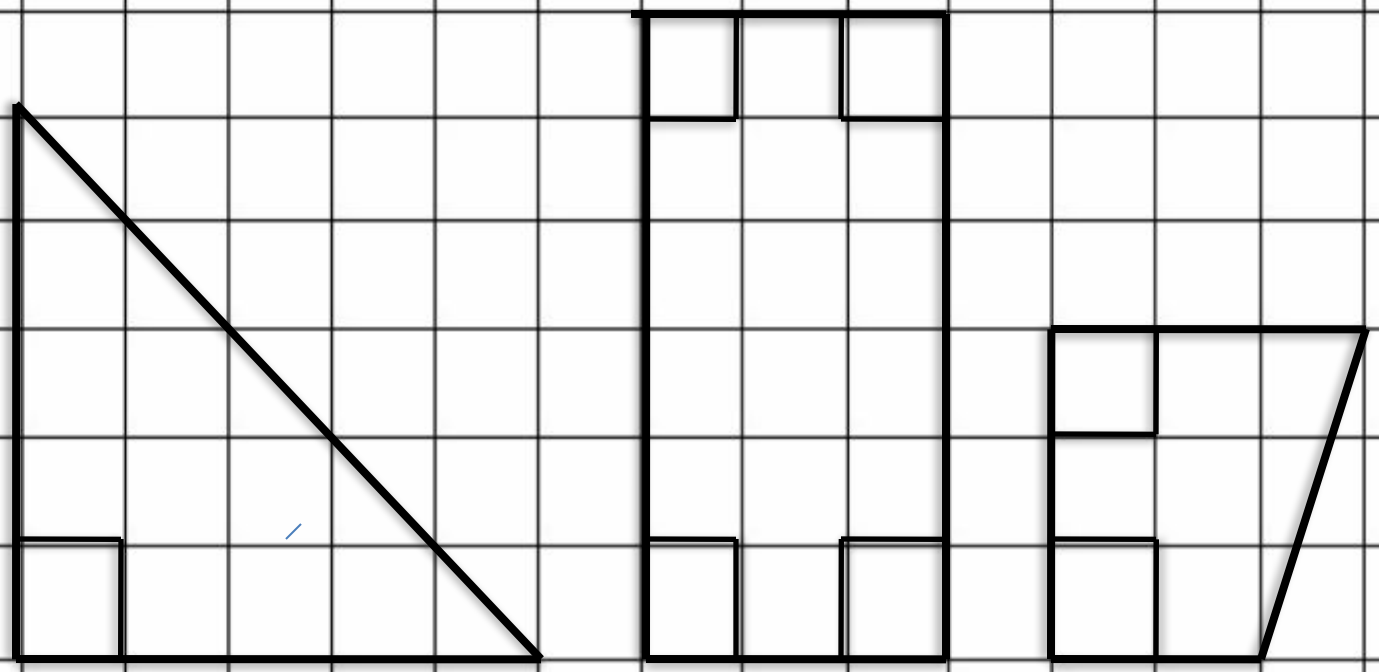

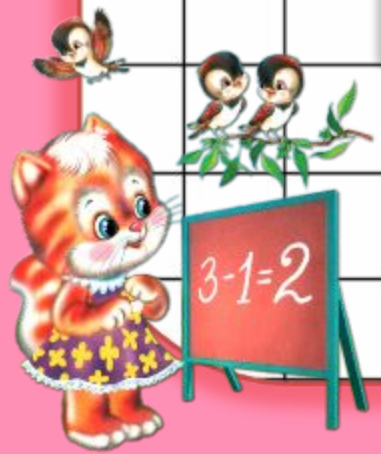

Работа по учебнику

№ 2

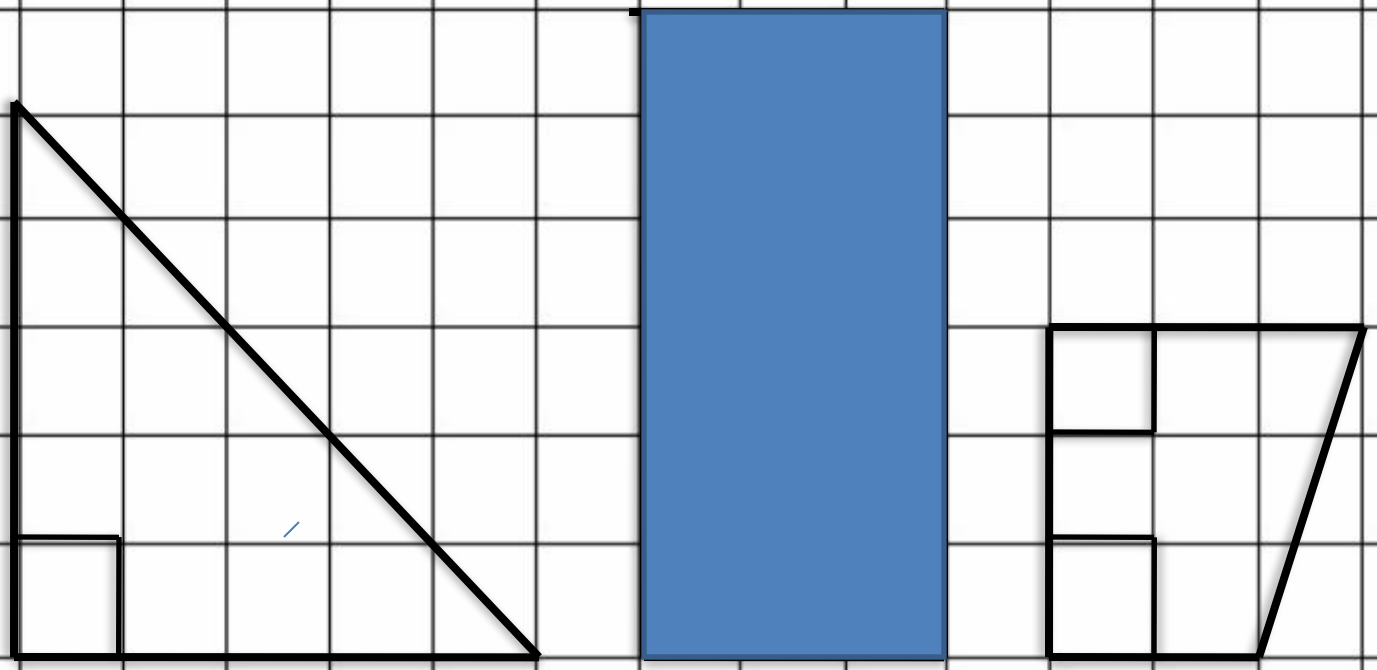

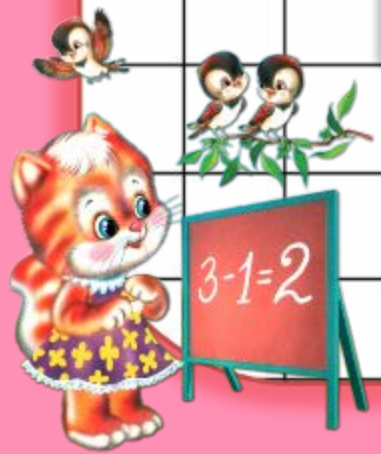

РЕФЛЕКСИЯ

Чемодан – в него вы положите знания, которые получили сегодня на уроке и повезете с собою потому, что они пригодятся вам в дальнейшем.

Ксерокс – это знания, которые вы получили сегодня на уроке, и вы поделитесь ими с другими людьми (мамой, папой, бабушкой, друзьями, соседями и др.)

Мясорубка – это знания, которые вы получили сегодня на уроке, переработаете, и может быть когда-нибудь используете.

Корзина – это знания, которые вы получили сегодня на уроке вам не пригодятся, и вы выбросите их в мусор.

СПАСИБО ЗА УРОК!

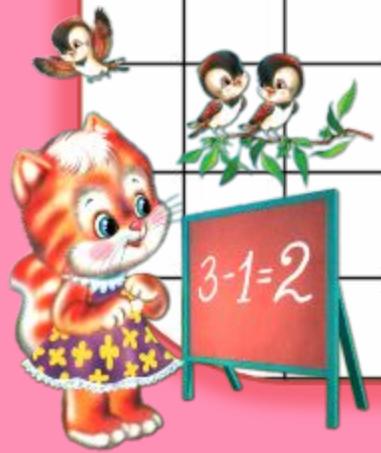

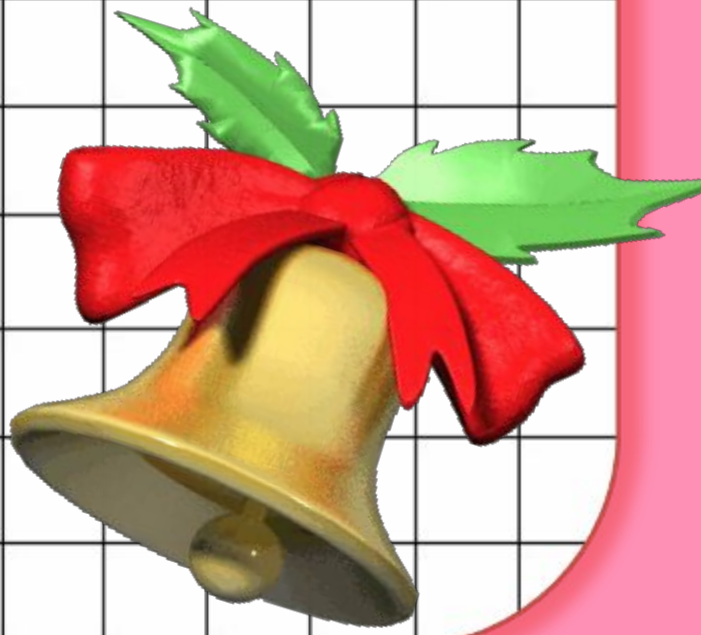