Математика

Посчитай и скажи ответ

5 + 3 – 2 =

8 + 2 – 5 =

9 + 0 – 3 =

3 + 3 – 4 =

Посчитай от 5 до 15.

Мерку новую в класс принесли.
Это мера длины.
Как её называют? Вопрос.
Чтобы тему урока узнать,
Эту запись нам надо расколдовать

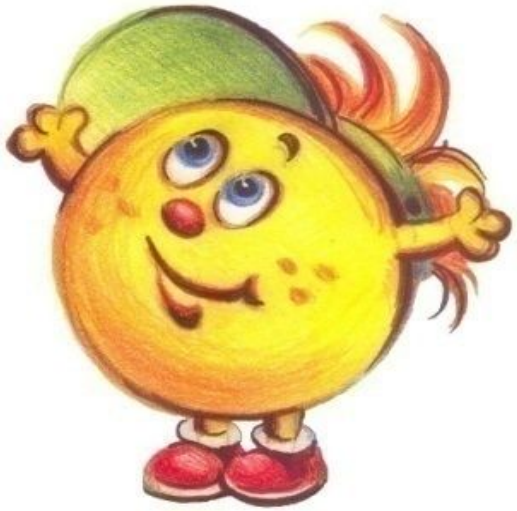

3	5	4	10	3	5	2	6

Р- 10- 4 М- 6- 3 Д- 6- 3

Ц- 7- 3 Е- 9- 4

И- 4+ 6 Т- 9- 7

Что такое дециметр?

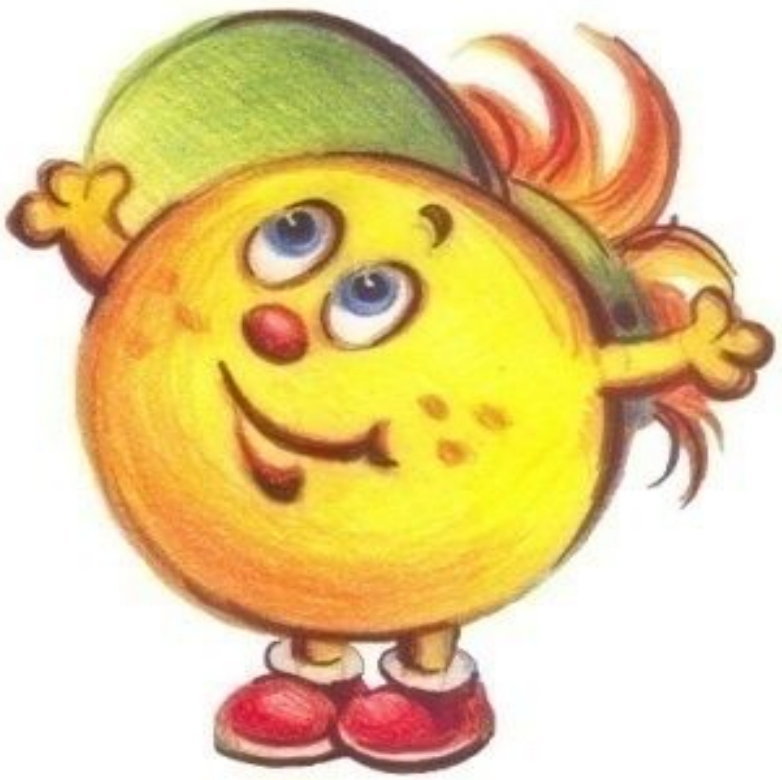

10 единиц- это 1 десяток, а 10 см – это 1 дм.

10 см= 1дм

1 дм = 10 см

Длина. Дециметр.

1 дм = 10 см

1

2 дм = ☐ см	4 дм = ☐ см	6 дм = ☐ см
3 дм = ☐ см	5 дм = ☐ см	8 дм = ☐ см

2

50 см = ☐ дм	70 см = ☐ дм	60 см = ☐ дм
10 см = ☐ дм	90 см = ☐ дм	40 см = ☐ дм

4 >, <, =

4 см ☐ 9 дм	50 см ☐ 6 дм	8 дм ☐ 80 см
7 дм ☐ 70 см	3 дм ☐ 20 см	70 см ☐ 9 дм

5

5 дм + 3 дм = ☐ дм	60 см – 1 дм = ☐ дм
9 дм – 2 дм = ☐ дм	4 дм + 30 см = ☐ дм

6

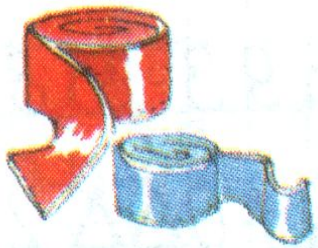

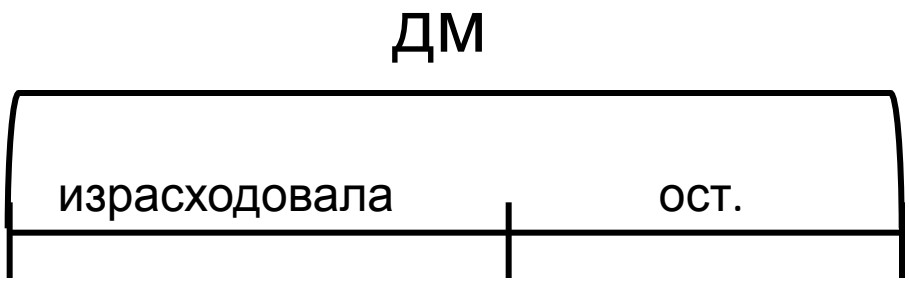

Таня купила 5 дм красной тесьмы и 4 дм голубой. 30 см она израсходовала. Сколько у неё осталось?

ПОДВОДИМ ИТОГИ

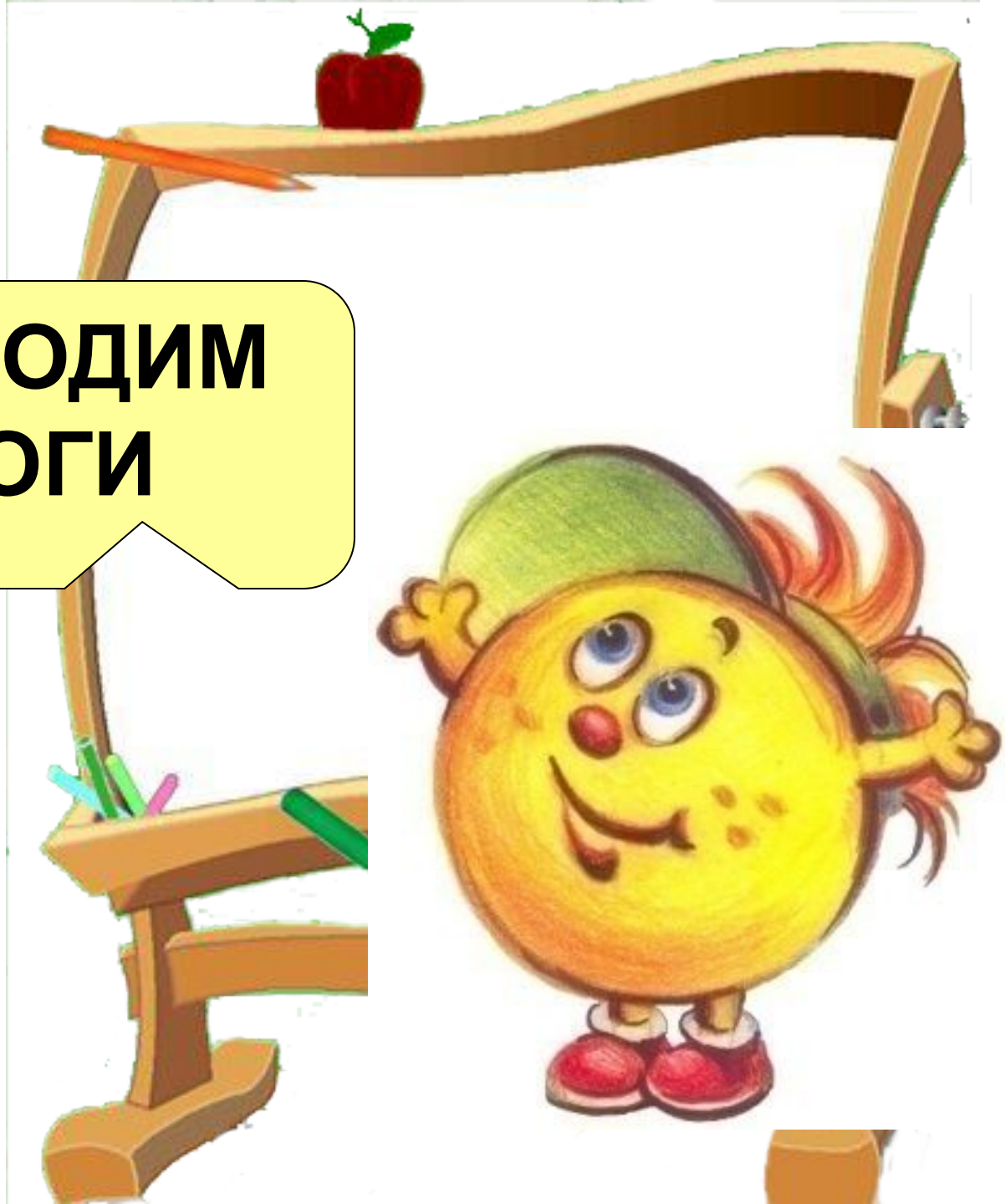