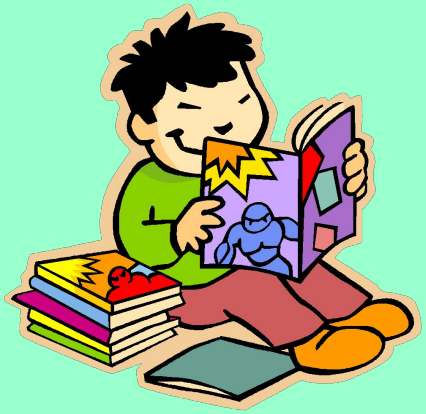

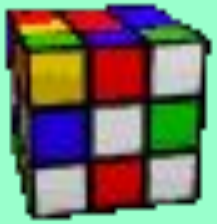

МАТЕМАТИКА

1 клас с

На рыбалке.

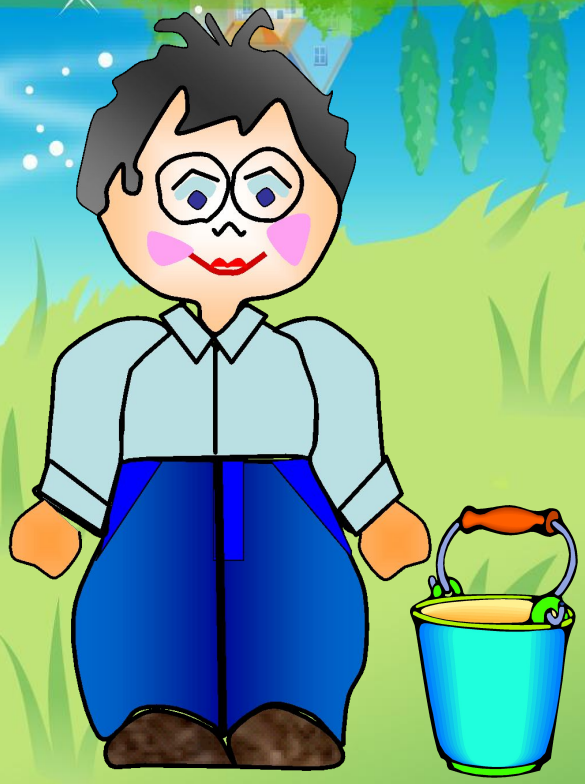

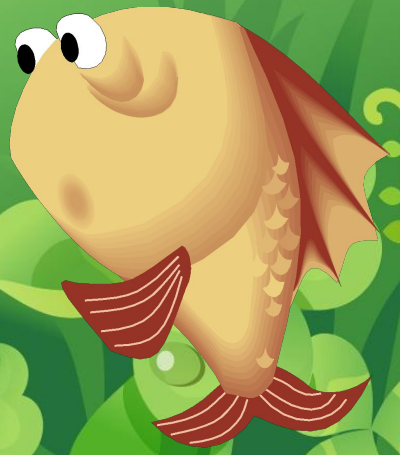

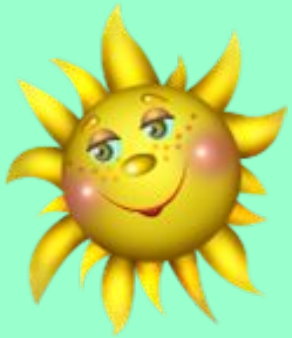

4 + 3 = ?

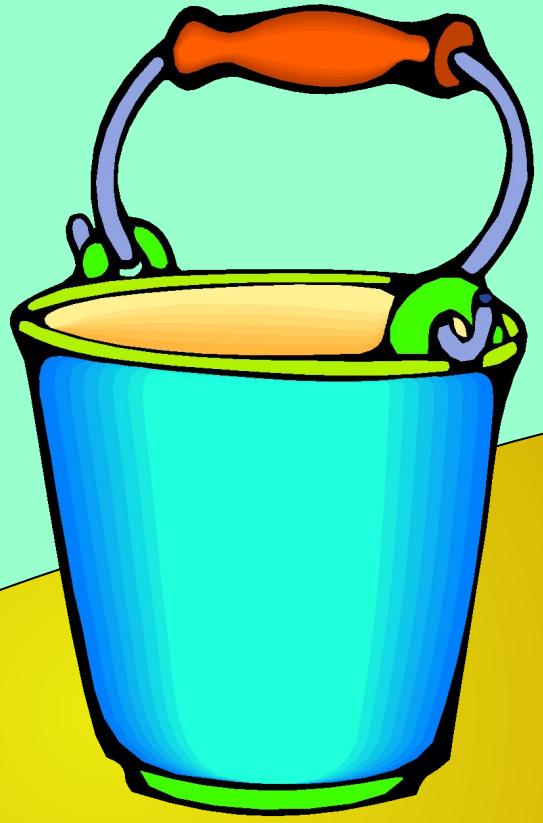

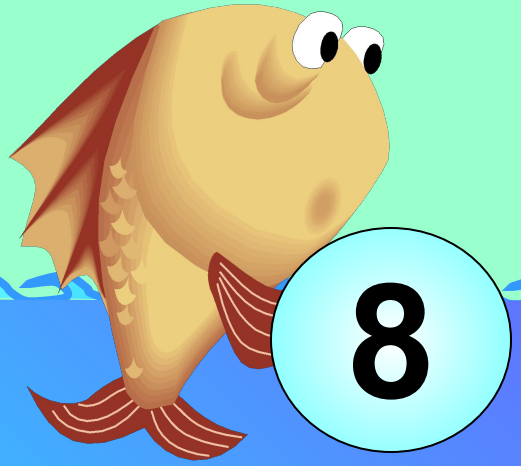

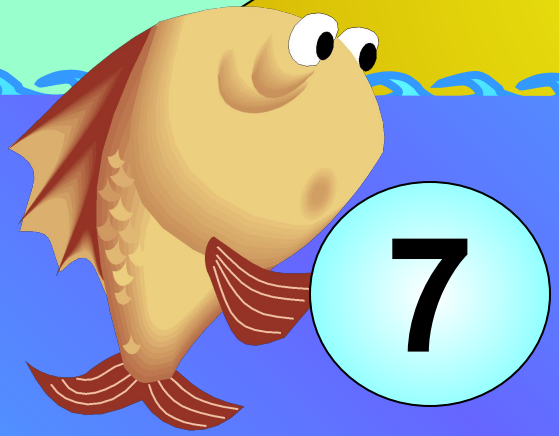

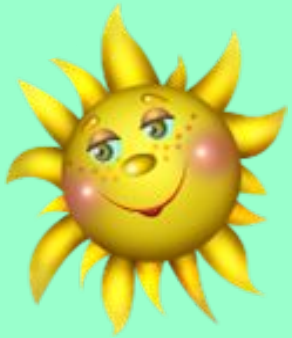

4 + 0 = ?

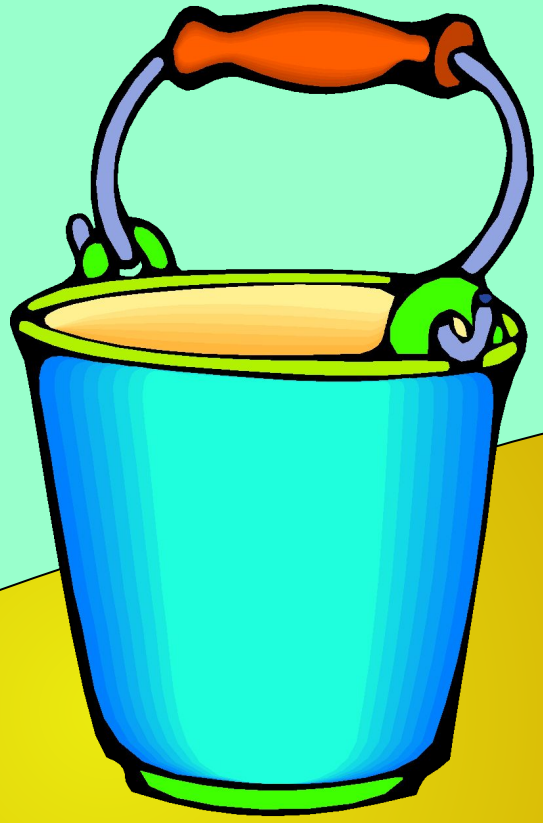

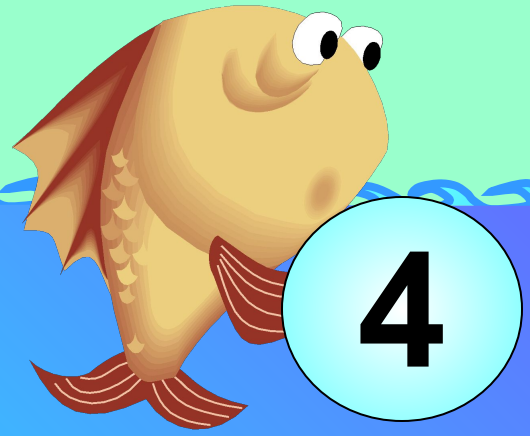

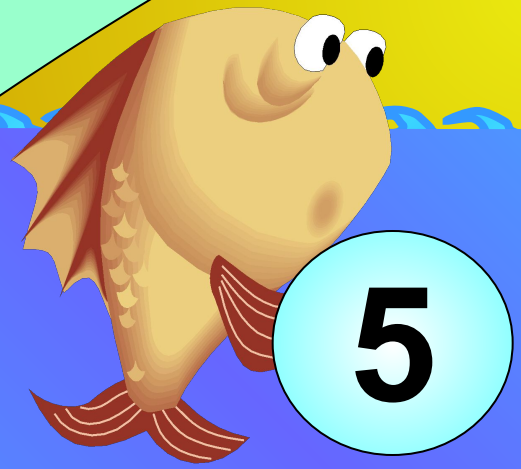

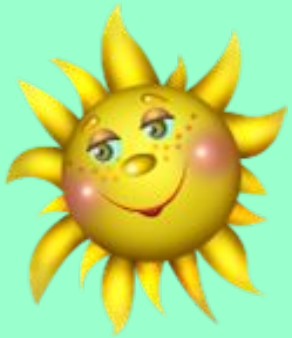

10 - 4 = ?

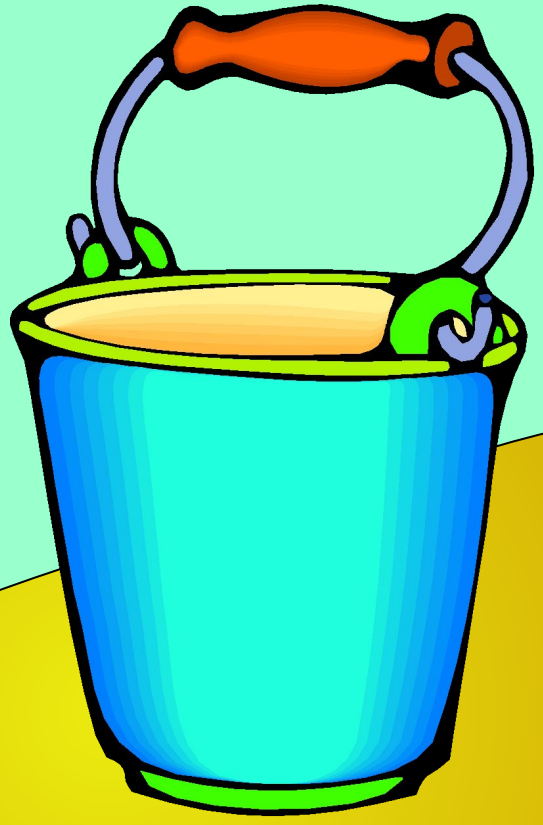

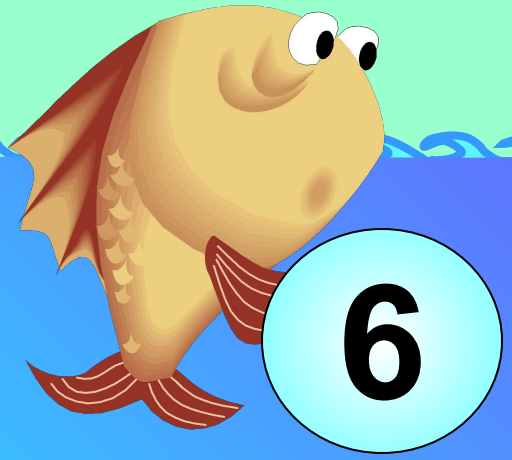

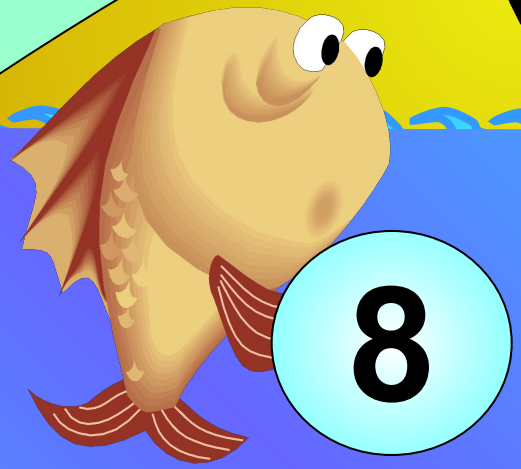

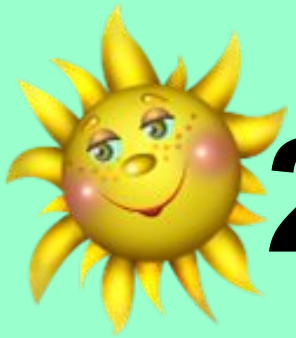

20 + 60 = ?

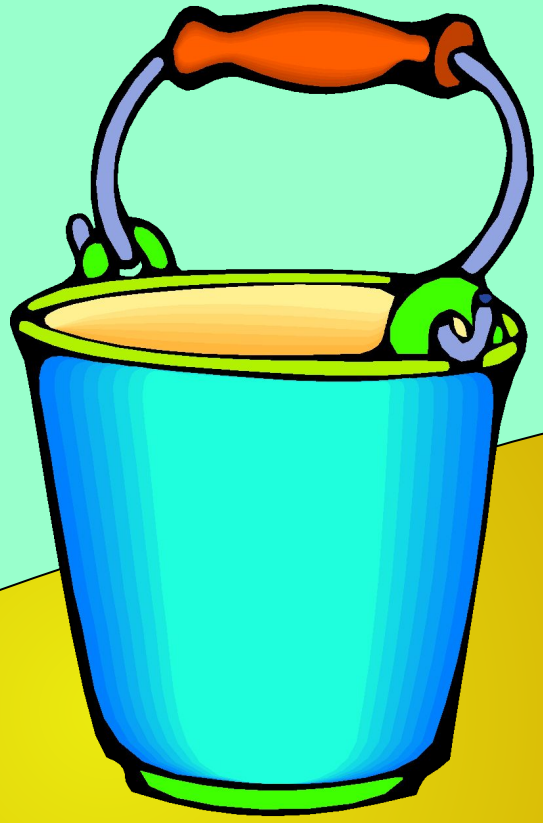

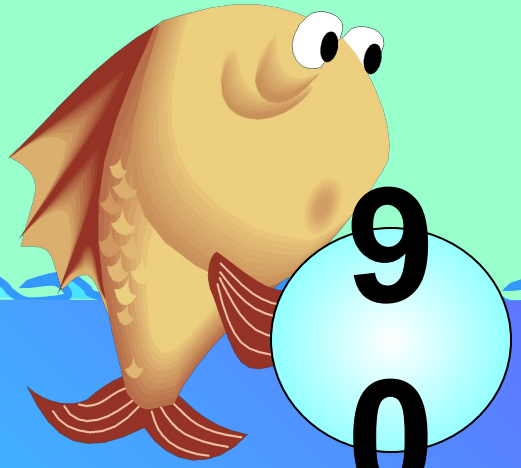

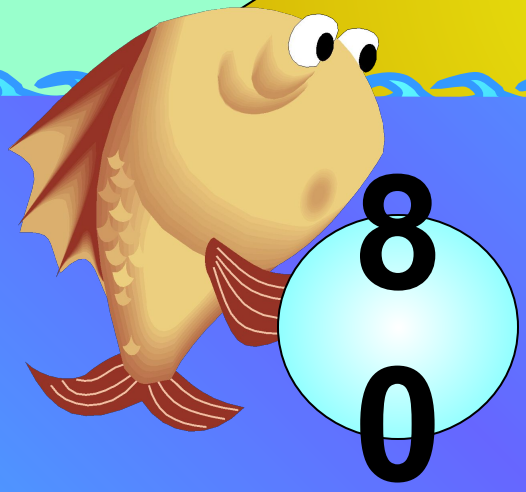

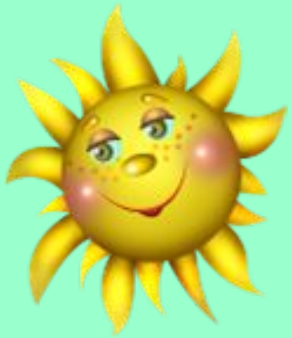

4 + 5 = ?

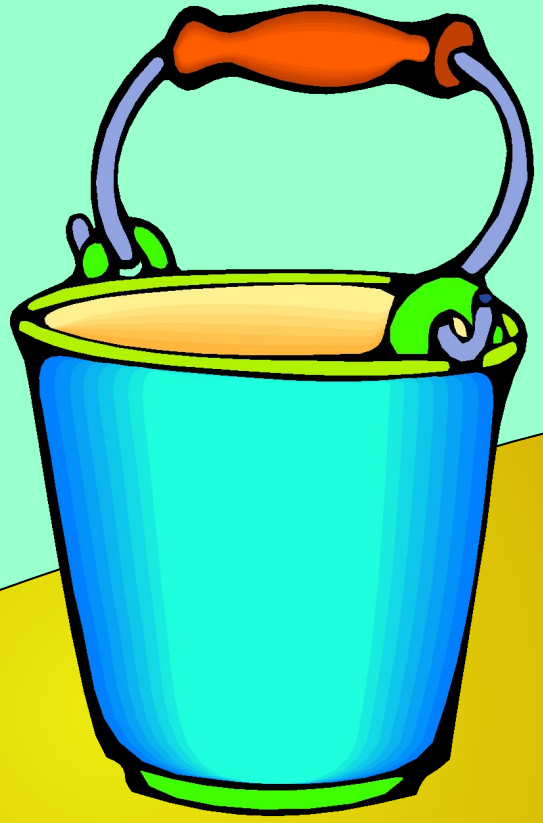

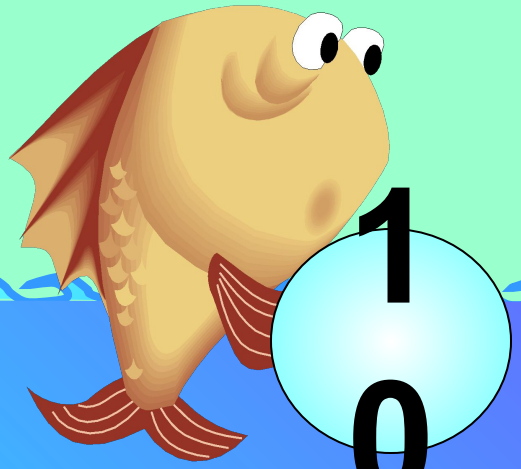

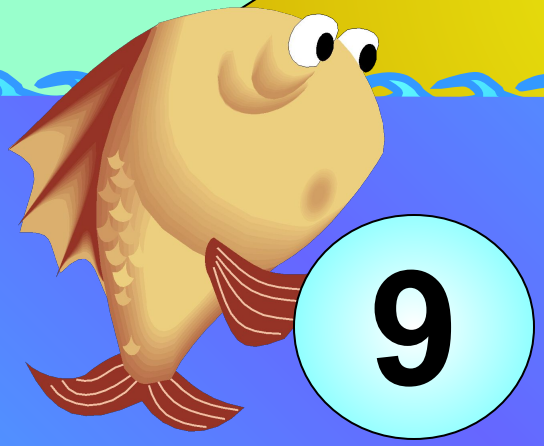

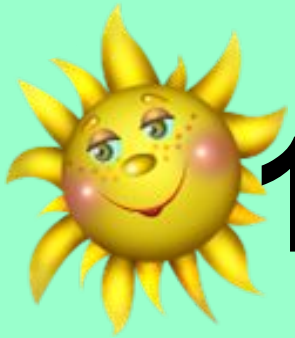

10 + 60 = ?

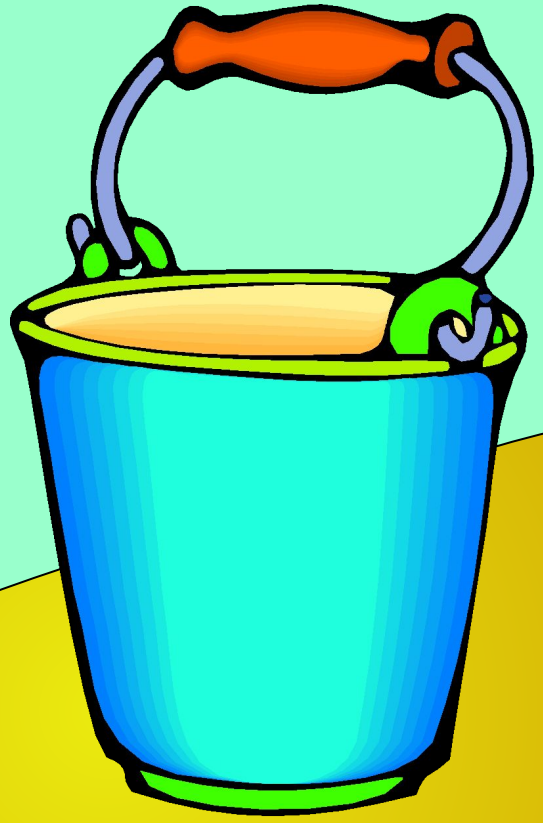

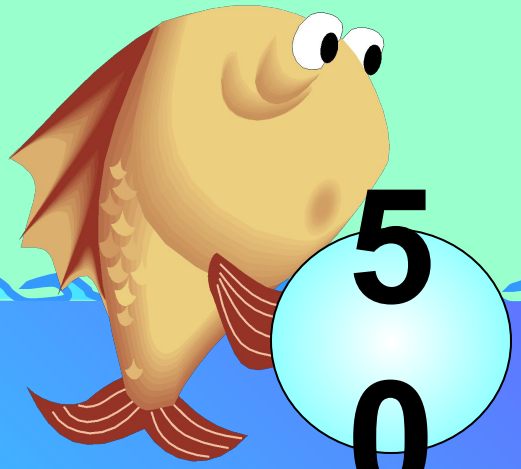

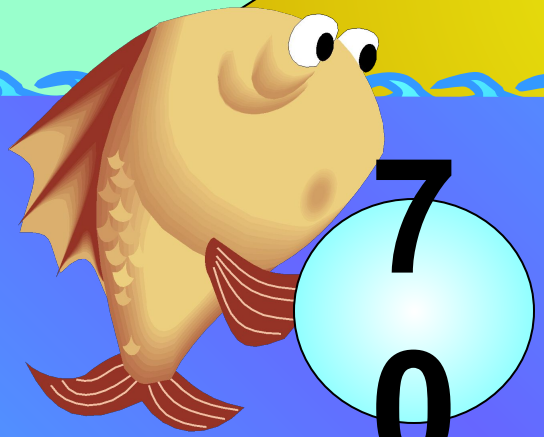

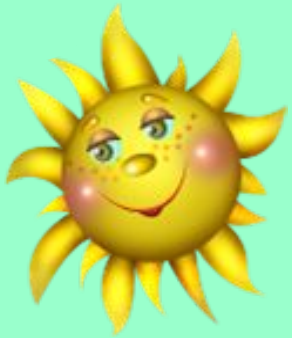

10 - 7 = ?

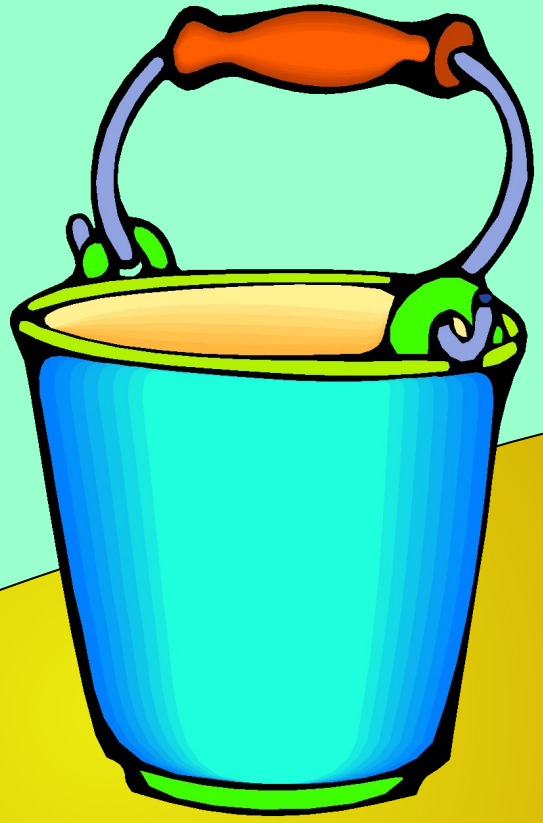

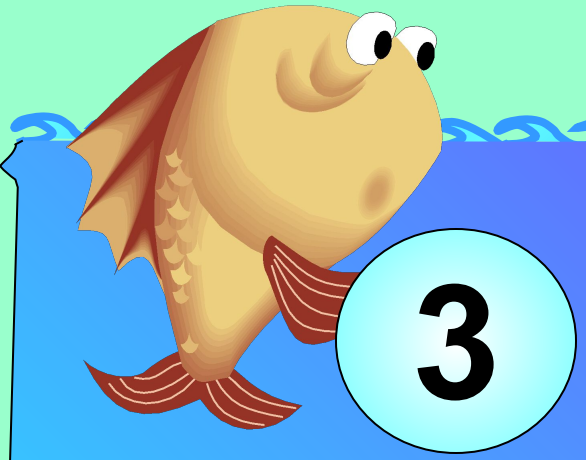

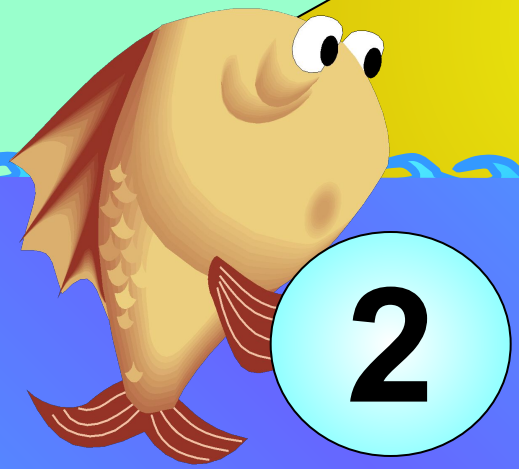

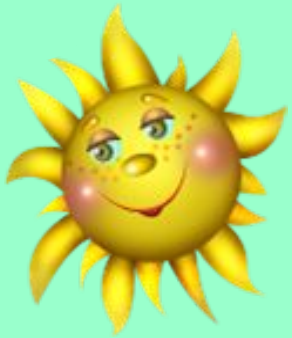

20 + 30 = ?

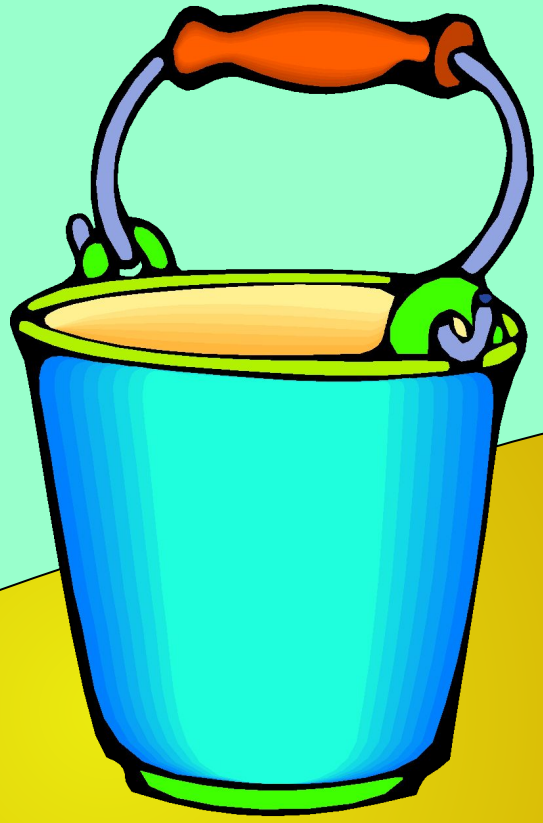

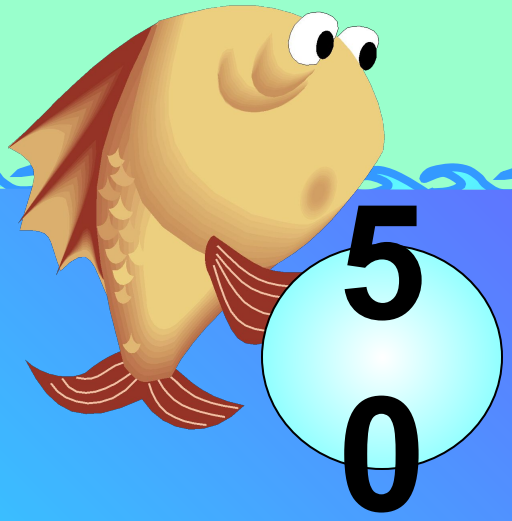

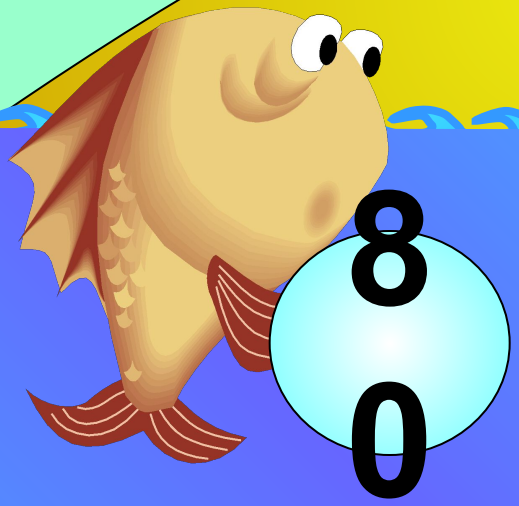

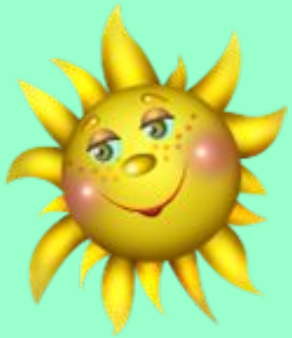

7 - 7 = ?

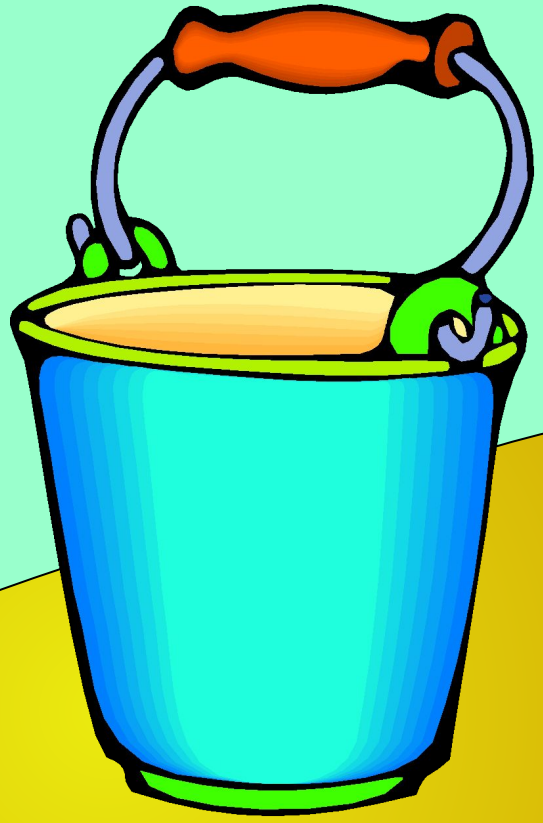

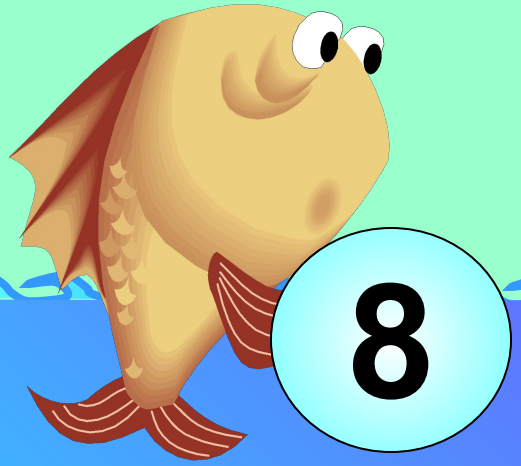

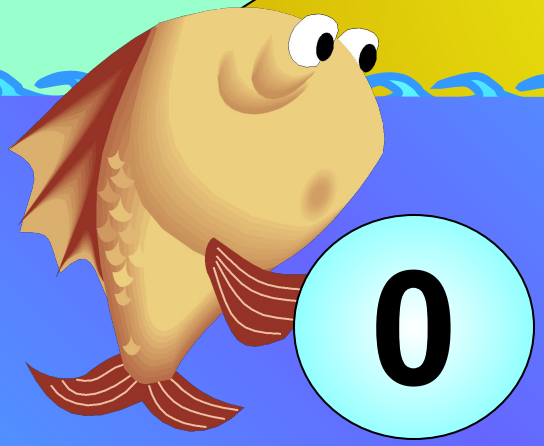

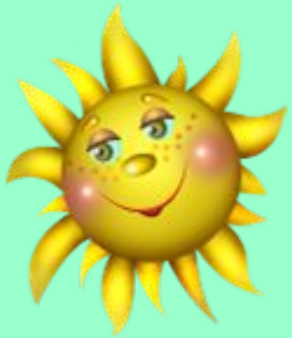

9 - 8 = ?

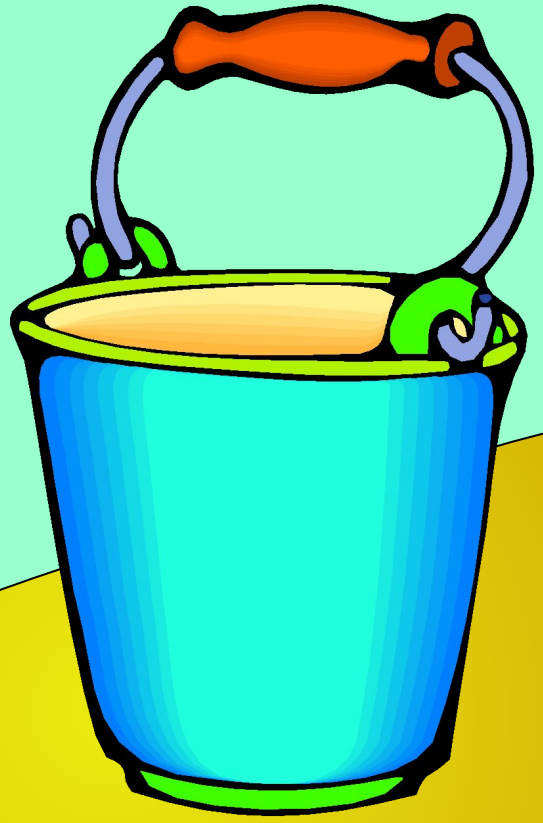

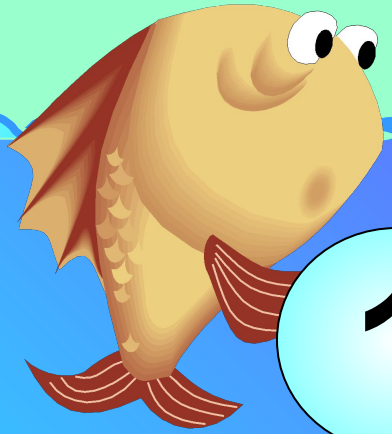

1

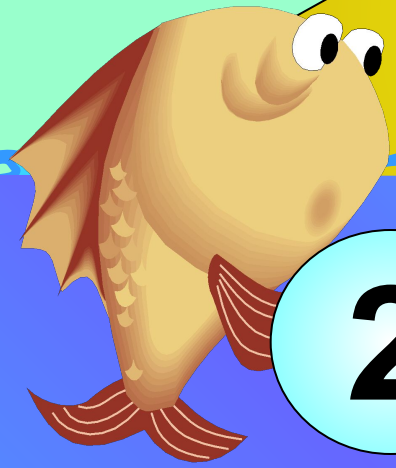

2

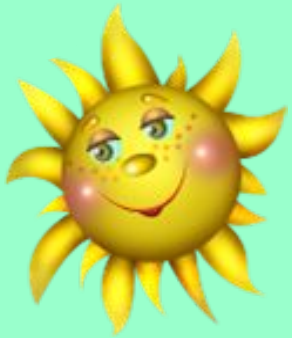

4 + 4 = ?

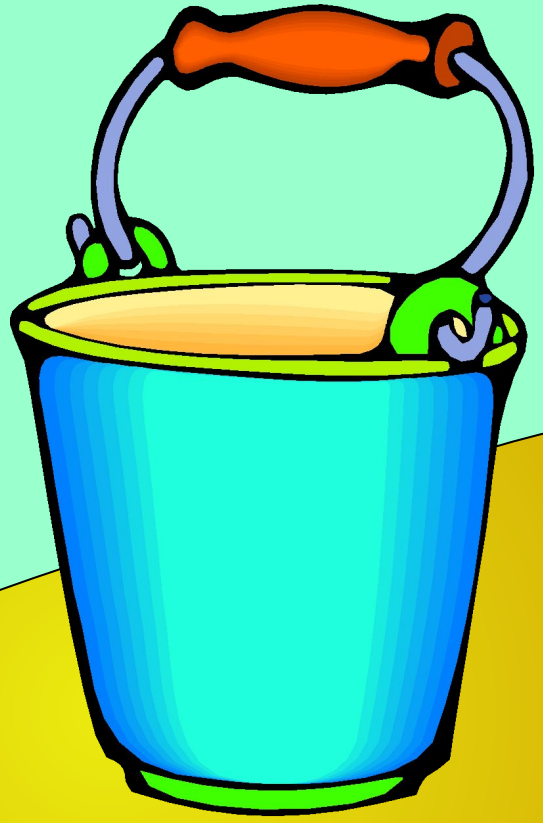

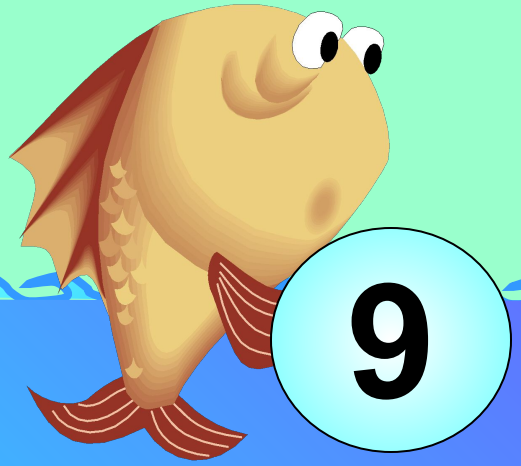

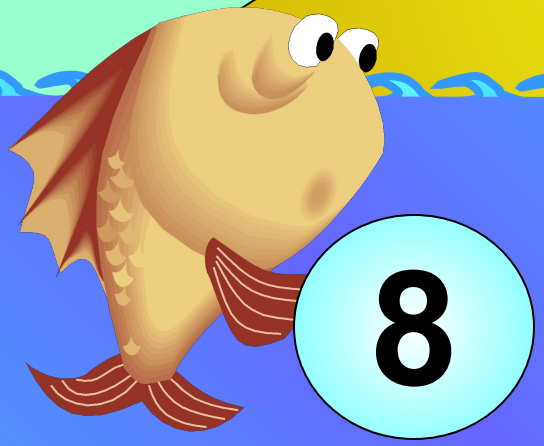

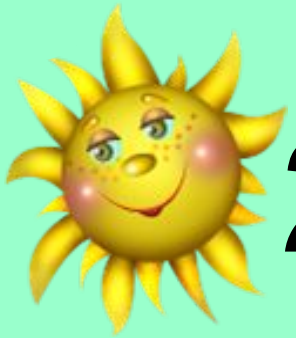

20 + 40 = ?

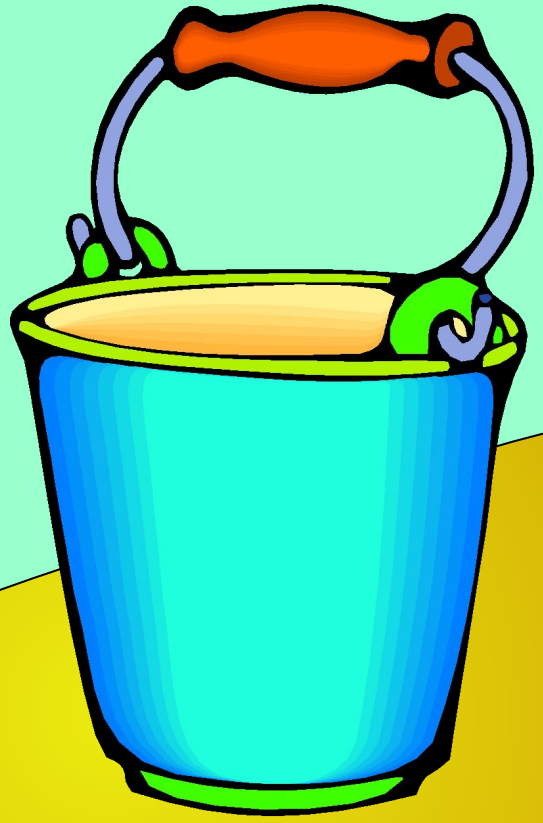

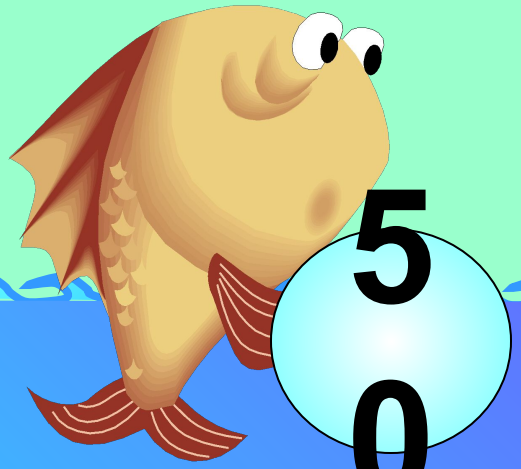

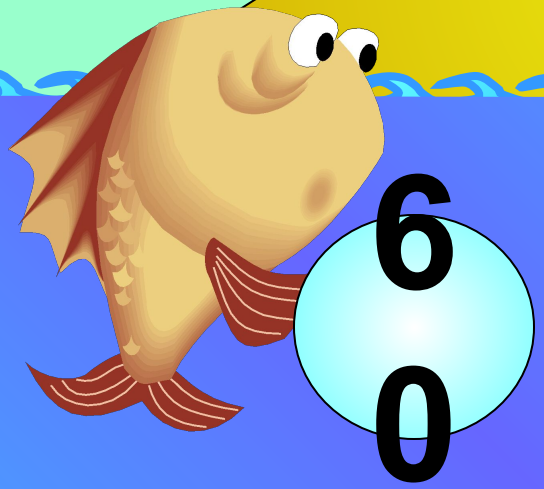

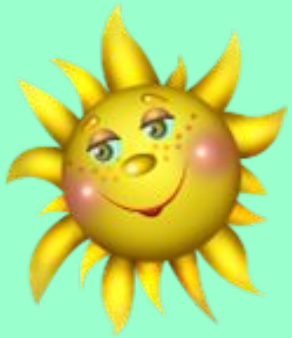

7 - 0 = ?

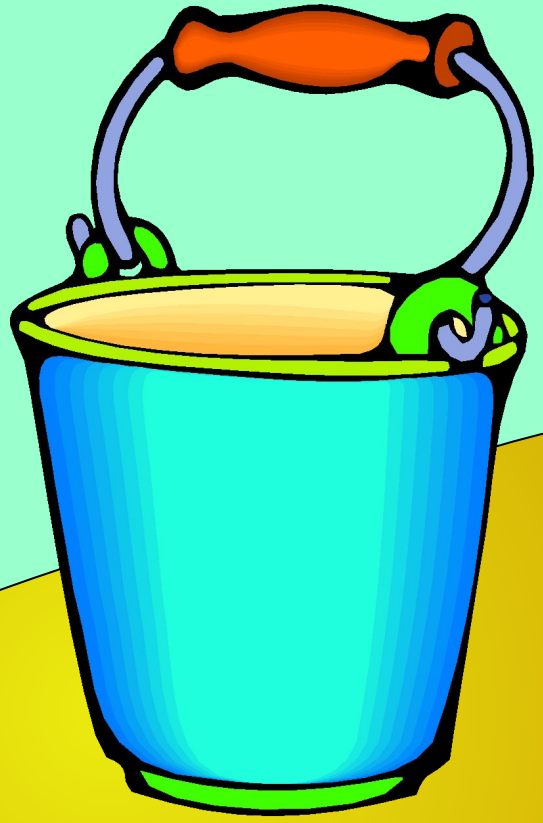

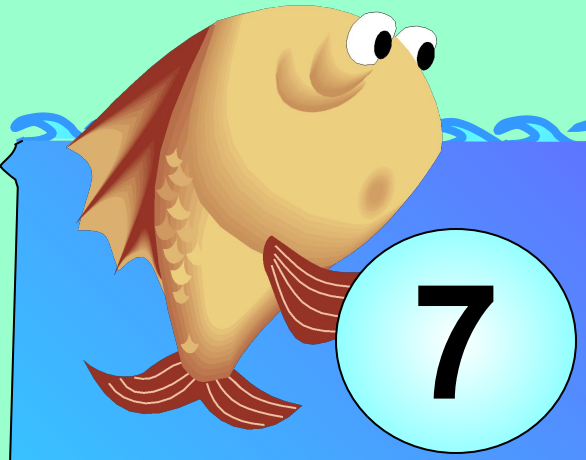

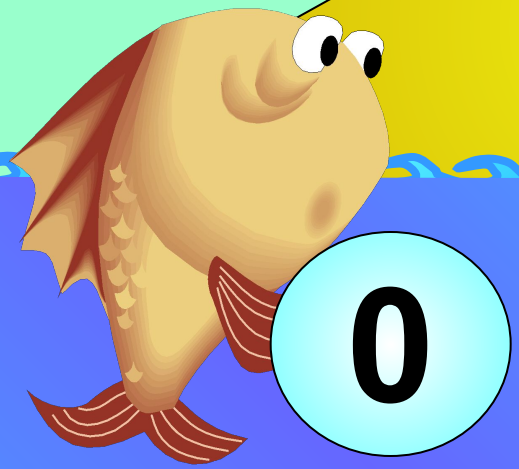

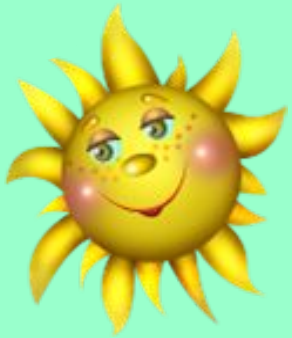

3 + 3 = ?

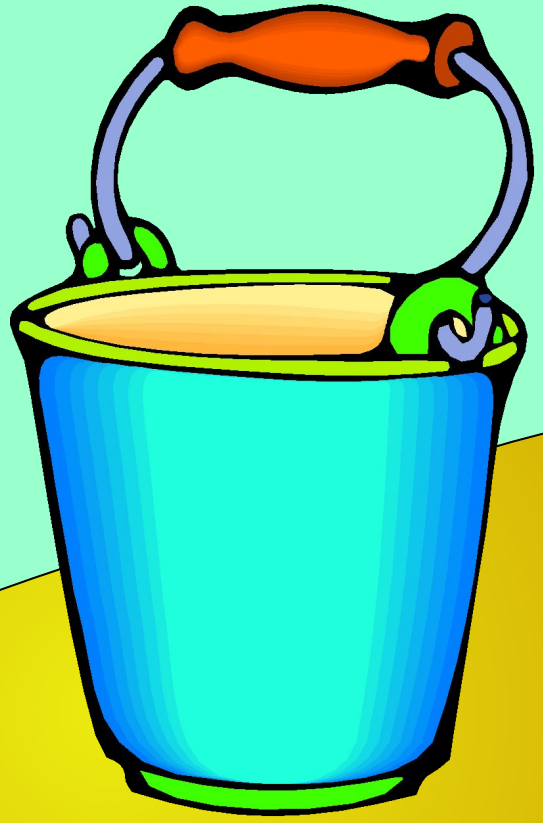

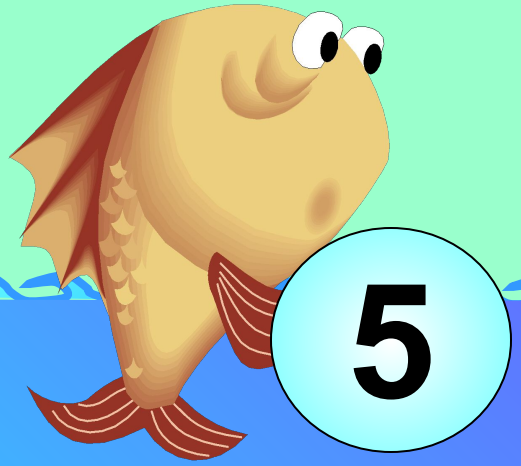

5

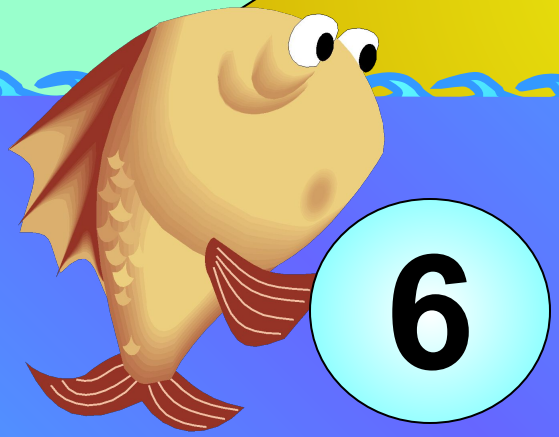

6

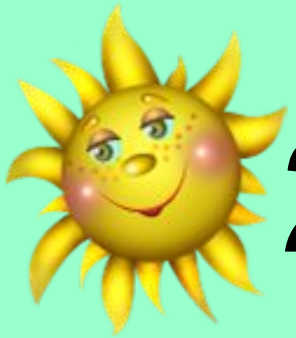

20 + 70 = ?

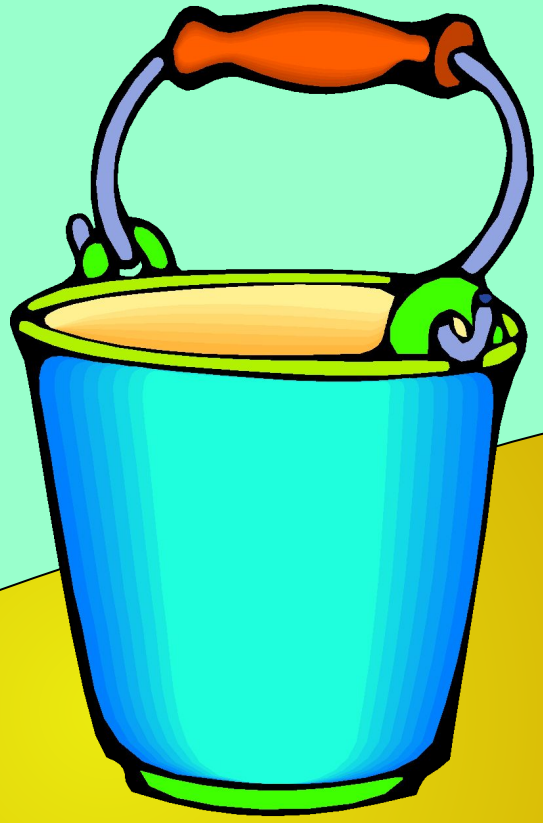

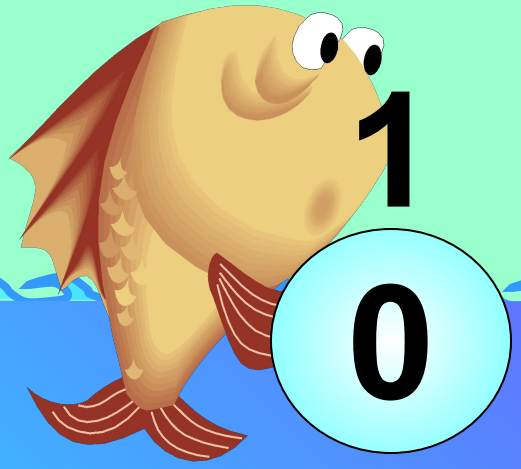

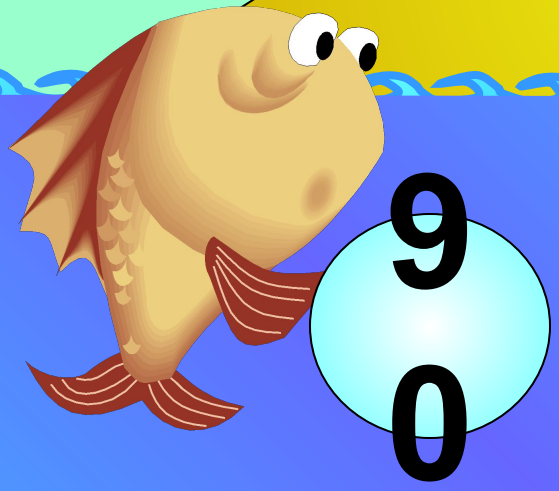

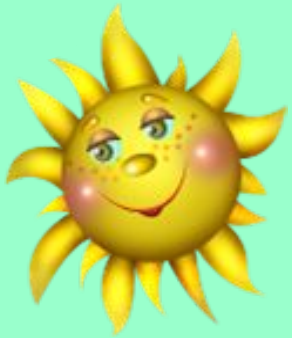

6 - 5 = ?

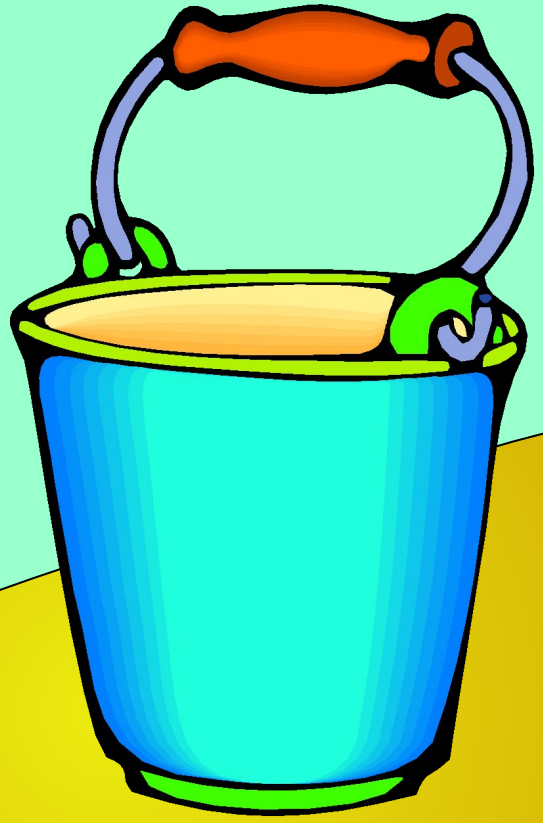

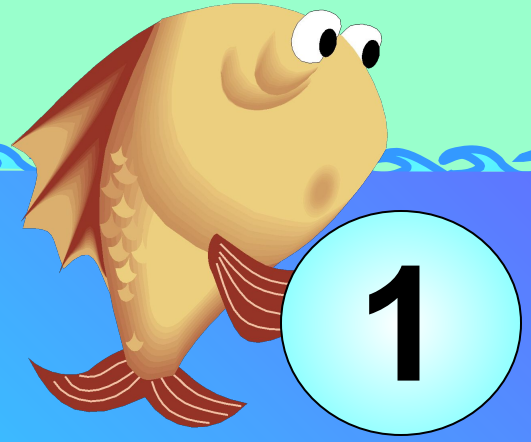

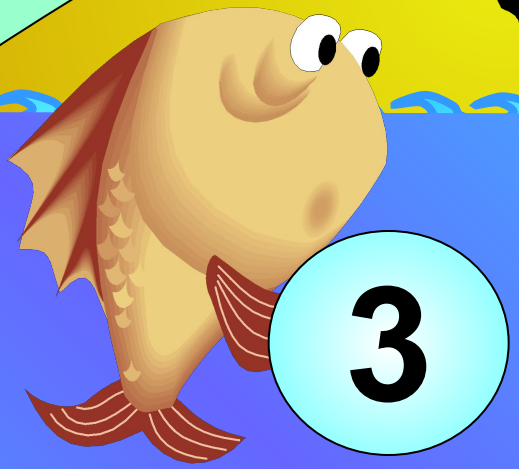

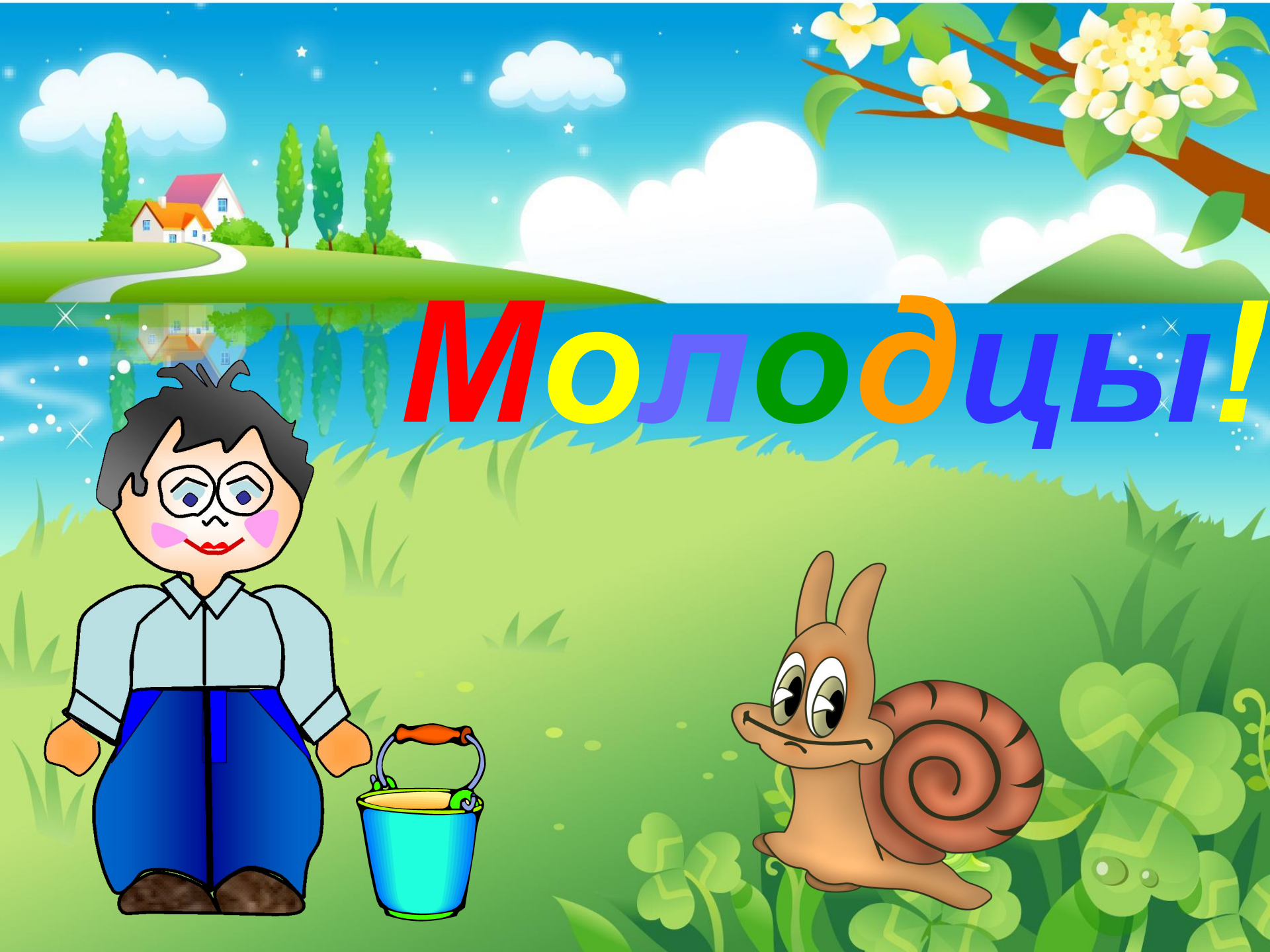
Молодцы!

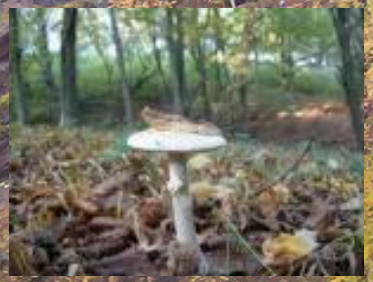

7+x=8

X+2=8

9-x=3

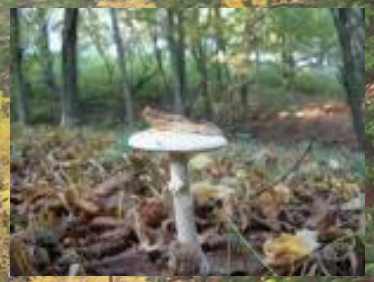

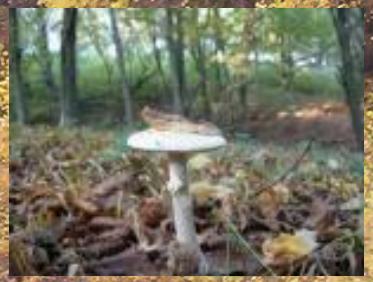

Физкультминутка

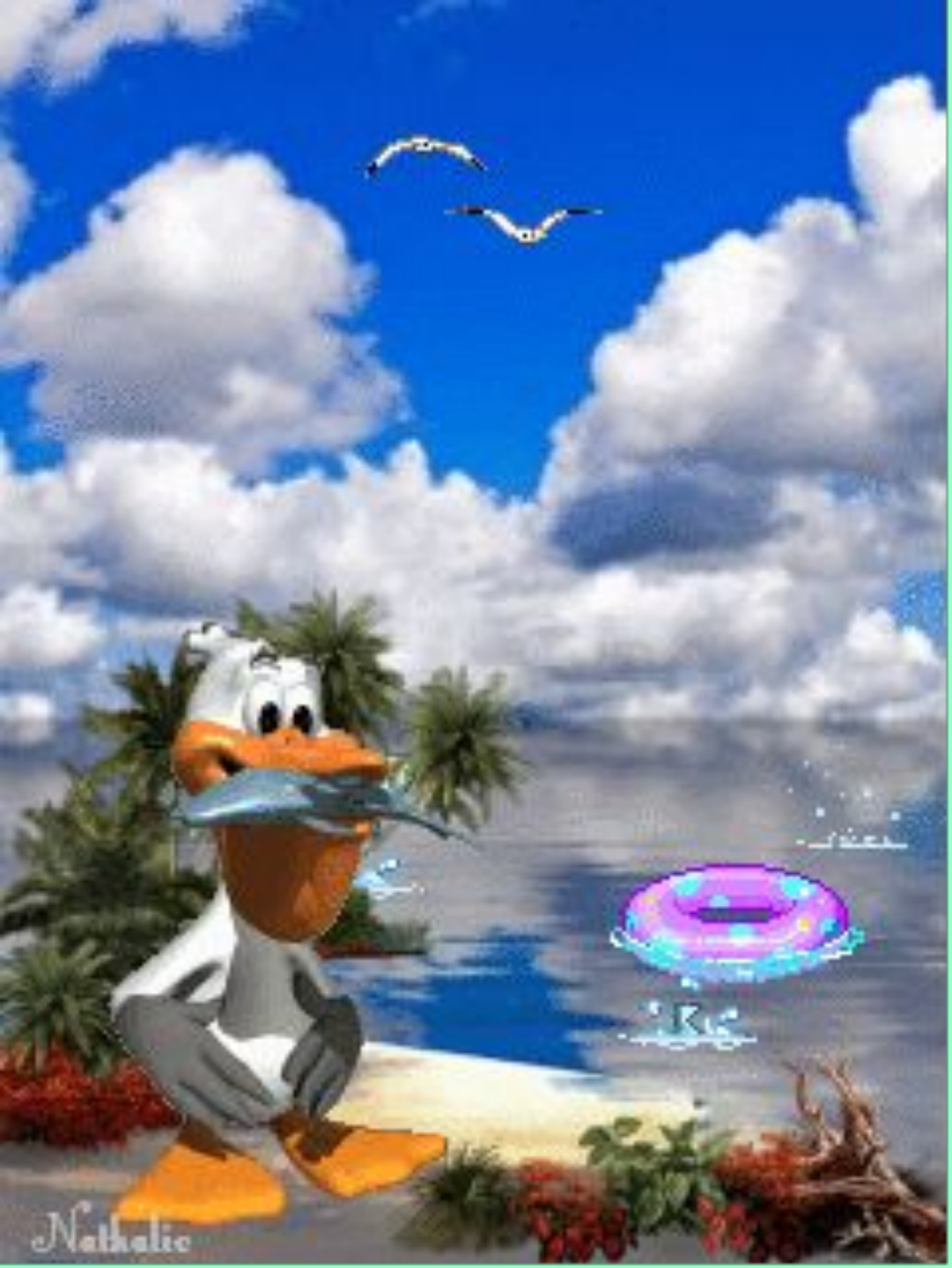

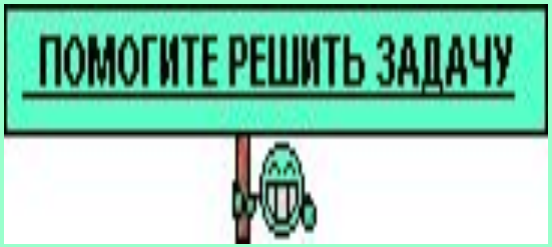

- Солнце глянуло в кроватку…
- Раз, два, три, четыре, пять.
- Все мы делаем зарядку,
- Надо нам присесть и встать.
- Руки вытянуть пошире,
- Раз, два, три, четыре, пять.
- Наклонится – три, четыре,
- И на месте поскакать.
- На носок, потом на пятку.
- Все мы делаем зарядку.

Задачи.

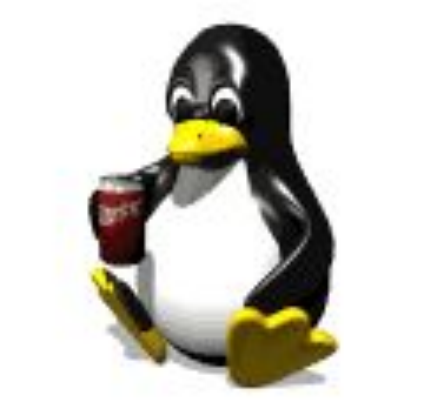

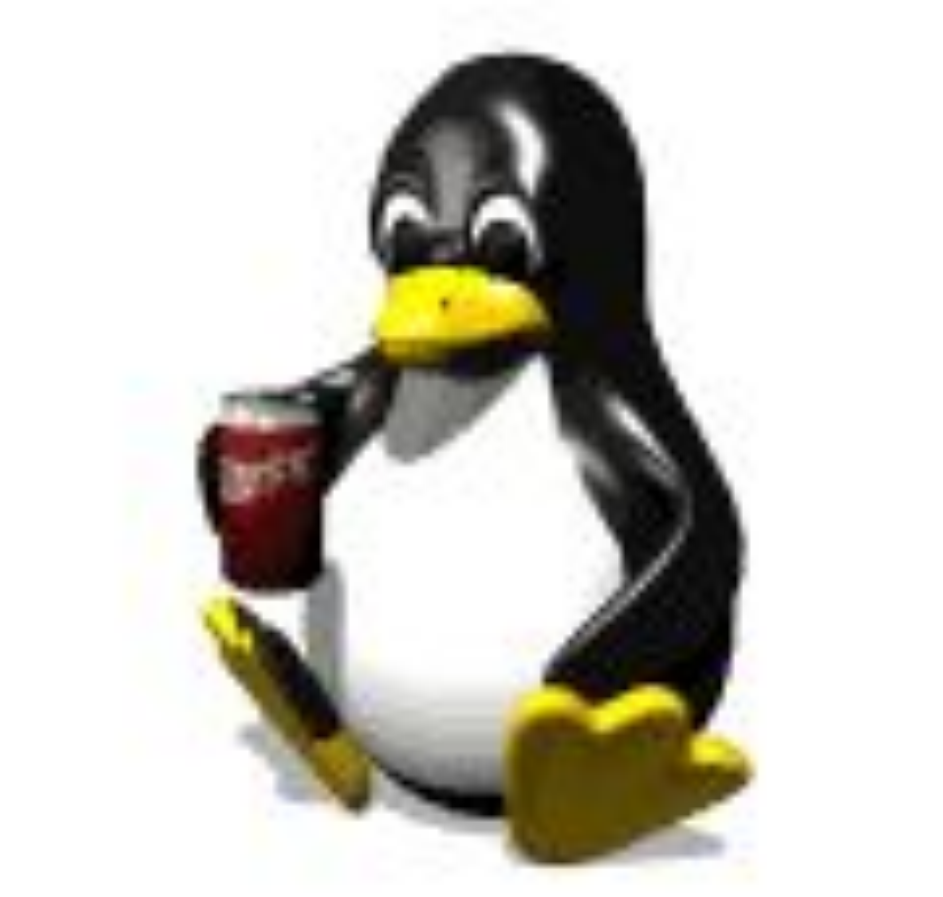

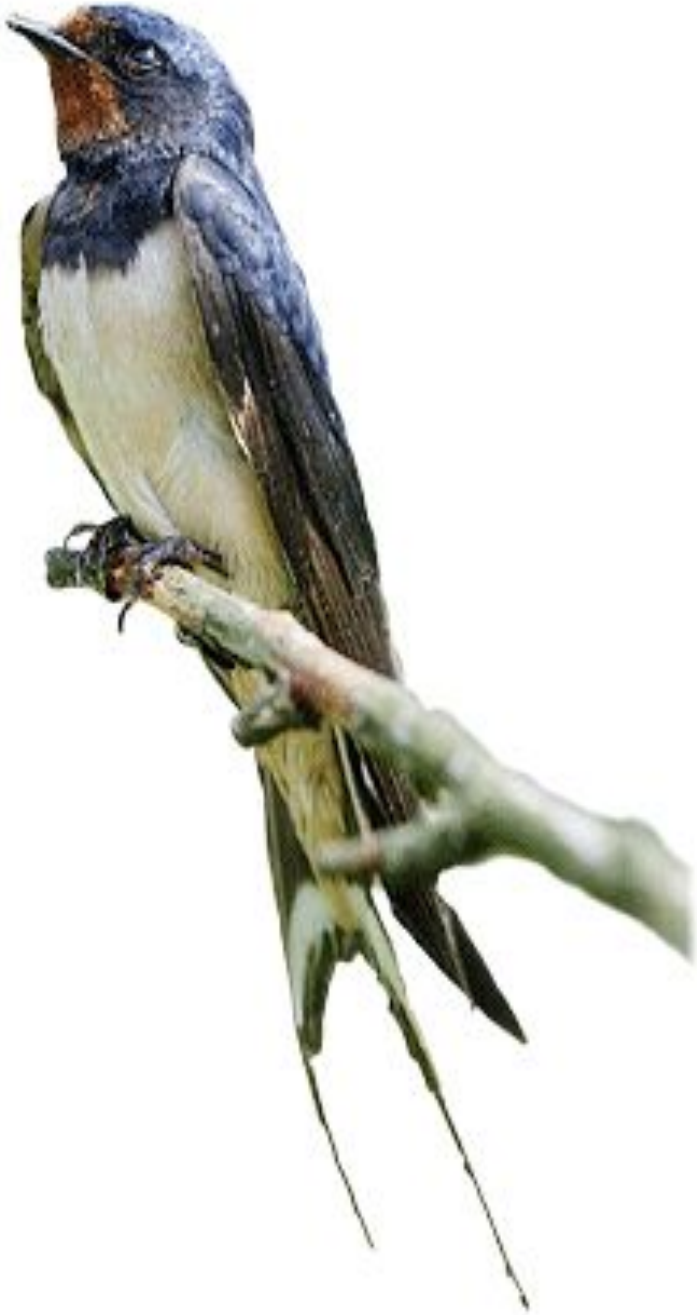

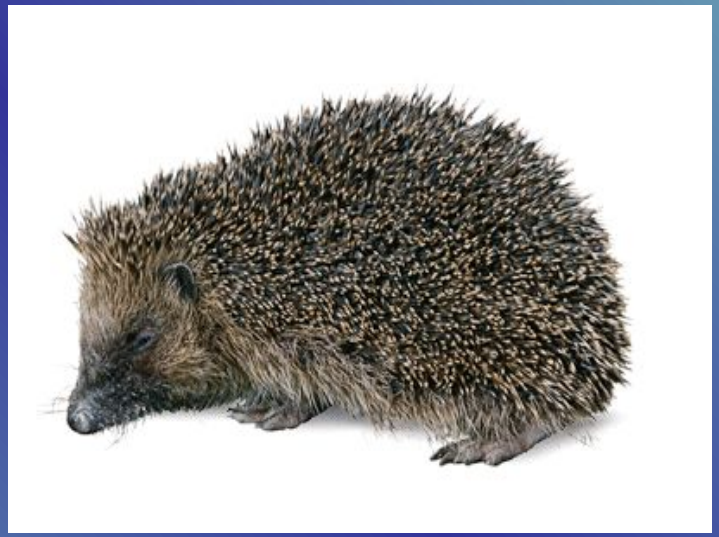

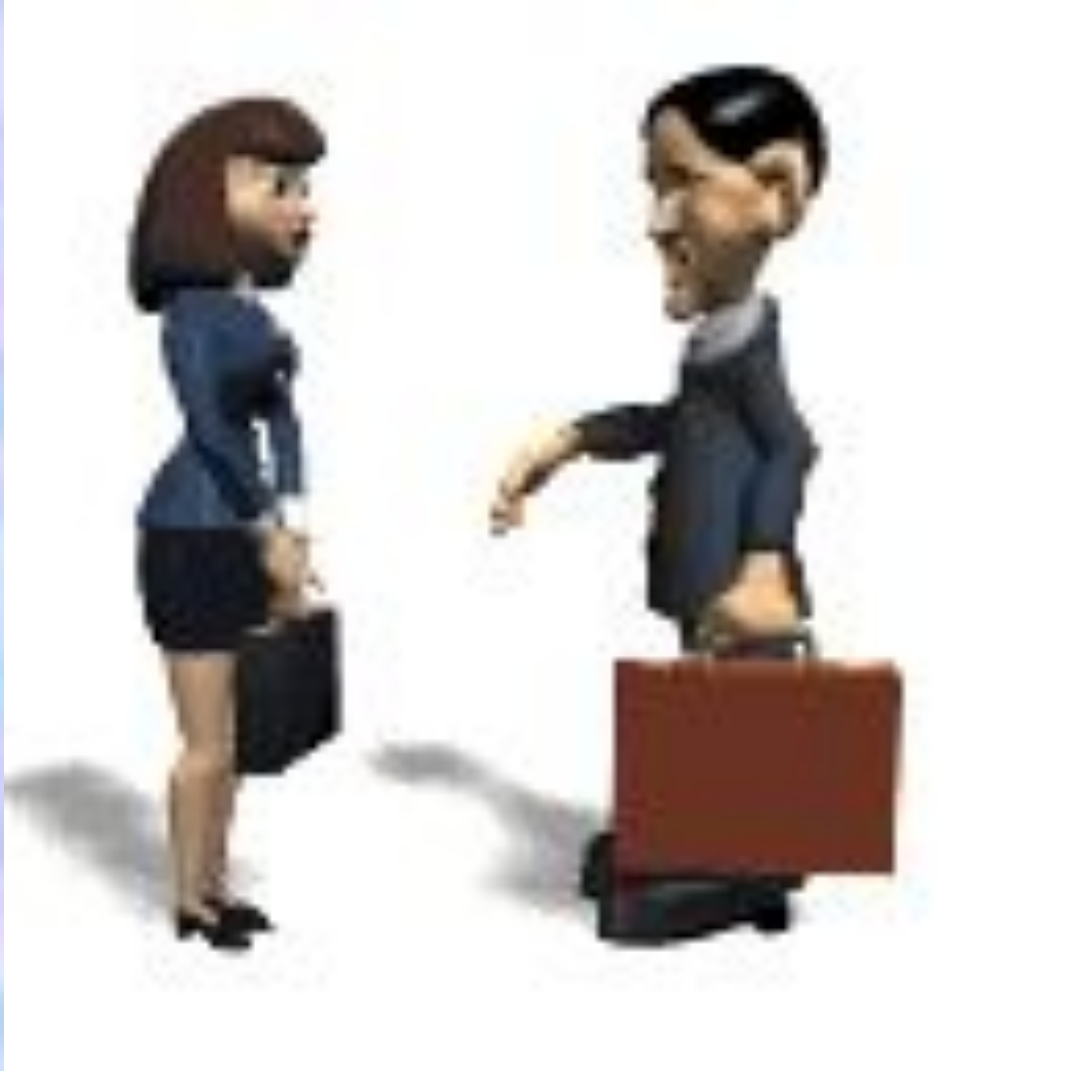

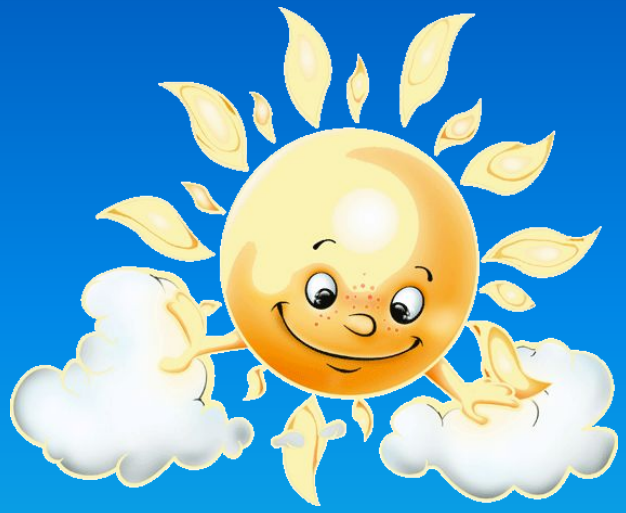

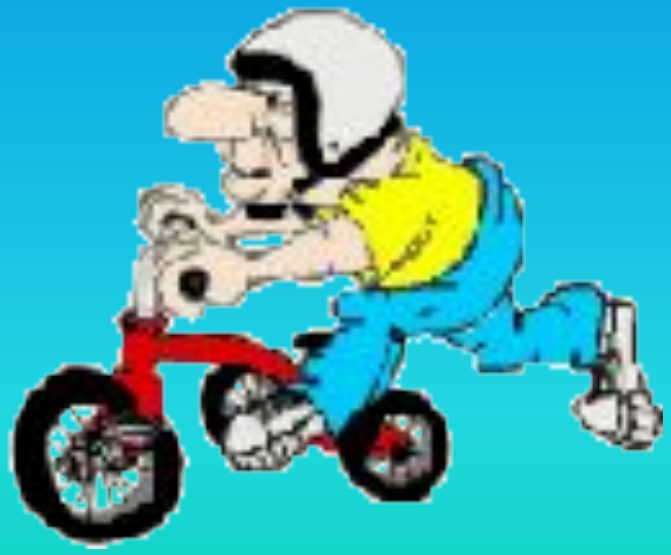

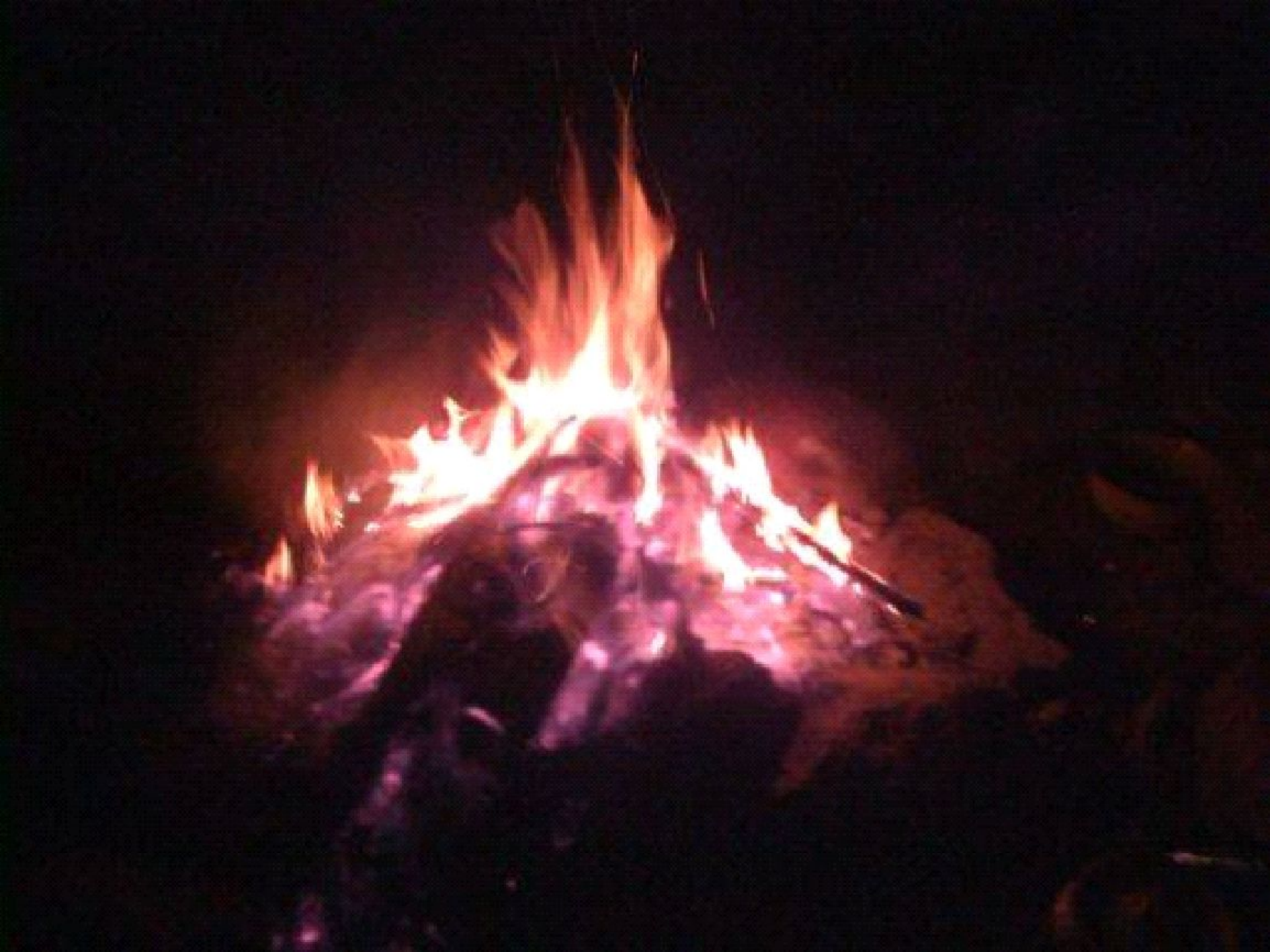

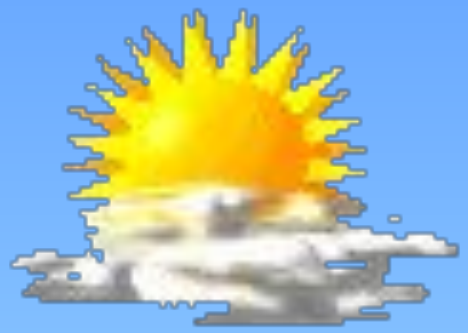

На пляже было 20мальчиков, а девочек на 10 больше. Сколько девочек на пляже?

Спасибо за урок!

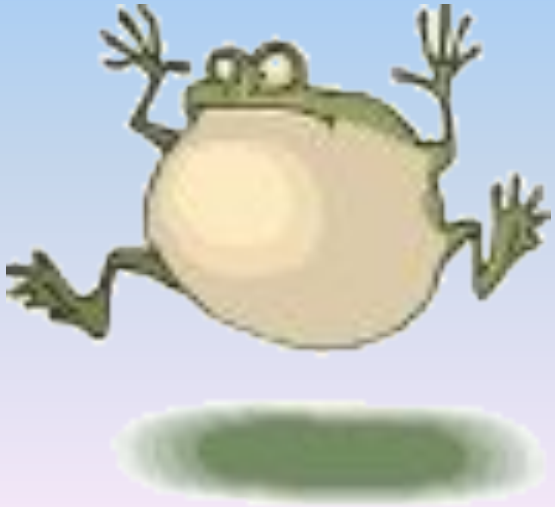