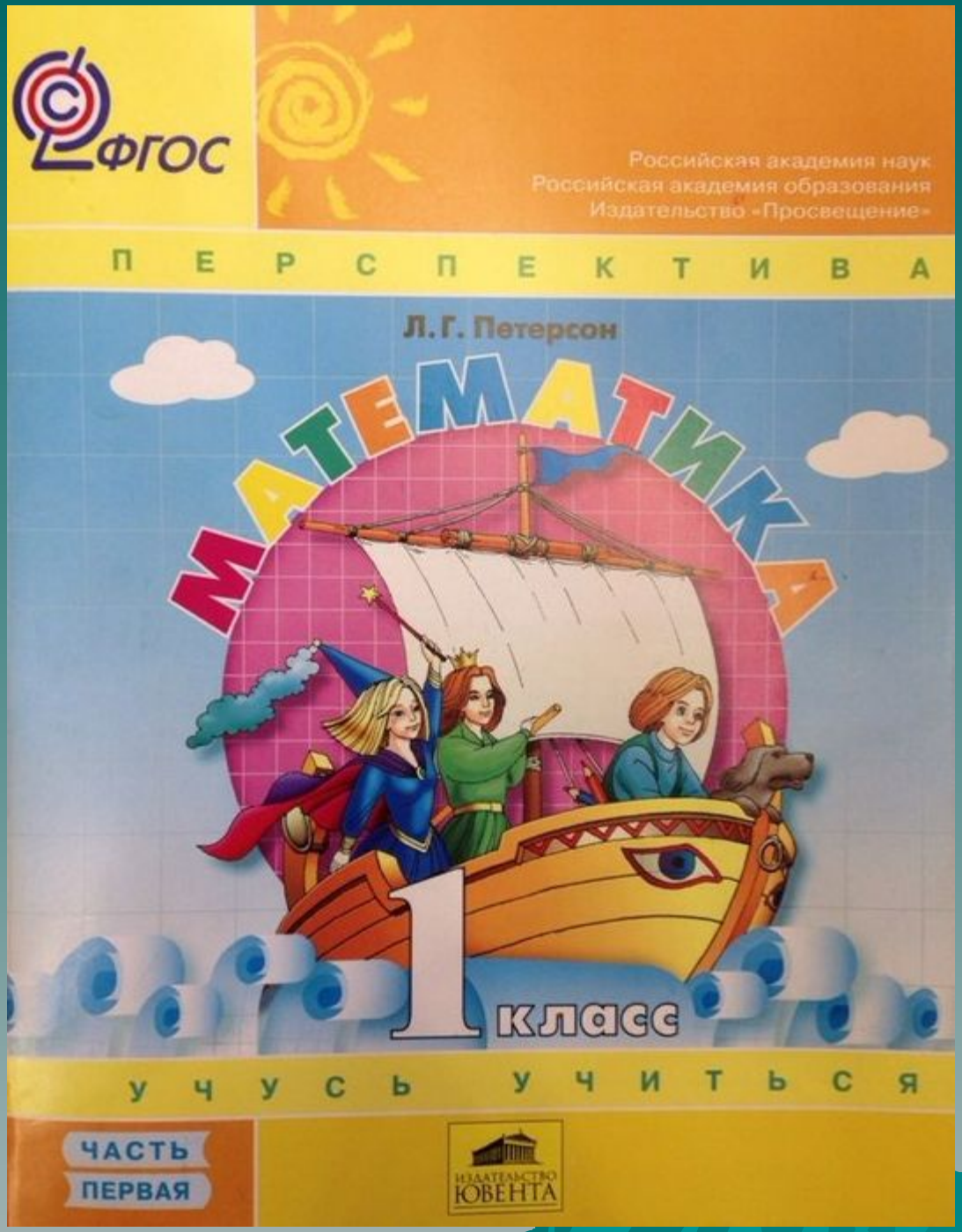
ФГОС
Российская академия наук
Российская академия образования
Издательство «Просвещение»
ПЕРСПЕКТИВА
Л. Г. Петерсон
МАТЕМАТИКА
1 класс
УЧУСЬ УЧИТЬСЯ
ЧАСТЬ ПЕРВАЯ
ИЗДАТЕЛЬСТВО ЮВЕНТА

ДЕВИЗ УРОКА:

БУДЬТЕ ВНИМАТЕЛЬНЫ!

У ВАС ВСЁ ПОЛУЧИТСЯ!

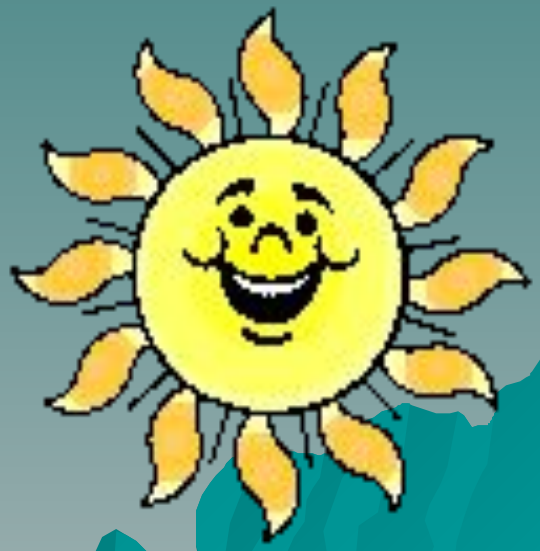

1 2 3 4 5 6 7 8 9 10

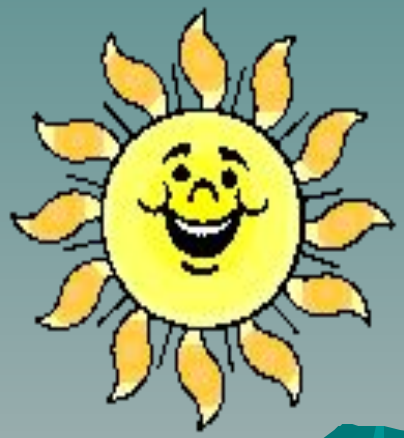

Что изменилось?
Что не изменилось?

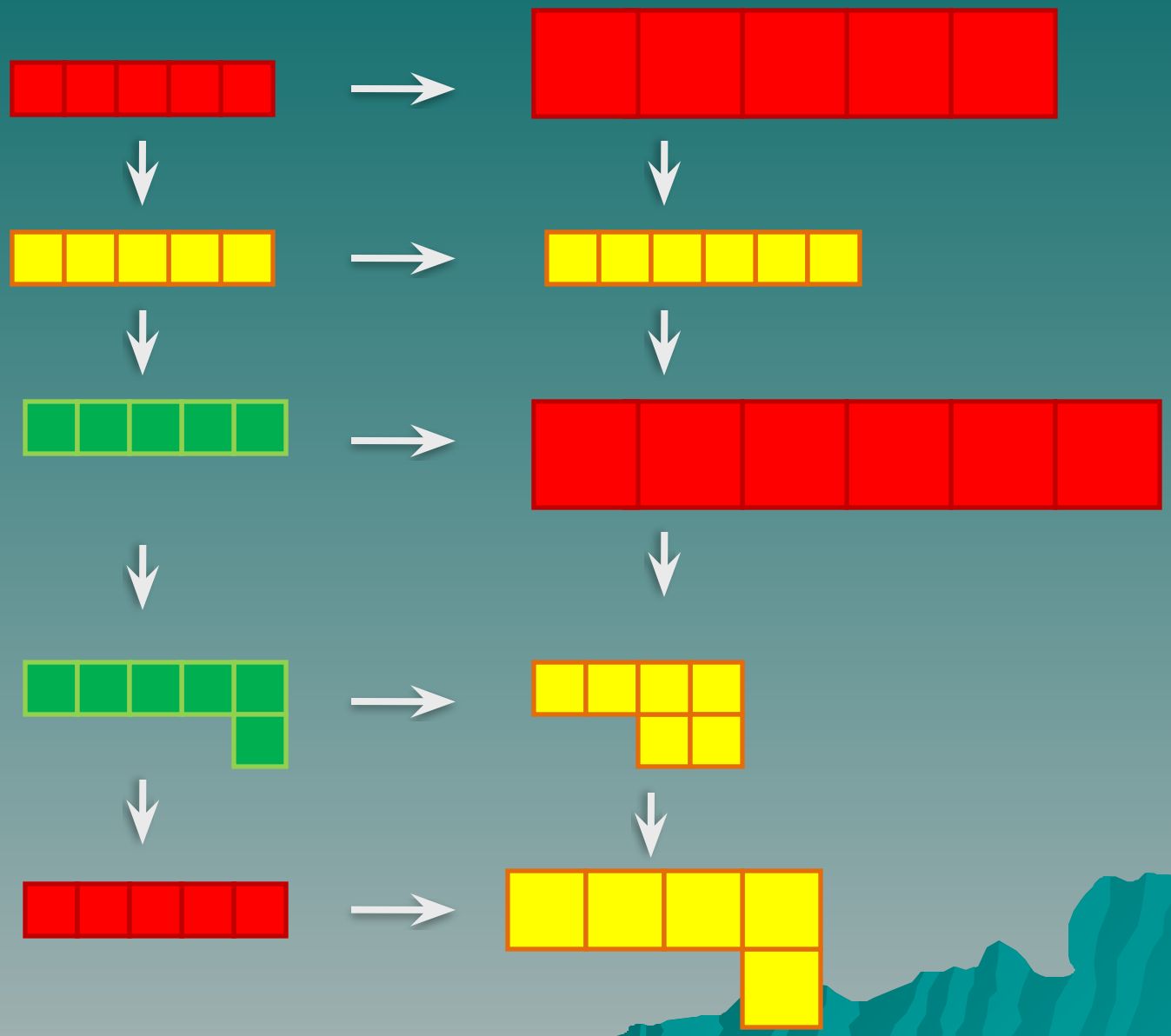

Сколько? Покажи число

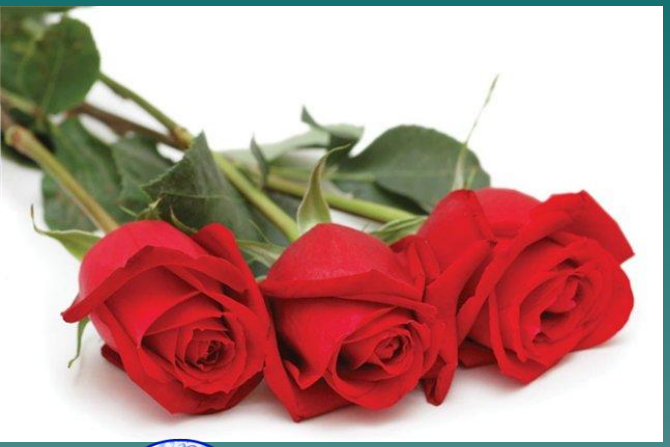

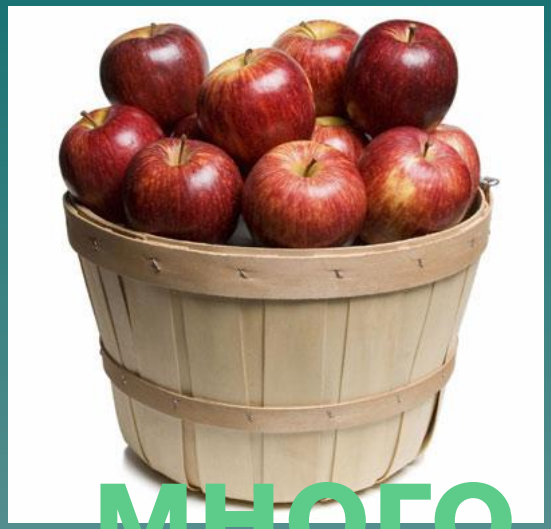

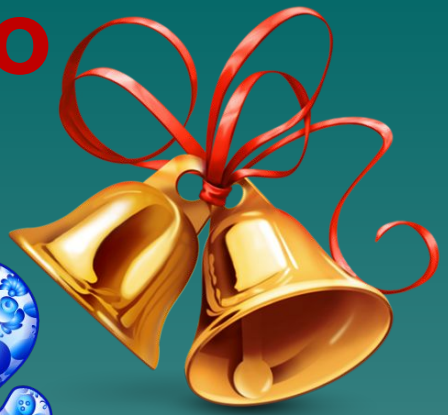

2

3

много

7

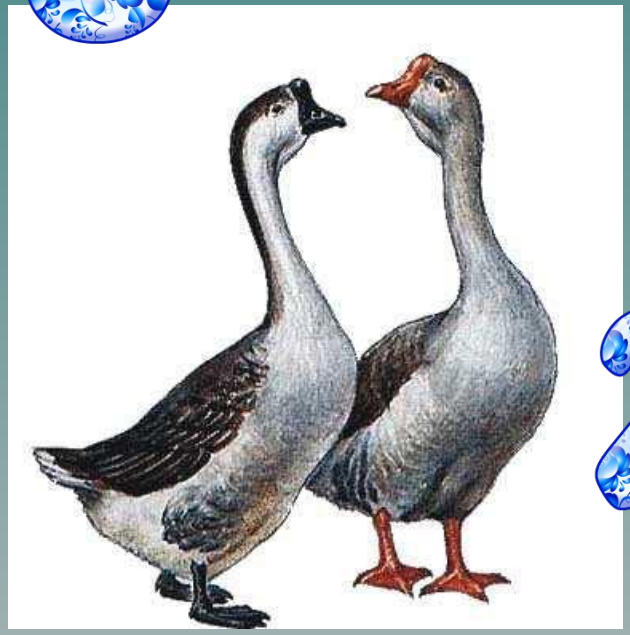

2

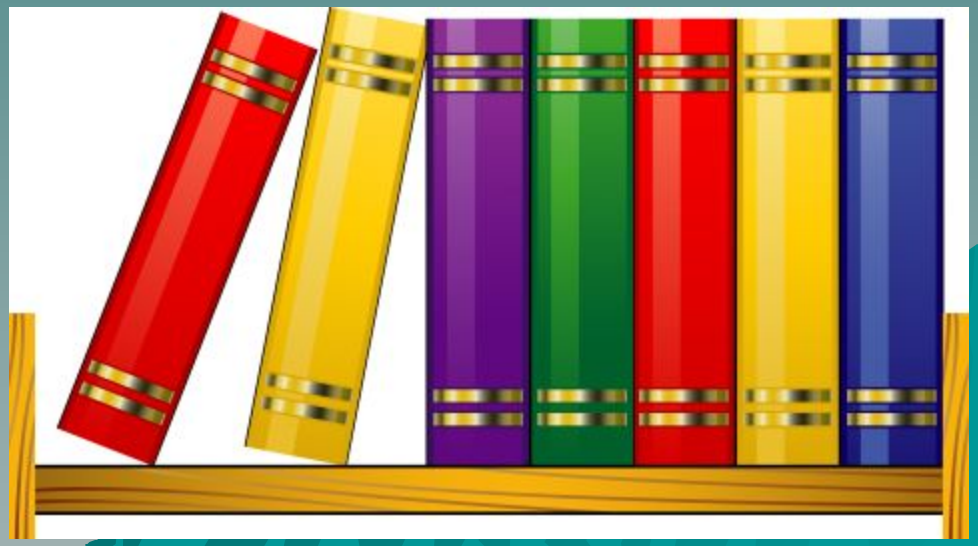

Продолжи ряд

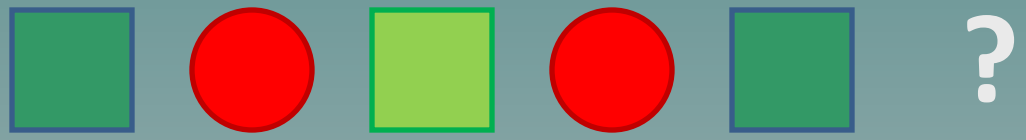

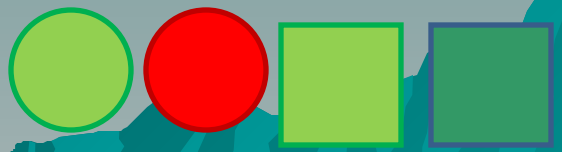

1, 2	1, 2, 3	1, 2, 3, 4	1, 2, 3, 4, 5
1, 3	1, 3, 5	1, 3, 5, 7	1, 3, 5, 7, 9

?

Между, после, перед, над, под

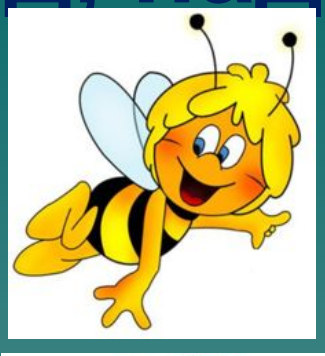

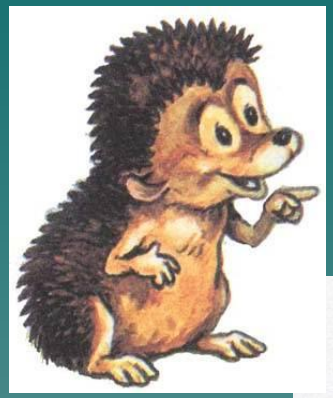

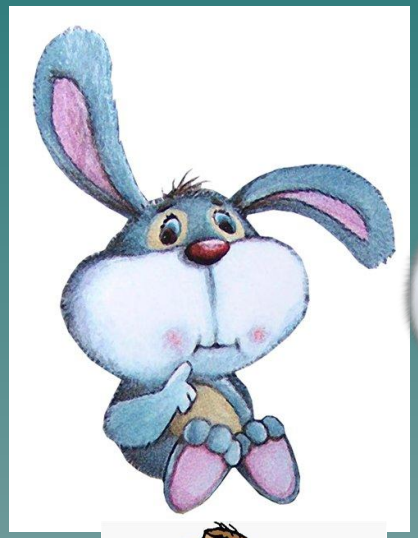

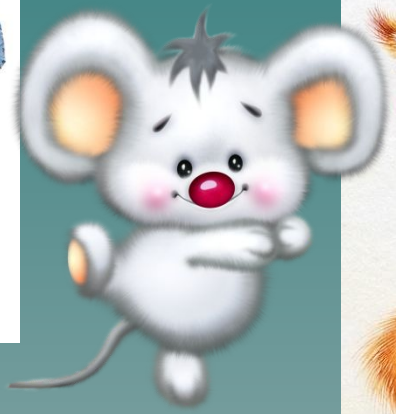

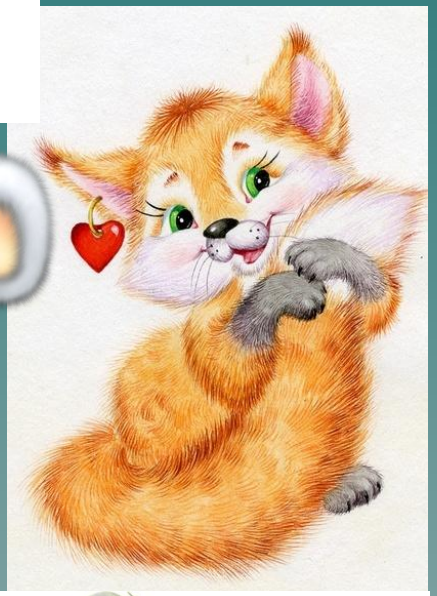

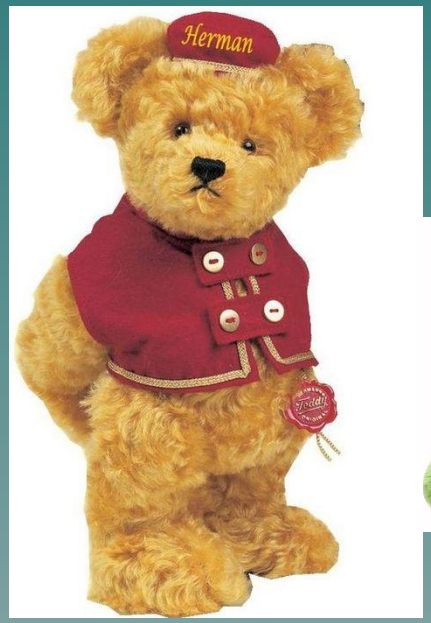

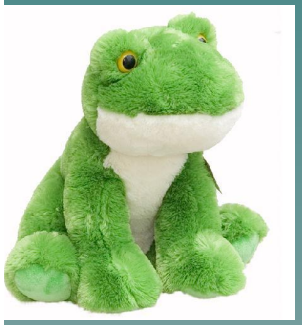

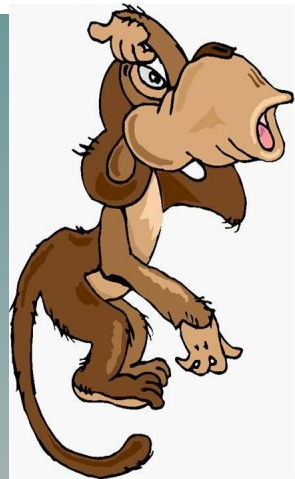

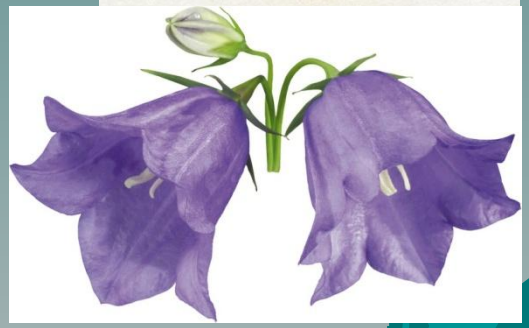

Какое число пропустили?

1, 2, 3 . , 4, 5, . 6, 7, 8, . 9

8, 7 . , 6

5, 4 . , 3

1, 2 . , 3

Молодцы!

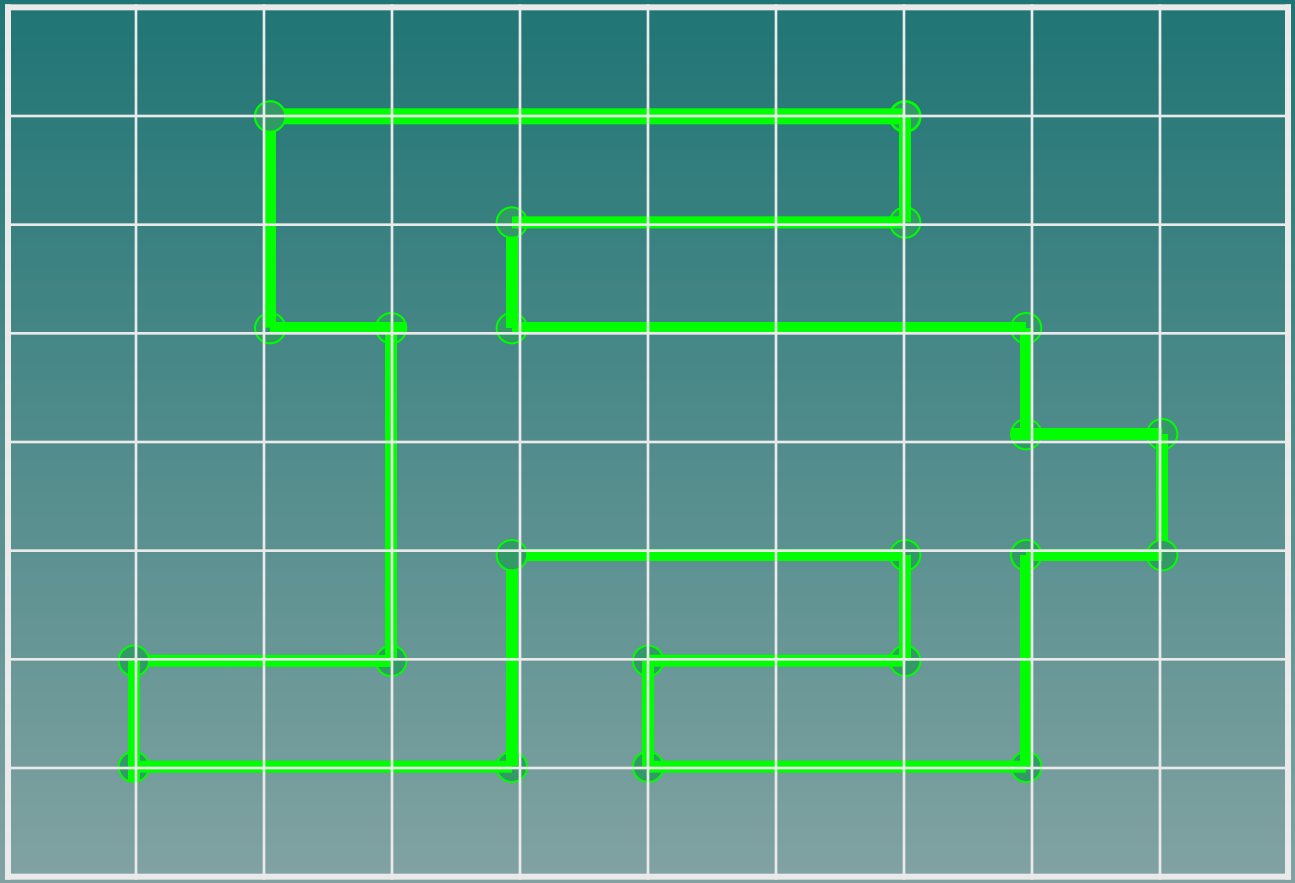

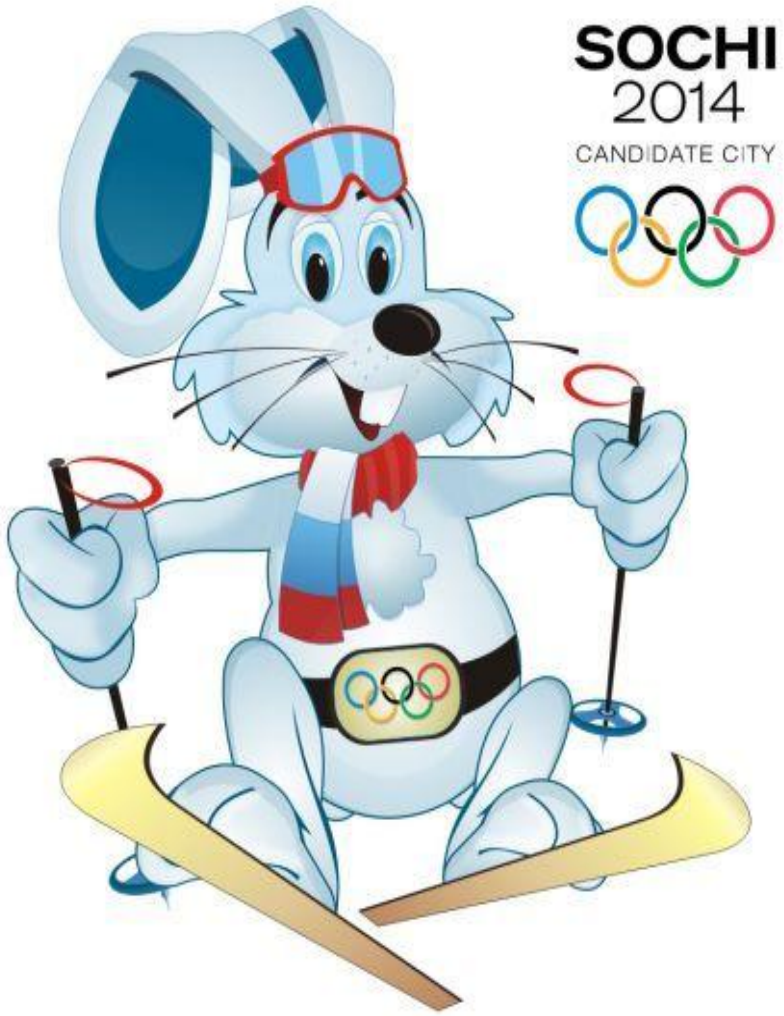
SOCHI
2014
CANDIDATE CITY

Физкультминутка

Зайцы скачут:
Скок-скок-скок!
Да на беленький снежок
Приседают, слушают,
Не идет ли волк.
Раз - подняться, потянуться.
Два – согнуться, разогнуться.
Три – в ладоши три хлопка,
Головою два кивка.

Три пушистых кошечки

Улеглись в лукошечки.

Тут одна к ним прибежала.

Сколько вместе кошек стало?

4

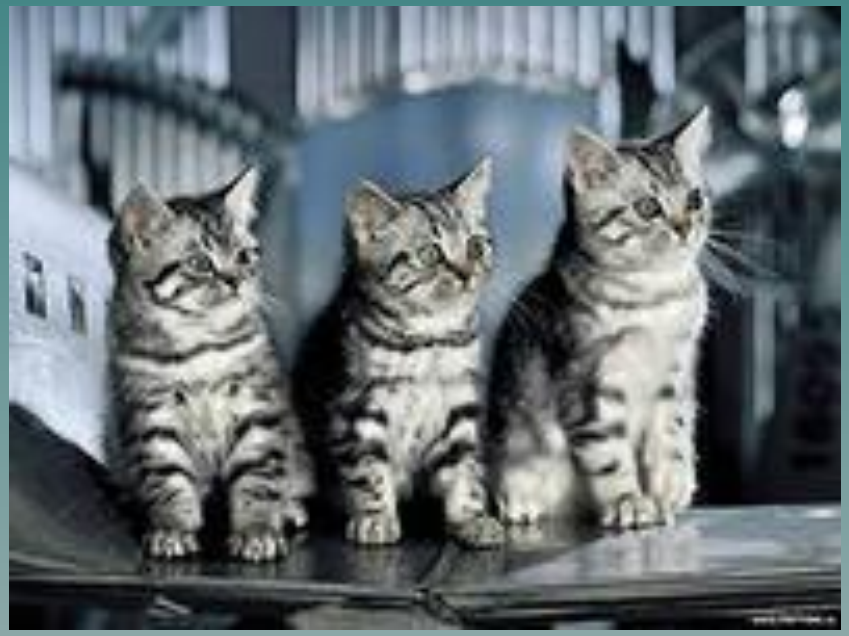

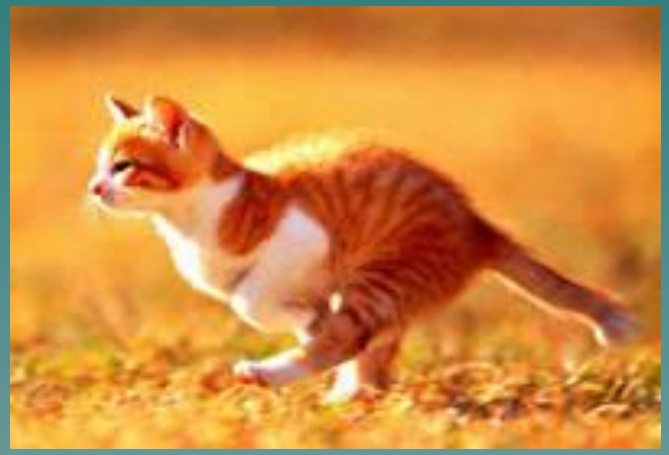

Я рисую кошкин дом:
Три окошка, дверь с крыльцом,
Наверху еще окно,
Чтобы не было темно.
Посчитай окошки
В домике у кошки.

4

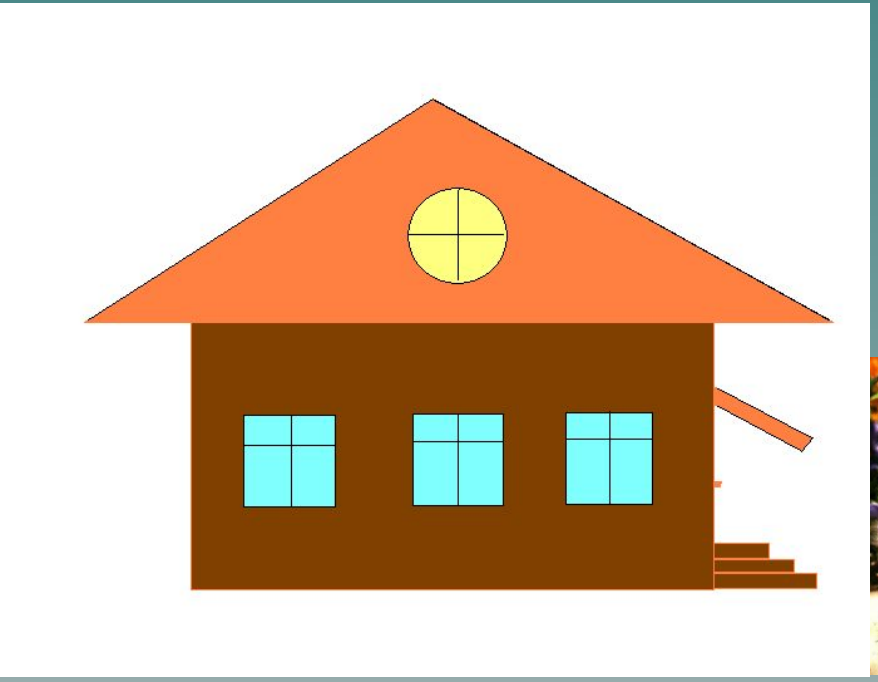

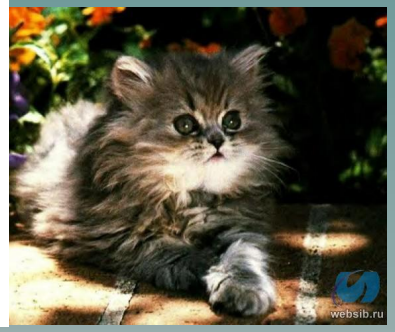

Тема урока :

"Число и цифра 4"

За тремя идут четыре,

Острый локоть оттопыря.

4

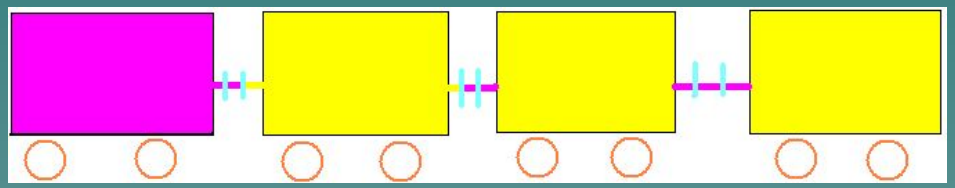

1+ 3

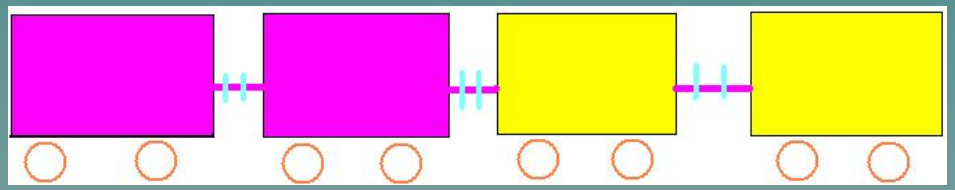

2+ 2

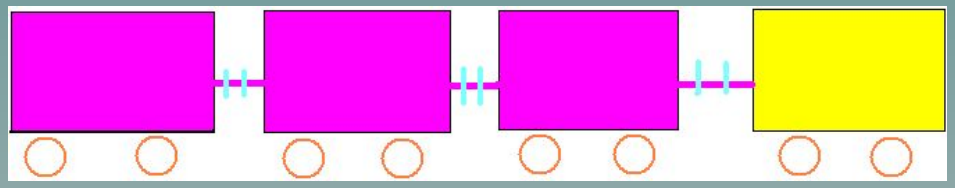

3+ 1

Четырехугольник

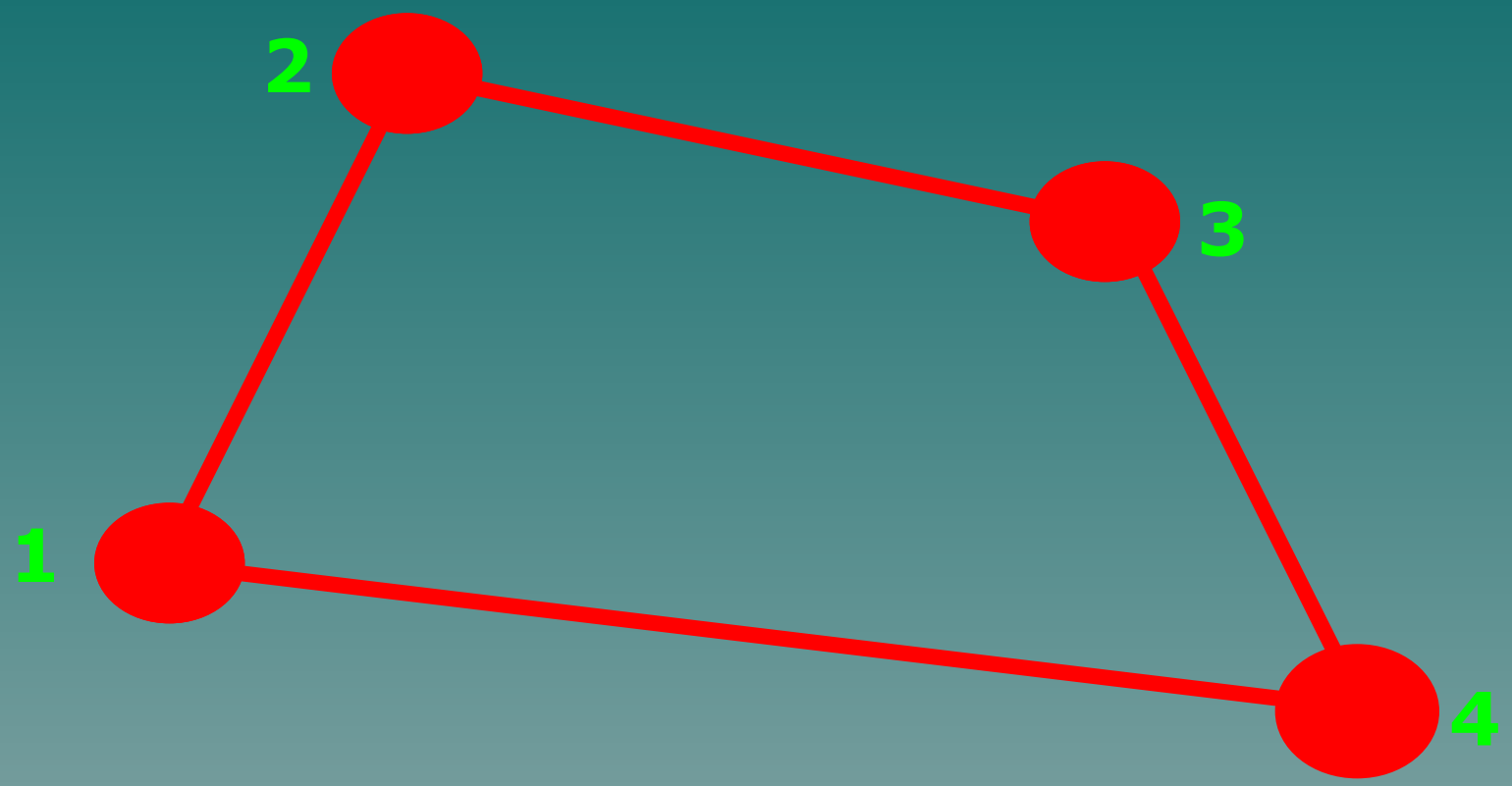

4 стороны ,4 вершины , 4 угла

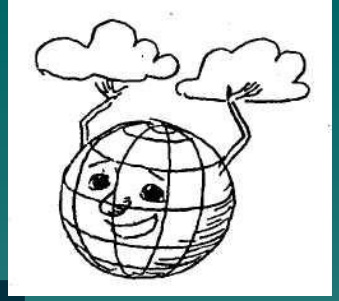

Пальчиковая гимнастика

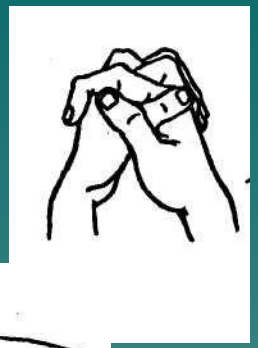

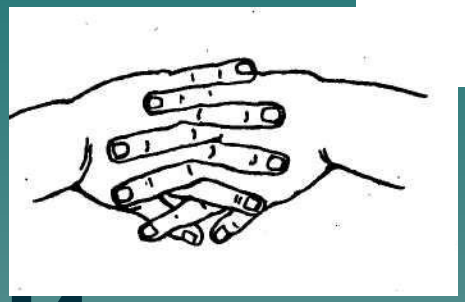

Мы наши пальчики сплели

И вытянули ручки.

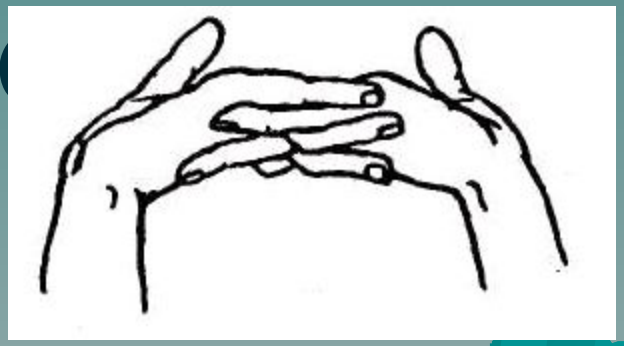

Ну, а теперь мы с

Земли

Отталкиваем тучки.

4

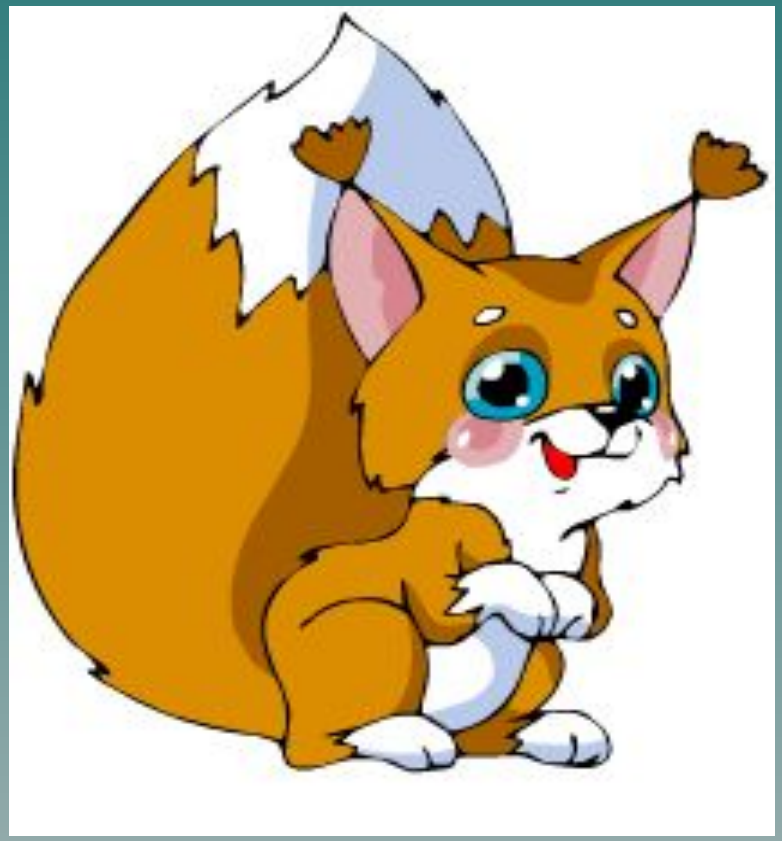

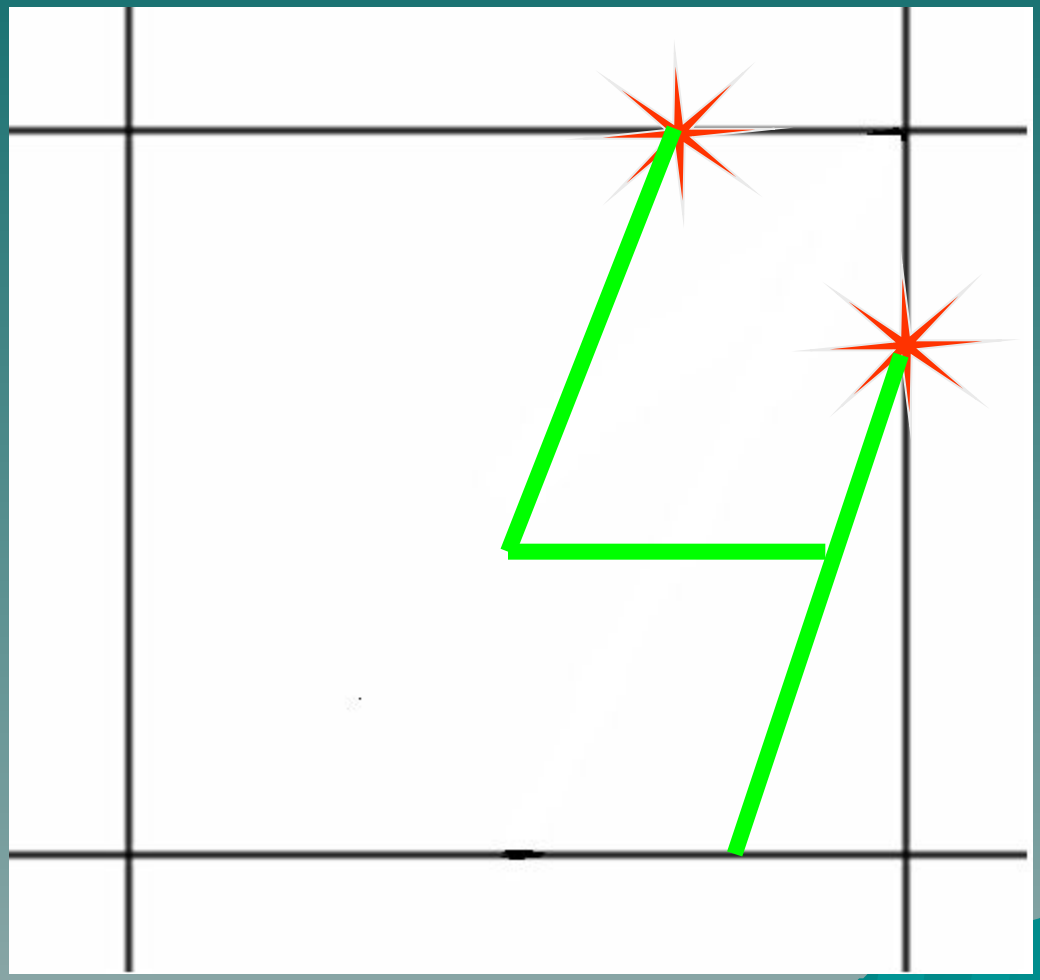

Выбери и вставь нужный флажок

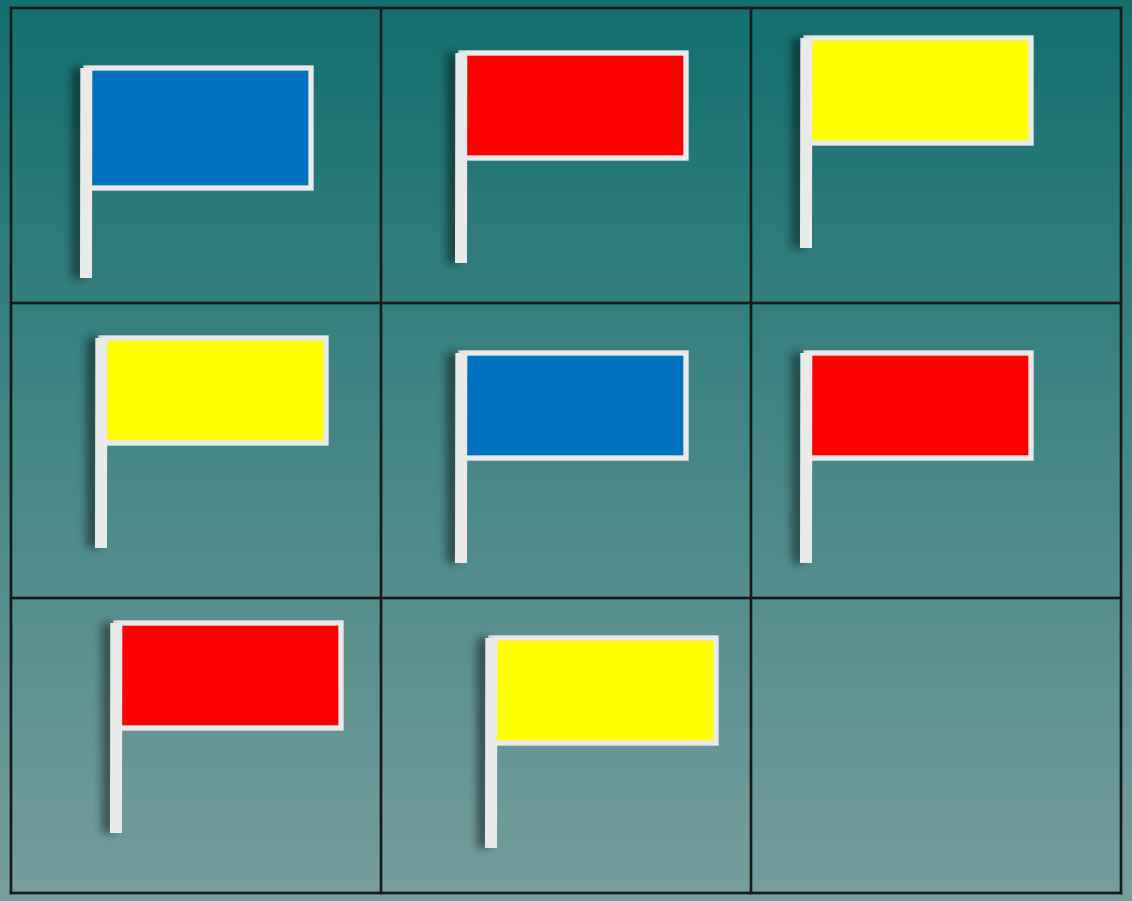

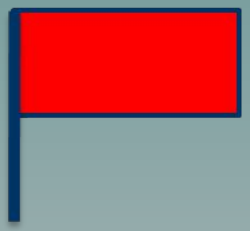

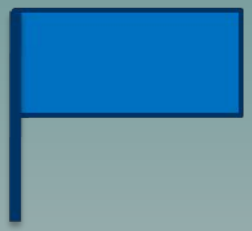

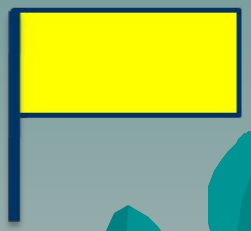

МОЛОДЦЫ

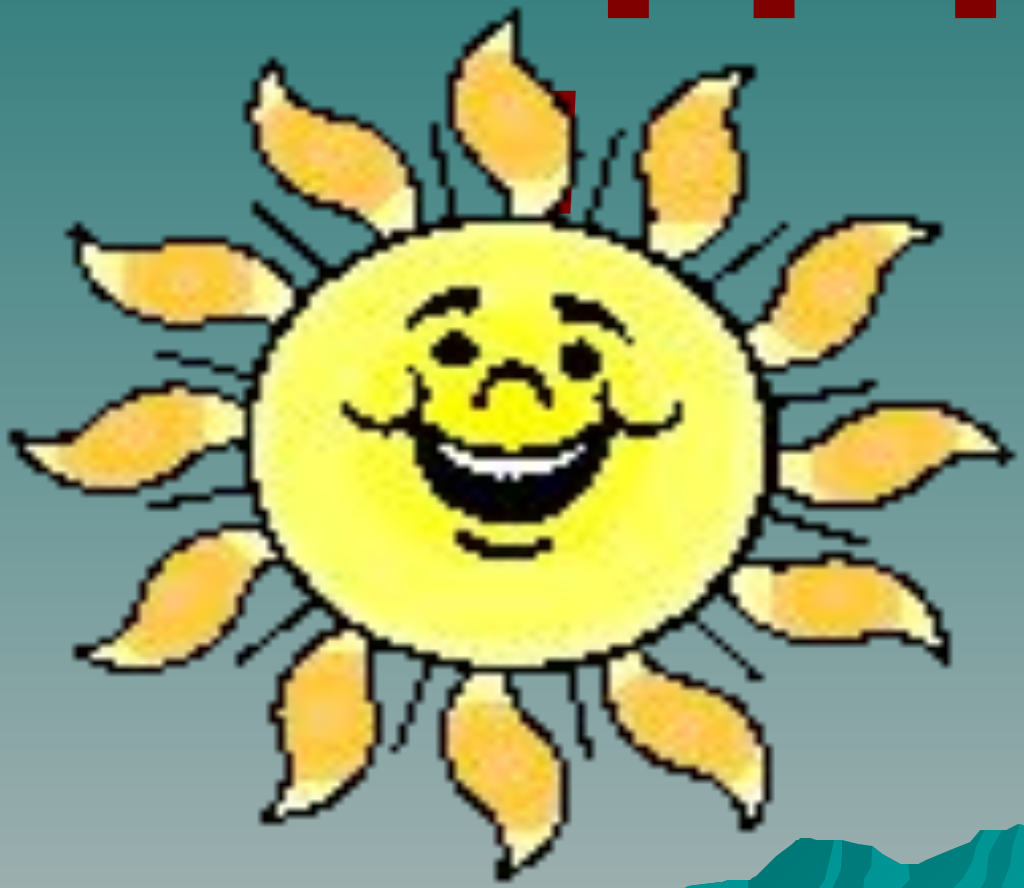

Презентацию к открытому уроку

По теме : «Число и цифра 4».

Выполнила учитель начальных классов

Рыжова Ю.И.