Линейная функция

7 класс

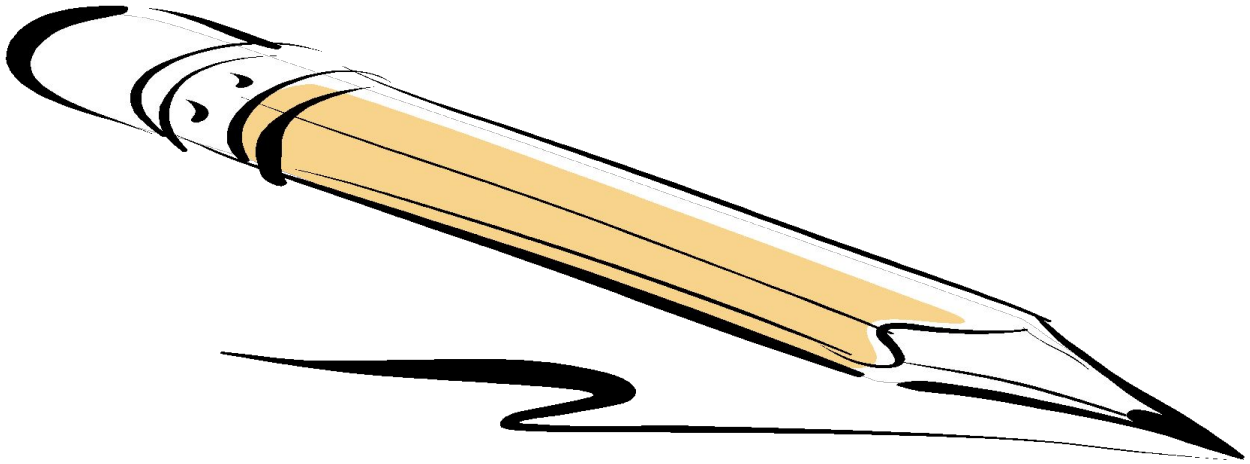

Содержание

- **Линейная функция**
- ***График линейной функции***
- ***Нахождение наибольшего и наименьшего значения функции на отрезке***
- **Угловой коэффициент прямой**
- ***Зависимость расположения графика от коэффициентов***
- **Прямая пропорциональность**
- **Физминутка**
- **Взаимное расположение графиков линейных функций**
- ***Промежутки знакопостоянства***
- ***Построение графика линейной функции на отрезке***
- **Домашнее задание**

Определение линейной функции

Линейная функция –

это функция, которую можно задать формулой вида **y=kx+m**, где x- независимая переменная, а k и m некоторые числа

x – аргумент

У – зависимая переменная или значение функции

К – угловой коэффициент прямой

Является ли функция y=5-x линейной?
Если да, то укажите к и m.

График линейной функции

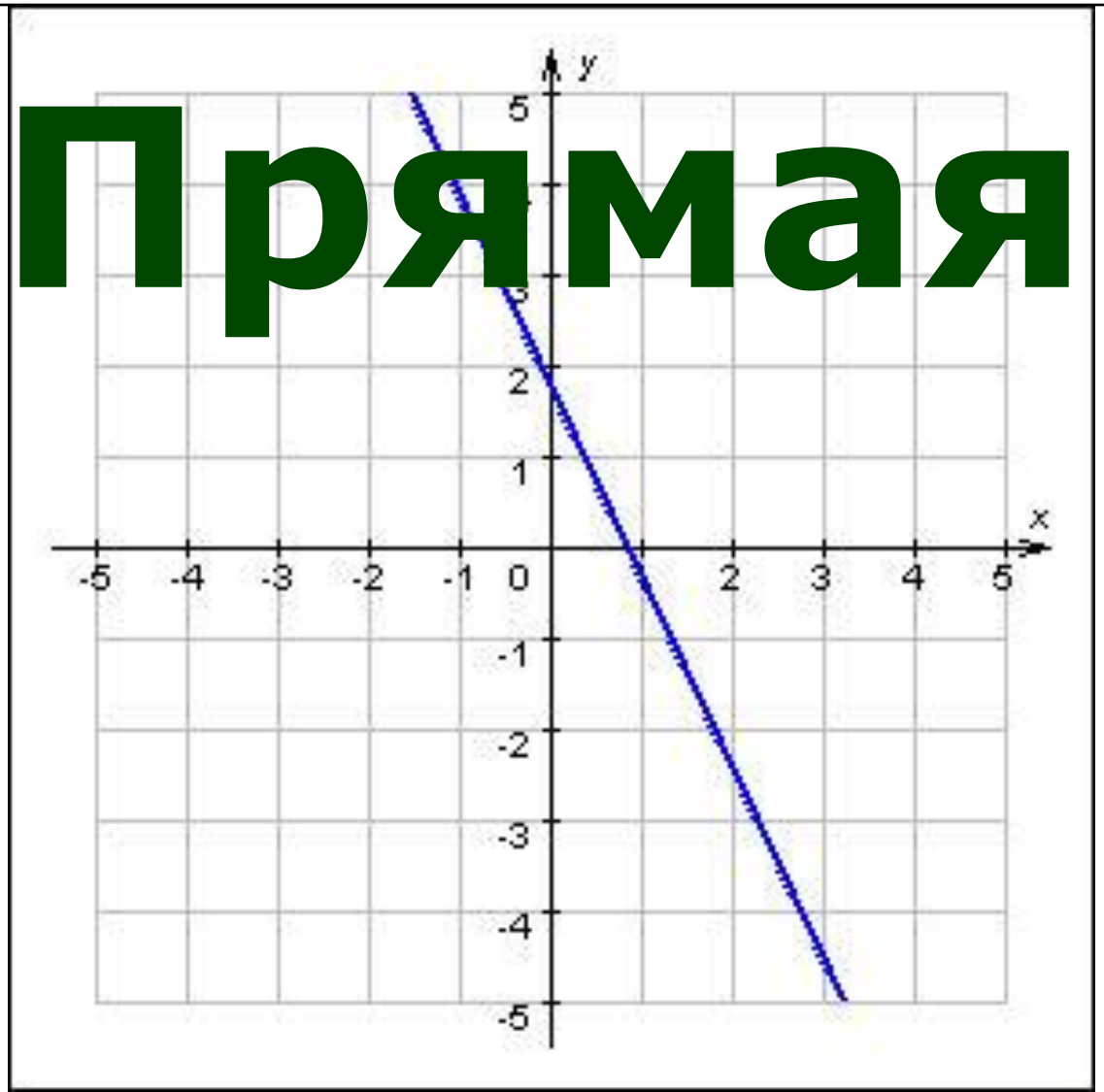

Нахождение наибольшего и наименьшего значения функции на отрезке $[-1;2]$

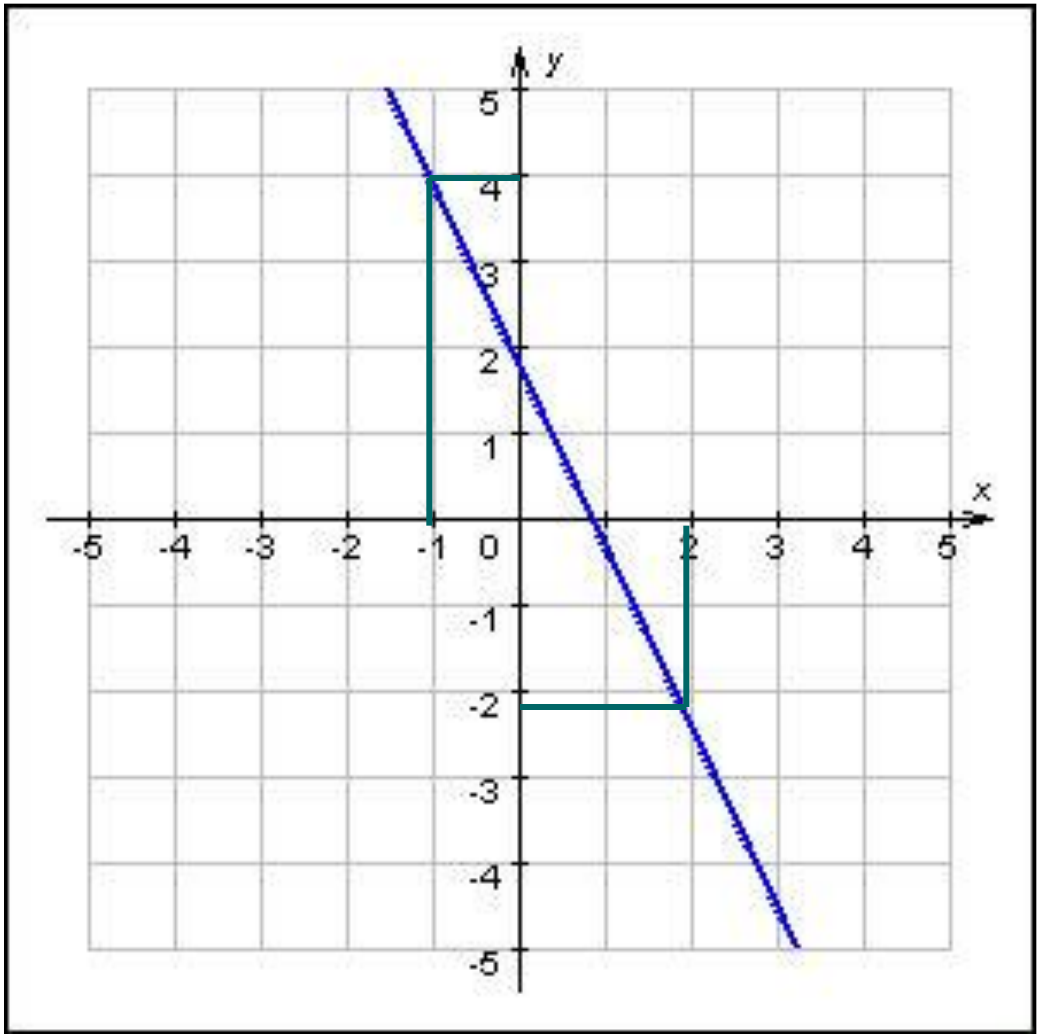

Угловой коэффициент прямой

y=Кx+m

- Если к>0 , то линейная функция возрастает;
- Если к<0, то линейная функция убывает;

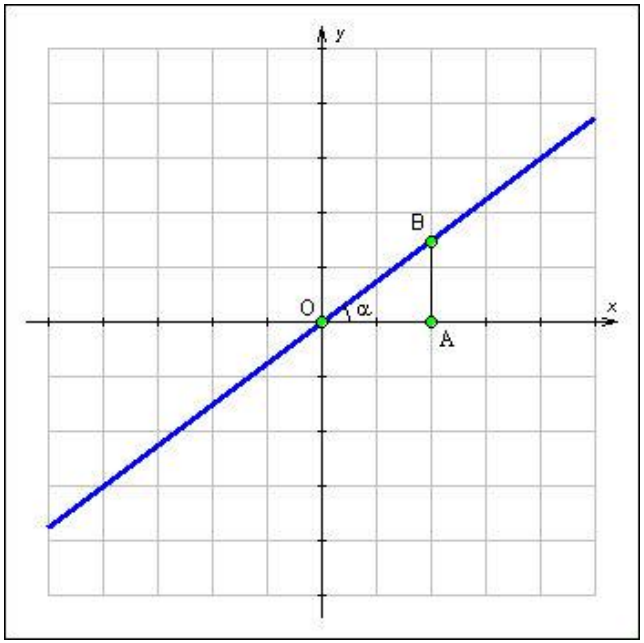

К>0

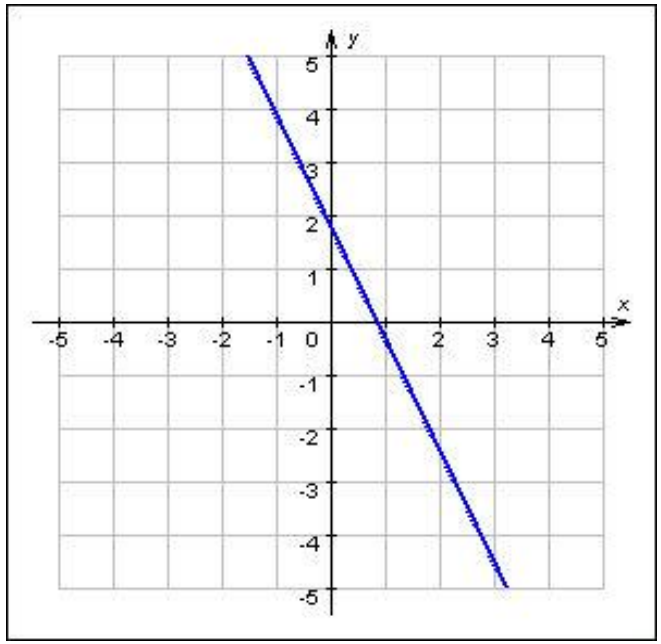

К<0

Используя графики данных функций, сравните с нулем значения к и m.

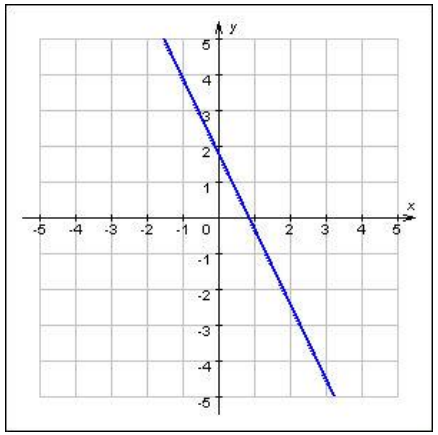

k≠0; m≠0

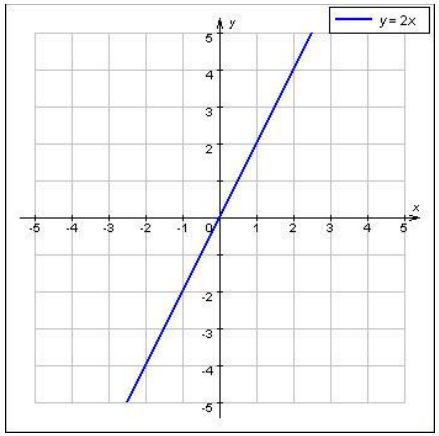

K≠0; m=0

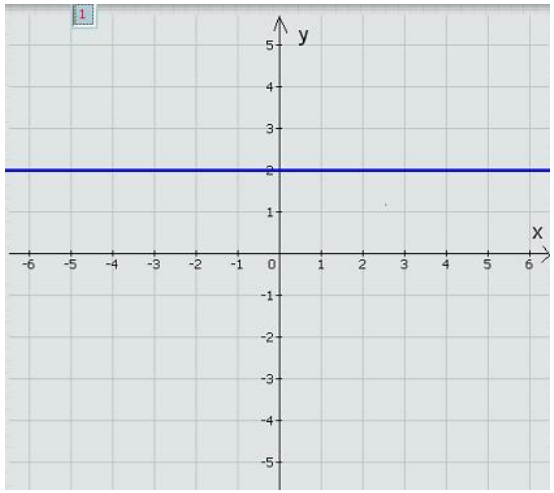

k=0; m≠0

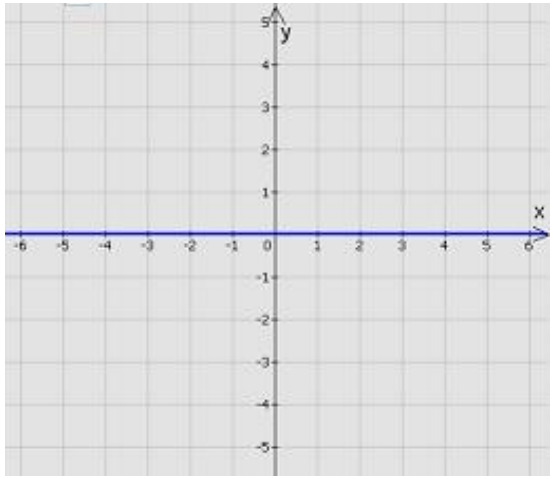

k=0; m=0

Прямая пропорциональность

- *Прямая пропорциональность* (частный случай линейной функции) – это функция, которую можно задать формулой y = kx, где k ≠ 0.

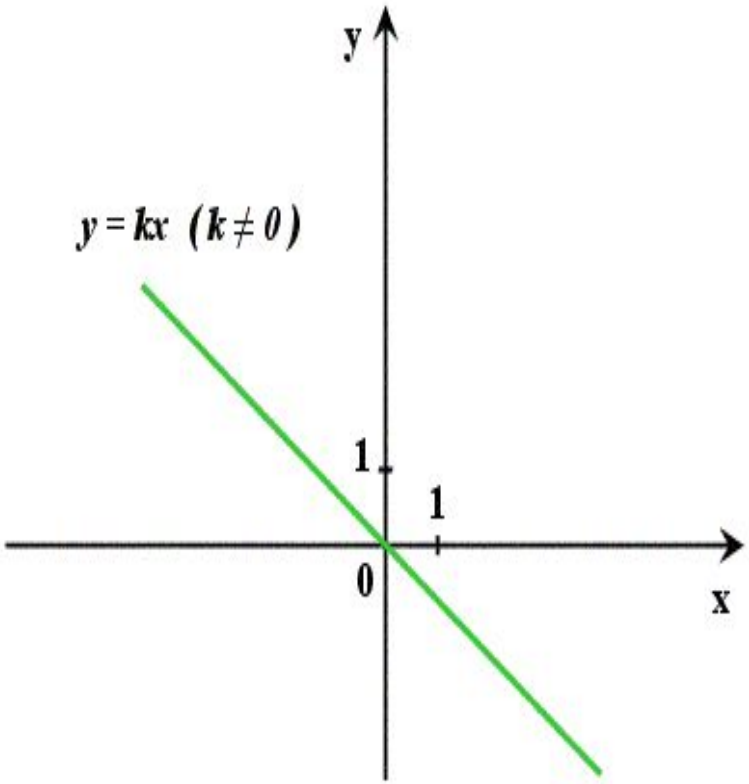

- Графиком является прямая, проходящая через начало координат.

Физминутка

1. Формула $y=\frac{2}{x}-5$ задаёт линейную функцию.
2. Точка В(3;6) принадлежит графику функции y=x .
3. y= 5x+7 - возрастающая функция.
4. S=20t - эта формула задаёт прямую пропорциональность.
5. Если к>0, то линейная функция y=kx+m убывает.

Физминутка

6. График прямой пропорциональности всегда пересекает и ось x , и ось y.

7. Ось y удовлетворяет уравнению x=0.

8. График функции y=-2x+2 образует с положительным направлением оси x тупой угол.

9. График функции x=3 параллелен оси ординат.

Взаимное расположение графиков линейных функций
y= kx+m и y= sx+t

- прямые параллельны;
  $k=s;\ m\neq t$
- прямые совпадают;
  $k=s;\ m=t$
- прямые пересекаются;
  $k \neq s$
- прямые перпендикулярны;
  $k \times s=-1$

Построение графика

Для построения графика линейной функции необходимо:

- выбрать любые два значения переменной x (аргумента),
- вычислить соответствующие значения переменной y (функции).

Полученные результаты удобно записывать в таблицу.

x		
y		

- полученные точки изображаем в системе координат;
- через построенные точки проводим прямую .

Постройте график функции $y = -x+2$.

Промежутки знакопостоянства

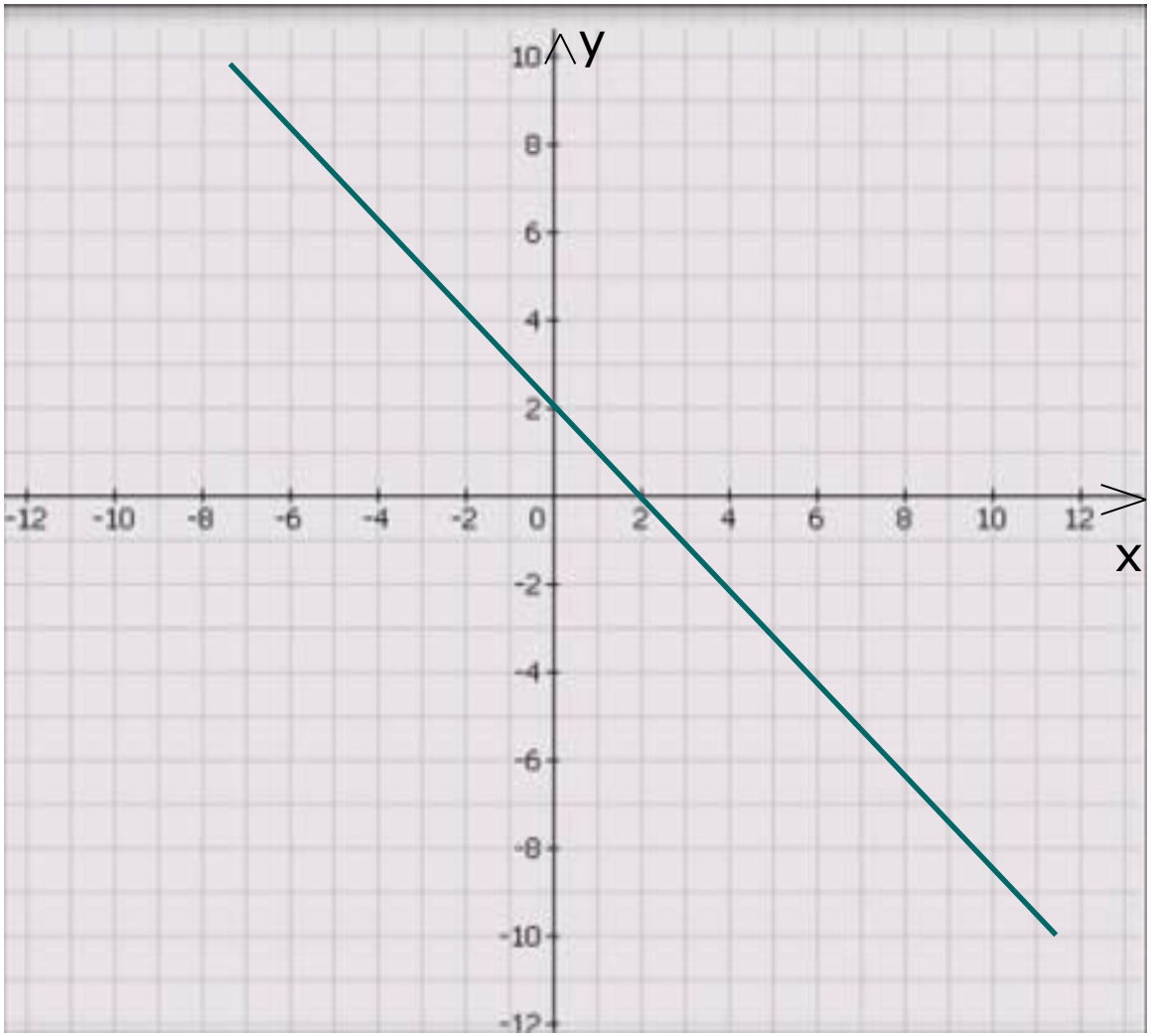

Промежутки знакопостоянства

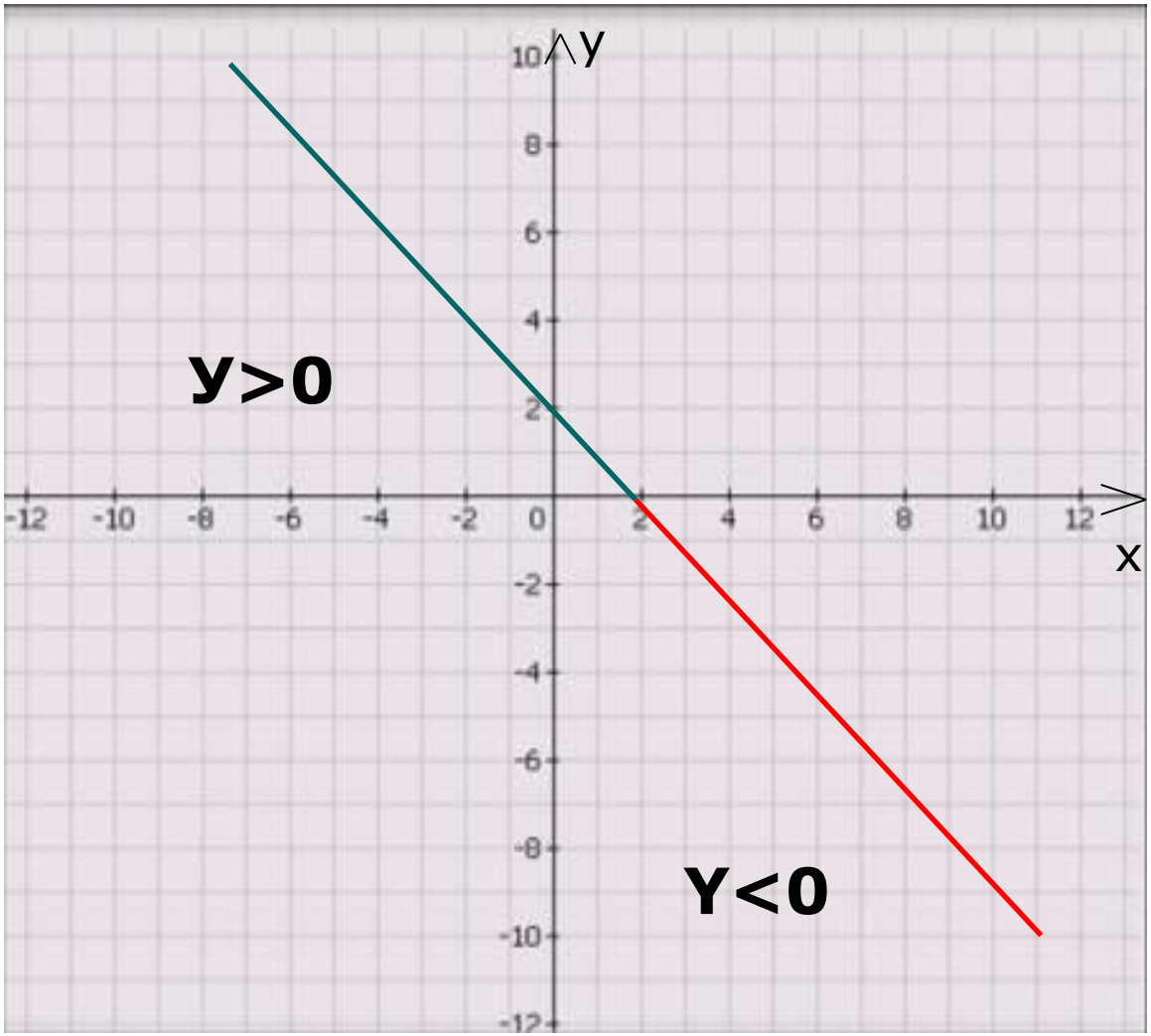

Построение графика линейной функции на отрезке

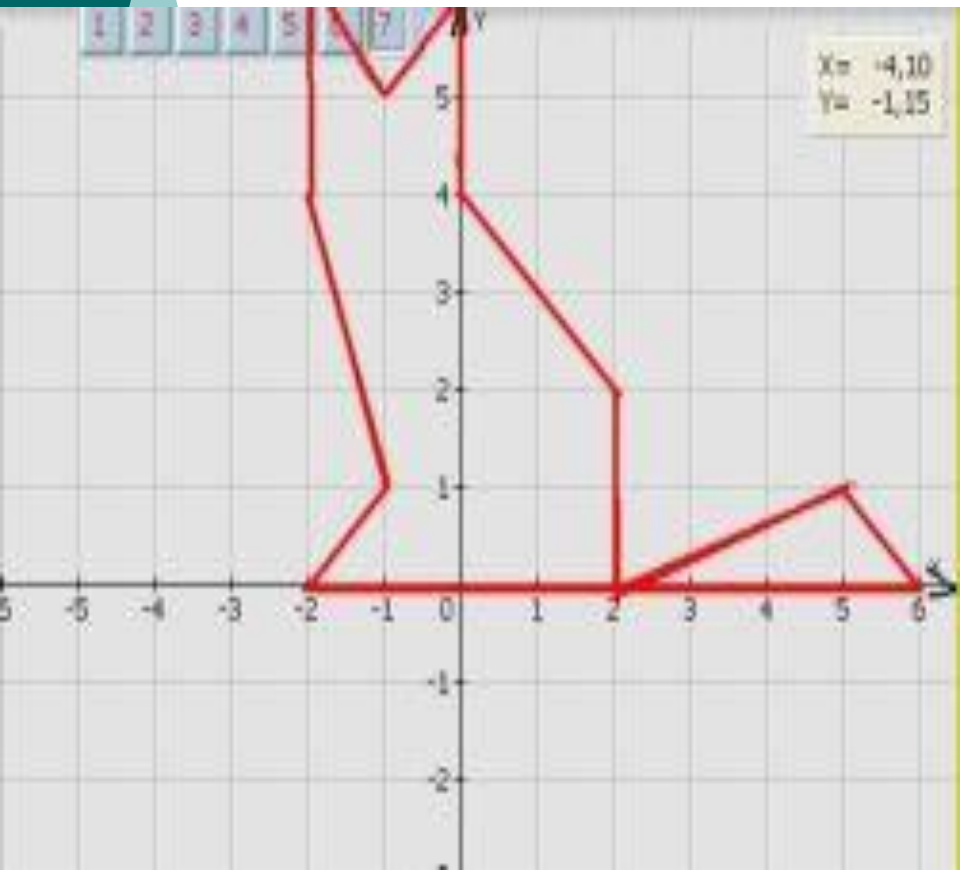

1. $y=-x+4, x\in[0;2]$
2. $x=2, y\in[0;2]$
3. $y=-x+6, x\in[5;6]$
4. $y=0, x\in[-2;6]$
5. $y=x+2, x\in[-2;-1]$
6. $y=-3x-2, x\in[-2;-1]$
7. $x=-2, y\in[4;6]$
8. $y=x+6, x\in[-1;0]$
9. $x=0, y\in[4;6]$
10. $y=x/3-2/3, x\in[2;5]$

Домашнее задание

Построить отрезки в одной системе координат.

1. $y=-2$, $x \in [-4;-2]$
2. $x=-4$, $y \in [-4;-2]$
3. $y=-x-8$, $x \in [-4;-3]$
4. $y=-5$, $x \in [-3;1]$
5. $y=x-6$, $x \in [1;2]$
6. $x=2$, $y \in [-4;1]$
7. $y=-x+3$, $x \in [1;2]$
8. $y=2$, $x \in [-2;1]$
9. $x=-2$, $y \in [2;4]$
10. $y=4$, $x \in [-2;2]$
11. $x=2$, $y \in [4;6]$
12. $y=6$, $x \in [-4;2]$
13. $x=-4$, $y \in [0;6]$
14. $y=0$, $x \in [-4;0]$
15. $x=0$, $y \in [-3;0]$
16. $y=-3$, $x \in [-2;0]$
17. $x=-2$, $y \in [-3;-2]$

Творческое задание
(на дополнительную отметку): создайте рисунок в прямоугольной системе координат, состоящий из отрезков и составьте его аналитическую модель.

- Спасибо за внимание!