Головоломки и занимательные задачи

Носова Ольга Михайловна
учитель начальных классов
Муниципального общеобразовательного учреждения
средней общеобразовательной школы № 11
с углубленным изучением отдельных предметов
Курского муниципального района Ставропольского края

Раздели эту фигуру на 4 равные части. В каждой части должно быть по 3 целых яблока.

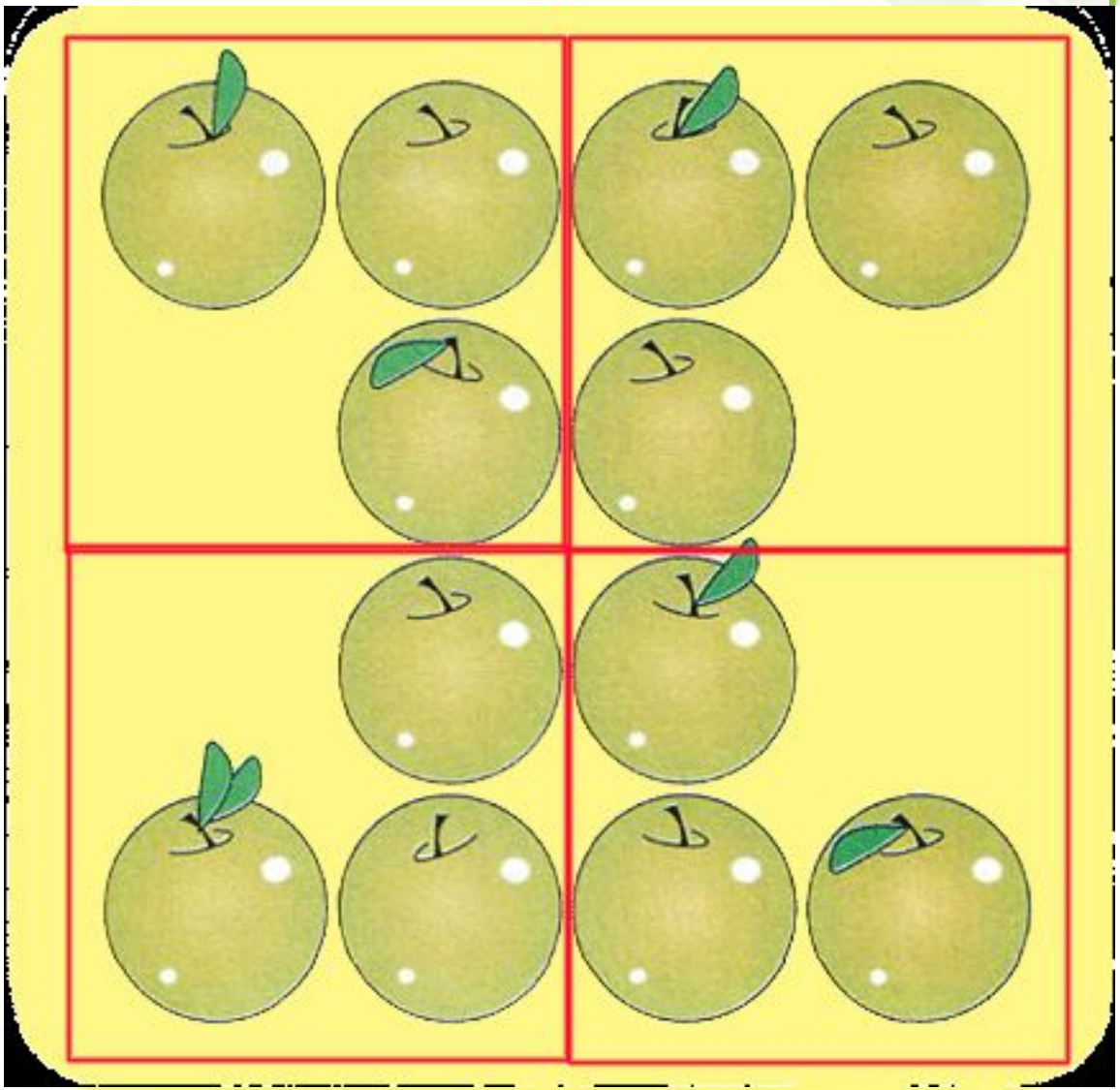

Найди в этом квадрате как можно больше слов. Буквы в словах должны быть соединены линией.

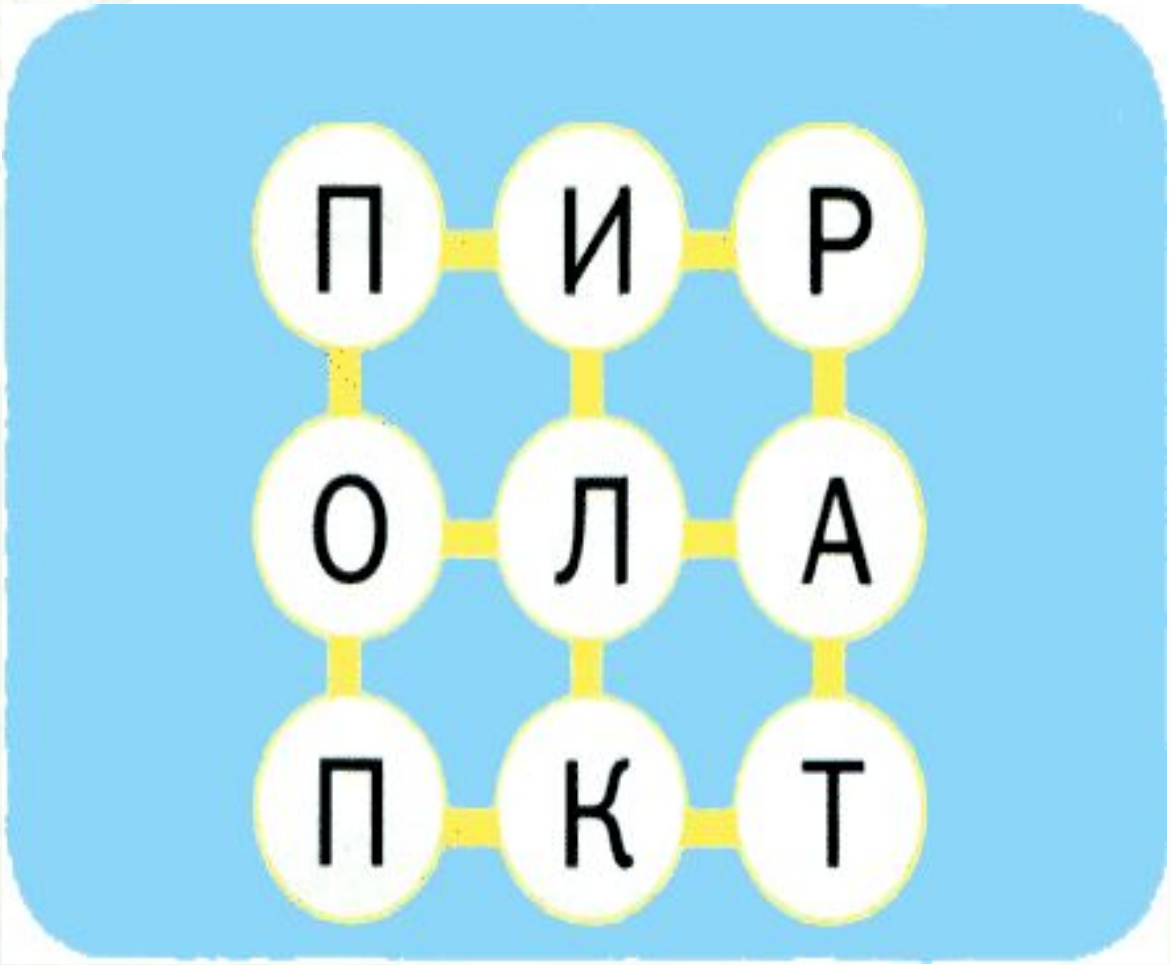

ПИР
ПОЛК
ПИЛА
КЛИП
ПИРА
Т
ПОП
ИРА

Найди двух одинаковых рыбок в аквариуме

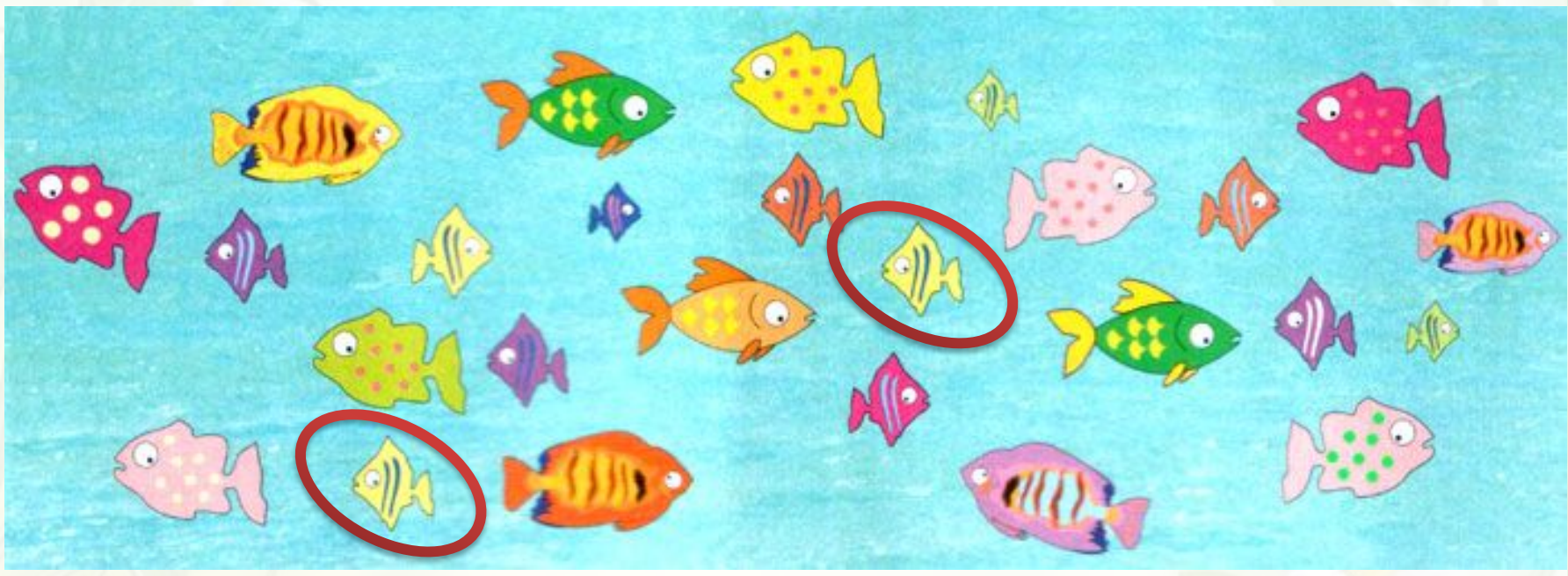

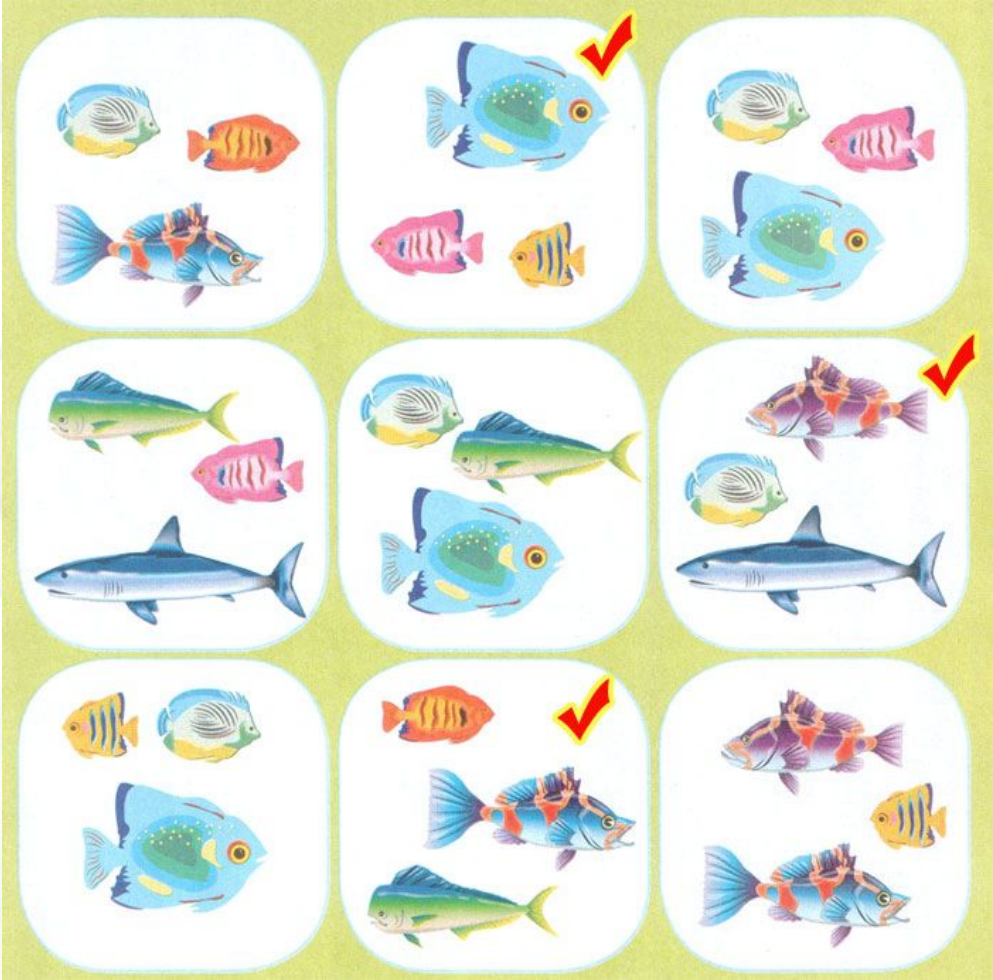

Всего на картинке изображены 9 различных рыбок. В каждой клетке - по три. Выбери три таких клетки, чтобы в них содержались все девять разных рыбок

Найди на картинке яйцо, у которого нет пары

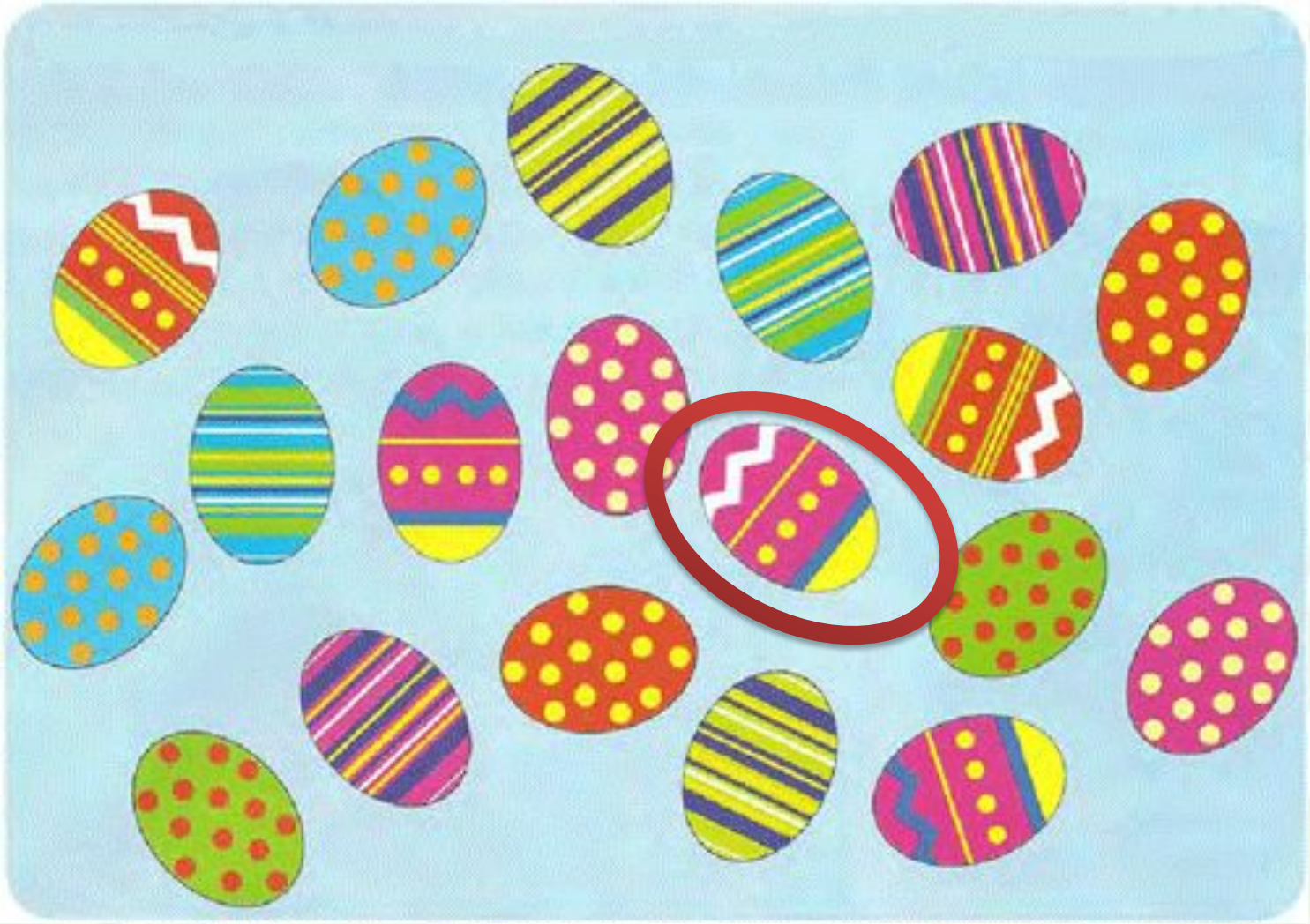

Задача на внимание: сколько прямоугольников ты видишь на картинке?

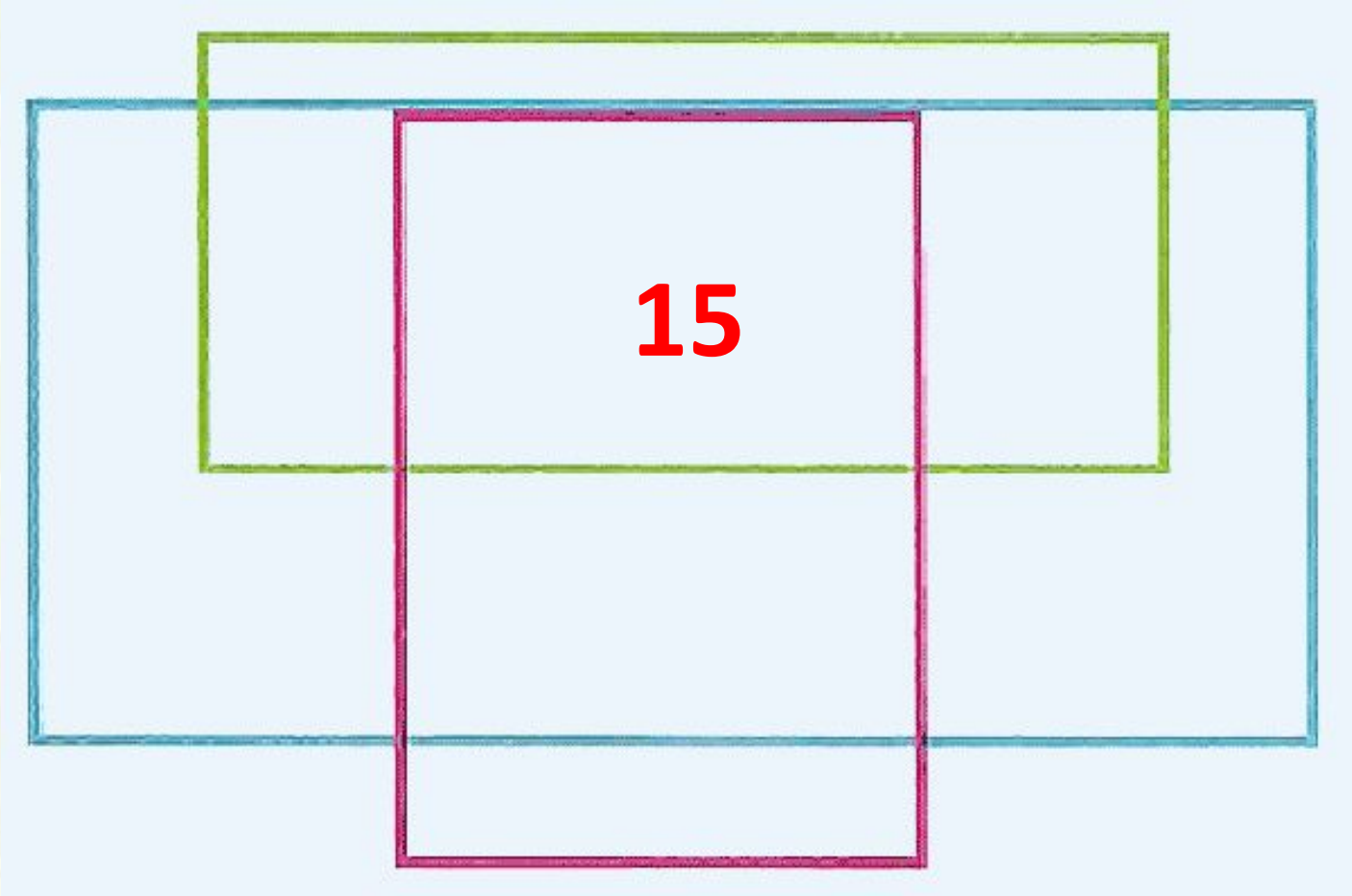

Цветы могут стать настоящим домом для бабочек, жучков, муравьев и прочих букашек. Сколько жителей ты насчитаешь на этом цветочном кусте?

21

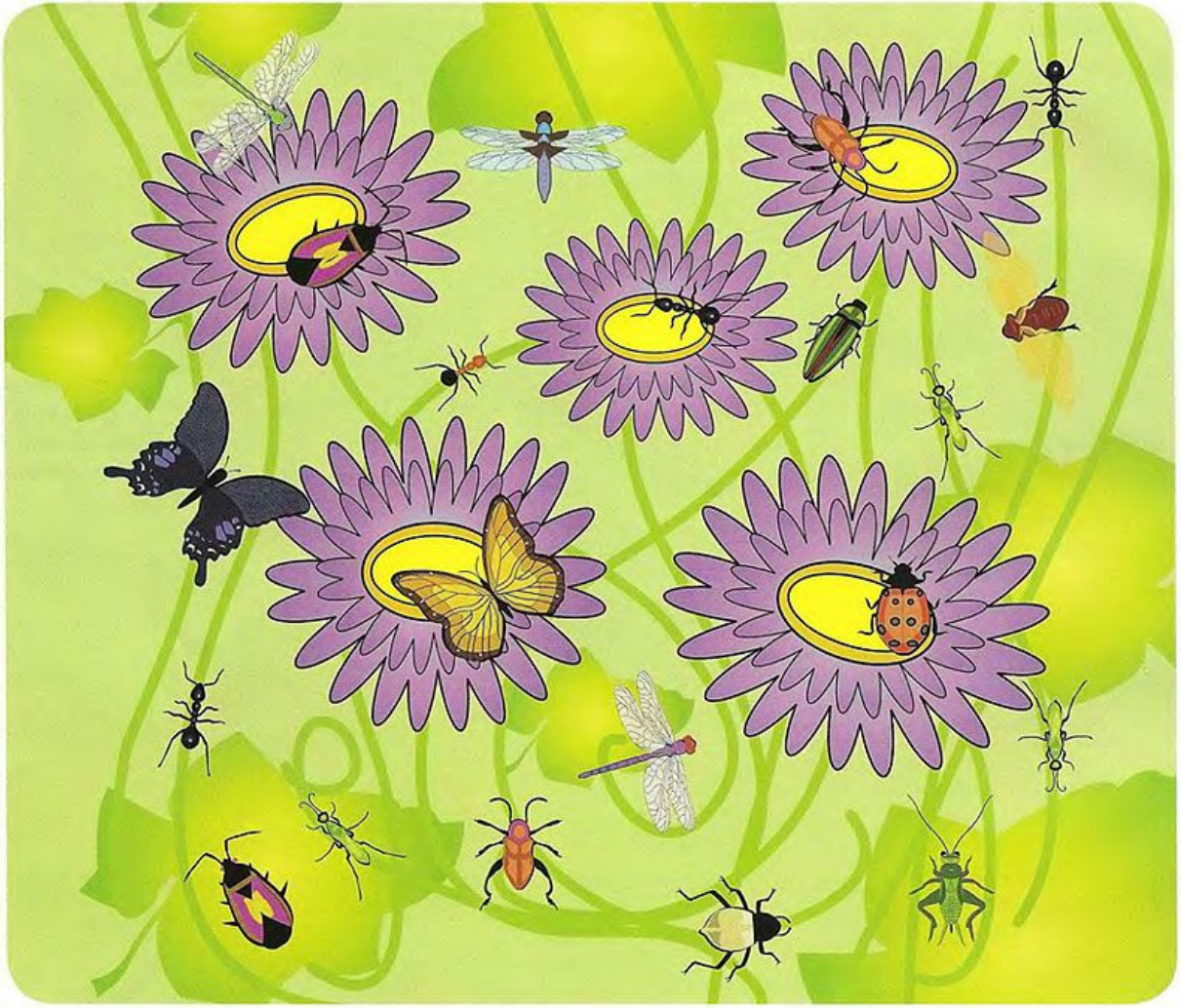

Источники

- http://allforchildren.ru/ex/img/apples.gif
- http://allforchildren.ru/ex/img/apples2.gif
- http://allforchildren.ru/ex/img/letters.gif
- http://allforchildren.ru/ex/img/kids01-1.jpg
- http://allforchildren.ru/ex/img/kids02-1.jpg
- http://allforchildren.ru/ex/img/kids02-2.jpg
- http://allforchildren.ru/ex/img/eggs.gif
- http://allforchildren.ru/ex/img/count.gif
- http://allforchildren.ru/ex/img/bugs.jpg