Тема урока
Цена. Количество. Стоимость

Учитель начальных классов
МОУ СОШ №10
Г. Люберцы
Бокова Наталия Николаевна

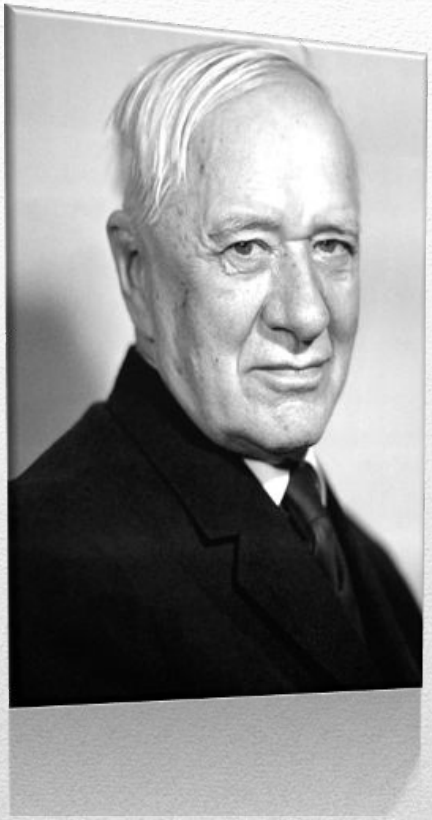

Корней Иванович Чуковский (Николай Иванович Корнейчуков) родился в Петербурге в 1882 году в бедной семье. Свое детство он провел в Одессе и Николаеве.

Интересоваться поэзией Чуковский начал с ранних лет: писал стихотворения и даже поэмы.

К.И. Чуковский

• 9+7	А	69-27	У
• 3+9	Х	4+4	У
• 10+8	Ц	34-27	М
• 96-43	А	30-8	О
• 21+27	Х	63-32	О
• 96-43	А	20+3	К

Реши примеры

М	У	Х	А	Ц	О	К	О	Т	У	Х	А
7	8	12	16	18	22	23	31	37	42	48	53

Отгадай ребус

МУХА-ЦОКОТУХА

Муха, Муха-Цокотуха,
Позолоченное брюхо!

Муха по полю пошла,
Муха денежку нашла.

Пошла Муха на базар
И купила самовар:

«Приходите, тараканы,
Я вас чаем угощу!»

Тараканы прибегали,
Все стаканы выпивали,

А букашки –
По три чашки
С молоком
И крендельком:
Нынче Муха-Цокотуха
Именинница!

Приходили к Мухе блошки,
Приносили ей сапожки,

А сапожки не простые –
В них застёжки золотые.

Приходила к Мухе
Бабушка-пчела,
Мухе-Цокотухе
Мёду принесла...

«Бабочка-красавица,
Кушайте варенье!
Или вам не нравится
Наше угощенье?»

ozon.ru

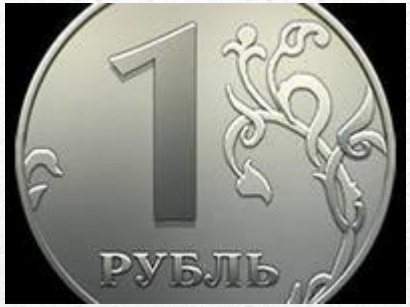

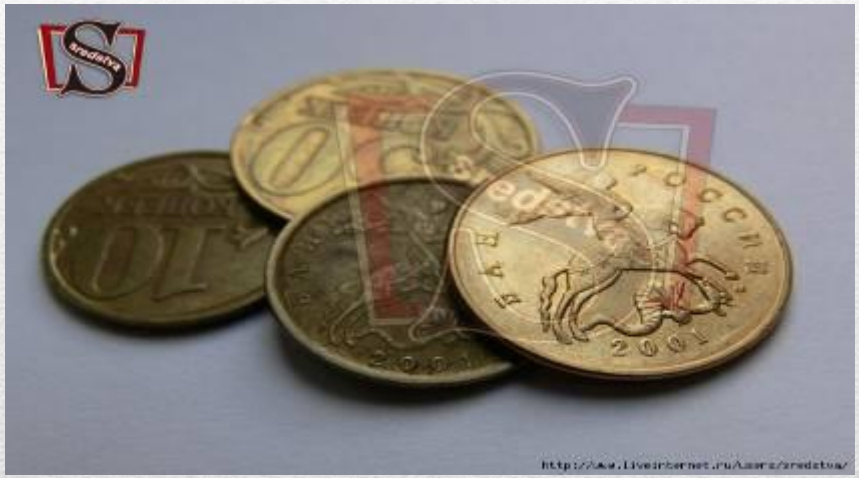

1 рубль=100 к.

$$5 \times 2 \times 17 = 170$$

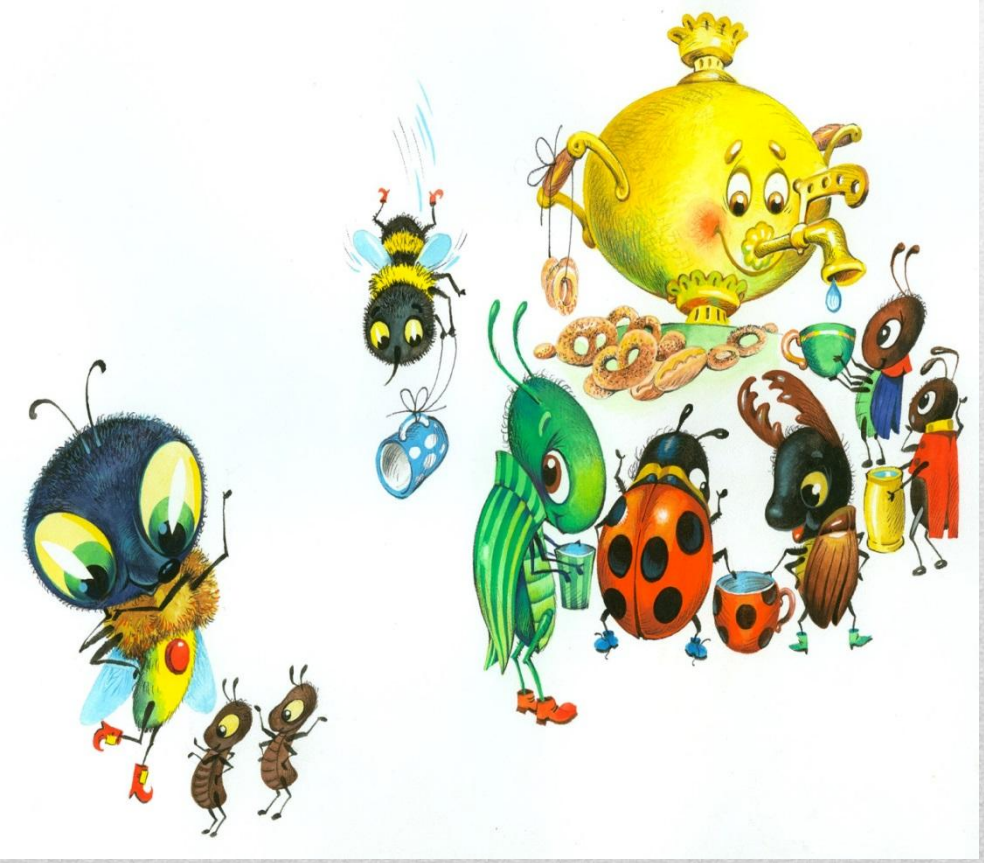

- У двух блошек по 5 сапожек и на каждой по 17 застёжек. Сколько застёжек висит на сапожках?

$$25 \times 2 + 45 \times 3 = 185$$ руб.

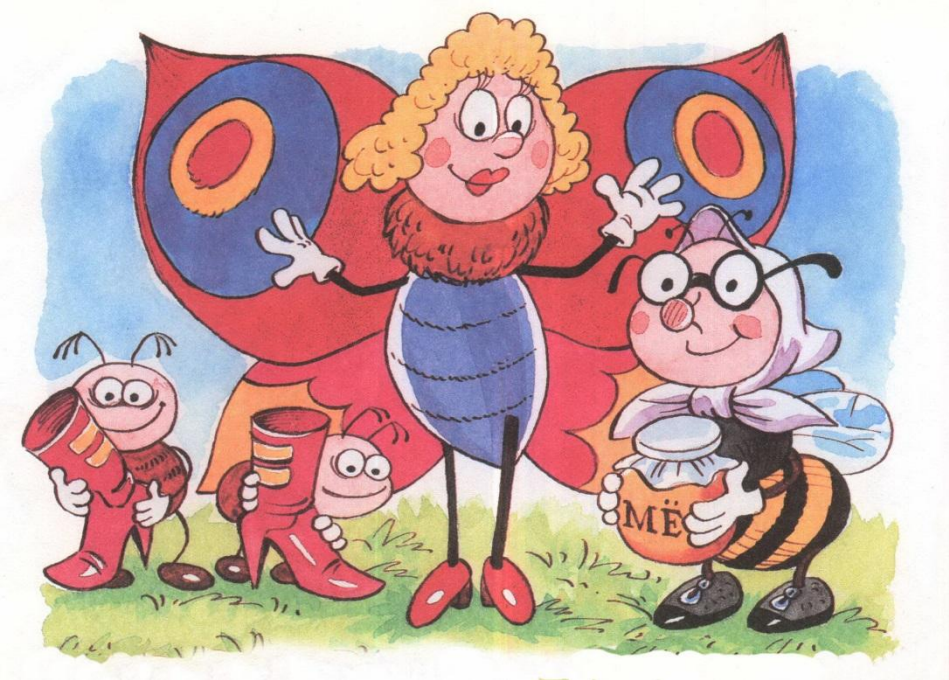

Банка варенья стоит 25 руб , а мёда 45 руб. Сколько будут стоить 2 банки варенья и 3 банки мёда? У Пети всего 90 руб. Хватит ли ему этих денег на 2 банки варенья и 1 мёда?

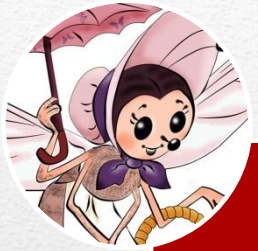

Давайте

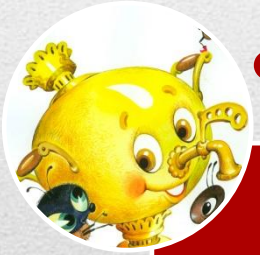

Отдохнем

ЦЕНА	КОЛИЧЕСТВО	СТОИМОСТЬ
10 руб.	4 шт.	? руб.
5 руб.	? шт.	25 руб
? Руб.	7 шт.	63 руб.

Реши задачи

Цена	Количество	Стоимость
10 руб.	4шт.	40 руб.
Цена	Количество	Стоимость
5 руб.	5 шт.	25 руб.
Цена	Количество	Стоимость
9руб.	7шт.	63руб.

Проверь

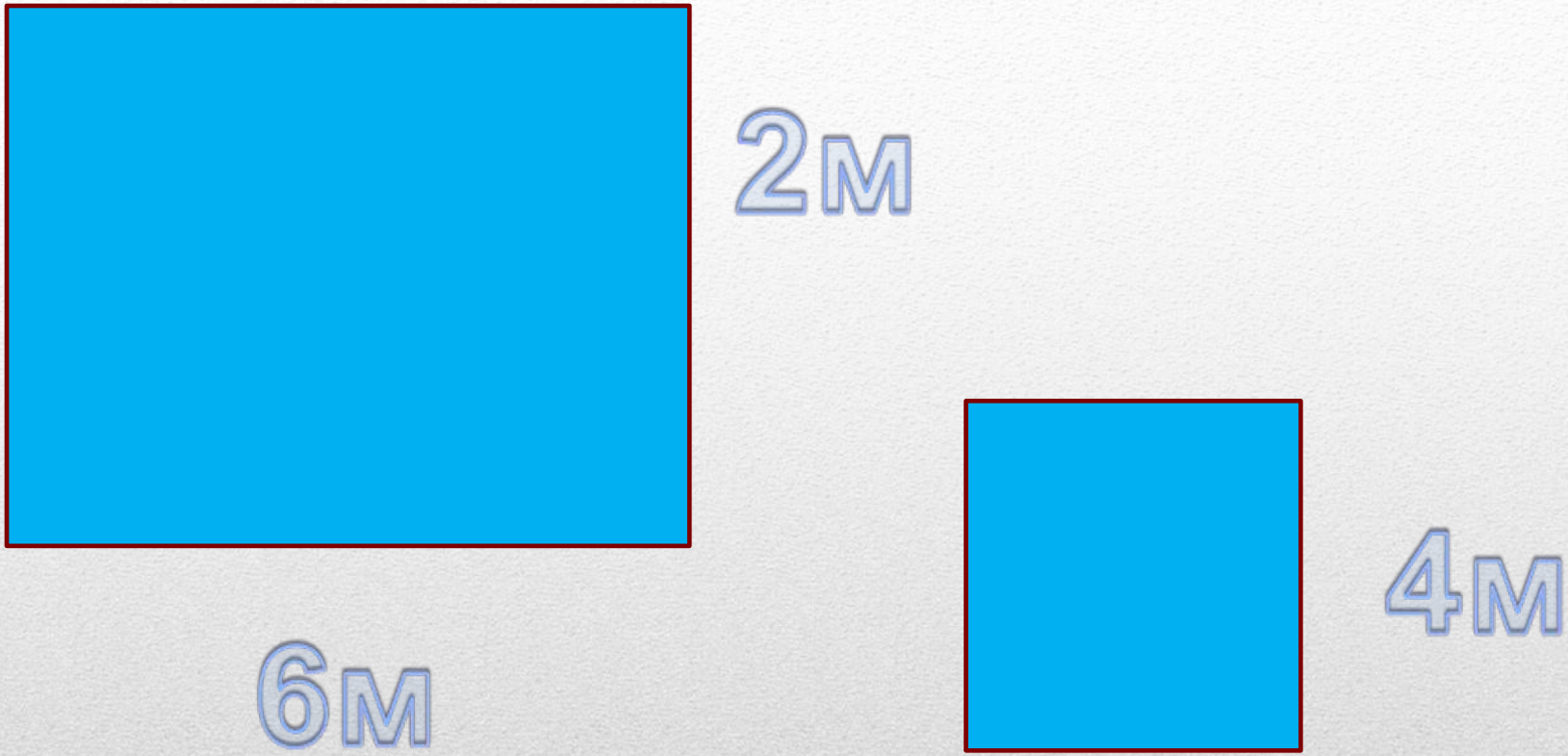

Найдите площадь

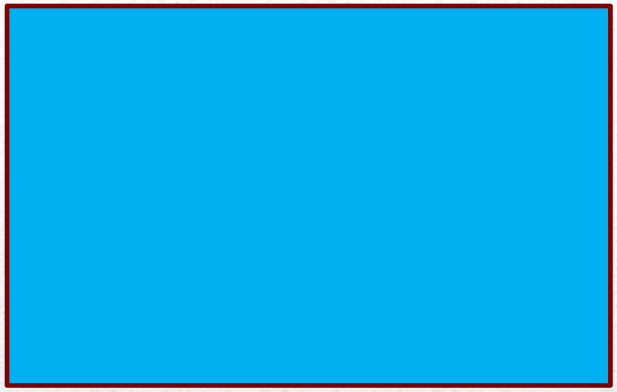

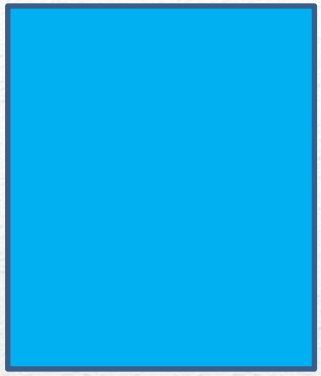

12кв.м

16кв.м

28 кв.м

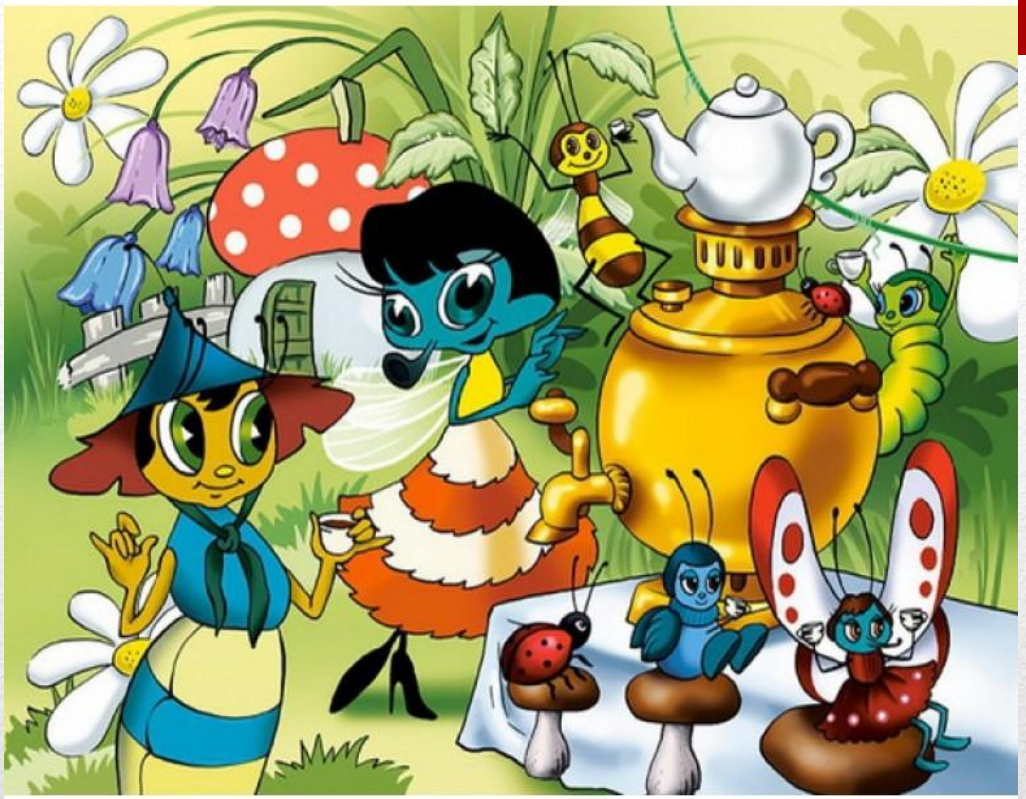

72,
68,
86.

12, 26, 40, 54, ...

- **Чтобы узнать цену товара**

Нужно стоимость покупки разделить на колличество купленного товара

Чтобы найти стоимость покупки

Нужно цену одного товара умножить на колличество купленного товара

Чтобы найти количество купленного товара

Нужно стоимость покупки разделить на цену товара

Мне легко

Но,не всё

Научусь

Рефлексия

http://www.caringbahlearningcentre.com.au/assets/images/calc.JPG

http://www.mathknowledge.com/images/custom/LOGO.GIF

http://www.proshkolu.ru/content/media/pic/std/1000000/248000/247659-a3befaa6af58cffa.jpg

- http://im8-tub-ru.yandex.net/i?id=200529642-66-72&n=21
- http://im7-tub-ru.yandex.net/i?id=539017571-01-72&n=21
- http://cs5908.userapi.com/u6863324/-6/x_4b15785e.jpg
- http://vashprazdnik.org/photo/4e553e7b2fc91.jpg
- http://im2-tub-ru.yandex.net/i?id=321210584-03-72&n=21
- http://img0.liveinternet.ru/images/attach/c/2/72/718/72718596_1301310114_50kopeek2001.jpg

Источники изображений