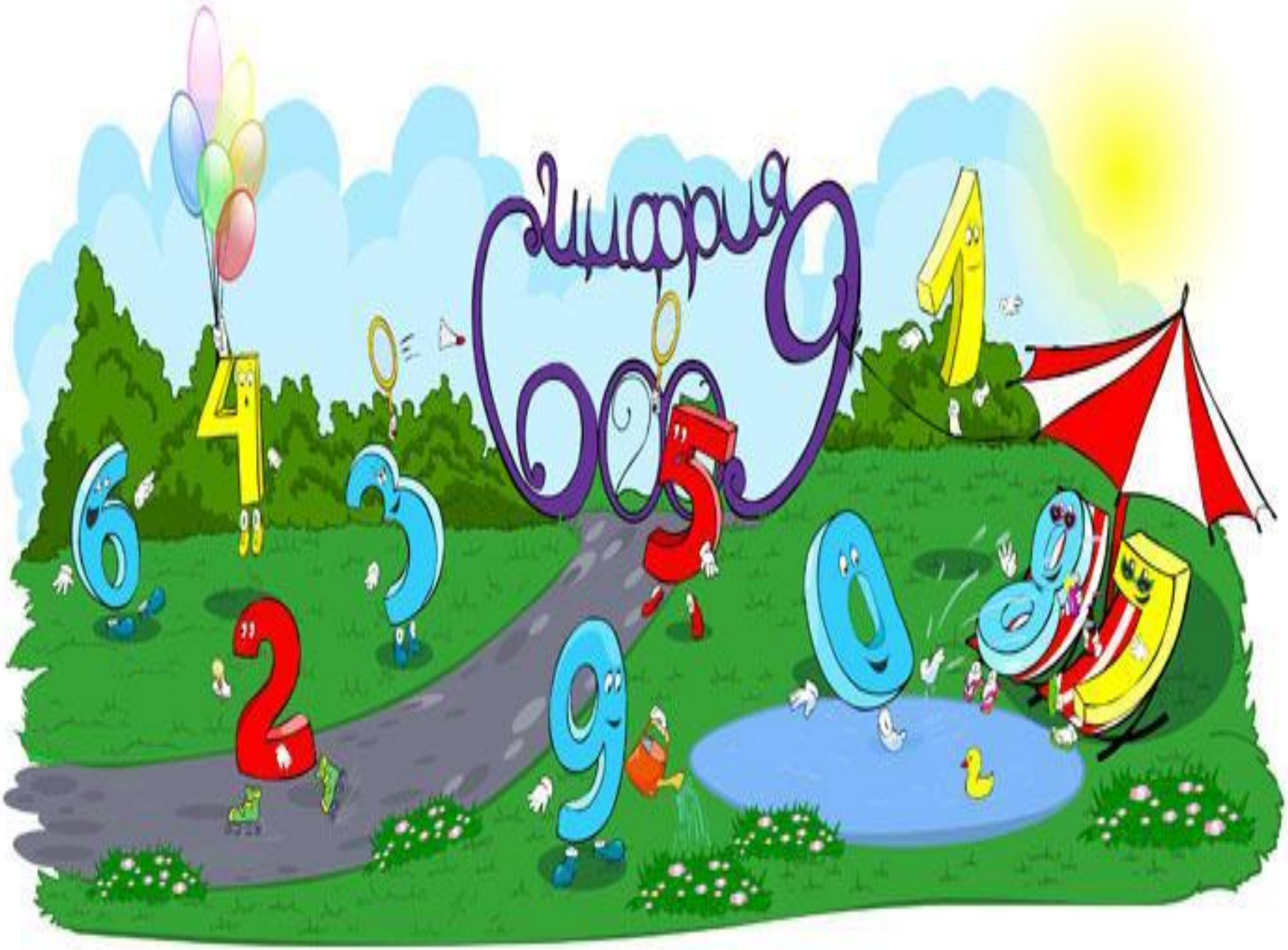

1 станция «Соображайкино»

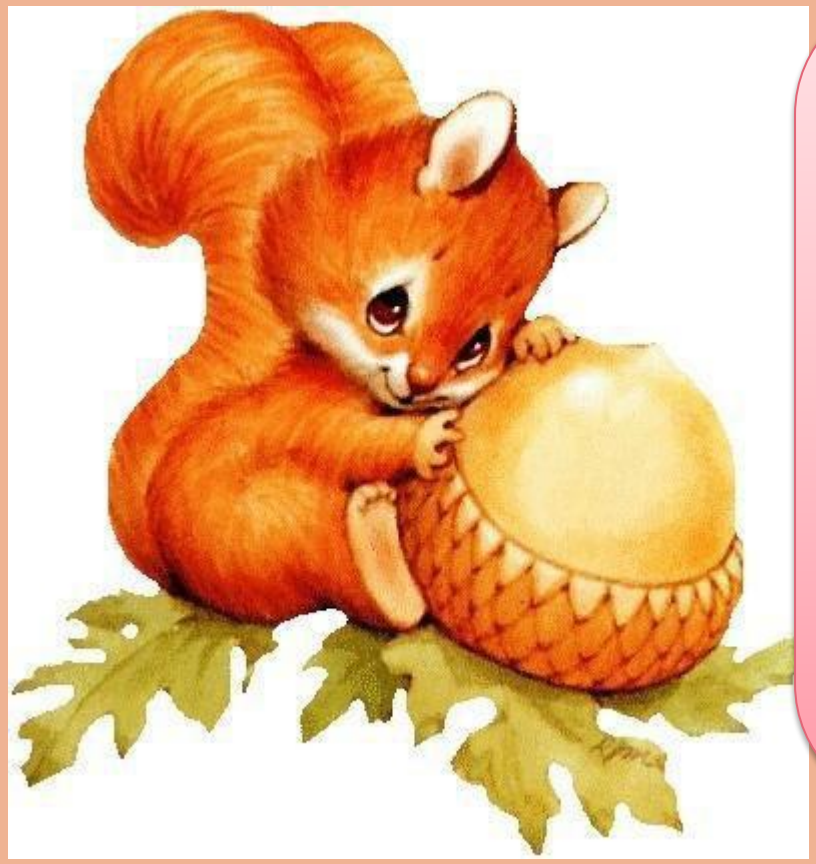

Белочка двадцать орешков нашла.
Десять отнесла в кладовую дупла.
Сколько осталось, как посчитать?
Кто может белке ответ подсказать?

20-10=10

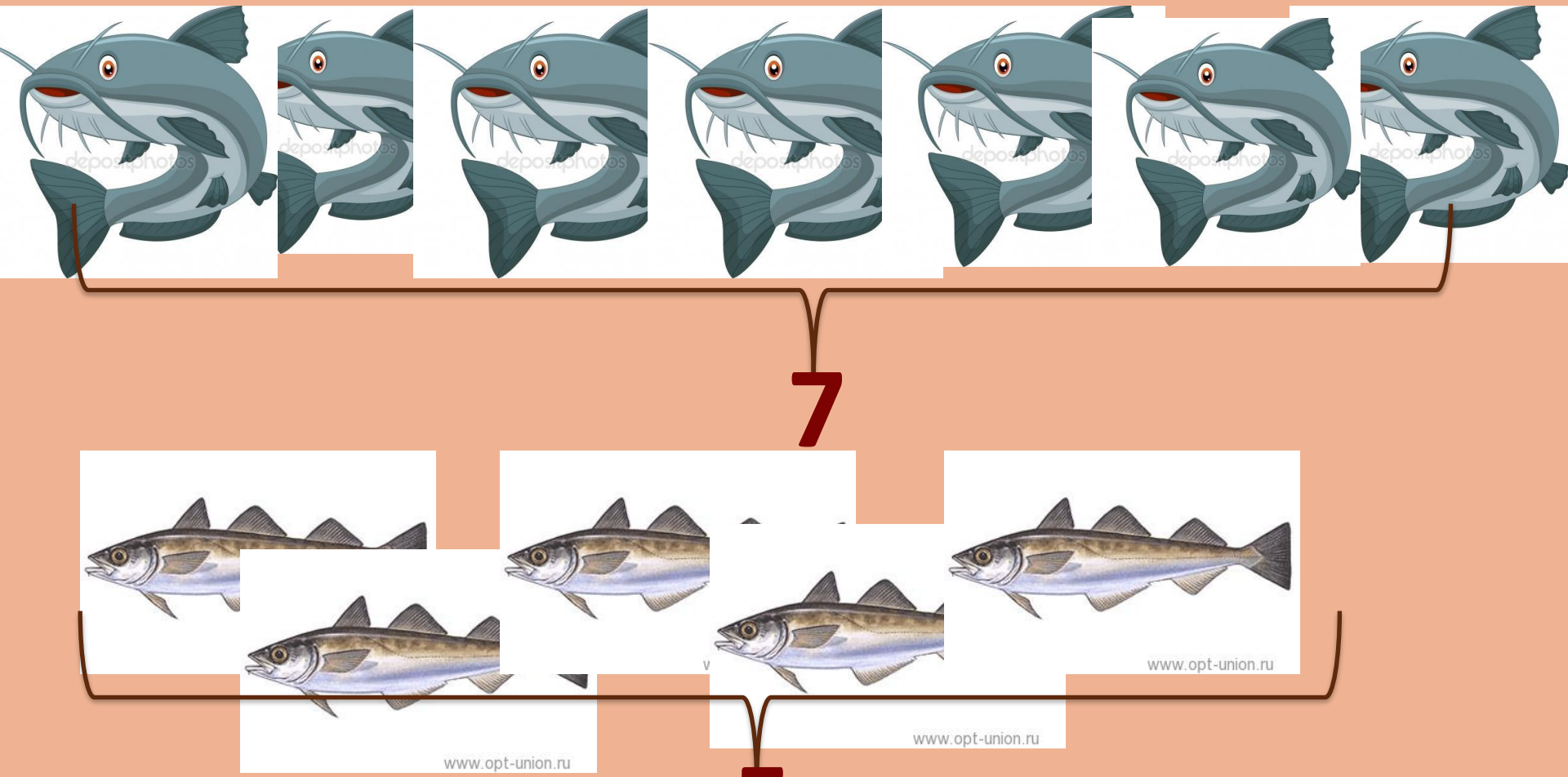

МИНТАЯ

7+5=12

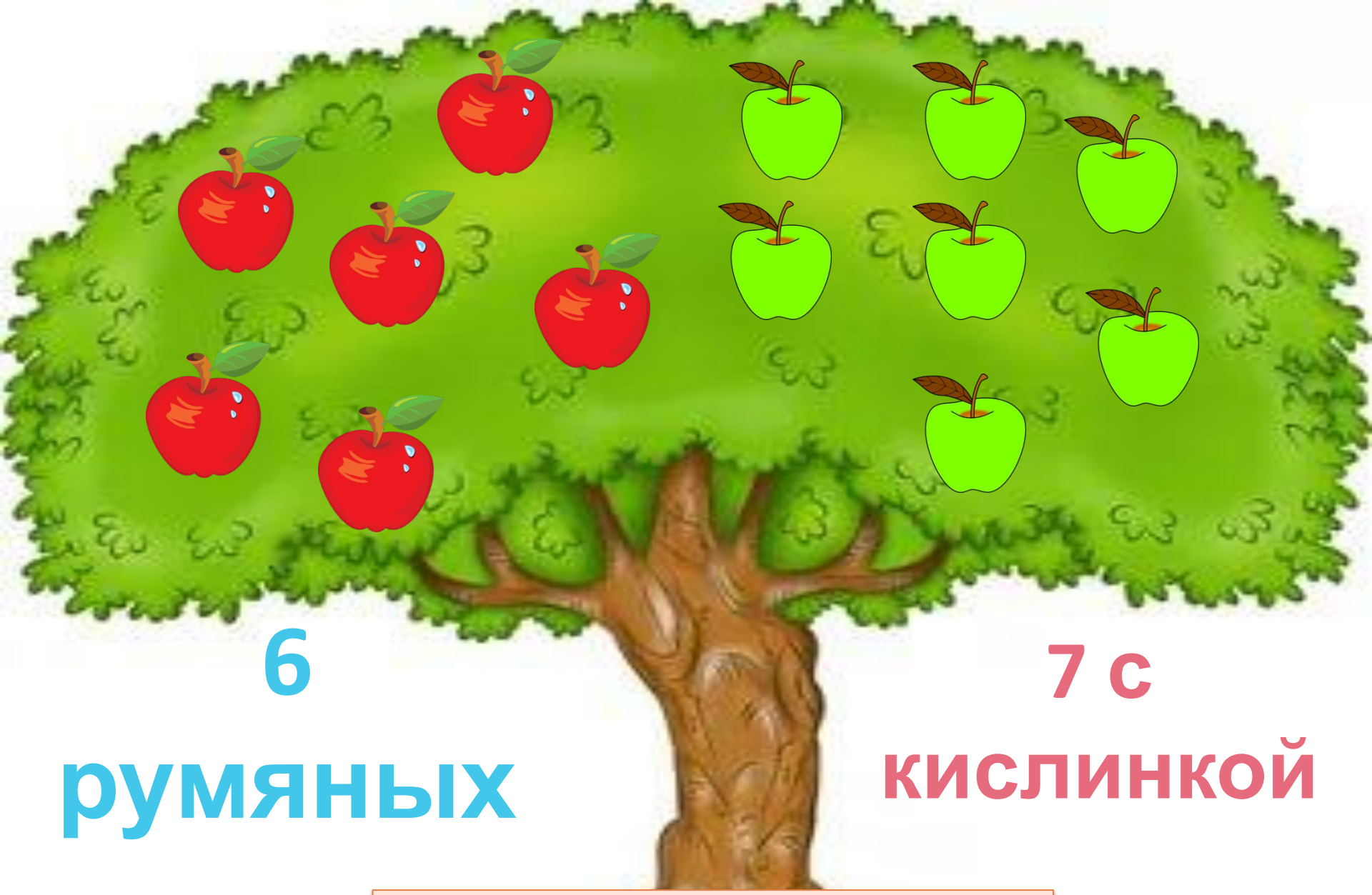

6 румяных

7 с кислинкой

6+7=13

2 стация «Листопад»

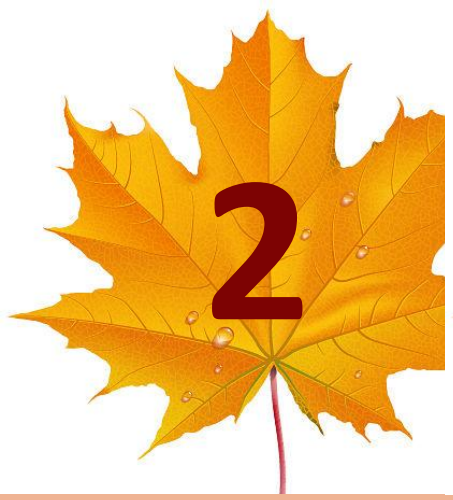

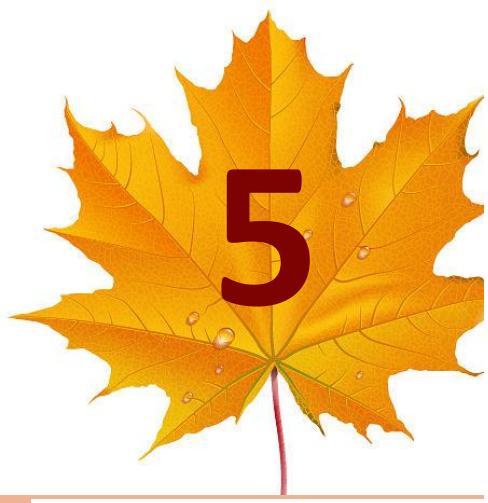

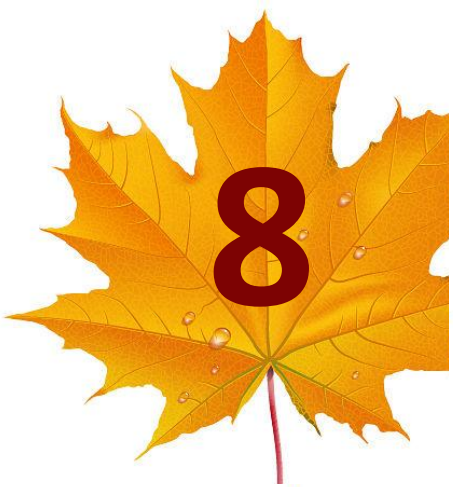

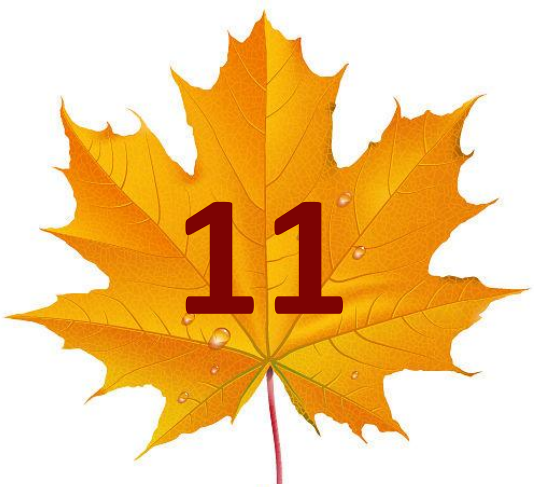

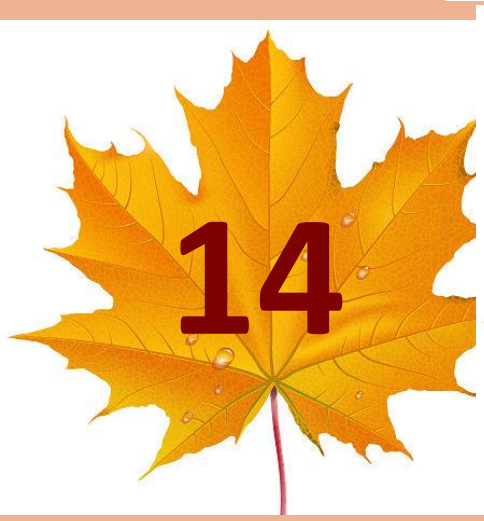

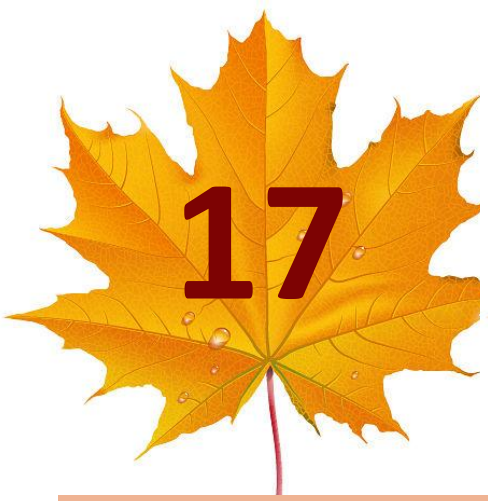

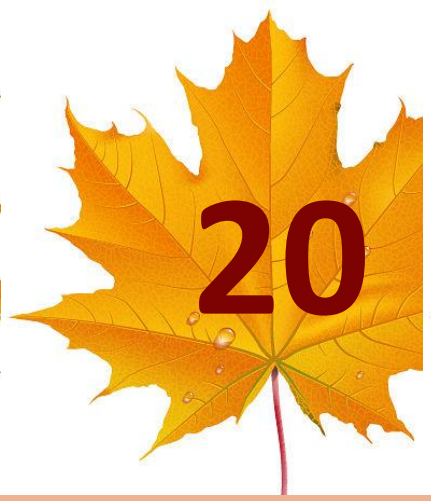

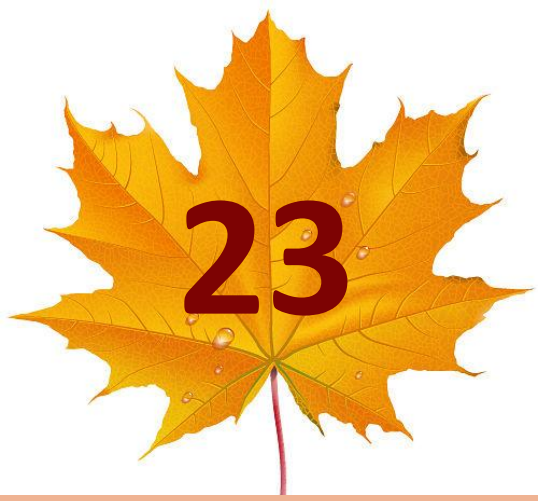

3стация «Разложайкино»

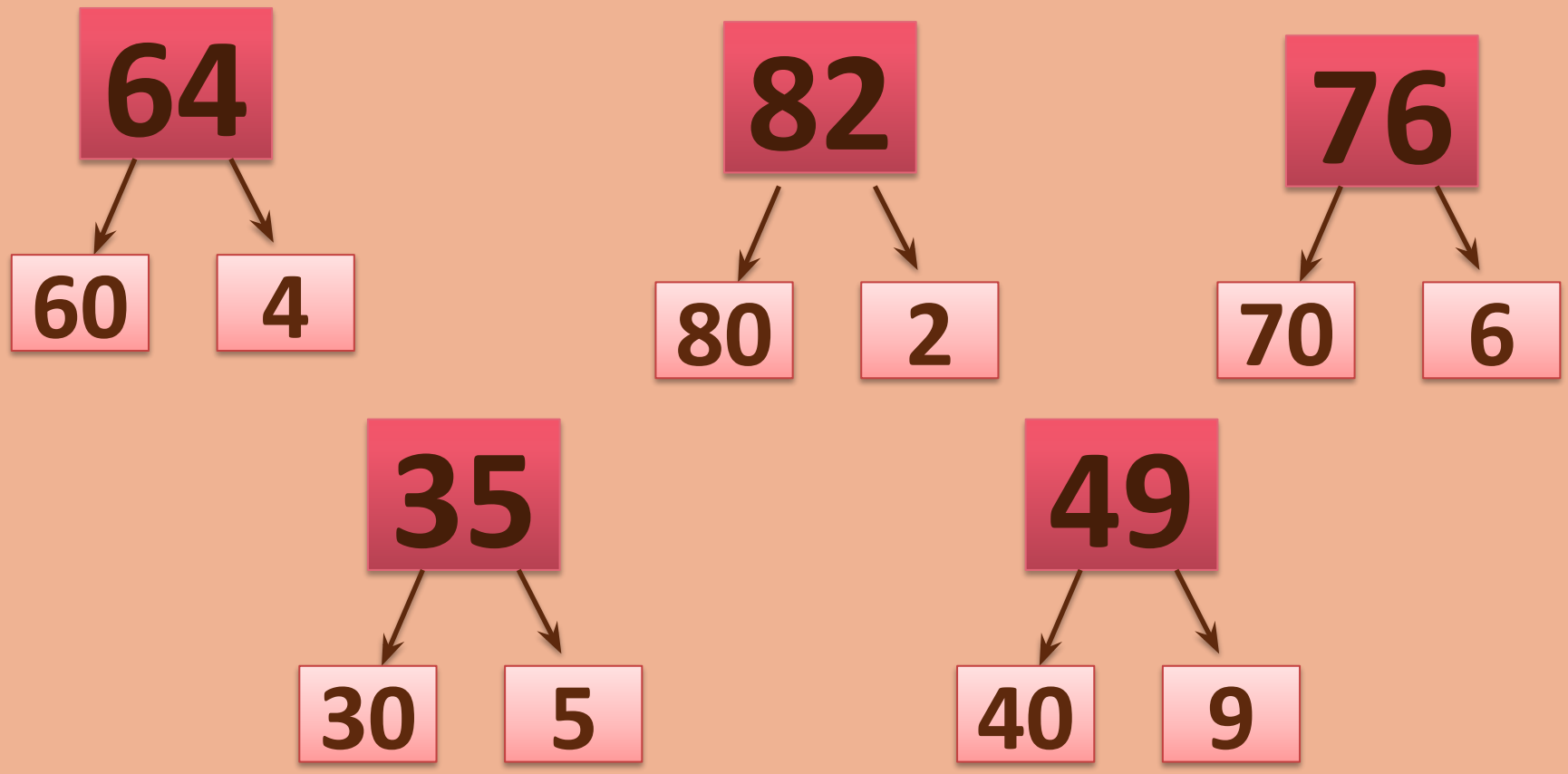

4 Станция «Найди пару»

15+5	4+7
7+4	7+5
11+9	5+8
5+7	5+15
8+5	9+11

«УСТНЫЕ ВЫЧИСЛЕНИЯ»

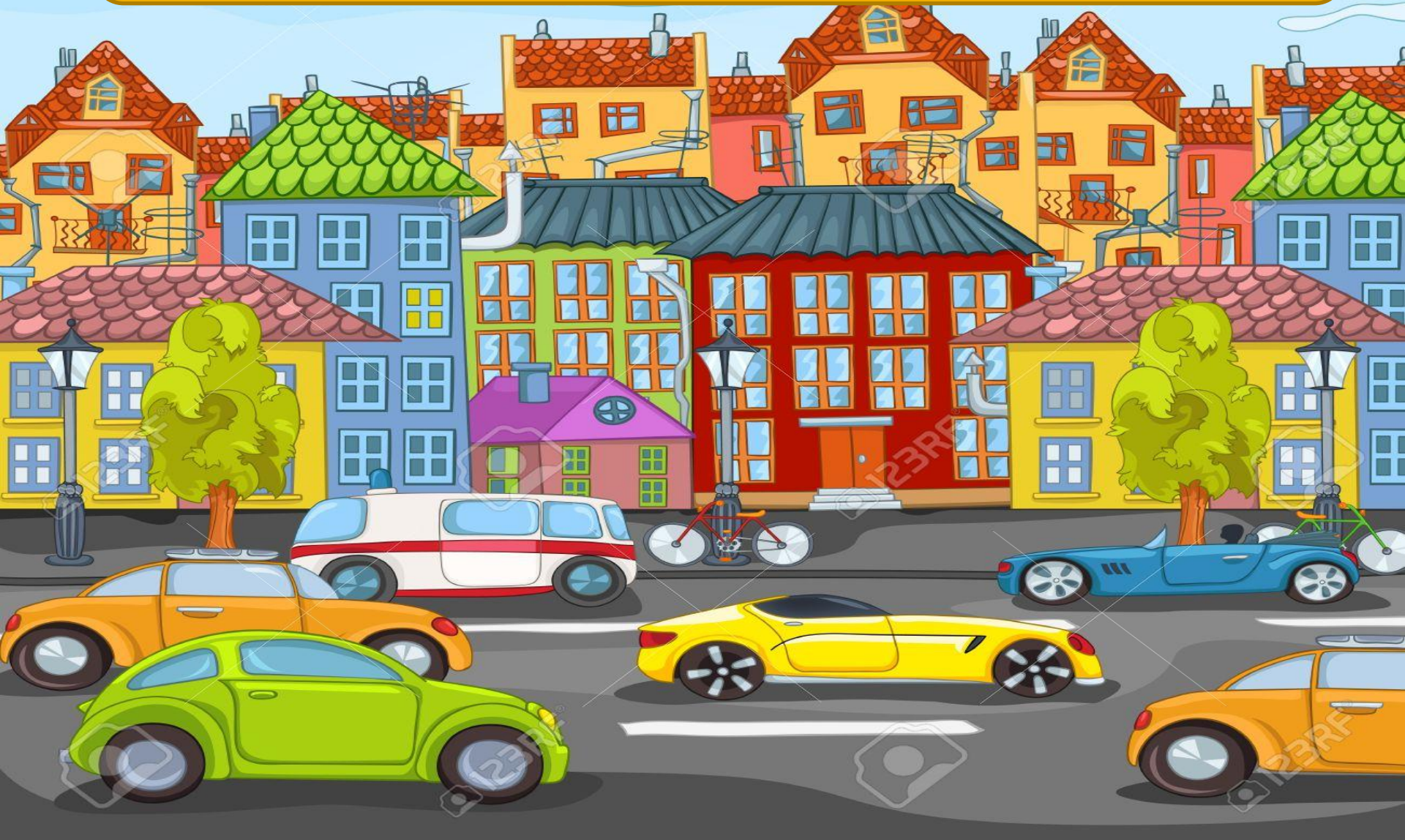