Урок математики
по теме

«Единицы времени. Час. Минута».

Подготовила: учитель начальных классов МАОУ СОШ № 7
Морозова Татьяна Евгеньевна

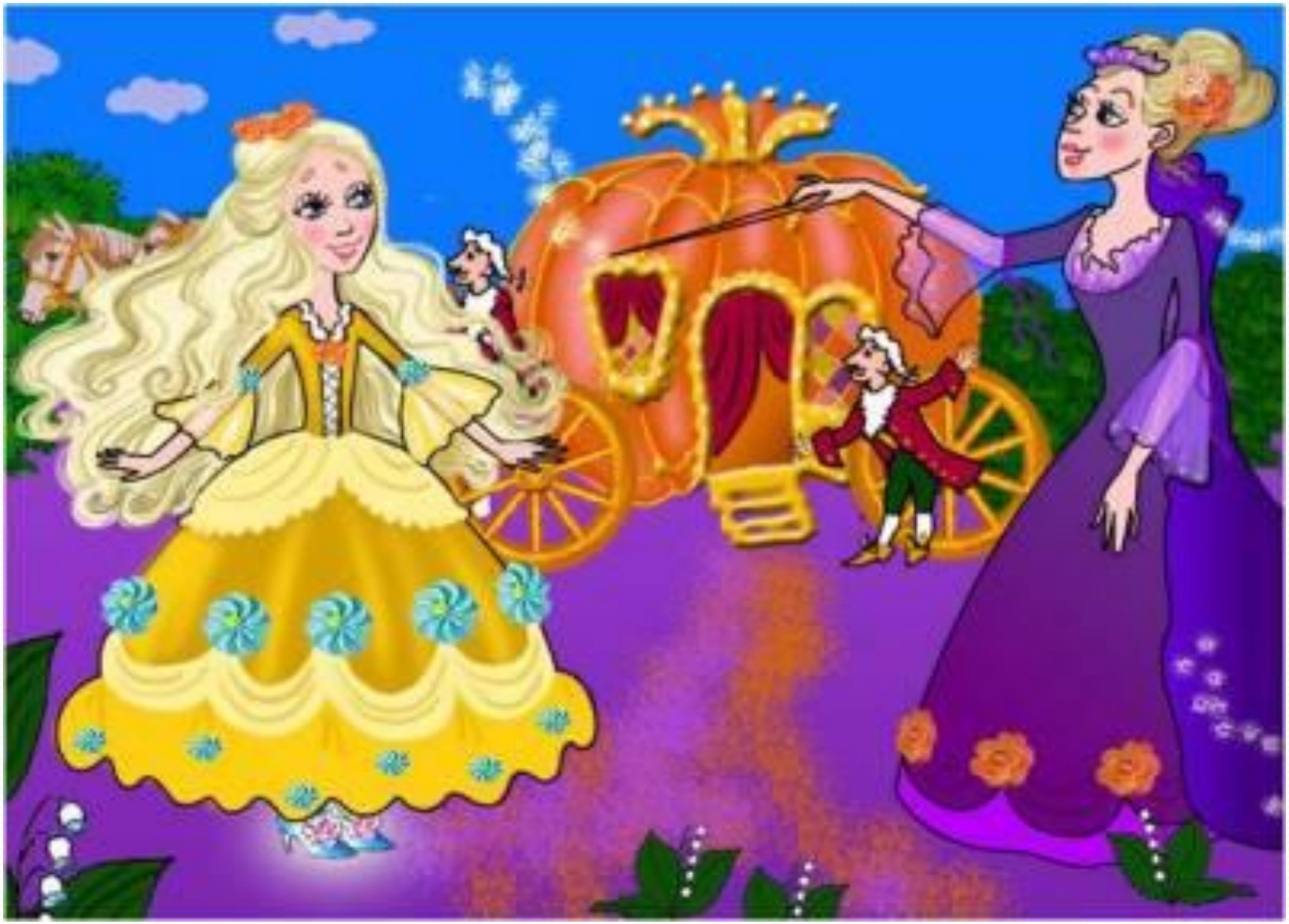

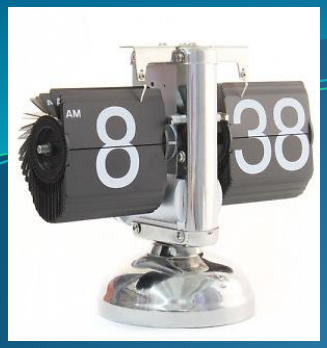

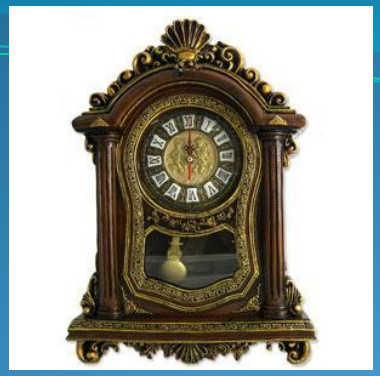

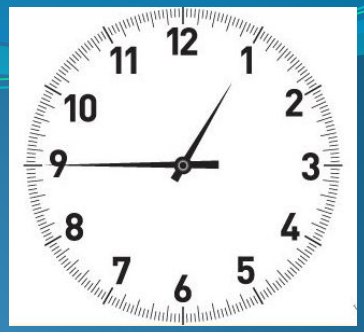

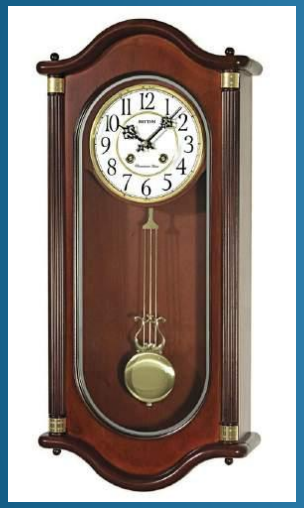

Тема:

«Единицы времени. Час. Минута».

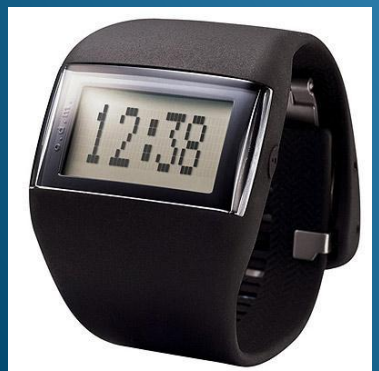

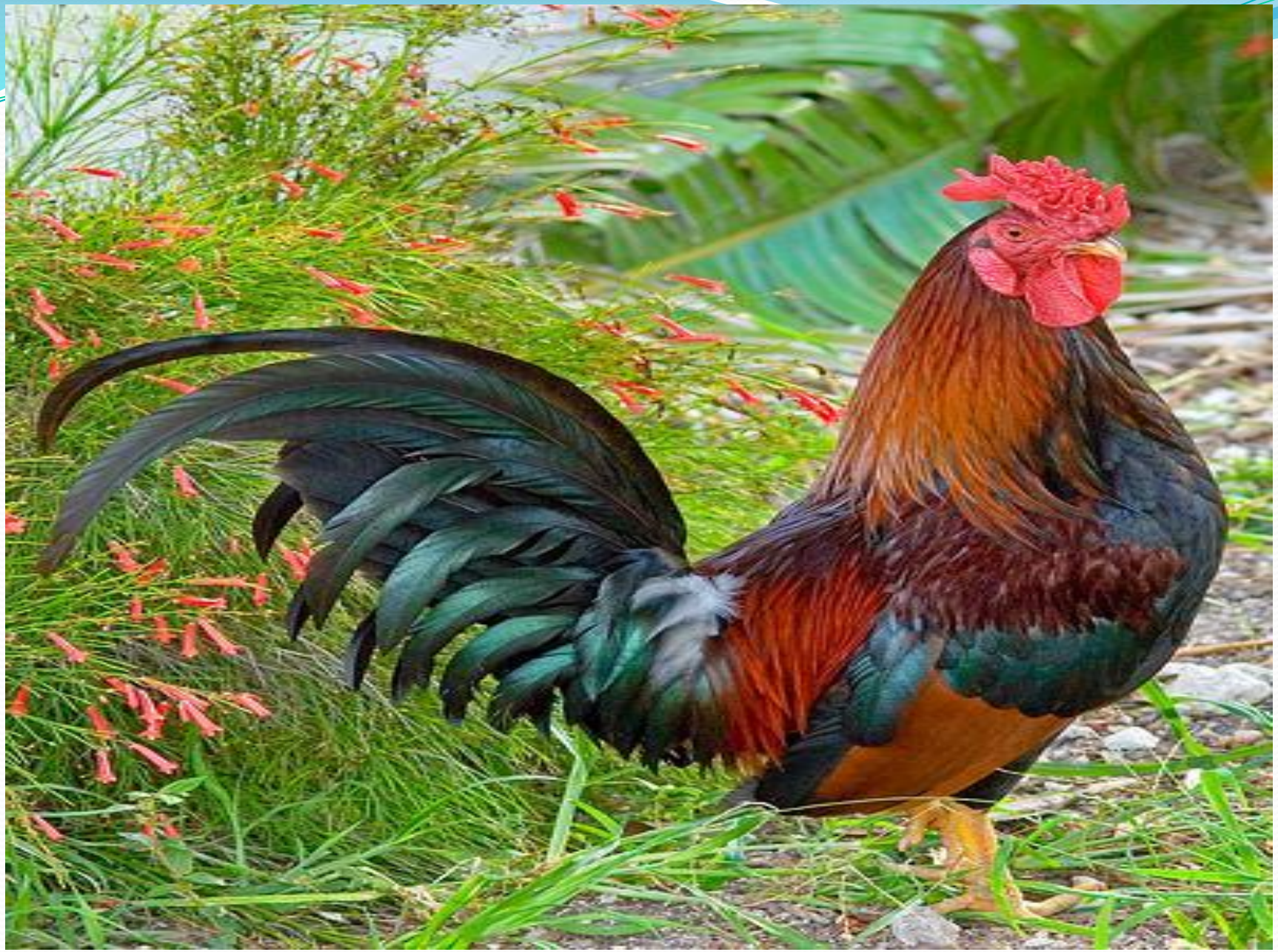

Цветочные часы

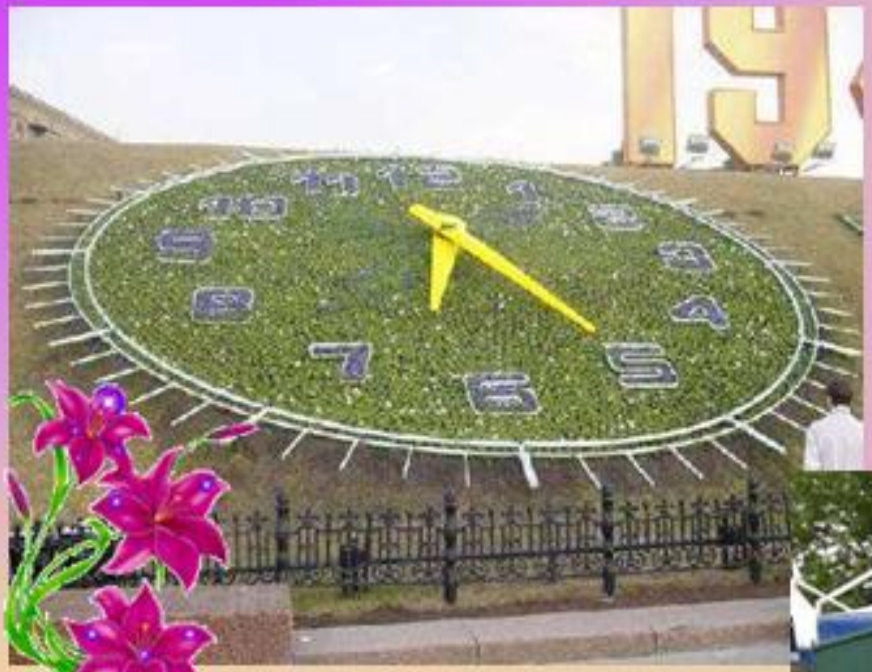

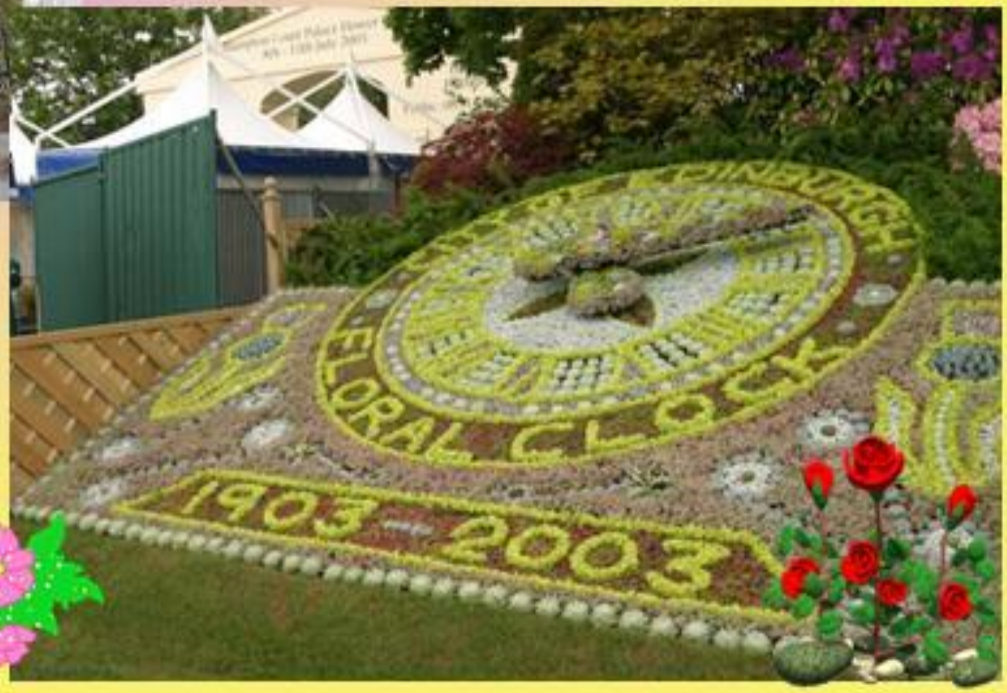

Солнечные часы

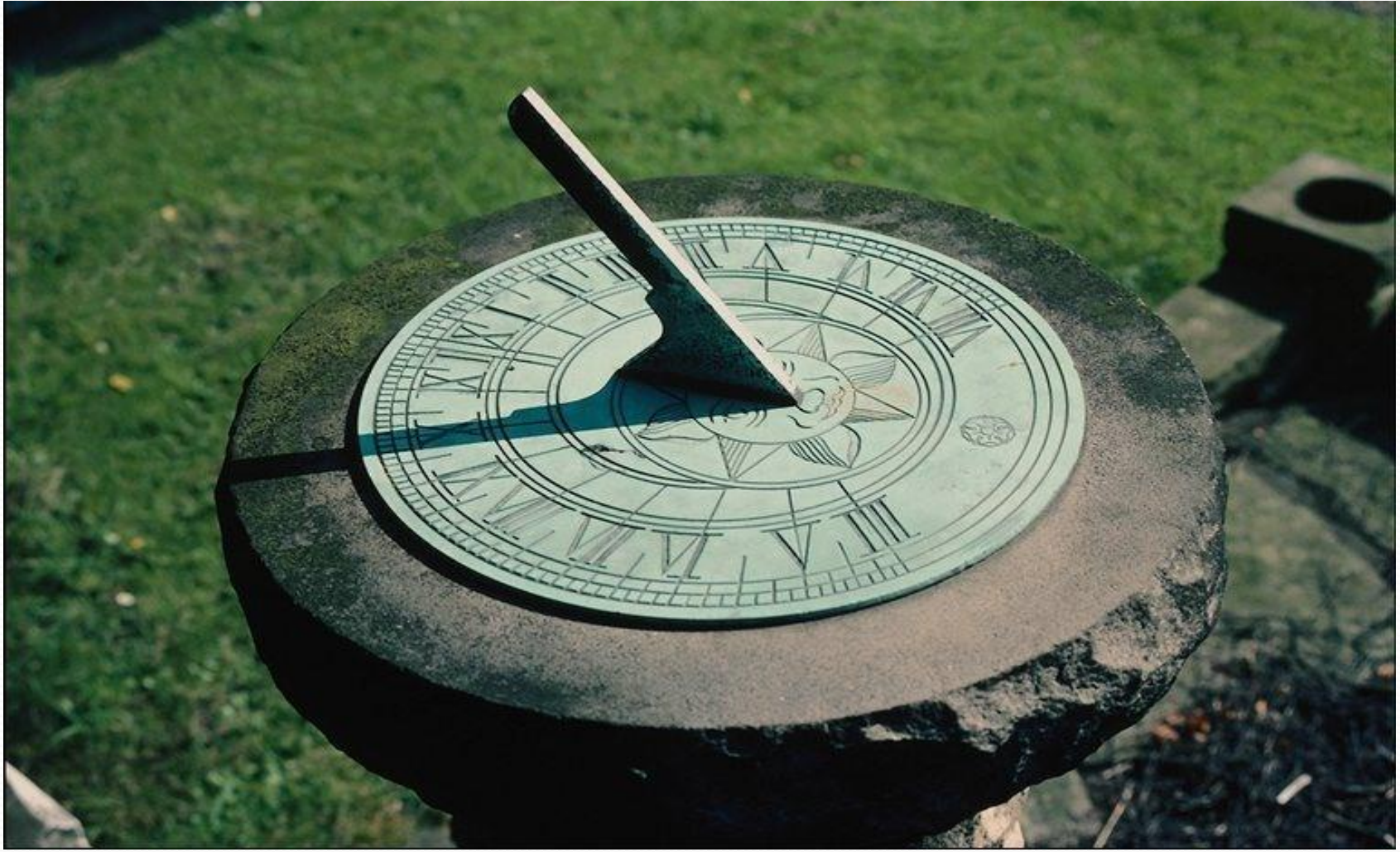

Водяные часы. Клепсидра

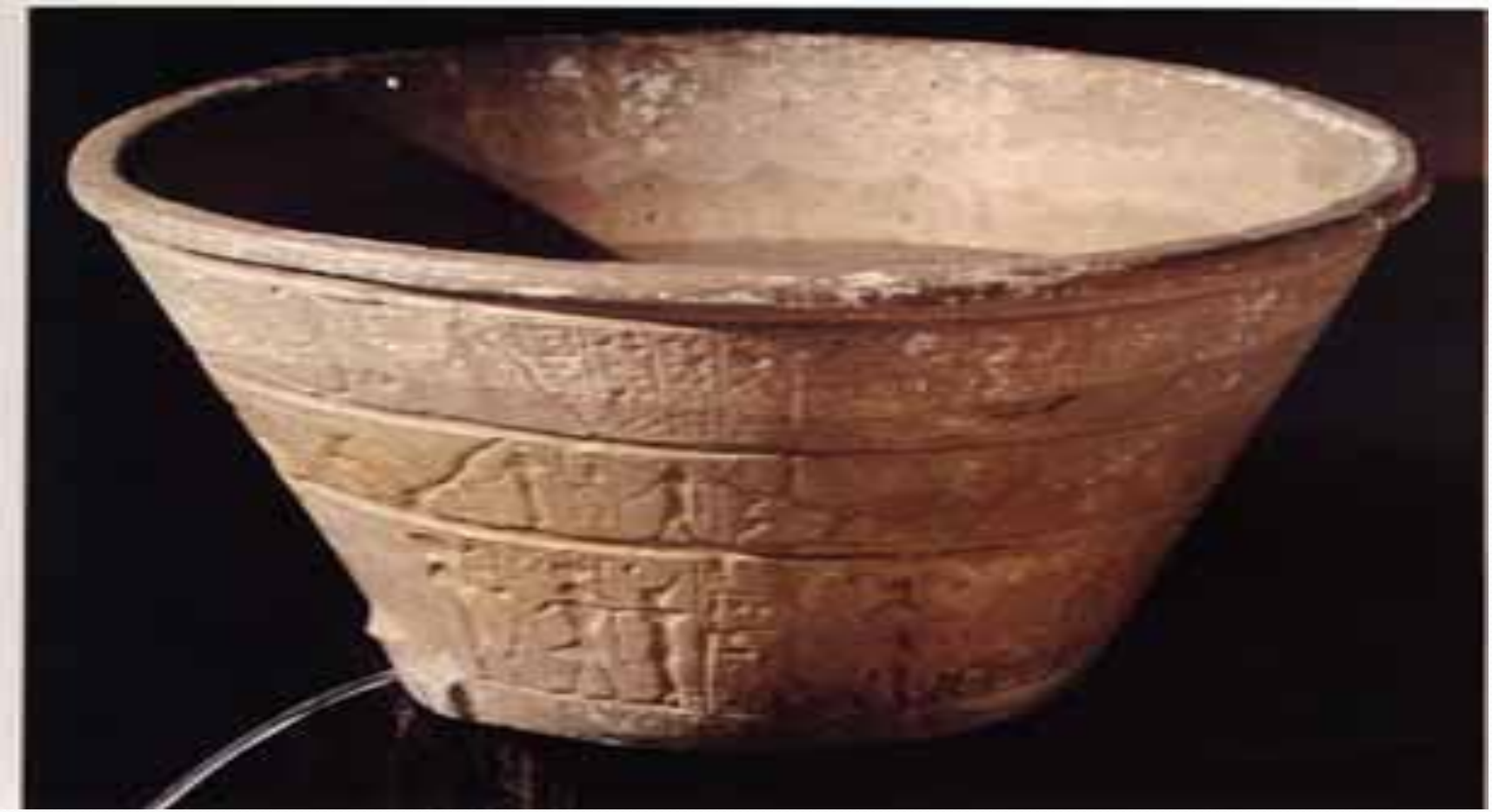

Песочные часы

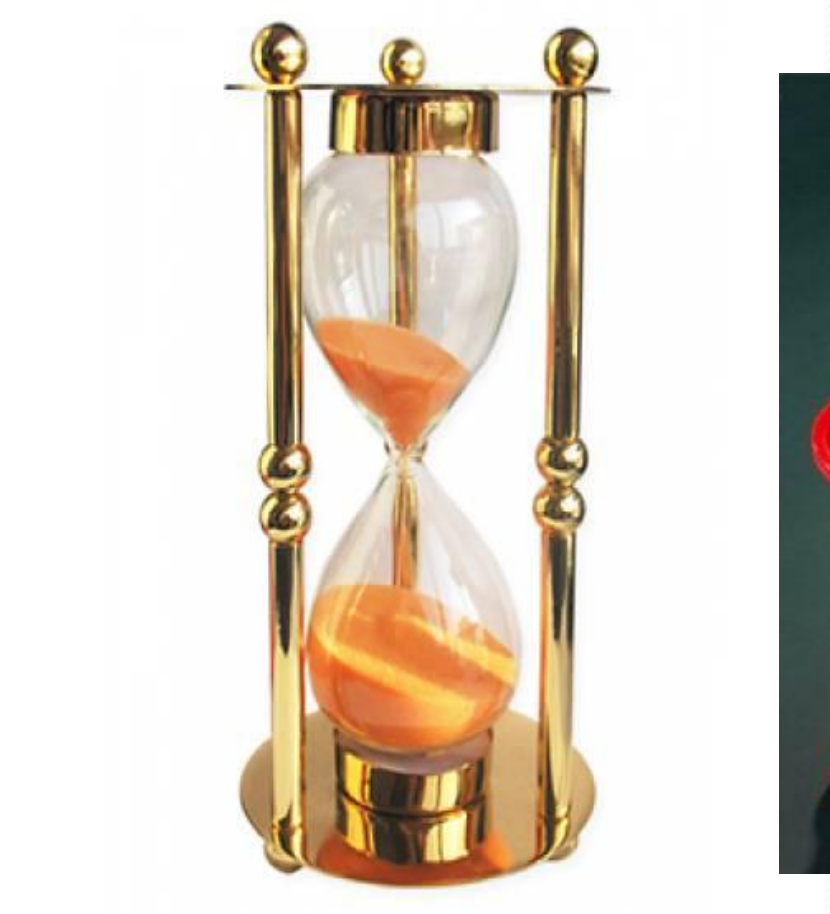

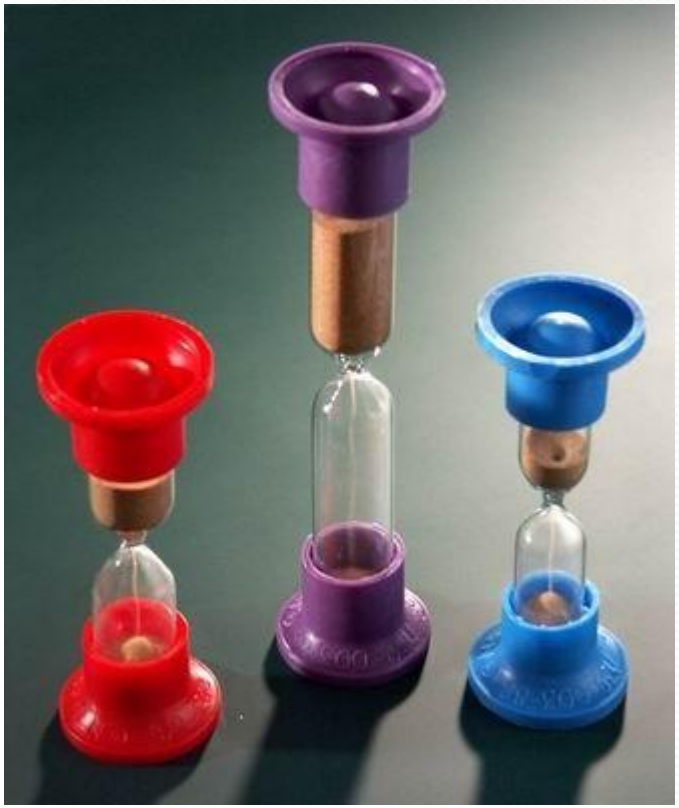

Маятниковые часы

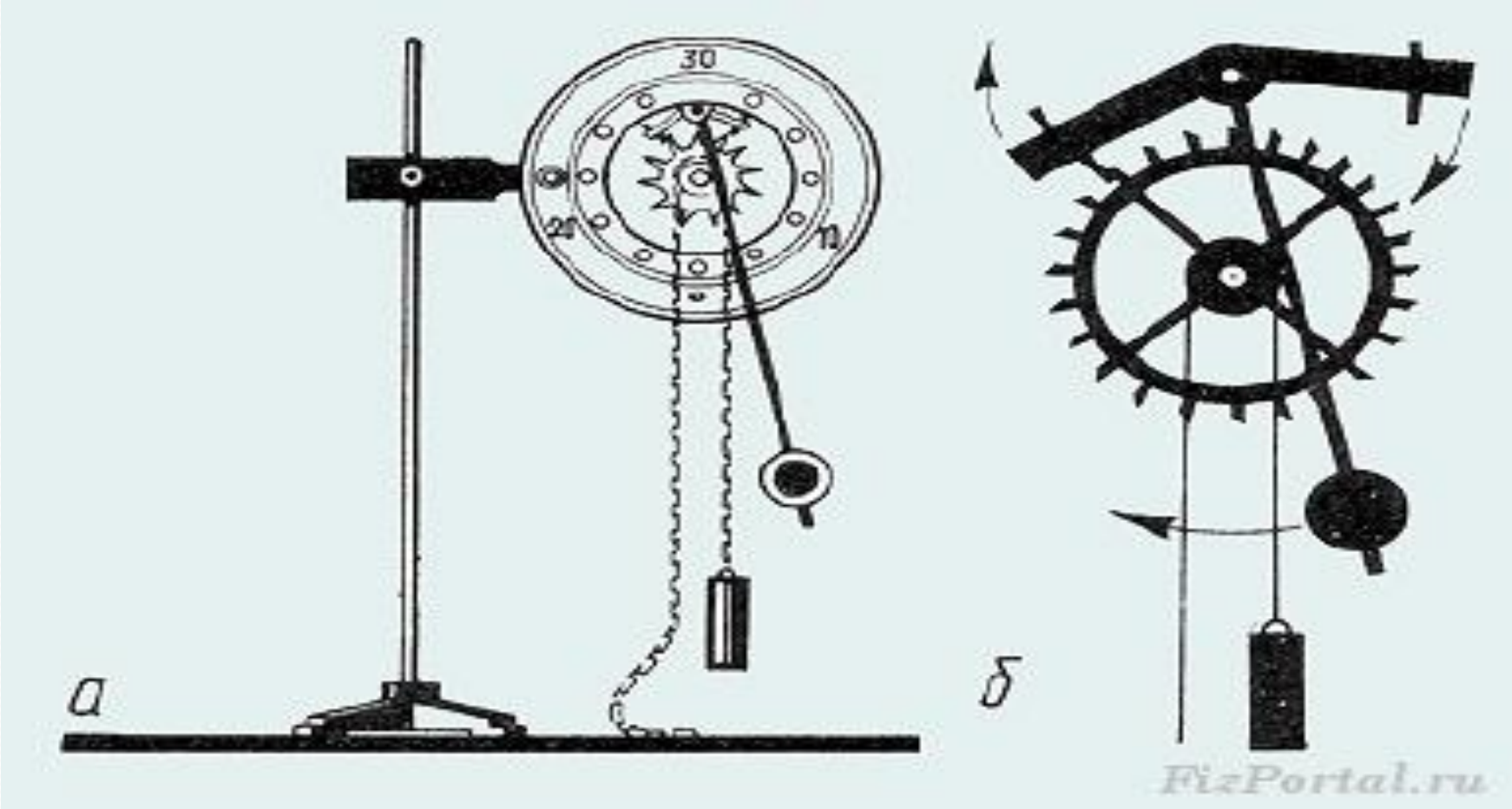

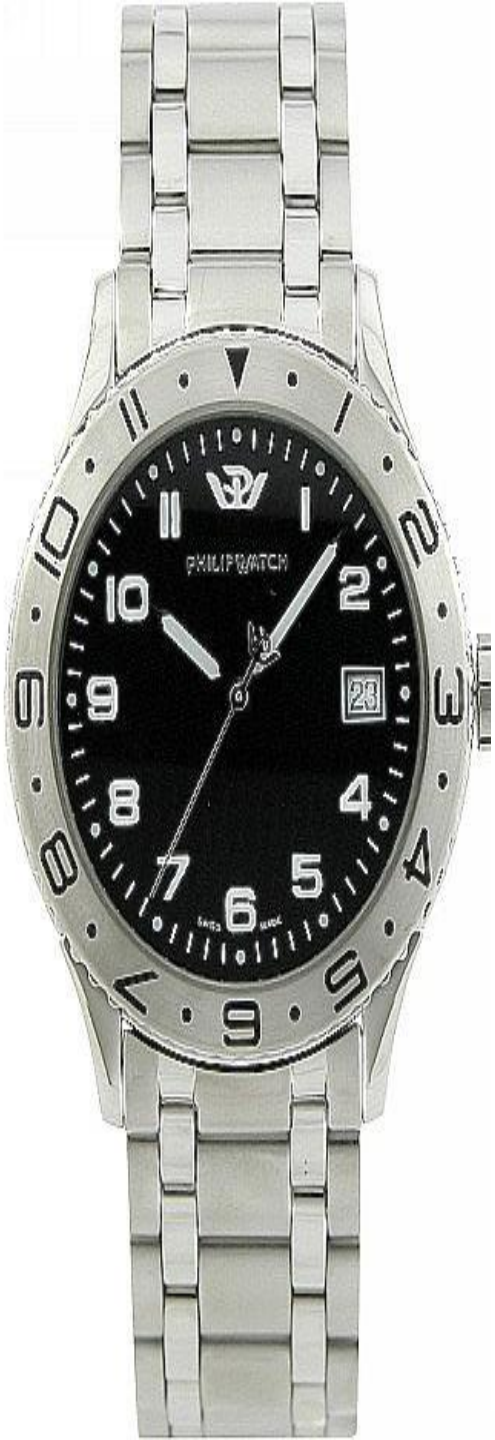
PHILIPWATCH

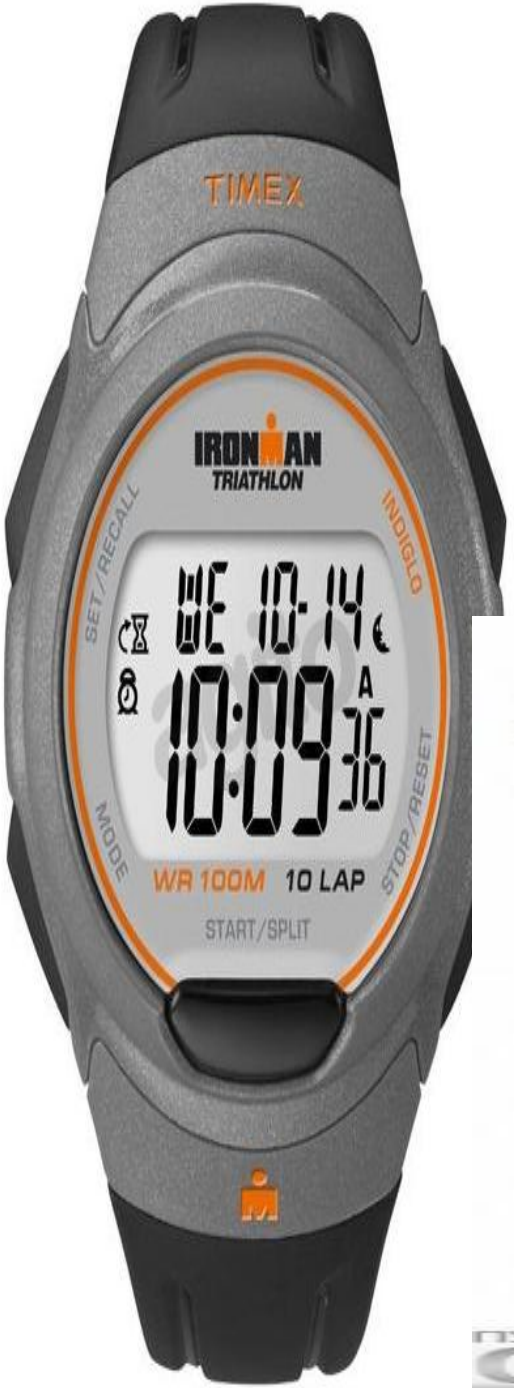

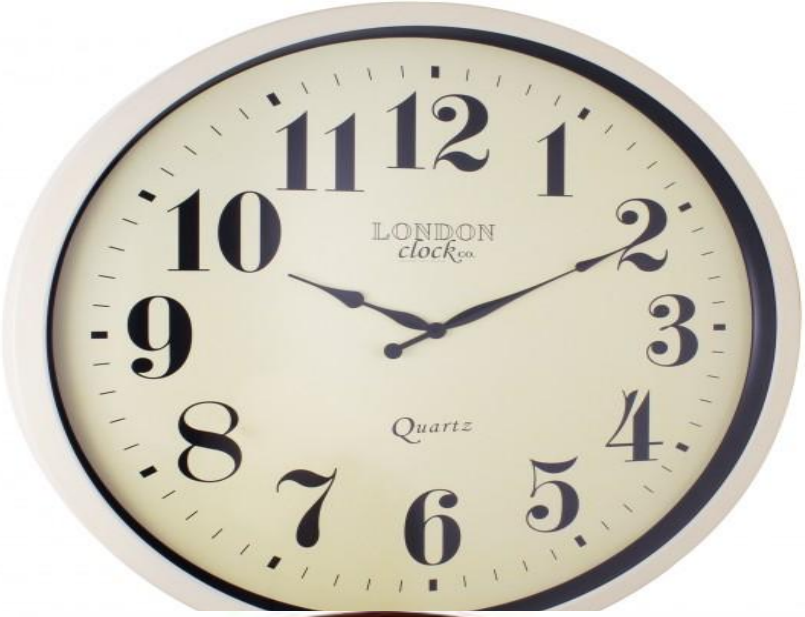

TIMEX
IRONMAN
TRIATHLON
SET/RECALL
INDIGLO
MODE
STOP/RESET
WR 100M
10 LAP
START/SPLIT

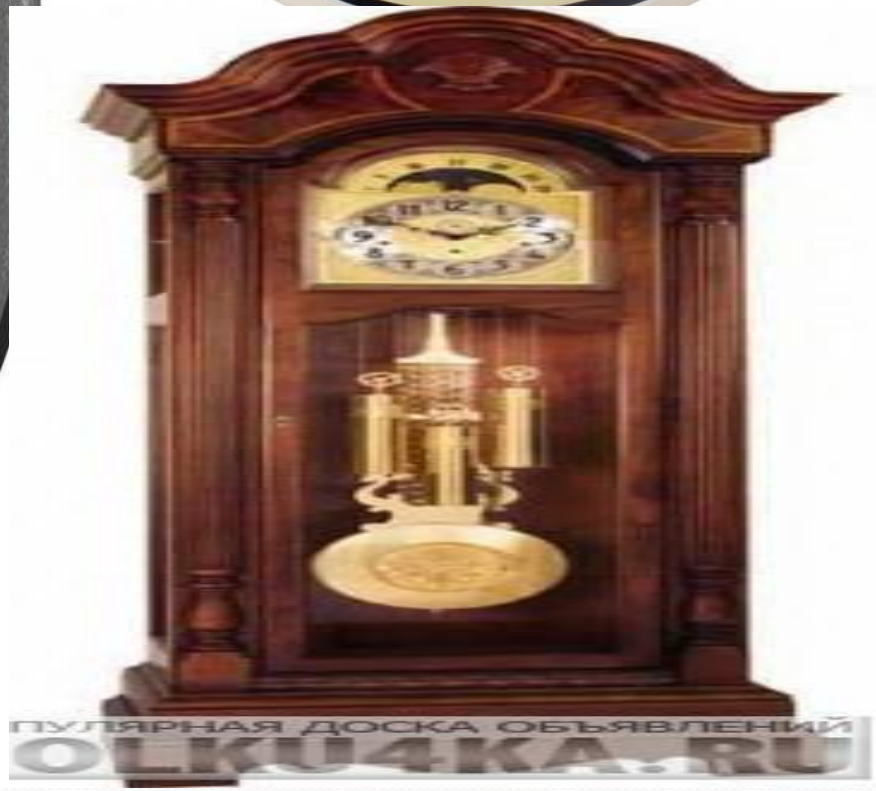

LONDON
clock co.
Quartz

ПУЛЯРНАЯ ДОСКА ОБЪЯВЛЕНИЙ
OLKU4KA.RU

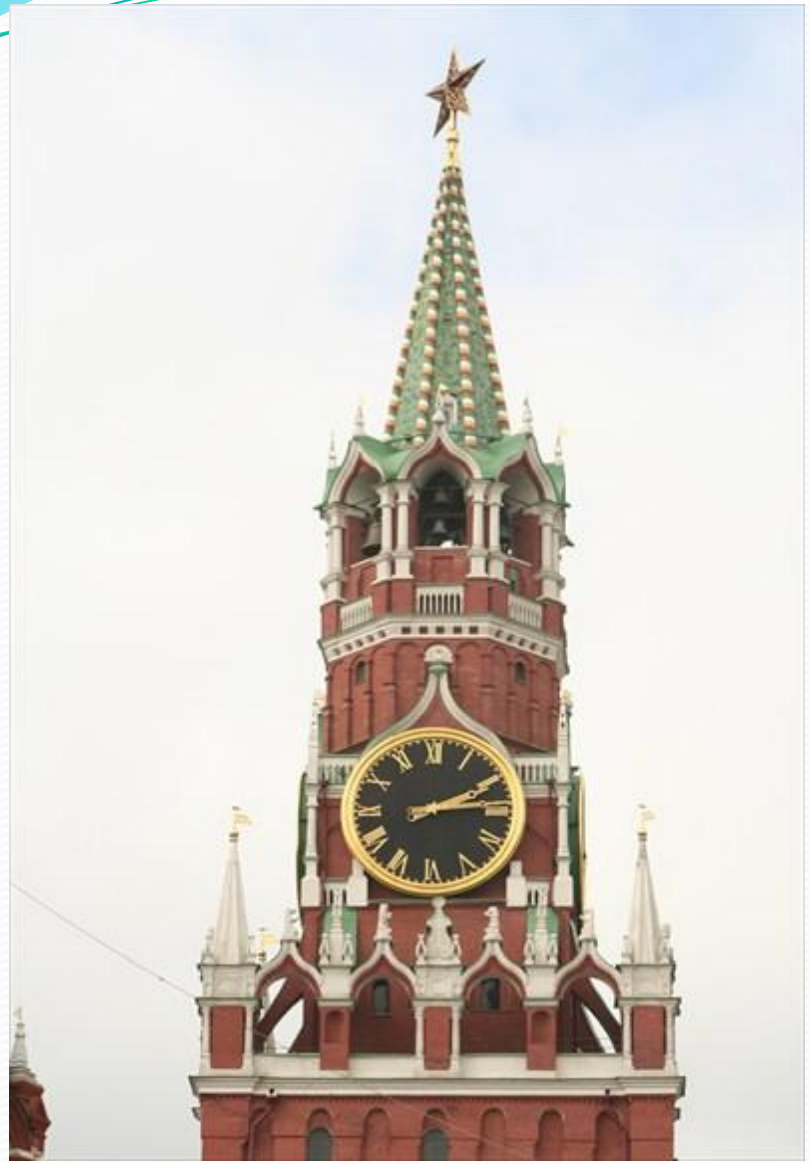

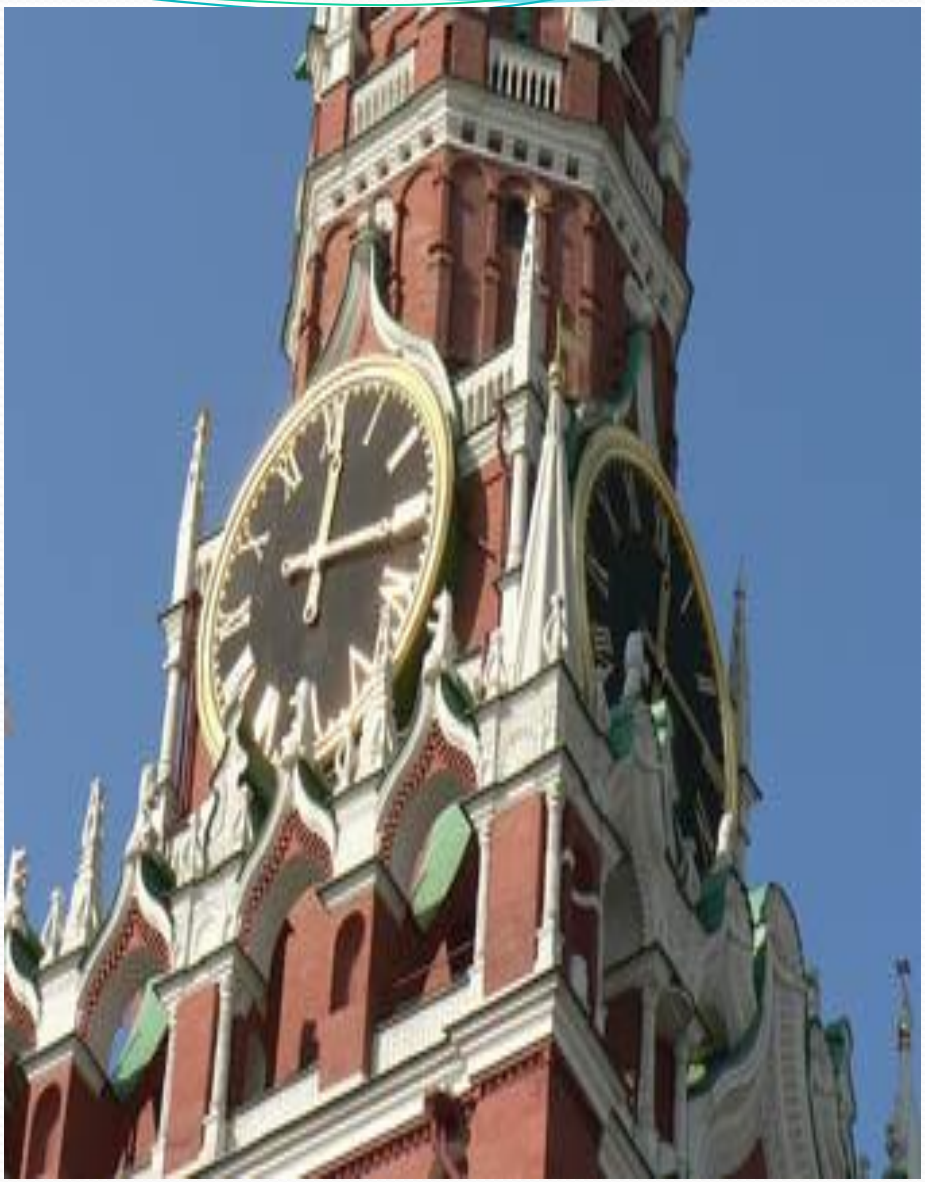

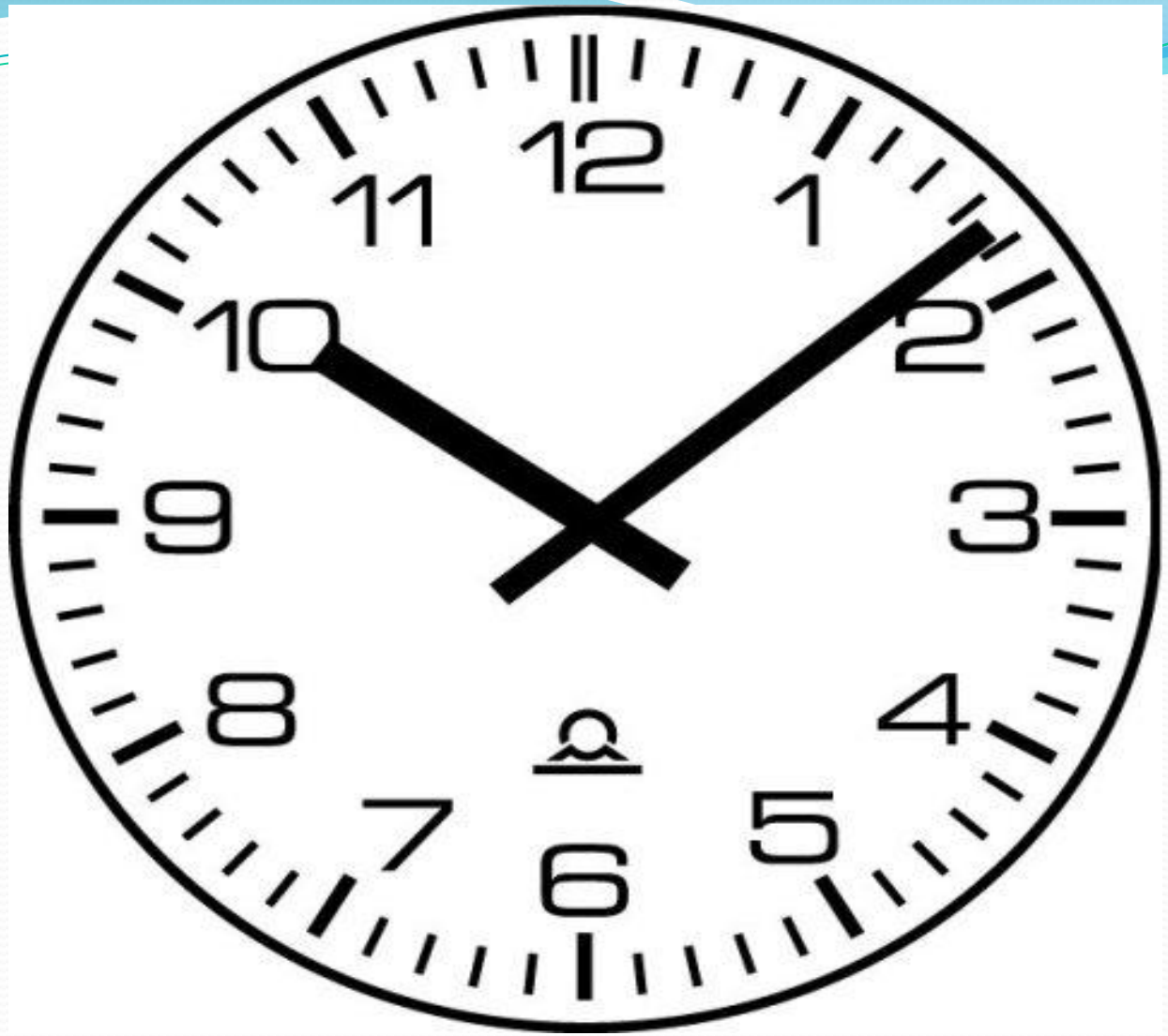

1 час=60 мин.

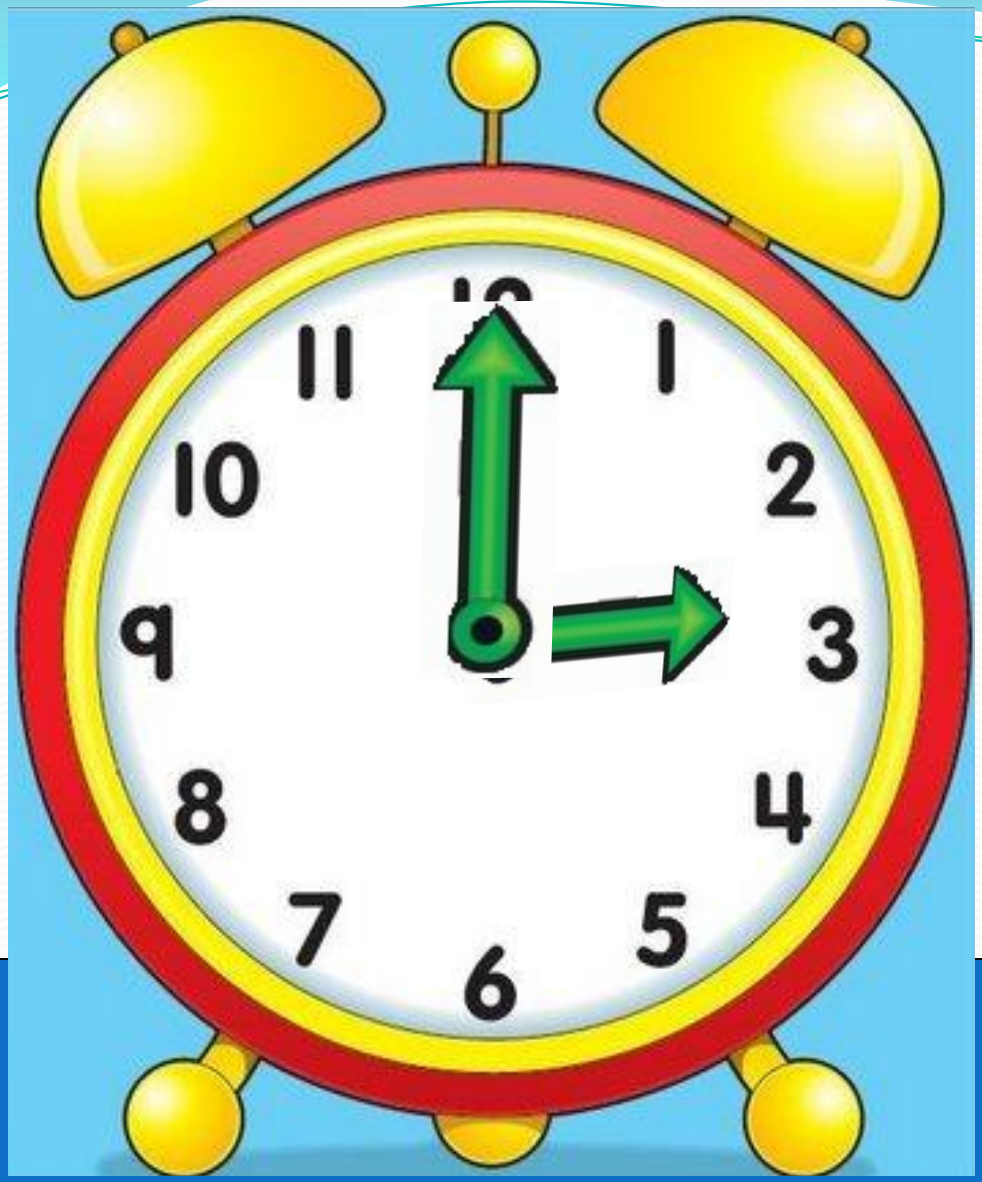

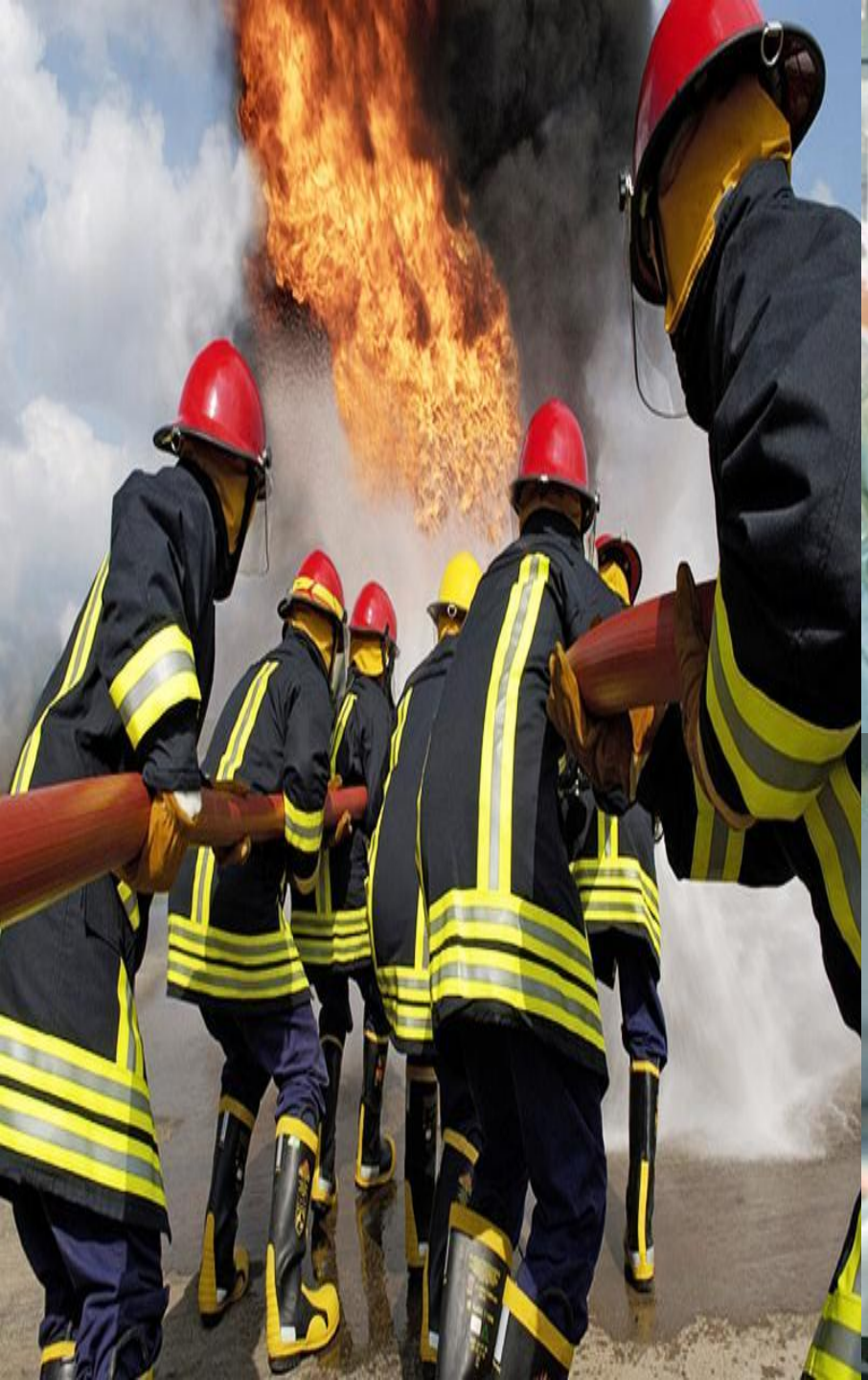

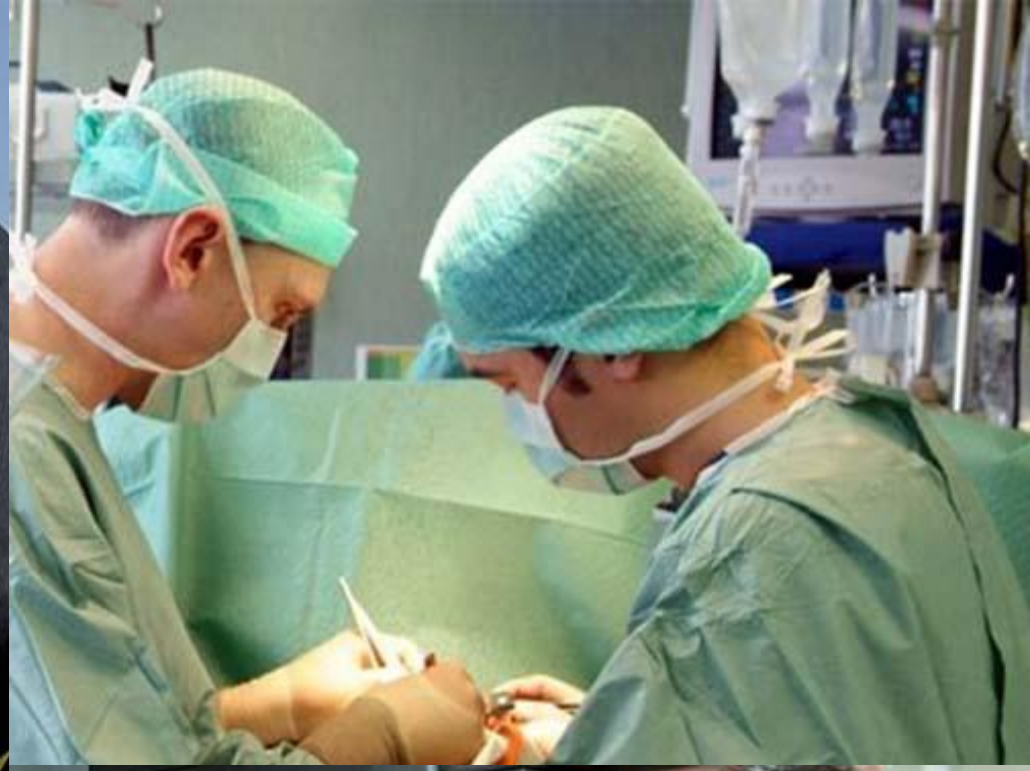

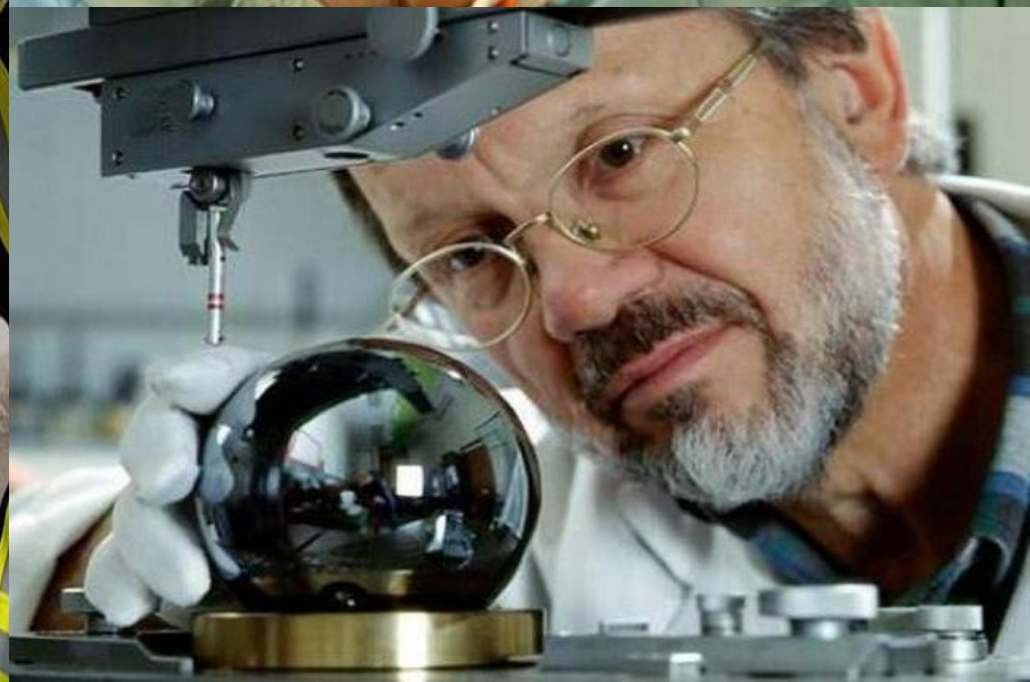

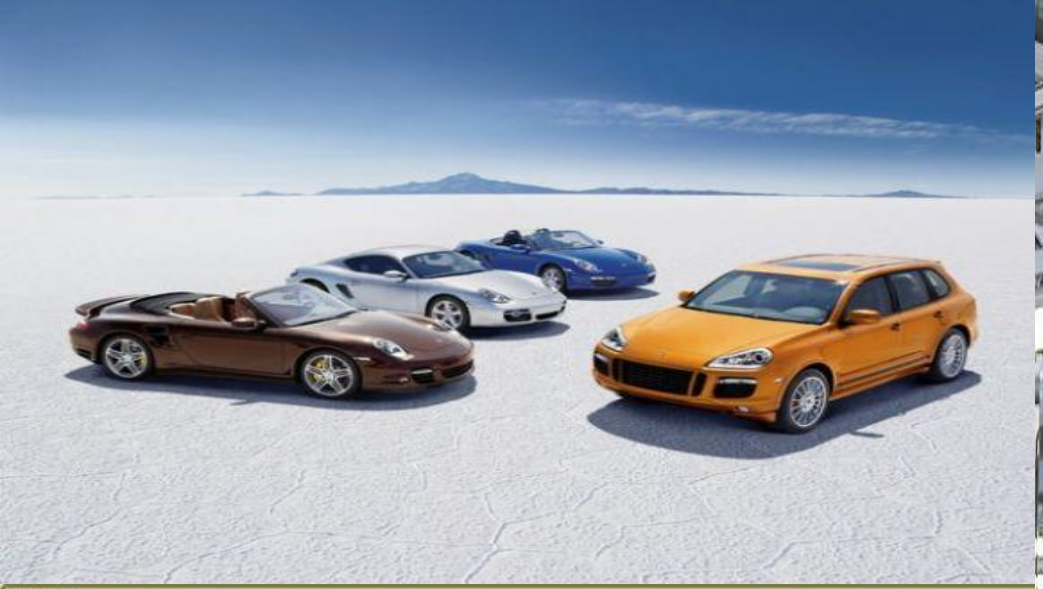

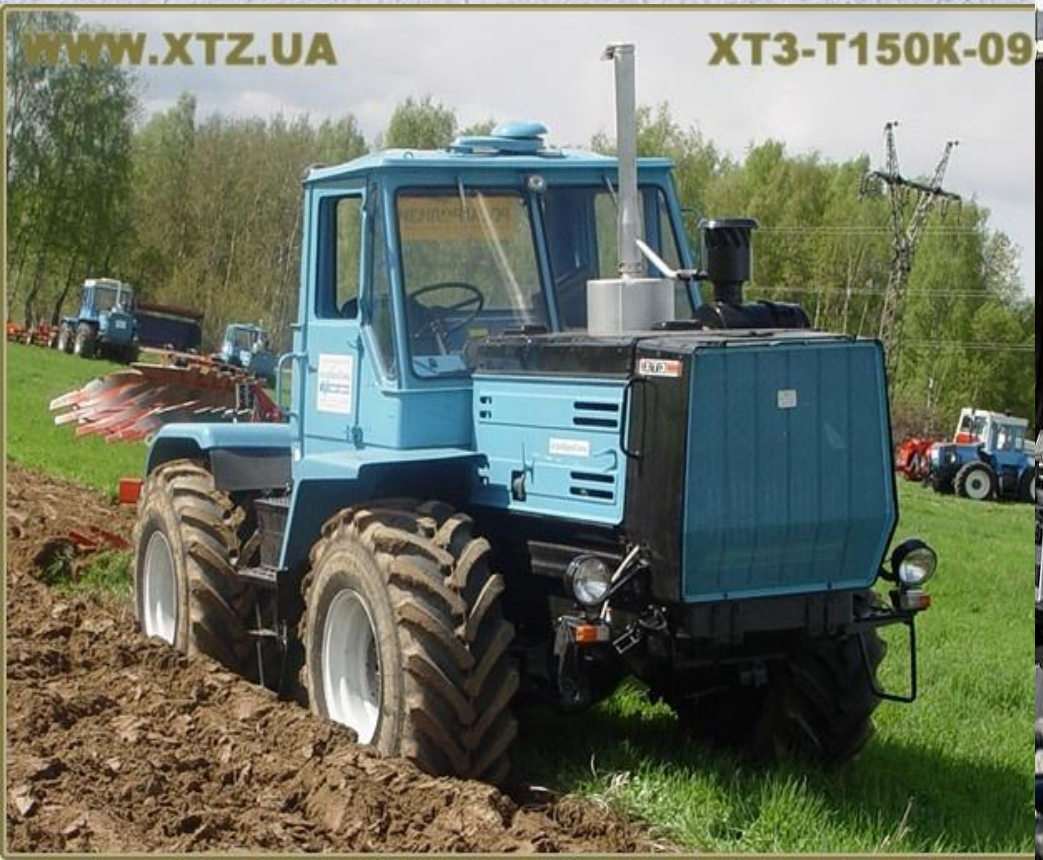

Часовая стрелка

Минутная стрелка

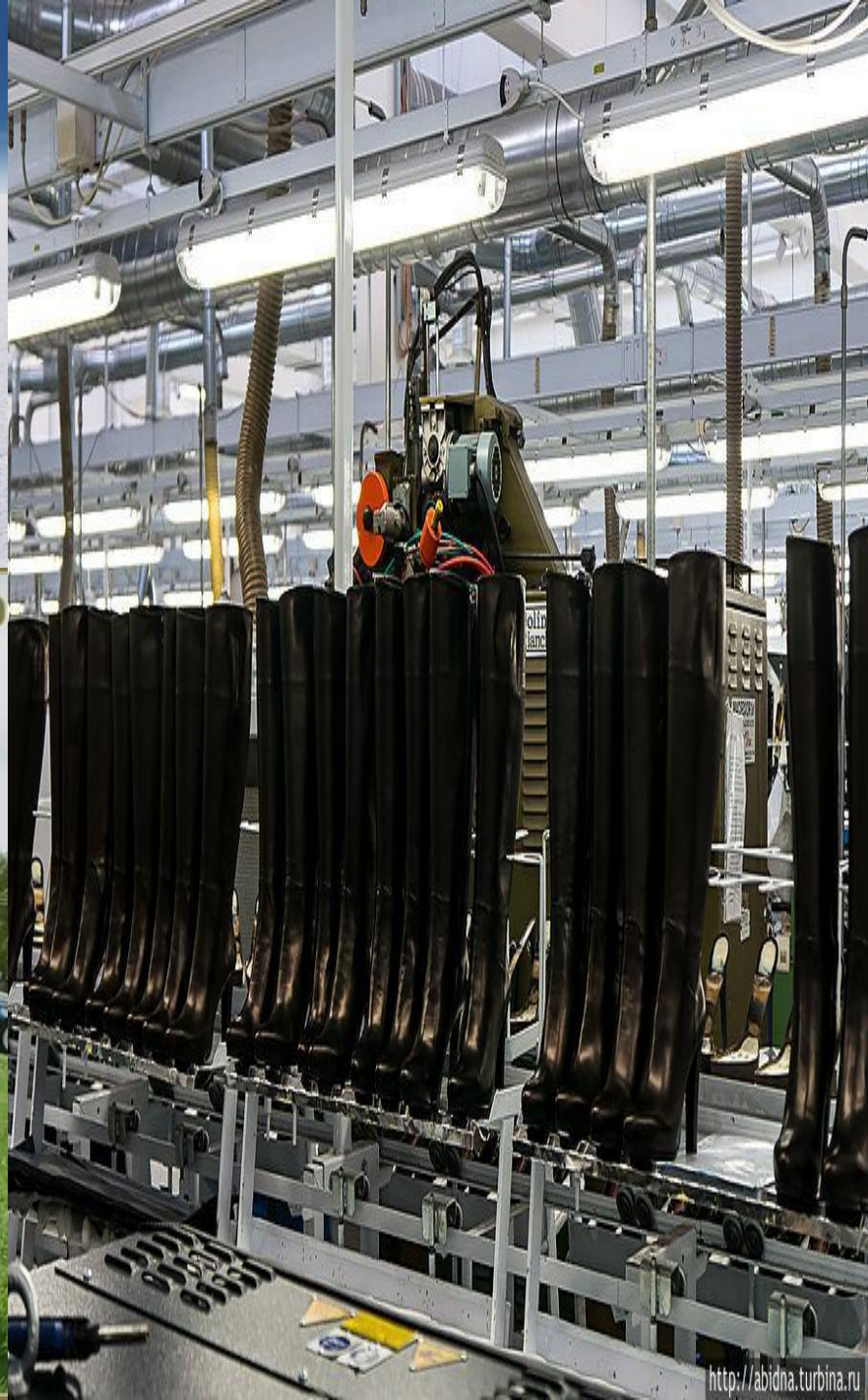

WWW.XTZ.UA
XT3-T150K-09

http://abidna.turbina.ru

Проверь

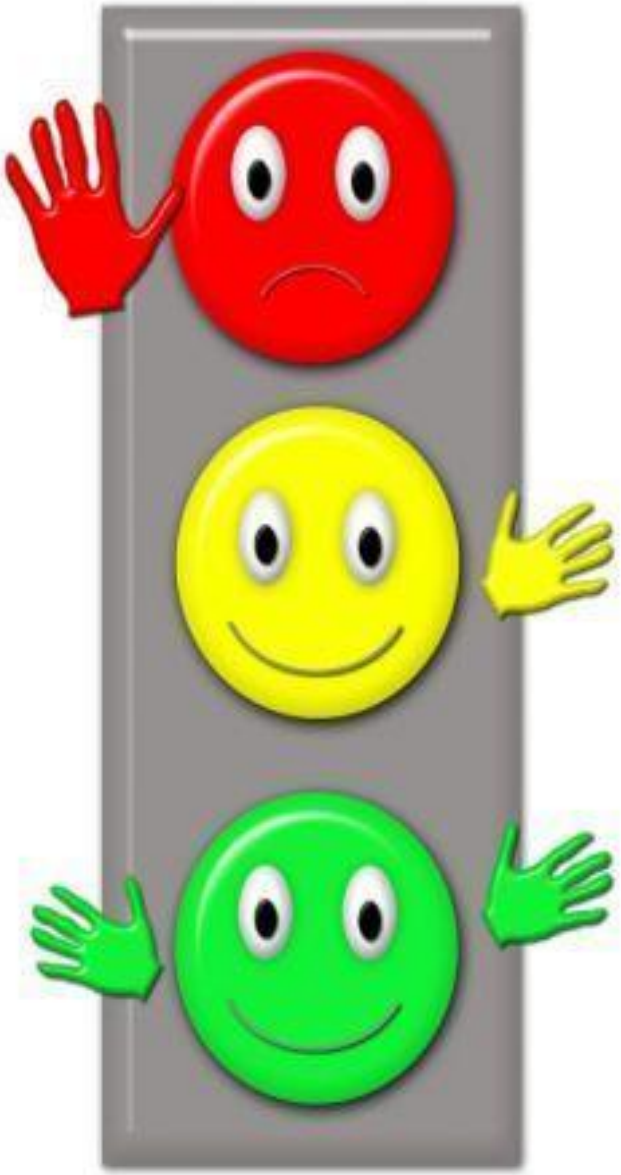

1)30-10=20(мин.)-заняла вторая партия

2)30+20=50(мин.)

Ответ: 50 минут заняли обе партии

Ничего не понял, было трудно

Испытываю затруднения

Все понятно и доступно

Делу время, а потехе – час!