«В мире животных»

«Все о бобрах»

Цели:

Знать:

- алгоритмы сравнения, сложения, вычитания натуральных чисел,
- названия геометрических фигур;
- правила правописания числительных

Уметь:

- сравнивать, складывать и вычитать натуральные числа,
- различать геометрические фигуры,
- владеть приемами устного счета;
- грамотно писать.

- В СНГ водится много бобров. Бобр крупный грызун, ведет полуводный образ жизни, обитает по лесным рекам, сооружает из ветвей и ила домики, поперек реки делает плотины длиной 5-6 метров.

Узнайте тело бобра в сантиметрах

- 1)Из первой строки выбери наименьшее число.
- 2)Из второй строки выбери наибольшее число.
- 3)Из третье строки выбери не наибольшее и не наименьшее число
- 4) Найди сумму этих чисел

59	**63**	**36**
23	**27**	**0**
37	**41**	**1 4**

36+27+37=100(см)

- 100см – сколько это дм? Сравните длину бобра со своим ростом.
- Из каждой строки и каждого столбца выберите по одному числу и сложите. Что вы заметили?
- Найдите сумму чисел по диагонали. Сделайте вывод

59	63	36
23	27	0
37	41	1 4

Узнайте массу бобра в килограммах

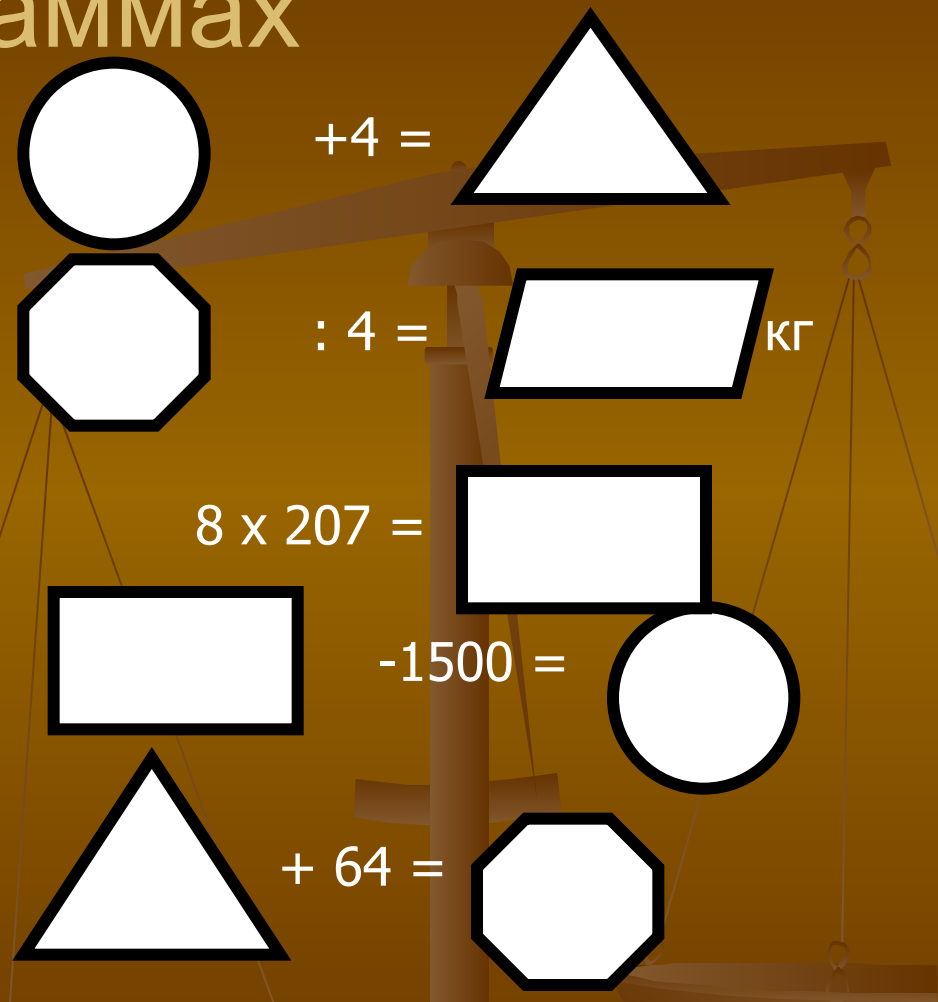

1) Как называются фигуры, используемые в этом задании?
2) Какая фигура лишняя, почему?
3)
а) На сколько 100 больше 39?
б) Во сколько раз 25 меньше 100?
в) На сколько нужно умножить 39, чтобы получить 156?
г) Чему равно частное от деления 1656 на 8?

Сколько стоит 100 граммов жира бобра в рублях?

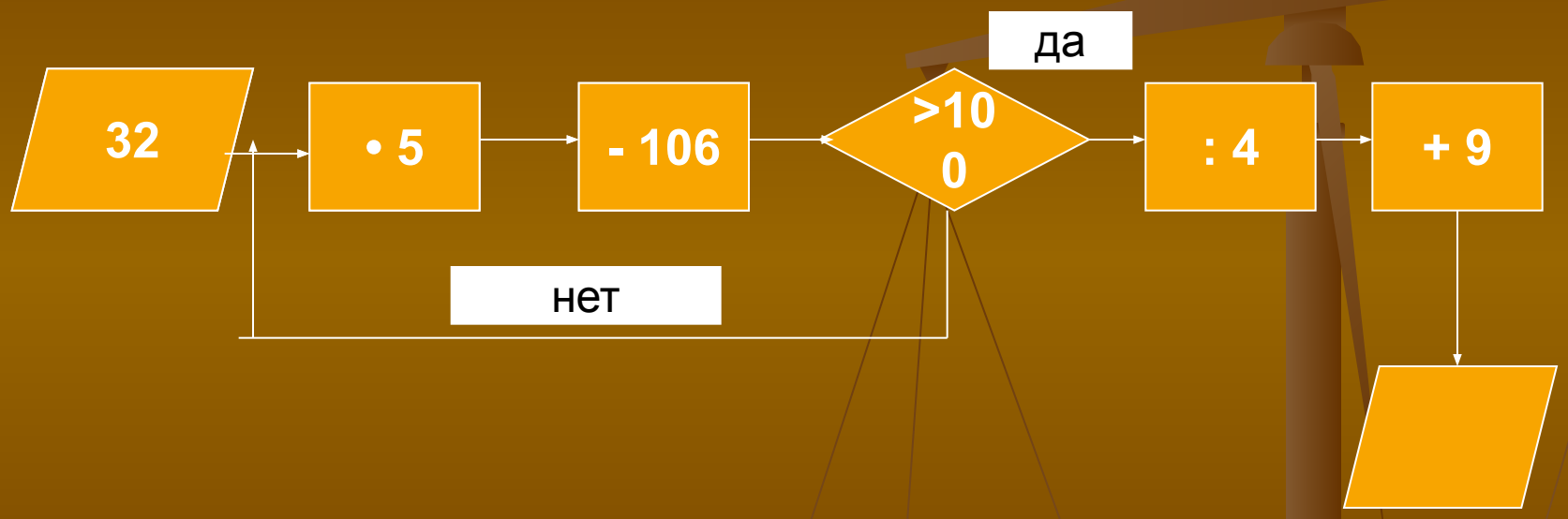

100 граммов жира стоит 50 рублей

- 1) Сколько стоит 1 кг жира?
- 2) Какую часть составляет 100 гр от 1 кг?
- 3) Сколько жира можно купить на 1 рубль?
- 4) Объясните прием вычитания 106 из 160, прием умножения 54 на 5.

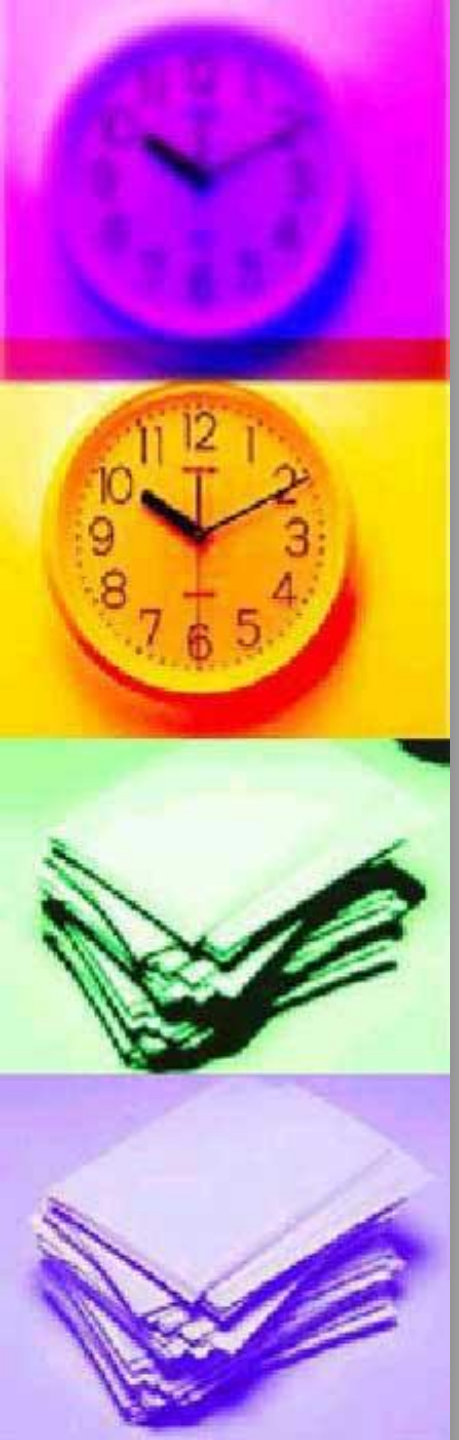

Бобр отличный пловец и ныряльщик. Сколько минут он может находиться под водой?

Впишите названия числительных 900,600,1000,500

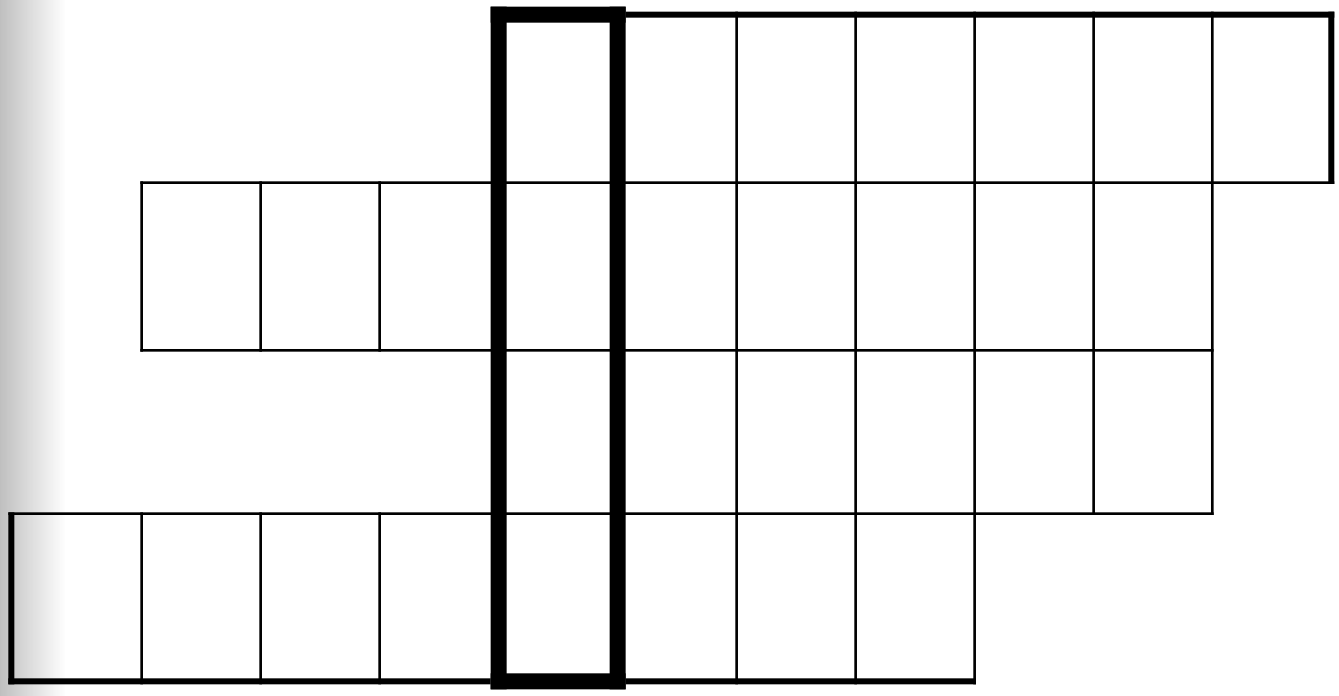

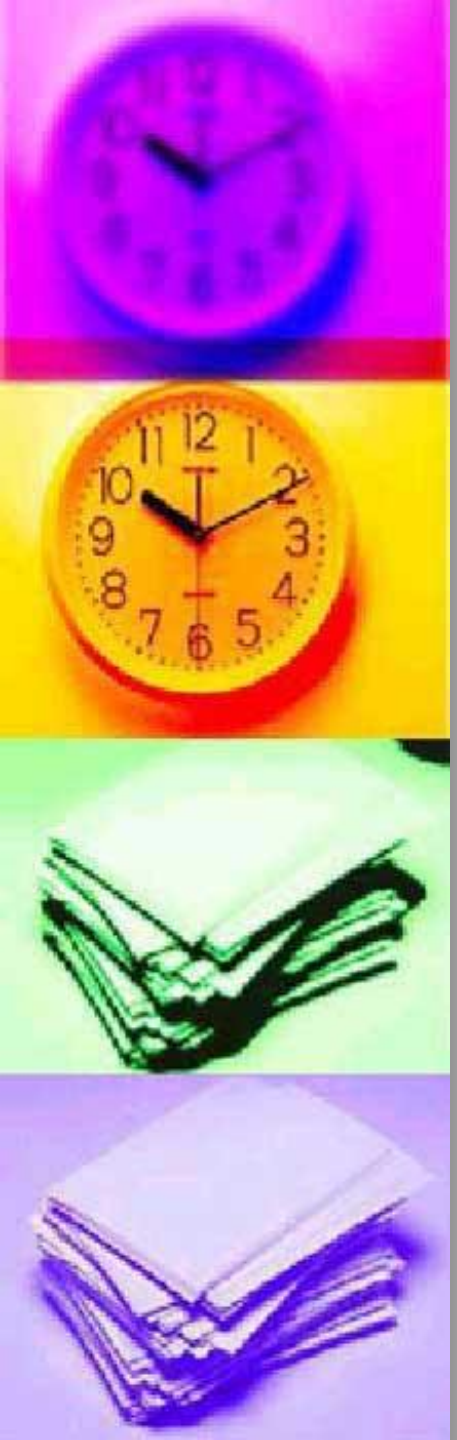

Ответ:

				п	я	т	ь	с	о	т
	д	е	в	я	т	ь	с	о	т	
				т	ы	с	я	ч	а	
ш	е	с	т	ь	с	о	т			

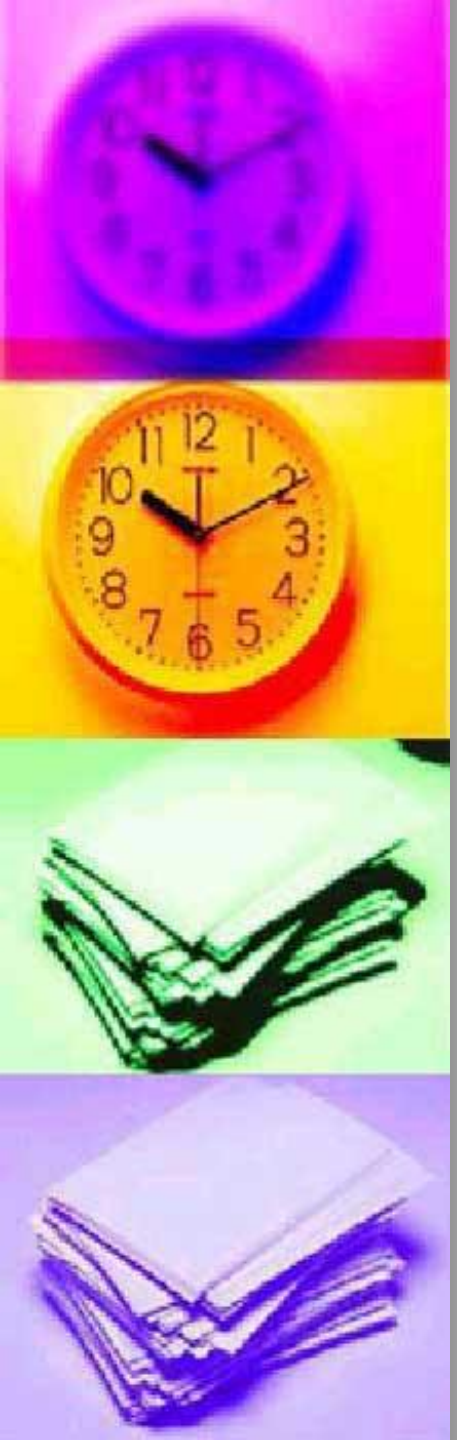

- 1) 5 минут – сколько это секунд?
- 2)Какую часть 5 минут составляют от 1 часа?

Самостоятельная работа

- Придумайте фразу о бобрах и зашифруйте ее в примерах.

Домашнее задание.

- **Составить задачу о бобрах , используя дополнительную литературу.**