ПУТЕШЕСТВИЕ по ОКЕАНУ ЗНАНИЙ

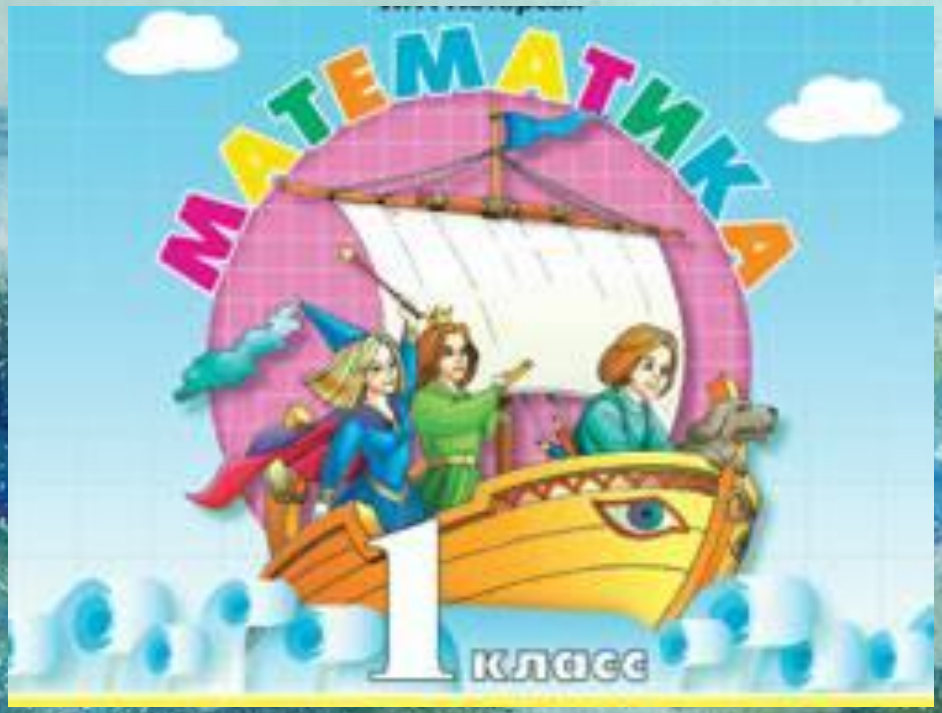

Остров
«ЧИСЛА и ЦИФРЫ»

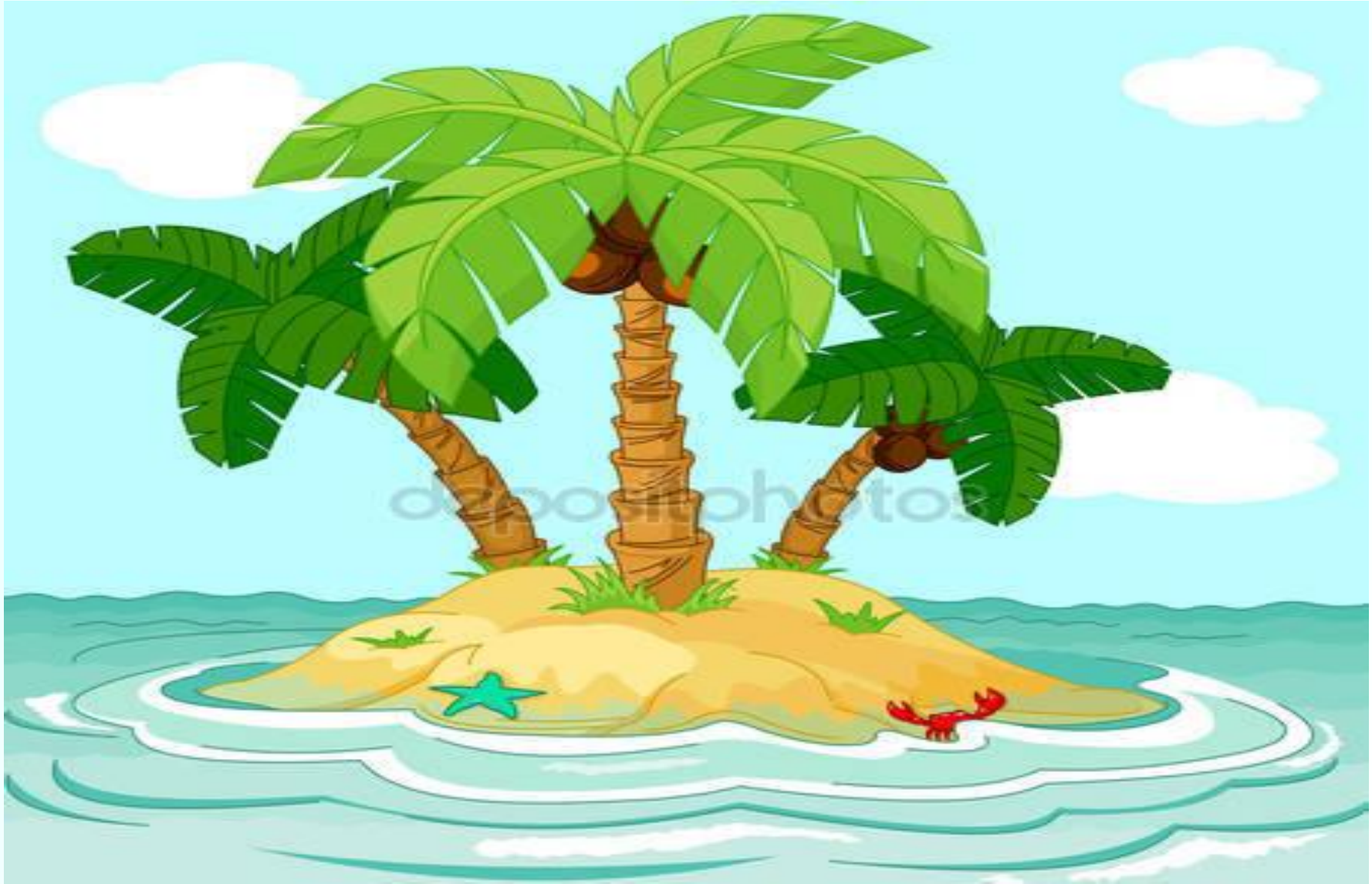

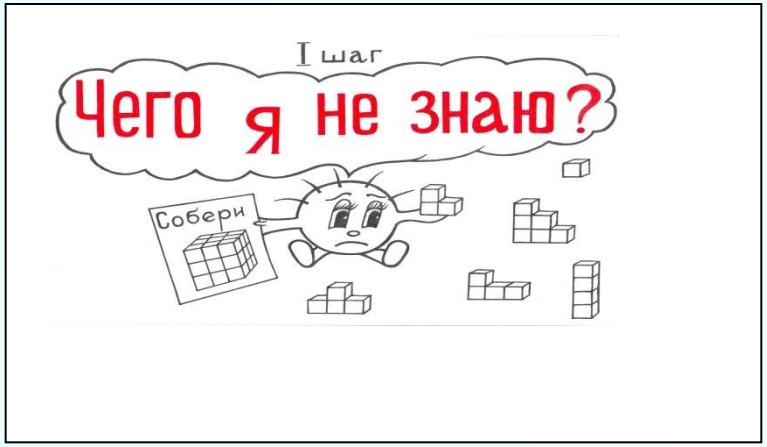
I шаг
Чего я не знаю?

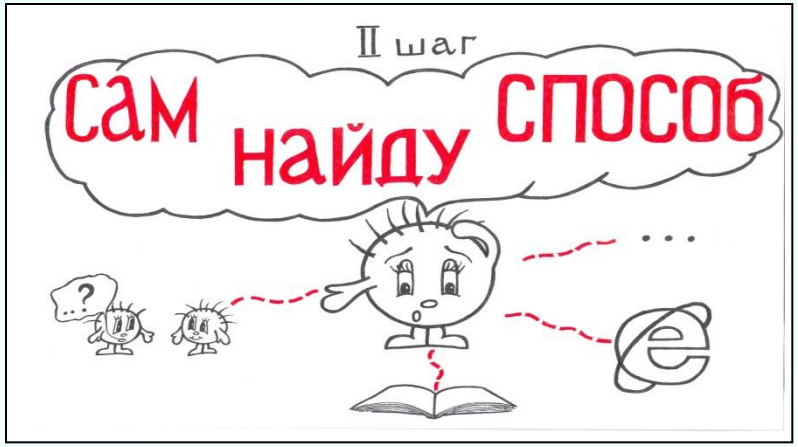

Собери

II шаг
Сам найду способ
...?
...

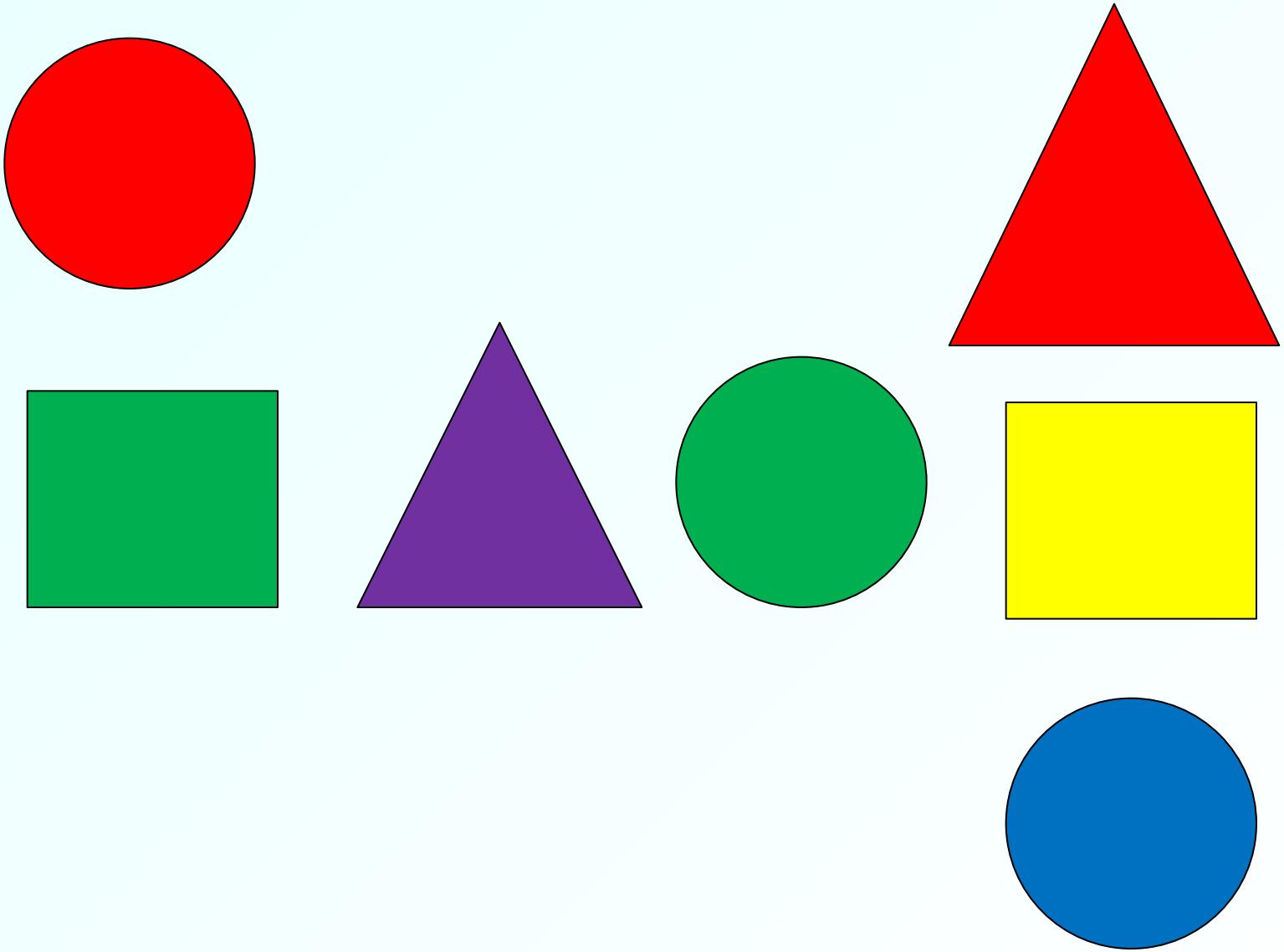

Повторим понятия справа, слева, спереди, сзади.

Назови предыдущее число.

5

8

Назови следующее число.

9 3

Прочитай примеры. Используй слова…

прибавить отнять

увеличить уменьшить

10 - 2 6 - 4

7 + 3 5 + 5

Логические задачи

Жираф, крокодил и бегемот жили в разных домиках. Жираф жил не в красном и не в синем домике.

Крокодил жил не в красном и не в оранжевом домике. Догадайся, в каких домиках жили звери?

б

к

ж

Физкультминутка

Воробьишка потянулся,
Распрямился, встрепенулся.
Головой кивнул три раза,
Подмигнул он правым глазом.
Лапки в стороны развёл.
И по жёрдочке пошёл.
Прогулялся и присел,
Свою песенку запел:
Чик-чирик-чирик-чирик…

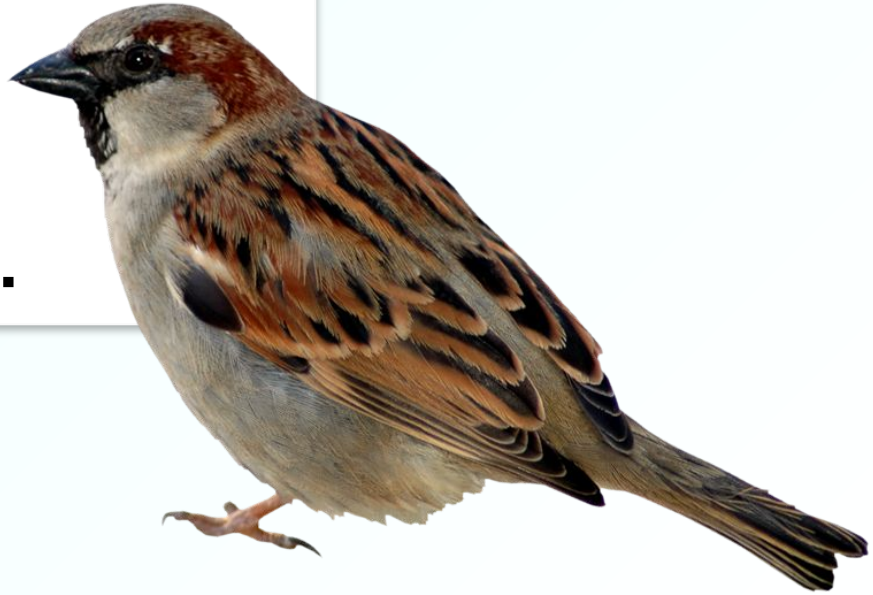

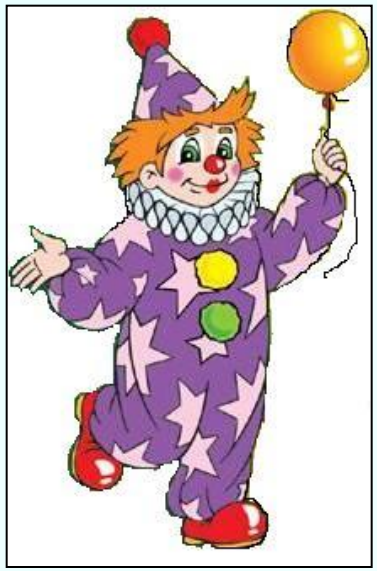
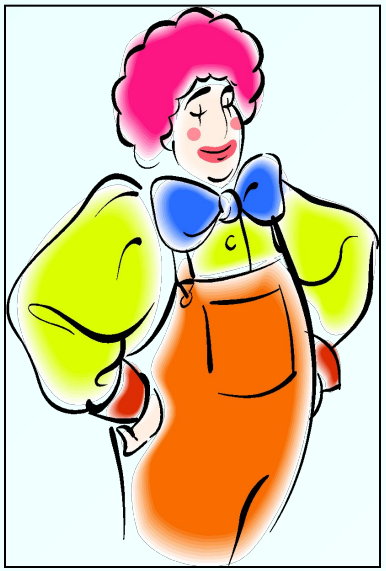
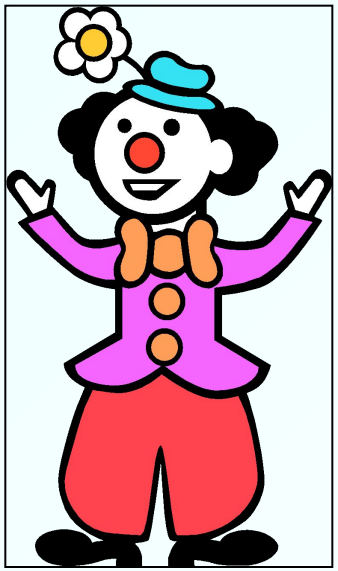

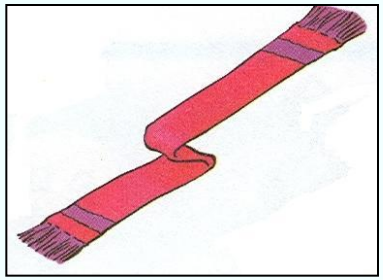
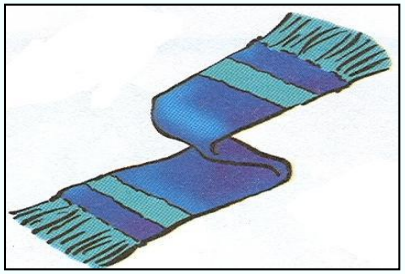
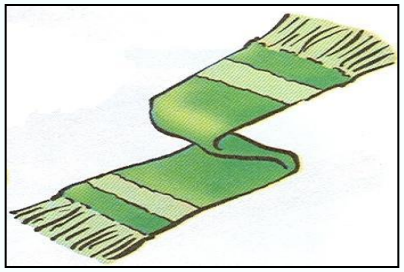

3

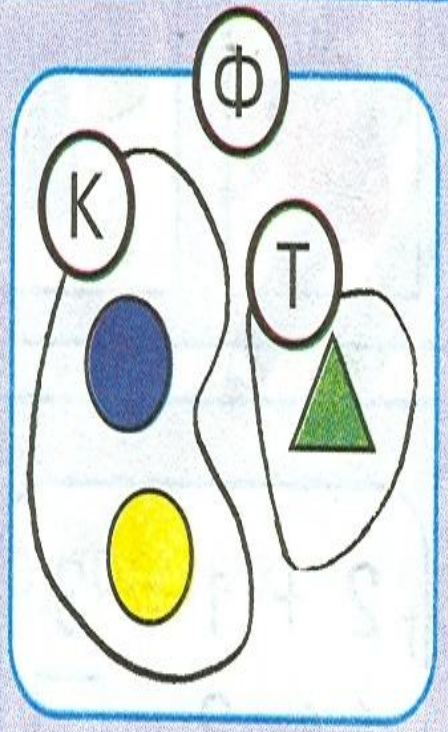

Т + К = Ф	1 + 2 = 3
К + Т = Ф	2 + 1 = 3
Ф – Т = К	3 – 1 = 2
Ф – К = Ф	3 – 2 = 1

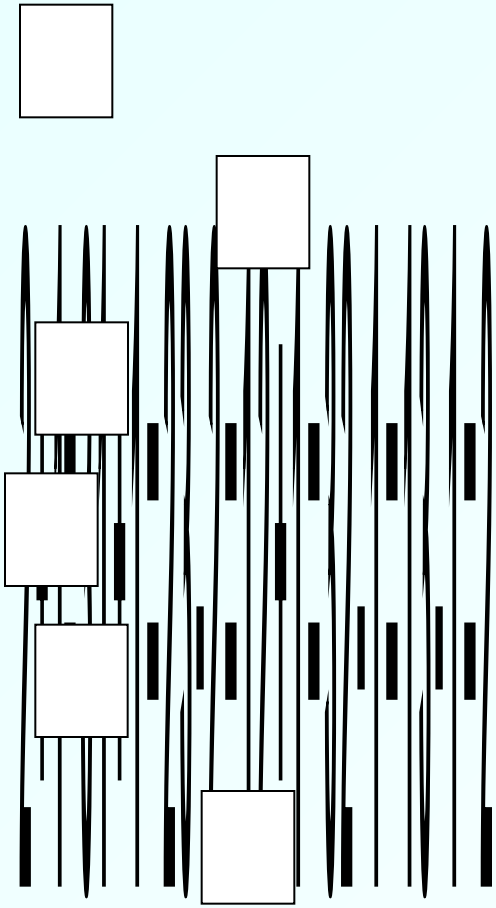

2

1 + 1

3

2 + 1

1 + 2

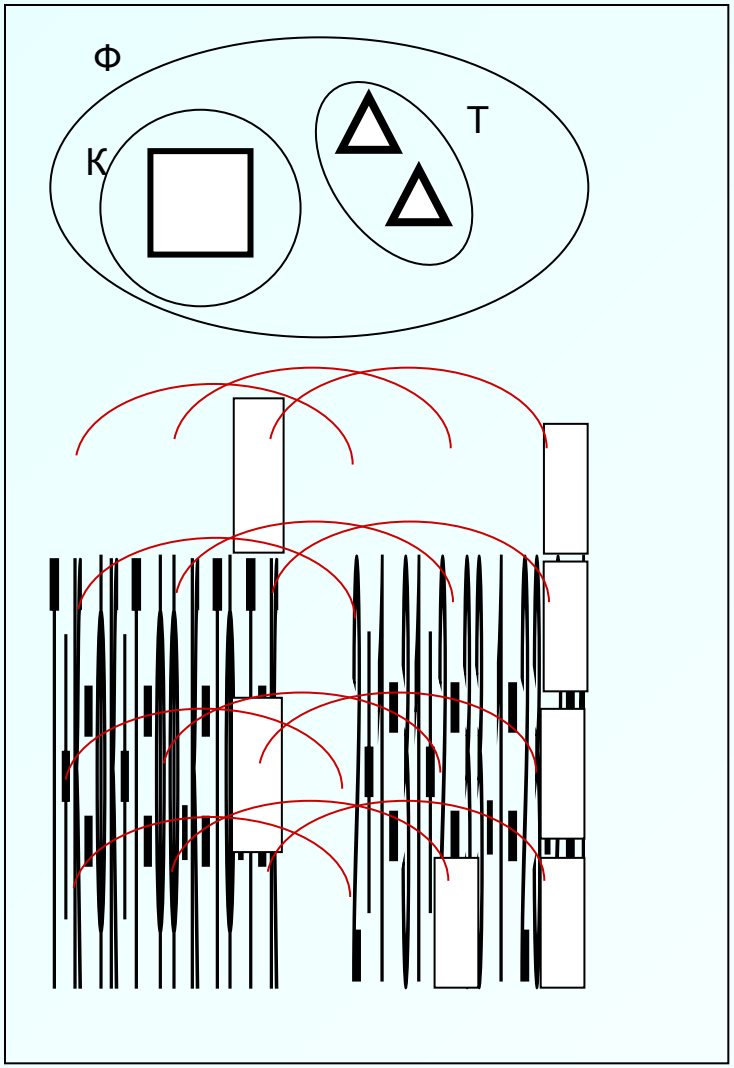
Ф
К
Т

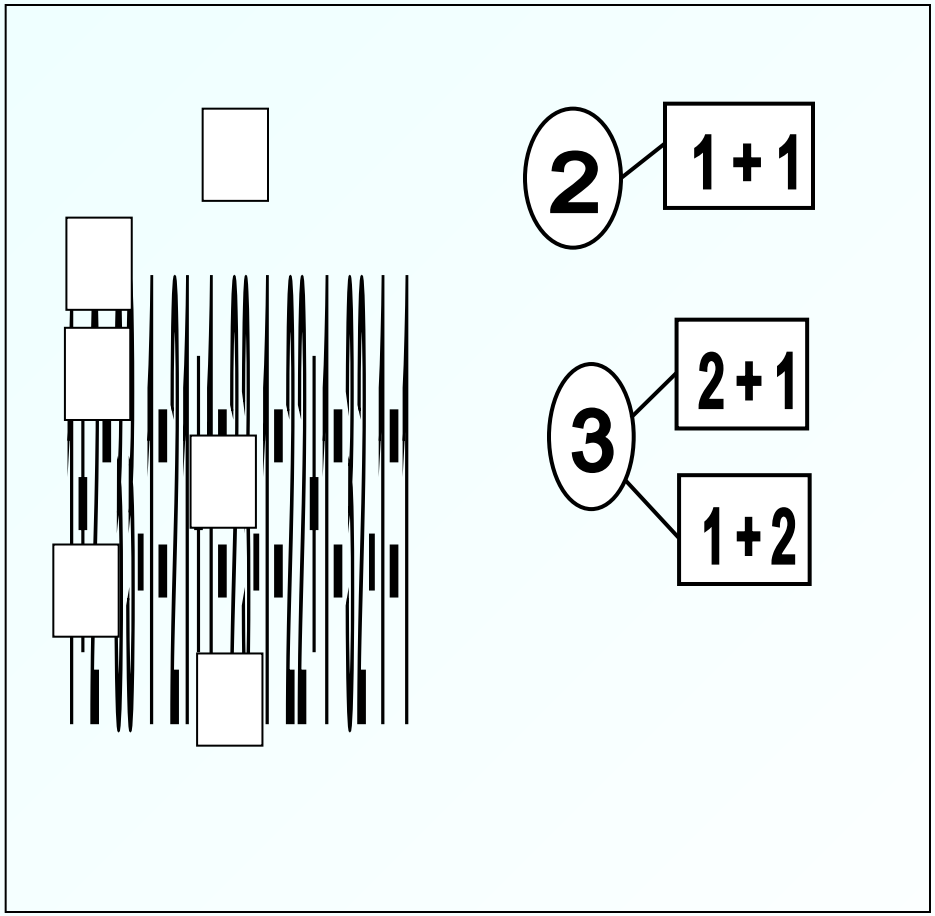
2
1+1
3
2+1
1+2

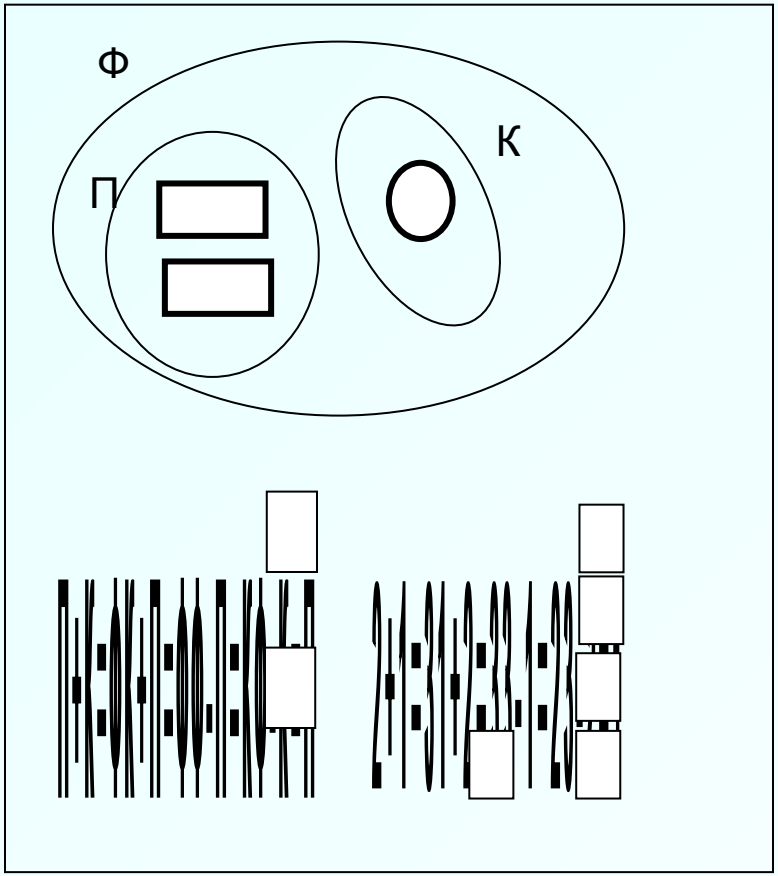
Ф
П
К

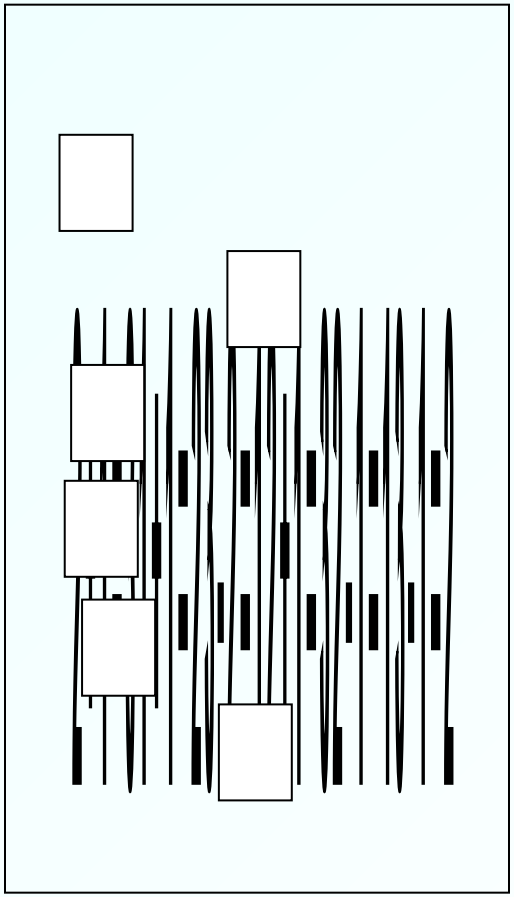

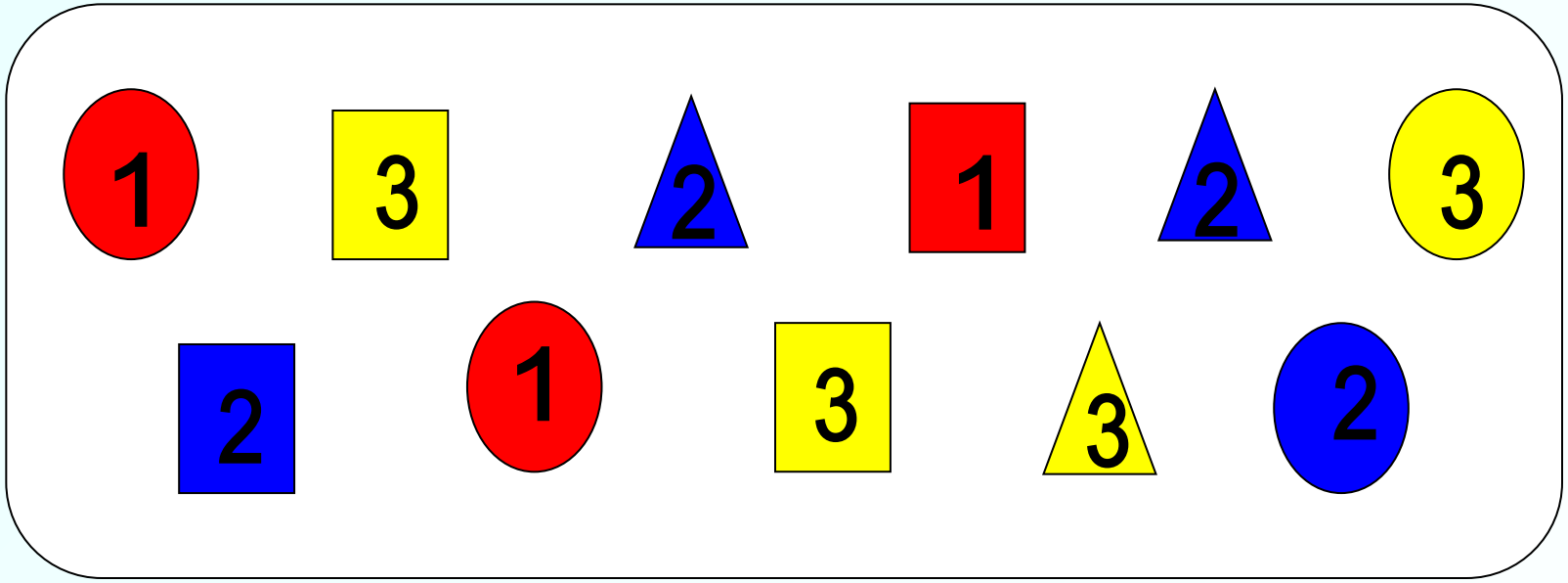
1
3
2
1
2
3
2
1
3
3
2

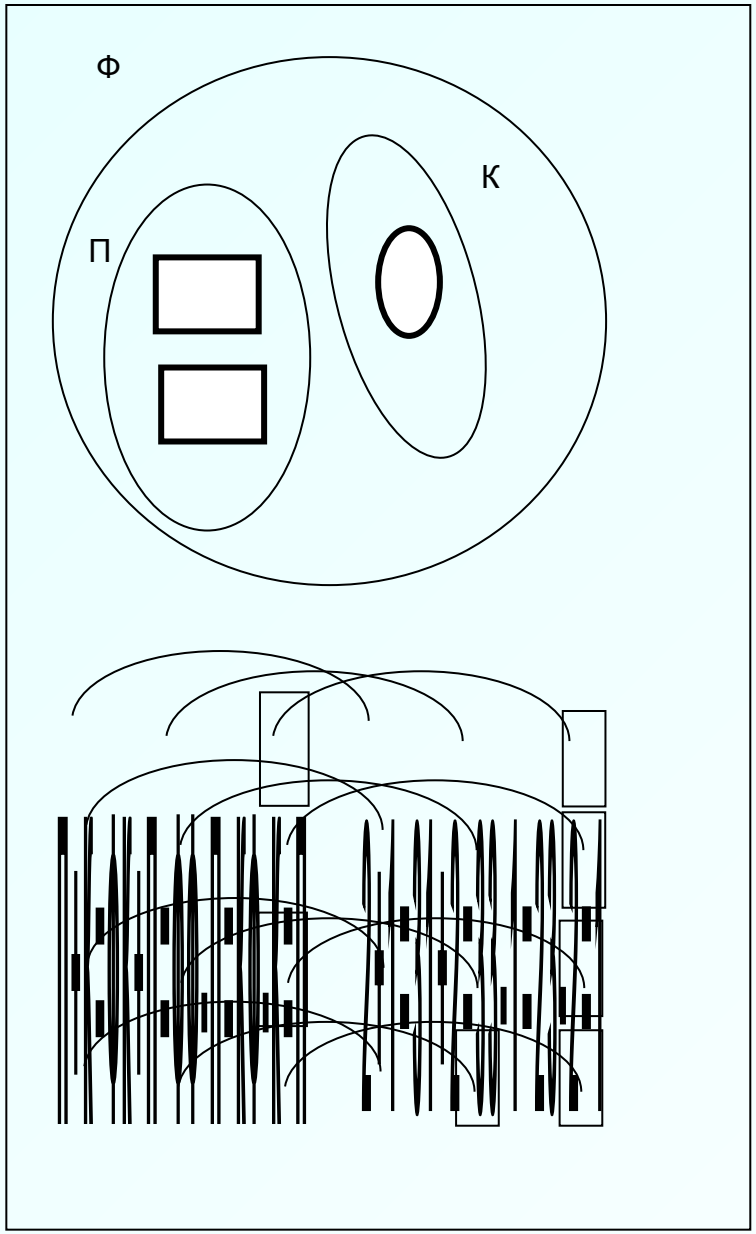
Ф
К
П

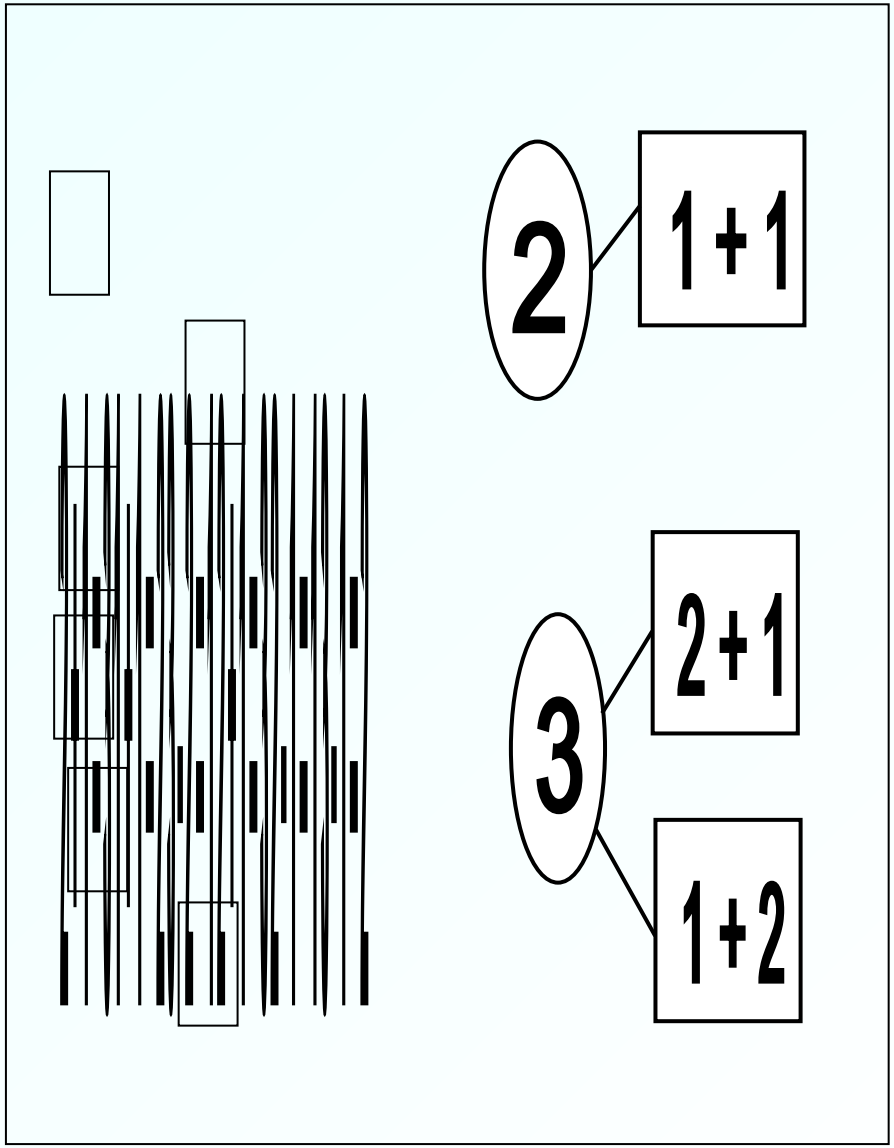

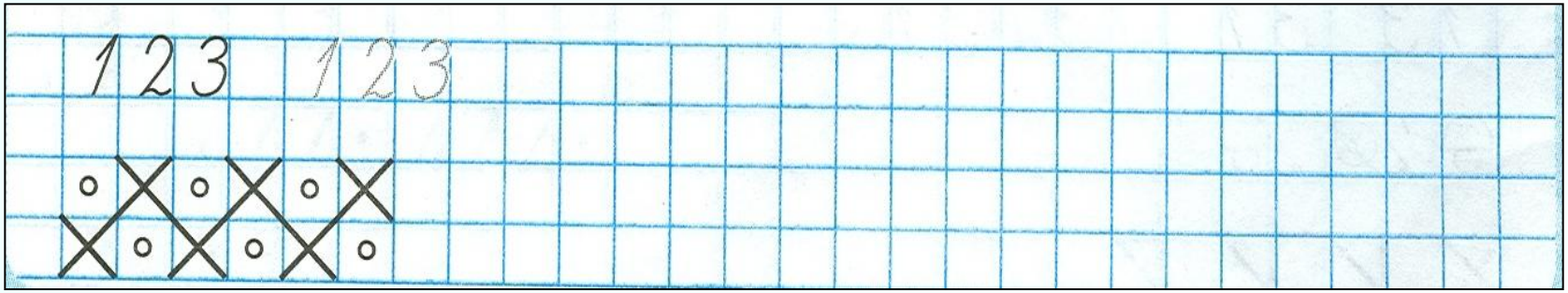

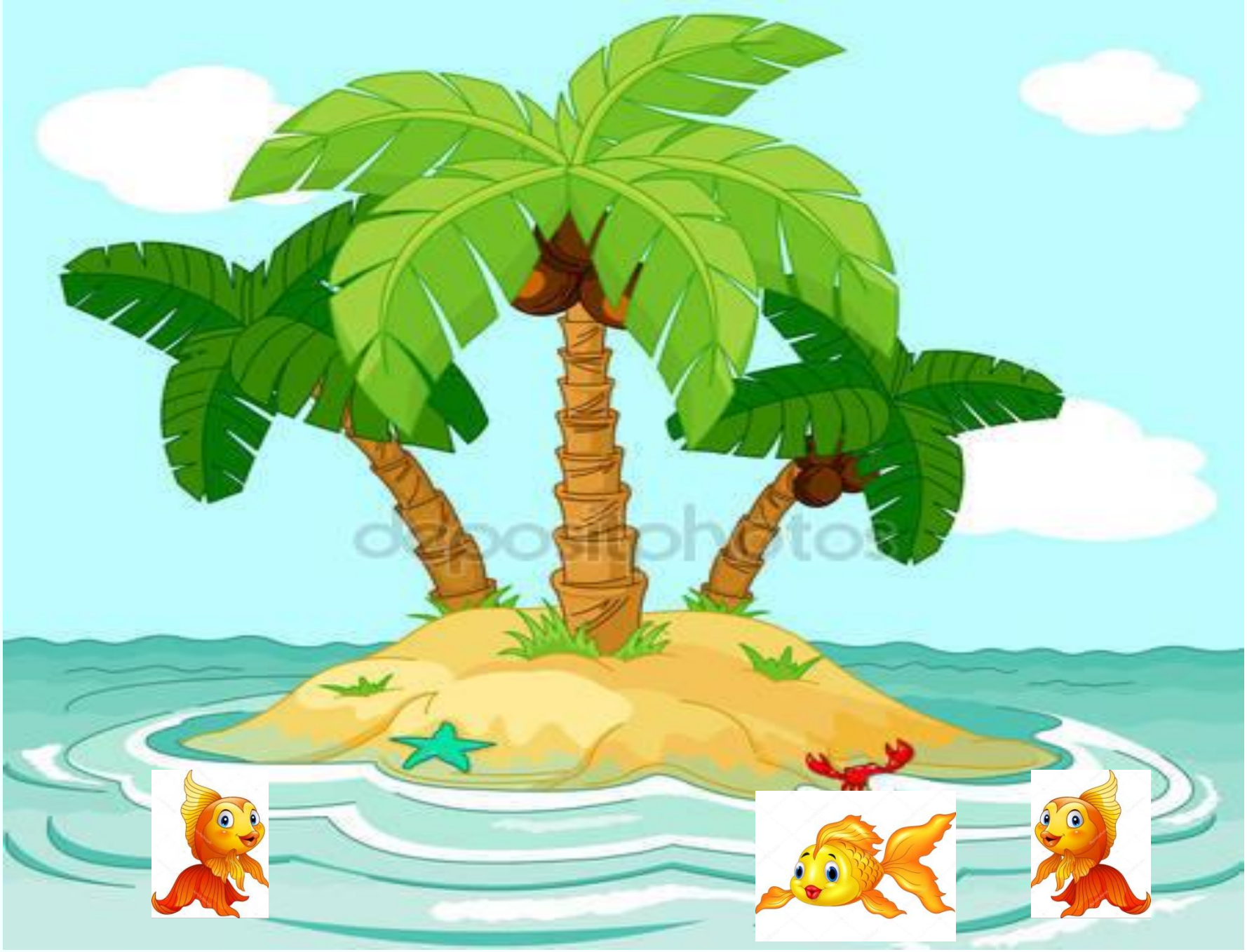

2
1+1
3
2+1
1+2

3 - 1 - 1 + 2 - 1 + 1 - 2 + 1 = 2

depositphotos

РЕФЛЕКСИЯ

Какое задание было интересным? Почему?

Оцените свою работу на уроке

«!»- молодец, выполнил всё верно.

«+» – хорошо, ошибся совсем немного.

«-» с заданием пока не справился.