Бөлінгіштік белгілері

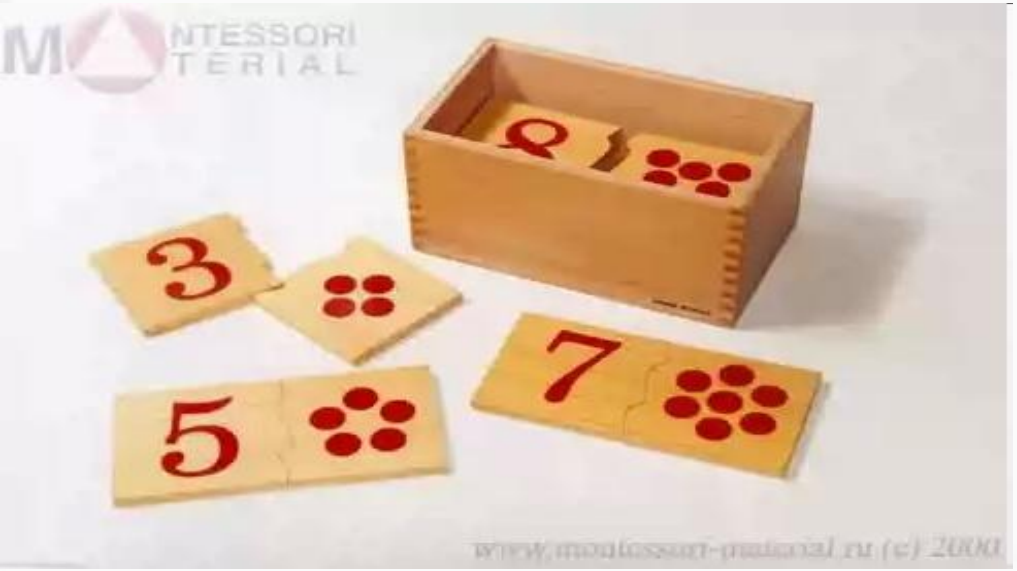

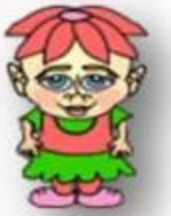

Сабақтың мақсаты:

1. **Білімділік:** 2, 3, 5, 9 және 10 сандарына бөлінгіштік белгілерінің тұжырымдамасын қолданып есептер шығара білу , бөлінгіштік белгілері жөнінде алған білімдерін тереңдету.

2. Дамытушылық: Ой - өрісін дамыту, ойлау қабілетін дамыту, теориялық білімін практикада қолдана білу дағдысын қалыптастыру.

3. Тәрбиелілік: Шапшаңдыққа, іздемпаздыққа, тиянақтылыққа, ұқыптылыққа, ұжымдық ауызбіршілікке тәрбиелеу.

Ұйымдастыру кезеңі:

Түстер бойынша топқа бөліну

Математика қызық пән ,
Бәріміз оны білеміз.
Қызықты есеп шығарып,
Тез жауабын береміз.

Ынтымақтастық атмосфера қалыптастыру: Шаттық шеңбері
Бағалау парағы беріледі: Өзін-өзі бағ.

Үй тапсырмасын тексеру:

№ 233 176км

№234 1) 2

2) 8

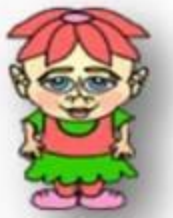

Математикалық диктант:

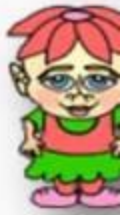

1.Жұп сандар деп қандай сандарды айтамыз?

2.Тақ сандарды ата .

3.9-ға бөлінгіштік белгісін ата.

4. 234 саны қандай санға бөлінеді?

5. Қандай сандар 10-ға бөлінеді?

6. Қандай сандар 2-ге бөлінеді?

7. 112 мен 213 санының қосындысы қандай санға бөлінеді?

8. 256 және 264 санының қайсысы 3-ке бөлінеді?

9. 315 және 23 сандарының айырмасы қандай санға бөлінеді?

10. 582 саны 6-ға бөліне ме?

11. 345 саны 15-ке бөліне ме?

Тақырып бойынша қосымша мәлімет:

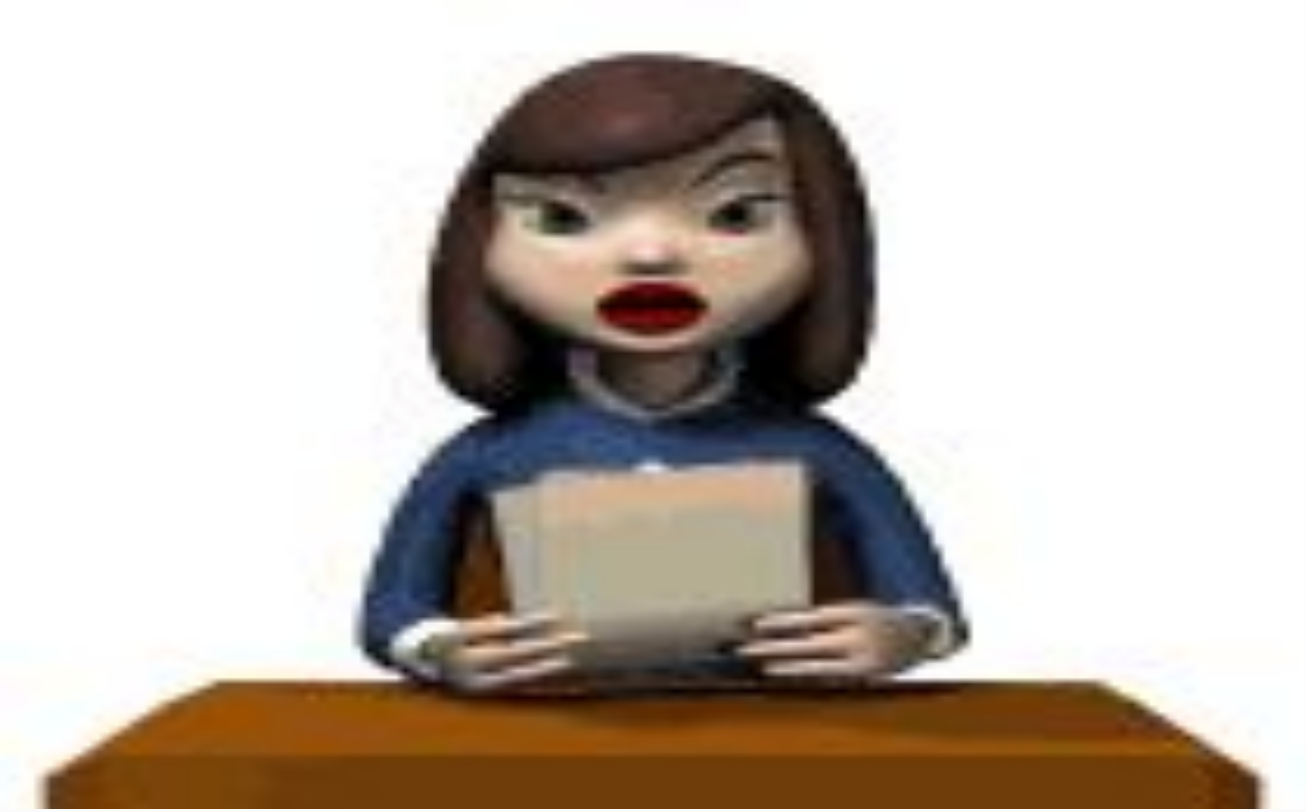

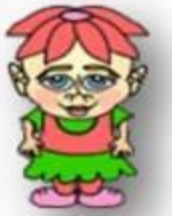

Біз кейбір сандардың ғана бөлінгіштік белгілерімен таныстық. Басқа да сандарға бөлінгіштік белгілері бола ма?

Топтық жұмыс:

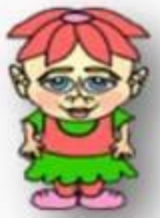

Берілген сандарды тиісті жәшіктерге сал

2-ге, 4-ке бөлінетін сандар

3-ке, 9-ға бөлінетін сандар

5-ке, 10-ға бөлінетін сандар

http://aida.ucoz.ru

Сергіту сәті:

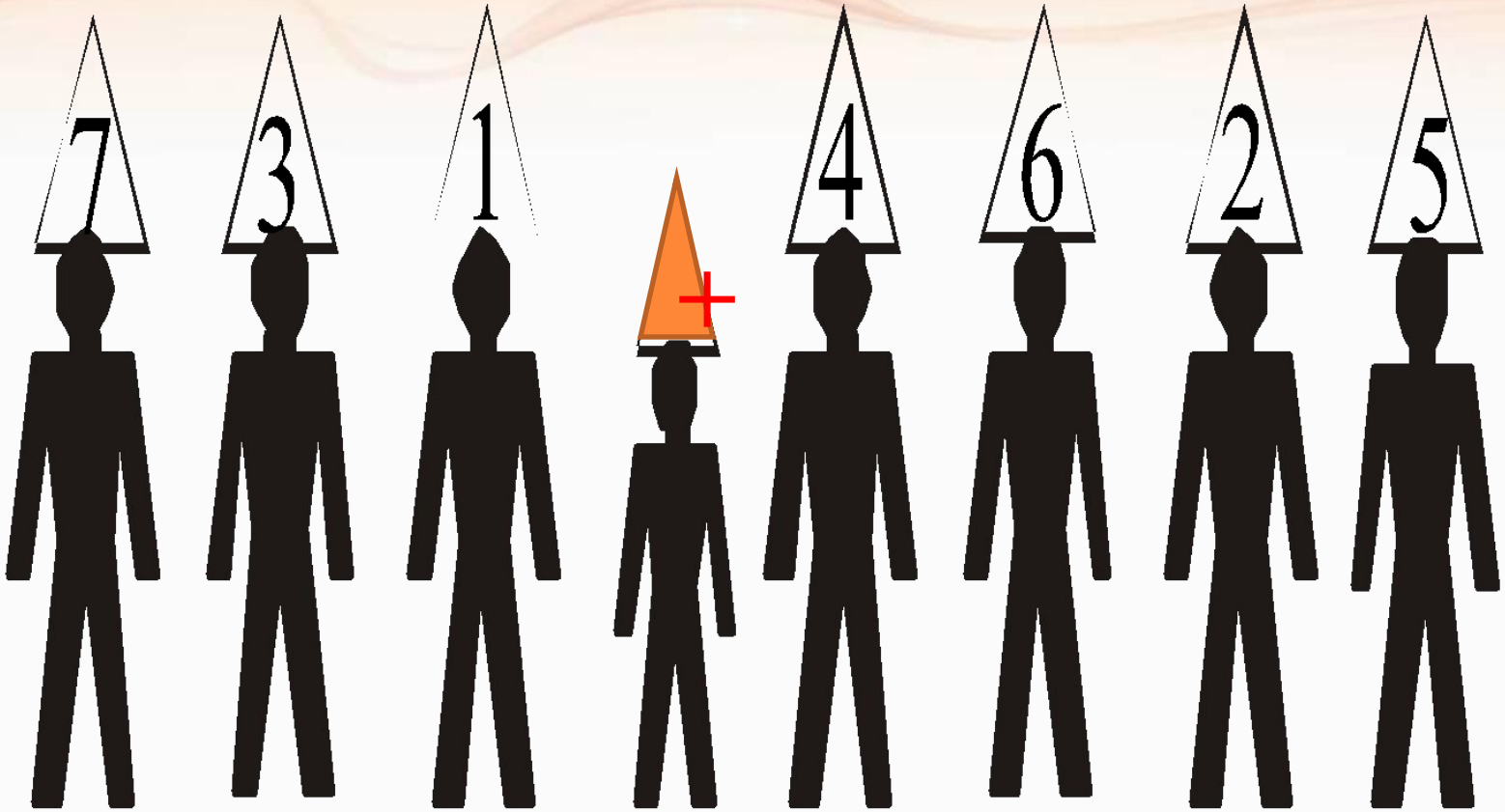

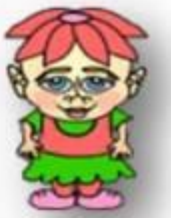

Математикалық аттракцион:

1.

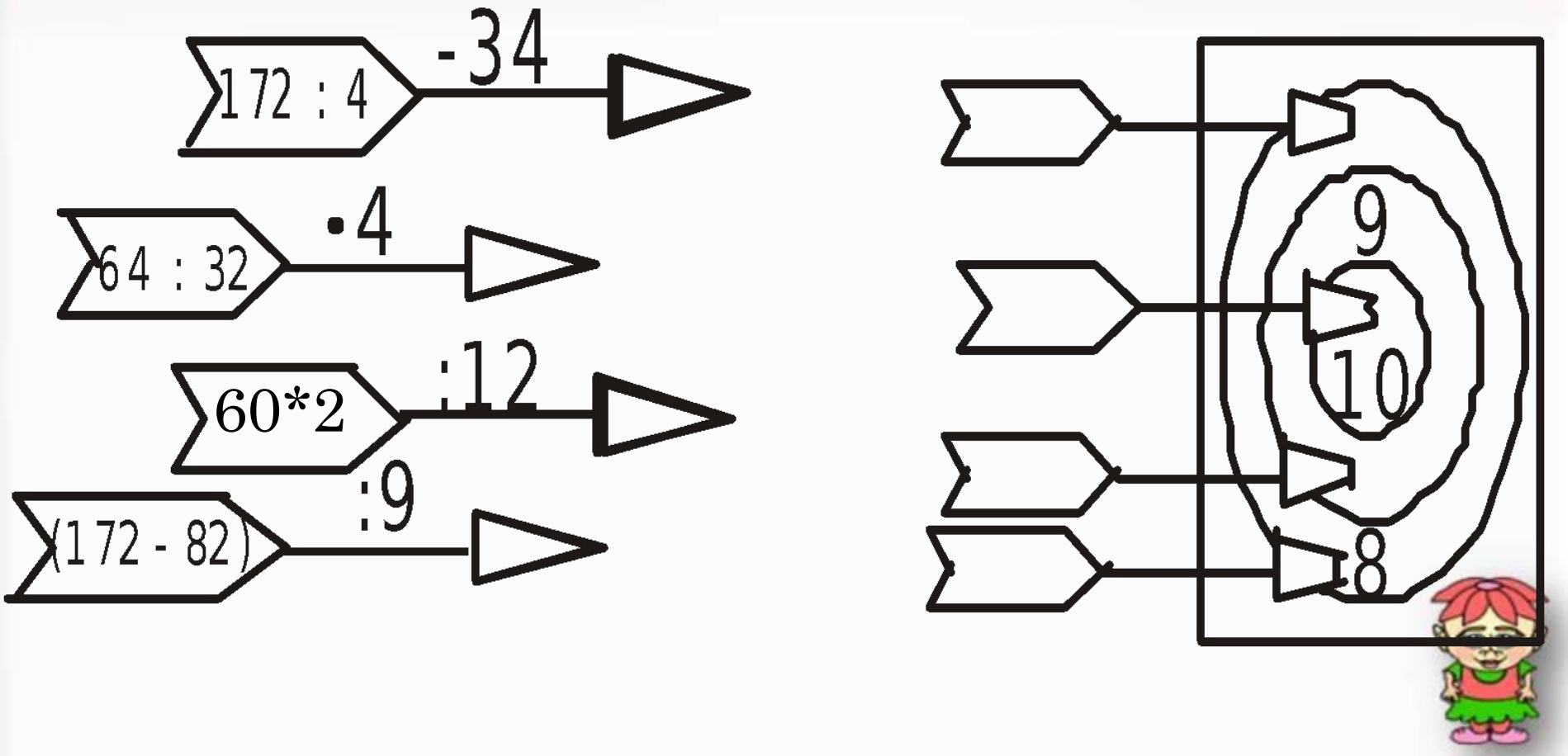

Тир ойыны :

2.

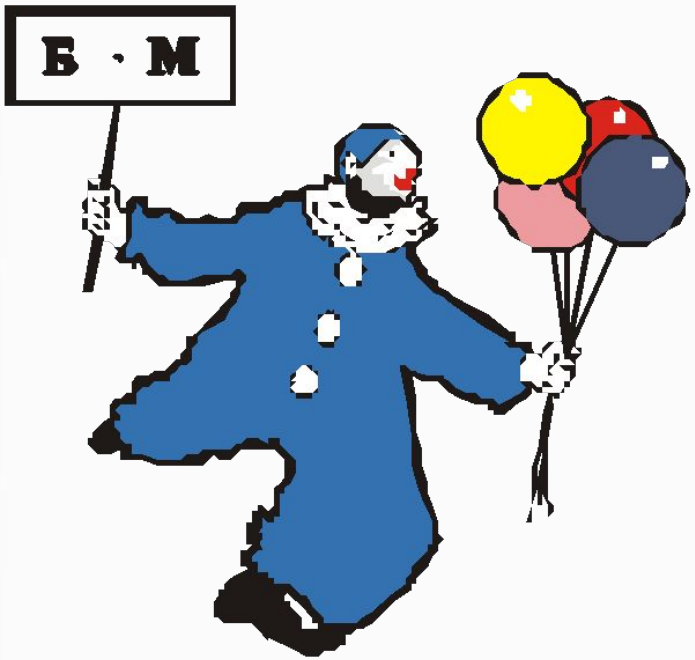

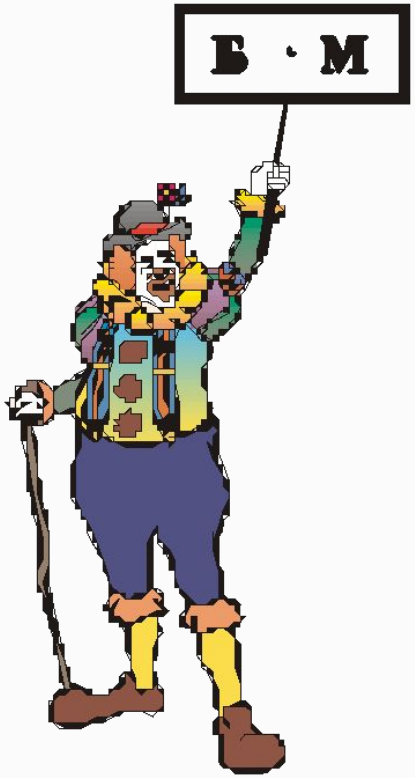

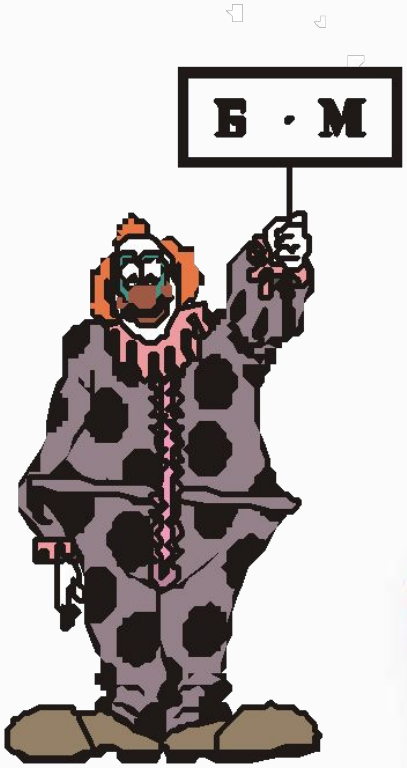

Клоундармен танысу:

Теңдеуді шешіңдер:

17* (3 х - 16) = 85 (8 х + 139) : 7 = 21 (46 х – 57) : 3 = 27

3.

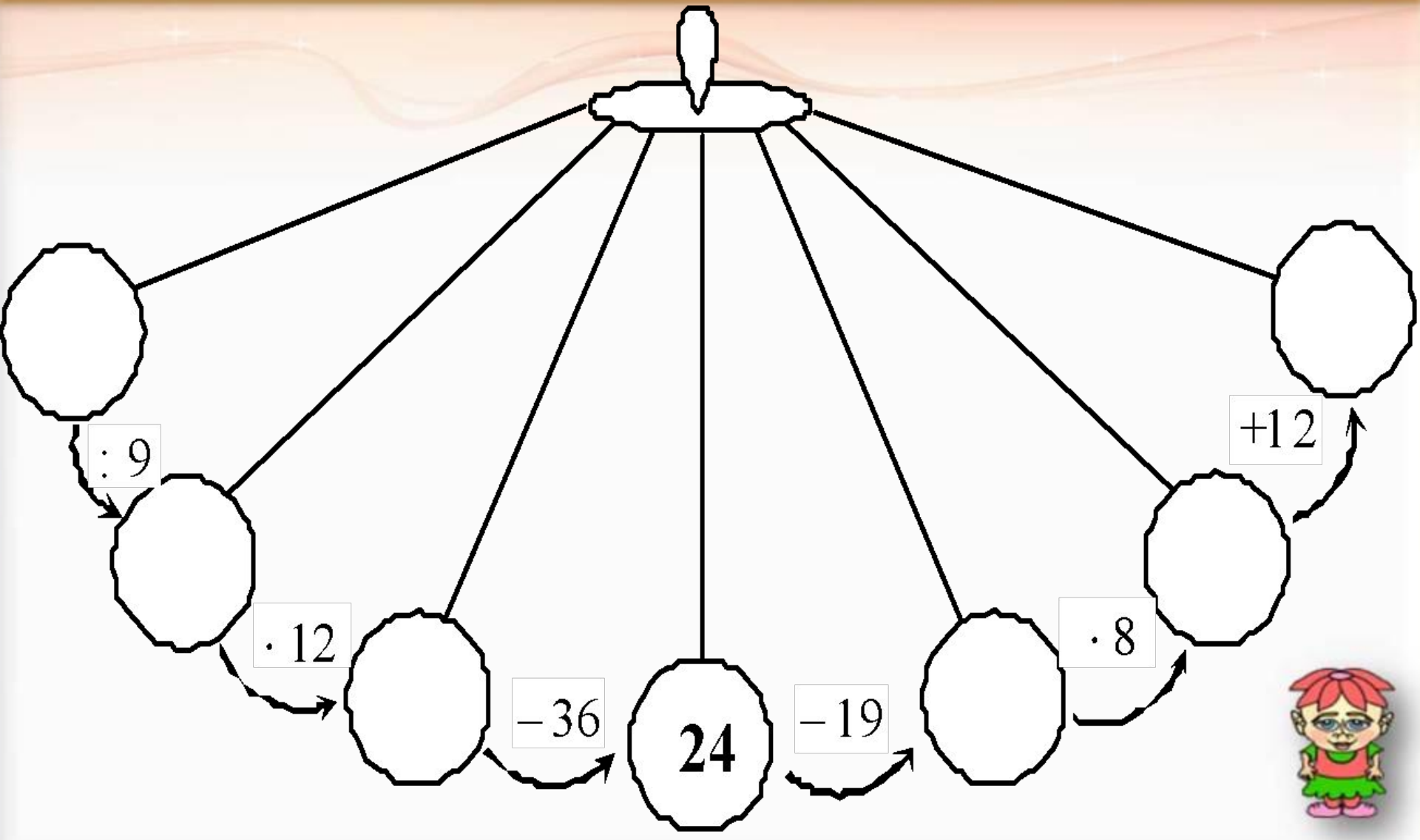

Карусельде айналу:

Жеке жұмыс:

I. 27* 47*

санындағы жұлдызшаның орнына қандай санды қойғанда

2-ге, 5-ке 5-ке, 10-ға бөлінетін сандар шығады.

II. Шарты: Дүкеннен 126 тг-ге сүт, 96 тг-ге ірімшік сатып алған. 225 тг-нің чегін берген кассирге сатып алушы дұрыс есептеп қатесін табуды өтінді.

Сатып алушы кассирдің қателескенін қалай білді?

III.

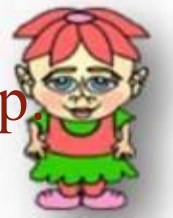

1) * 67, 2) 2*9;

2) 8*2; 2) 46*

Жұлдызшаның орнына тиісті цифрларды қойып,

9-ға бөлінетін, 3-ке бөлінетін сандарды құрастырыңдар.

Сабақты қорытындылау:

Сұрақ: Берілген сандардың ішінен қандай сандар 2-ге ,5-ке ,10–ға , 4-ке ,3-ке бөлінеді ?

318	**205**	**48**	**121**	**175**	**45**	**97**
33	**120**	**50**	**17**	**80**	**125**	**62**

Бағалау:

Бағалау парағы бойынша оқушылар өзін – өзі бағалайды.

http://aida.ucoz.ru

Рефлексия::

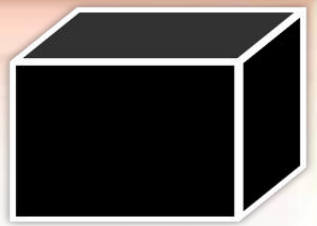

Қара жәшік

« » принципі. Оқушылар кезекпен берілген сөйлемдердің біреуіне көп нүктенің орнына қалаған сөзді қойып жауап береді

1. Сабақта мен ...болдым	*белсенді/ белсенді емес*
2. Өзімнің жұмысыма мен	*ризамын / риза емеспін*
3. Менімше сабақ .... болды	*қысқа/ ұзақ*
4. Сабақтан соң	*шаршаған емеспін / / шаршадым*
5. Менің көңіл - күйім	*жақсарды / жақсы емес*
6. Сабақ материалдары	*түсінікті / түсініксіз* *қызықты / қызықсыз*
7. Сабақ ..... өтті.	*қызықты /қызықсыз*

http://aida.ucoz.ru

Үйге тапсырма:

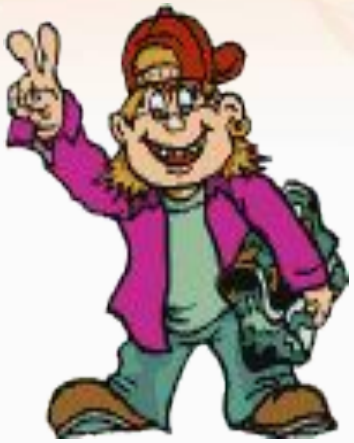

№ 235

№237

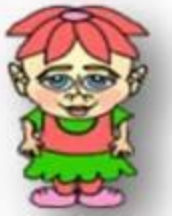

http://aida.ucoz.ru

Назарларыңызға рахмет!