Рациональные числа и числовая прямая

Задания для устной работы. 6 класс.

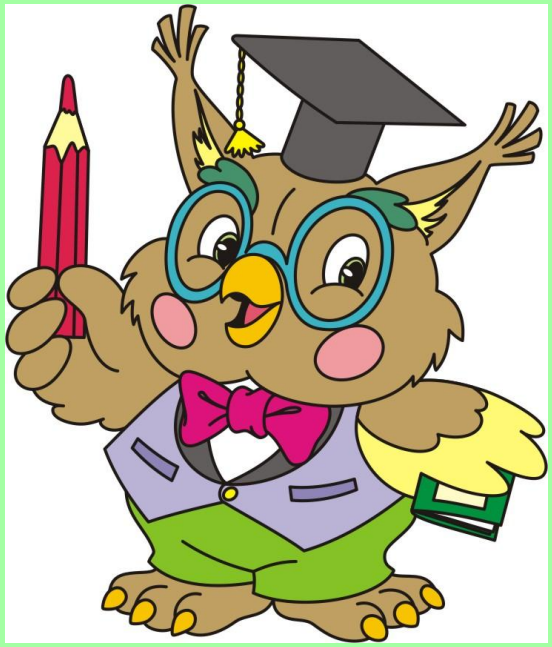

Мусафирова С.А. МАОУ "Белоярская средняя общеобразовательная школа №1"

Вставьте целые числа между числами:

4,9 5, 6, 7, 8, 9 9,4

Мусафирова С.А. МАОУ "Белоярская средняя общеобразовательная школа №1"

Вставьте целые числа между числами:

-1,3 -1; 0; 1; 2; 3; 4; 4,34

Сколько целых чисел между числами:

49 и 59

9 чисел

50; 51; 52; 53; 54;

55; 56; 57; 58

Сколько целых чисел между числами:

-3 и 3 **5 чисел**

-2; -1; 0; 1; 2;

2+1+2 = 5

Сколько целых чисел между числами:

-13 и 13

25 чисел

12 + 1 + 12 = 25

Сколько целых чисел между числами:

-68 и 32 **99 чисел**

67 +1 + 31 =99

Каково расстояние между точками А(6) и В(10) в единичных отрезках?

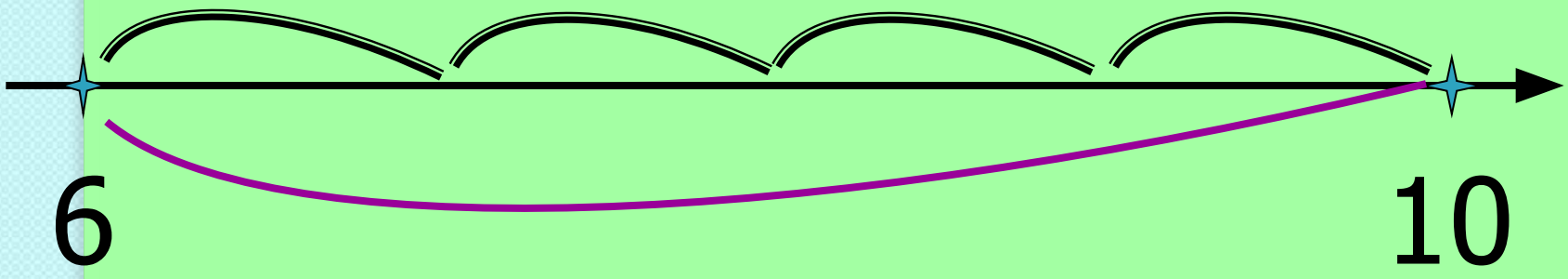

4 единичных отрезка

10 - 6 = 4

Мусафирова С.А. МАОУ "Белоярская средняя общеобразовательная школа №1"

Каково расстояние между точками А(-6) и В(10) в единичных отрезках?

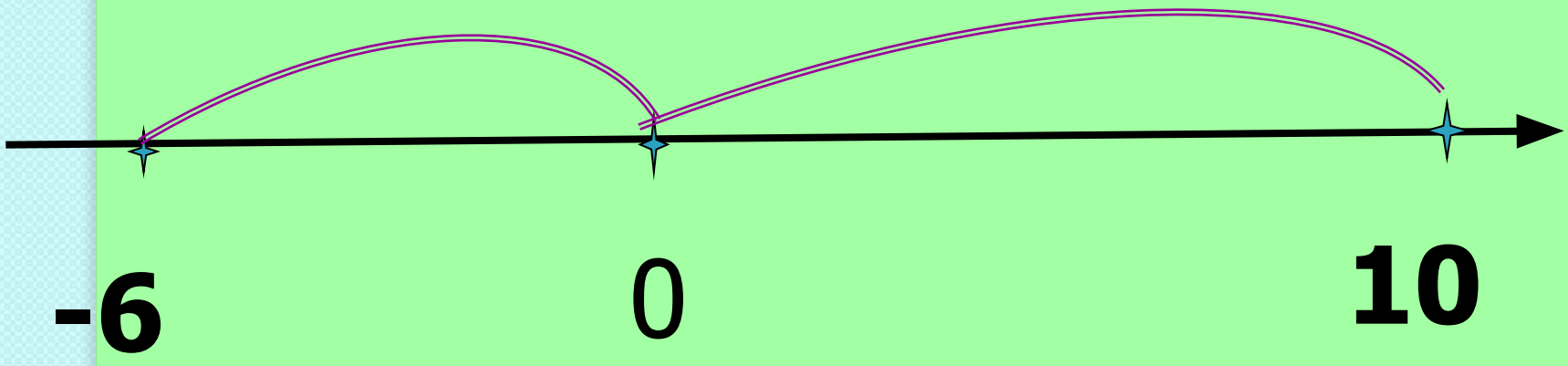

6 +10 = 16 единичных отрезков