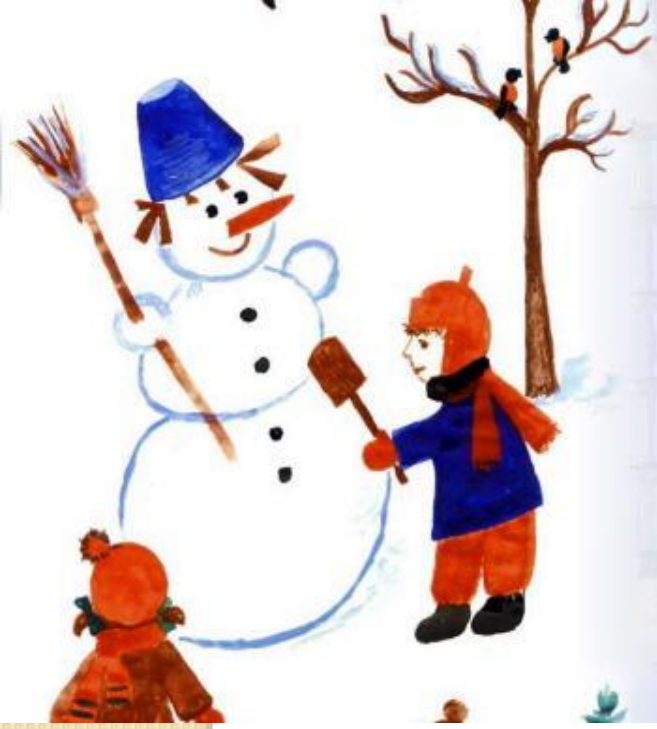

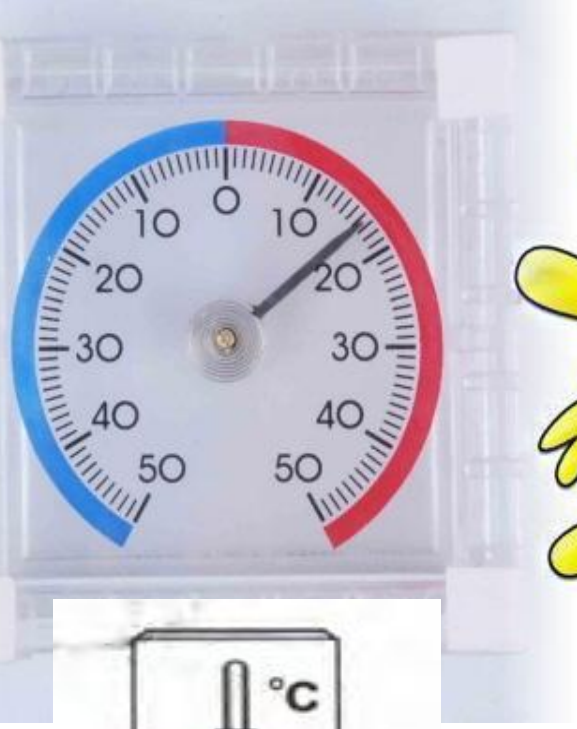

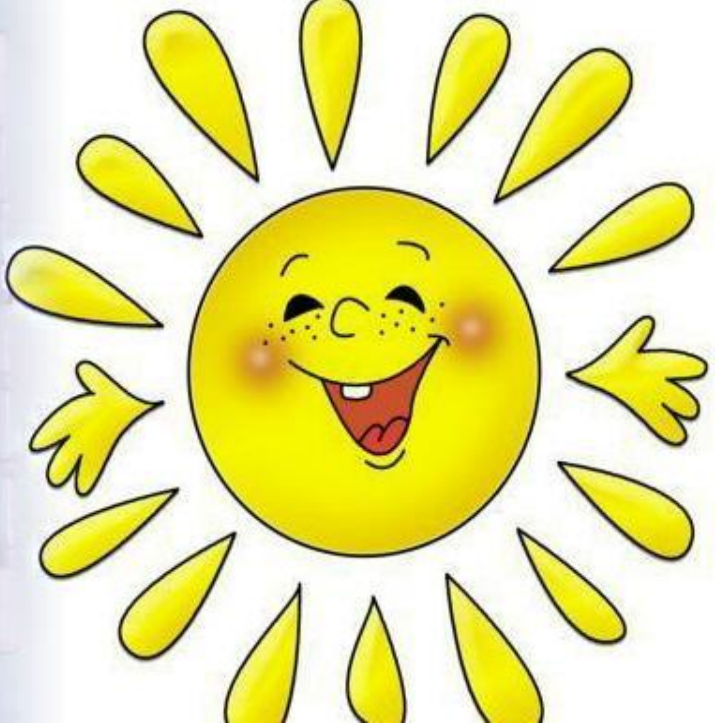

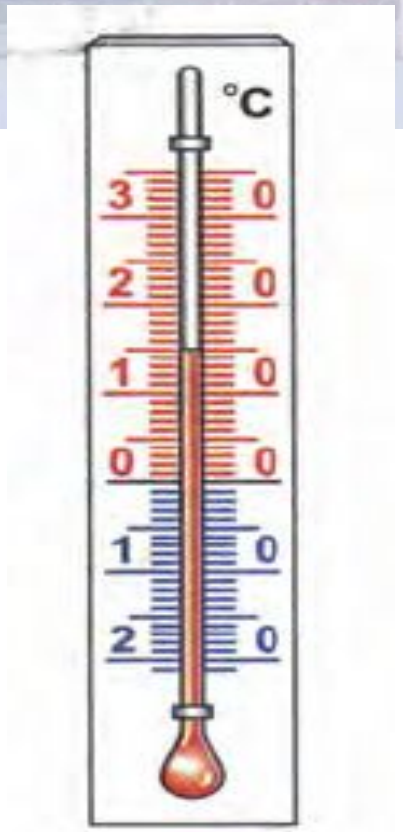

тепло

(+)

холодно

(-)

МКОУ ШР «СОШ № 4»

Отрицательные числа и их изображение на координатной прямой

5 класс
Математика

Учитель: М.Ю. Башаримова

г. Шелехов, 2015

Числа меньшие нуля называют отрицательными.

-2; -0,3;-18;-12,5

Числа большие нуля называют положительными.

3; 2,4;+19;23;+1,2

Число нуль не относится ни к положительным, ни к отрицательным числам.

1)

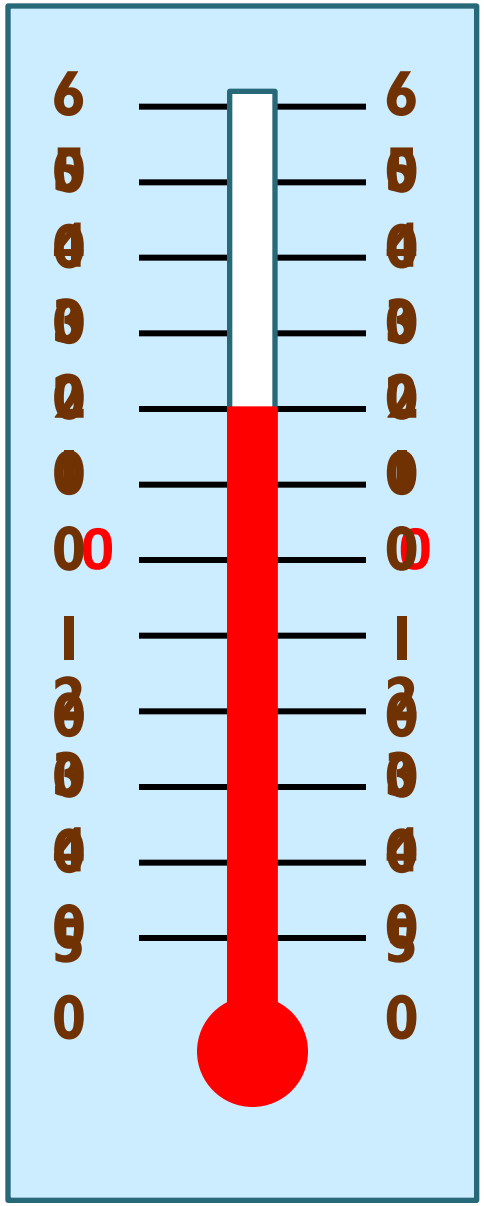

Снимите показания приборов

20 °C

+20°C

2°)

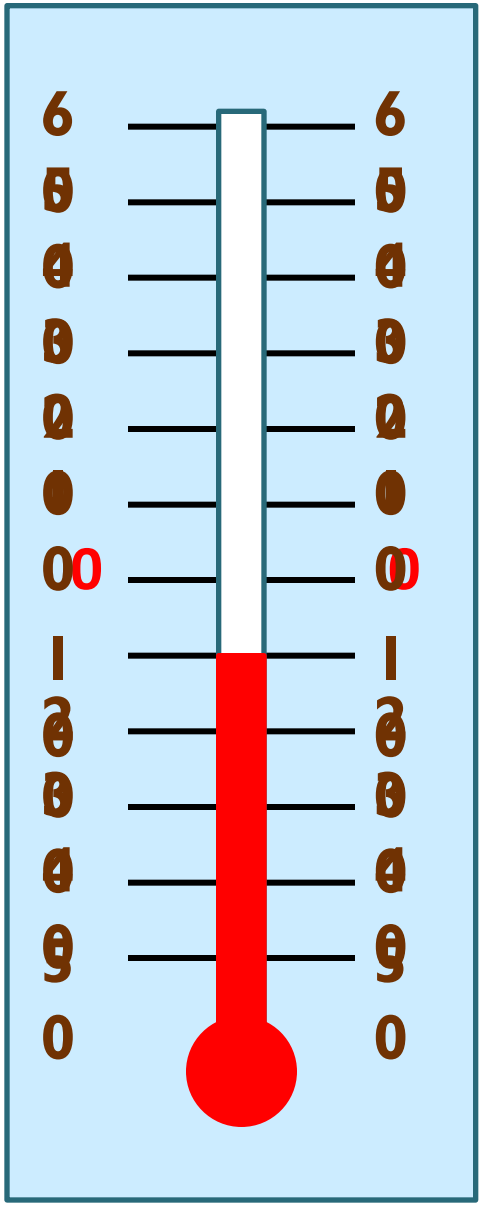

10 °C

-10 °C

мороза

3)

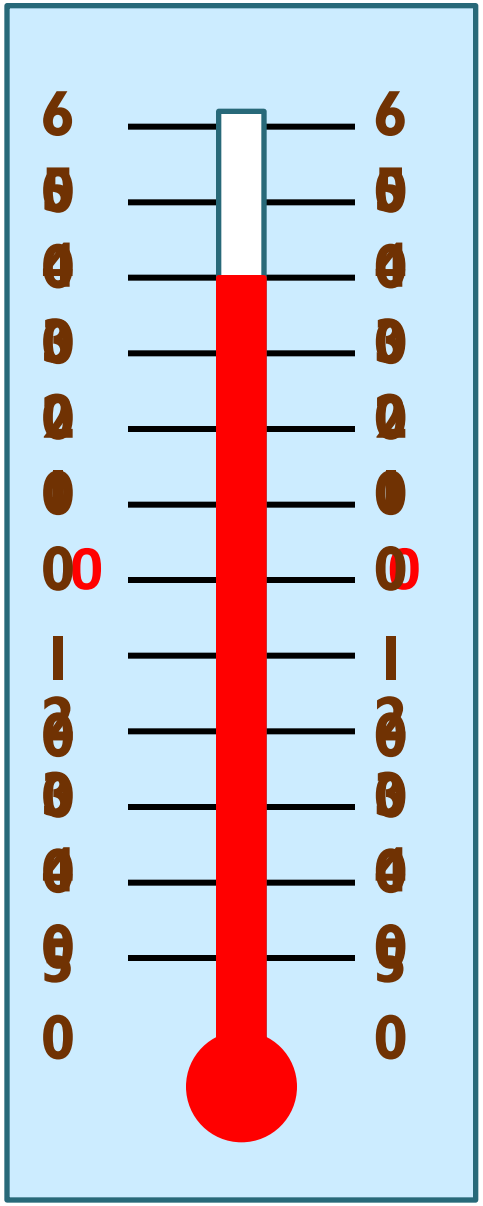

40 °C

t=40°C

4

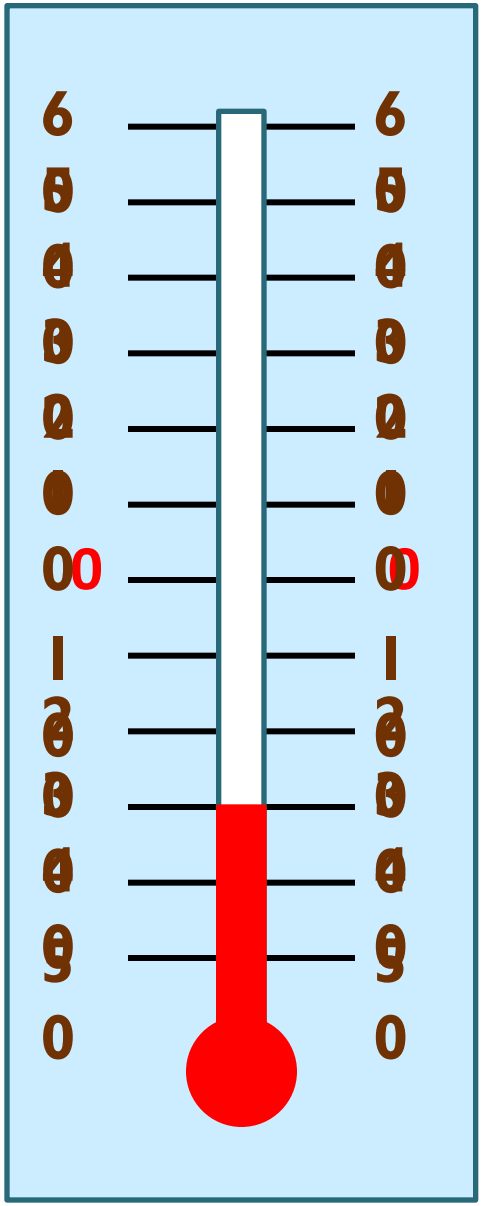

30 °C

мороза

5)

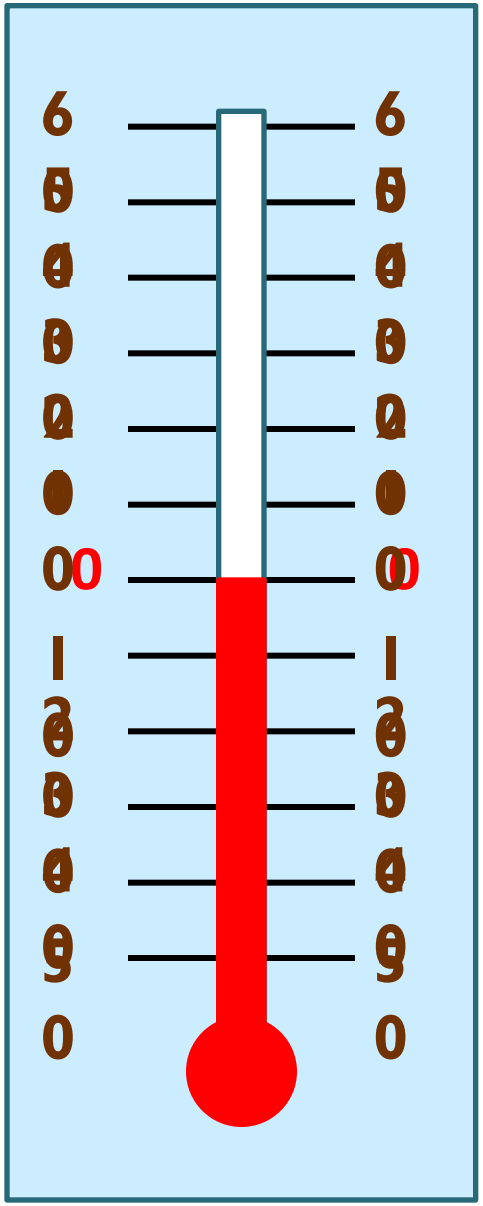

$0^{\circ}C$

2. Снимите показания приборов:

6) 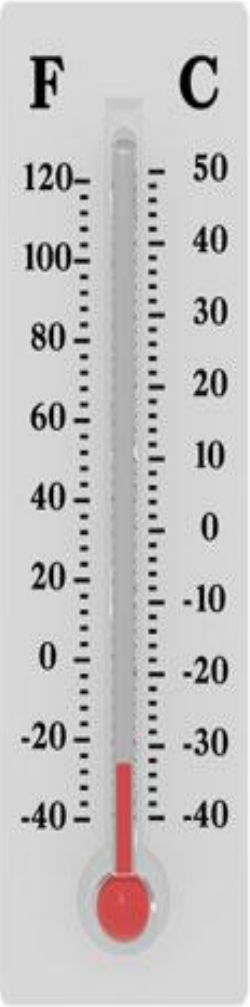

-32

7) 25 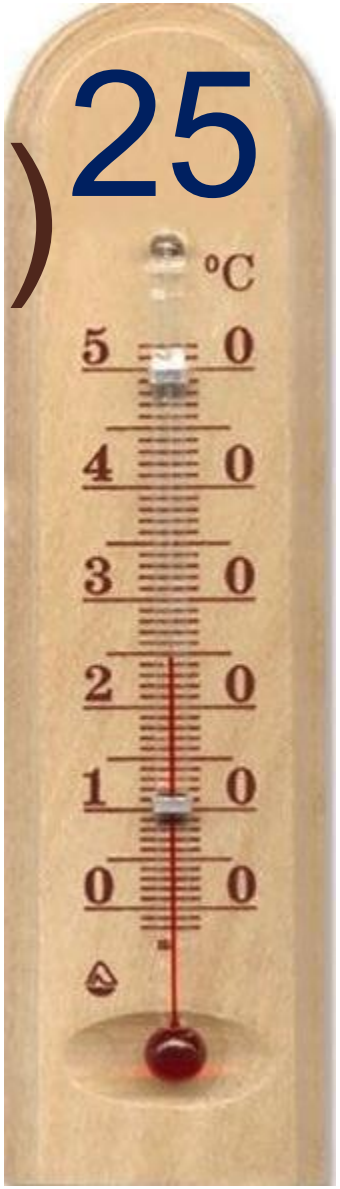

8) 19 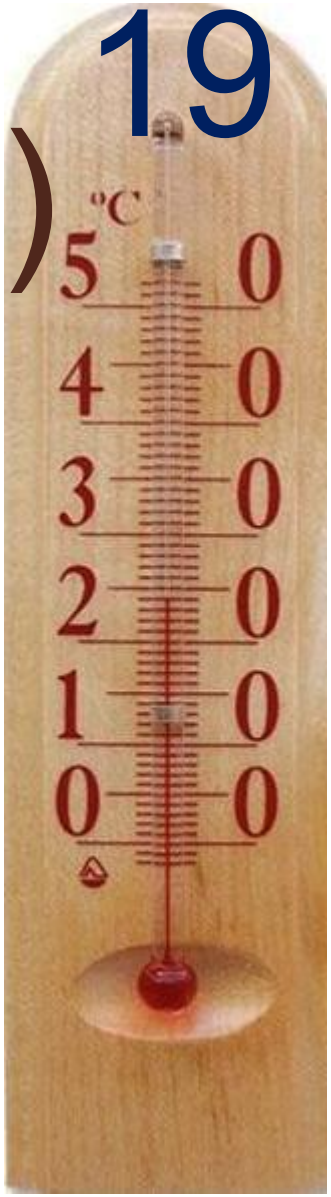

№384

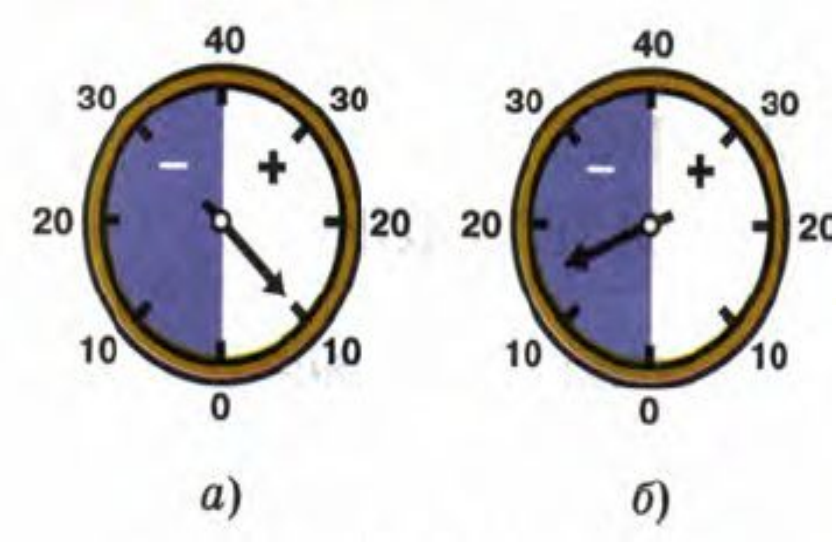

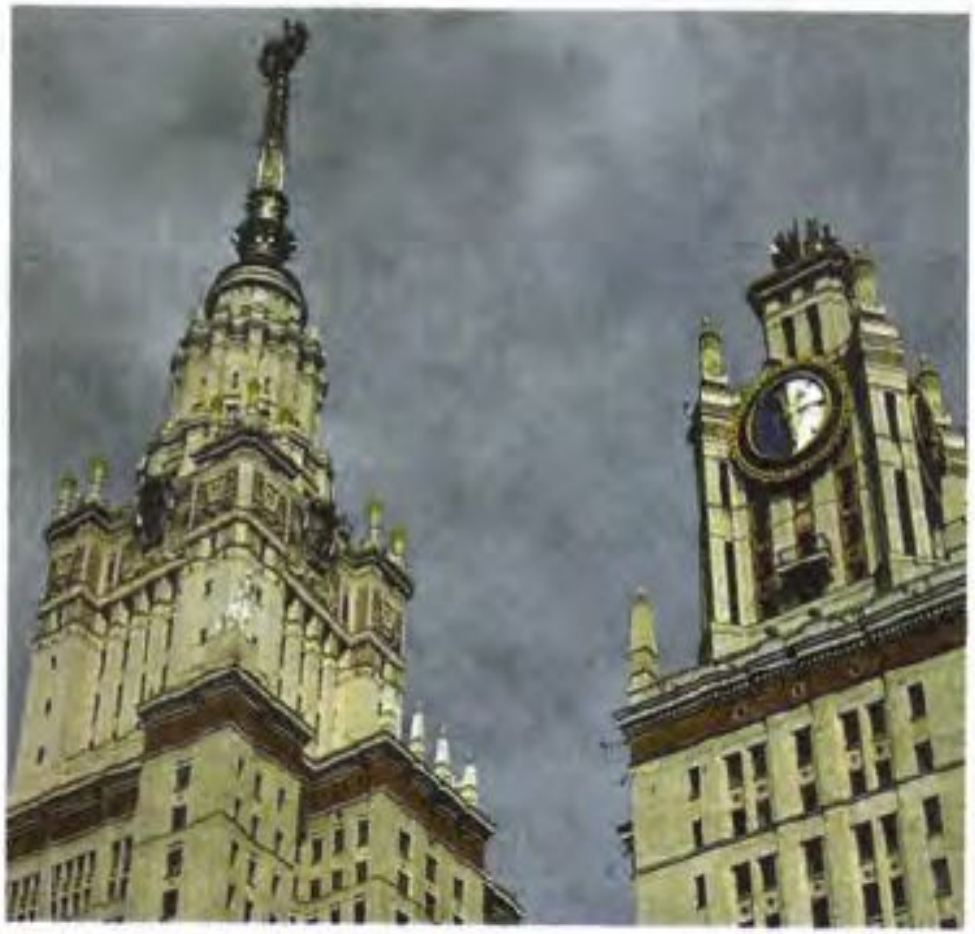

№385

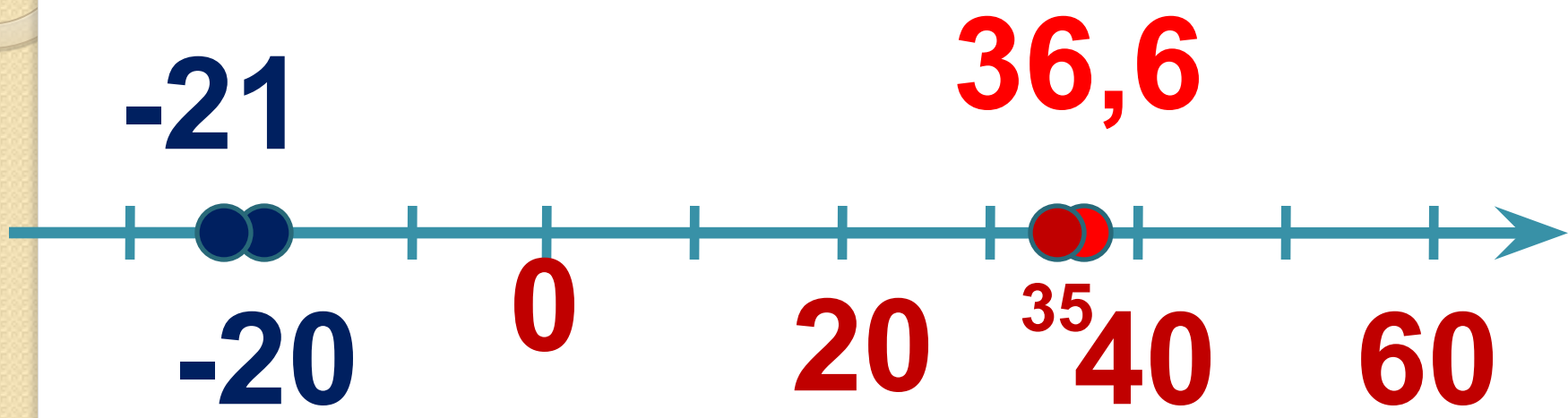

Где мы применяем положительные и отрицательные числа?

Шкала времени

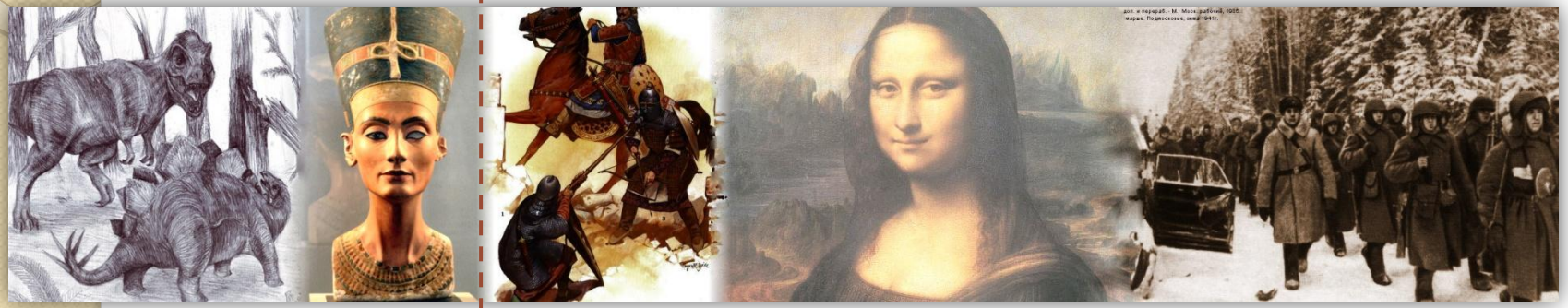

…	Млн. лет до н.э.	…	XIV век до н.э.		XIV век н. э.	…	XVI век н.э.	…	XX век н.э.	…

До нашей эры (-)

Наша эра (+)

Три состояния воды

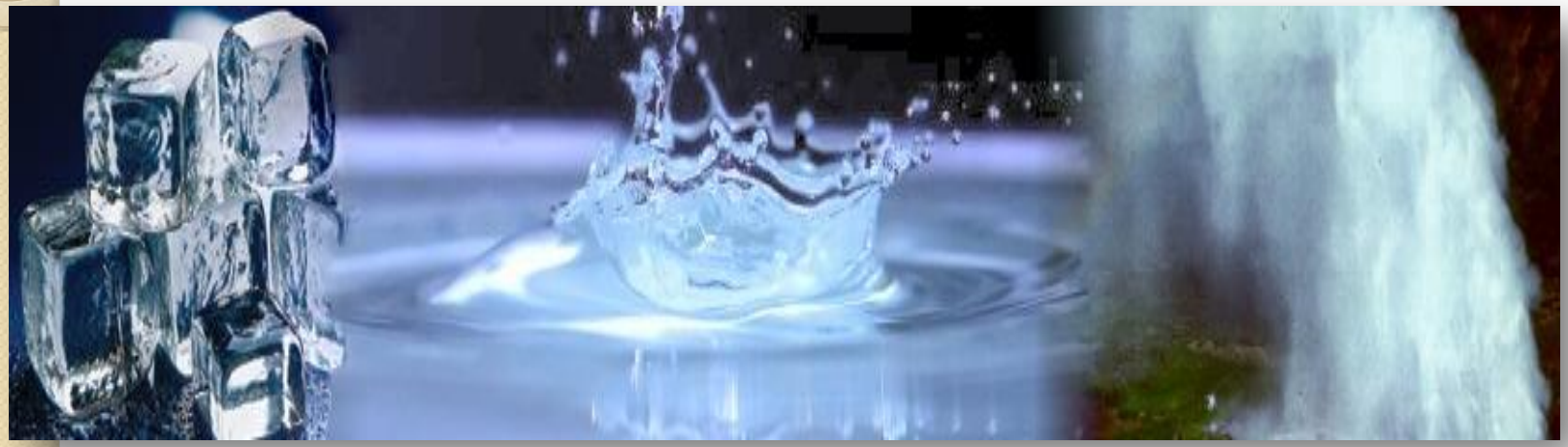

(-)
(+)

Медицина: близорукость и дальнозоркость

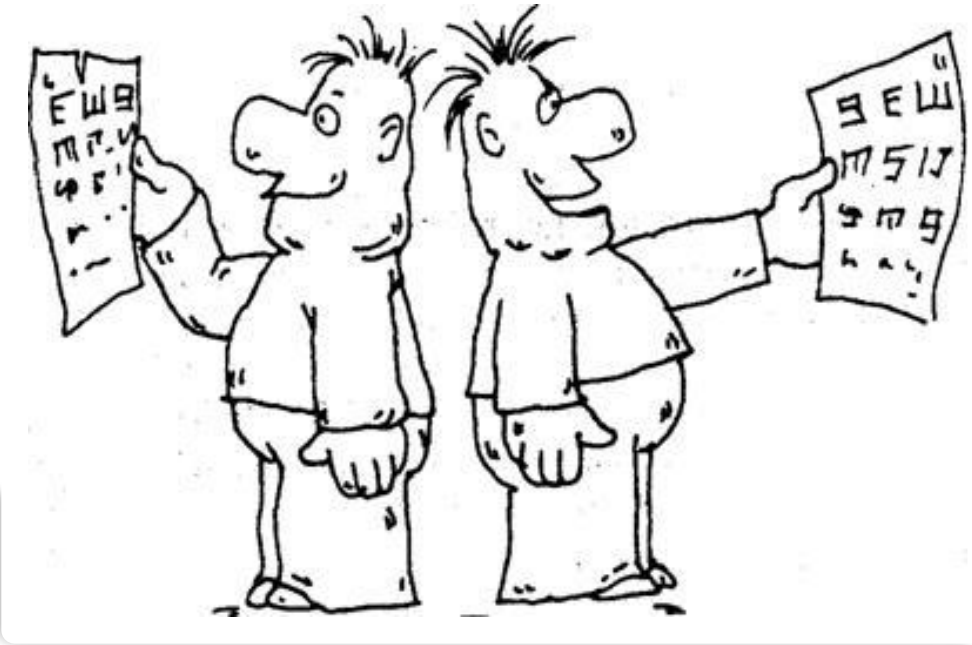

Высота и глубина

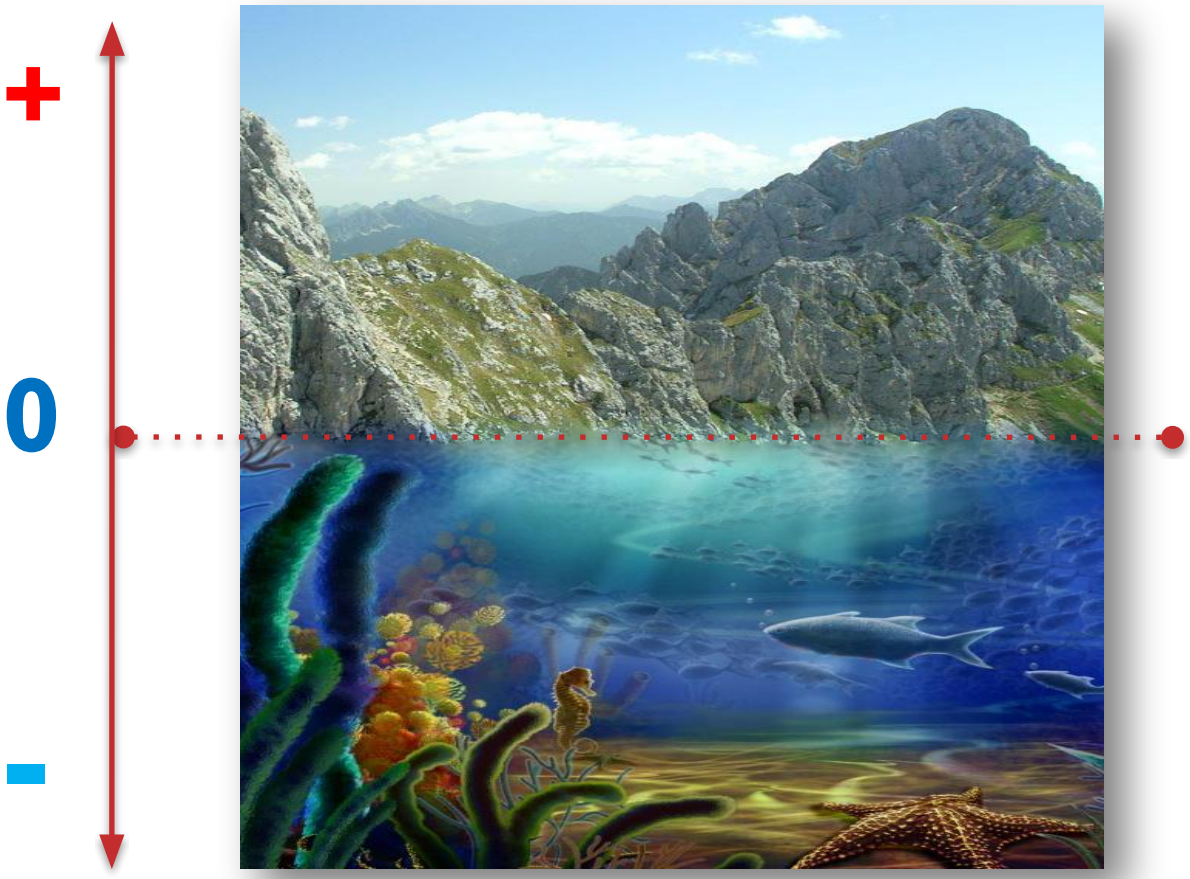

Домашнее задание:

правила, №385. Дополнительно по желанию: найти информацию об истории возникновения отрицательных чисел

Оцени свое настроение

Хорошее настроение:

+5,+4,+3,+2,+1

Плохое настроение:

-5,-4,-3,-2,-1

Спасибо за урок!

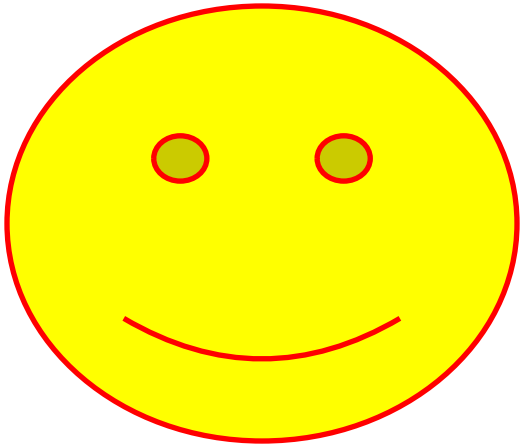