математический КВН

Здесь затеи и задачи,
Игры, шутки, все для вас!
Пожелаем вам удачи,
За работу, в добрый час

Тест на внимание

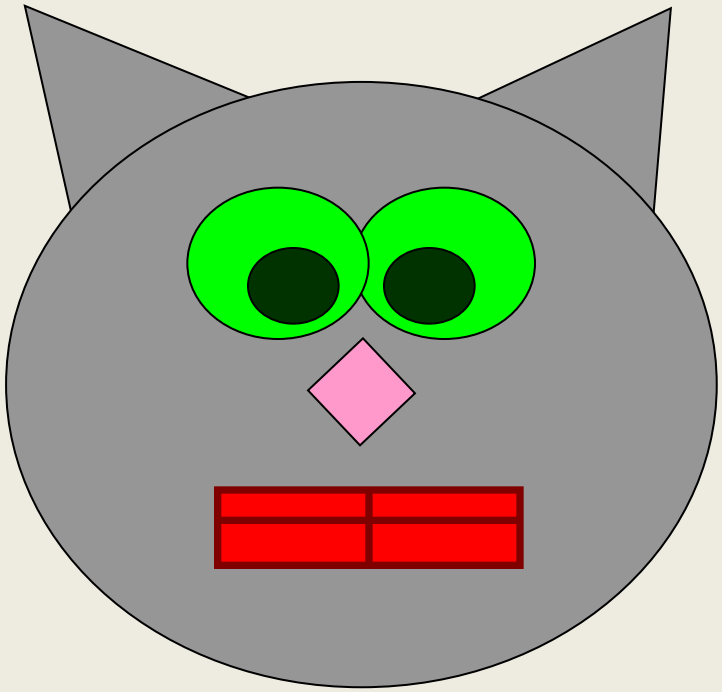

Какой фигуры нет на рисунке?

а) круга;

б) квадрата;

в) прямоугольника;

г) треугольника;

д) все перечисленные фигуры есть.

СЛОЖИ ПОСЛОВИЦУ

го.

за

Один

одно-

всех,

все

и

за

ИСКЛЮЧИ ЛИШНЕЕ СЛОВО

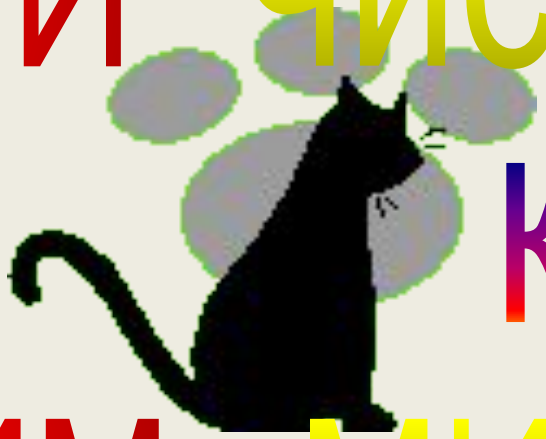

МАМУС сумма

СОЧЛИ число

ШКОКА кошка

НУСИМ МИНУС

ПОСЛОВИЦЫ

-ОДИН ЗА ВСЕХ , ВСЕ ЗА ОДНОГО

- СЕМ РАЗ ОТМЕРЬ, ОДИН РАЗ ОТРЕЖЬ.

- НЕ ИМЕЙ СТО РУБЛЕЙ, А ИМЕЙ СТО РУБЛЕЙ

- УМ ХОРОШО, А ДВА ЛУЧШЕ.

- ЗА ДВУМЯ ЗАЙЦАМИ ПОГОНИШЬСЯ, НИ ОДНОГО НЕ ПОЙМАЕШЬ.

- У СЕМИ НЯНЕК ДИТЯ БЕЗ ГЛАЗ.

СОСЧИТАЙ КВАДРАТЫ

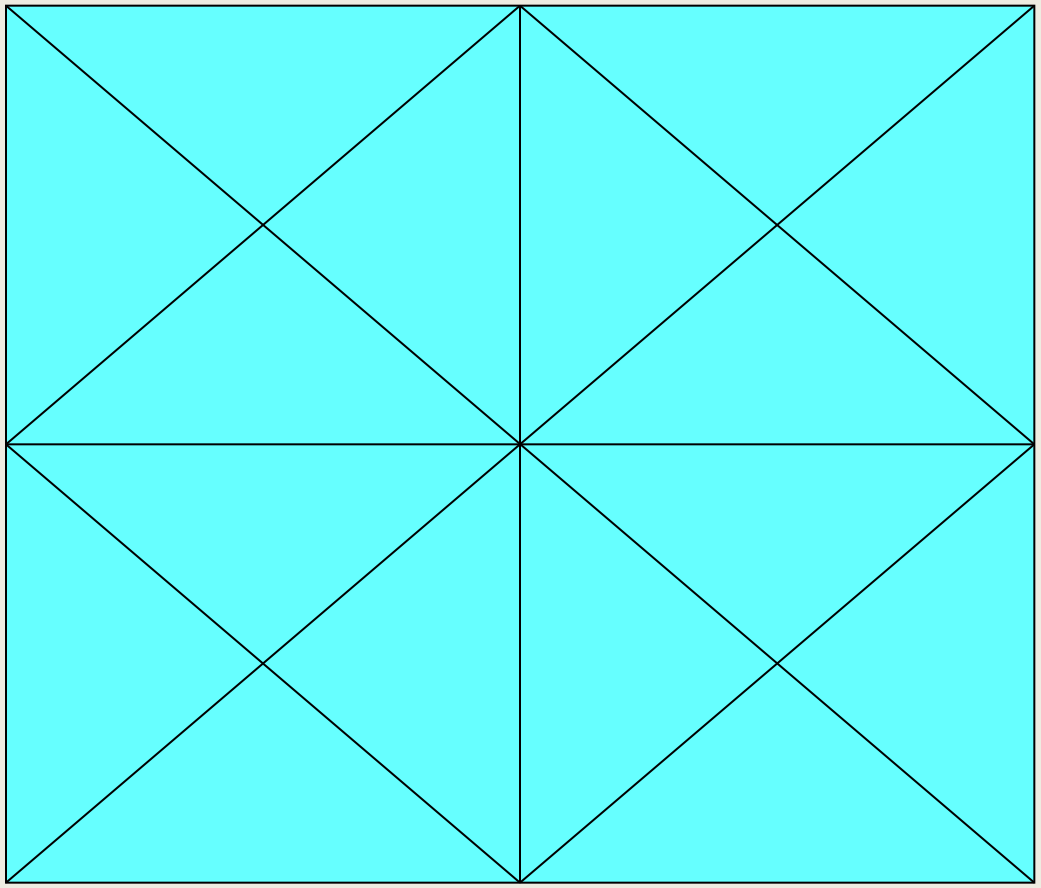

СОСТАВЬТЕ КАК МОЖНО БОЛЬШЕ СЛОВ

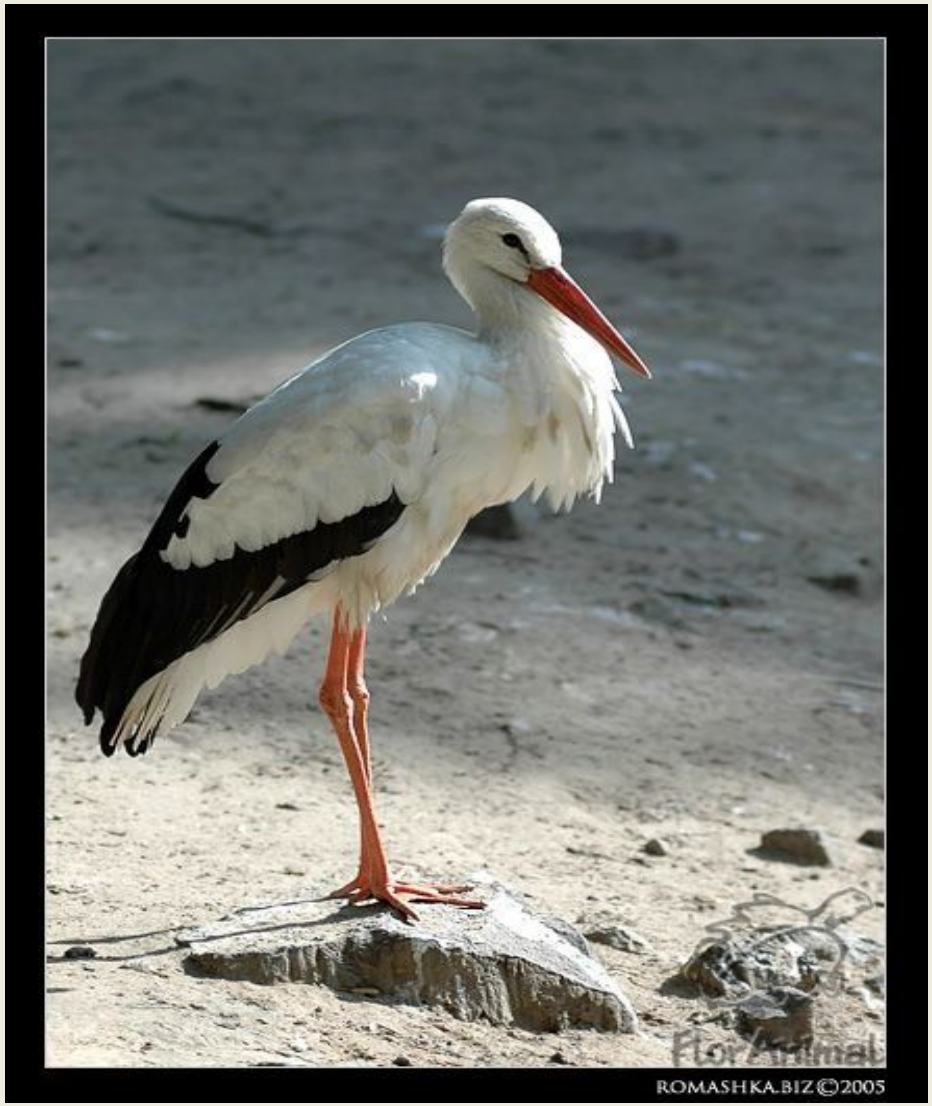

ТРАНСПОРТИР

А И 100*

АИСТ

У З*О

УТРО

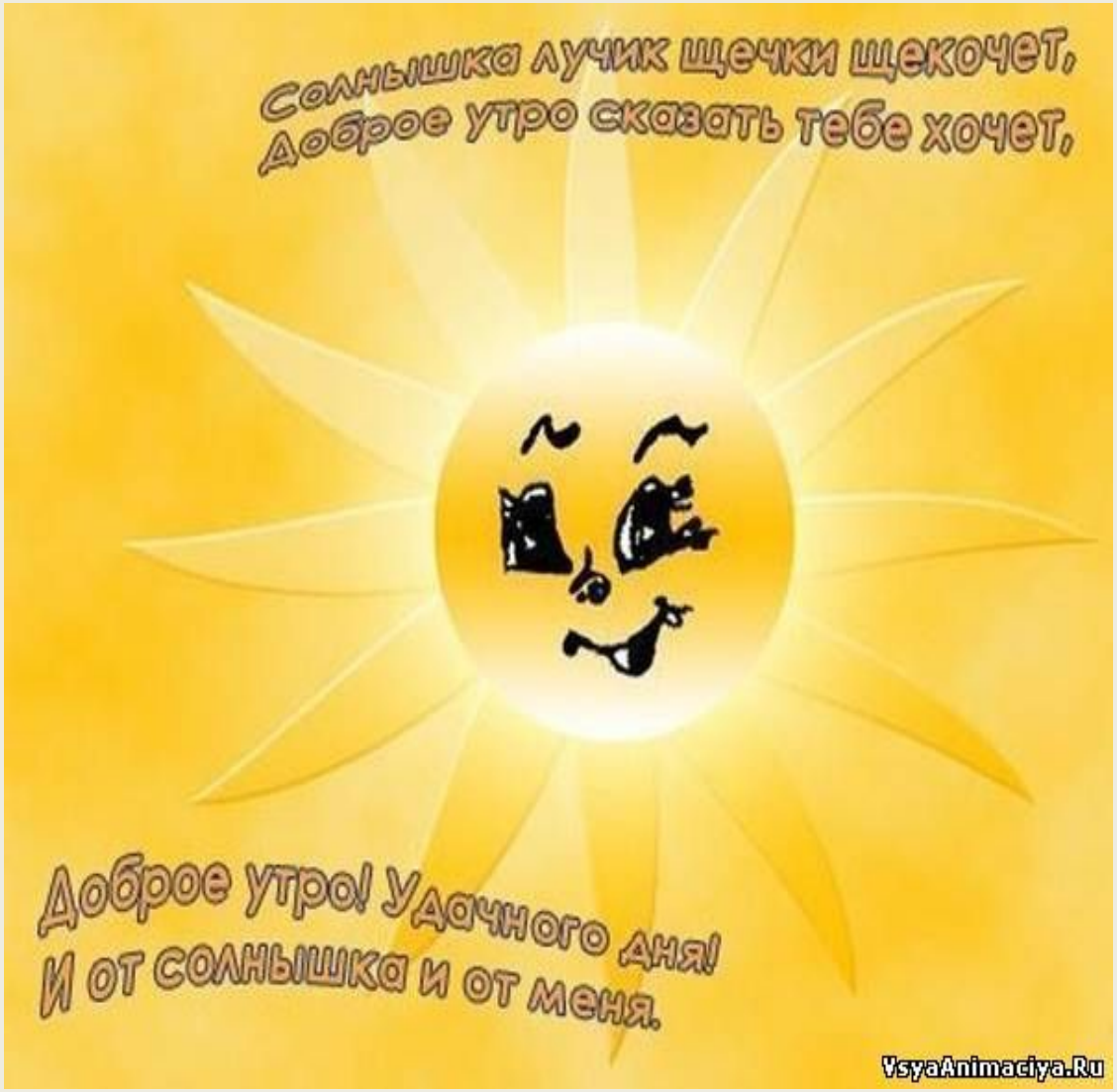
Солнышка лучик щечки щекочет,
Доброе утро сказать тебе хочет,
Доброе утро! Удачного дня!
И от солнышка и от меня.
VsyaAnimaciya.Ru

С з Ж

СТРИЖ

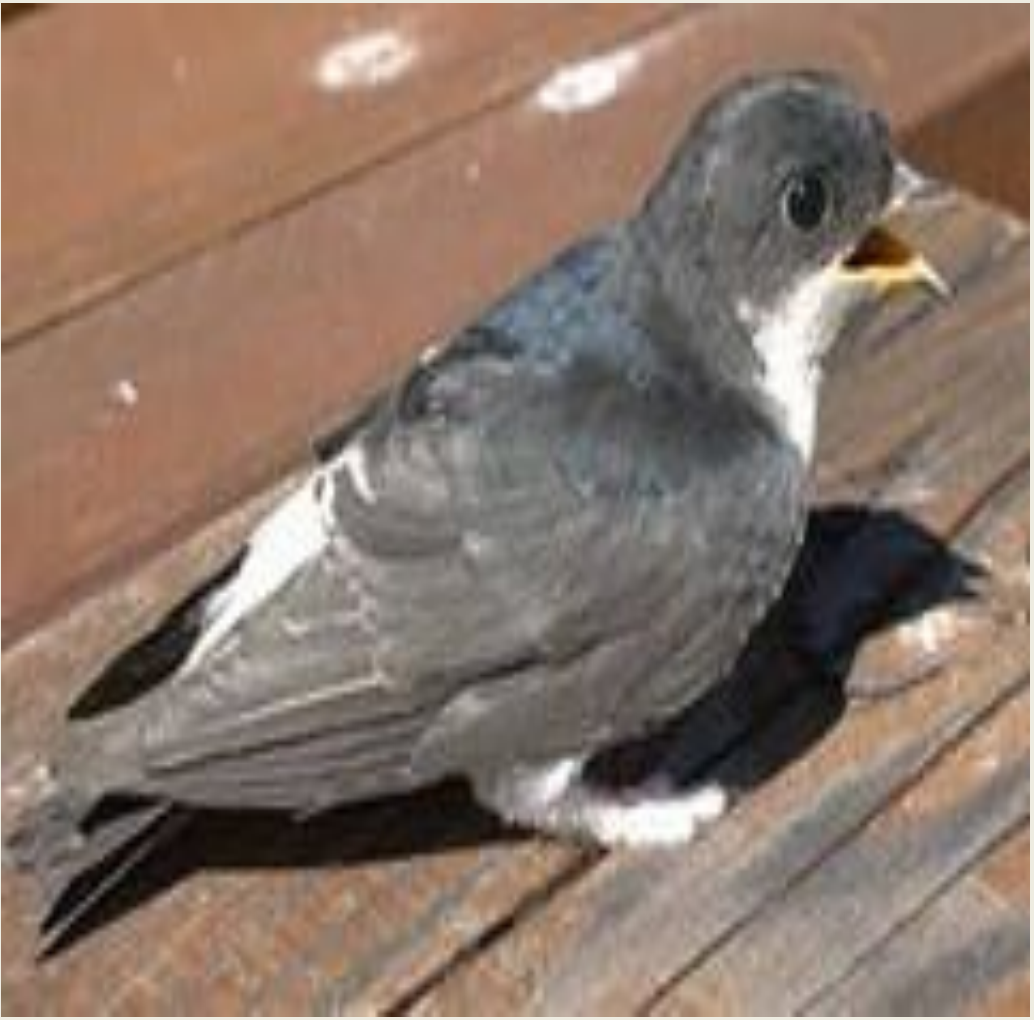

П А *З Ж

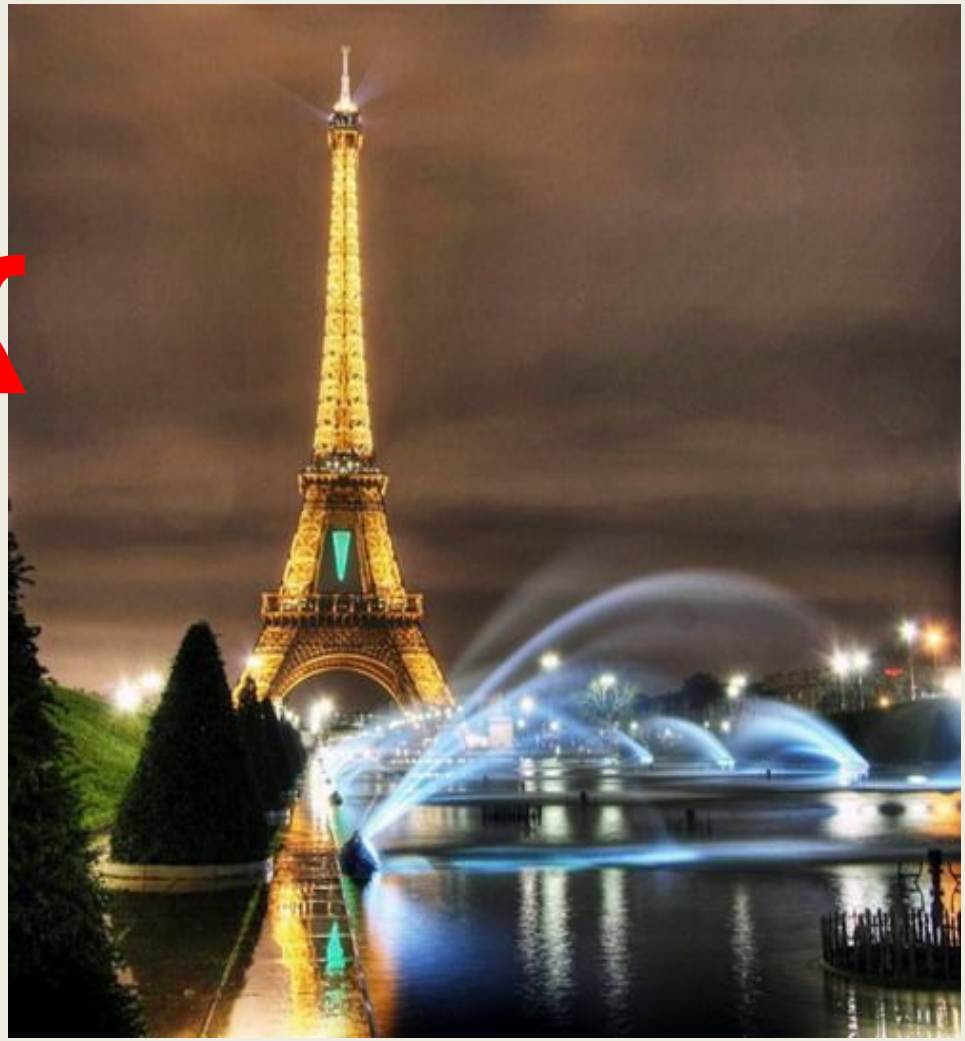

ПАРИ
Ж

КОНКУРС КАПИТАНОВ

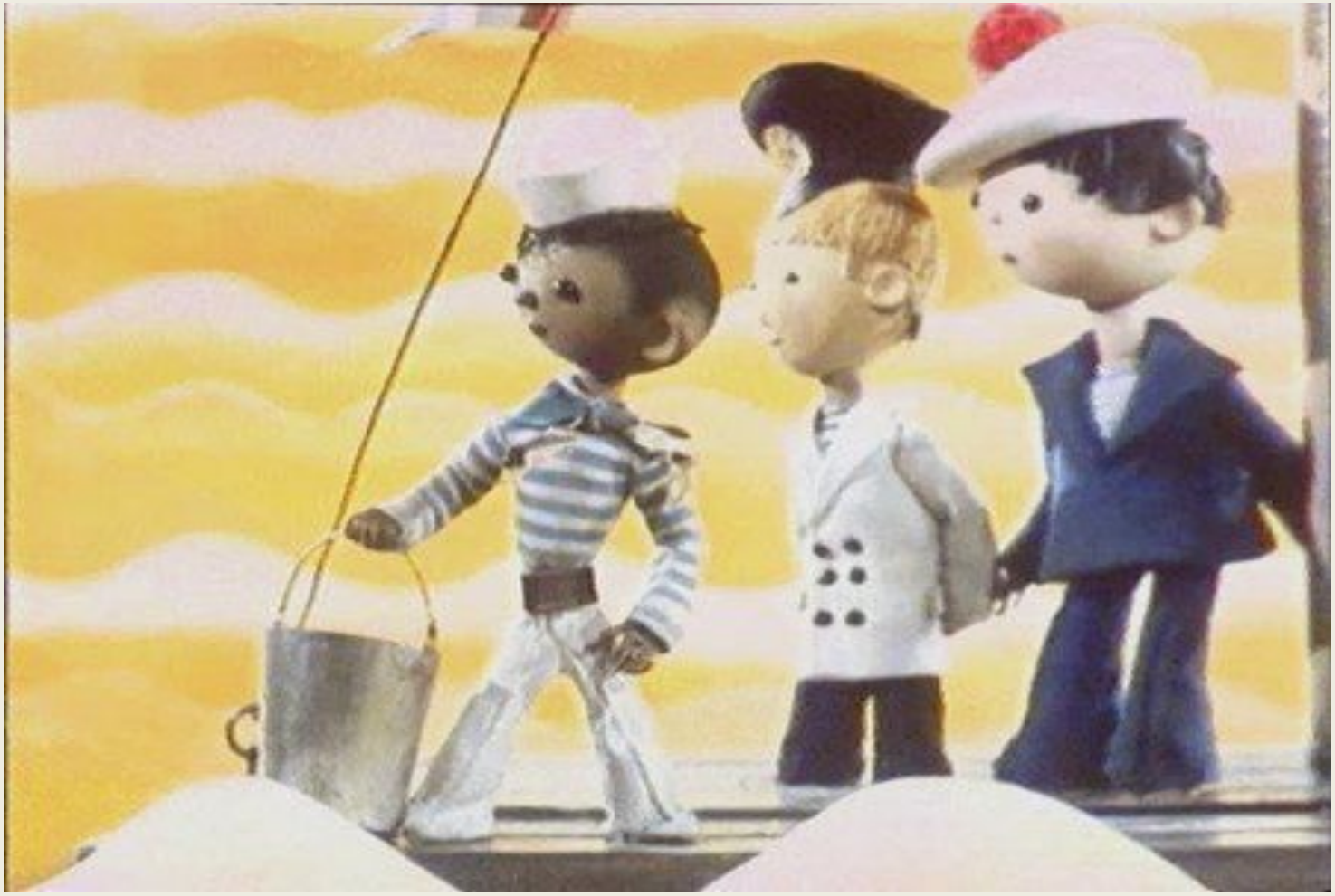

РАЗГАДАЙТЕ РЕБУСЫ

У З*О

УТРО

С З

СТРИЖ

Ж

А И 100*

АИС

П А *З

Т

ПАРИ

Ж

ПОДВЕДЕНИЕ ИТОГОВ

НАГРАЖДЕНИЕ