Математика
2 класс

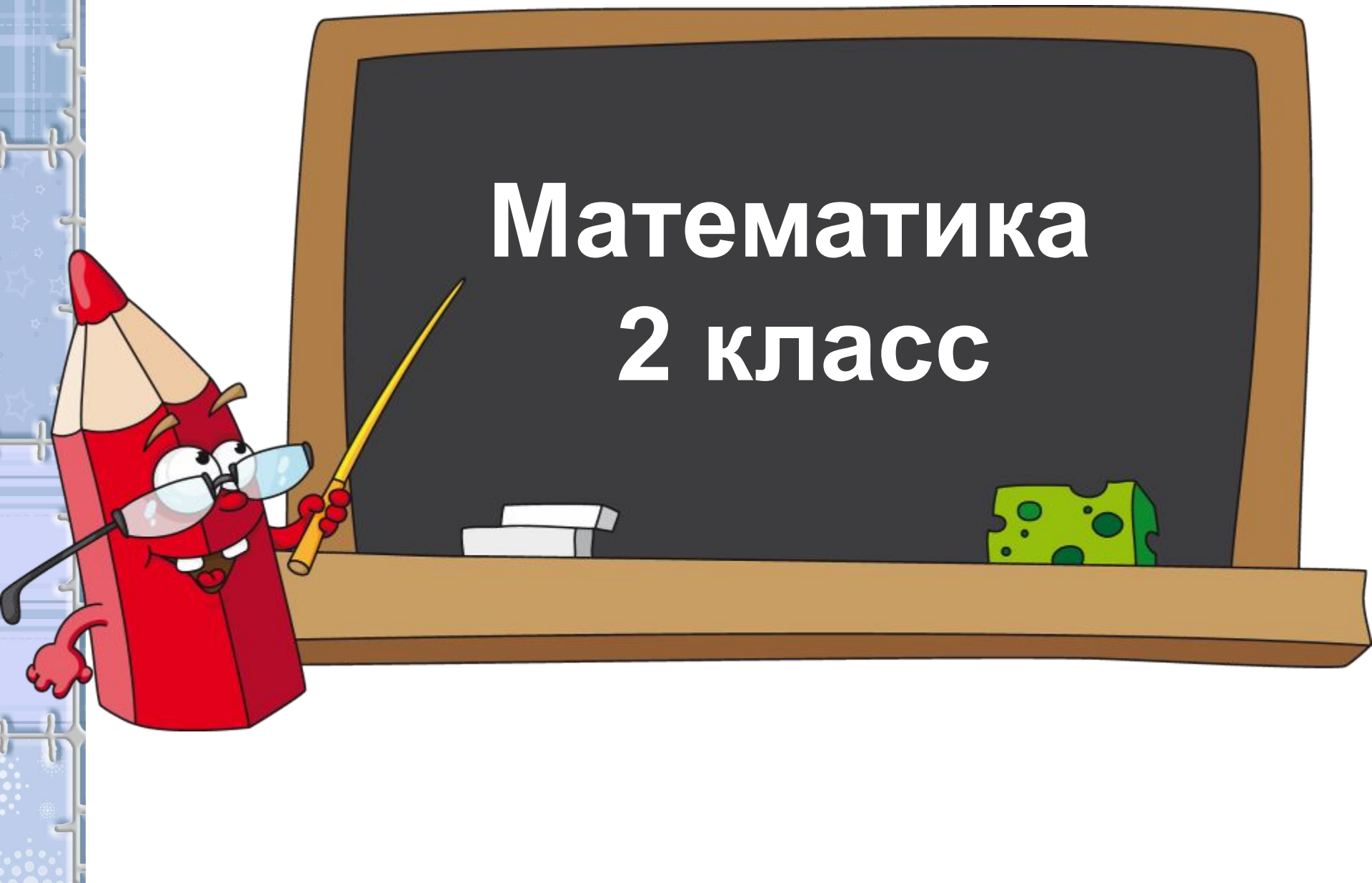

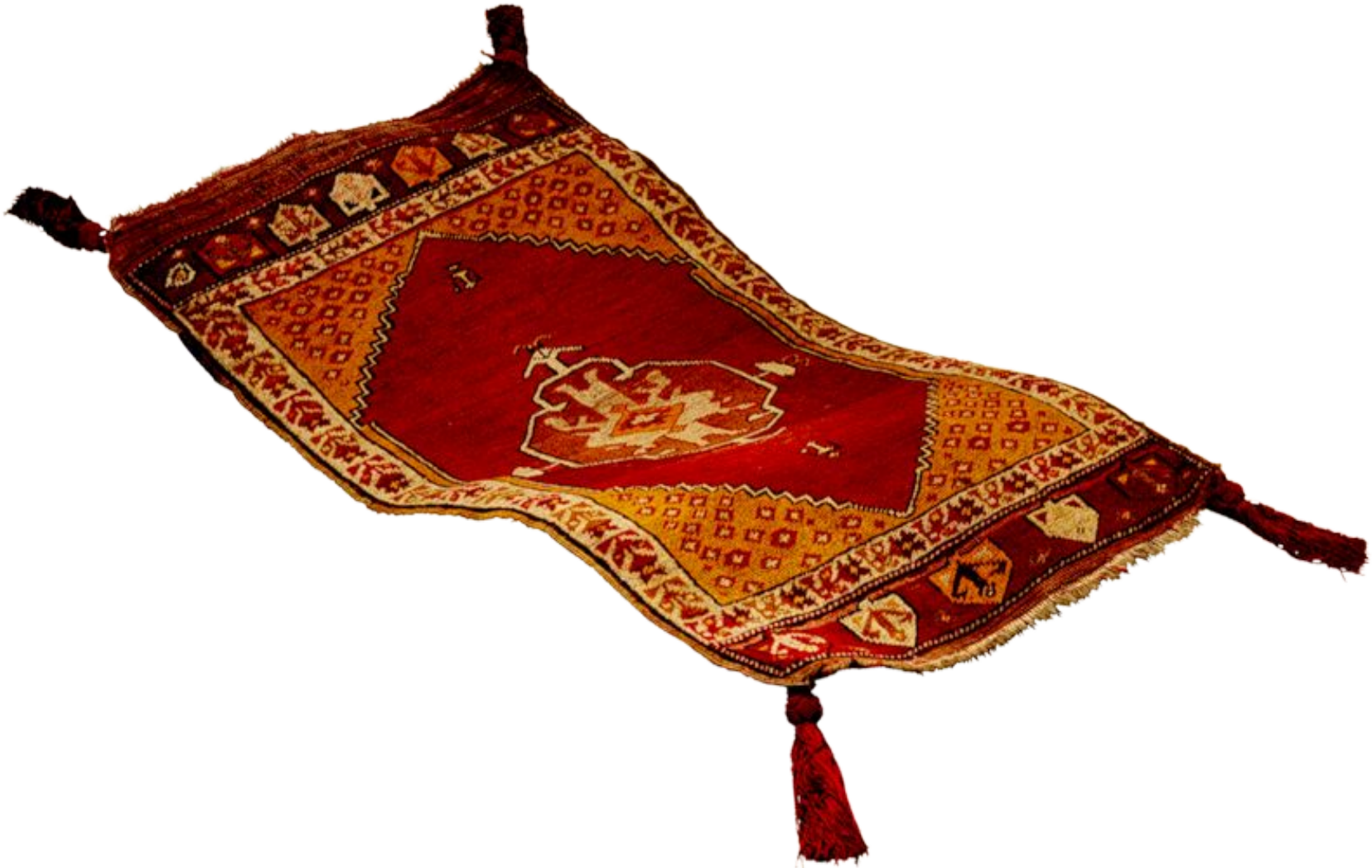

25 45 35 55 65 15

к з а к а с

с к а з к а

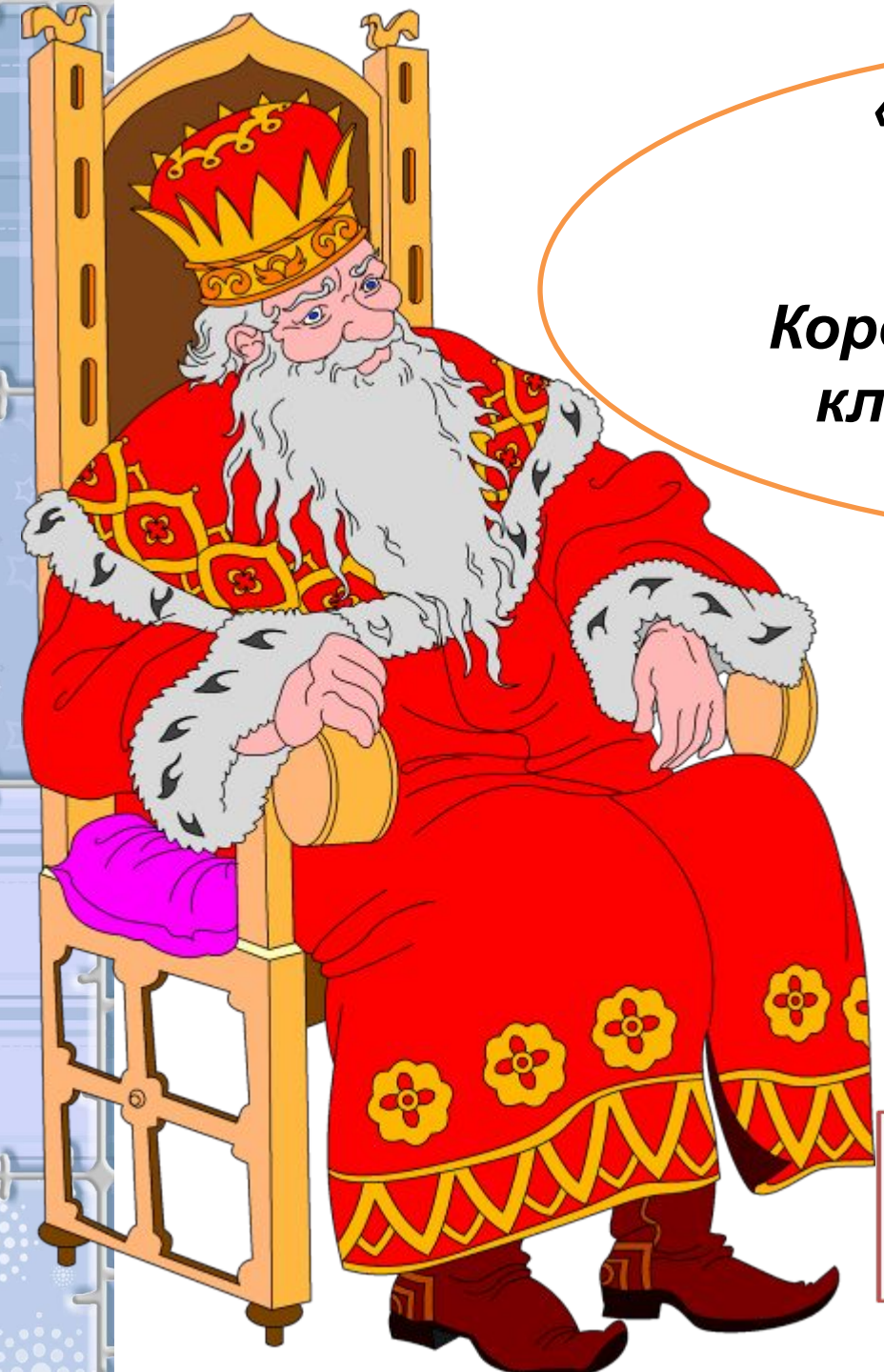

«Повелеваю в моём Сказочном Математическом Королевстве ребятам 2 Г класса выполнить мои желания!»

считать

решать

закреплять

УСТНЫЙ СЧЁТ

Прочитайте примеры, решите их

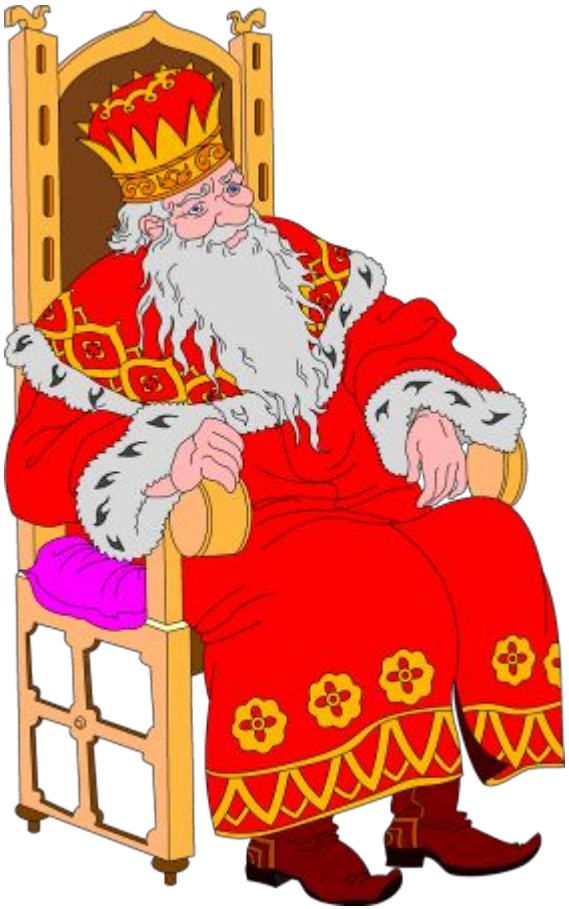

40 - (36 - 30) =

95 - (55 - 5) =

10+7=

8+10=

ИСПЫТАНИЯ

Запиши ответы:

1. На сколько надо увеличить 30, чтобы получить 70 ?
2. Число в котором 4 десятка и 8 единиц.
3. Уменьшаемое 70, вычитаемое 7. Найди разность.
4. Назови соседей числа 19.
5. После какого числа следует число 17?

40 48 63 18 и 20 16

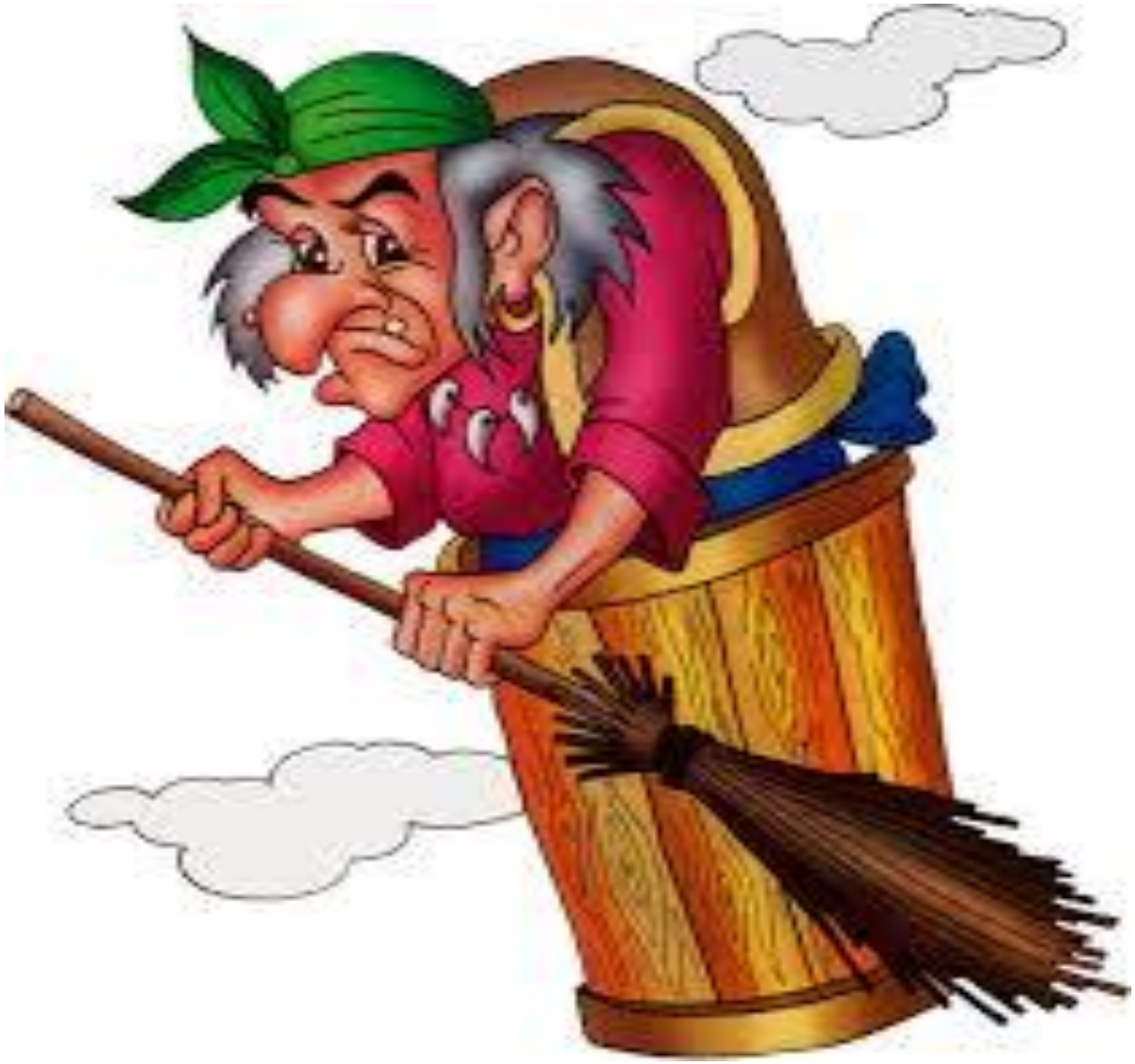

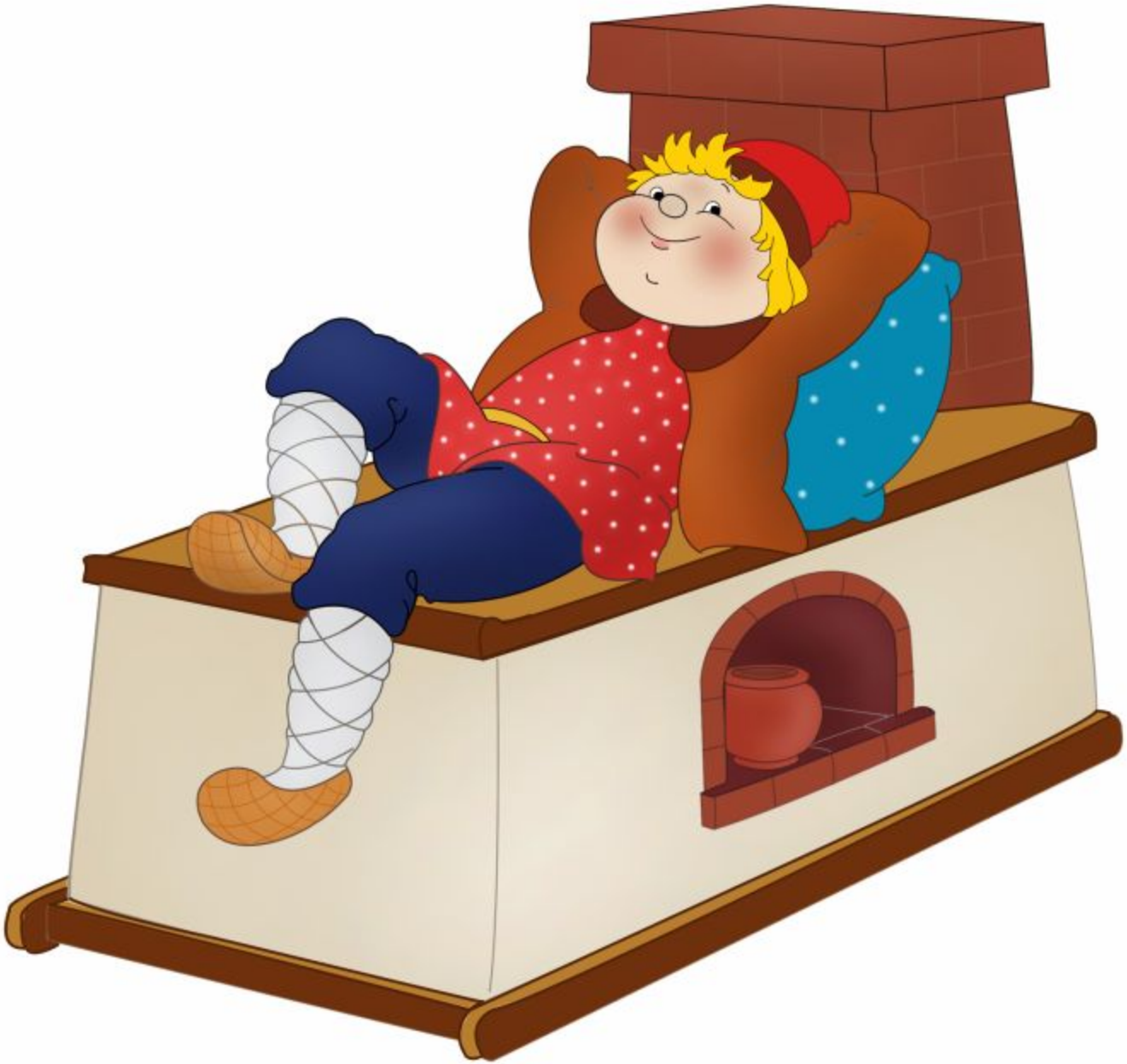

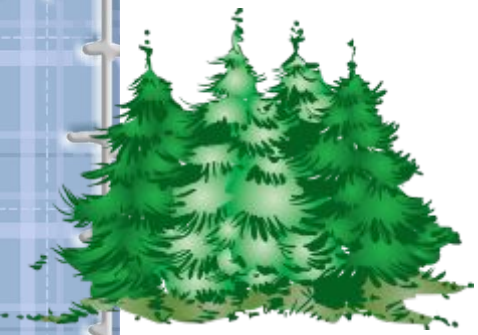

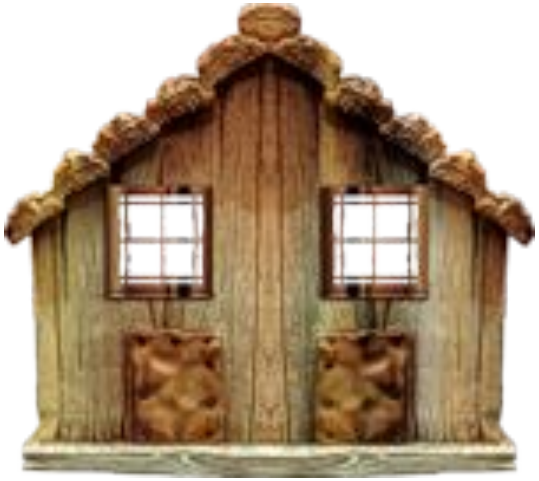

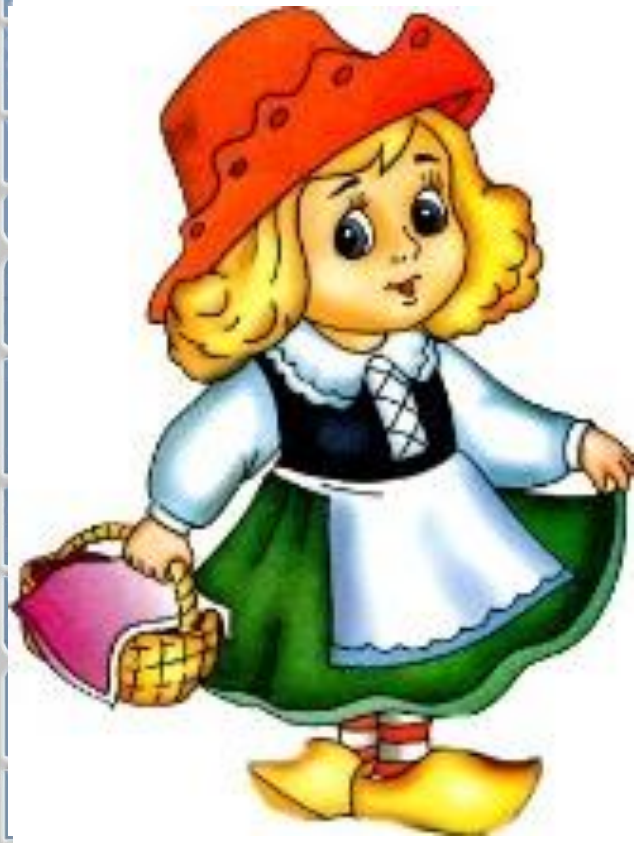

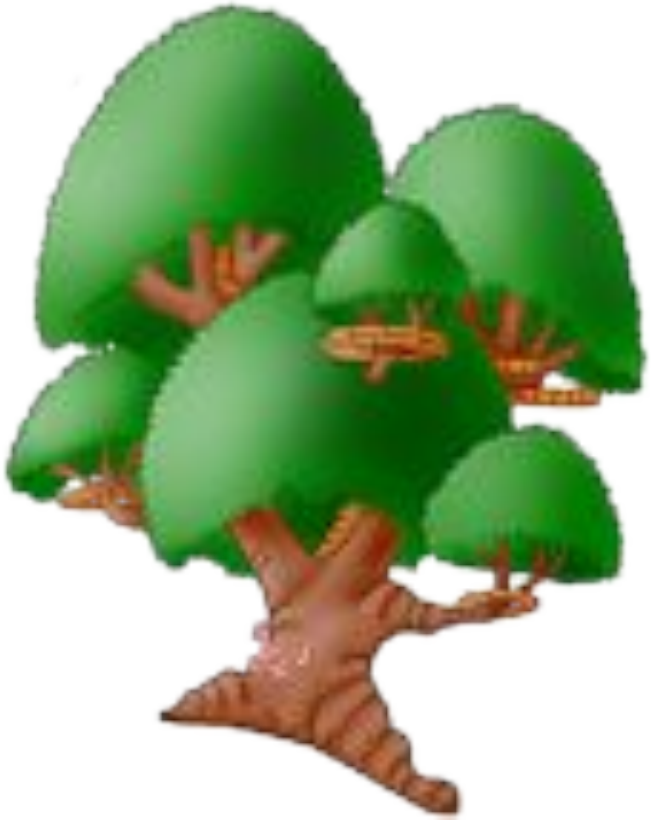

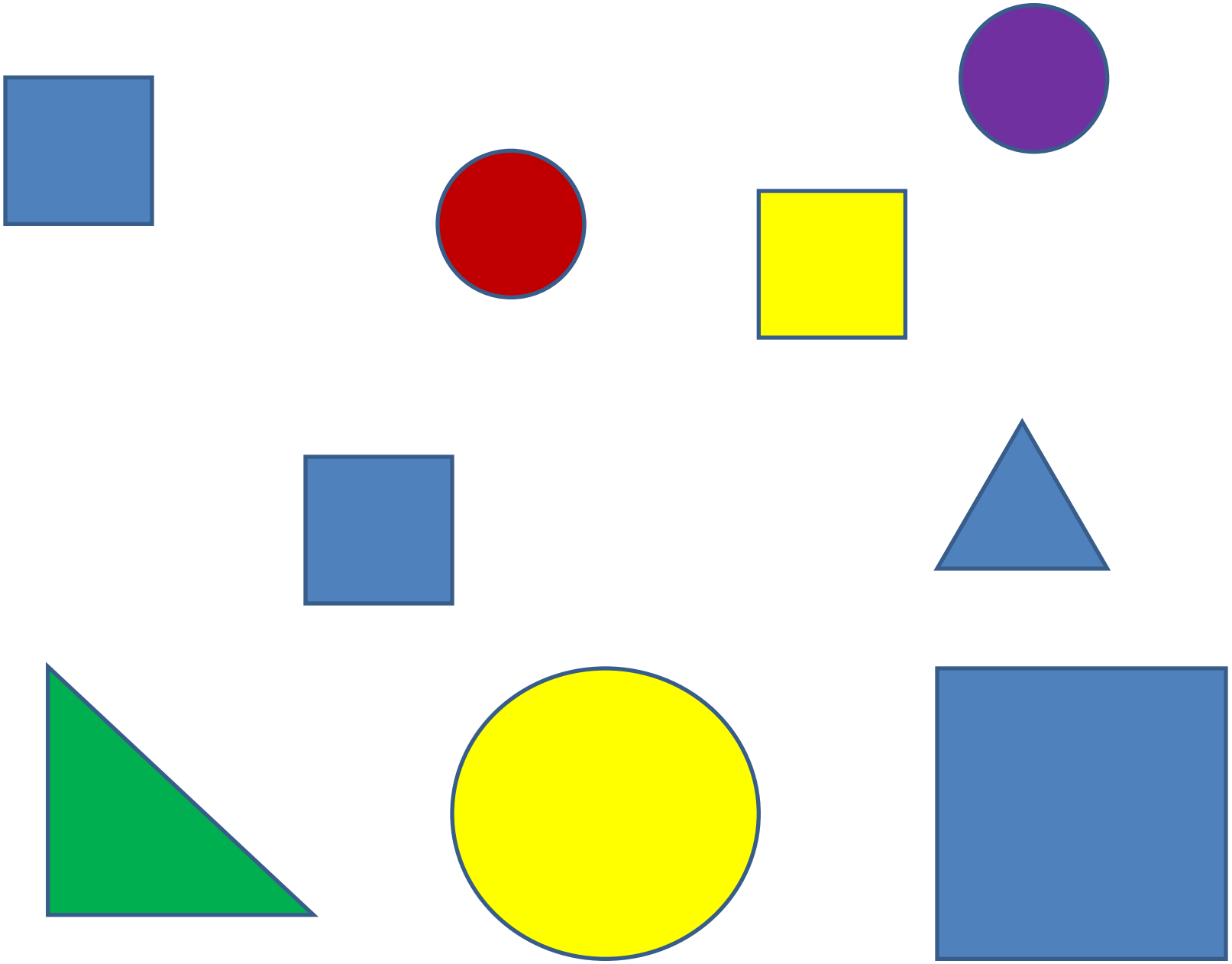

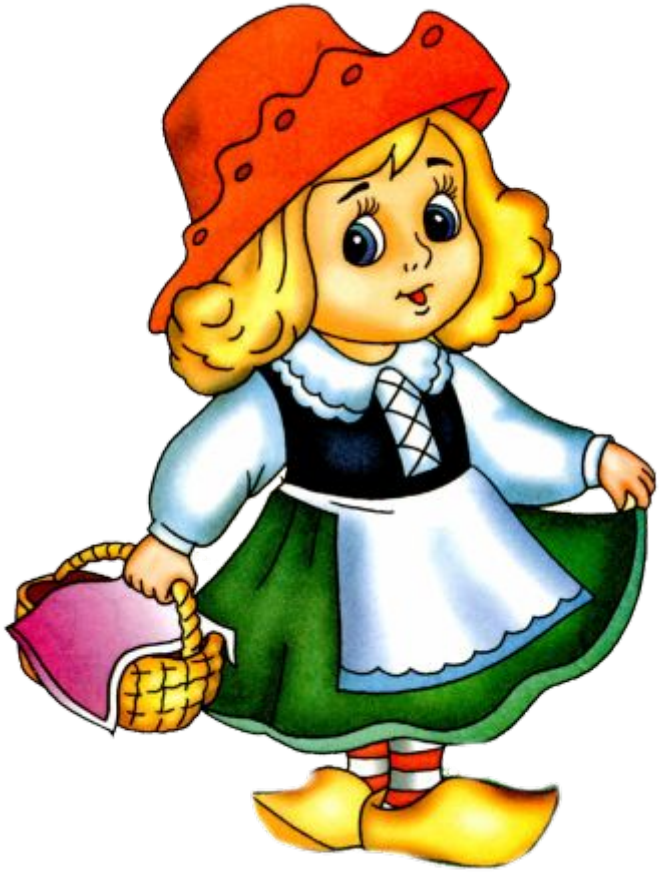

У Красной Шапочки в корзине 5 пирожков с яблоками и
4 с мясом. Сколько пирожков всего в корзине?

5 + 4 = 9 (п.)

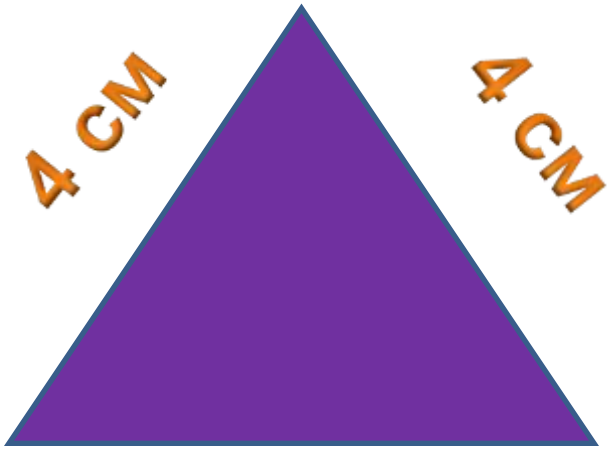

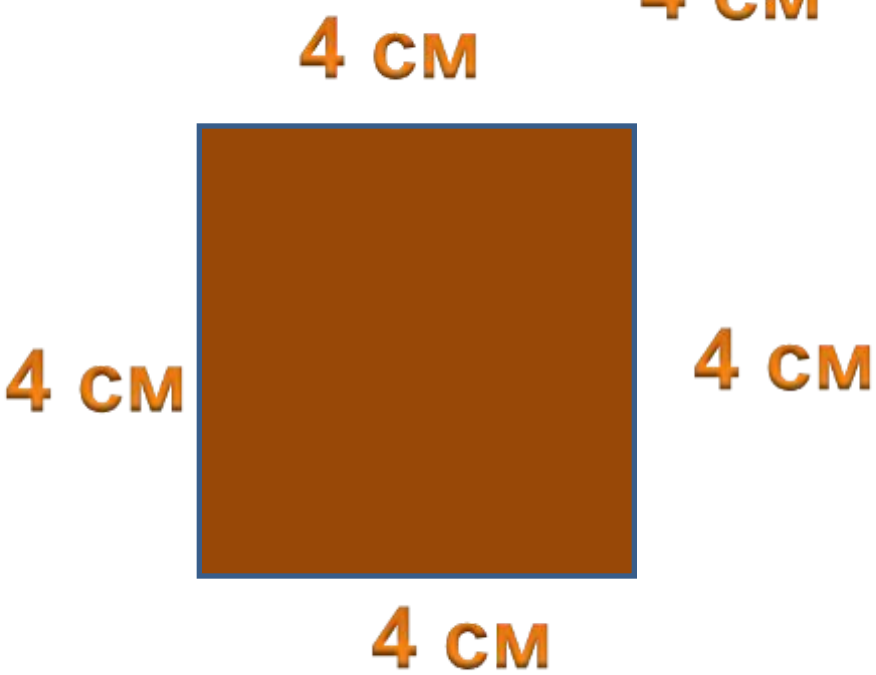

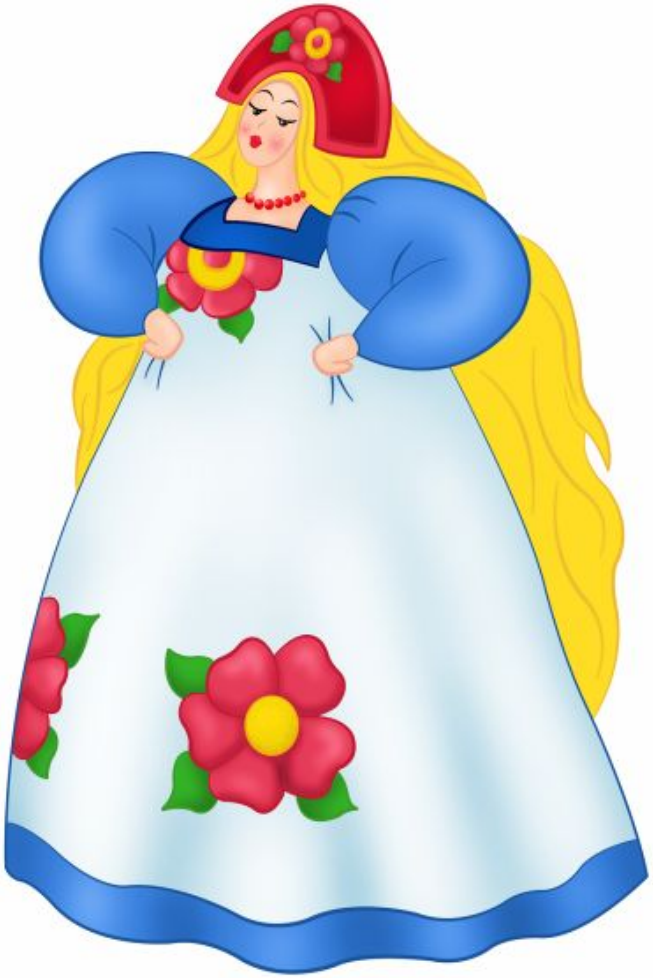

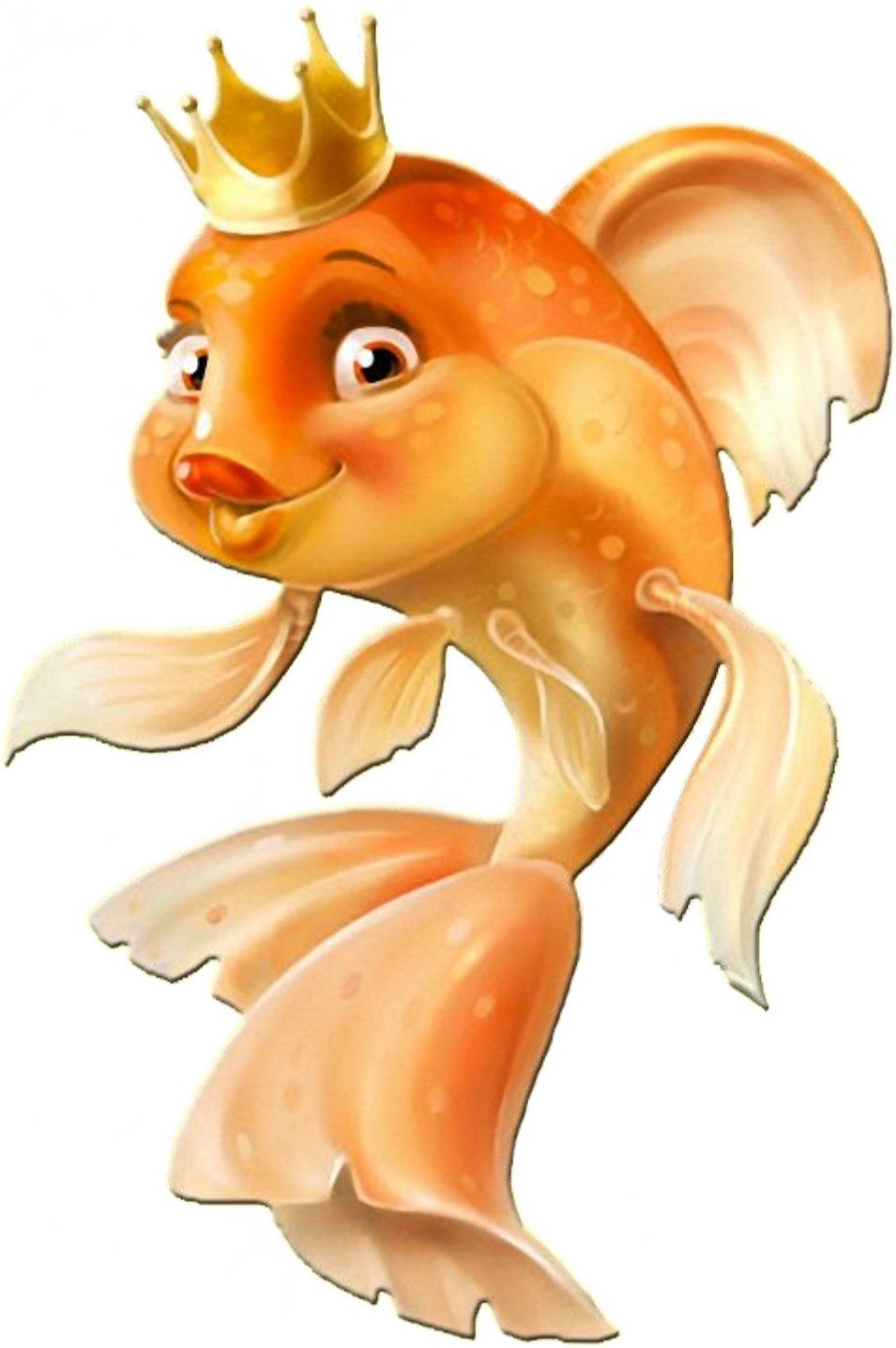

Найдите периметр геометрических фигур. Сравните их.

Молодцы!

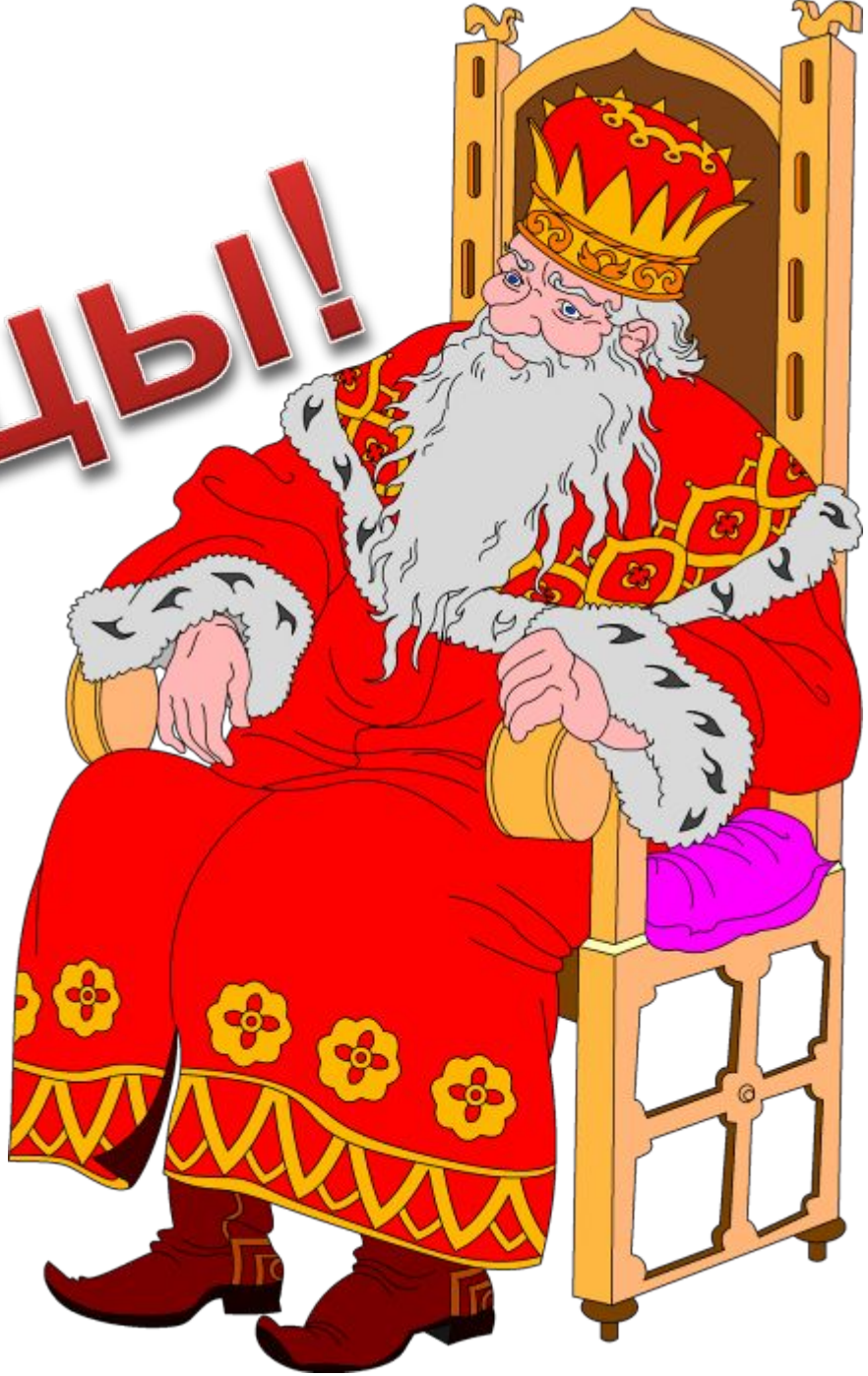