Муниципальное автономное общеобразовательное учреждение средняя общеобразовательная школа № 3 Щёлковского муниципального района Московской области

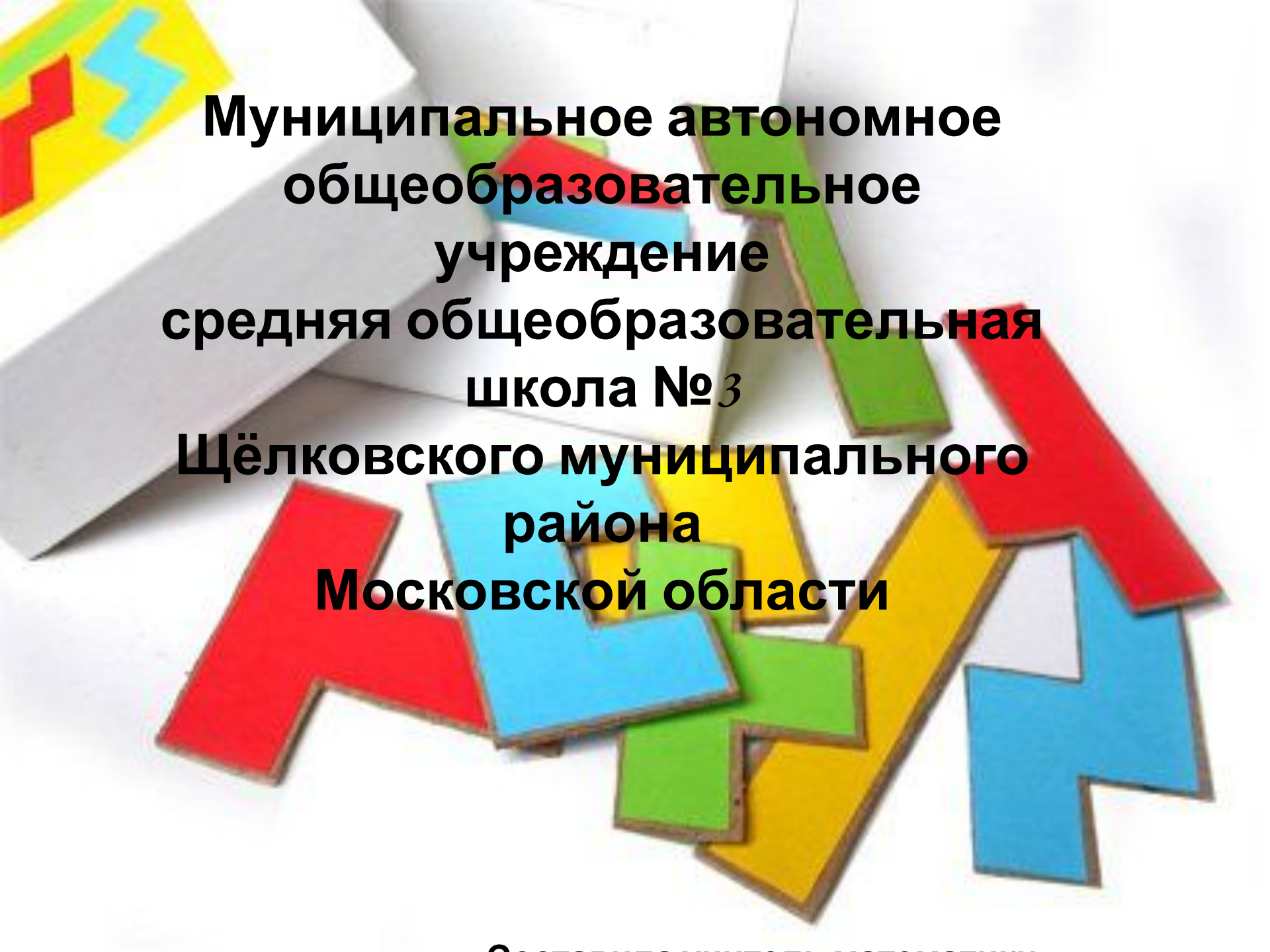

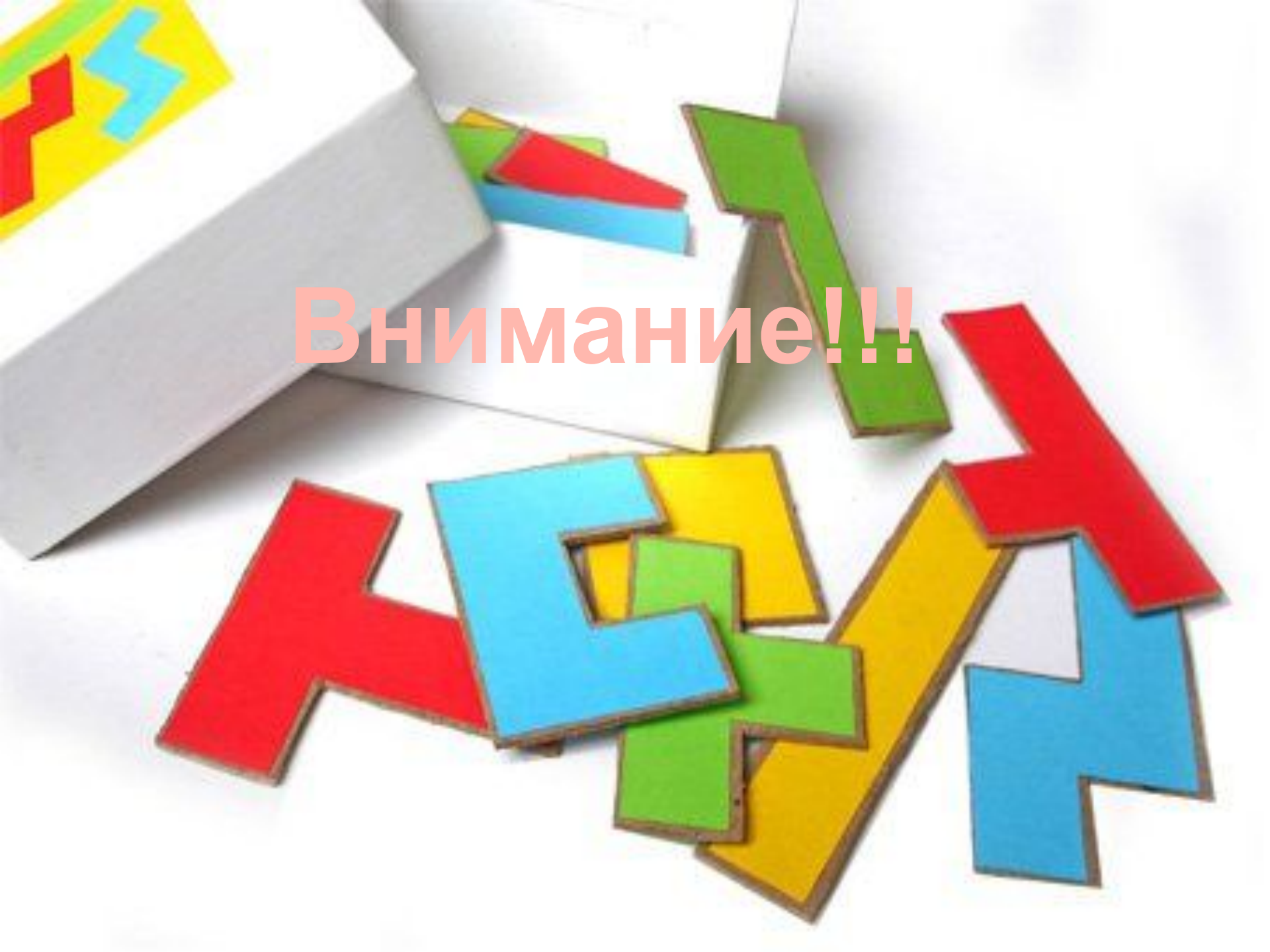
Внимание!!!

270	10	124	0	15	104	56

260 : 26	Л	150 - 26	О
69 - 13	Ь	27*10	П
95+14	Д	60 : 4	А
		472*0	Щ

	Л					
270	10	124	0	15	109	56

260 : 26	Л	150 - 26	О
69 - 13	Ь	27*10	П
95+14	Д	60 : 4	А
		472*0	Щ

	Л					Ь
270	10	124	0	15	109	56

260 : 26	Л	150 - 26	О
69 - 13	Ь	27*10	П
95+14	Д	60 : 4	А
		472*0	Щ

	Л				Д	Ь
270	10	124	0	15	109	56

260 : 26	Л	150 - 26	О
69 - 13	Ь	27*10	П
95+14	Д	60 : 4	А
		472*0	Щ

	Л	О			Д	Ь
270	10	124	0	15	109	56

260 : 26	Л	150 - 26	О
69 - 13	Ь	27*10	П
95+14	Д	60 : 4	А
		472*0	Щ

П	Л	О			Д	Ь
270	10	124	0	15	109	56

260 : 26	Л	150 - 26	О
69 - 13	Ь	27*10	П
95+14	Д	60 : 4	А
		472*0	Щ

П	Л	О		А	Д	Ь
270	10	124	0	15	109	56

260 : 26	Л	150 - 26	О
69 - 13	Ь	27*10	П
95+14	Д	60 : 4	А
		472*0	Щ

П	Л	О	Щ	А	Д	Ь
270	10	124	0	15	109	56

260 : 26	Л	150 - 26	О
69 - 13	Ь	27*10	П
95+14	Д	60 : 4	А
		472*0	Щ

Площадь.

Формула площади прямоугольника и квадрата.

Историческая справка!

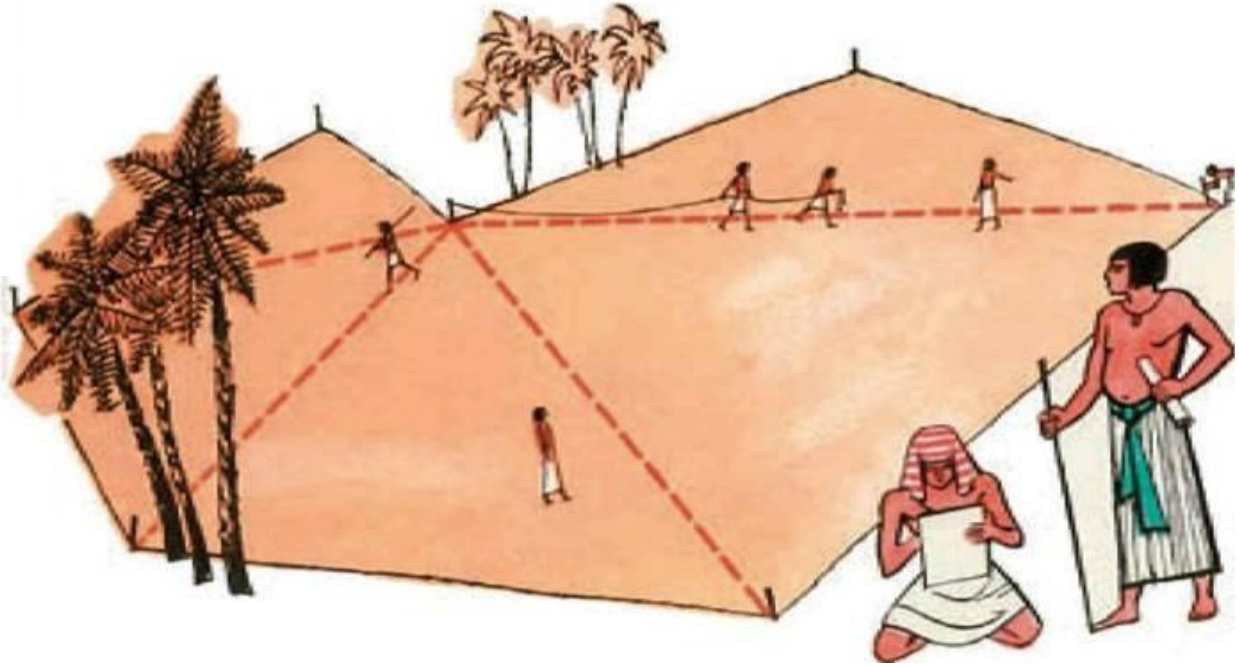

- Площадью называется величина, характеризующая размер геометрической фигуры.

Найдите площадь фигуры, если 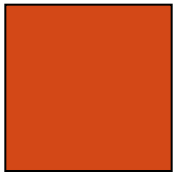 - 1 кв.см

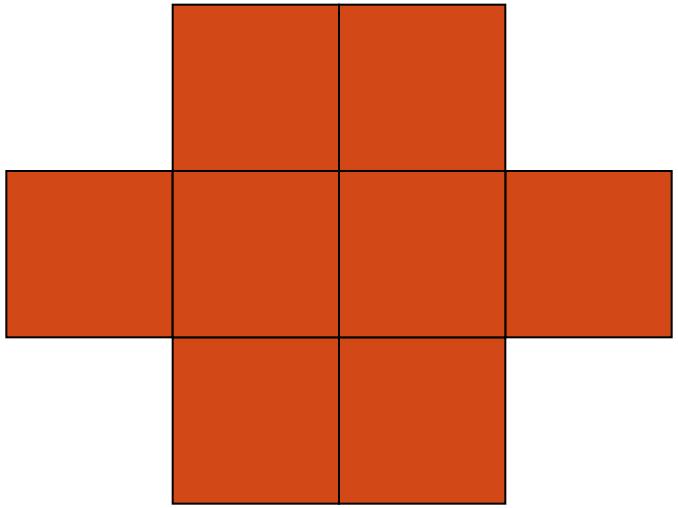

8 см^2

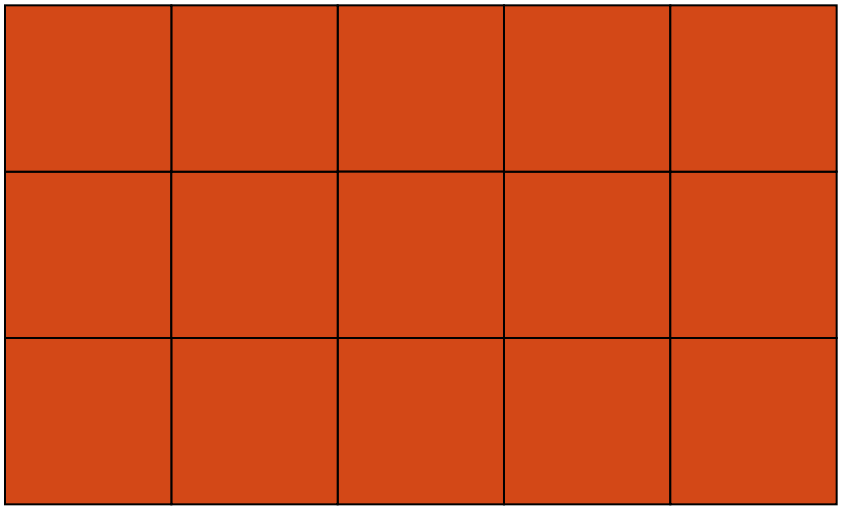

5 см · 3 см = 15 см^2

15 см^2

S – площадь прямоугольника

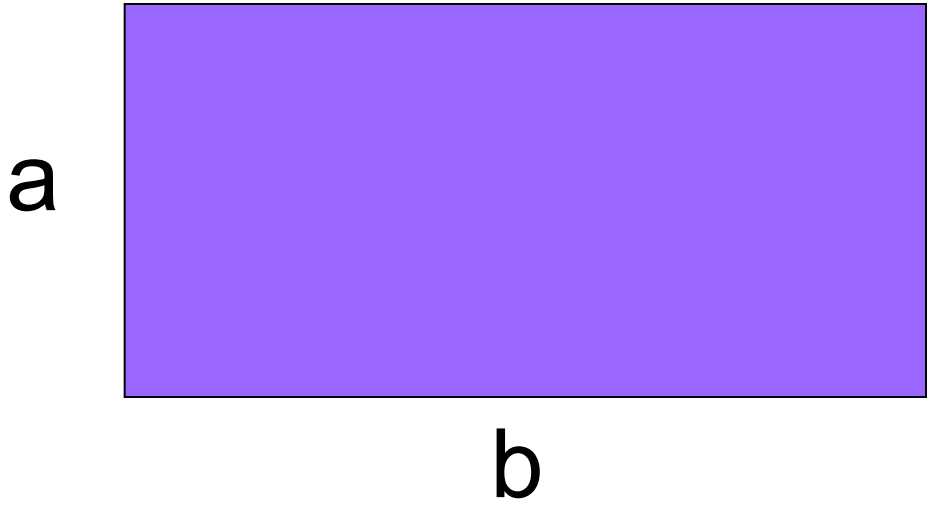

$$S = a \cdot b$$

№1.

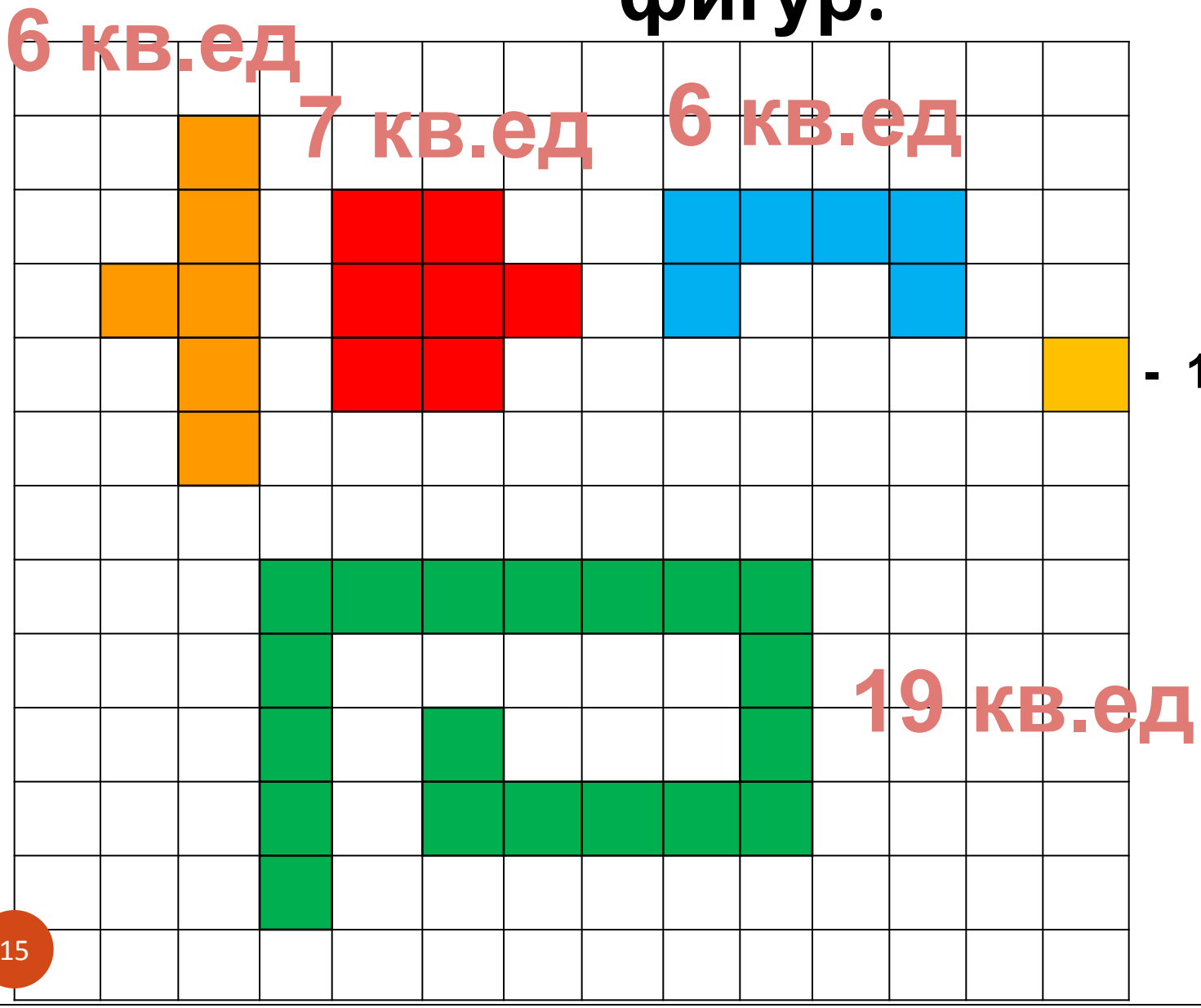

Найдите площадь закрашенных фигур:

- 1 кв. единица

№2.

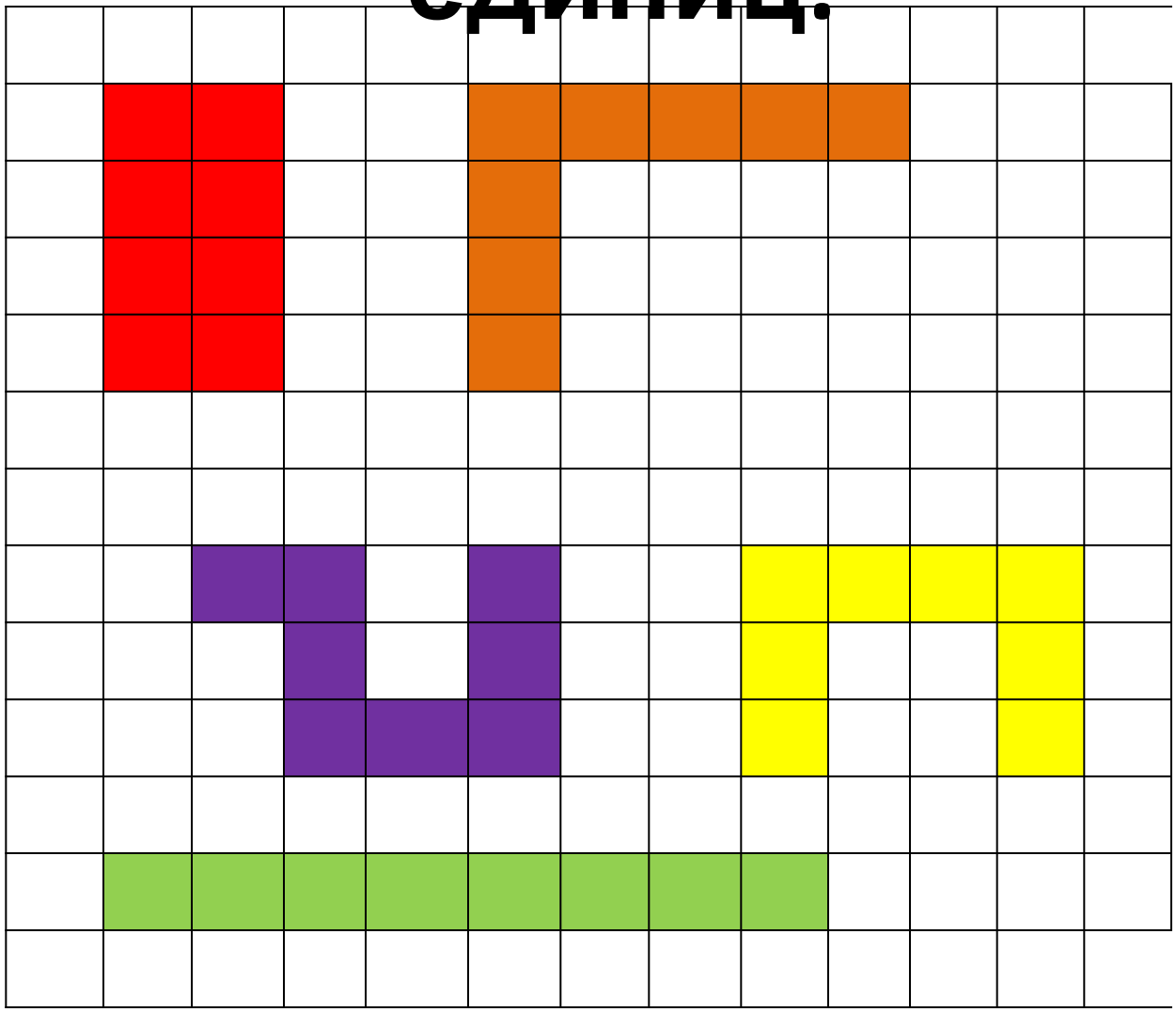

Нарисуйте три разные фигуры площадью 8 кв. единиц.

№2. Нарисуйте три разные фигуры площадью 8 кв. единиц.

№3.

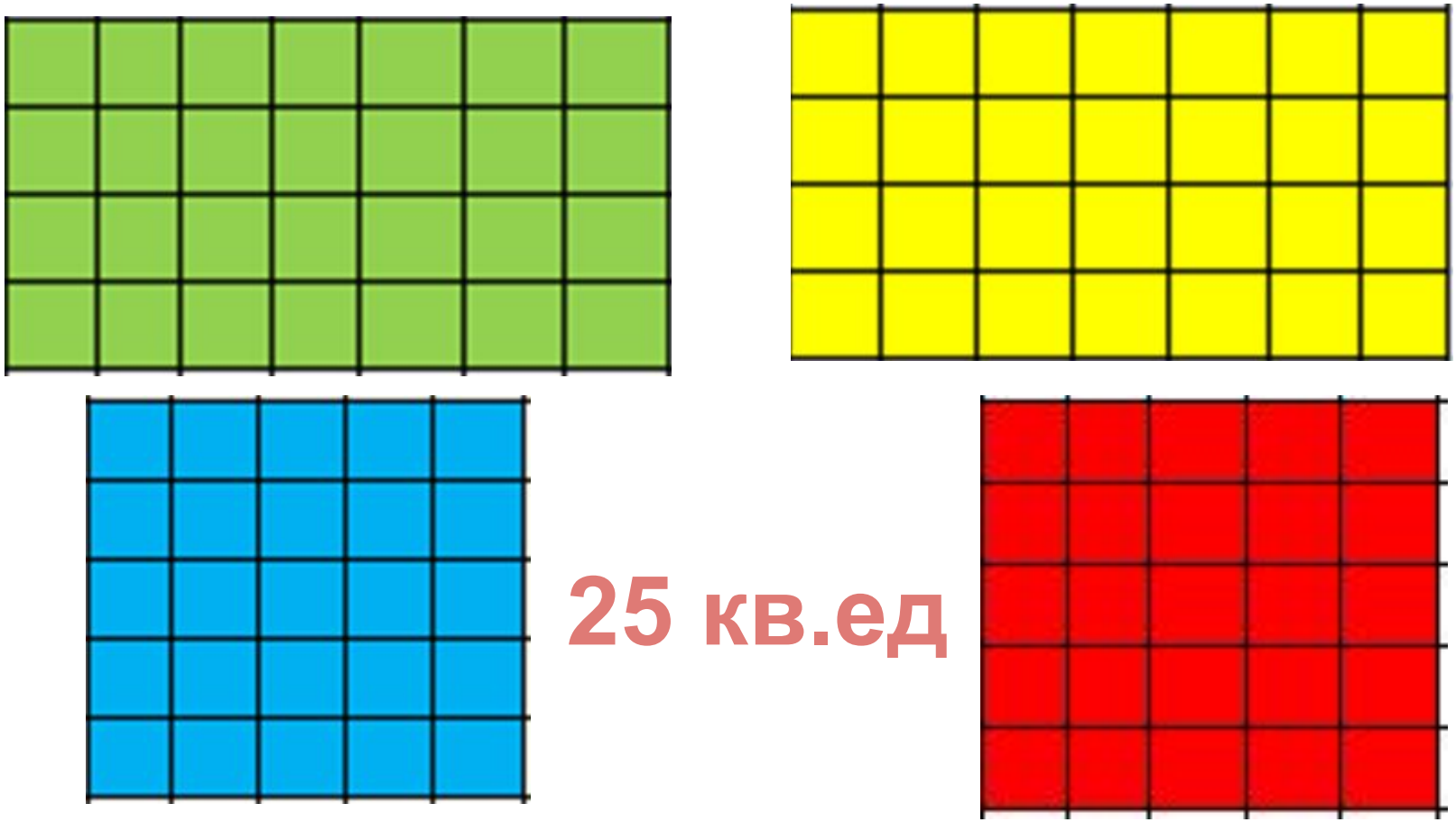

Конверт №1.

Задание: Найти среди предложенных фигур равные.

28 кв.ед

25 кв.ед

Равные фигуры

1

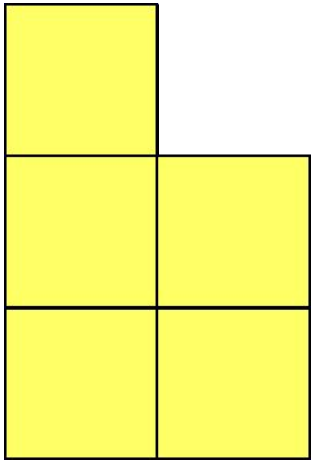

2

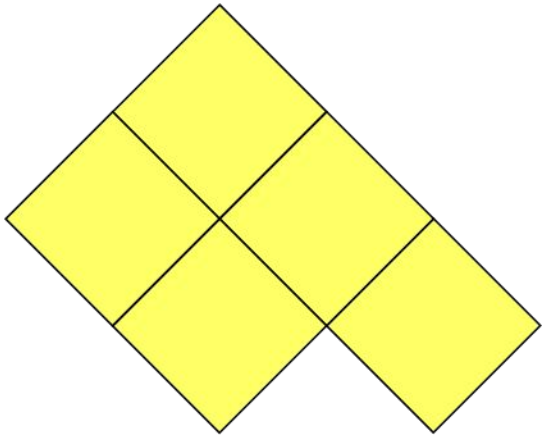

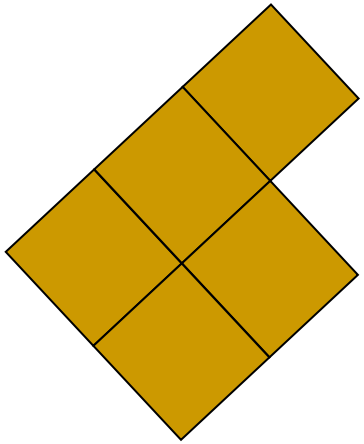

3

Две геометрические фигуры называются равными, если их можно совместить наложением.

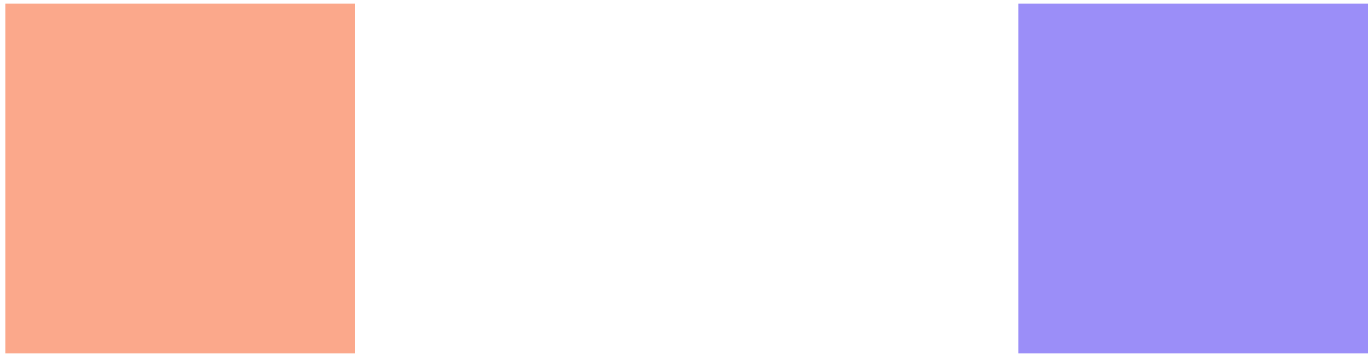

Две геометрические фигуры называются равными, если их можно совместить наложением.

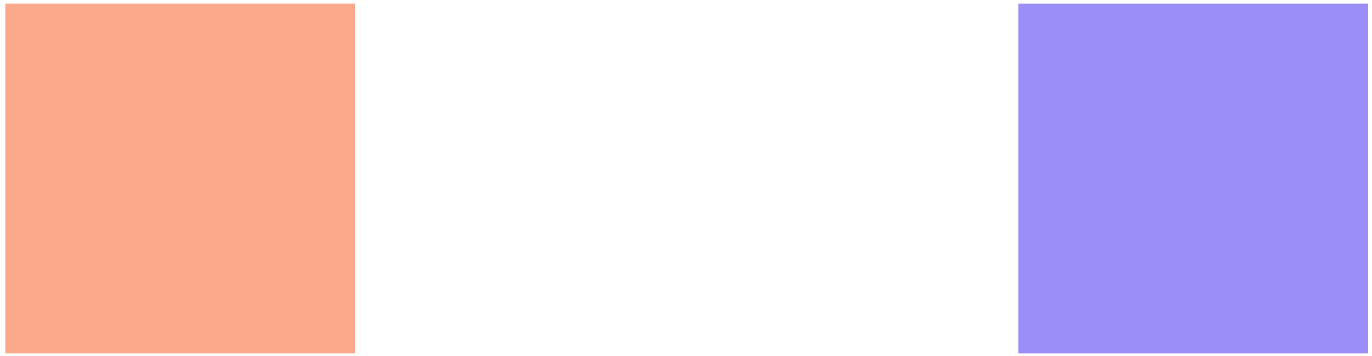

№4.

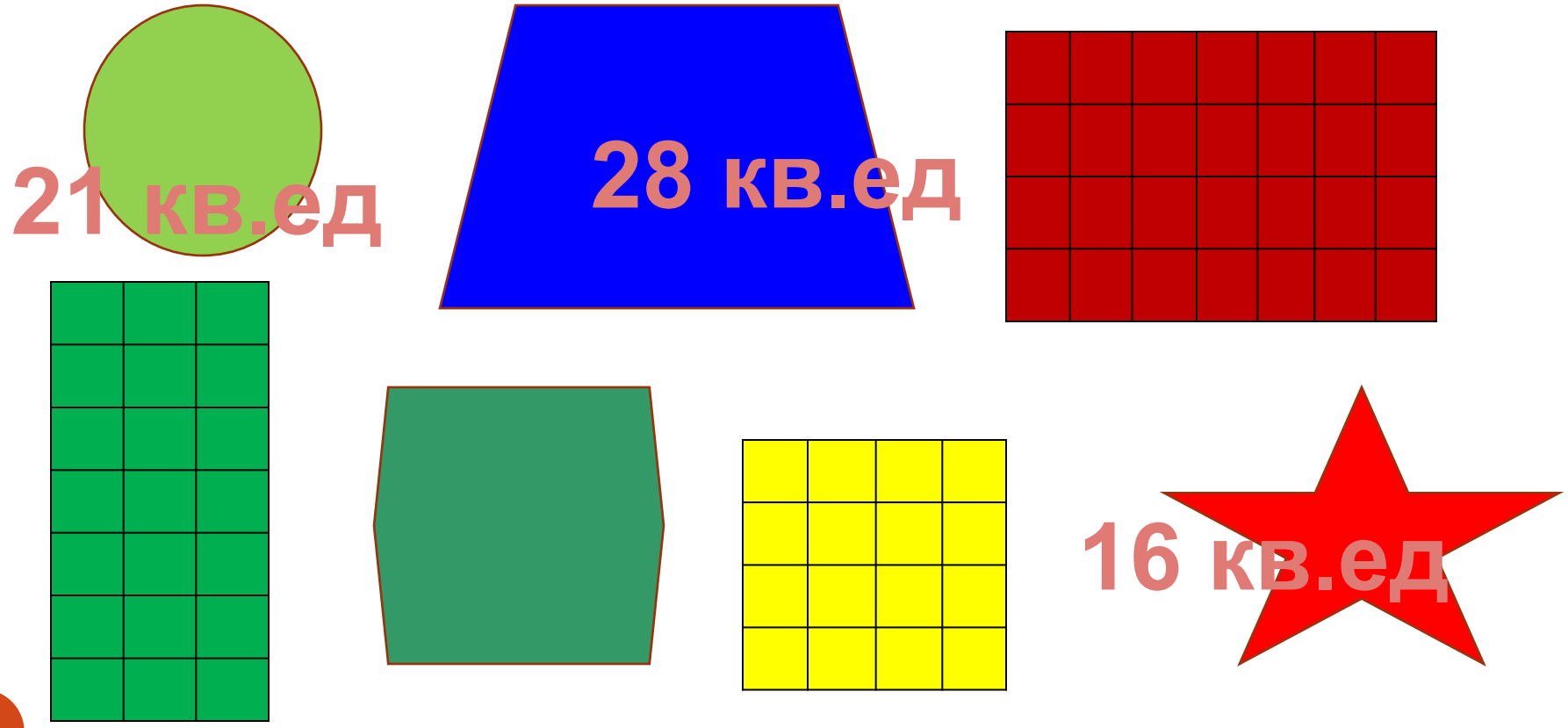

Конверт №2

Площадь квадрата

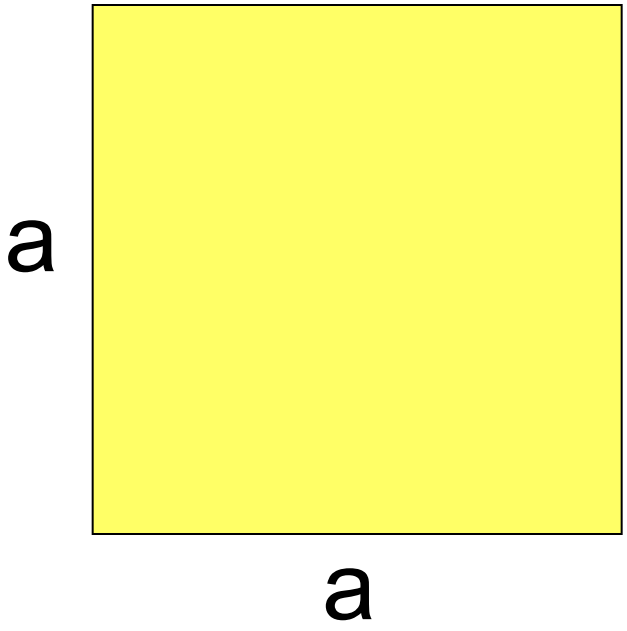

$$S = a \cdot a$$

$$\boxed{S = a^2}$$

нарисованных прямоугольников.

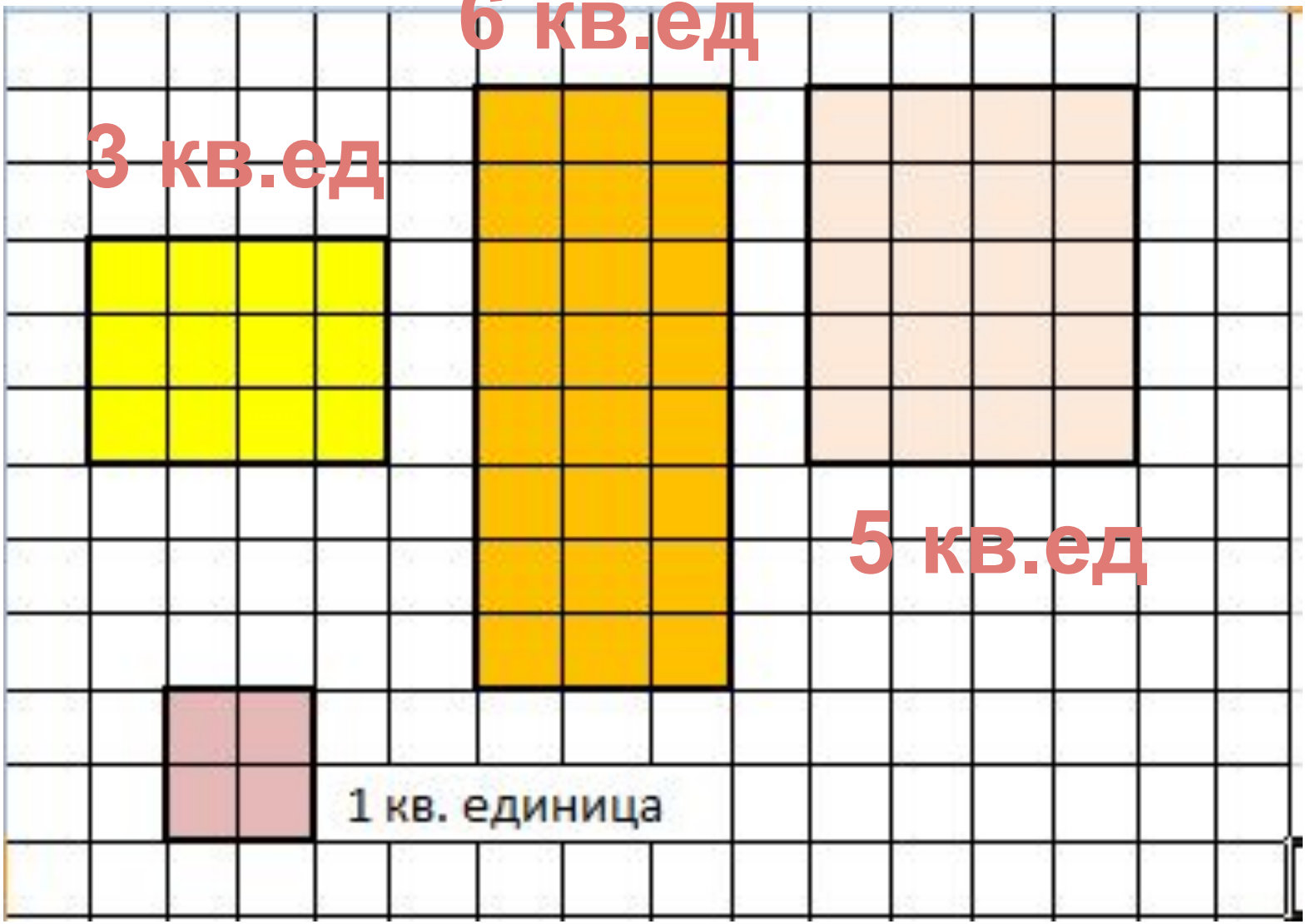

№4.

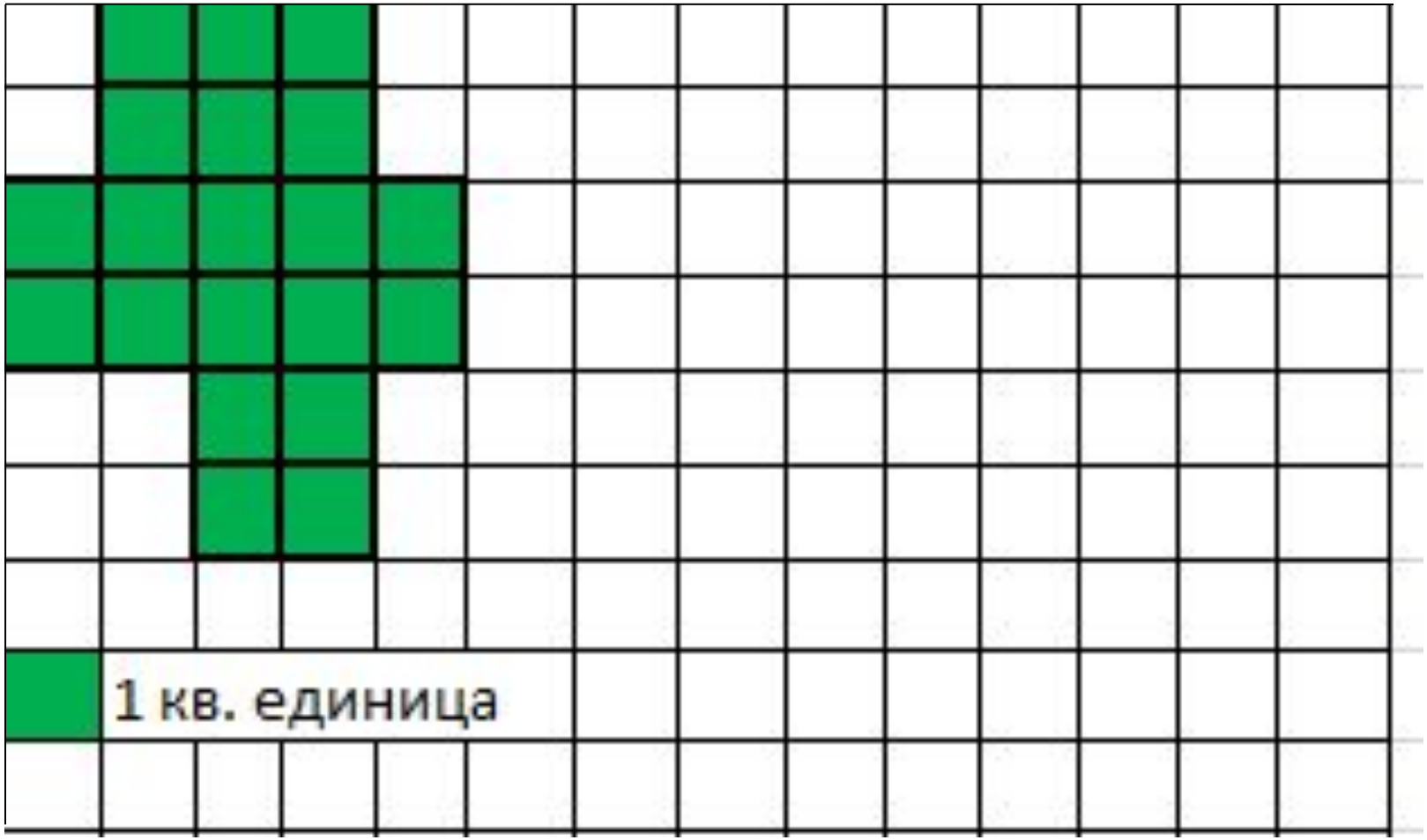

Нарисуйте фигуру той же площади, что и фигура на рисунке, но другой формы.

Зарядка для глаз

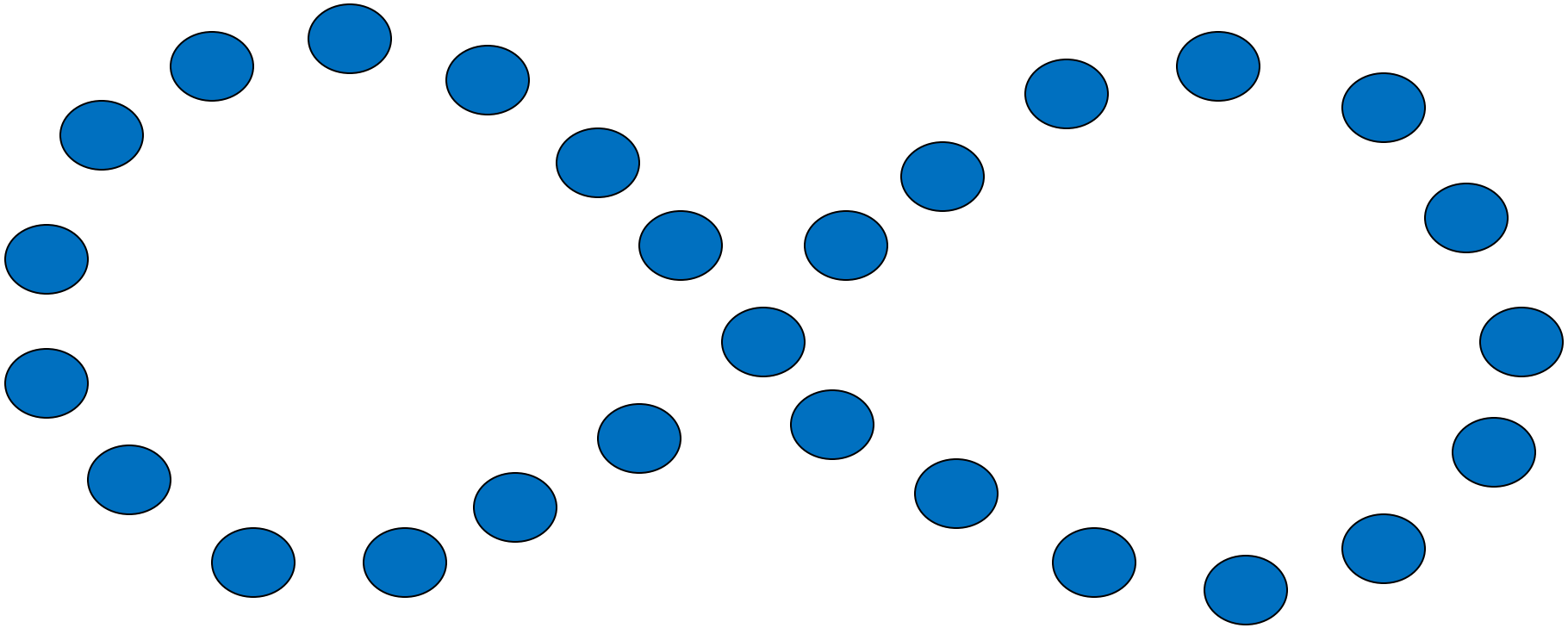

Зарядка для глаз

№6.

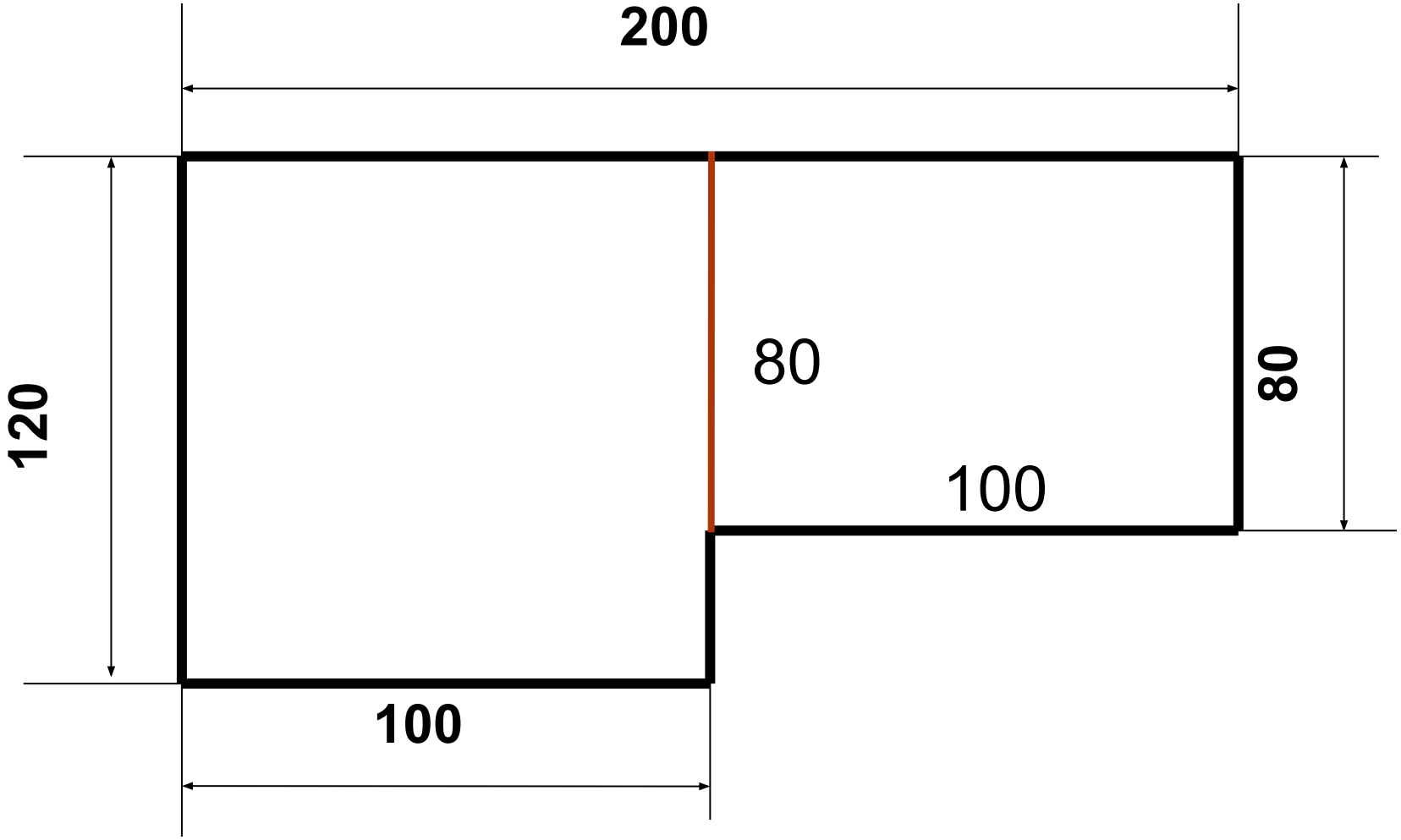

Найдите площадь участка, план которого изображен на рисунке (размеры указаны в метрах).

Итог урока

- О каких геометрических фигурах шел разговор на уроке?
- Что нужно знать, чтобы найти площади прямоугольника, квадрата?
- Пригодятся ли вам в жизни полученные знания? Где?
- Что на уроке было самым сложным, простым?

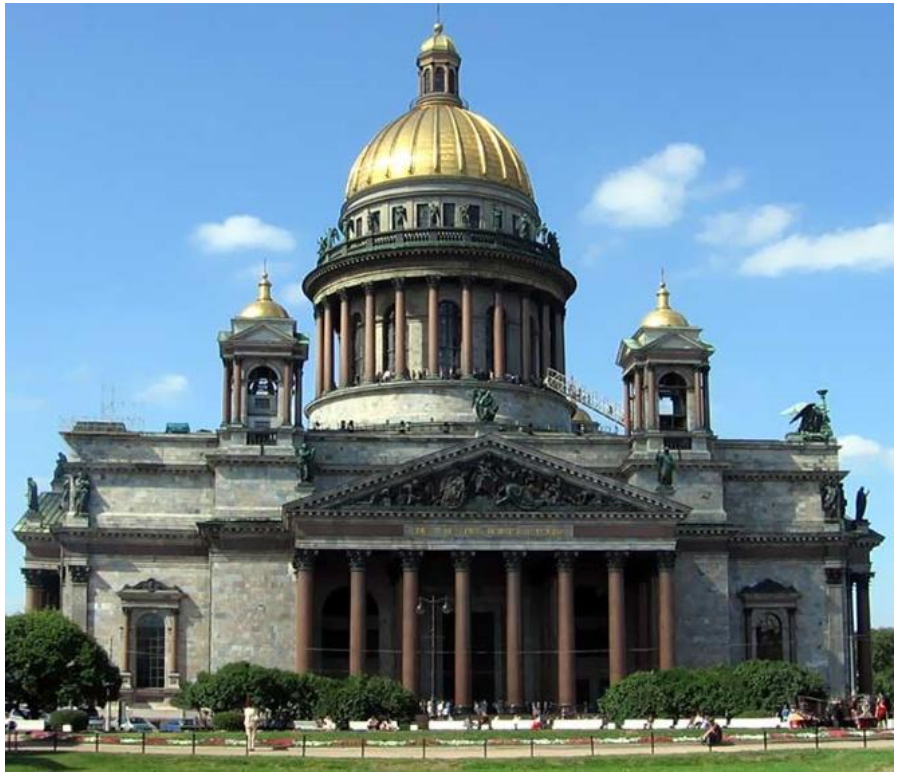

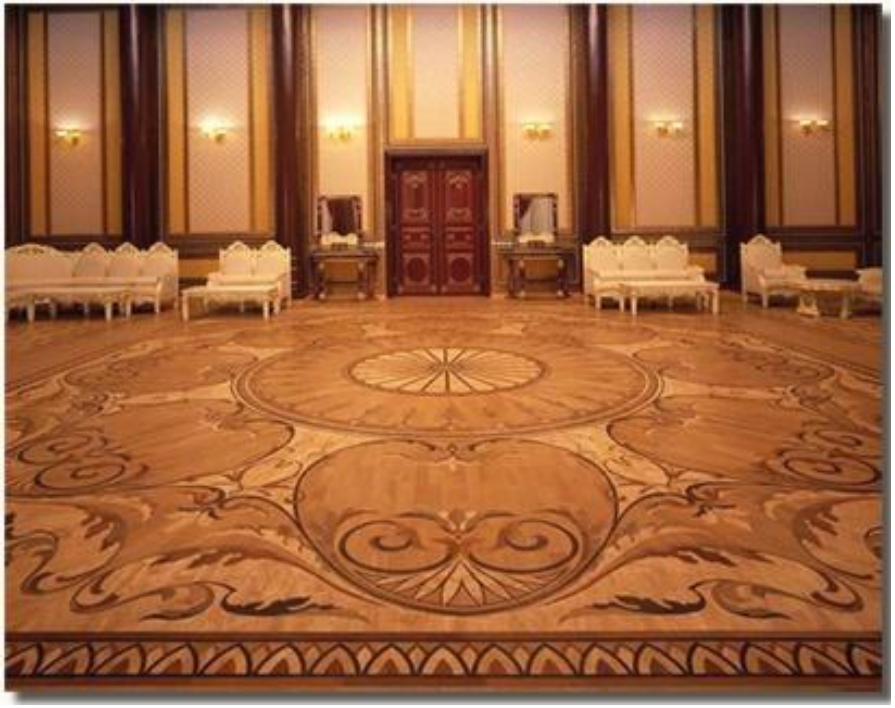

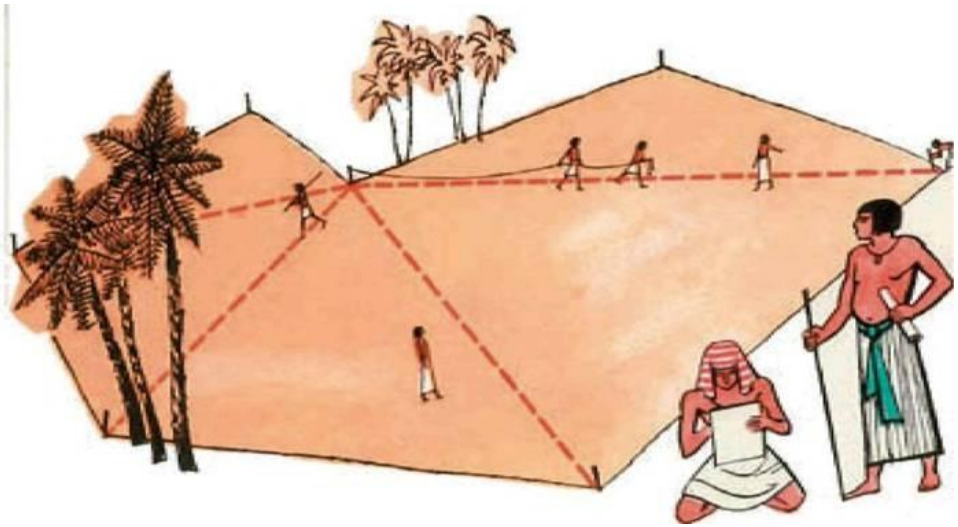

Рефлексия:
обведи в кружок смайлик, соответствующий твоему настроению после урока.

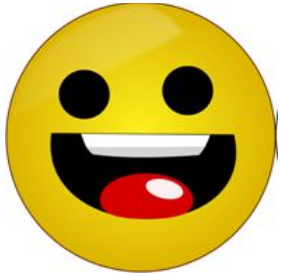
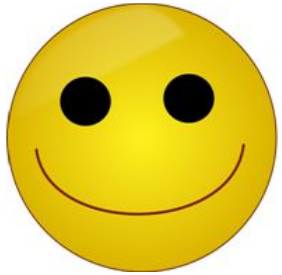
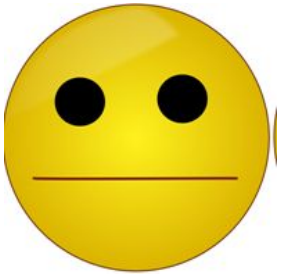
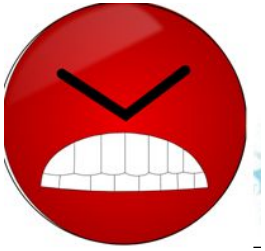

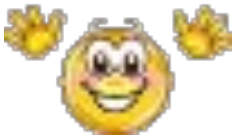

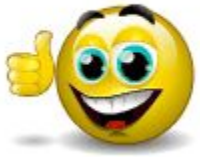

Спасибо за активную работу на уроке!!!

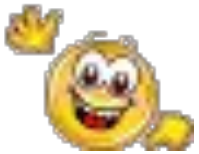

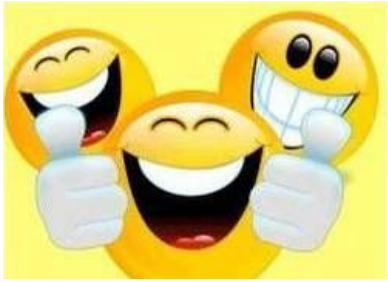

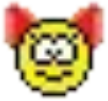