Математика

Тема: «Прибавление суммы к числу»

3 класс УМК

« Перспектива»

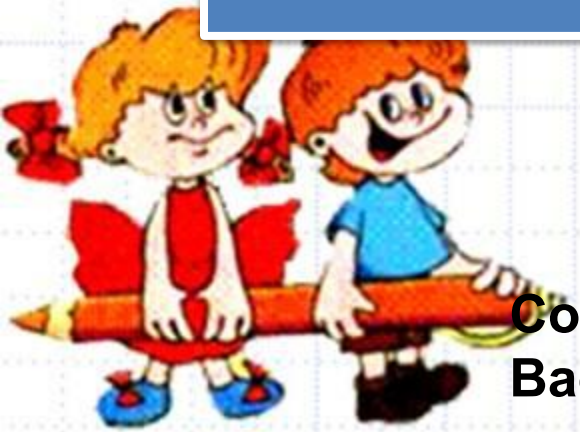

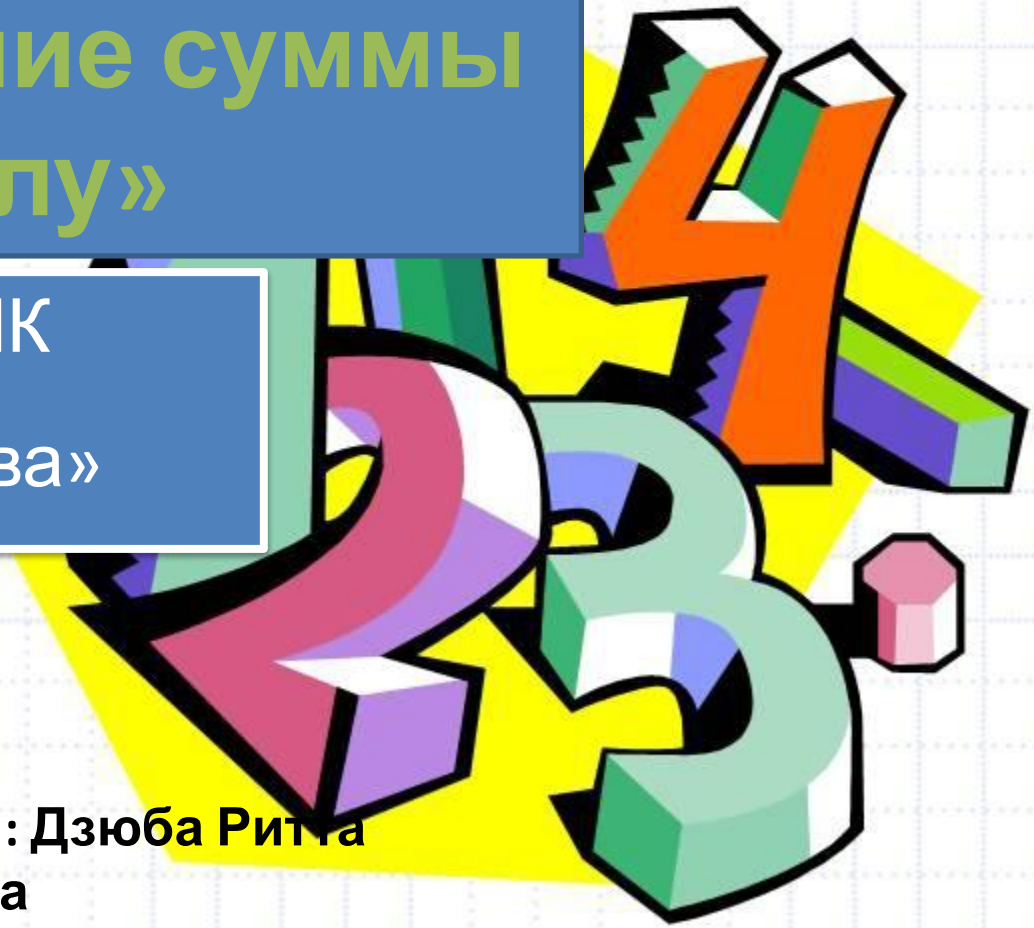

Составила : Дзюба Ритта Васильевна

учитель начальных

МАТЕМАТИЧЕСКИЙ ДИКТАНТ.

«ПРАВИЛЬНО, НЕТ» (+, -)

1. 1 дм – это 10 см +
2. 12 см = 2 дм 1 см -
3. 3 дм < 29 см -
4. 8 см > 1 дм -
5. 5 дм 7 см = 57 см +
6. 20 дм – 5 см = 15 см -
7. 86 см < 9 дм +
8. 1 м = 100 см +
9. 1 м< 10 дм -
10.

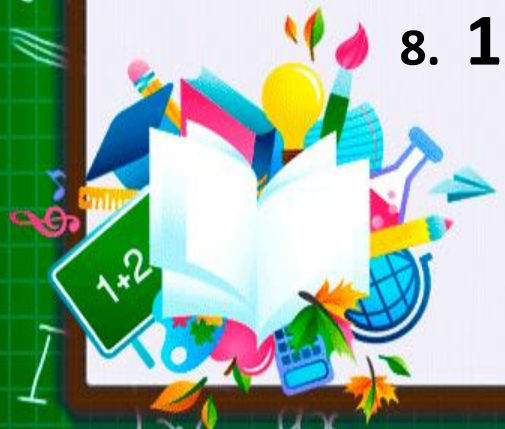

1 м – 50 см = 5 дм +

Составь и реши задачи.

I - 20 кг
II - ? в 5 раз >

I - 20 кг
II - ? на 5 раз <

I - 20 кг
II - ? в 5 раз <

I - 20 кг
II - ? на 5 раз >

Как увеличить (уменьшить) число на несколько единиц?

Увеличить на +
Уменьшить на -

Как увеличить (уменьшить) число в несколько раз?

Увеличить в *
Уменьшить в :

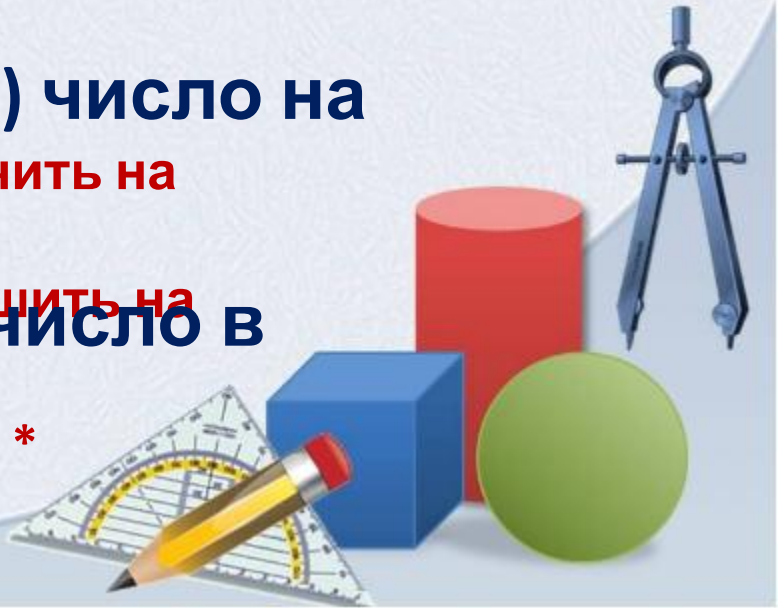

1. Вычисли удобным способом.

(работа в паре)

1 ряд	2 ряд	3 ряд
33 + 17 + 9 **59**	18 + 63 + 7 **88**	65 + 14 + 5 **84**
37 + 15 + 13 **65**	51 + 9 + 18 **78**	42 + 11 + 29 **82**
16 + 9 + 41 **29**	18 + 9 + 21 **48**	22 + 17 + 18 **57**
37 + 8 + 13 **58**	36 + 8 + 14 **58**	45 + 5 + 11 **61**

Вы

Решать задачи с тремя слагаемыми.

Пр

уроке?

2.

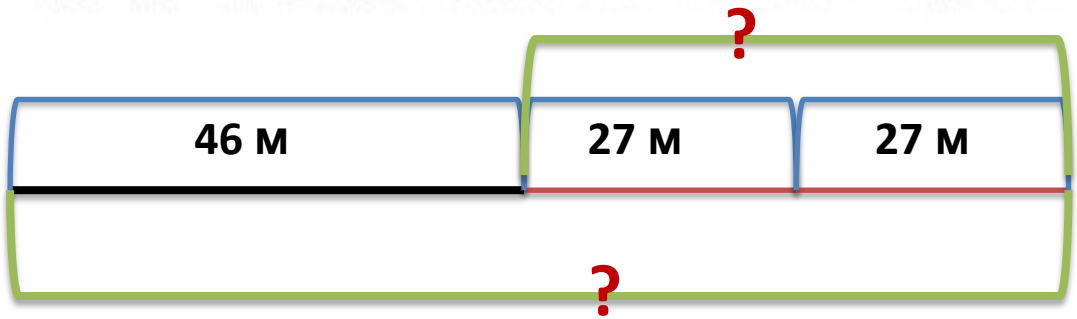

На складе было 46 мешков зерна. Два дня привозили ещё по 27 мешков. Сколько мешков зерна стало на складе?

1) 27 + 27= 54 (м) - зерна привезли за 2 дня.

2) 54 + 46= 100(м)

Ответ 100 мешков зерна стало на складе.

:46 + 27 + 27= 100 (м)

3. Составь задачу по каждой схематической записи. Реши задачи.

(работа в парах)

1) Участок дороги — 84 м
Заасфальтировали — 41 м
и 23 м
Осталось — ?

Проверка

84 – (41 + 23) =20 (м)

Ответ: 20 метров дороги осталось заасфальтировать.

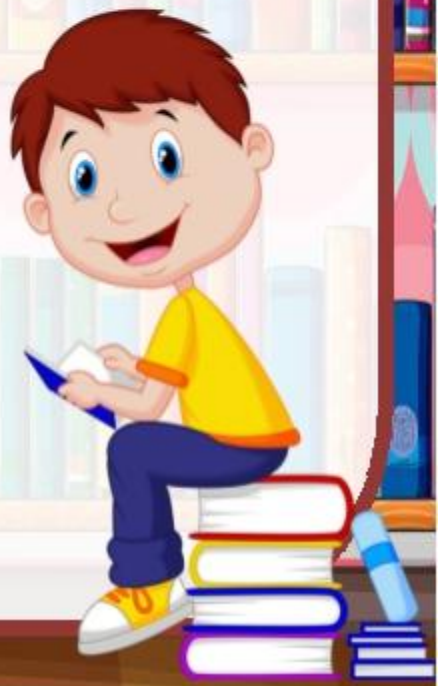

4.

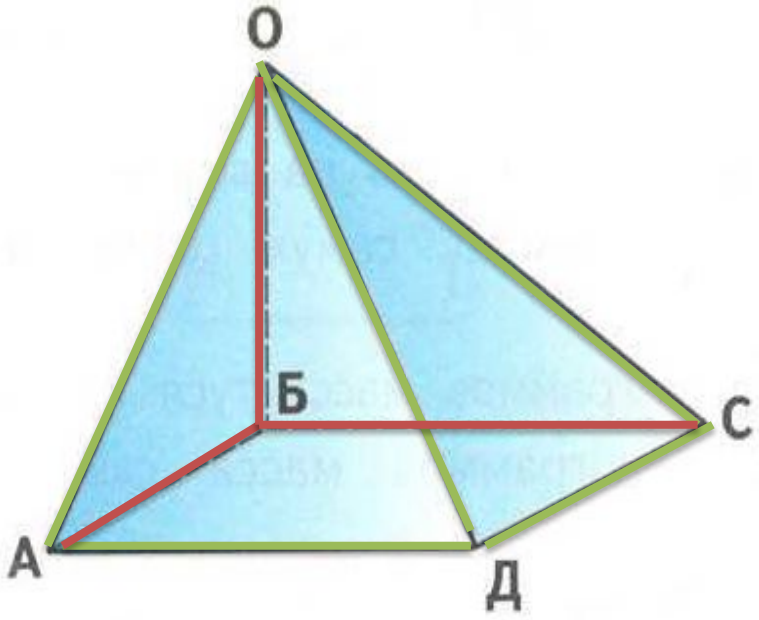

На рисунке четырёхугольной пирамиды видимые рёбра изображены сплошными линиями, а невидимые — штриховыми.

1) Запиши обозначения вершин этой пирамиды.

2) Запиши обозначения видимых рёбер пирамиды.

3) Запиши обозначения невидимых рёбер пирамиды.

4) Запиши обозначения видимых граней пирамиды; невидимых граней пирамиды.

© Фомина Лидия Петровна

«Светофор» (трехцветный индикатор)

- Я это умею и могу двигаться дальше. Я понял материал урока и справился со всеми заданиями.

- Этот способ деятельности мной еще не освоен, и я пока не могу двигаться дальше. Мне не все понятно, в моей работе есть ошибки, мне нужна помощь.

- Не могу самостоятельно двигаться дальше. Я не понял материал, не смог выполнить задание, мне срочно требуется помощь!

Домашнее задание: стр. 31 № 6, 3 (2)