Который час? Полдень и полночь

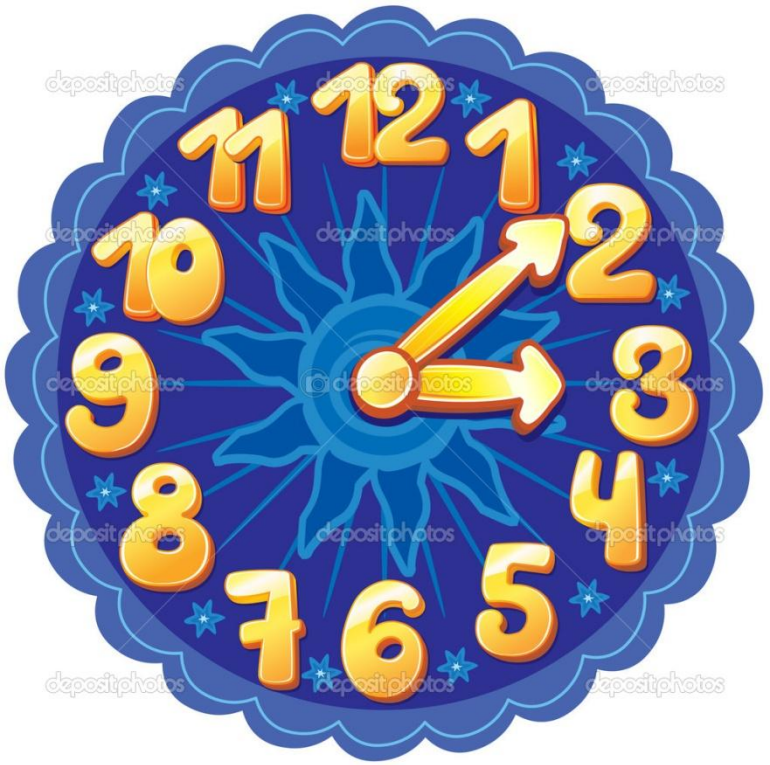

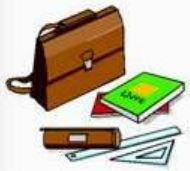

Урок математики во 2 классе

ПНШ

http://aida.ucoz.ru

Что обозначают выражения, записанные под каждой картинкой?

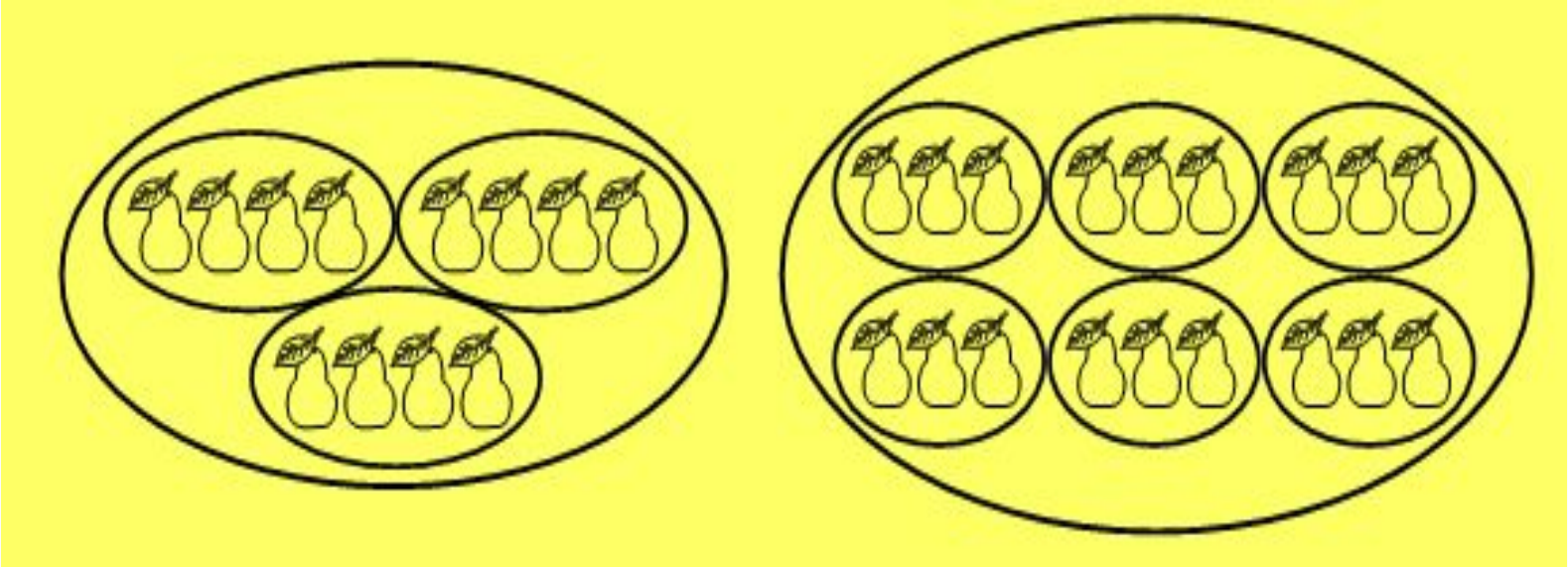

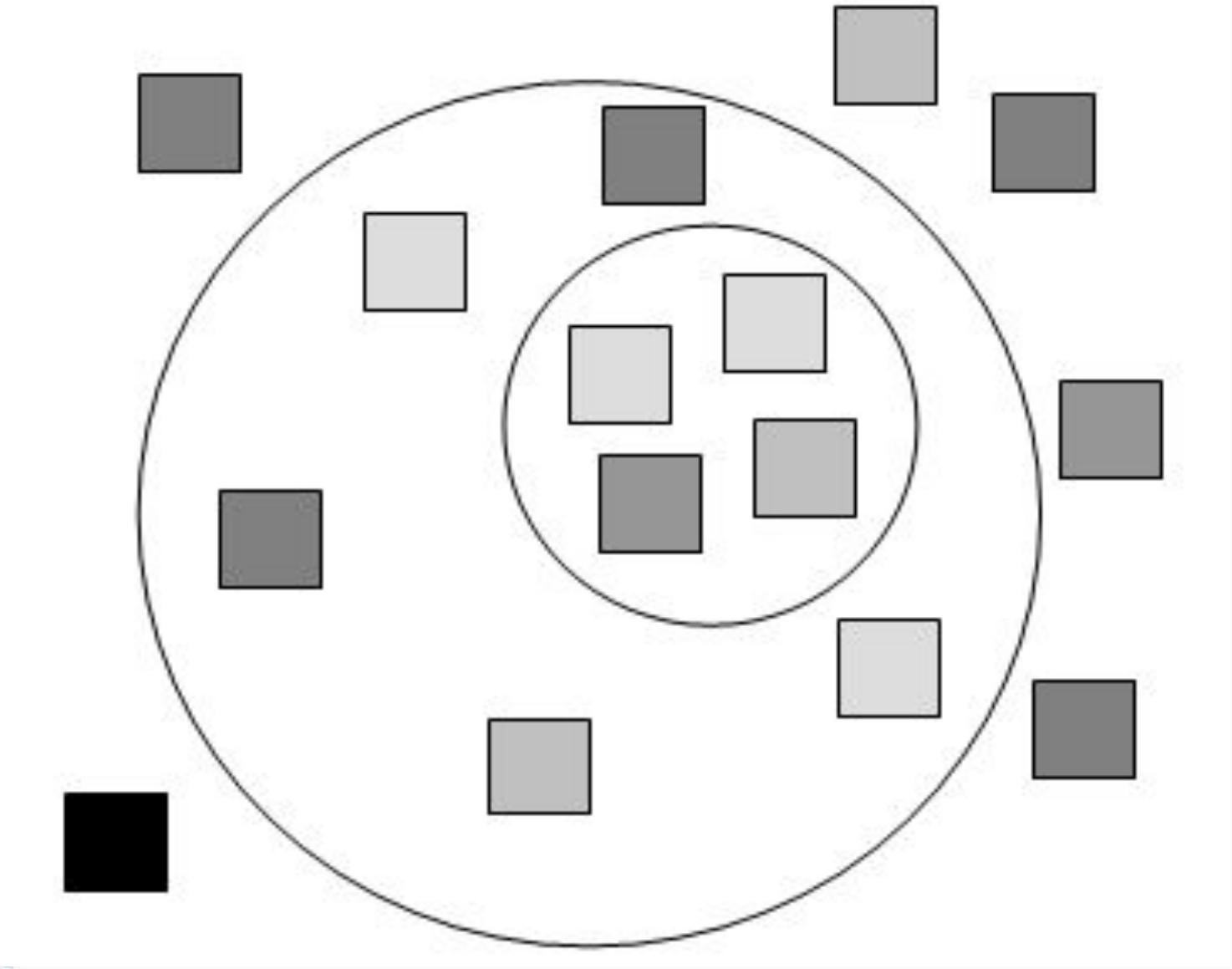

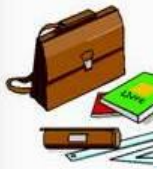

$4 \cdot 3$ $12 : 3$

$4 + 8$ $12 - 8$

$12 : 4$

$3 \cdot 6$ $18 : 6$

$3 + 15$ $18 - 15$

$18 : 3$

http://aida.ucoz.ru

http://aida.ucoz.ru

На трех тарелках лежали груши, по 7 штук на каждой. С каждой тарелки взяли по 4 груши.

Сколько всего груш лежало на тарелках?	$7 - 4$
Сколько груш осталось на одной тарелке?	$7 \cdot 3$
Сколько груш осталось на трех тарелках?	$4 \cdot 3$
Сколько всего груш взяли?	$(7 - 4) \cdot 3$
На сколько меньше груш стало на тарелках?	$7 \cdot 3 - (4 \cdot 3)$

В МИРЕ ЧАСОВ

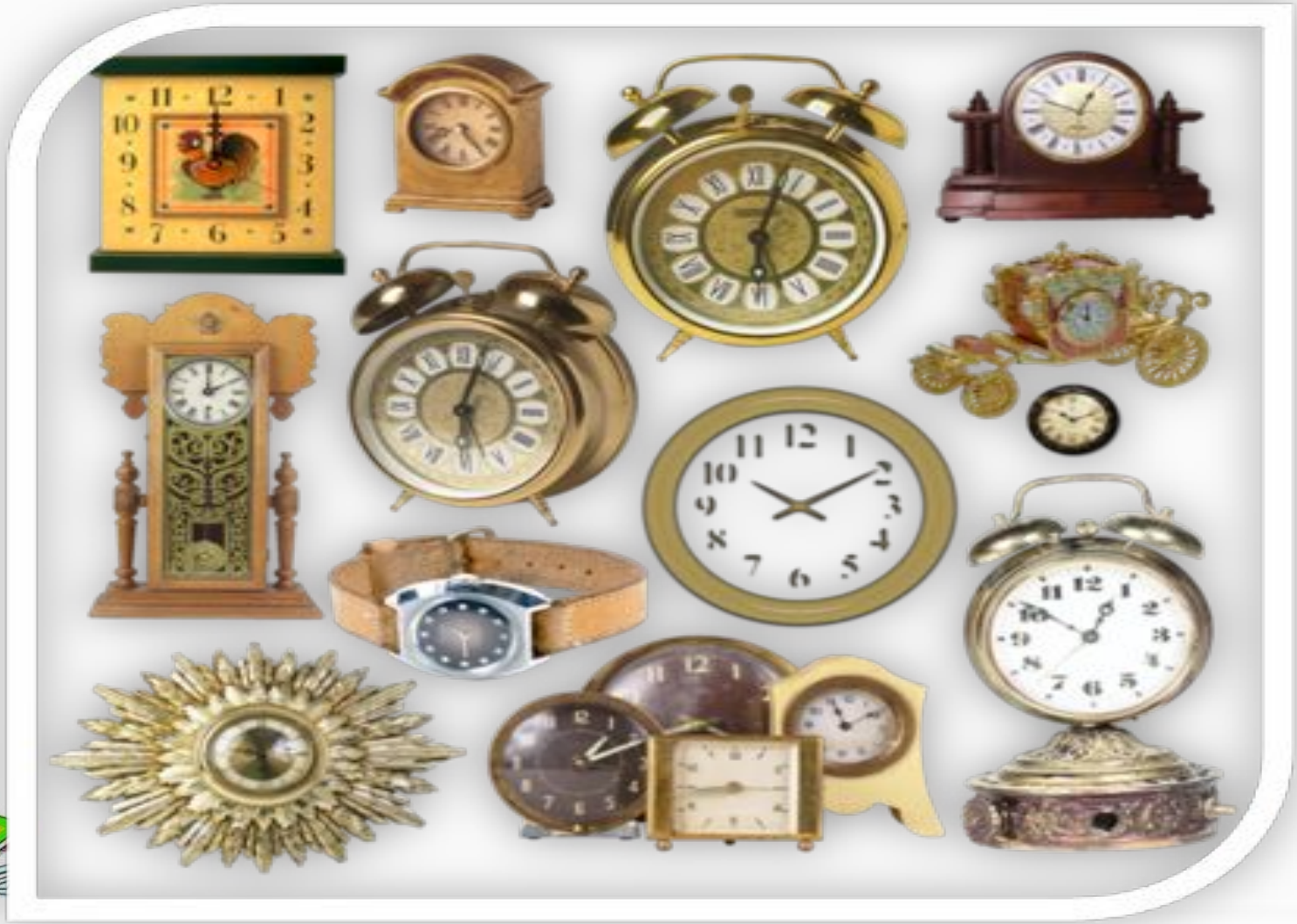

http://aida.ucoz.ru

СОЛНЕЧНЫЕ ЧАСЫ

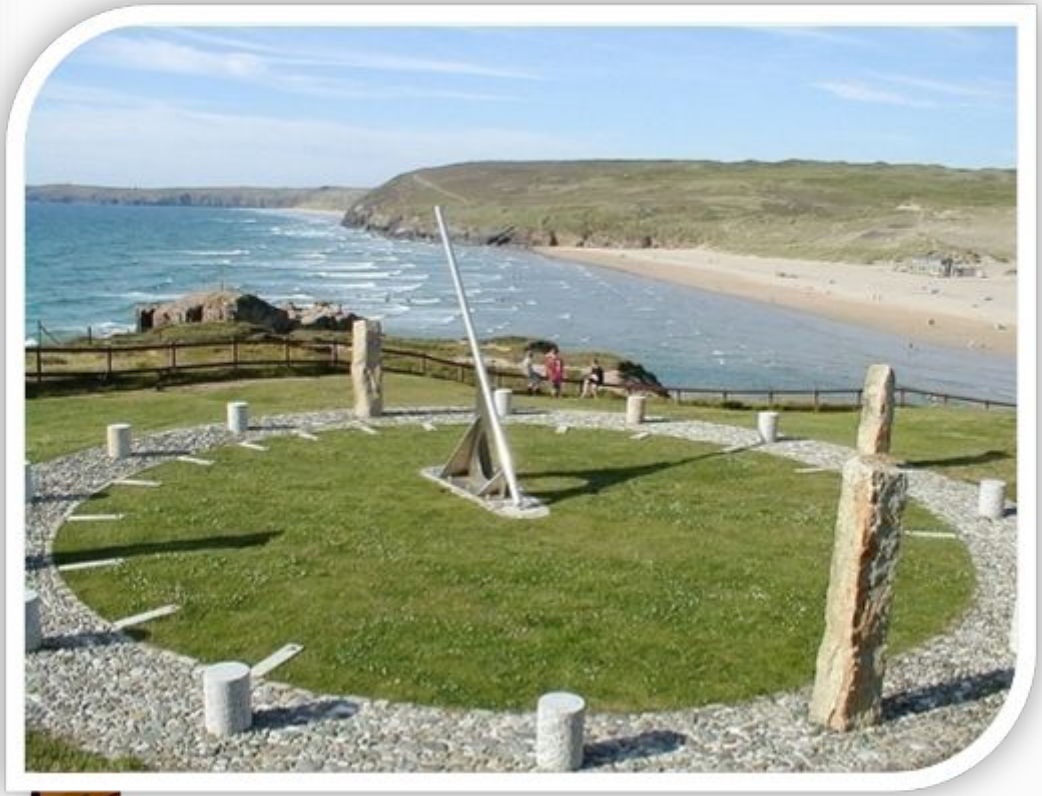

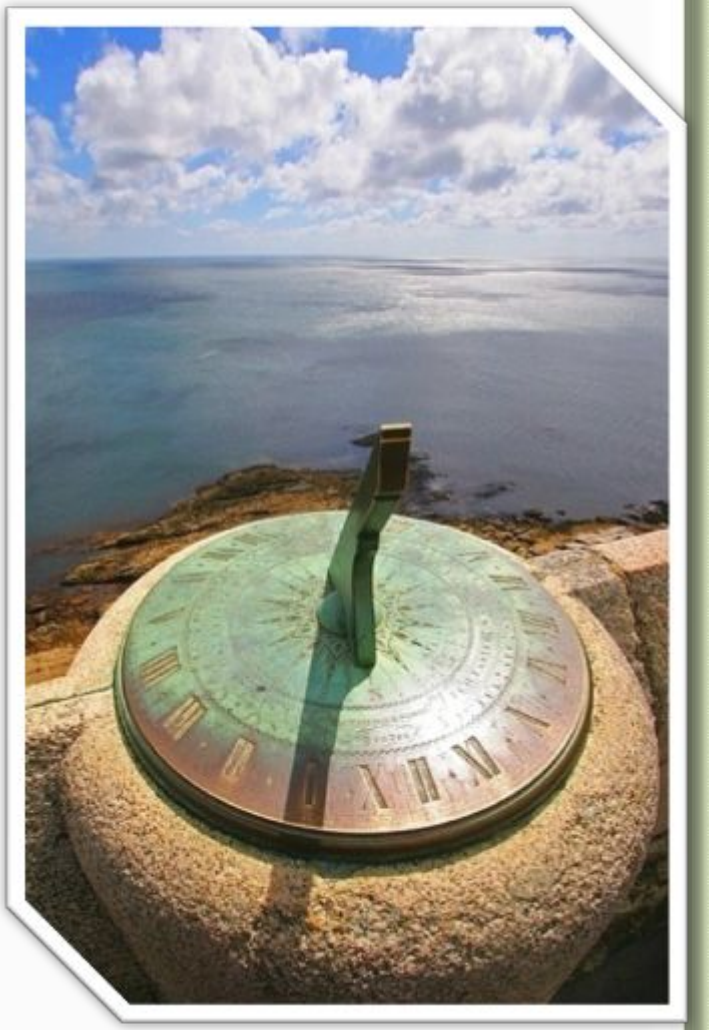

http://aida.ucoz.ru

ЧАСЫ - ПЕТУХ

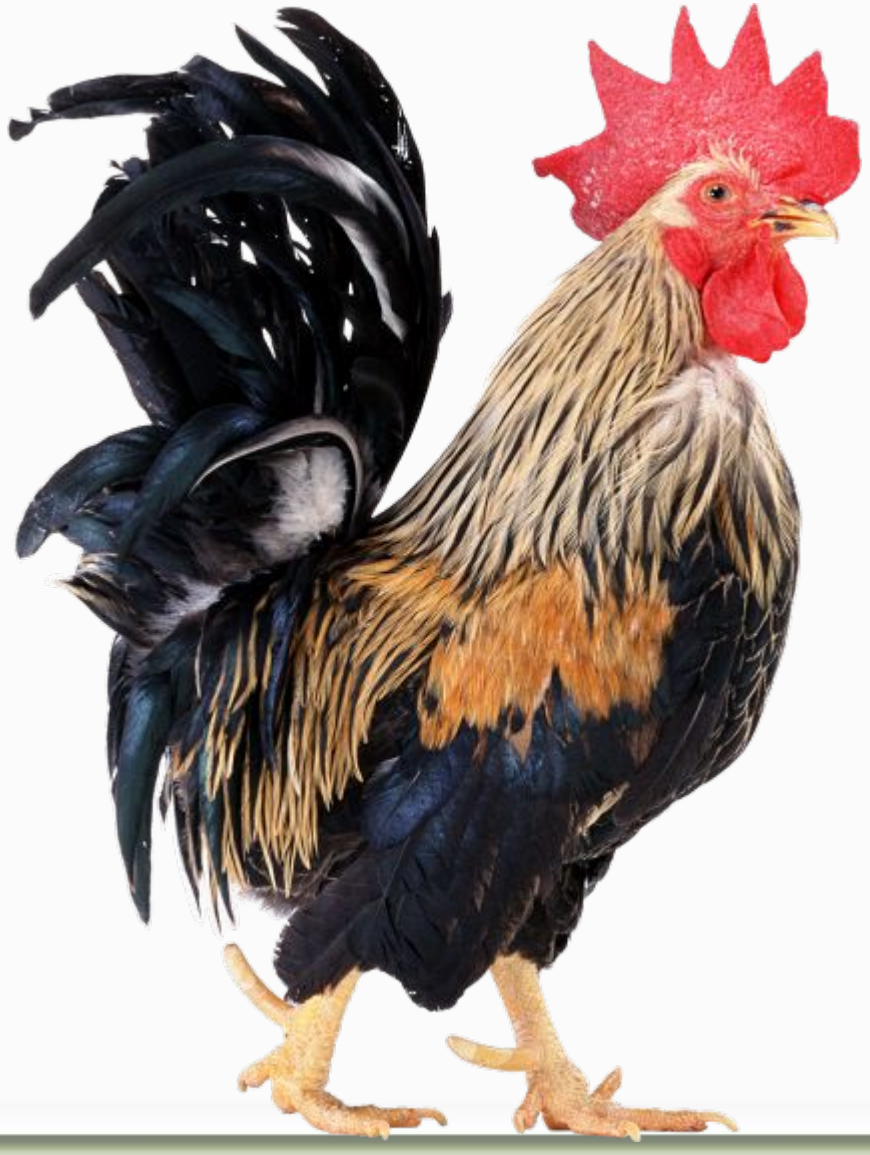

http://aida.ucoz.ru

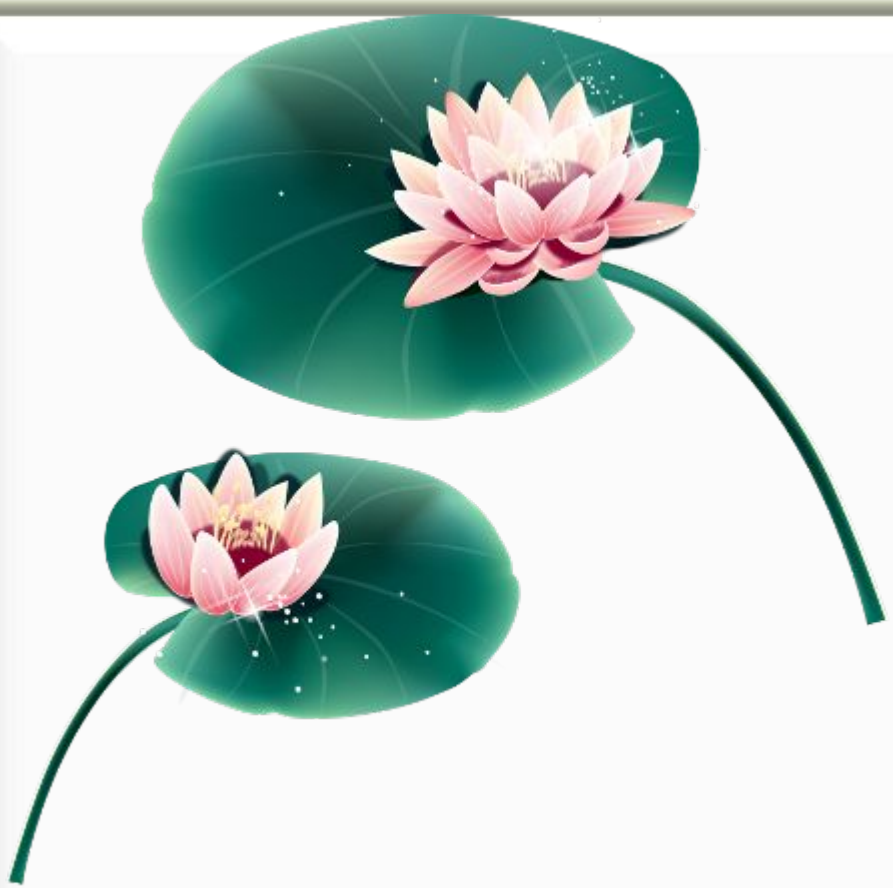

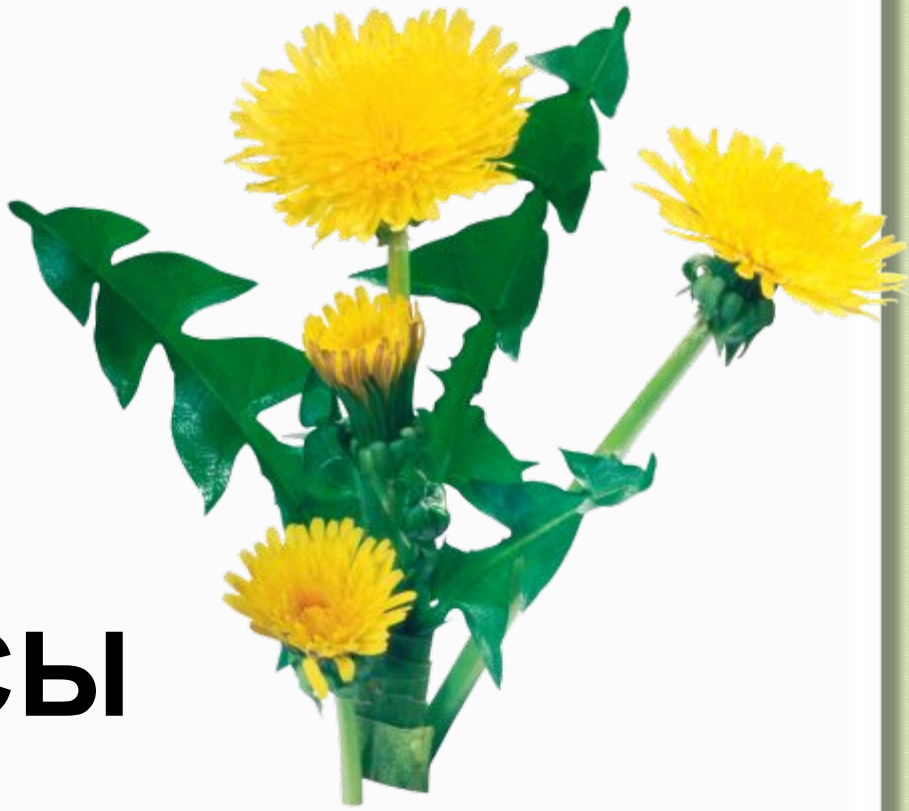

ЦВЕТЫ - ЧАСЫ

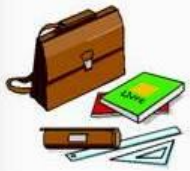

http://aida.ucoz.ru

ЦВЕТОЧНЫЕ ЧАСЫ

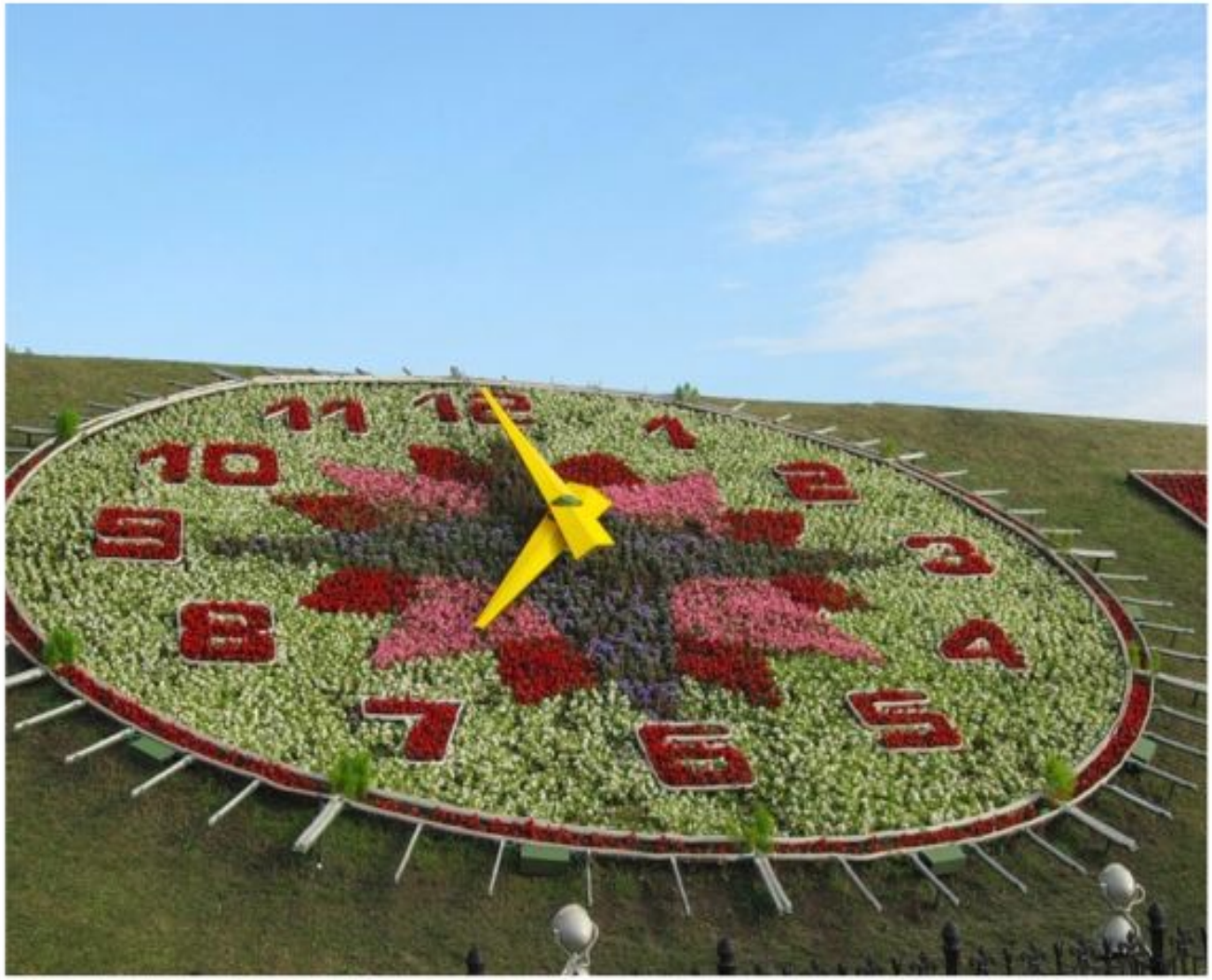

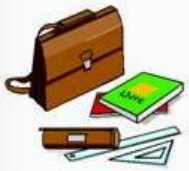

http://aida.ucoz.ru

ВОДЯНЫЕ ЧАСЫ

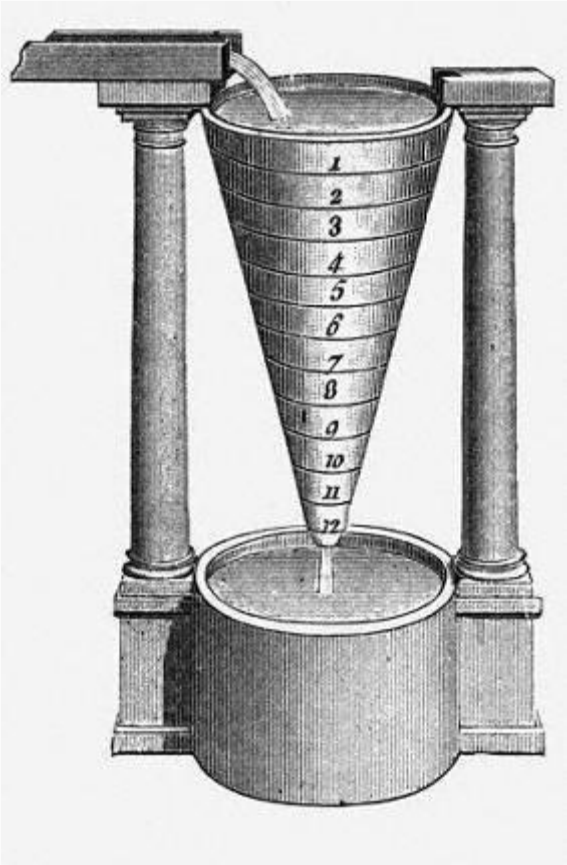

Водяные часы в универмаге Европа - центр

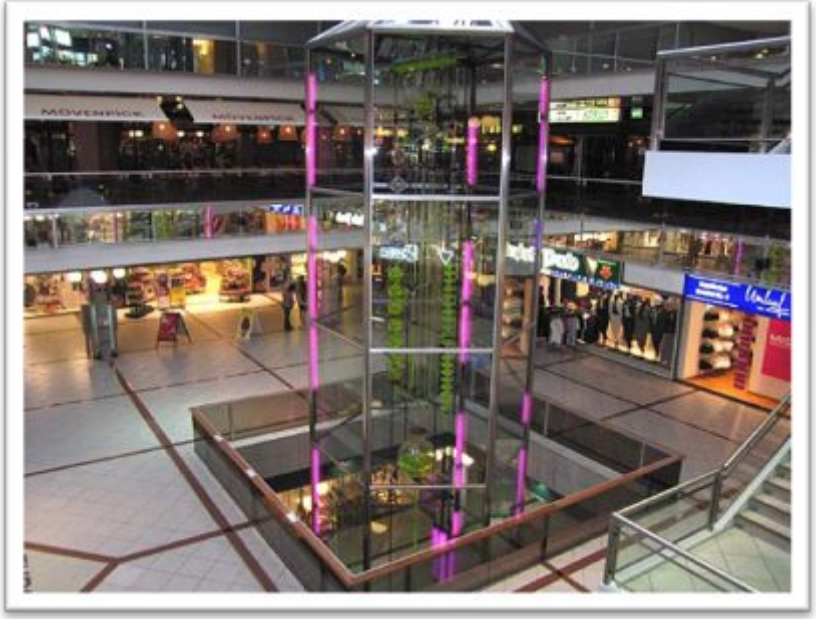

http://aida.ucoz.ru

ПЕСОЧНЫЕ ЧАСЫ

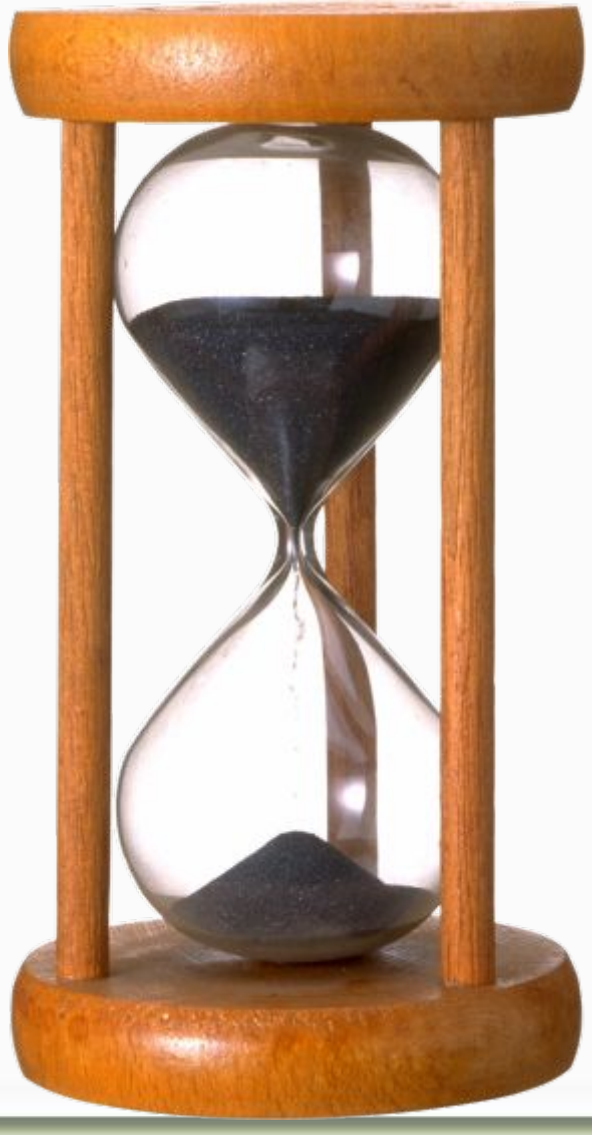

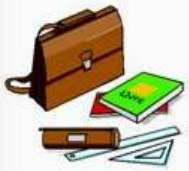

http://aida.ucoz.ru

МЕХАНИЧЕСКИЕ ЧАСЫ

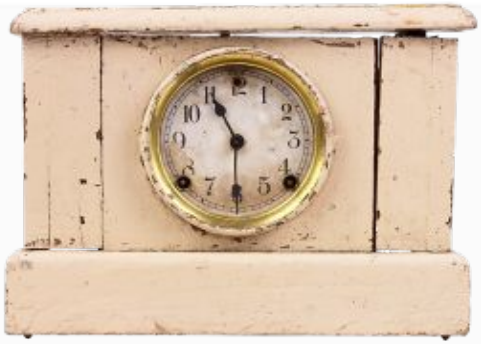
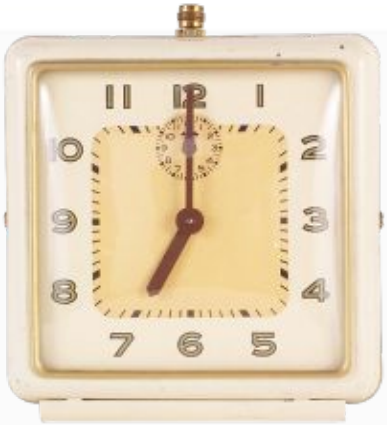
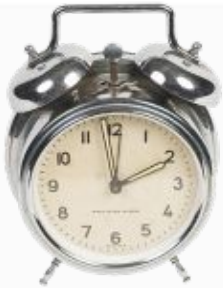
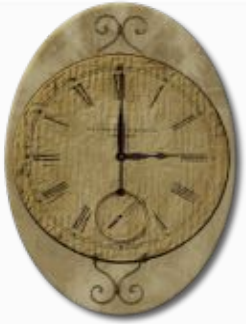
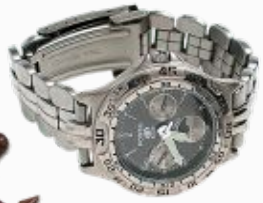
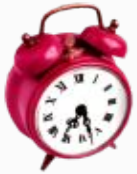
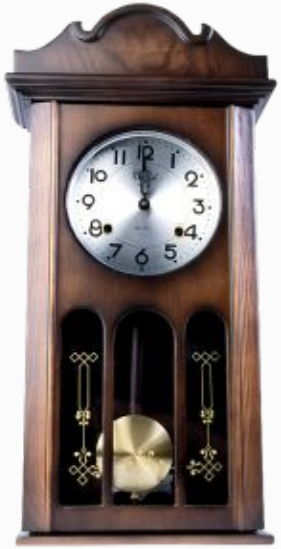
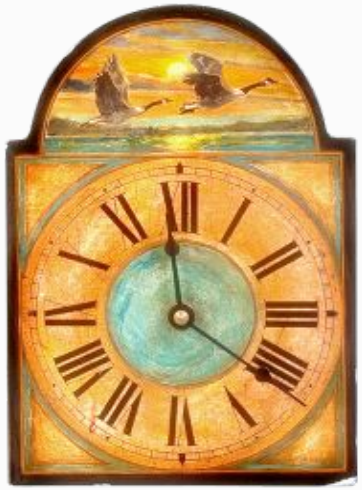
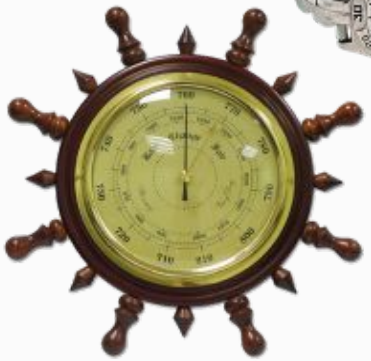
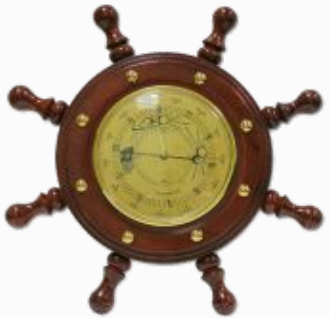
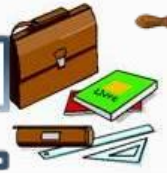
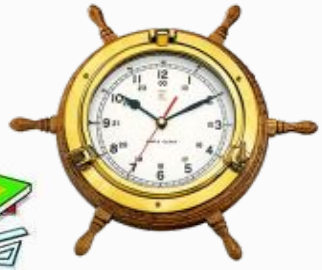
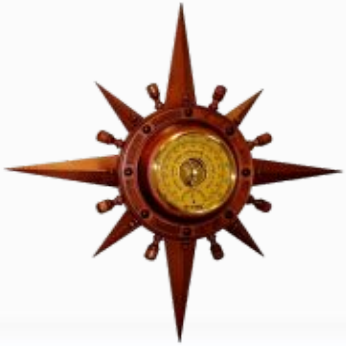
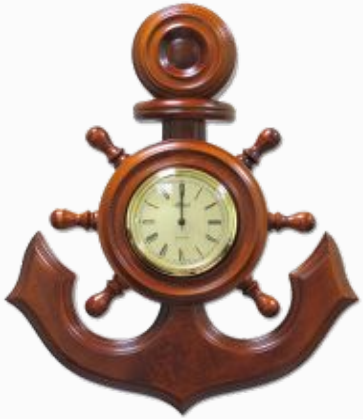
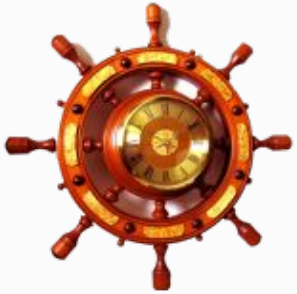

//aida.ucoz.ru

ЭЛЕКТРОННЫЕ ЧАСЫ

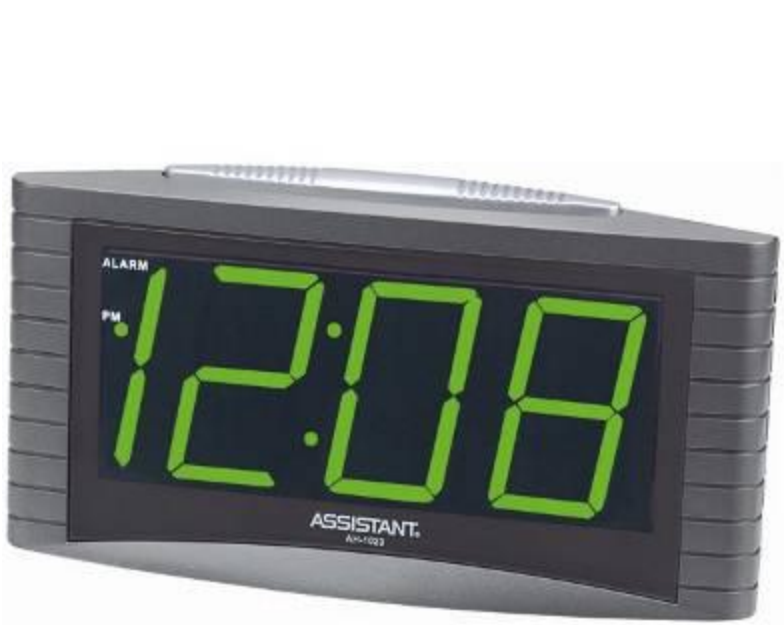

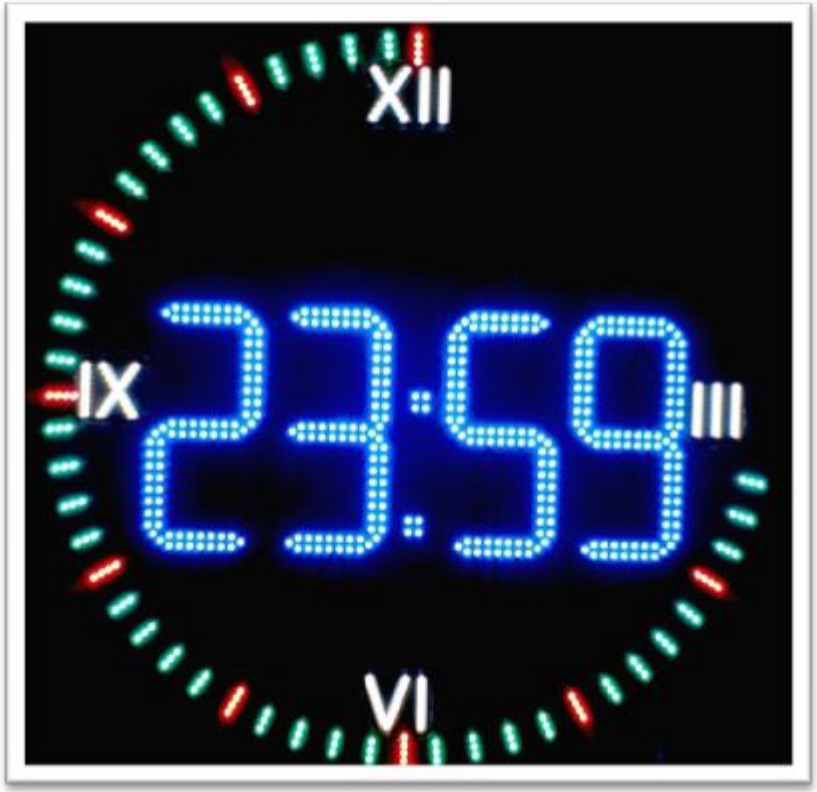

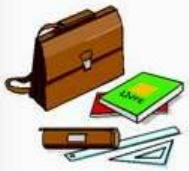

http://aida.ucoz.ru

НАРУЧНЫЕ ЧАСЫ

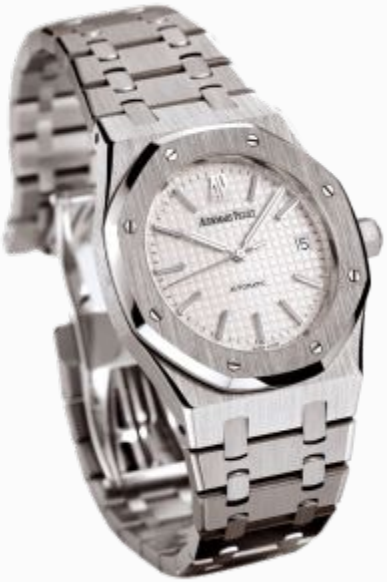

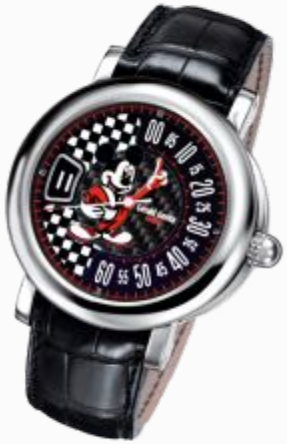

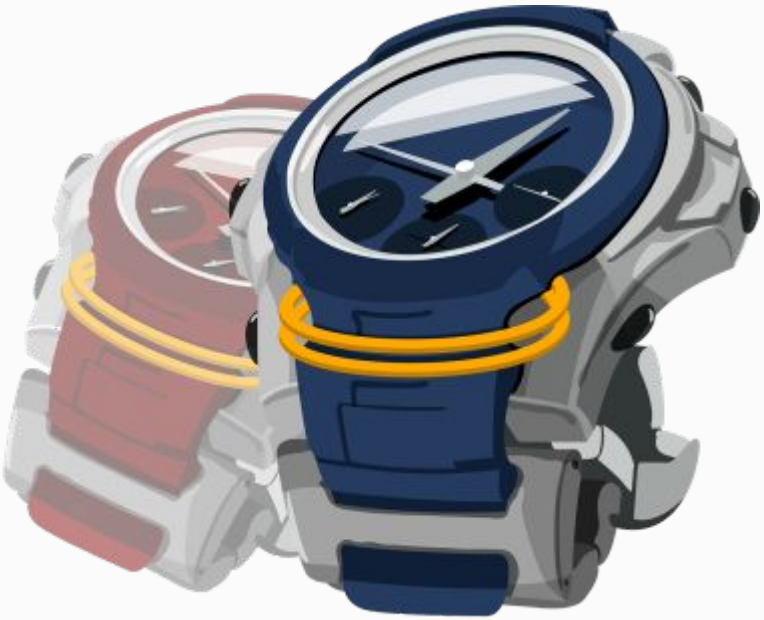

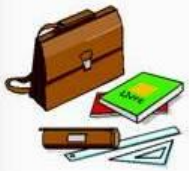

http://aida.ucoz.ru

КАРМАННЫЕ ЧАСЫ

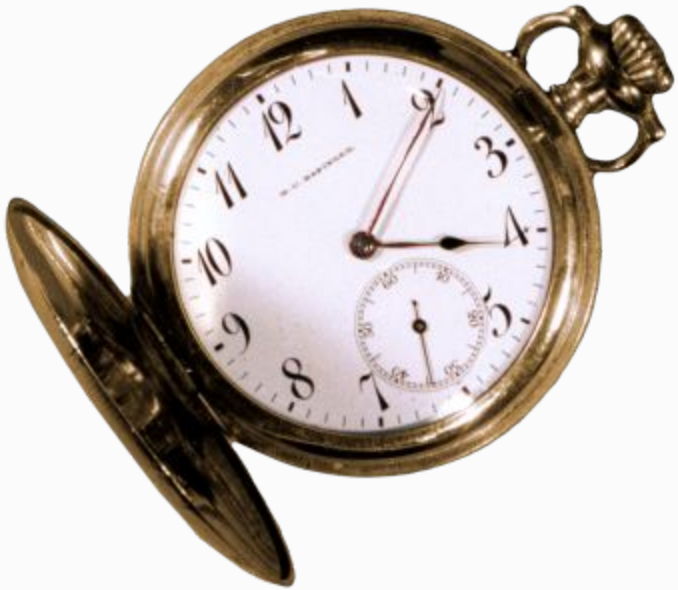

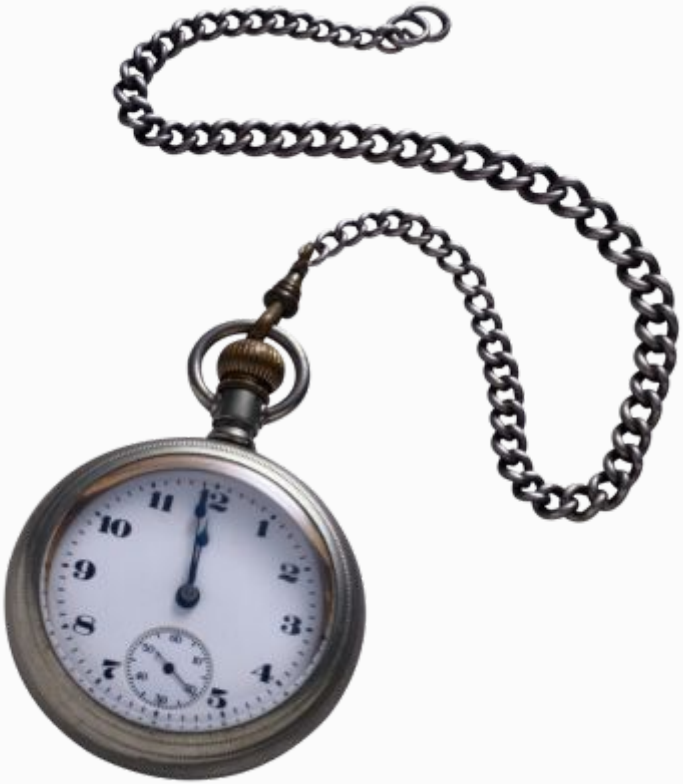

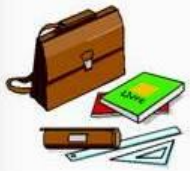

http://aida.ucoz.ru

ЧАСЫ - БУДИЛЬНИК

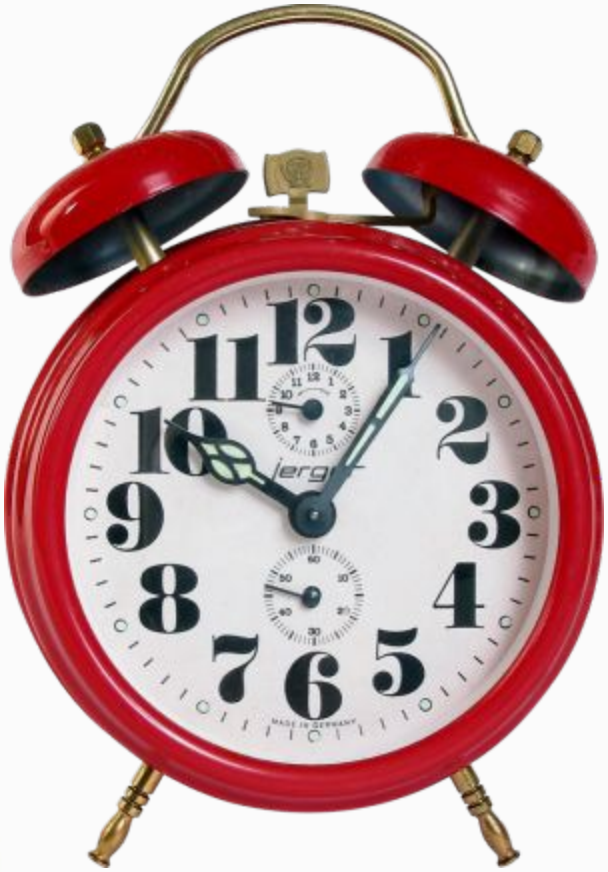

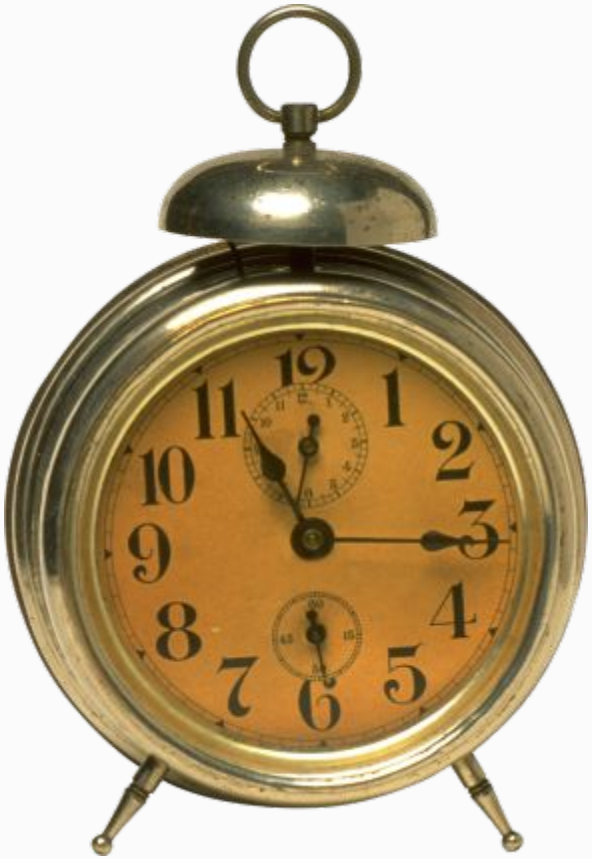

http://aida.ucoz.ru

НАСТОЛЬНЫЕ ЧАСЫ

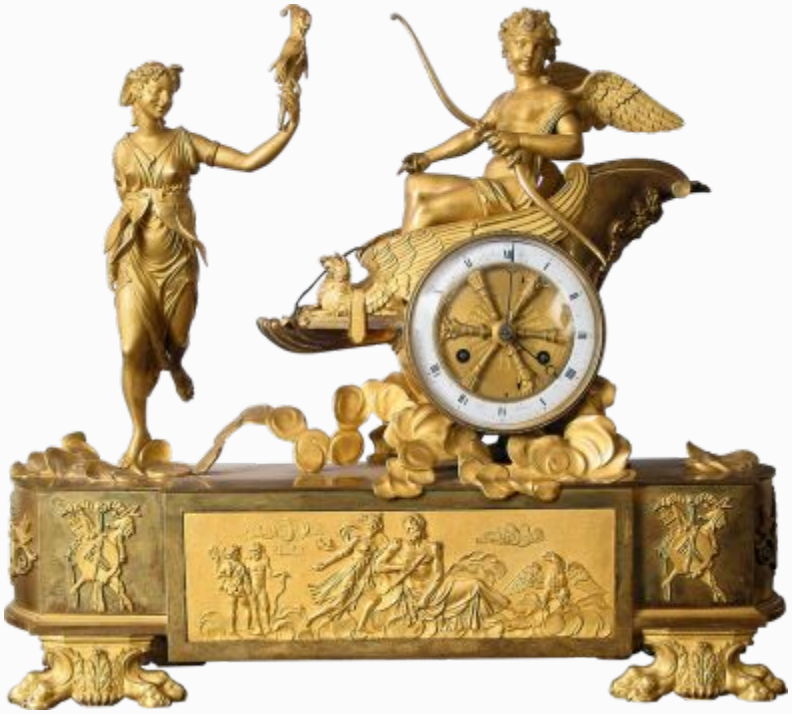

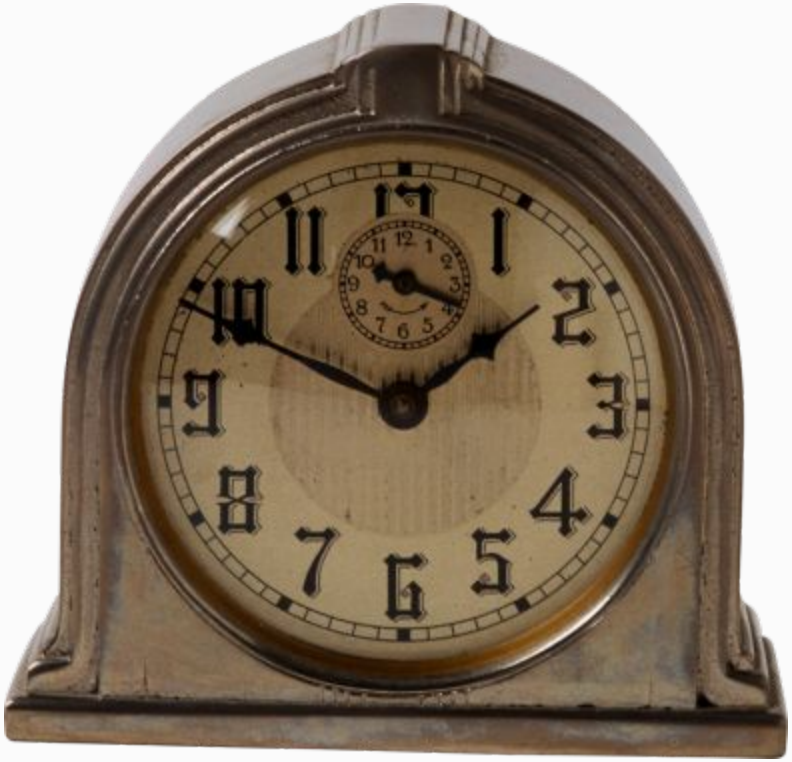

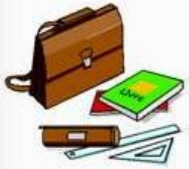

http://aida.ucoz.ru

НАСТЕННЫЕ ЧАСЫ

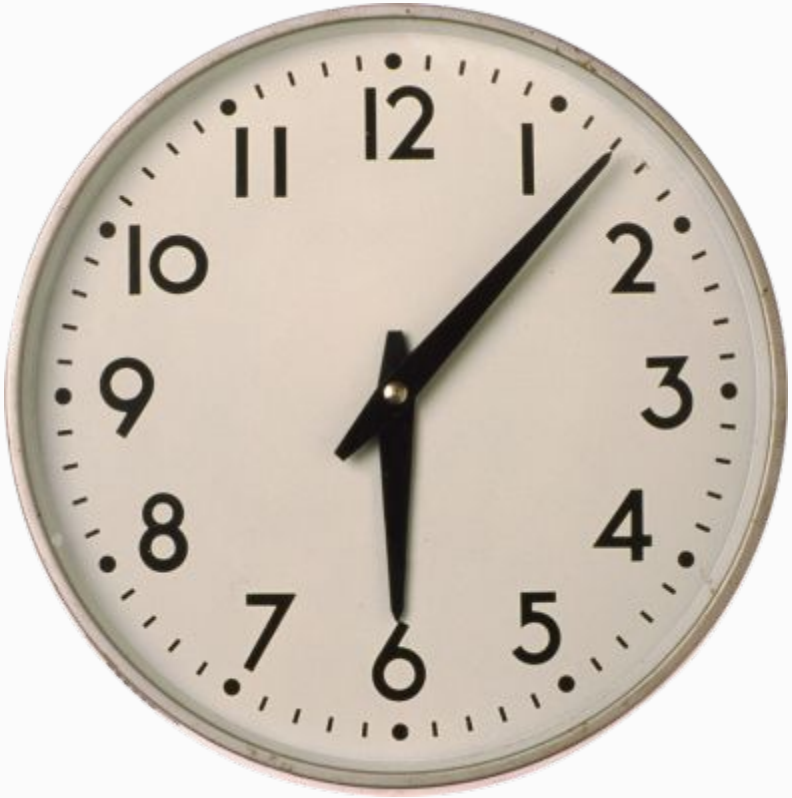

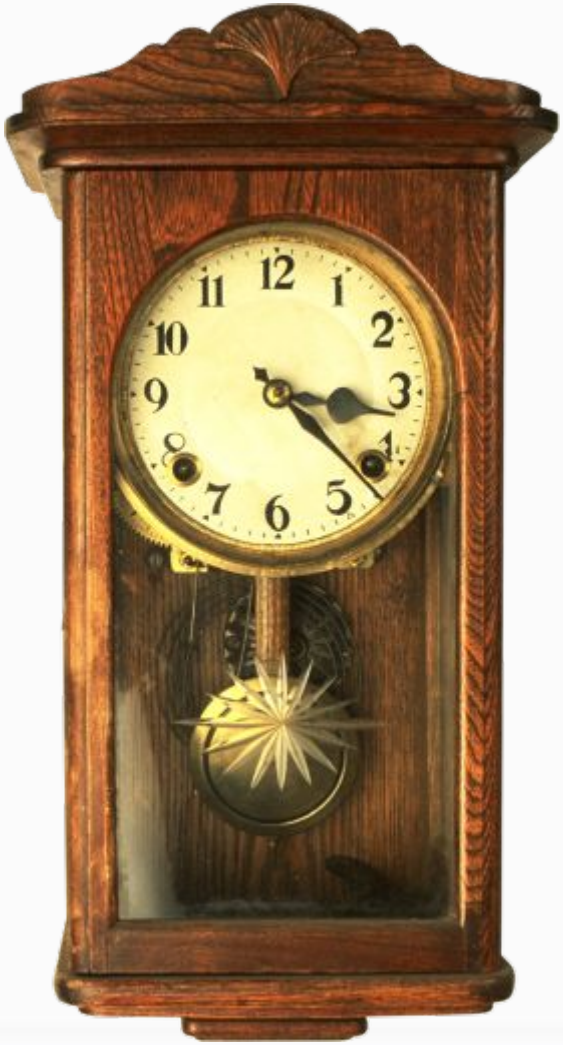

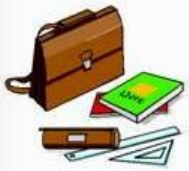

http://aida.ucoz.ru

ЧАСЫ НАПОЛЬНЫЕ

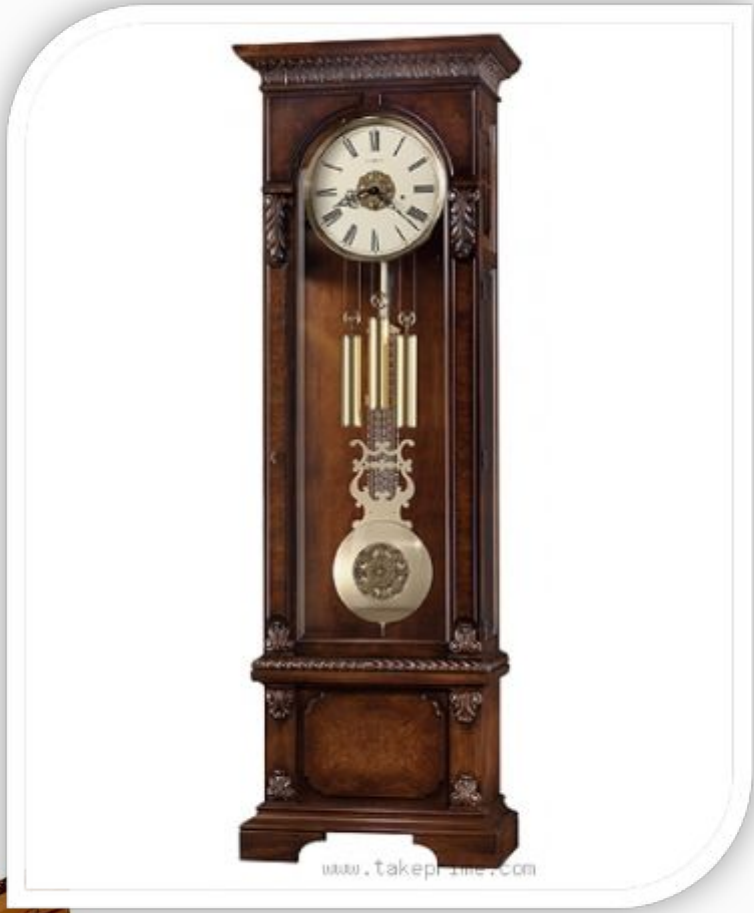

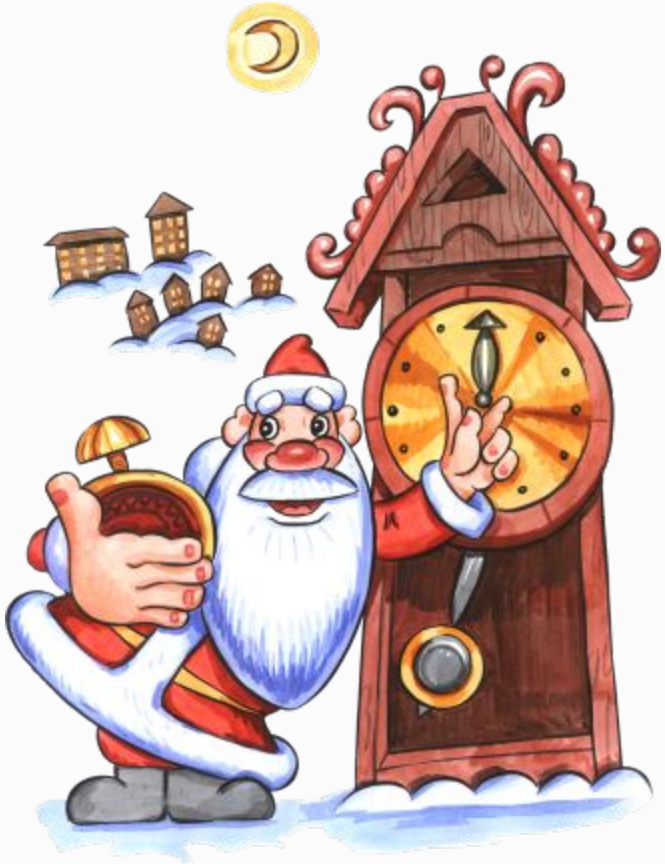

http://aida.ucoz.ru

ЧАСЫ С КУКУШКОЙ

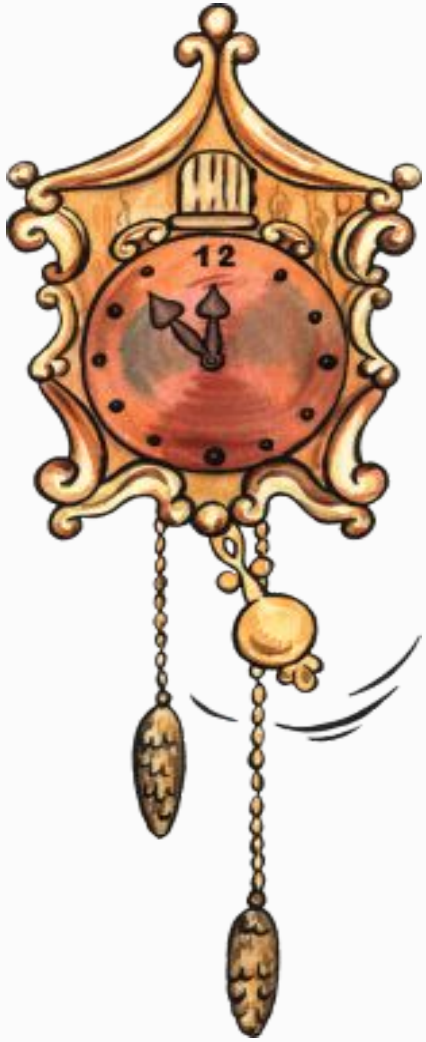

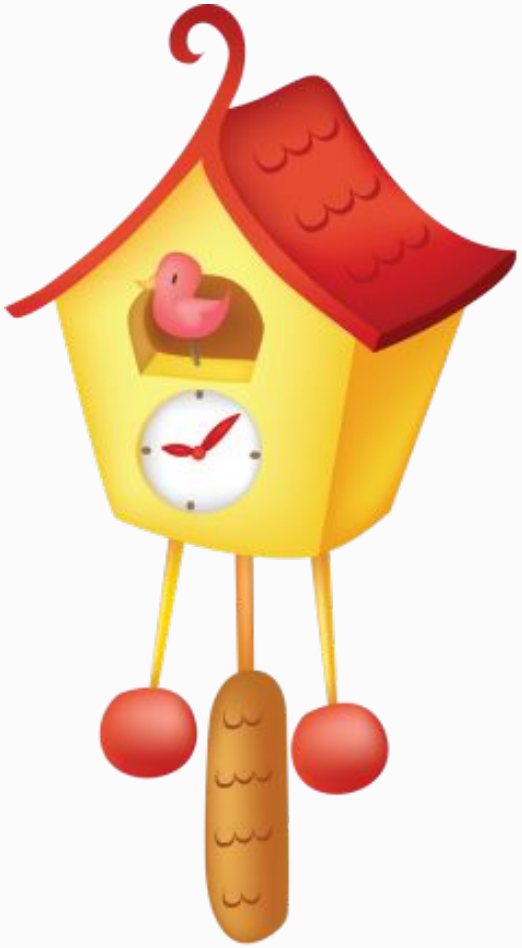

http://aida.ucoz.ru

УЛИЧНЫЕ ЧАСЫ

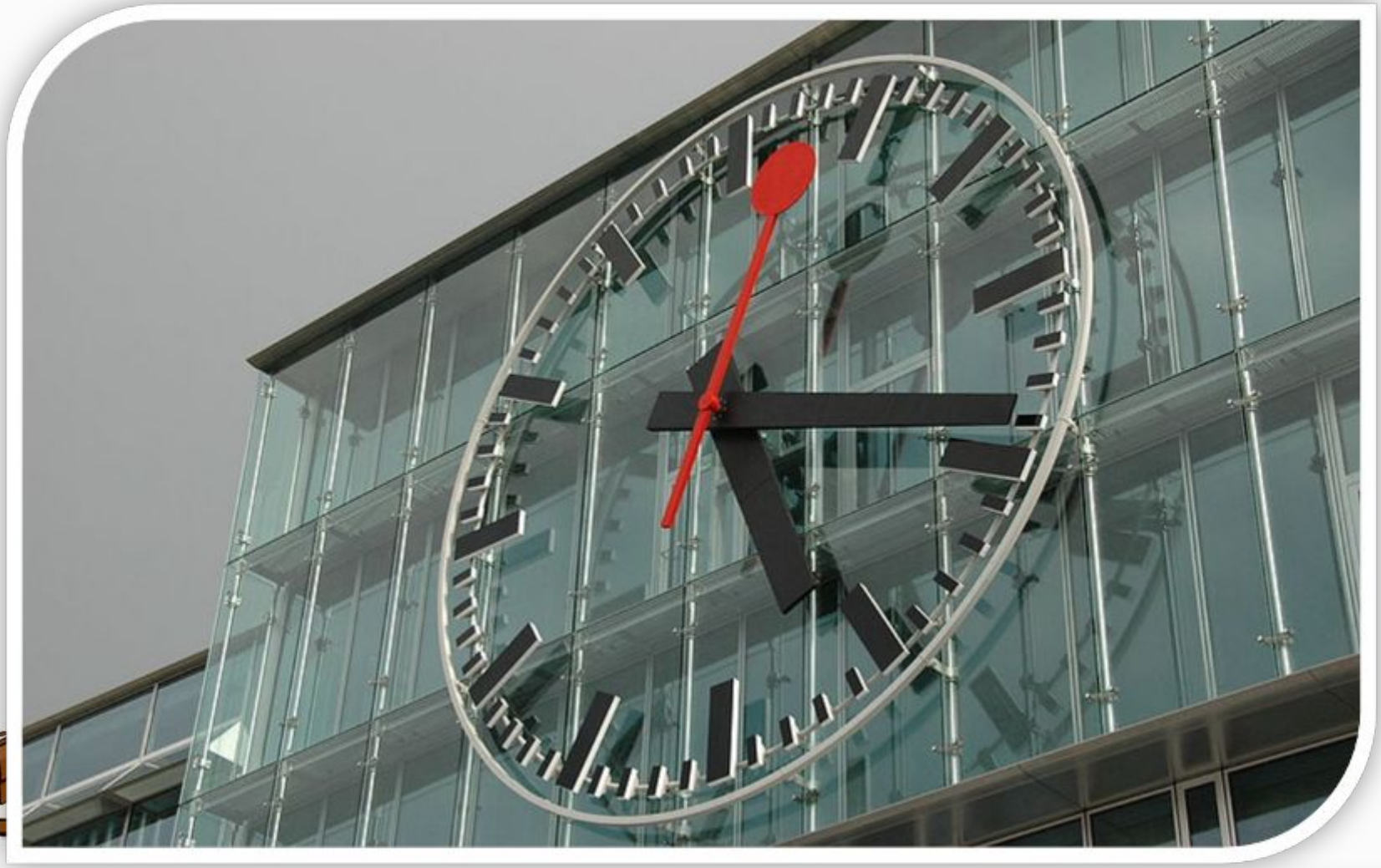

http://aida.ucoz.ru

БАШЕННЫЕ ЧАСЫ

ЧАСЫ БИГ БЕН АНГЛИЯ

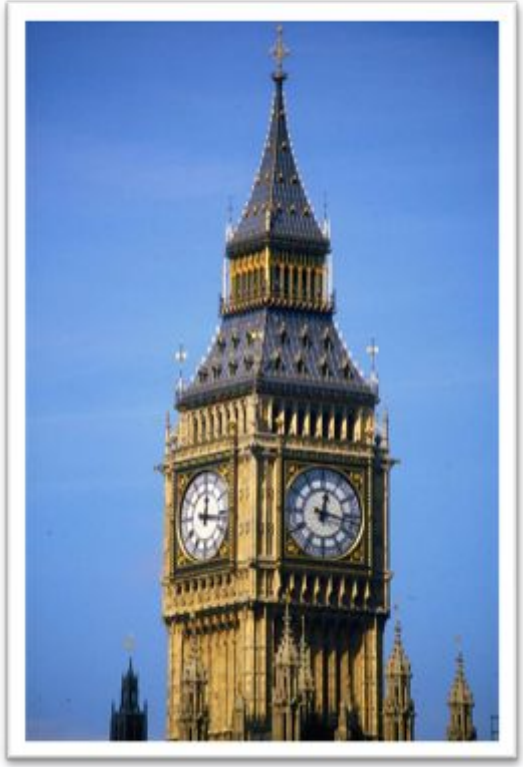

РУАНСКИЕ ЧАСЫ ФРАНЦИЯ

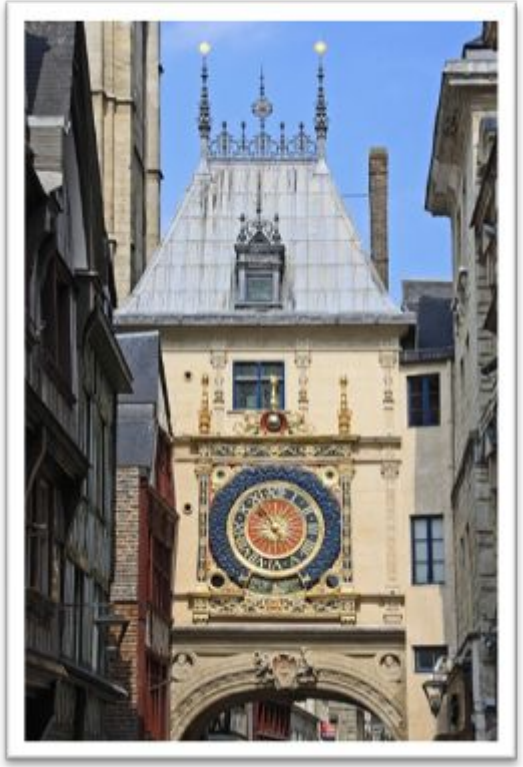

http://aida.ucoz.ru

КУРАНТЫ

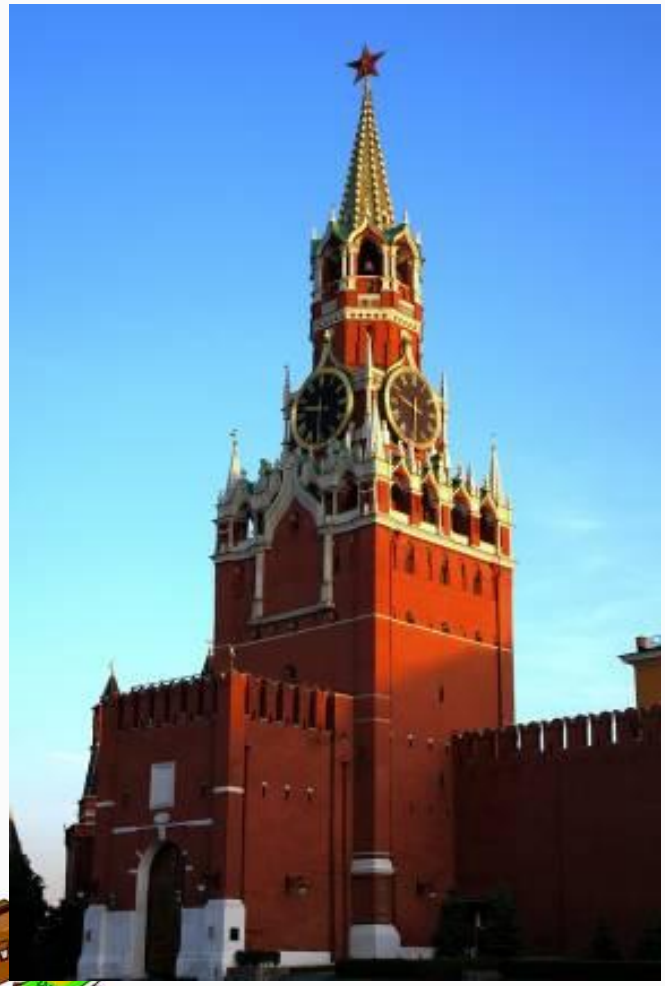

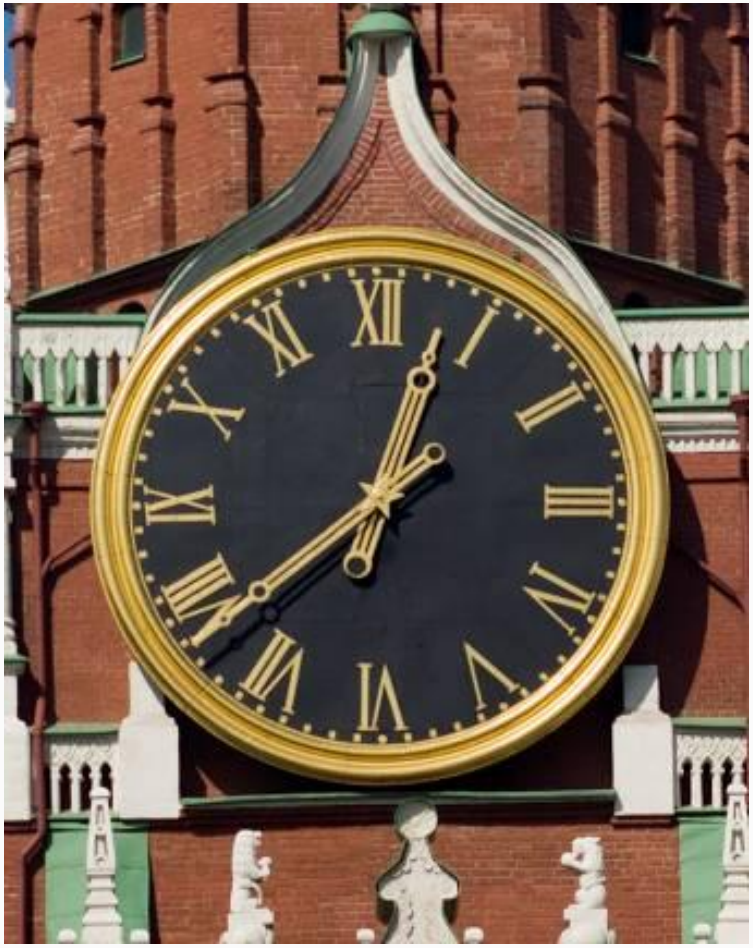

http://aida.ucoz.ru

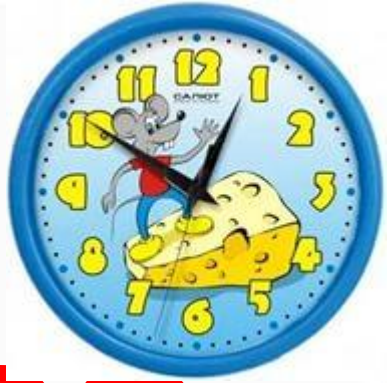

Спасибо за внимание!

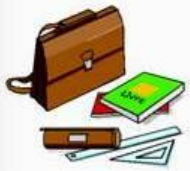

http://aida.ucoz.ru