Обобщение знаний о геометрических фигурах

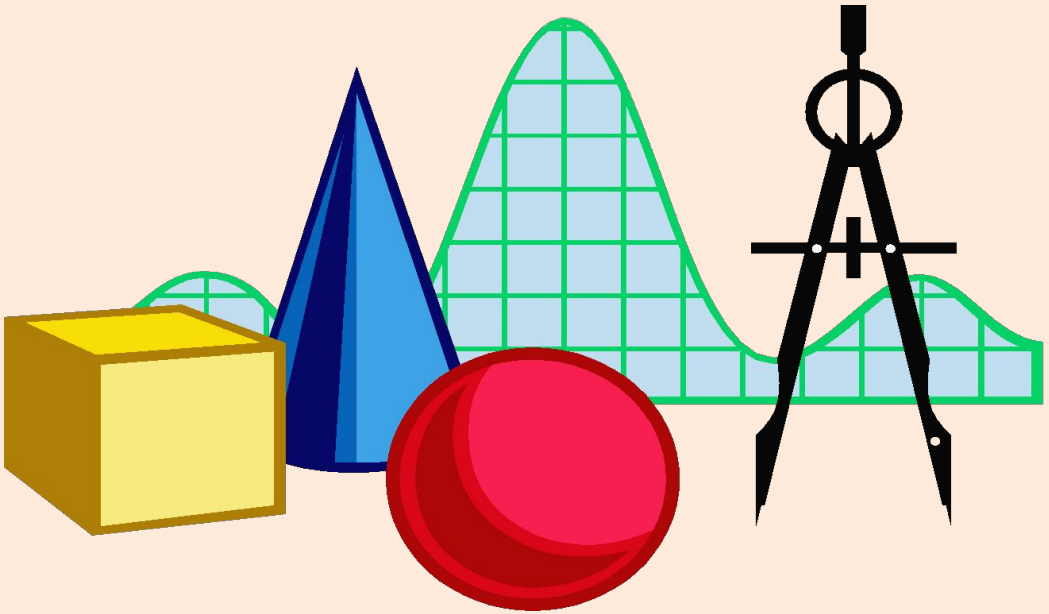

Интеллектуальная разминка

1 ряд	2 ряд	3 ряд
480 : 6 – 80 = 560 : 7 : 2 = 5 x 40 : 2 = 1600 : 400 x 100 =	485 – 70 – 5 = 8819 – 8019 – 800 = 1500 : 150 = 3000 x 3 : 1000 =	9327 – 9000 – 307 = 170 + 30 – 160 = 7000 : 10 : 100 = 8000 : 8000 x 10 =
520	449	77

ОСНОВНЫЕ ГЕОМЕТРИЧЕСКИЕ ФИГУРЫ

ТОЧКА

ПРЯМАЯ

ОТРЕЗОК

ЛУЧ

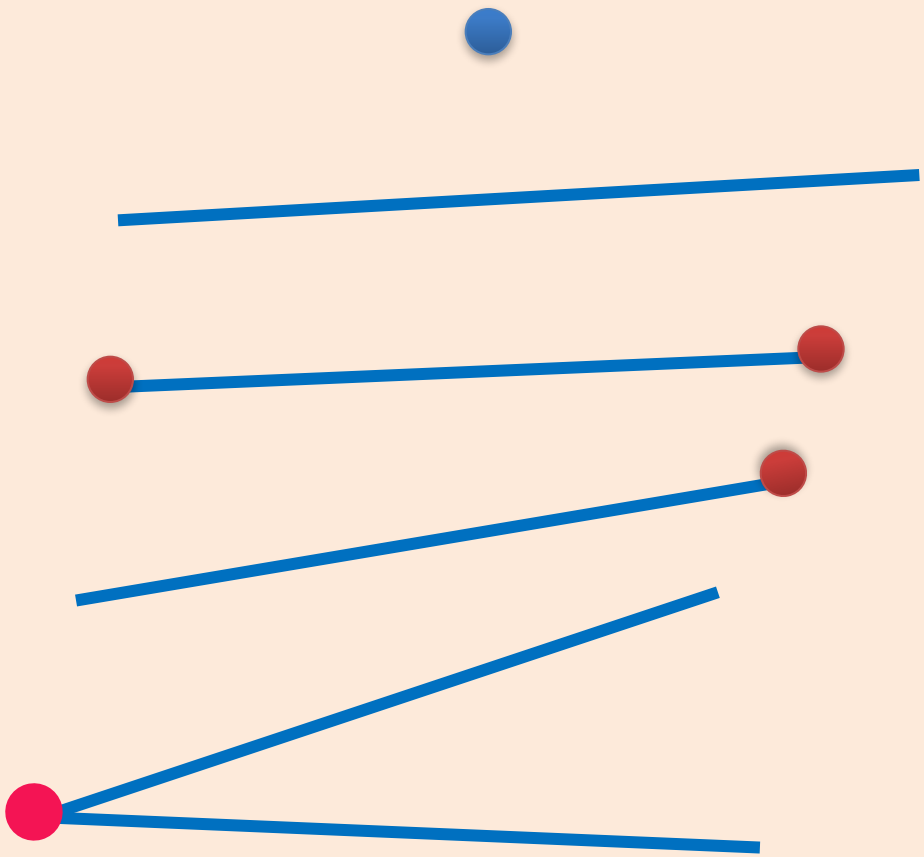

УГОЛ

ОСНОВНЫЕ ГЕОМЕТРИЧЕСКИЕ ФИГУРЫ

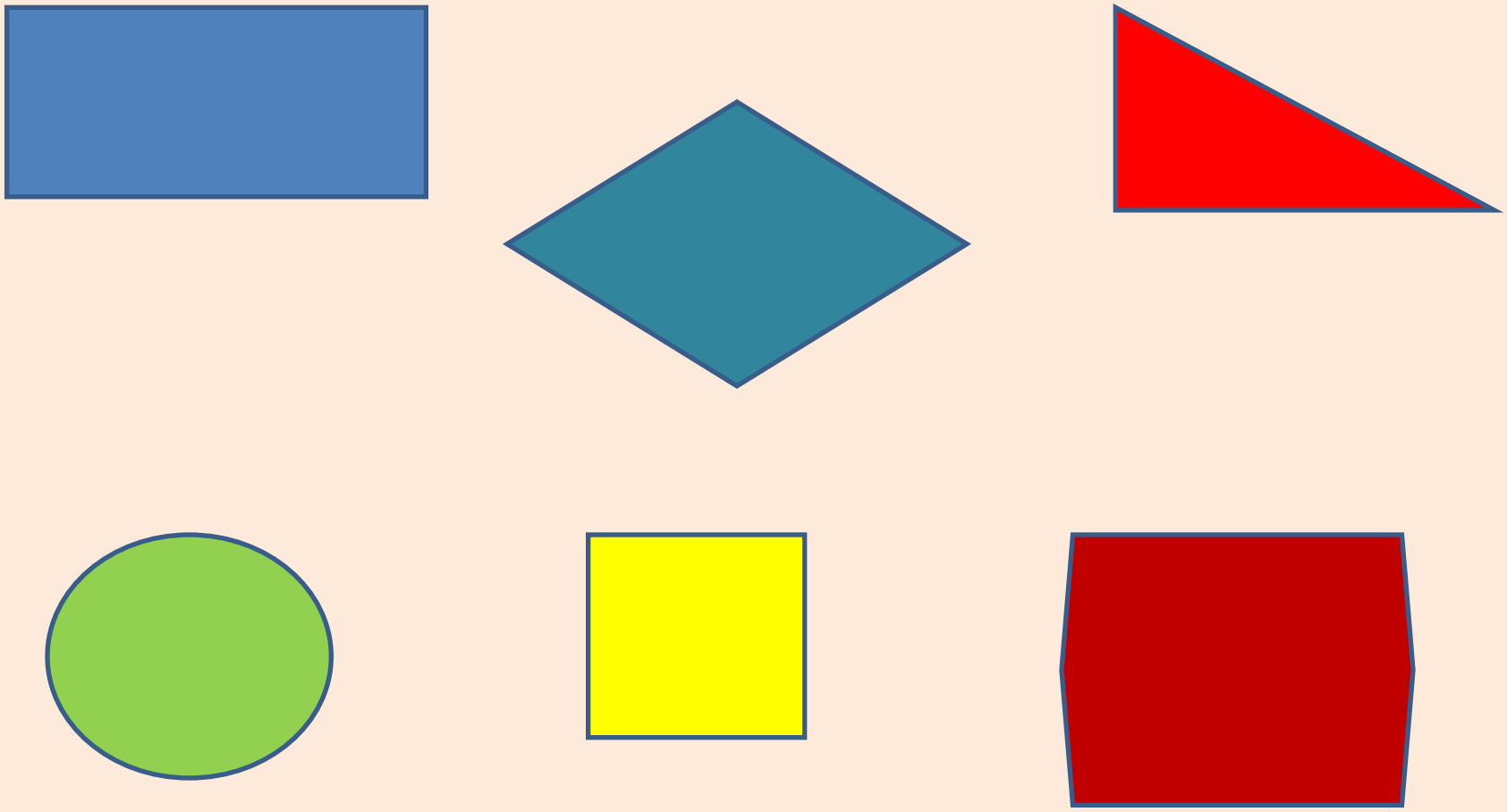

Распределите фигуры на две группы

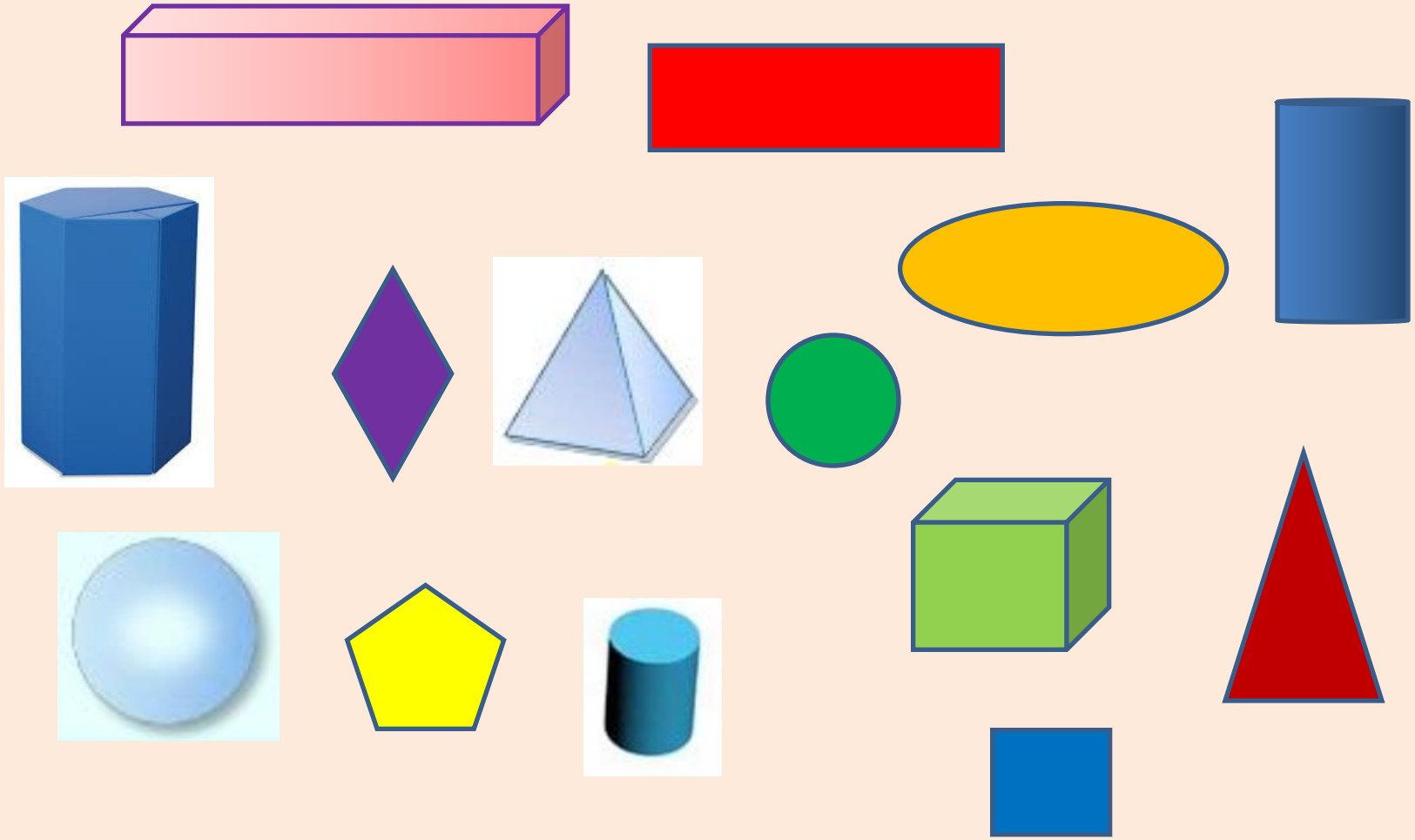

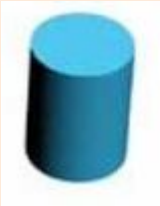

цилиндр

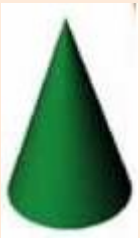

конус

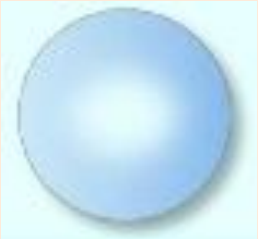

шар

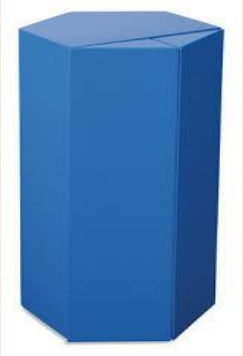

призма

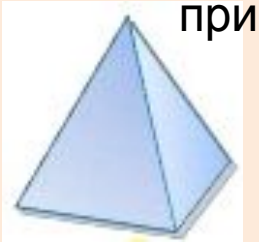

пирамида

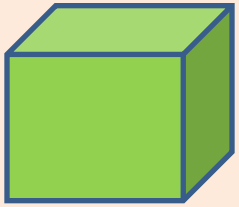

куб

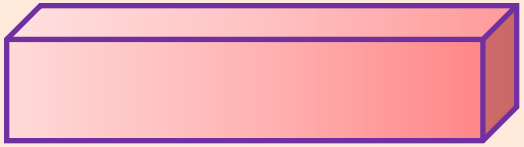

параллелепипед

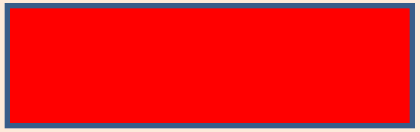

прямоугольник

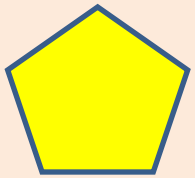

пятиугольник

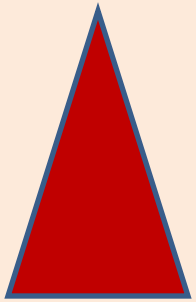

треугольник

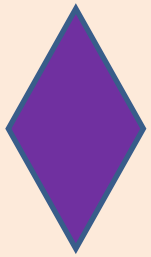

ромб

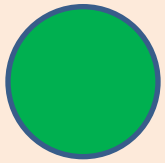

круг

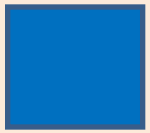

квадрат

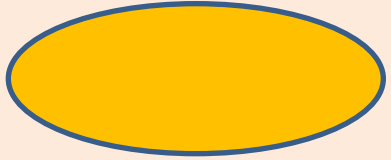

овал

Проверьте свои результаты, оцените свою работу.

Вариант 1

-
+
+
-
+
+
+

P=13 см

S=40см^2

Вариант 2

-
+
+
-
+
+
+

P=22 см

S=25см^2

Критерии отметки:

9 ответов правильно – «5»

7-8 ответов правильно – «4»

5-6 ответов правильно – «3»

У кого меньше 5 правильных ответов значит необходимо повторить теорию, попробовать выполнить работу ещё раз

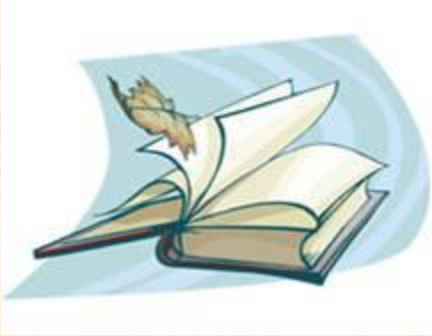

Рефлексия:

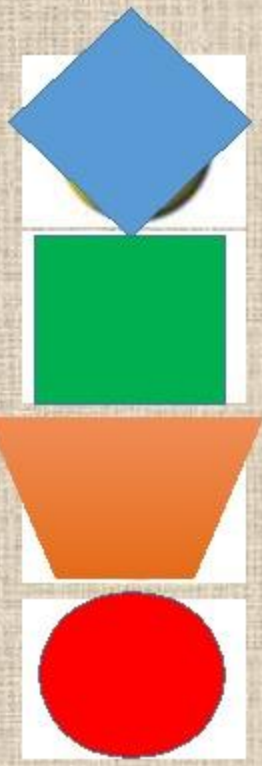

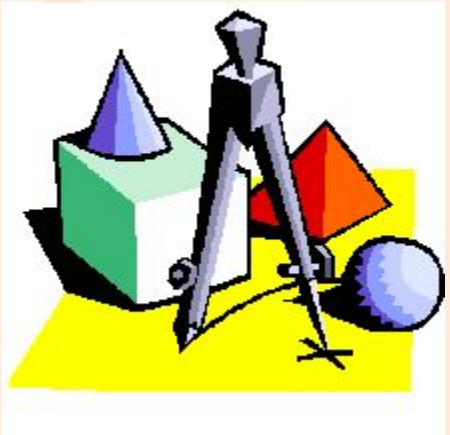

1. Урок полезен, всё понятно.
2. Лишь кое-что чуть-чуть неясно.
3. Ещё придётся потрудиться.
4. Да, трудно всё-таки учиться!

Спасибо за урок!

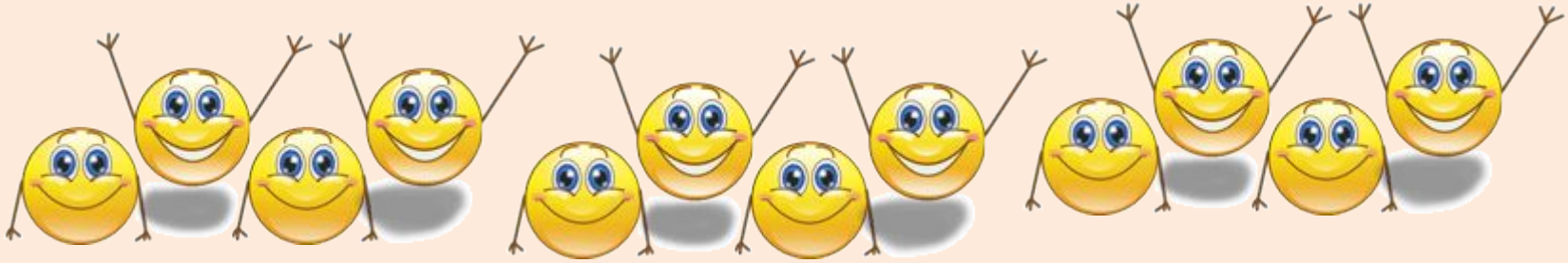