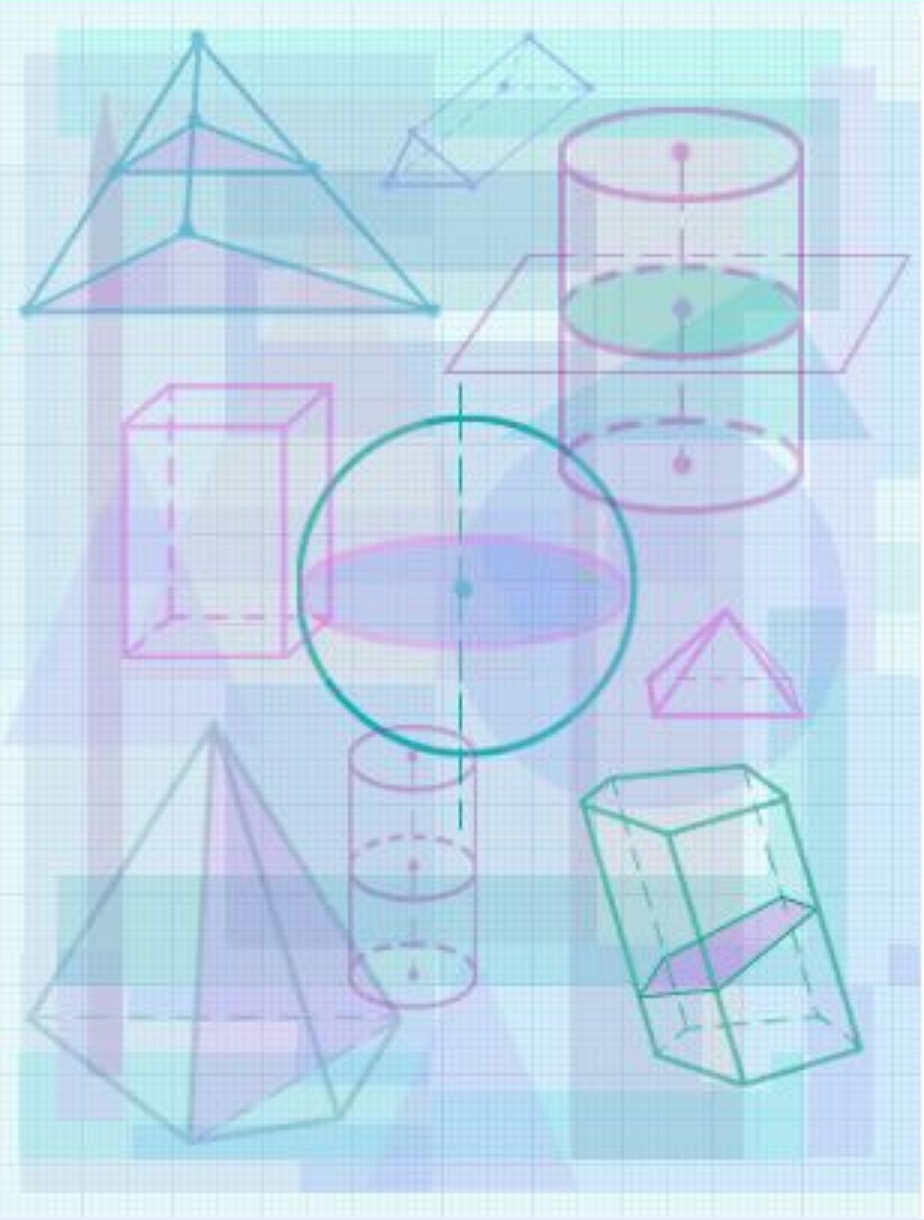

Аксиомы стереометрии.

Некоторые следствия из аксиом.

МОУ СОШ № 256
г. Фокино

Геометрия

Планиметрия

Стереометрия

stereos телесный, твердый, объемный, пространственный

Стереометрия.

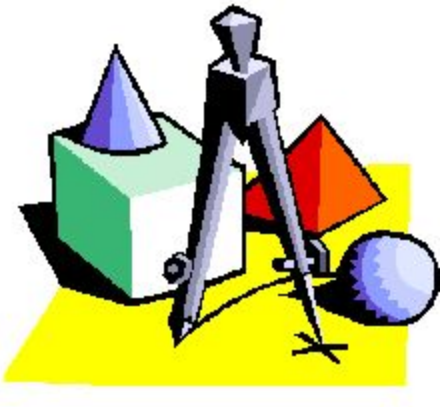

-Раздел геометрии, в котором изучаются свойства фигур в пространстве.

Основные фигуры в пространстве:

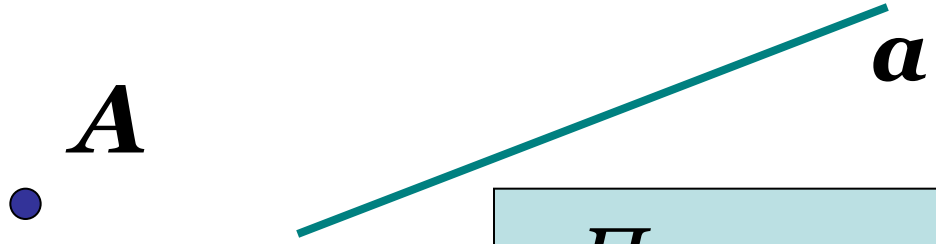

Плоскость.

Прямая.

Точка.

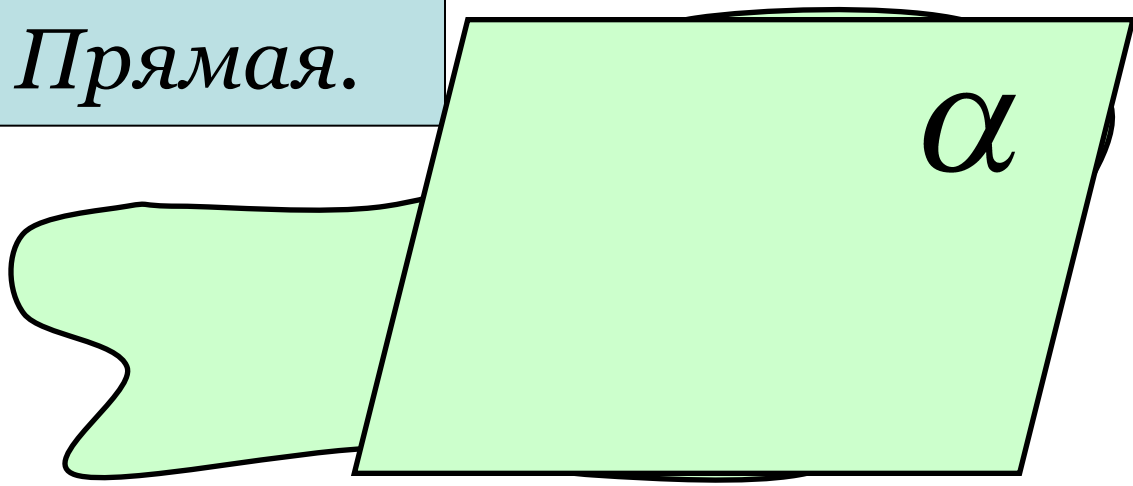

СТЕРЕОМЕТРИЯ

точка $A, B, C, \ldots$

прямая $a, b, c, \ldots$

или $AB, BC, CD, \ldots$

плоскость $\alpha, \beta, \gamma,$

Геометрические тела:

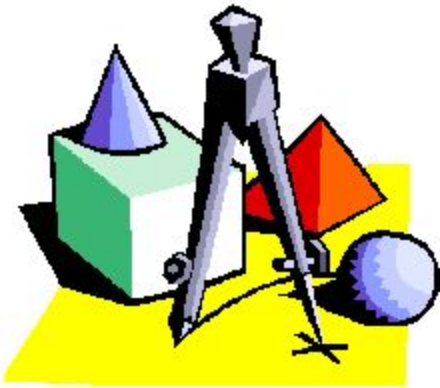

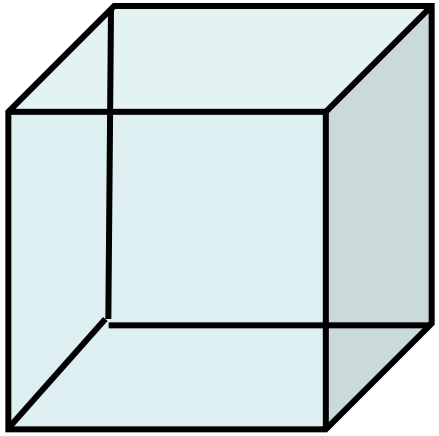

Куб.

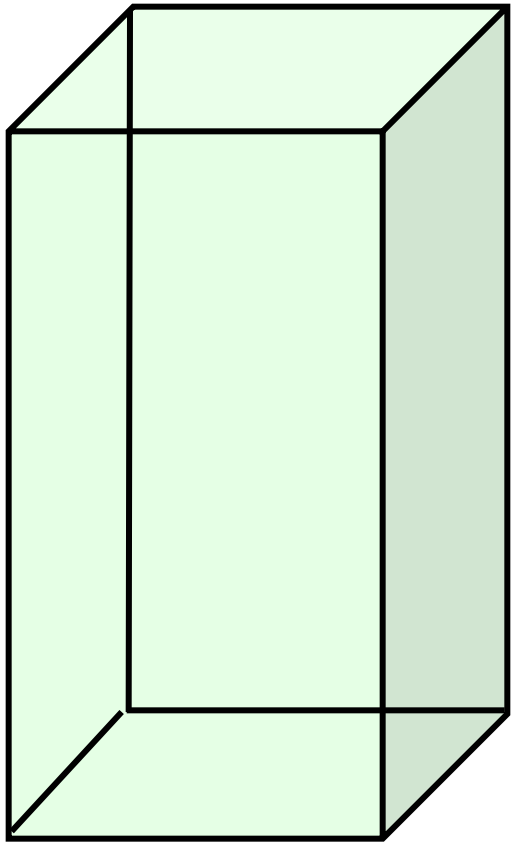

Параллелепипед.

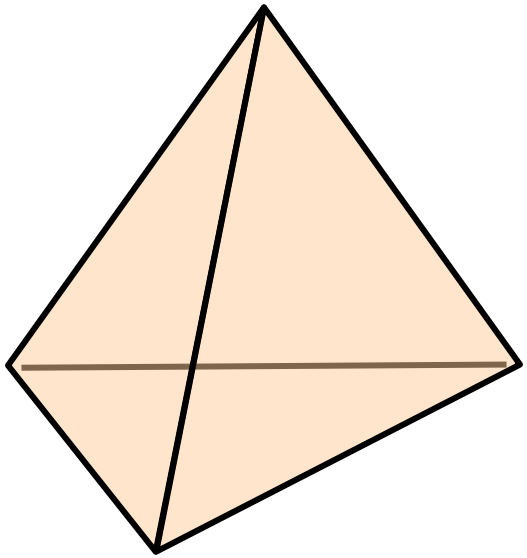

Тетраэдр.

Геометрические понятия.

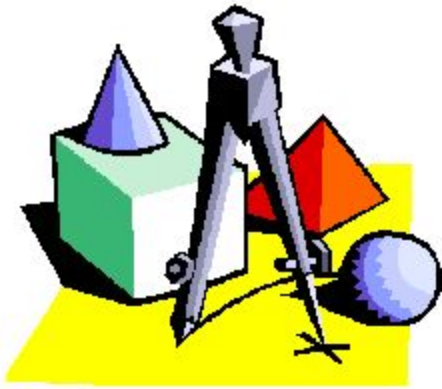

- Плоскость – грань
- Прямая – ребро
- Точка – вершина

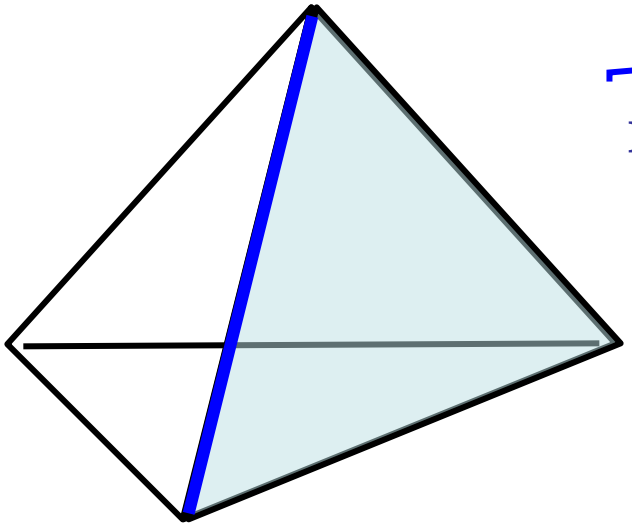

вершина

грань

ребро

Аксиома

(от греч. axíõma – принятие положения)

исходное положение научной теории, принимаемое без доказательства

АКСИОМЫ

планиметрия

Характеризуют взаимное расположение точек и прямых

1. Каждой прямой принадлежат по крайней мере две точки

2. Имеются по крайней мере три точки, не лежащие на одной прямой

3. Через любые две точки проходит прямая, и притом только одна.

Основное понятие геометрии «лежать между»

4. Из трех точек прямой одна и только одна лежит между двумя другими.

стереометрия

А1. Через любые три точки, не лежащие на одной прямой, проходит плоскость, и притом только одна

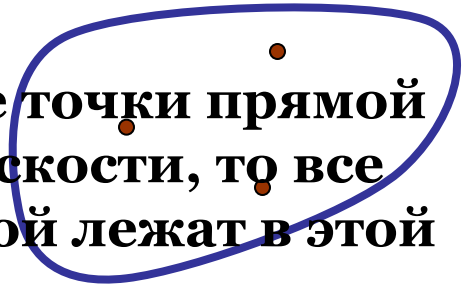

А2. Если две точки прямой лежат в плоскости, то все точки прямой лежат в этой плоскости

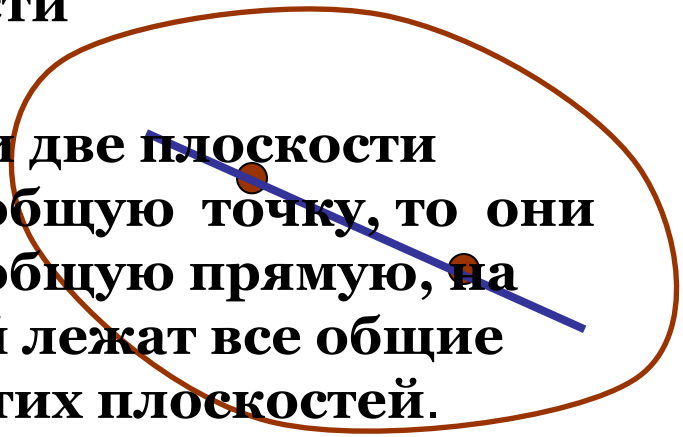

А3. Если две плоскости имеют общую точку, то они имеют общую прямую, на которой лежат все общие точки этих плоскостей.

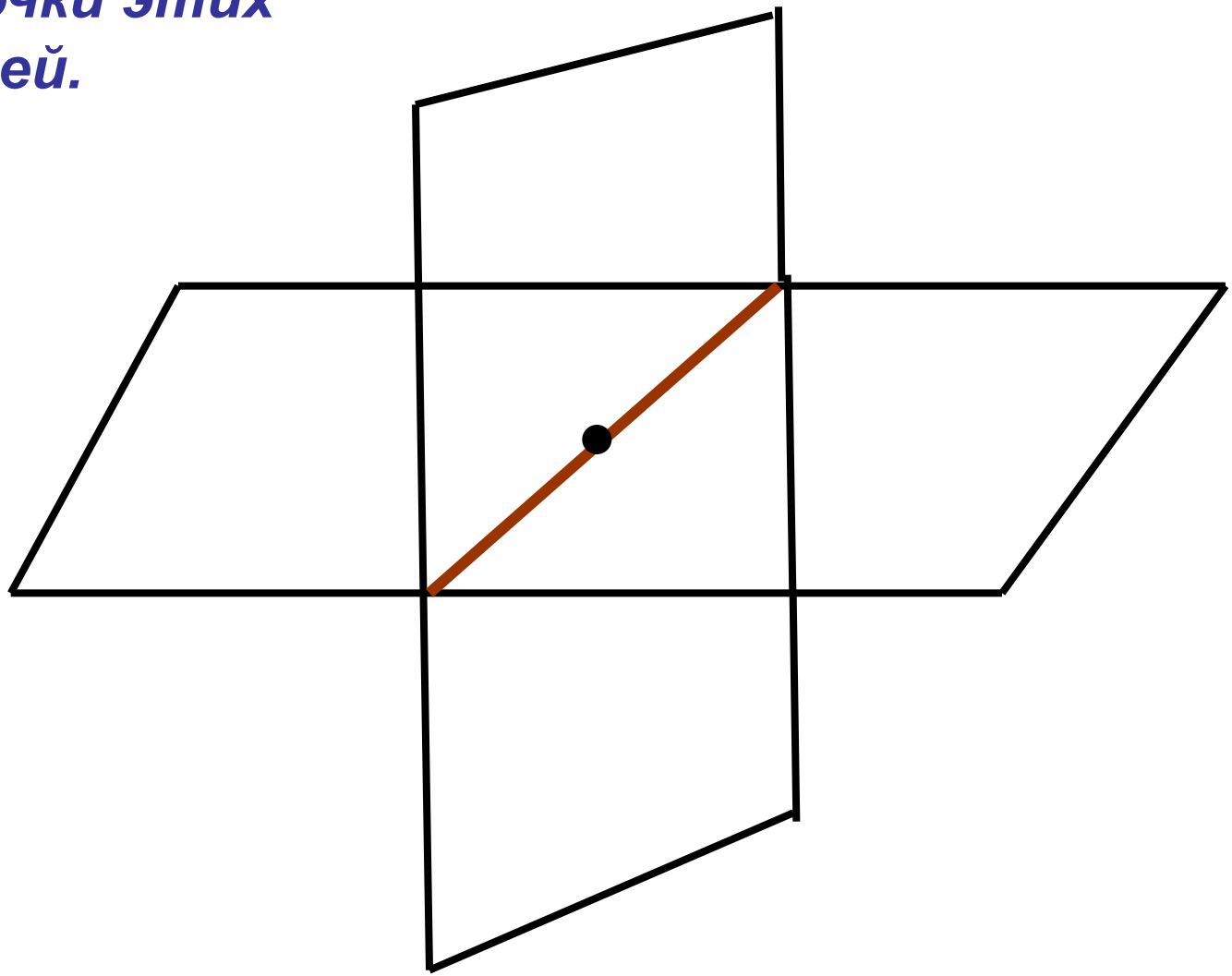

А3. ***Если две плоскости имеют общую точку, то они имеют общую прямую, на которой лежат все общие точки этих плоскостей.***

Аксиомы стереометрии описывают:

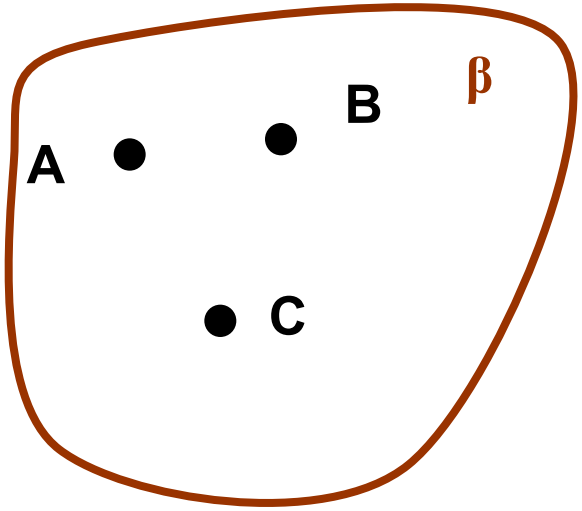

А1.

Способ задания плоскости.

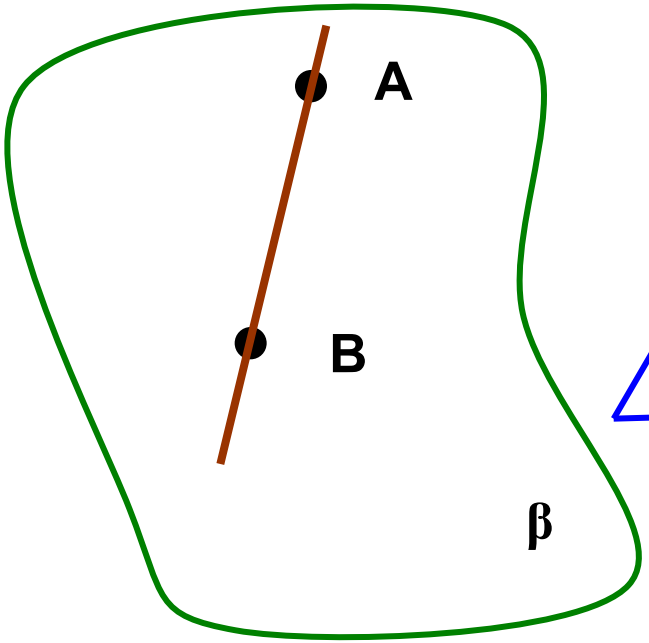

А2.

Взаимное расположение прямой и плоскости

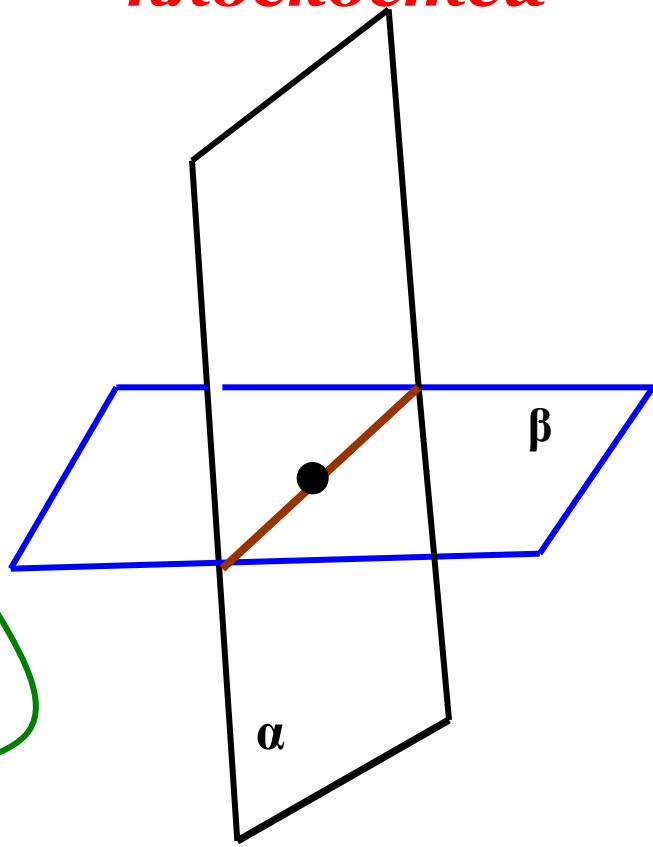

А3.

Взаимное расположение плоскостей

Способы задания плоскости

1.

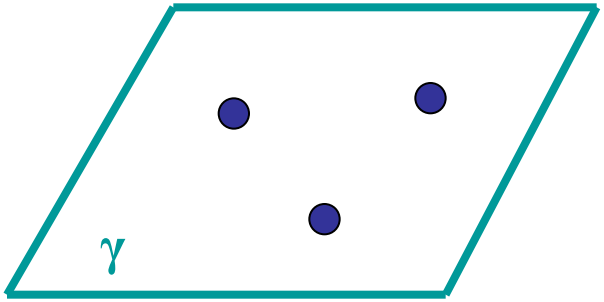

Плоскость можно провести через три точки.

Аксиома 1

2.

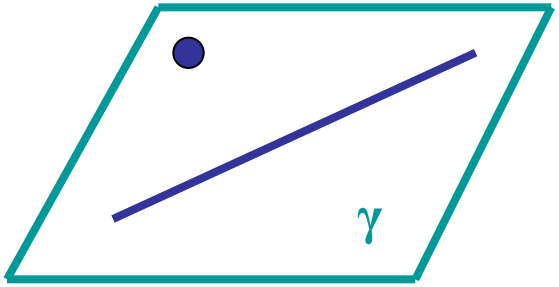

Можно провести через прямую и не лежащую на ней точку.

Теорема 1

3.

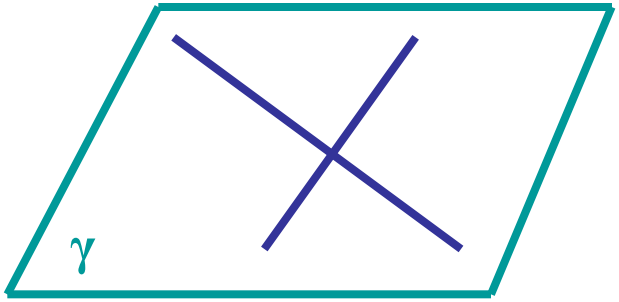

Можно провести через две пересекающиеся прямые.

Теорема 2

A_1

Взаимное расположение прямой и плоскости.

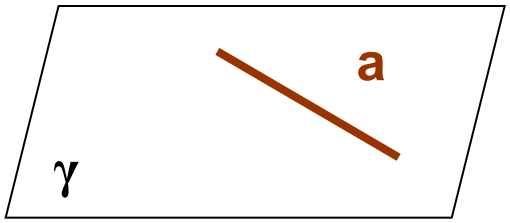

Прямая лежит в плоскости.

$a \subset \gamma$

Множество общих точек.

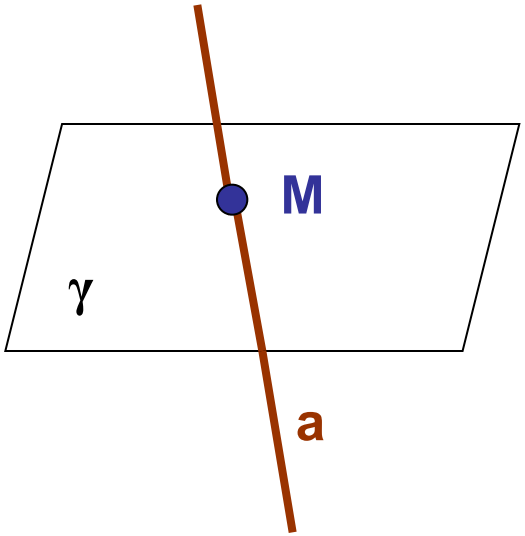

Прямая пересекает плоскость.

$a \cap \gamma = M$

Единственная общая точка.

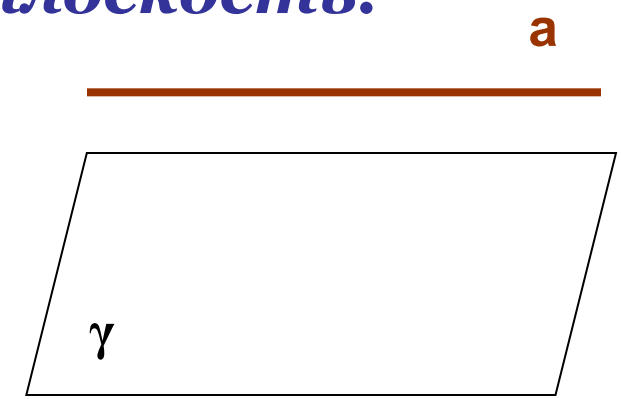

Прямая не пересекает плоскость.

$a \not\subset \gamma$

Нет общих точек.

A_2

Следствия из аксиом стереометрии.

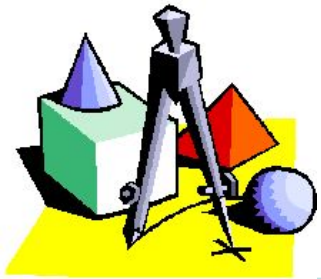

Следствие	Чертеж	формулировка
№ 1 (Т)	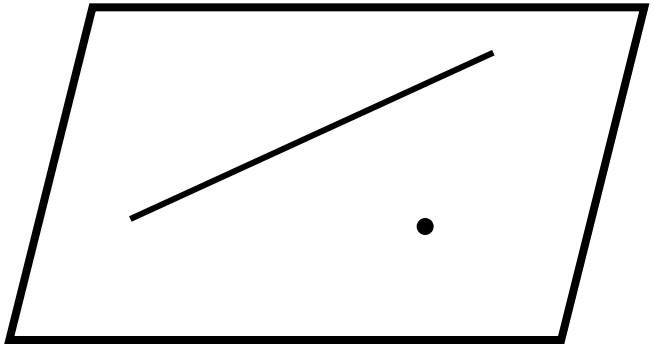	Через прямую и не лежащую на ней точку проходит плоскость, и притом только одна.
№ 2 (Т)	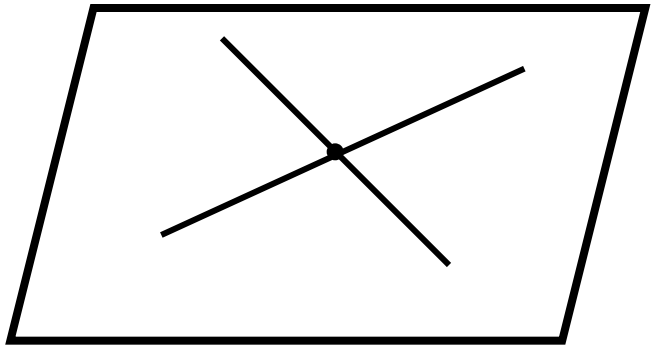	Через две пересекающиеся прямые проходит плоскость, и притом только одна.

Прочти чертеж

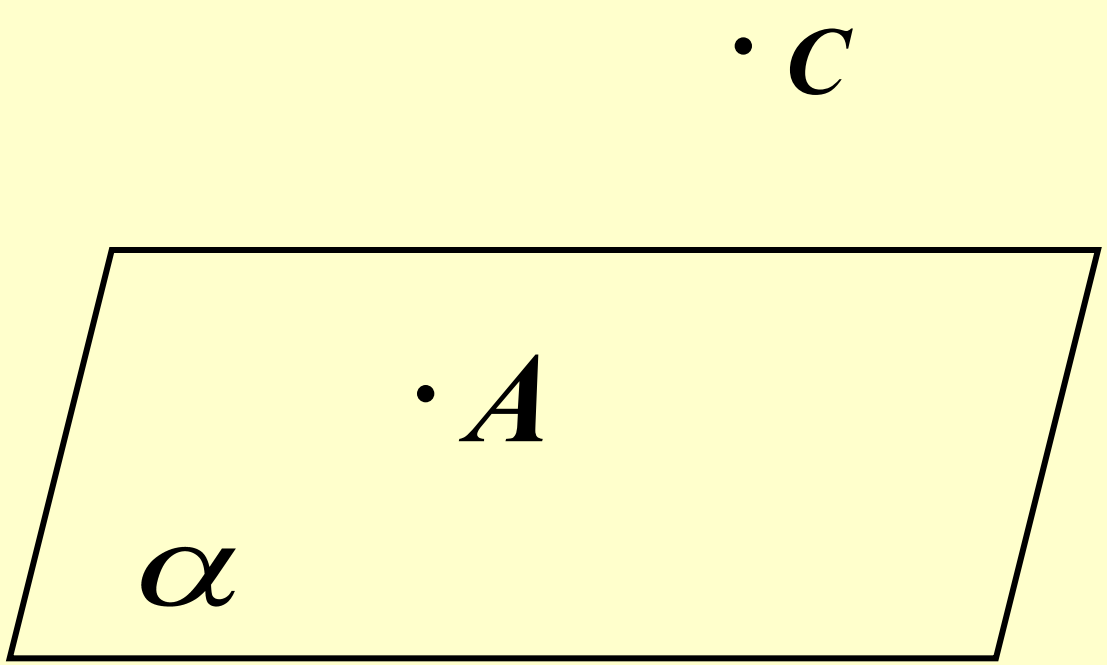

$A \in \alpha$

$C \notin \alpha$

Прочти чертеж

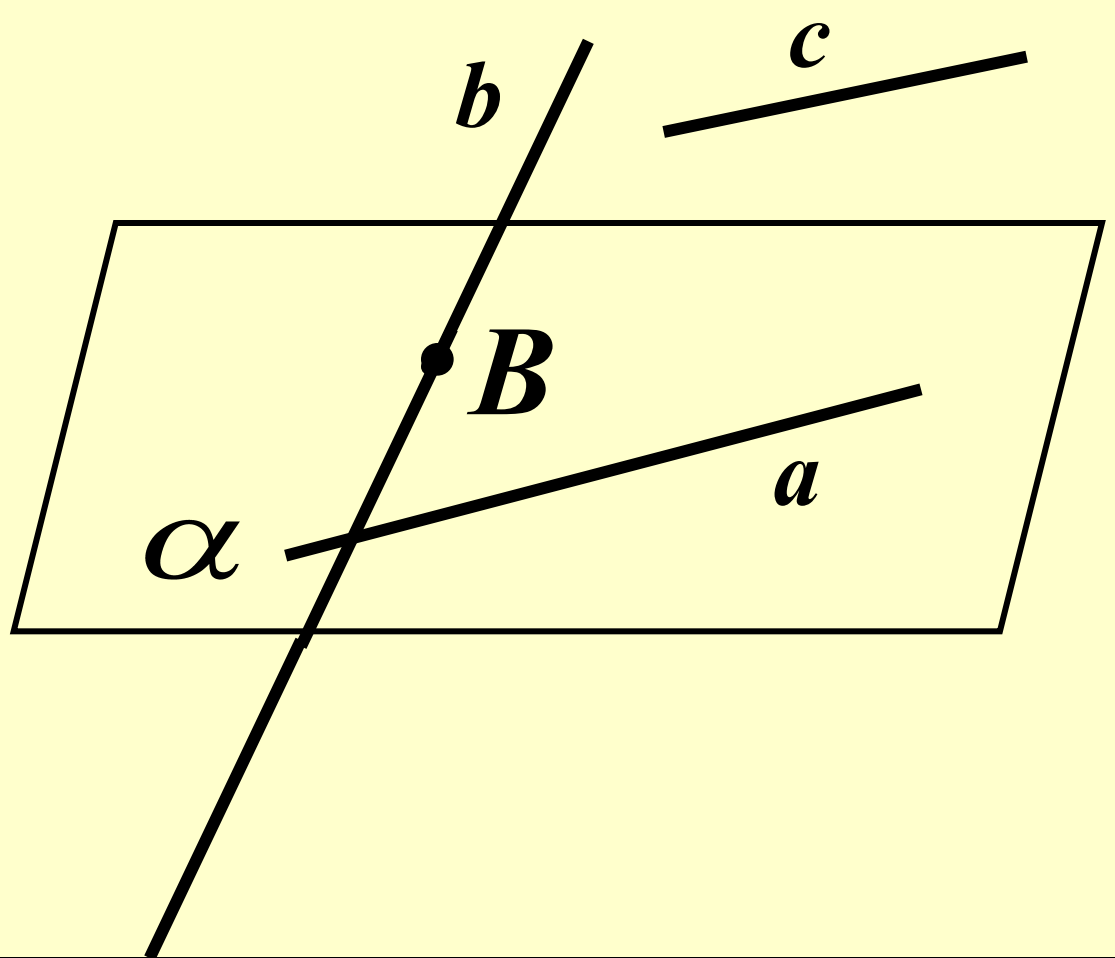

$a \in \alpha$

$b \cap \alpha = B$

$c \notin \alpha$

Прочти чертеж

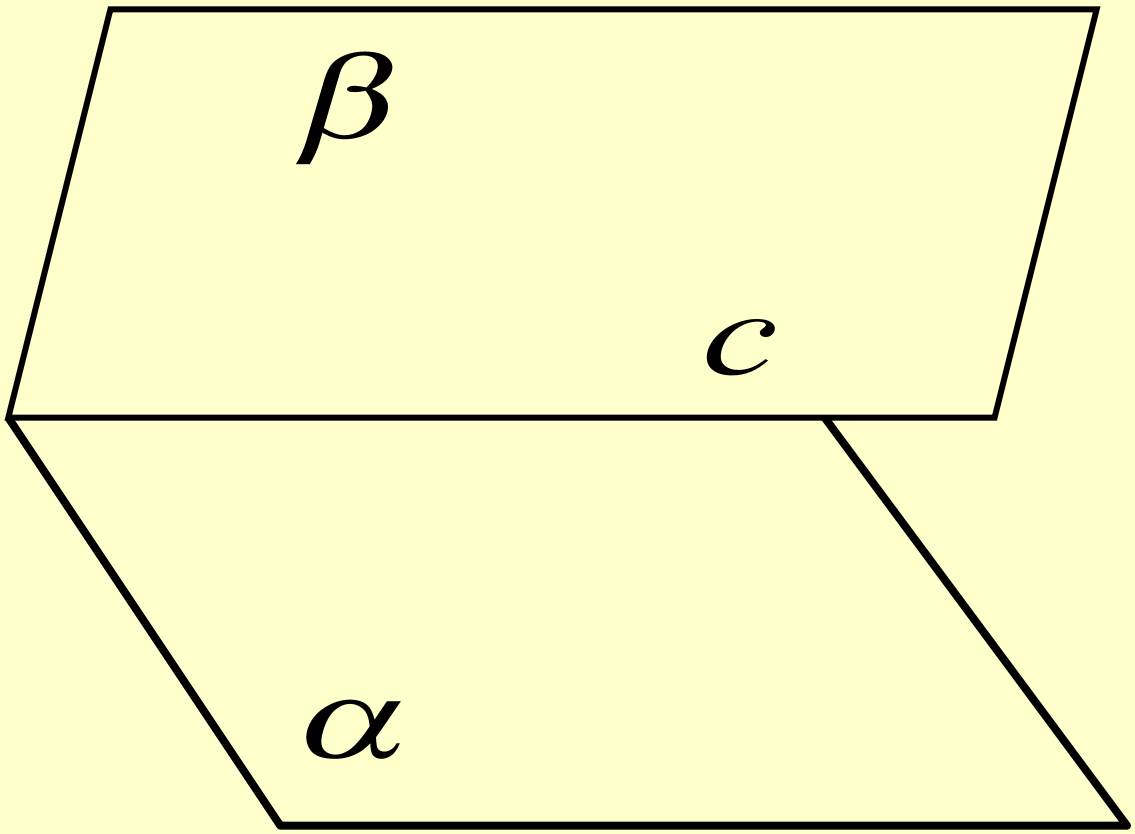

$$\alpha \cap \beta = c$$

- ***Пользуясь данным рисунком, назовите:***

- ***а) четыре точки, лежащие в плоскости SAB, в плоскости ABC;***
- ***б) плоскость, в которой лежит прямая MN, прямая KM;***
- ***в) прямую, по которой пересекаются плоскости ASC и SBC , плоскости SAC и CAB.***

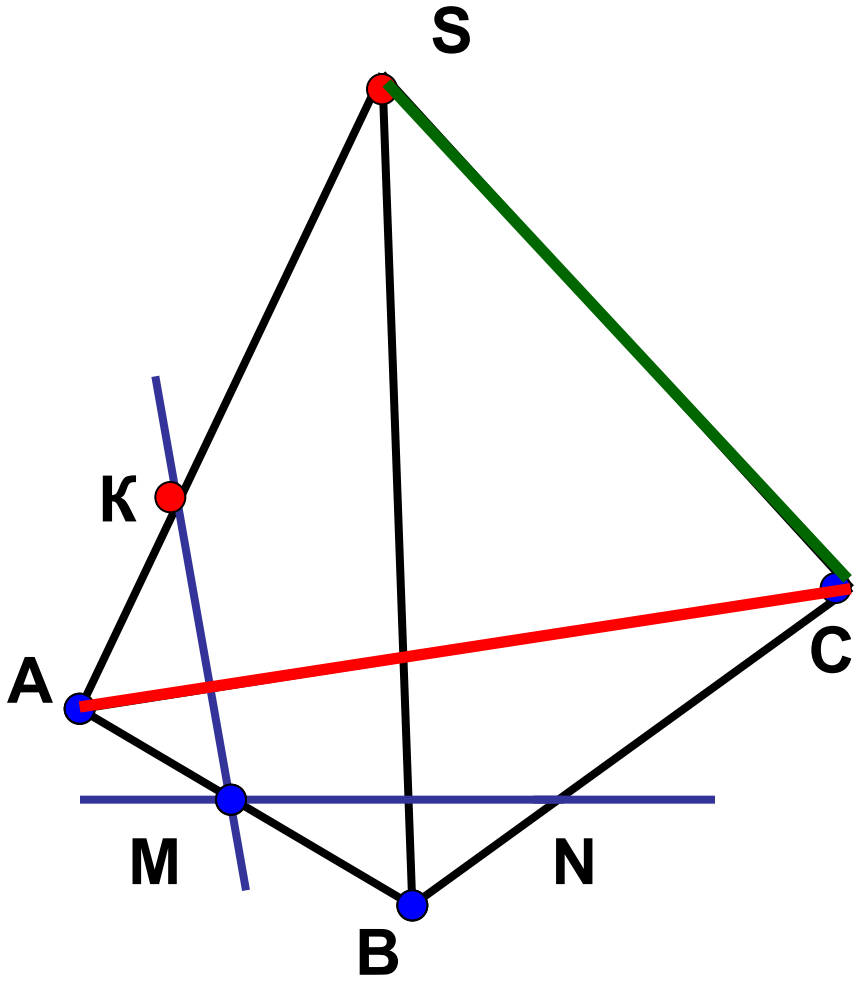

- ***Пользуясь данным рисунком, назовите:***

- ***а) две плоскости, содержащие прямую DE , прямую EF***
- ***б) прямую, по которой пересекаются плоскости***

  DEF и SBC; плоскости FDE и SAC ;
- ***в) две плоскости, которые пересекает прямая SB; прямая AC .***

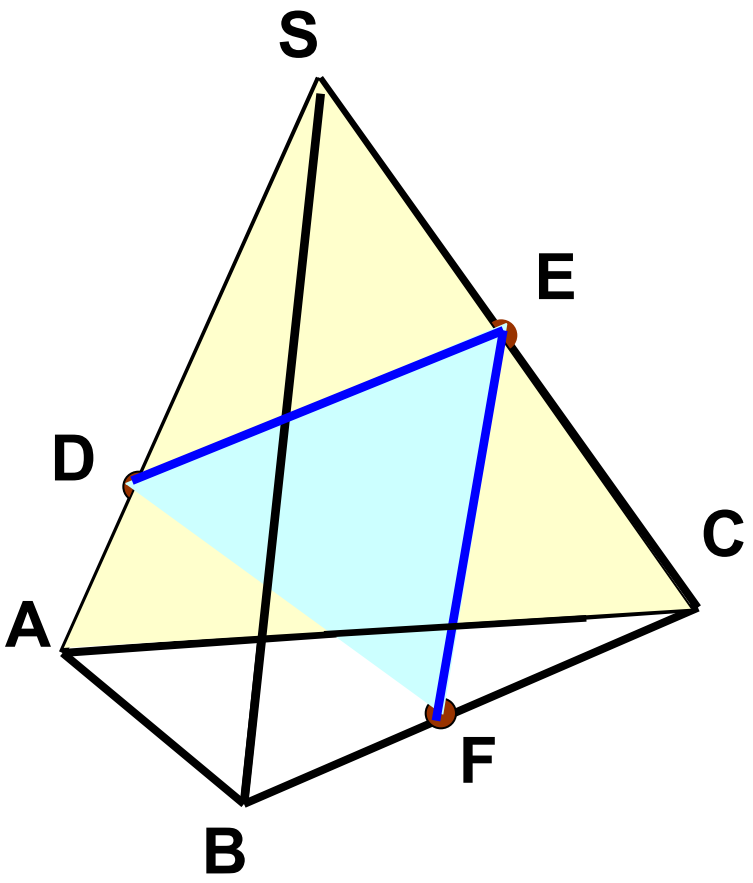

- ***Пользуясь данным рисунком, назовите:***

- ***а) три плоскости, содержащие прямую B_1C; прямую AB_1;***

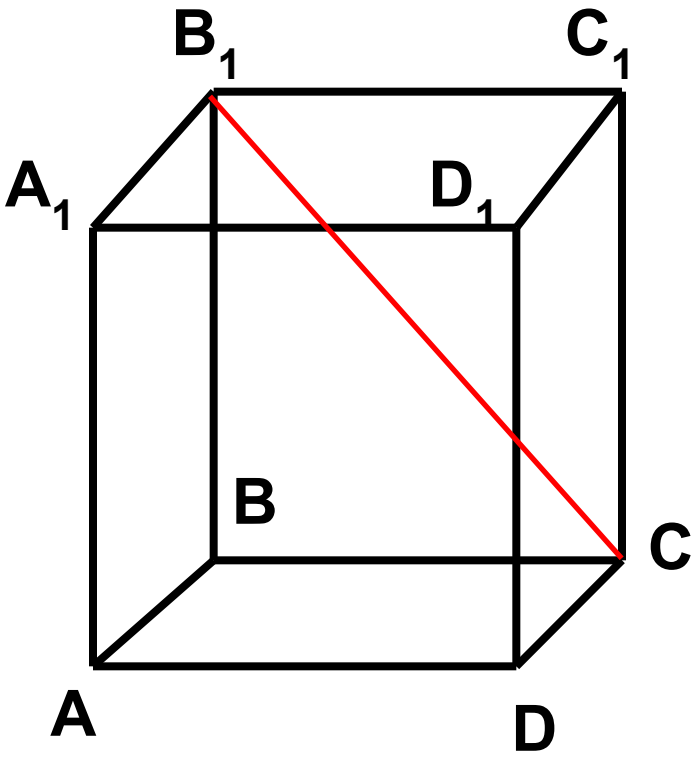

a)

B_1C

?

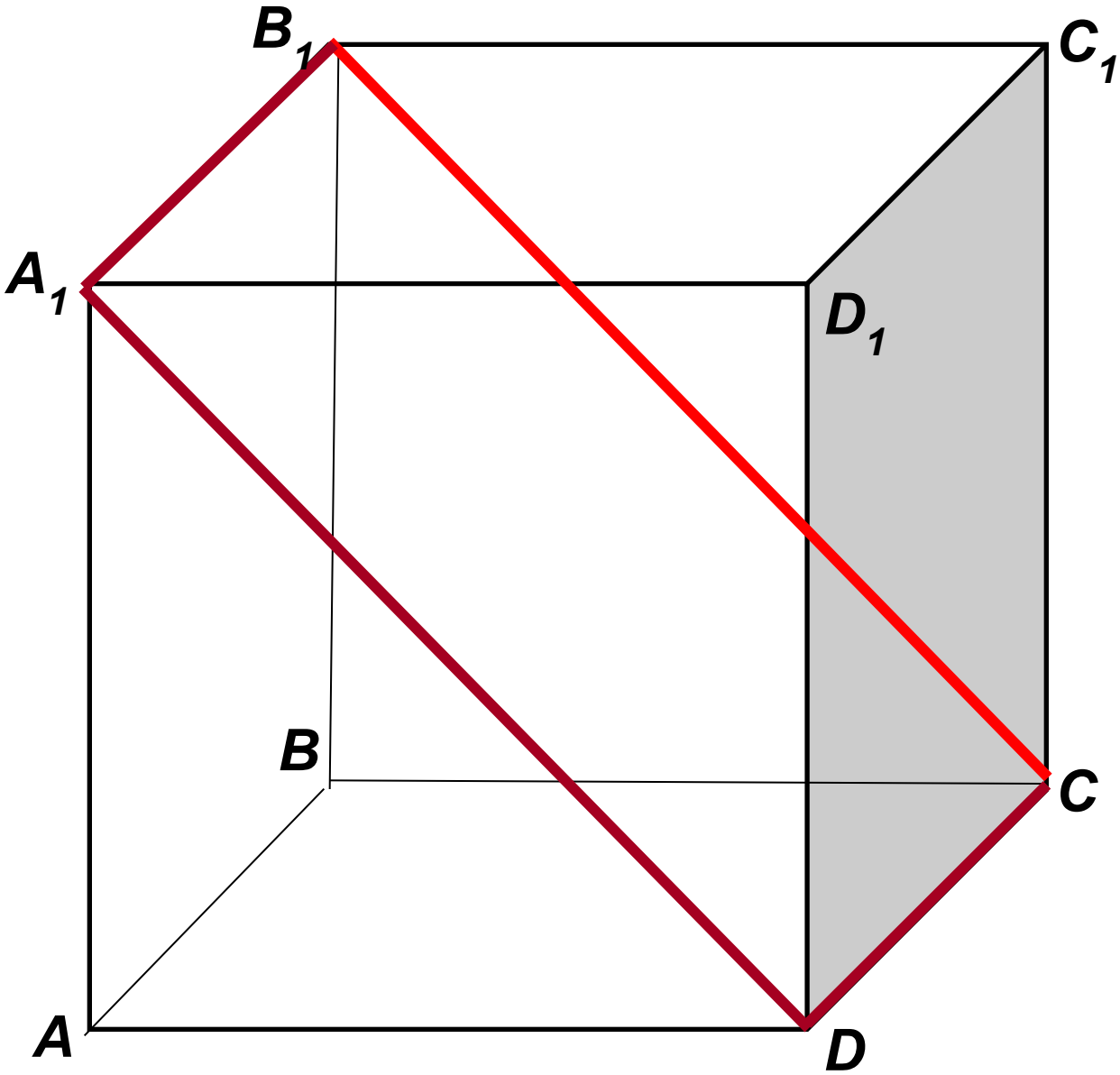

a)

B_1C

?

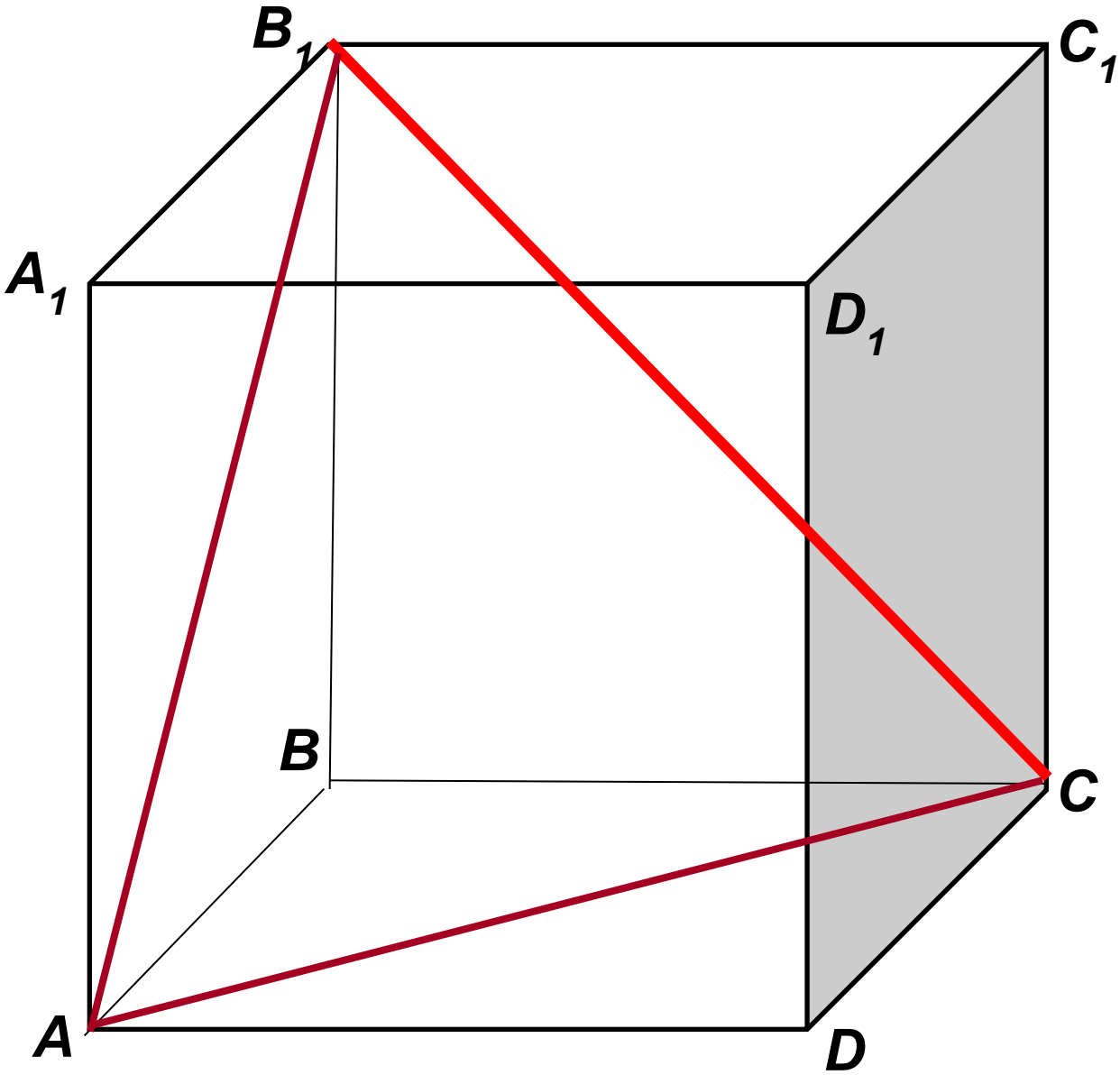

- ***Пользуясь данным рисунком, назовите:***

- ***а) три плоскости, содержащие прямую B_1C; прямую AB_1;***
- ***б) прямую, по которой пересекаются плоскости B_1CD и AA_1D_1; плоскости ADC_1 и A_1B_1B;***

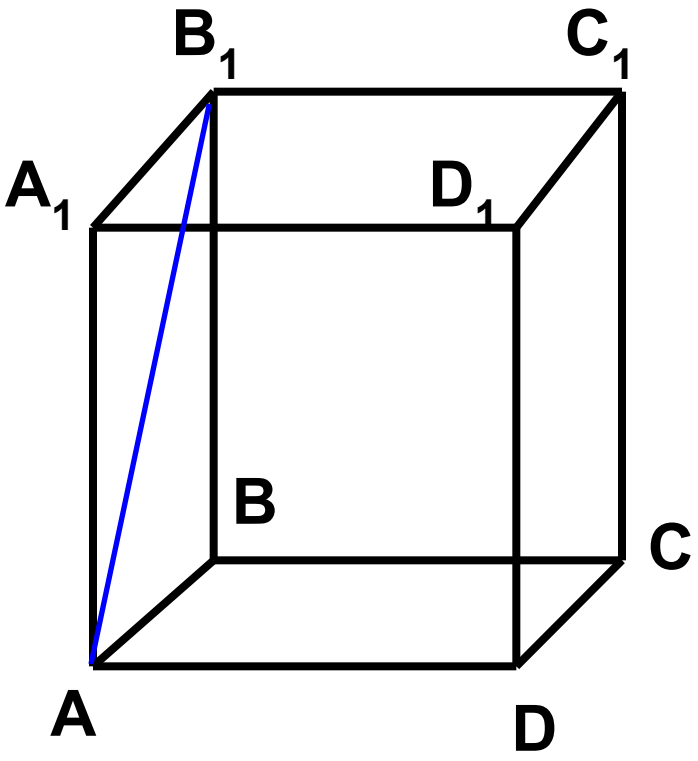

б)

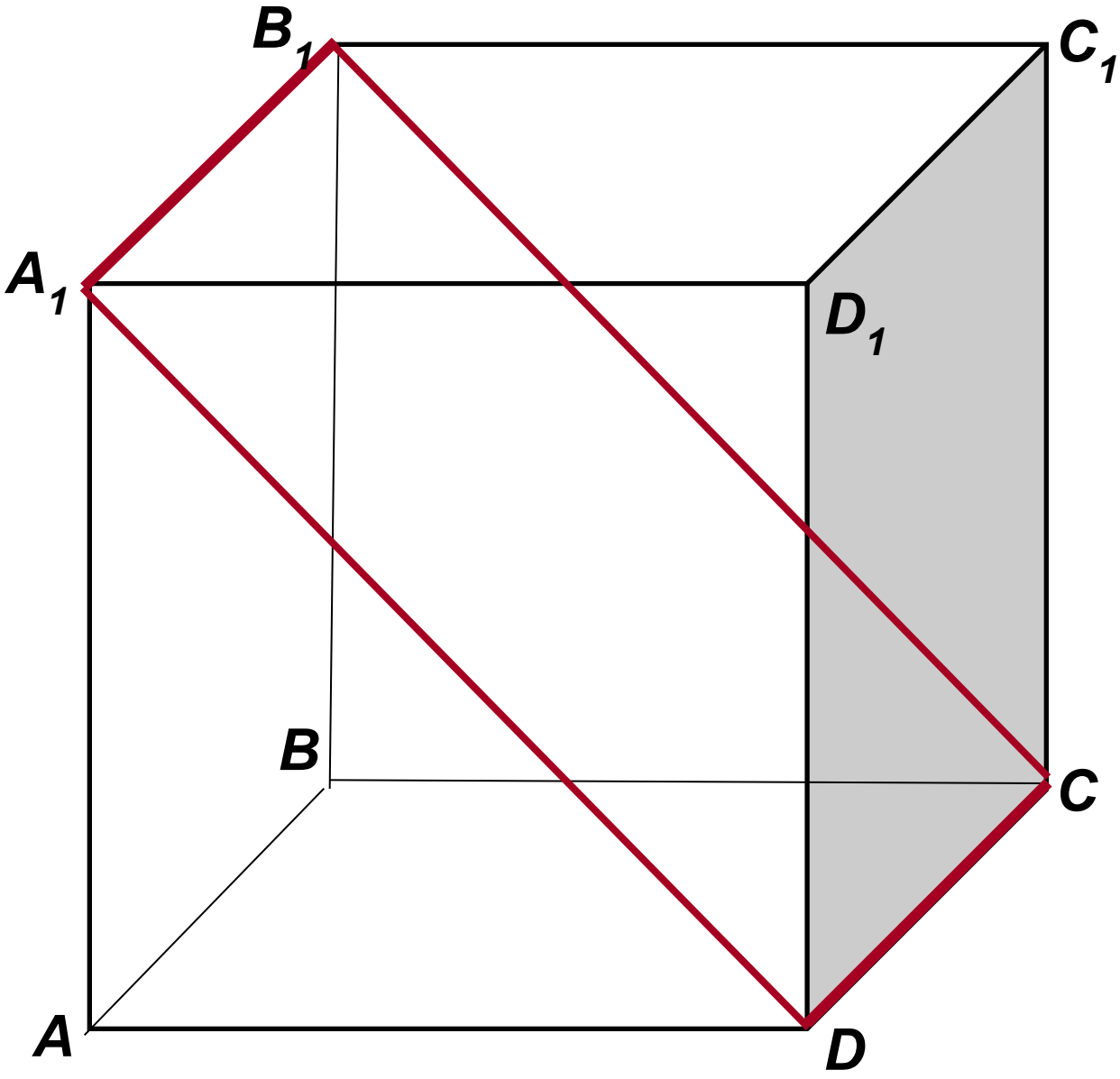

- ***Пользуясь данным рисунком, назовите:***

- ***а) три плоскости, содержащие прямую B_1C; прямую AB_1;***
- ***б) прямую, по которой пересекаются плоскости B_1CD и AA_1D_1; плоскости ADC_1 и A_1B_1B;***
- ***в) плоскость, не пересекающуюся с прямой CD_1; с прямой BC_1***

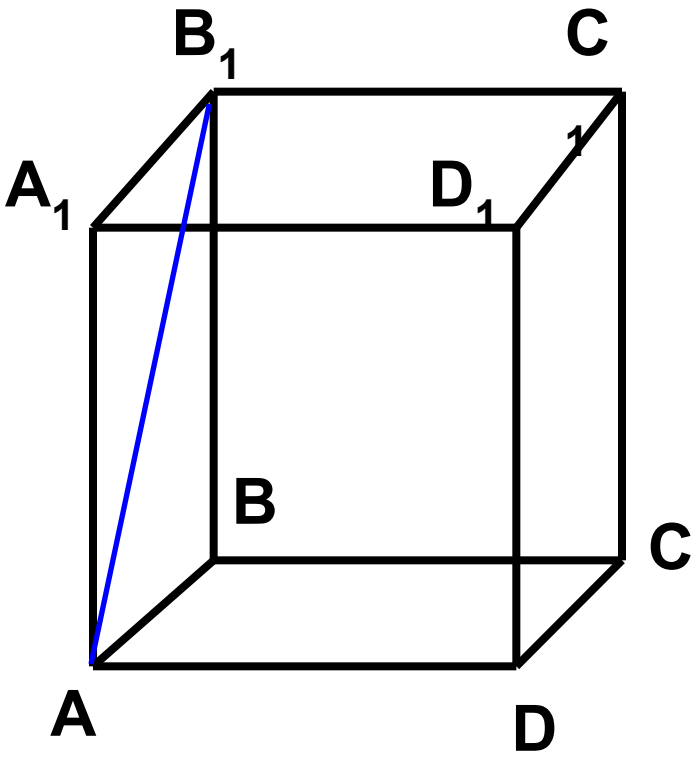

в)

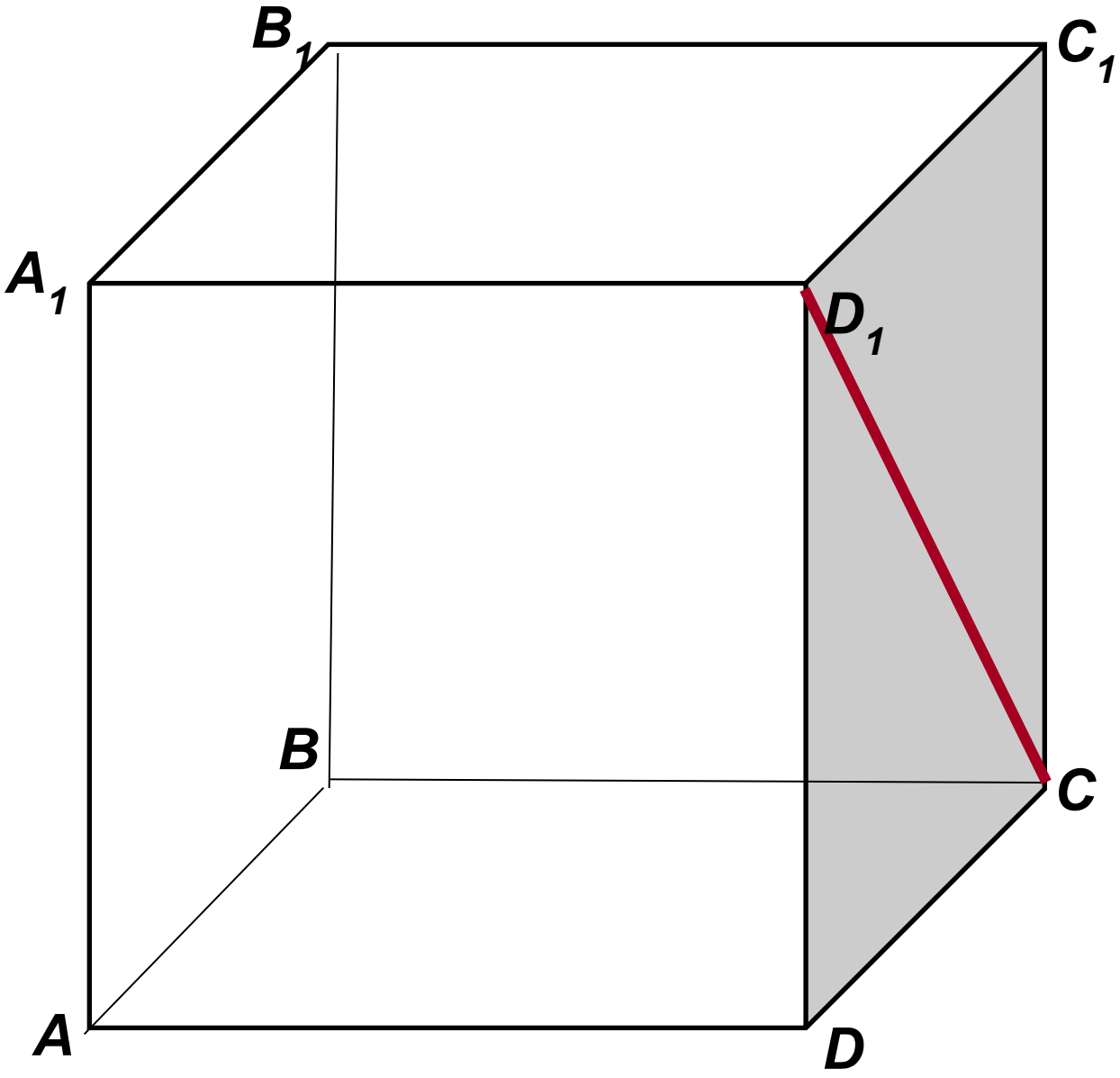

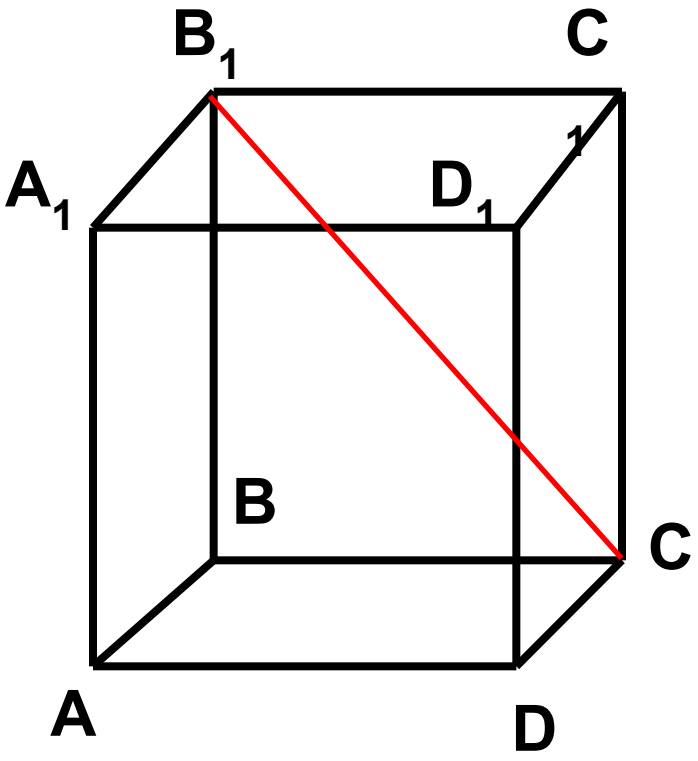

- ***Пользуясь данным рисунком, назовите:***

- ***а) три плоскости, содержащие прямую B_1C; прямую AB_1;***
- ***б) прямую, по которой пересекаются плоскости B_1CD и AA_1D_1; плоскости ADC_1 и A_1B_1B;***
- ***в) плоскость, не пересекающуюся с прямой CD_1; с прямой BC_1***

Закрепление изученного материала.

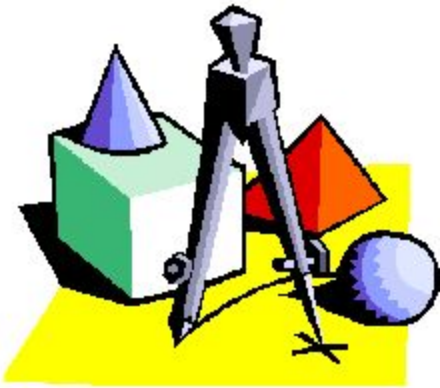

- № 1;
- № 2 (б,д);

Домашнее задание:

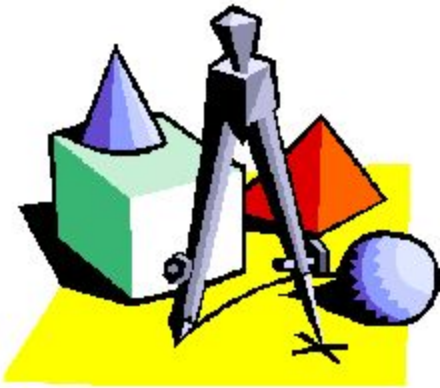

1) Выучить аксиомы и следствия из них. Задания 4 – 12 в рабочей тетради.

2) П. 1-3 стр. 4 – 7.

3) №№ 4; 6; 10.

Успехов!

Комментарий:

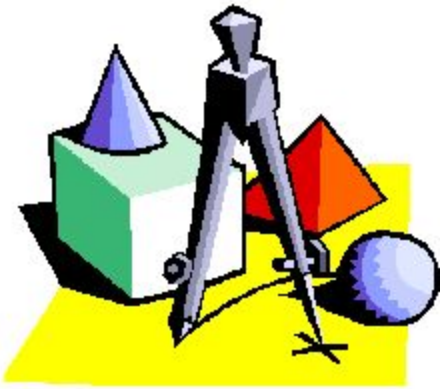

№ 6.

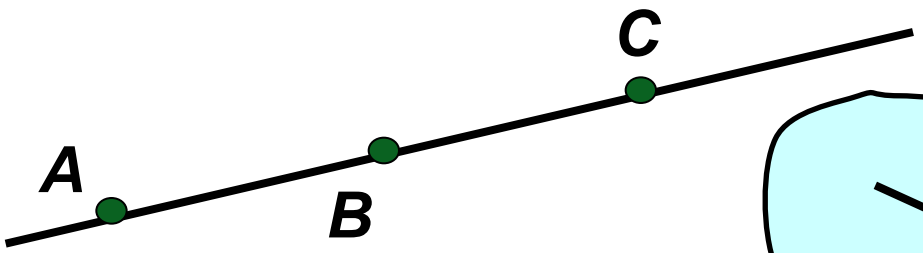

1 случай: ***точки лежат на одной прямой.***

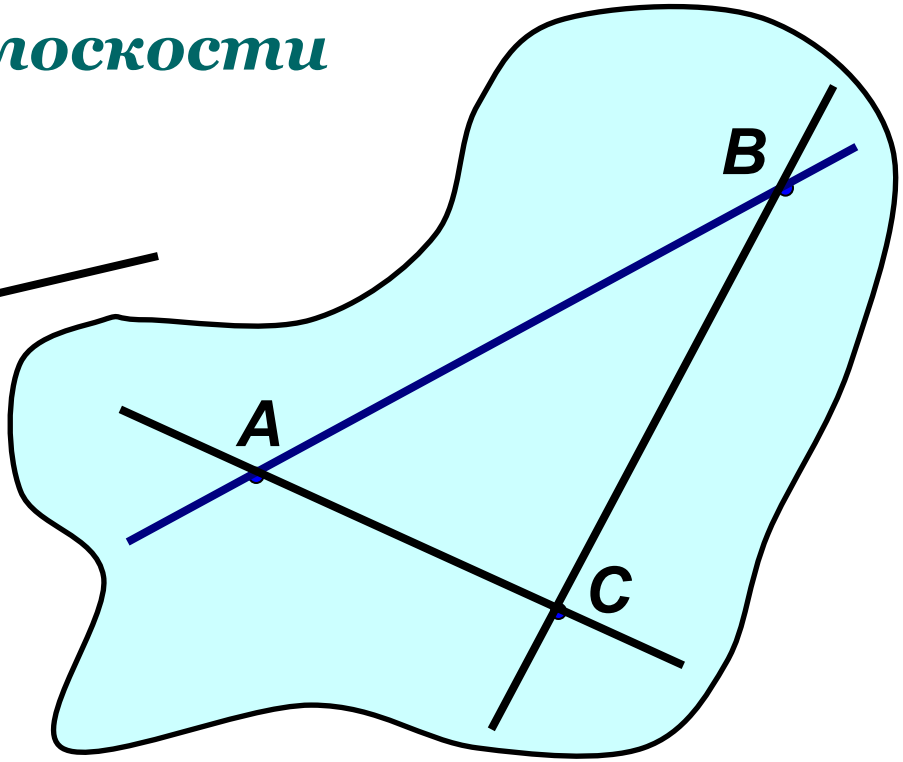

2 случай: ***точки лежат в одной плоскости***