Аттестационная работа

Слушателя курсов повышения квалификации по программе: «Проектная и исследовательская деятельность как способ формирования метапредметных результатов обучения в условиях реализации ФГОС»

_____Костелова Людмила Анатольевна_____Фамилия,
имя, отчествоМБОУ ООШ
№ 279 г. Гаджиево ЗАТО Александровск Мурманской облас
и Образовательное учреждение, рай

На тему:

ЛАБОРАТОРНАЯ РАБОТА

Композиция преобразований плоских фигур

Краткая характеристика

- Предлагаемая методическая разработка может быть предложена учащимся 5-6 классов для объяснения отличительных особенностей проектной работы и исследовательской работы
- В МБОУ ООШ № 279 г. Гаджиево ежегодно проводится набор в кадетские классы, имеется научное общество школьников. Ежегодно проводятся школьные конференции проектных и исследовательских работ
- Цель: привлечение контингента к исследовательской работе по курсу математики

Цель: изучение свойства геометрических преобразований в композиции

Объект: невыпуклый многоугольник

Задачи:

1. Определить виды преобразований фигуры в композиции
2. Восстановить цепь преобразований изменения фигуры
3. Выполнить построение, меняя порядок преобразований
4. Сравнить результаты и сделать вывод

СПРАВОЧНЫЙ МАТЕРИАЛ

Виды преобразований

Преобразование	Рисунок	Изменение фигуры
1. Параллельный перенос	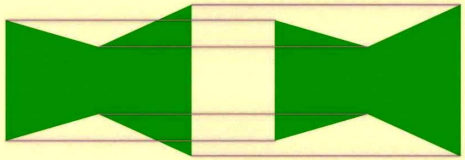	нет
2. Осевая симметрия	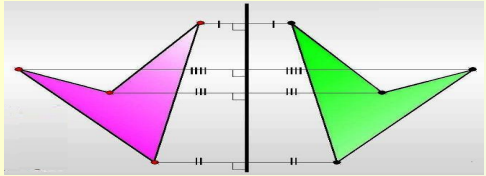	нет
3. Центральная симметрия	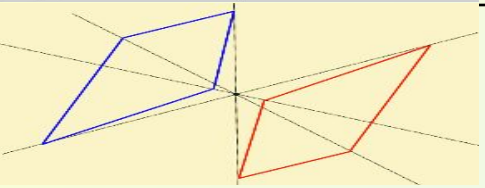	нет
4. Поворот	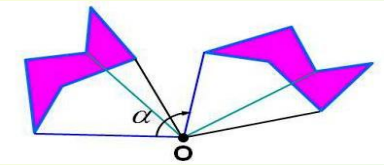	нет
5 Подобие	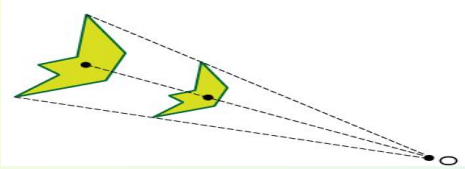	да

Материалы и инструменты: открытка, ножницы, линейка, карандаш, клей, фломастер, транспортир, ластик, альбом для рисования

ХОД РАБОТЫ

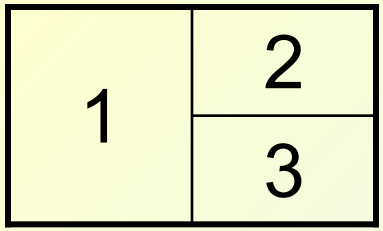

1. Разрезать открытку на 3 части, пронумеровать по образцу

2. Наложить части 2 и 3

3. Из совмещенных частей вырезать фигуру - невыпуклый многоугольник

4. Выделите черным фломастером одну и ту же сторону на каждой фигуре № 2 и № 3

5. Наложить фигуру № 2 на часть 1

6. Карандашом обвести периметр наложенной фигуры

7. Выдели черным фломастером нужную сторону

8. С помощью линейки на расстоянии 1 см от каждой стороны фигуры провести параллельные прямые

9. Черным фломастером выдели на параллельной прямой нужную сторону фигуры № 1

10. Вырезать полученную новую фигуру № 1

11. Произвольно наклеить на альбомный лист фигуры № 1, № 2

12. Наклеить другой альбомный лист посередине фигуру № 3

Ответьте на вопросы:

1. Назовите основные элементы фигур
2. Какие элементы меняют размеры?
3. Назовите равные и неравные фигуры
4. Назовите общее для всех преобразование
5. Какие преобразования использованы при движении фигуры № 2 для получения фигуры № 1
6. Какое самое сложное для восстановления преобразование в композиции?
7. Как восстановить поворот подобных фигур?

ВОССТАНОВЛЕНИЕ ПОВОРОТА ПОДОБНЫХ ФИГУР

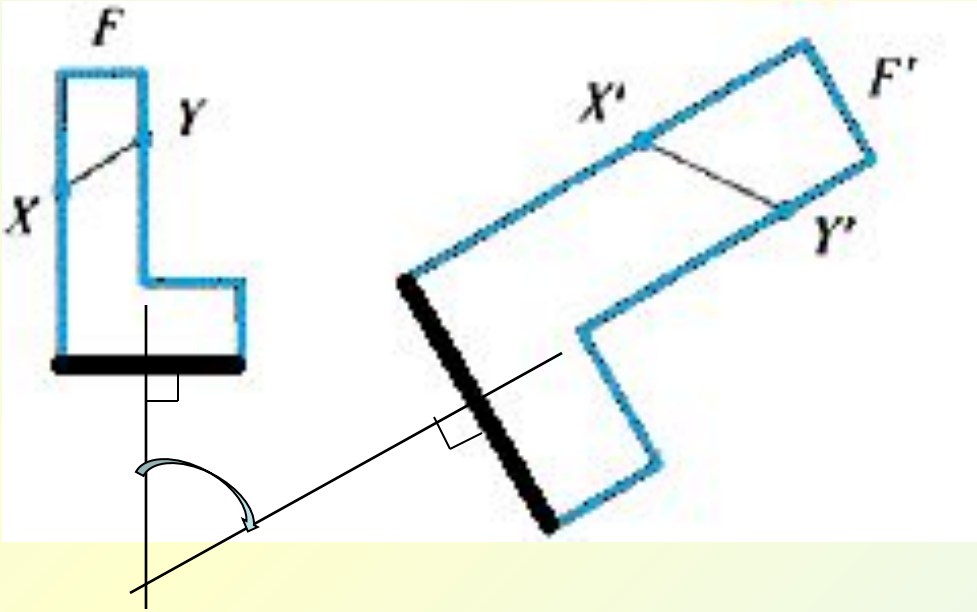

1. Отметить середину выделенных черным фломастером сторон подобных фигур
2. Провести через середины перпендикулярные прямые
3. Точка пересечения серединных перпендикуляров – центр поворота
4. С помощью транспортира определить угол поворота

Задание

- 1. Выполните построения, изменив порядок преобразований в композиции на листе с фигурой № 3 для получения фигуры , равной фигуре № 1

- 2. Сделайте вывод