Будем считать

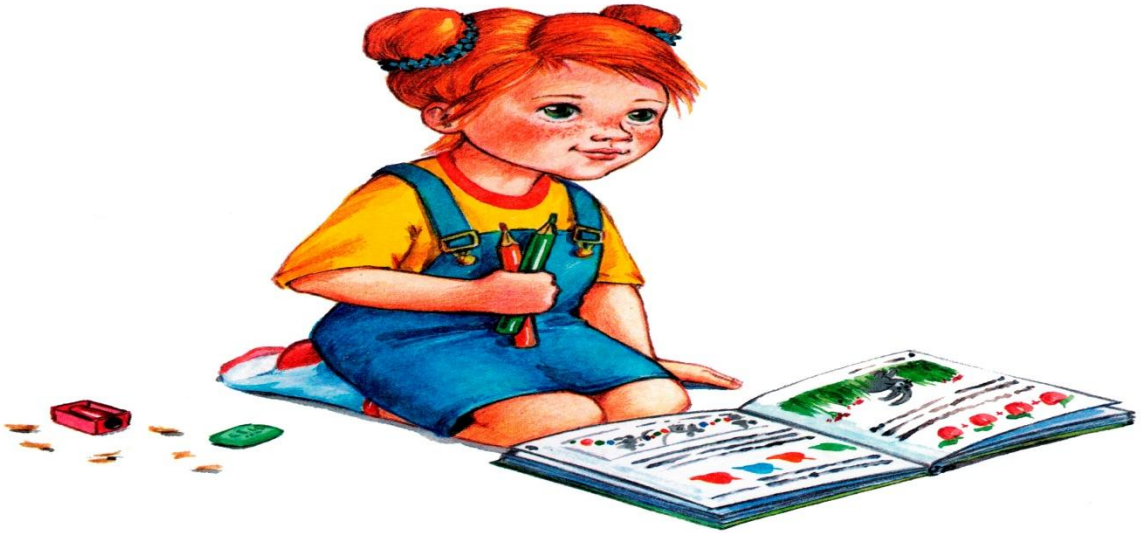

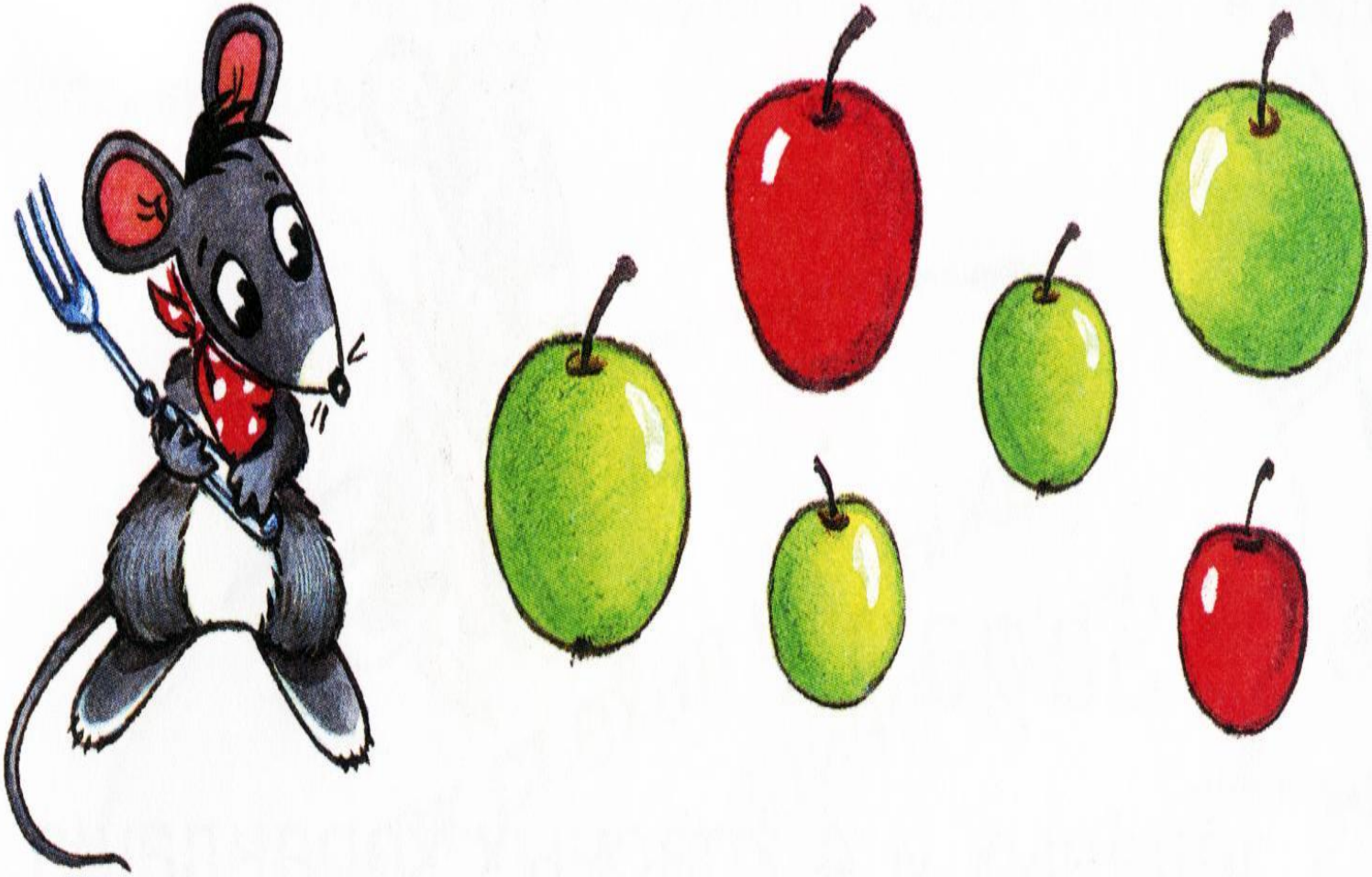

Какая дорожка длиннее? Короче?

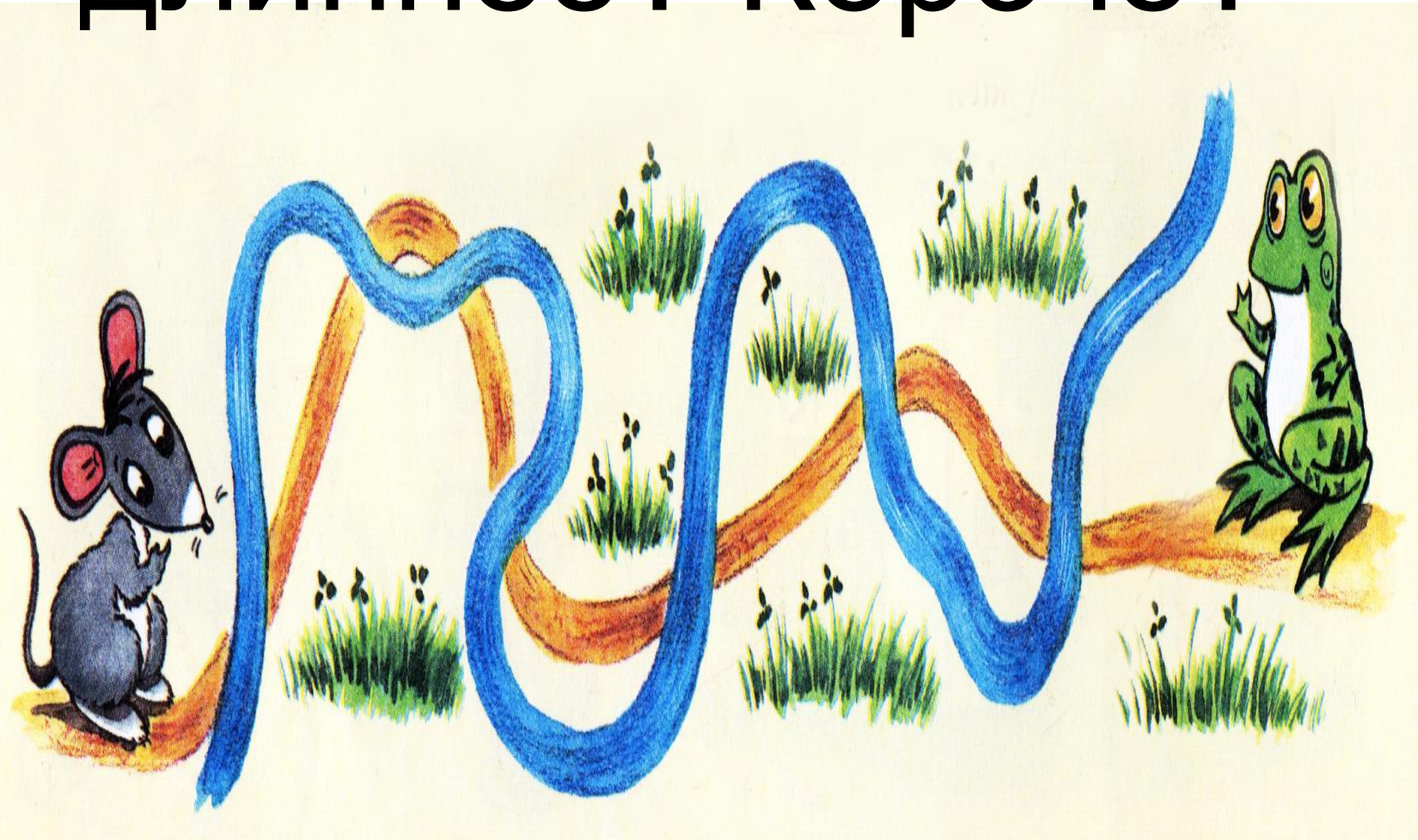

Построй ряд чисел из ответов

- К задуманному числу прибавили 1 и получили 7. Какое число задумали?

- Какое число при счёте следует за числом 9?
- Число на 1 меньше, чем 8.
- Какое число имеет соседей 3 и 5?

- Какое число предшествует числу 4?

ПРОВЕРЬ

6 10 7 4 3

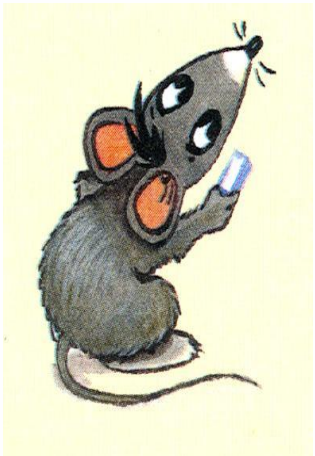

30

10 10

М О Л О Д Ц Ы