СЧЕТ В ПРЕДЕЛАХ СЕМИ. ГЕОМЕТРИЧЕСКИЕ ФИГУРЫ. ЗАКРЕПЛЕНИЕ.

Воспитатель ст.гр. №8
Чеснокова И. В.

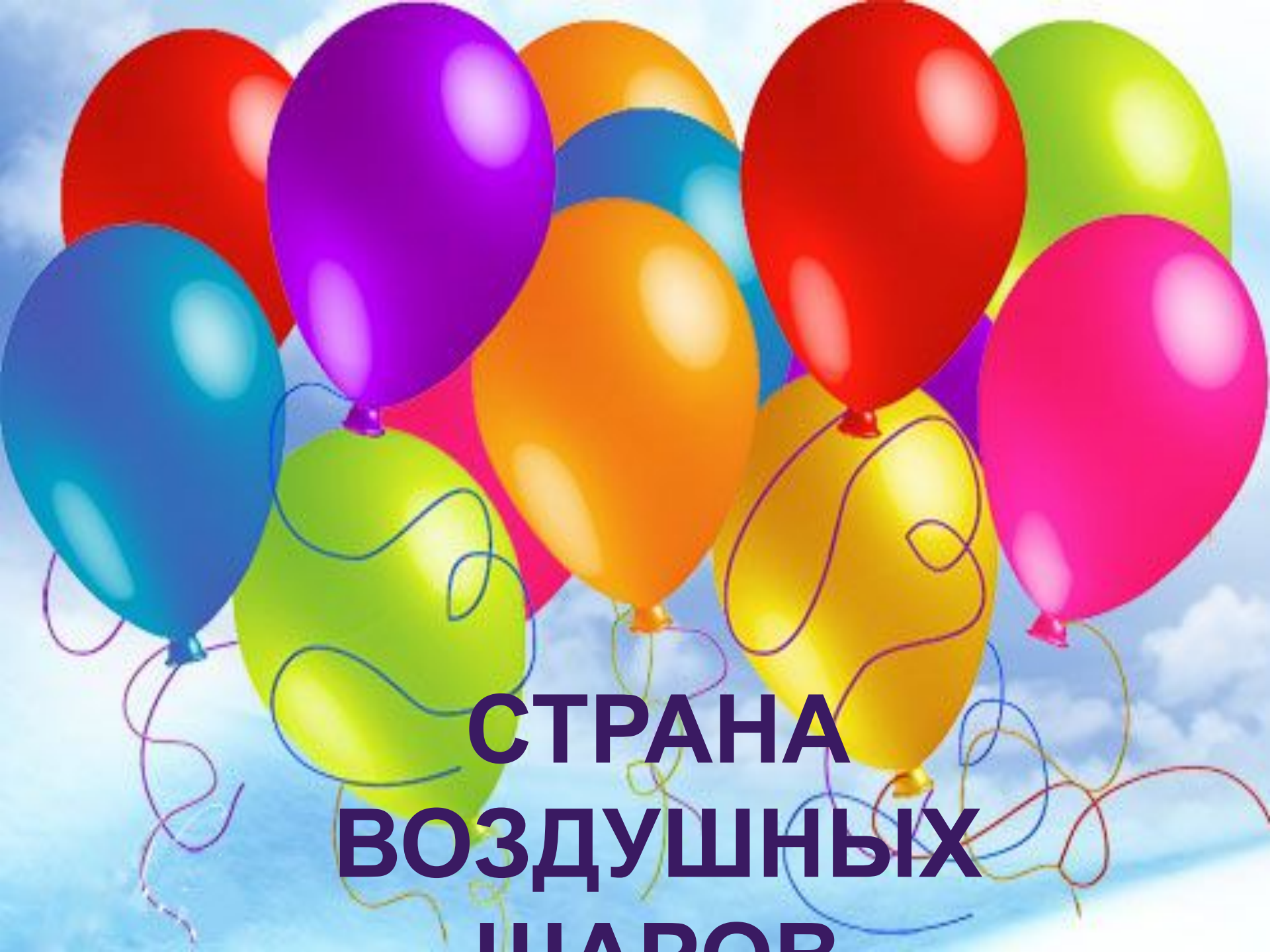

СТРАНА ВОЗДУШНЫХ ШАРОВ

На нос Маринке упали две снежинки,
И пять сестричке – на косички
Сколько же снежинок?

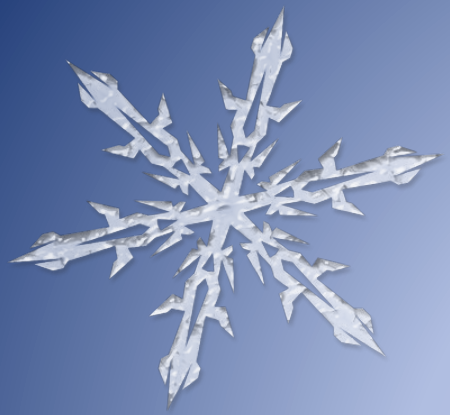

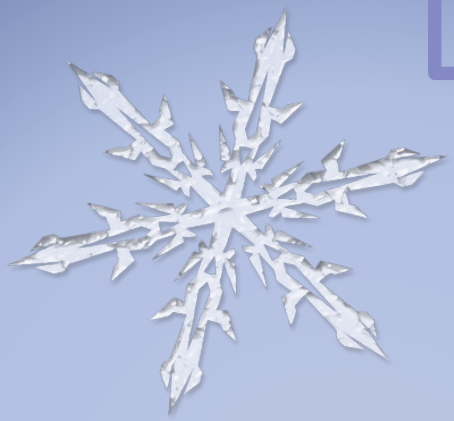

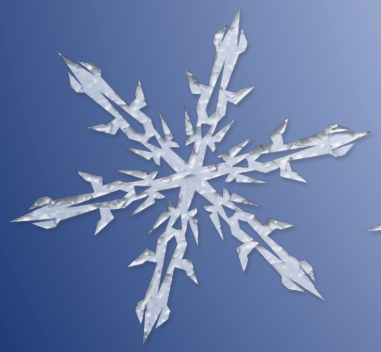

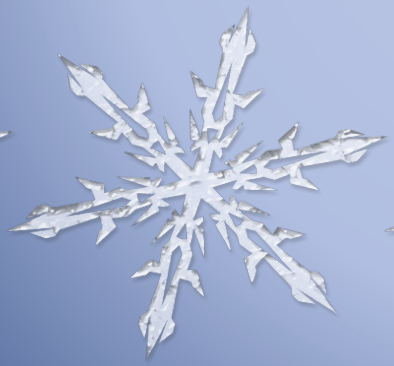

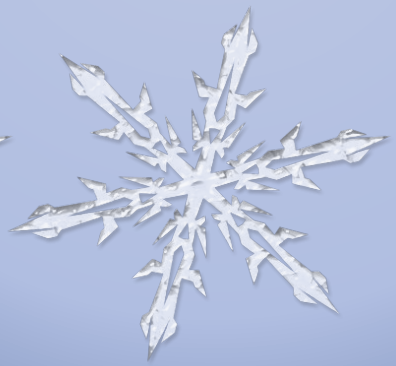

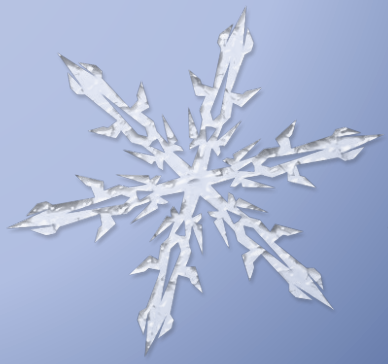

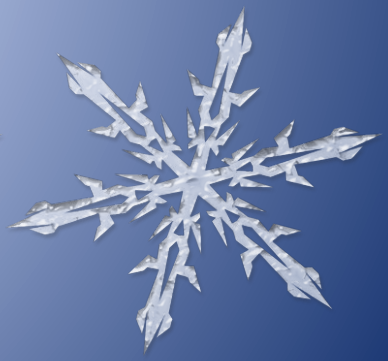

$$2 + 5 = 7$$

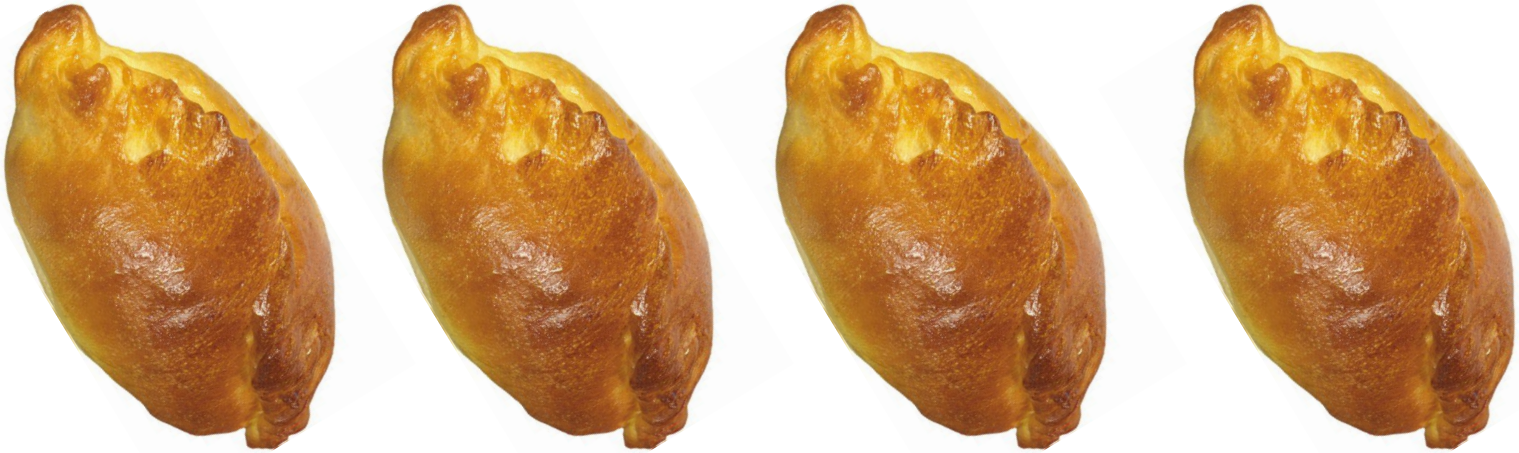

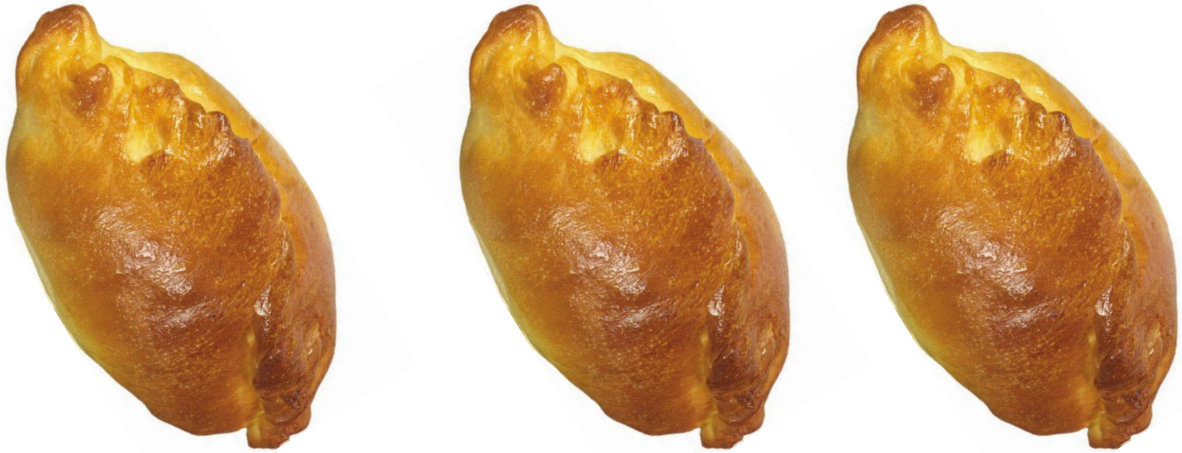

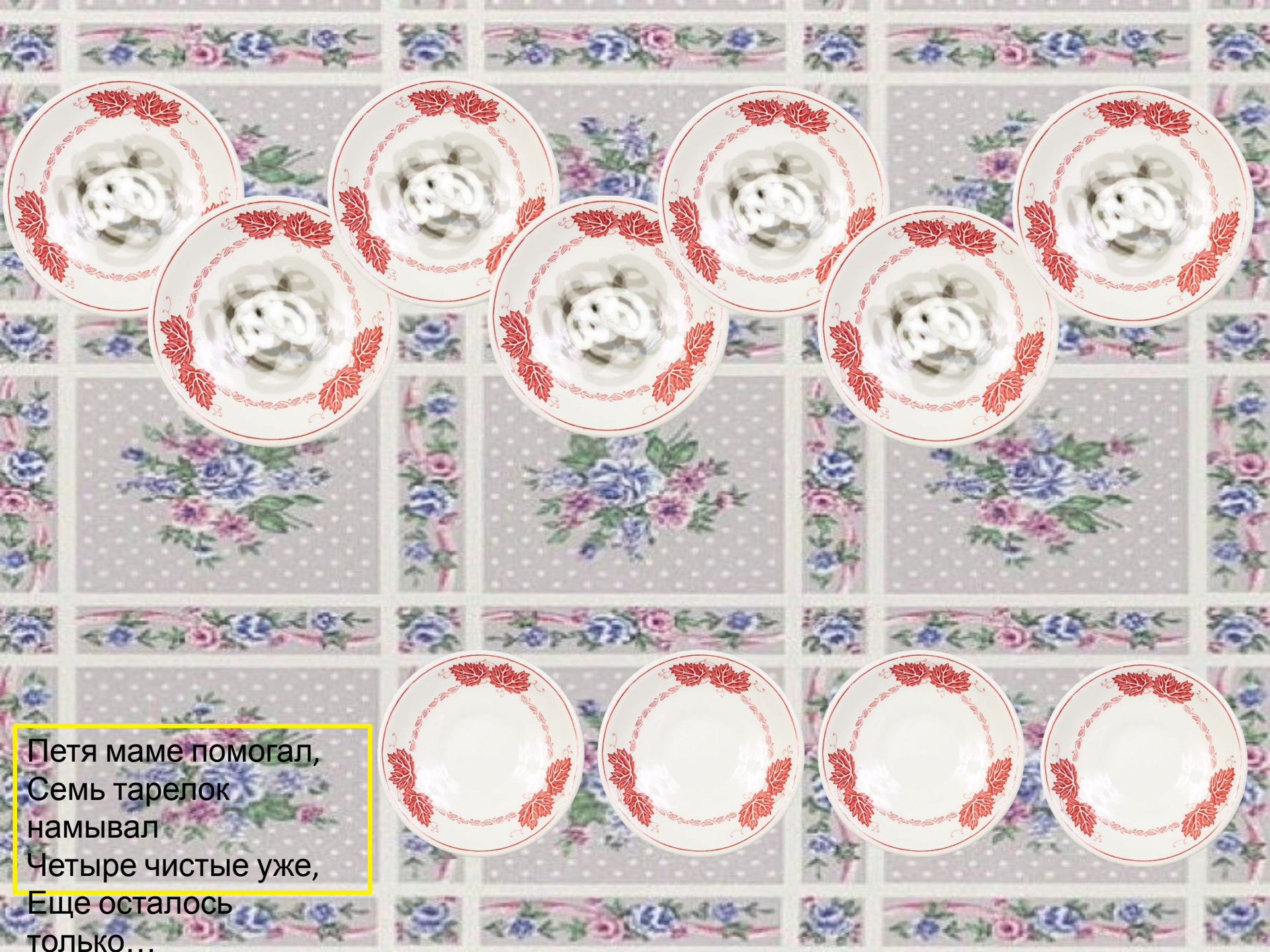

Бабушка внучку дала
Четыре вкусных
пирожка.
Внучке еще три дала.
Сколько ж она испекла?

$$4 + 3 = 7$$

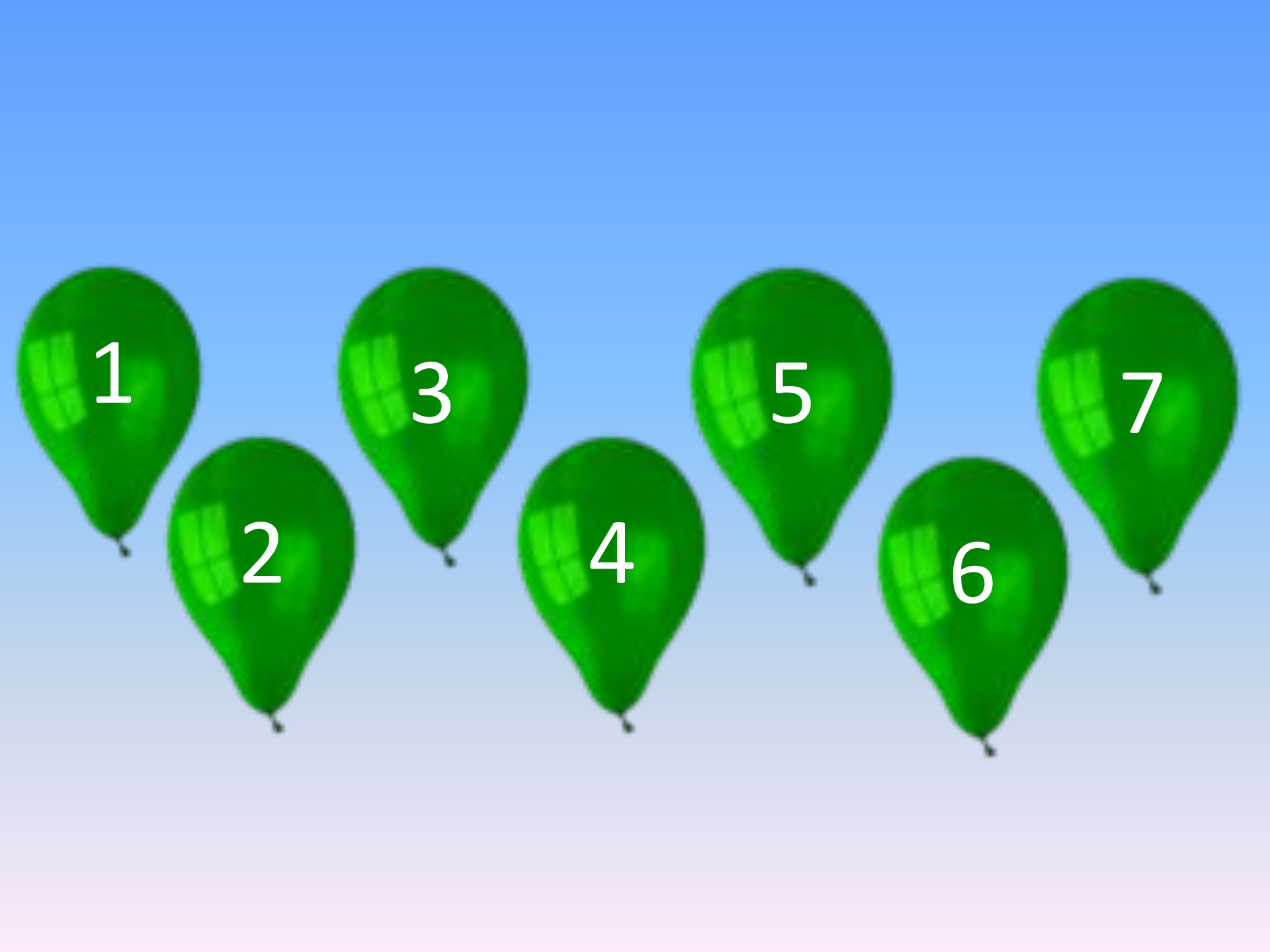

Петя маме помогал,
Семь тарелок
намывал
Четыре чистые уже,
Еще осталось
только…

$$7 - 4 = 3$$

1
2
3
4
5
6
7

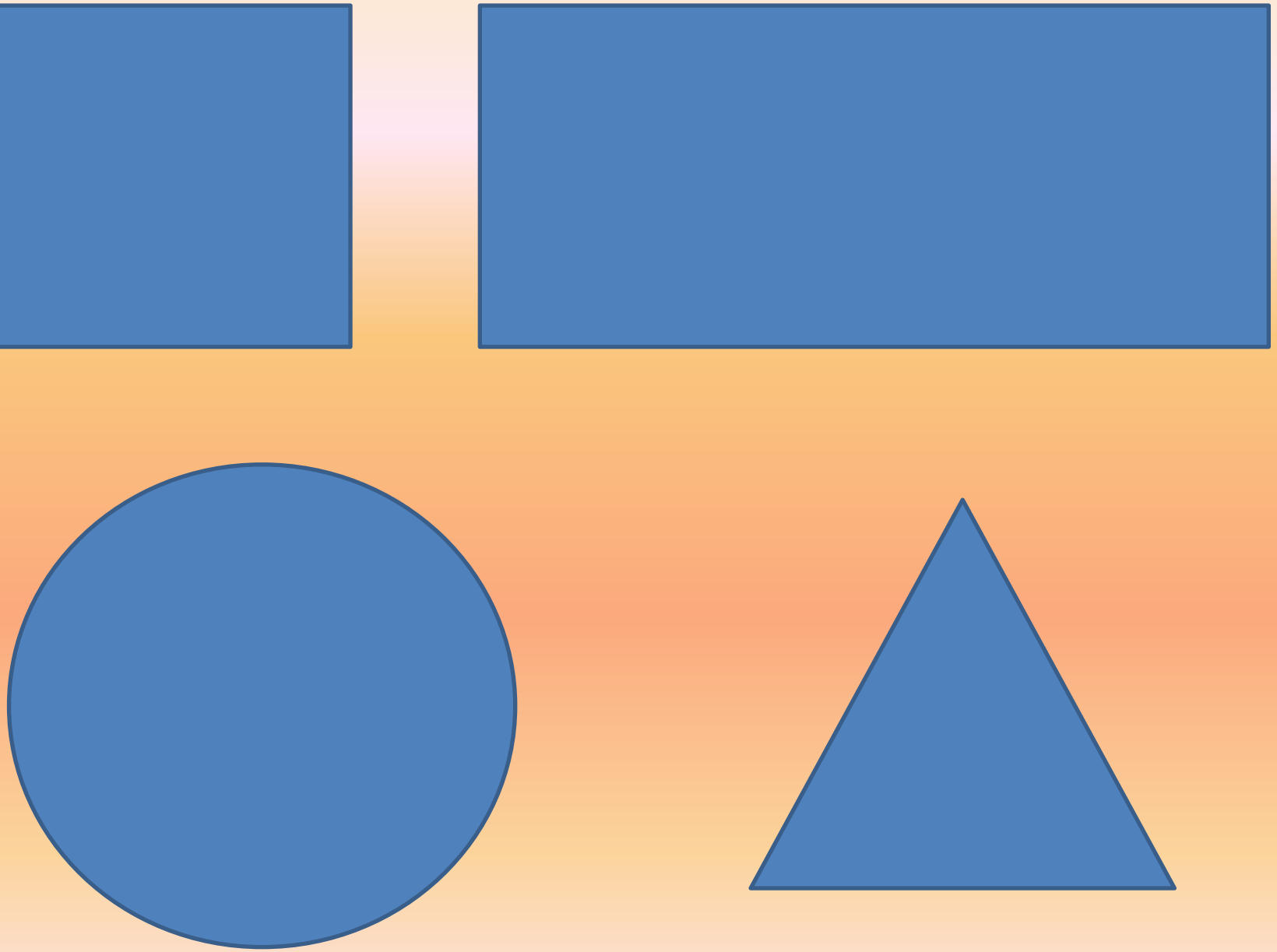

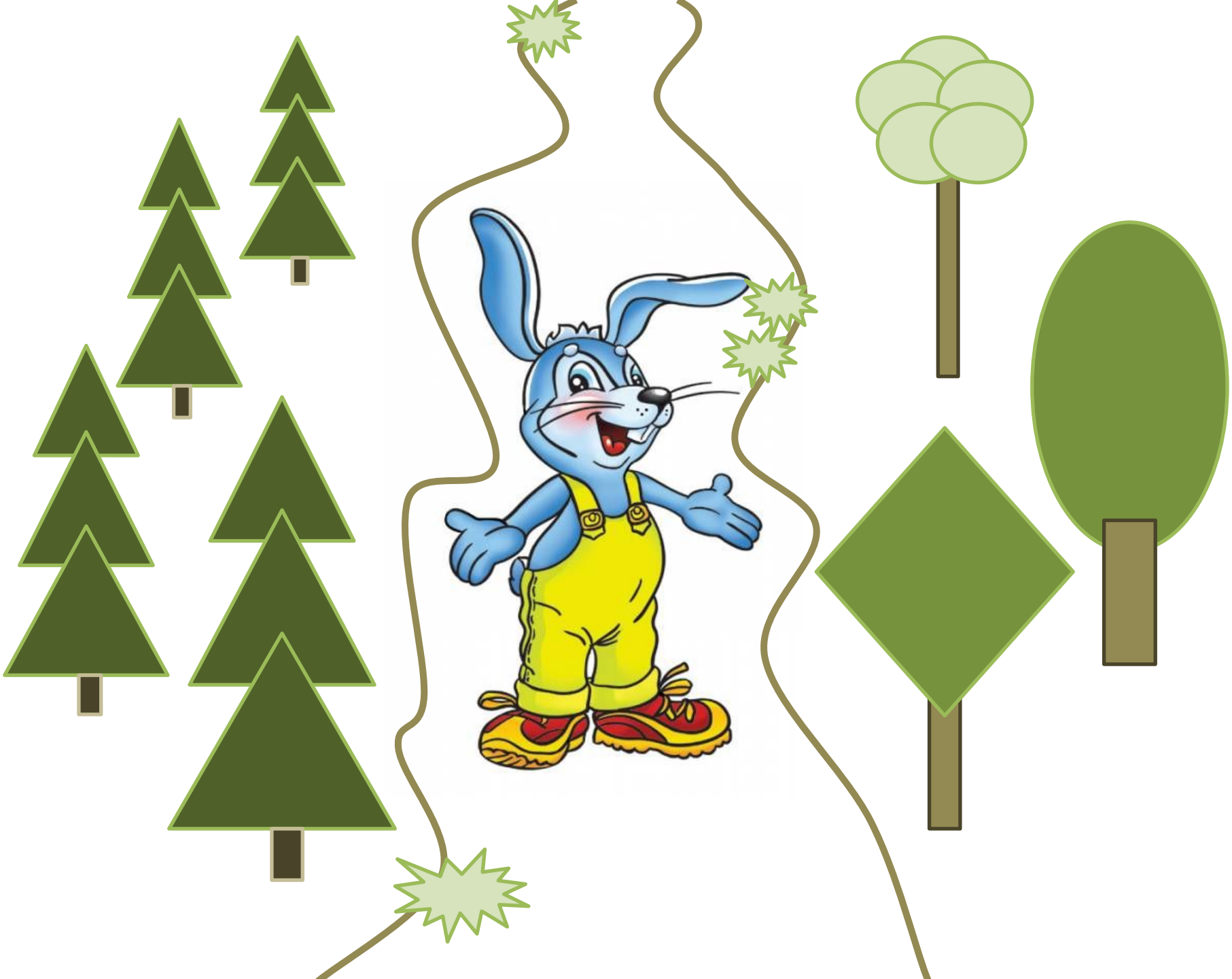

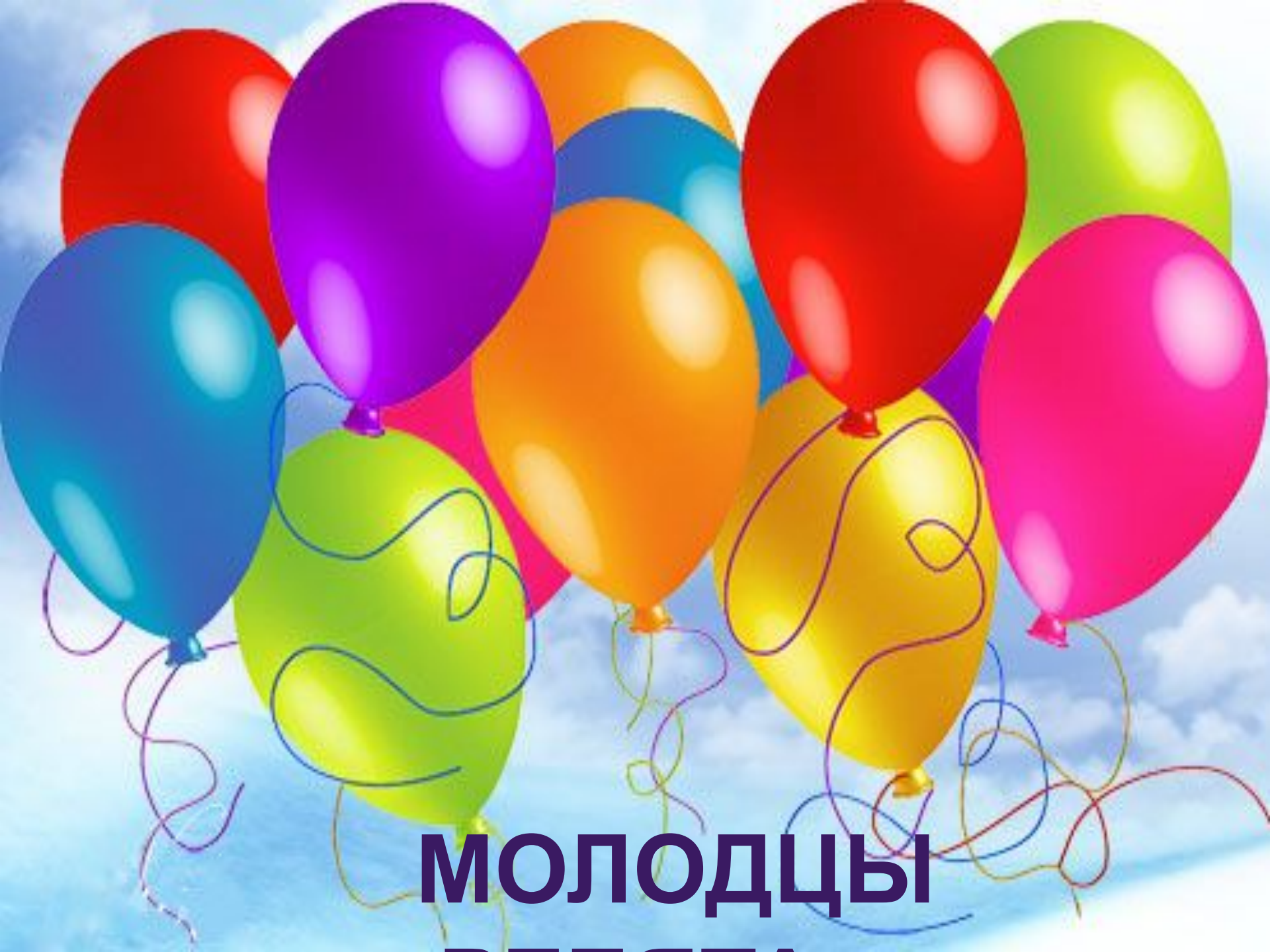
МОЛОДЦЫ