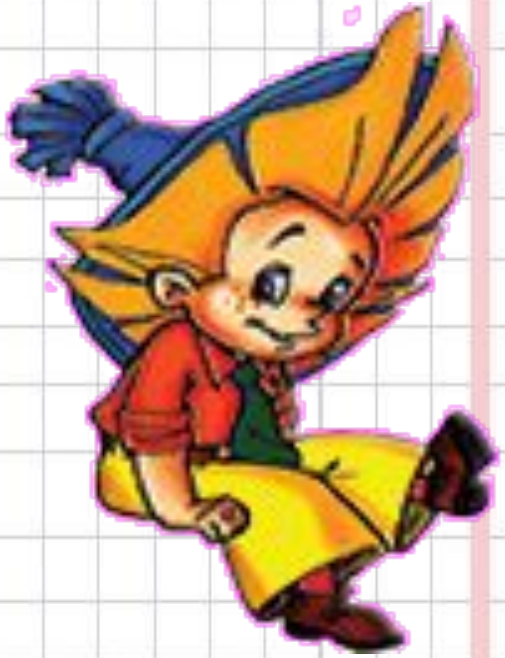

Обобщение по теме «Числа от 0 до 10»

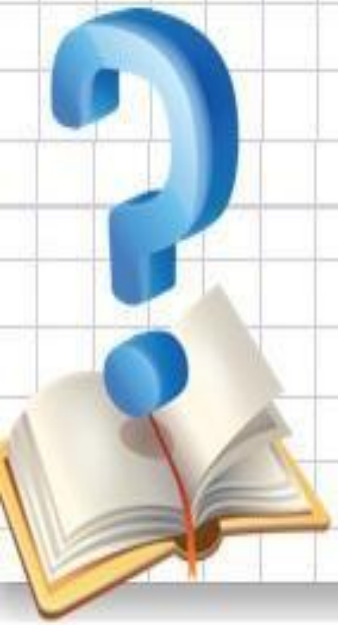

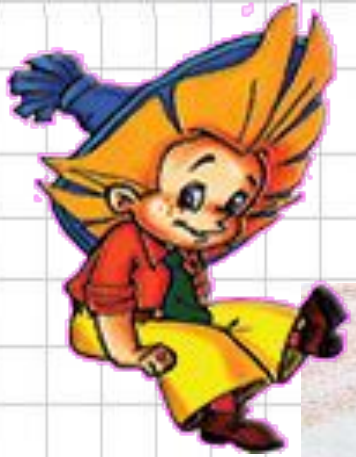

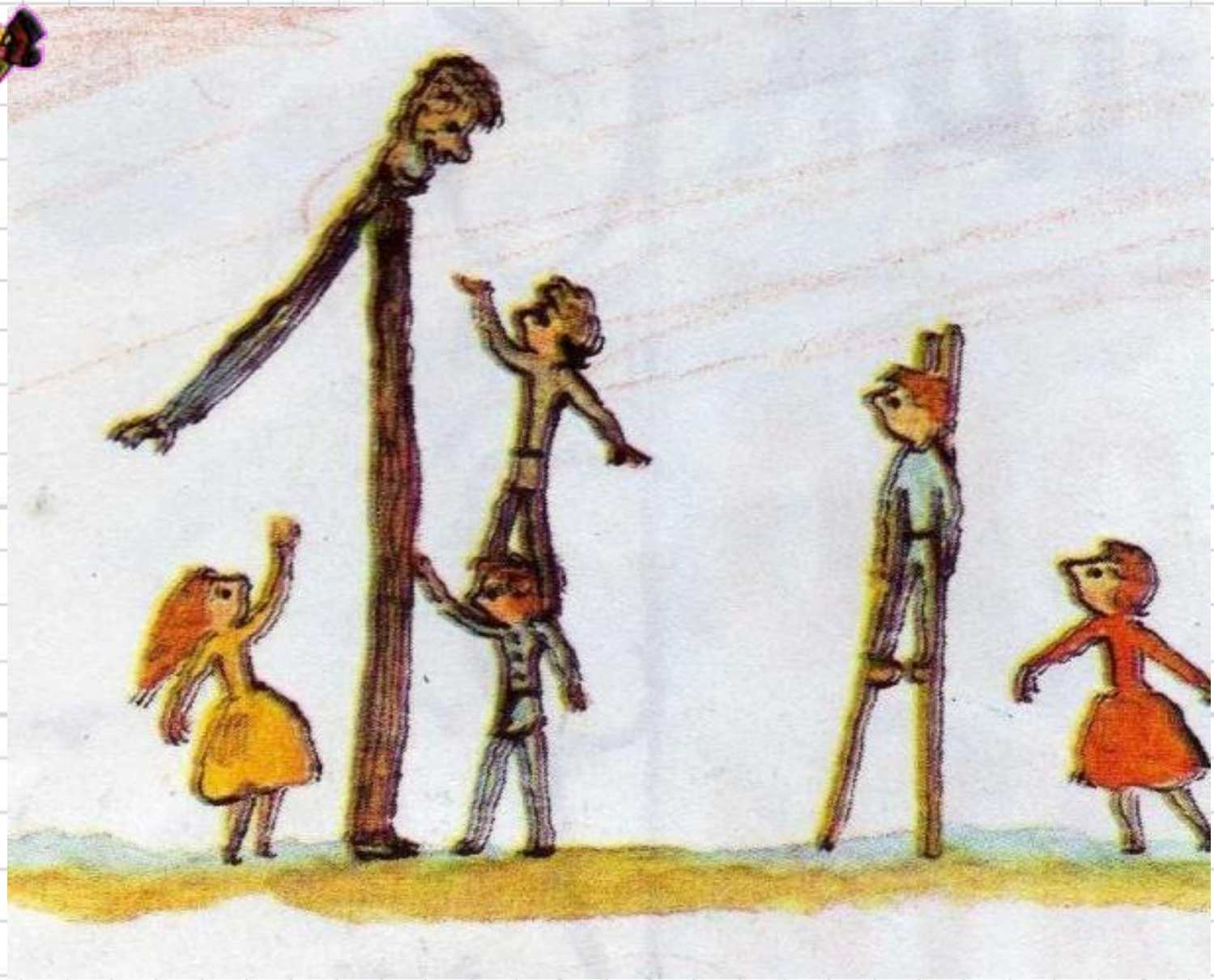

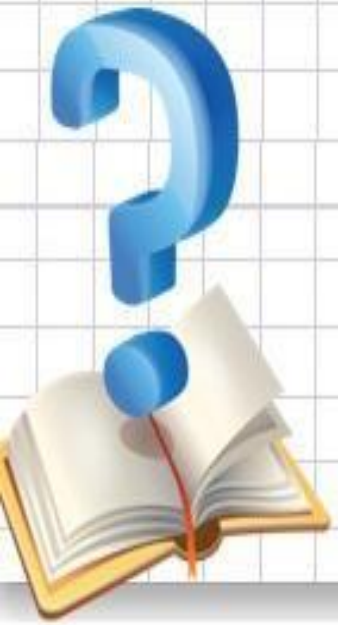

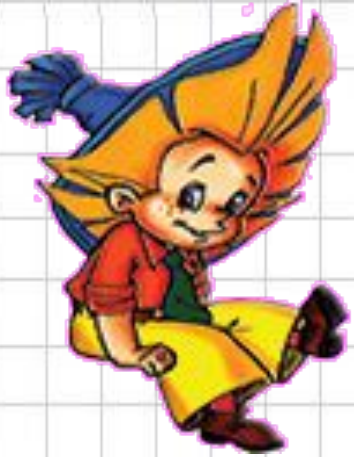

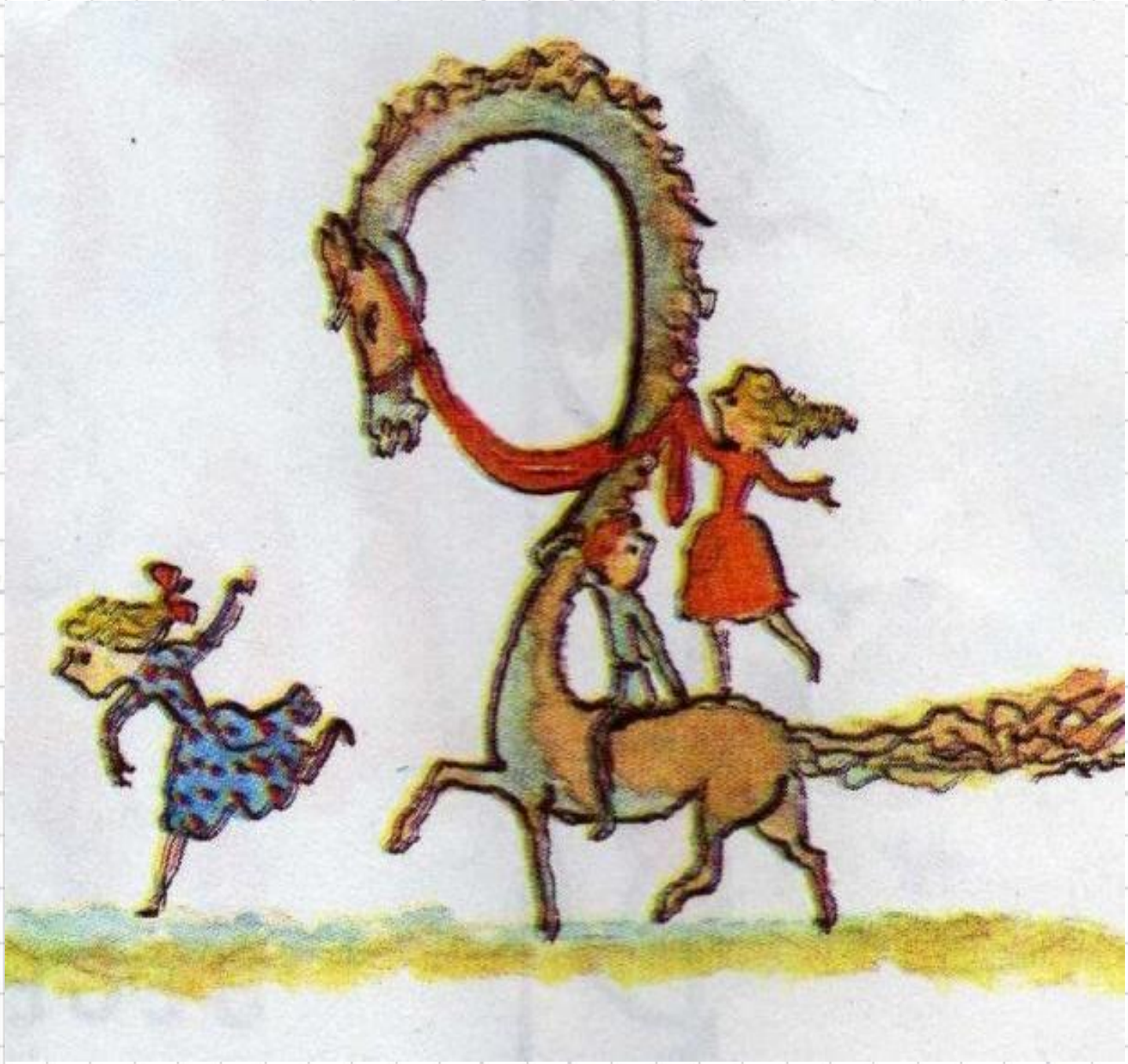

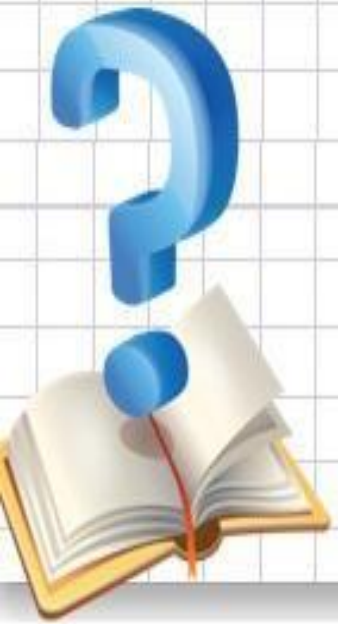

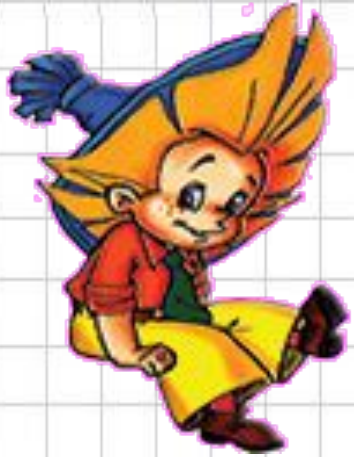

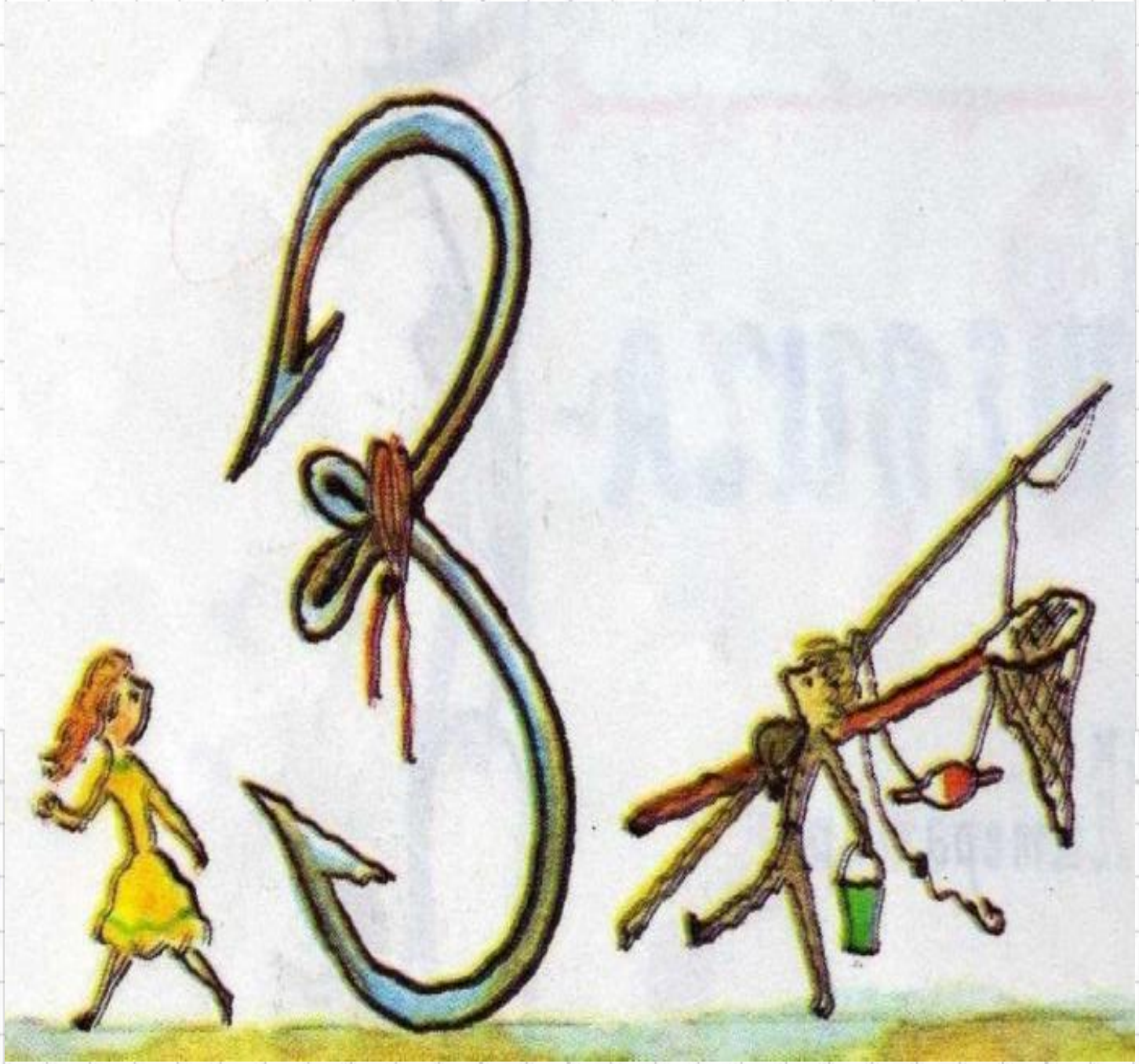

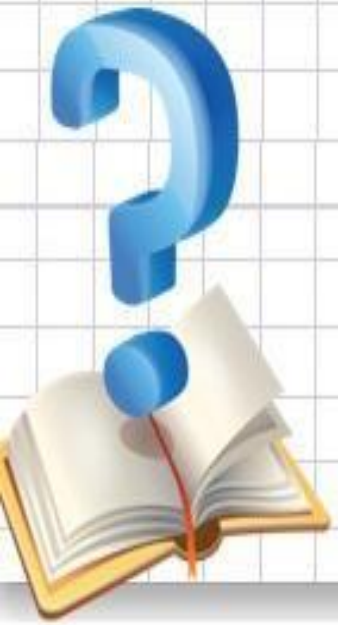

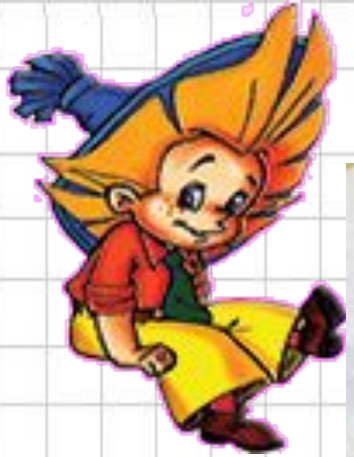

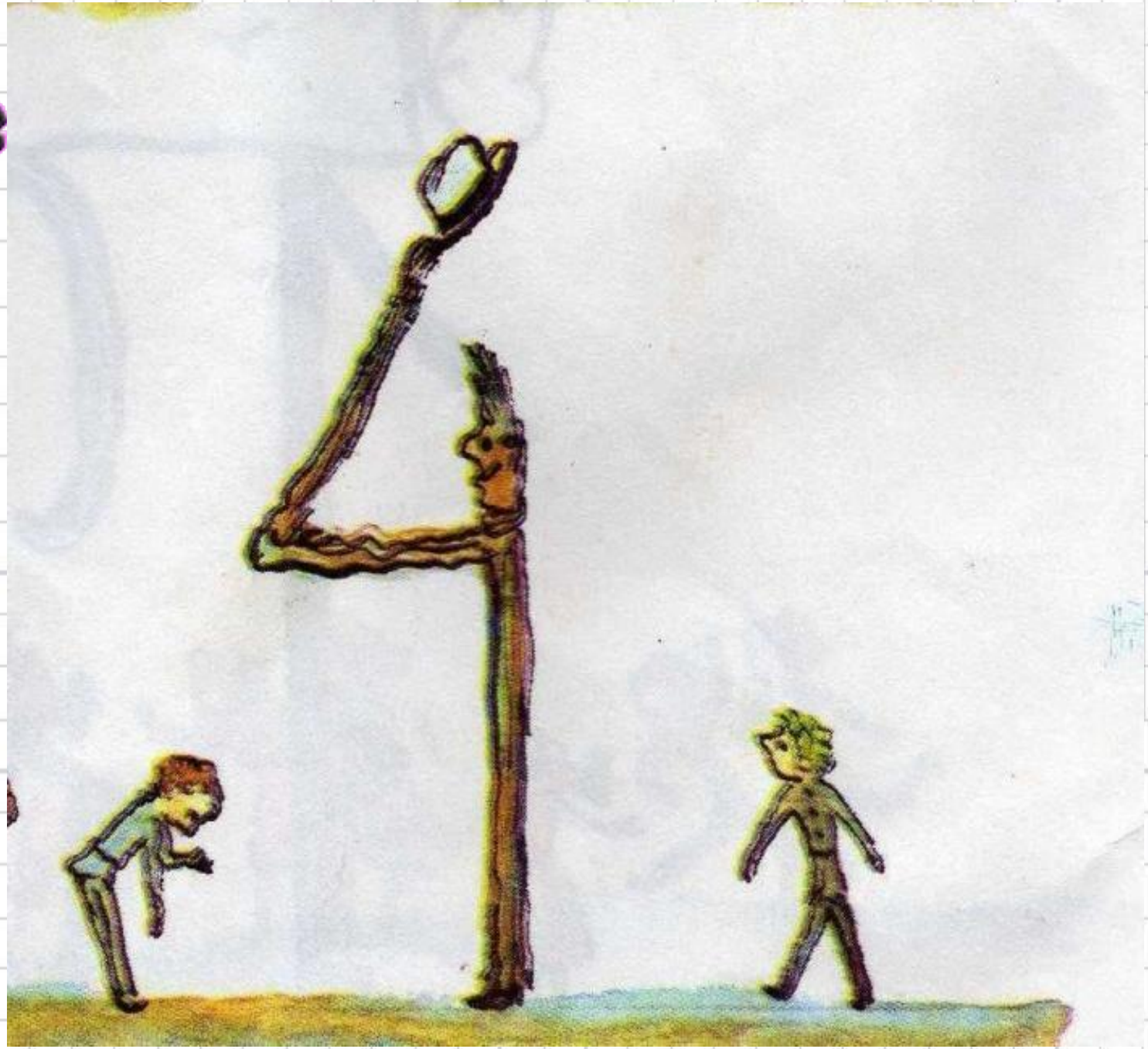

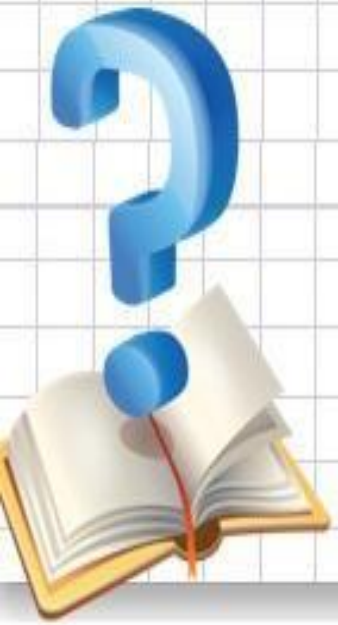

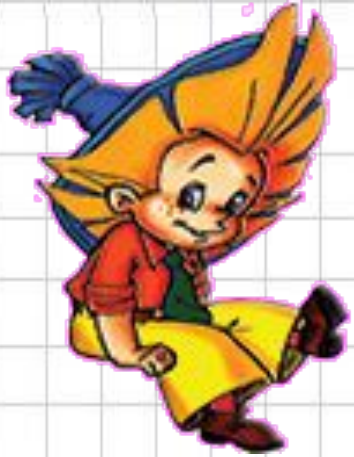

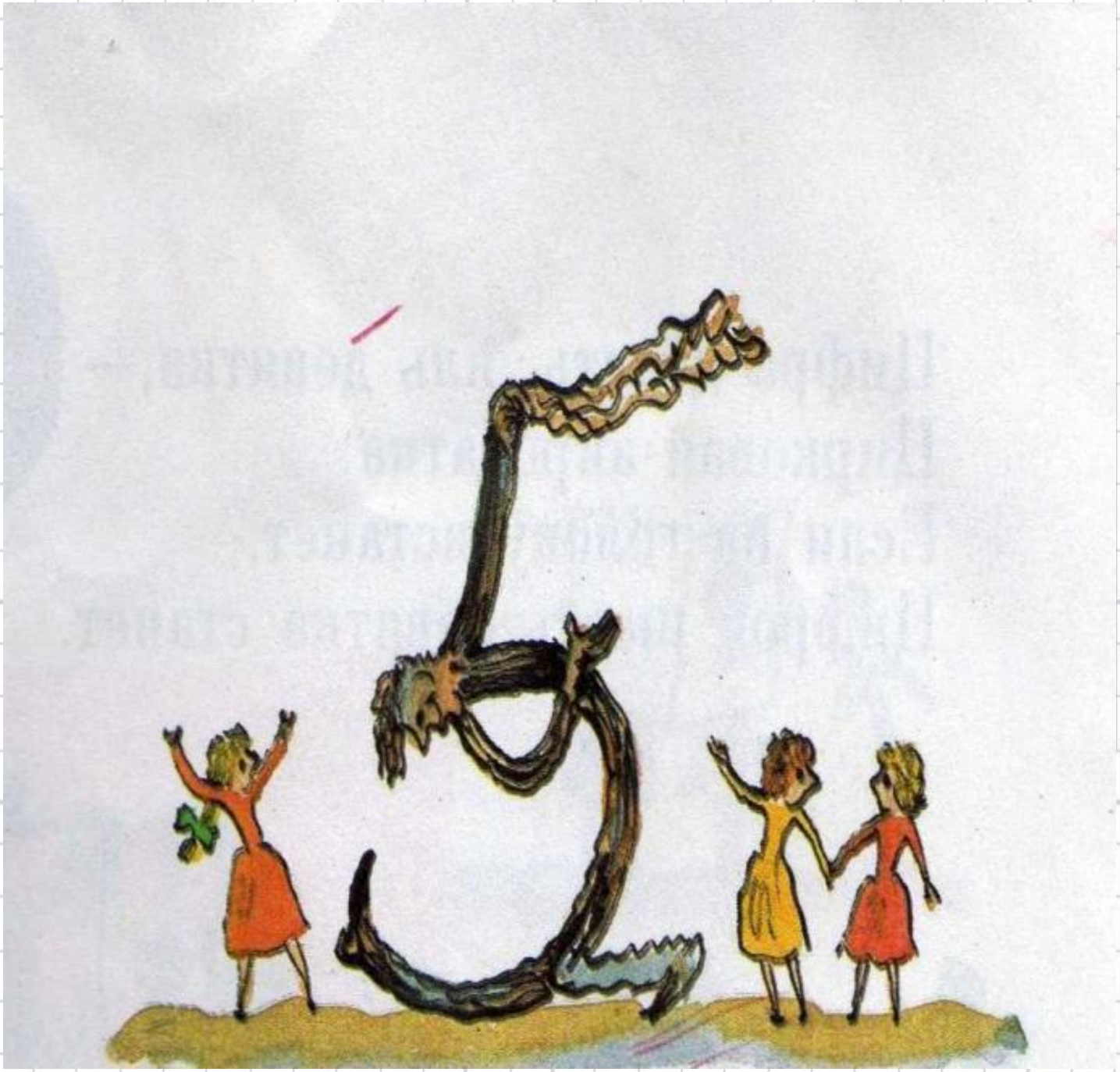

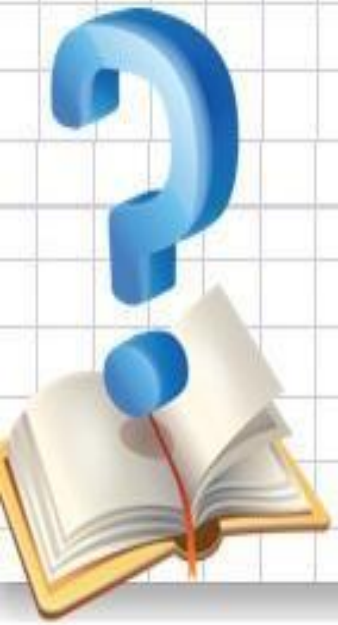

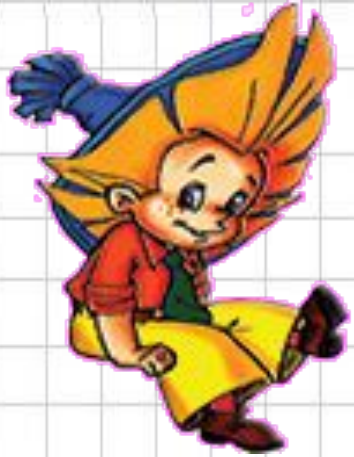

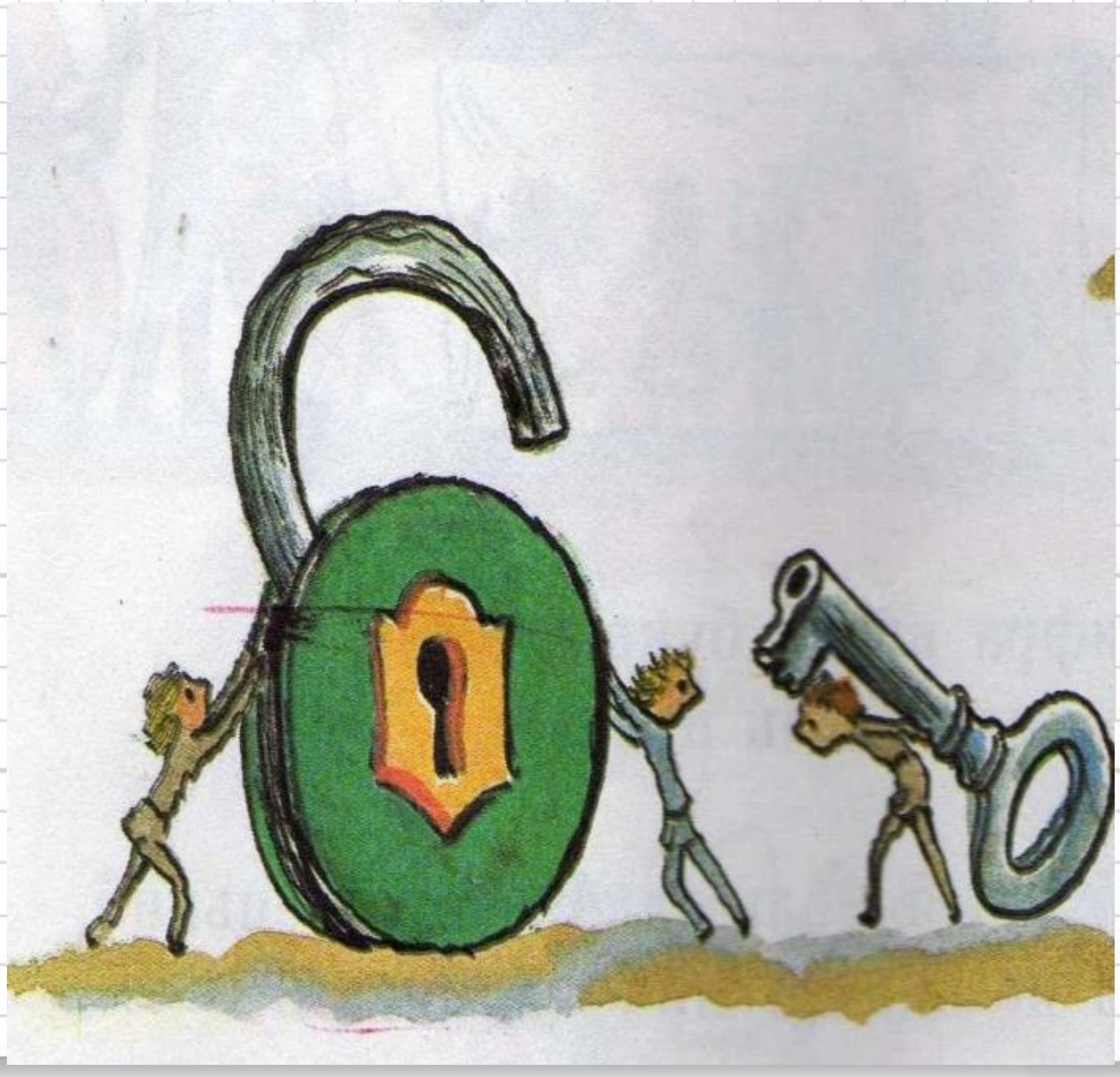

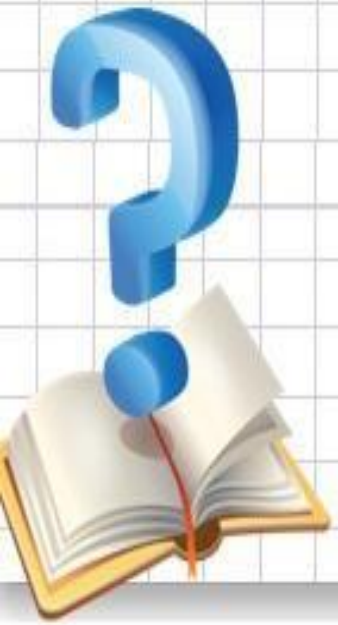

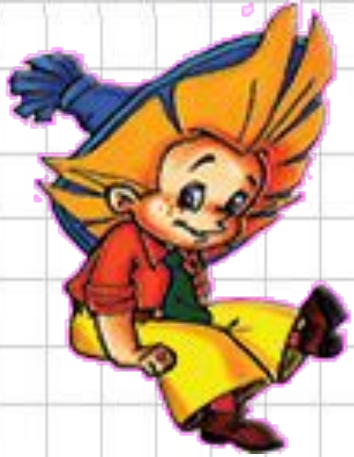

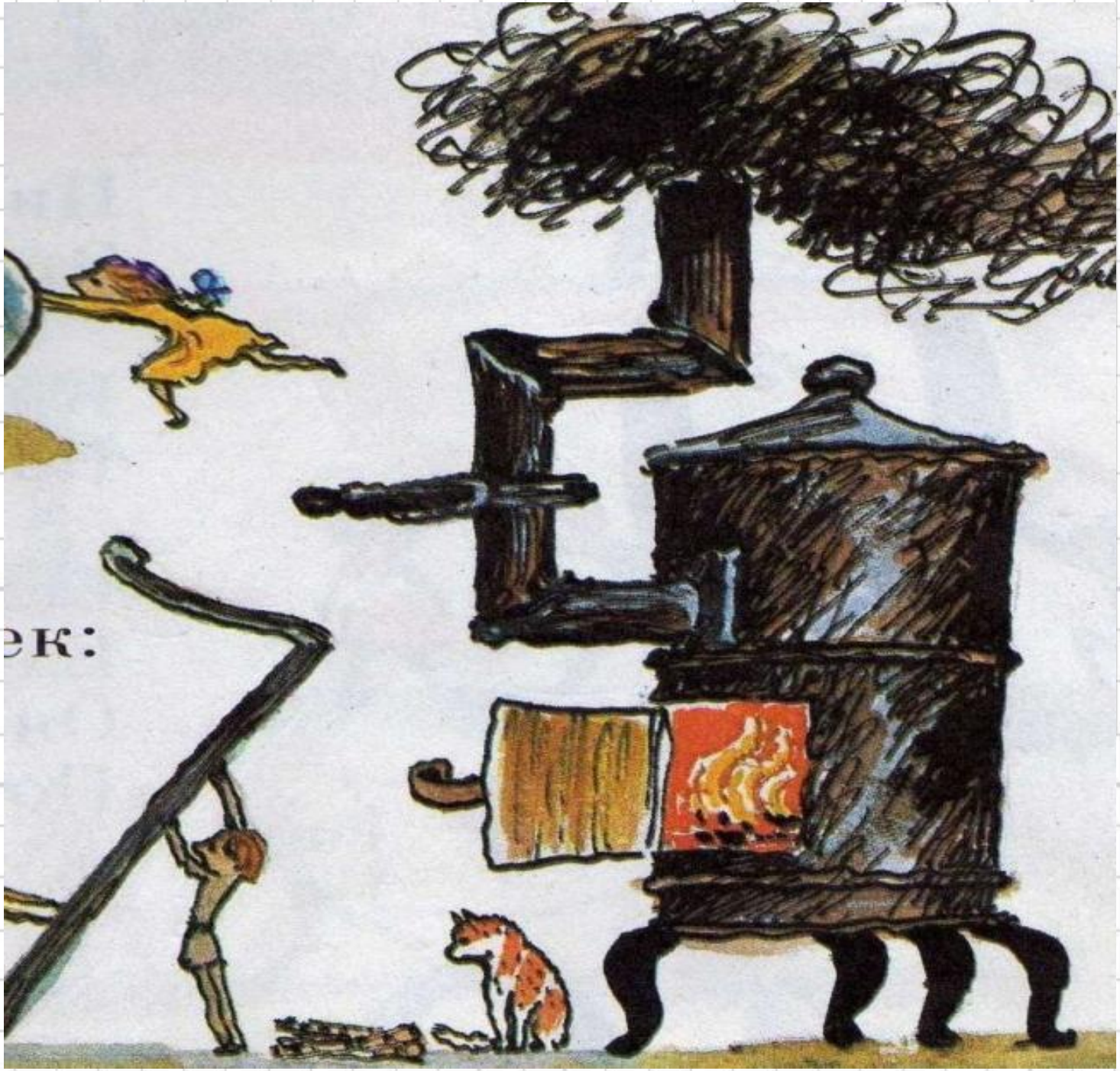
ек:

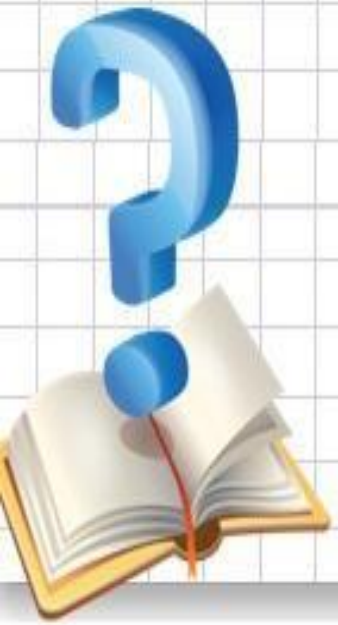

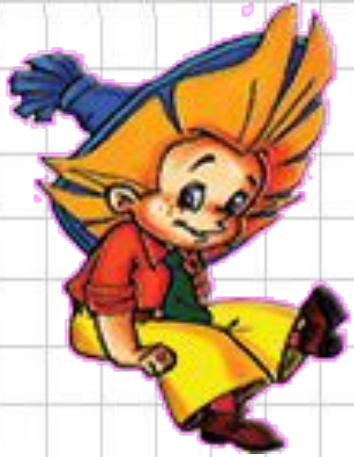

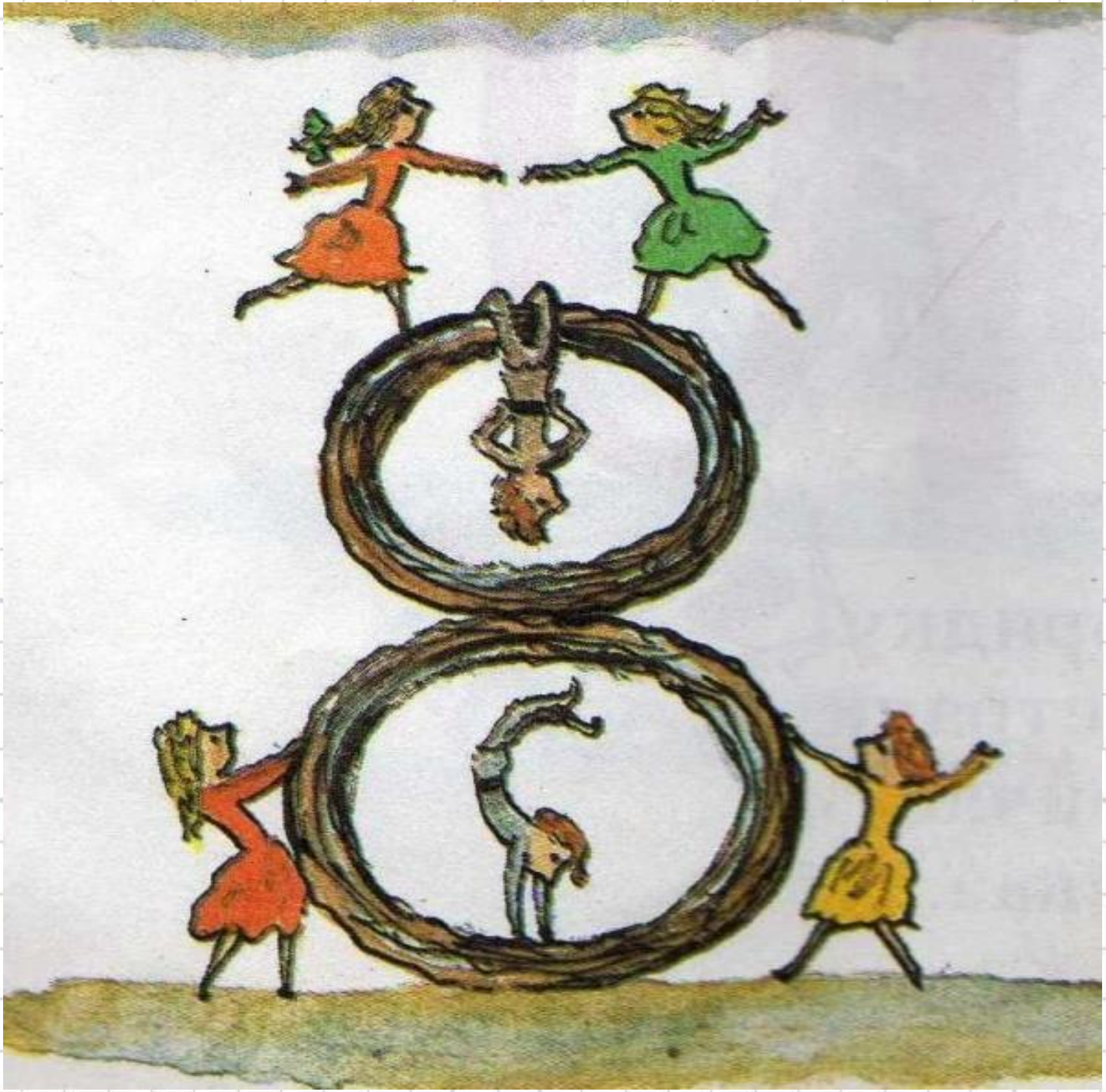

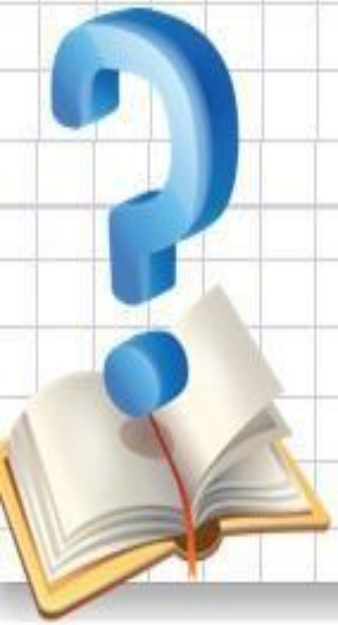

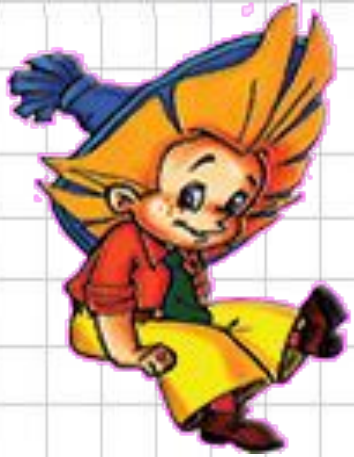

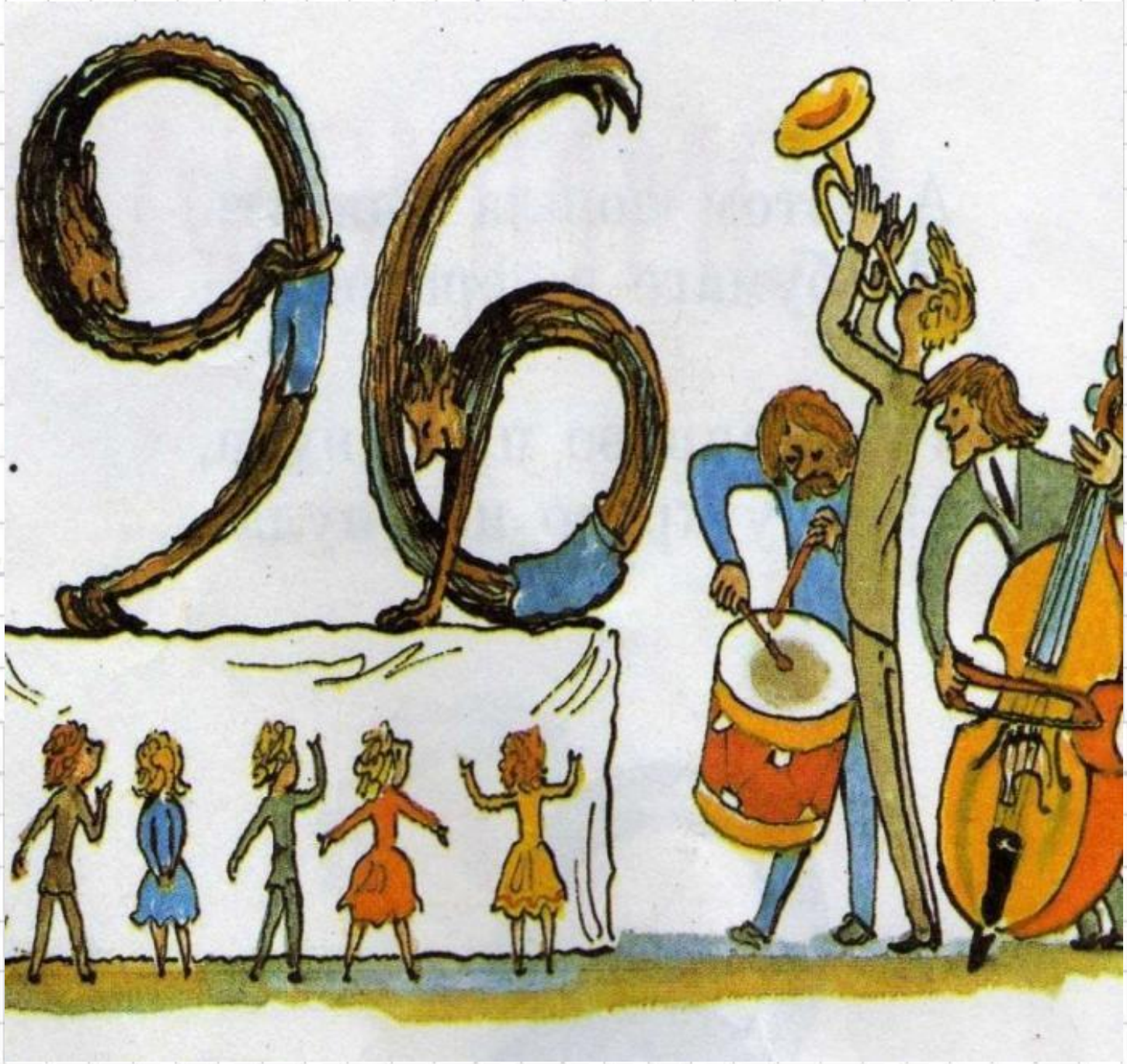
96

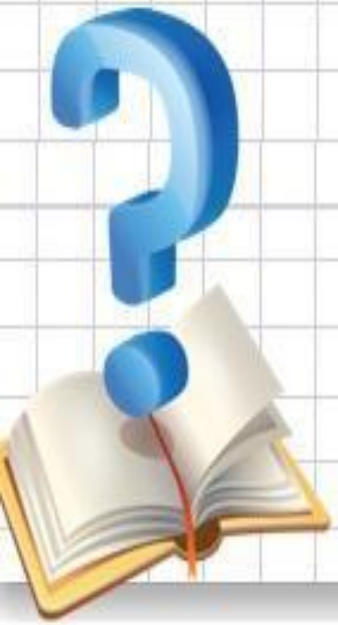

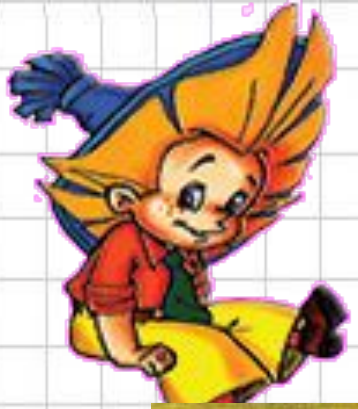

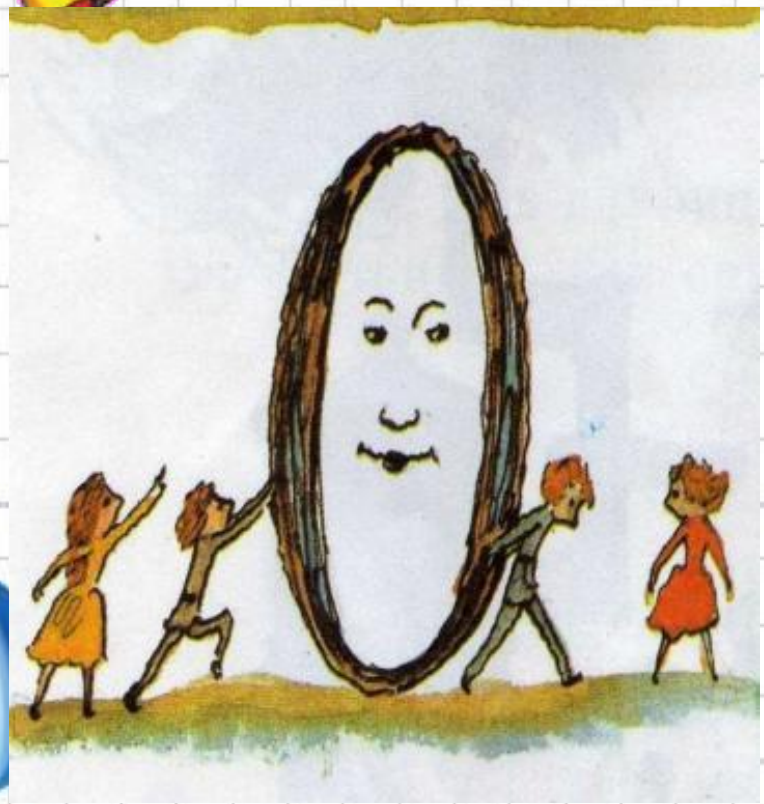

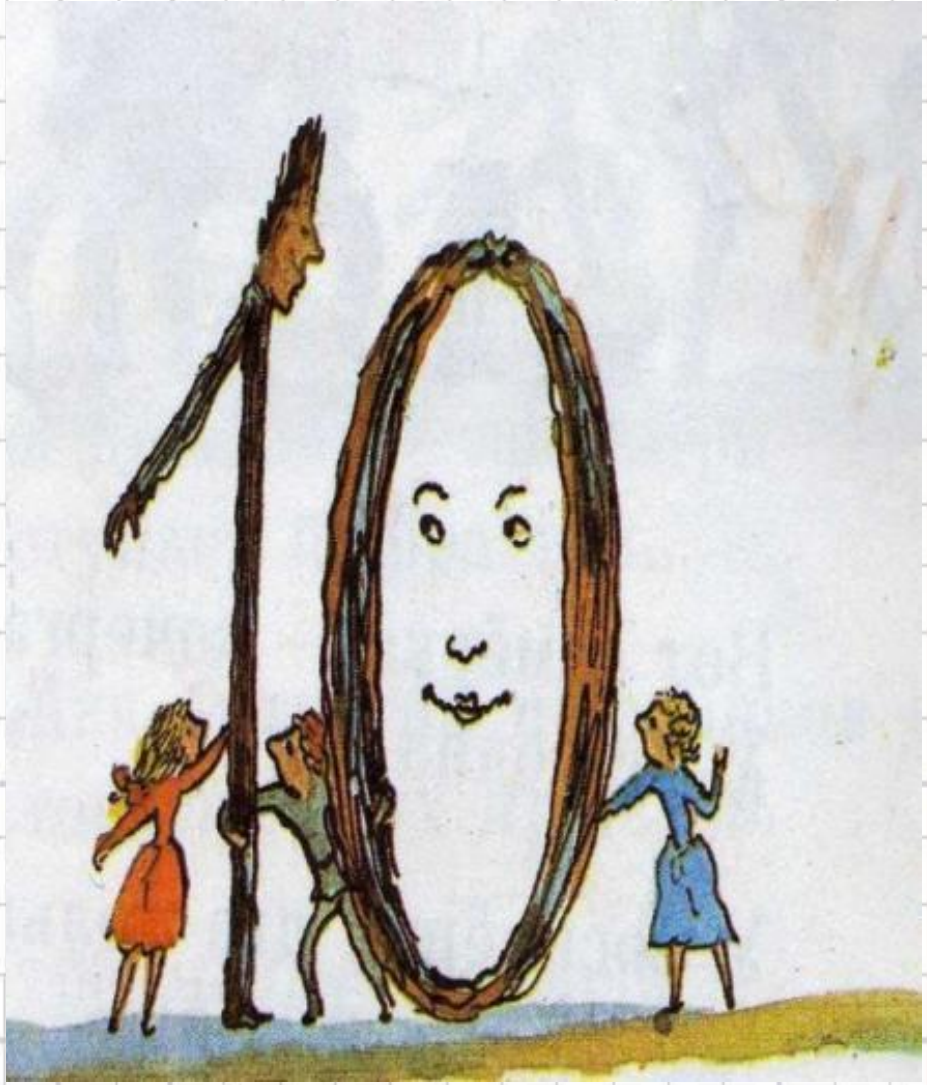

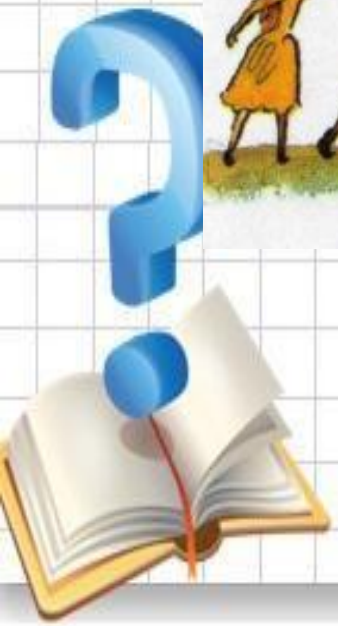

Закрой квадратиком примеры с ответом 4

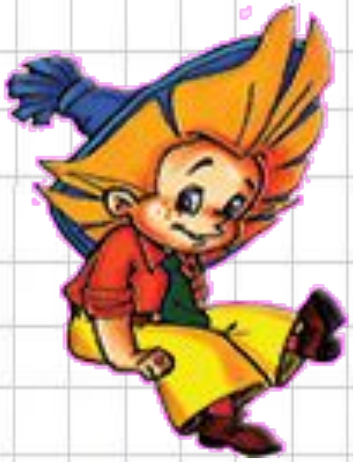

4-2		6-1
	5-4	
2+1		3-2

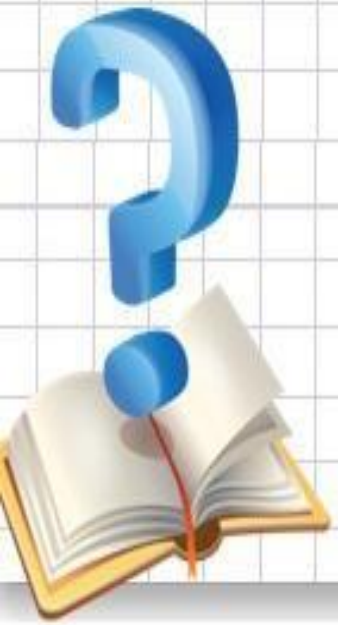

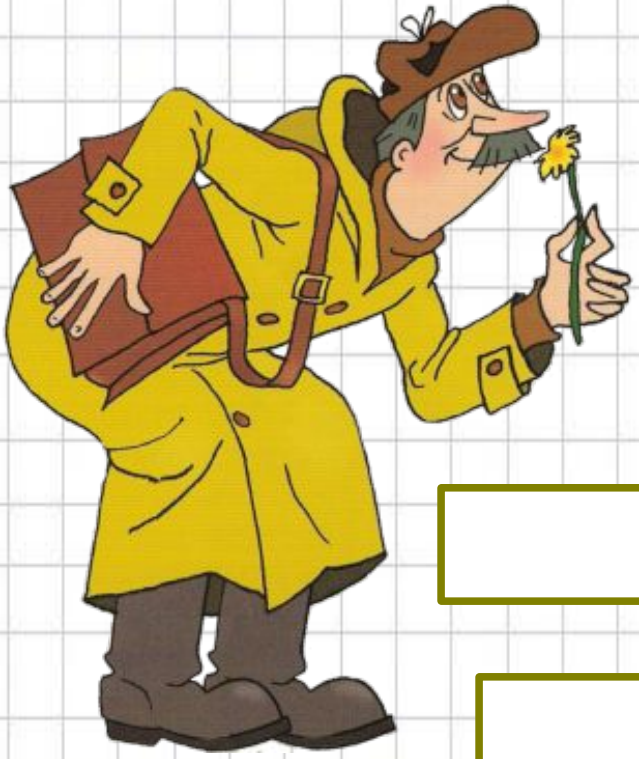

У почтальона Печкина в сумке было

писем

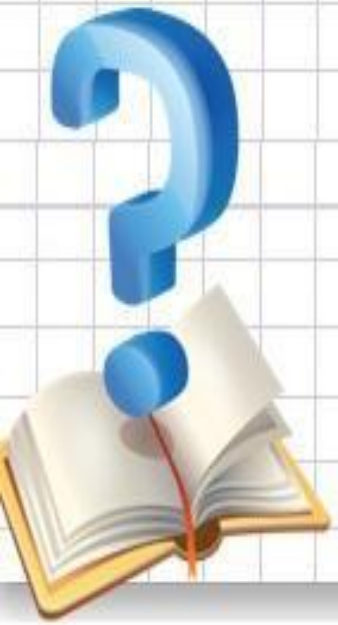

Он отдал 1 письмо коту Матроскину. Сколько писем осталось у почтальона?

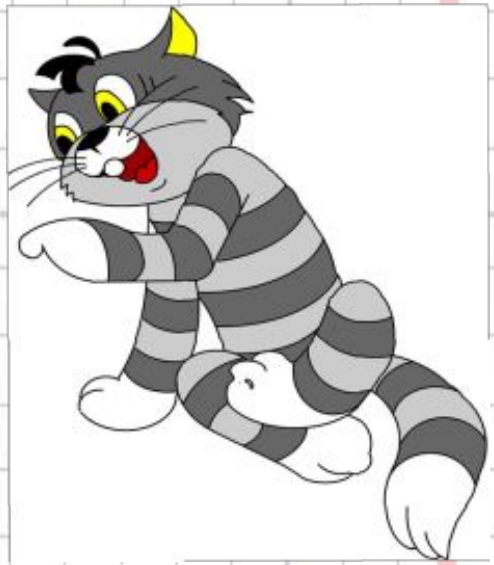

10-1=9

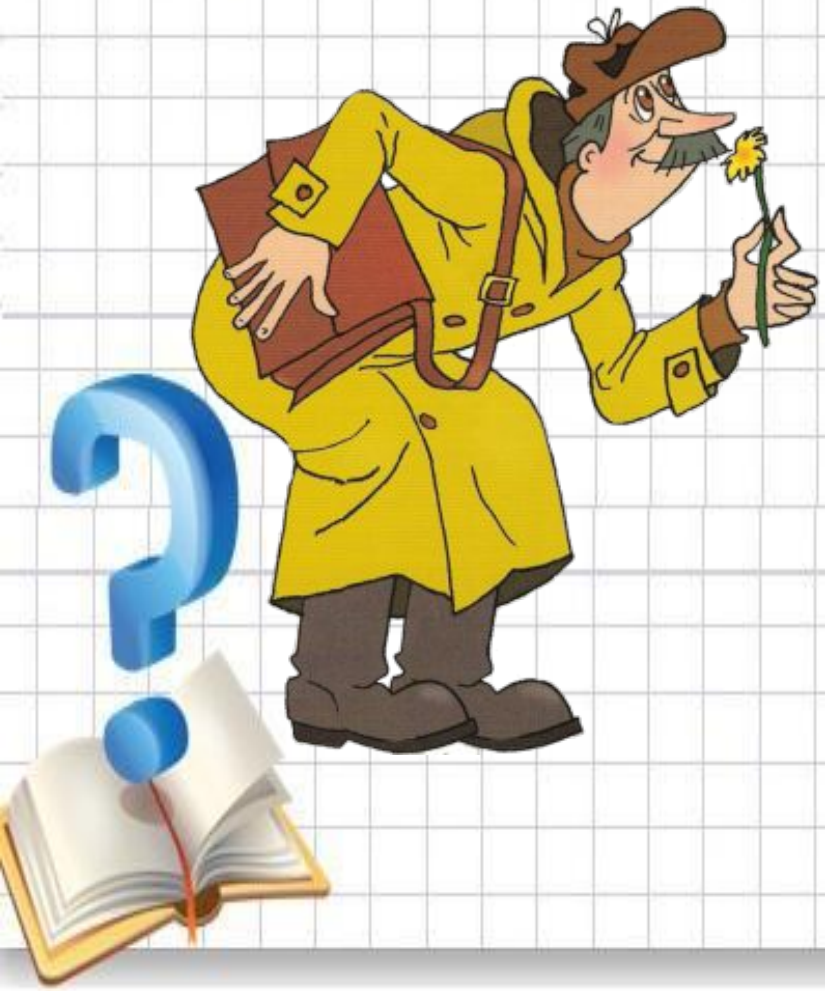

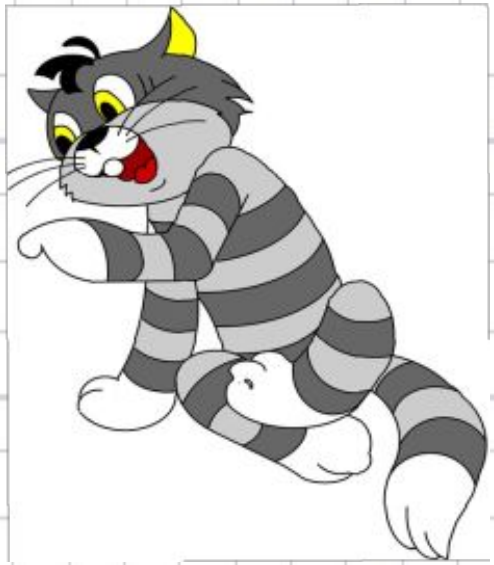

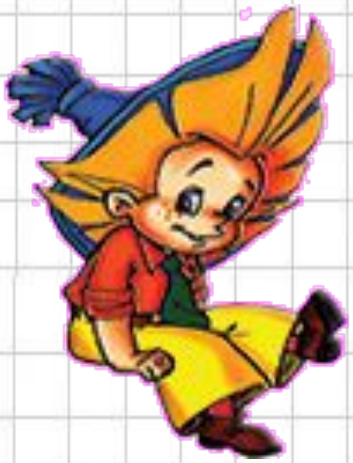

Как можно одним словом назвать все эти фигуры?

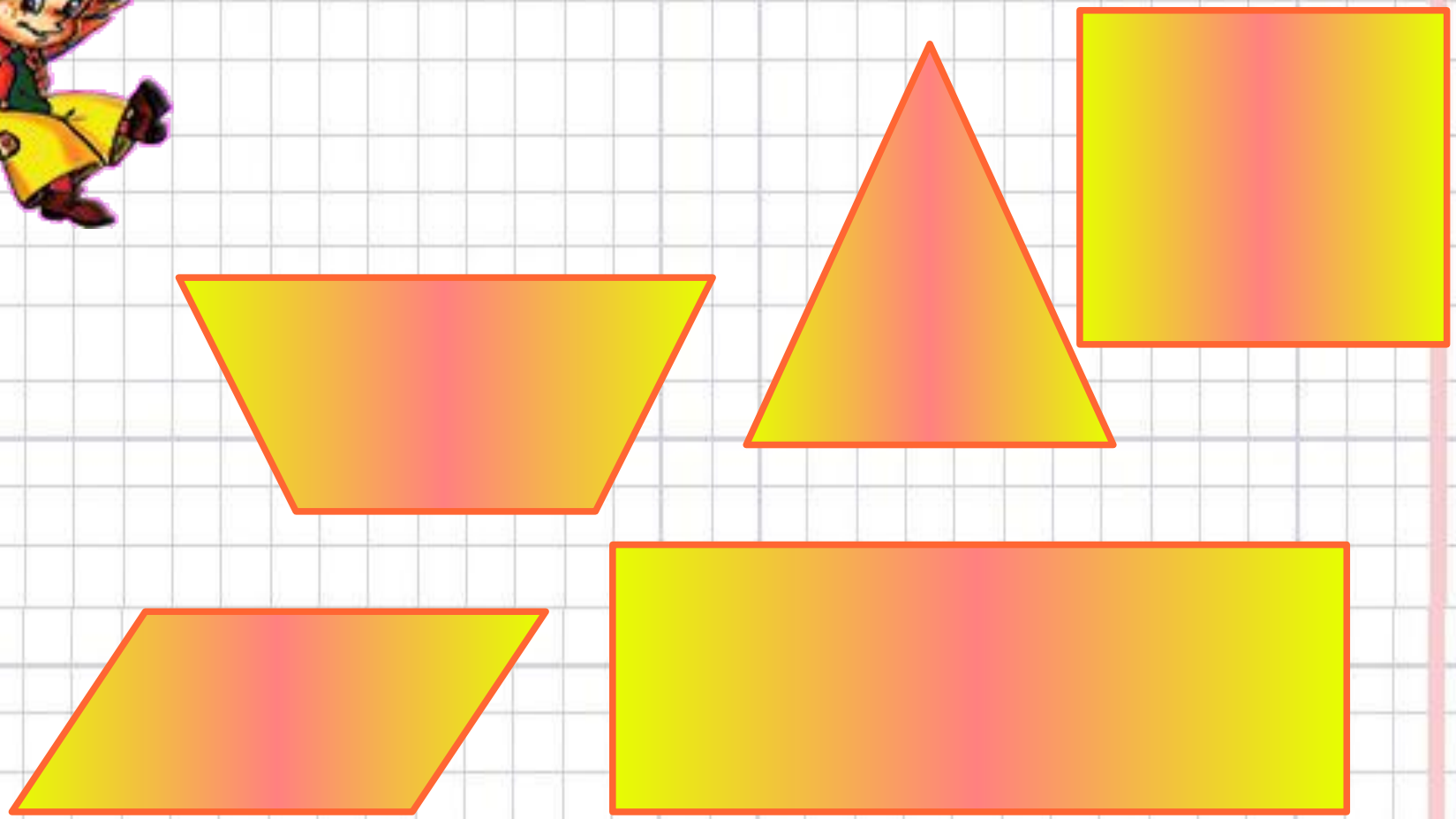

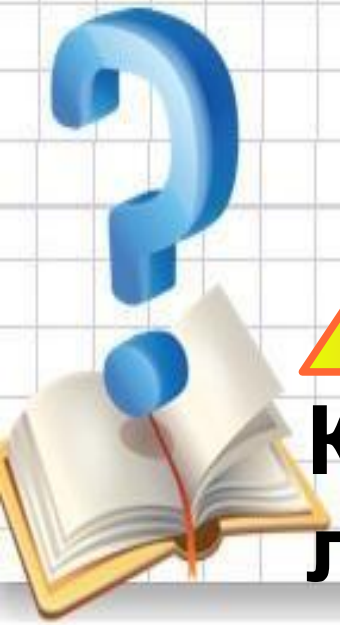

Какую фигуру можно назвать лишней?